Тема:
Вычитание вида 12- □

Математика – 1

Презентацию урока выполнила
Пищаскина М.М., 1 а класс
МОУ «ПСШ №1»

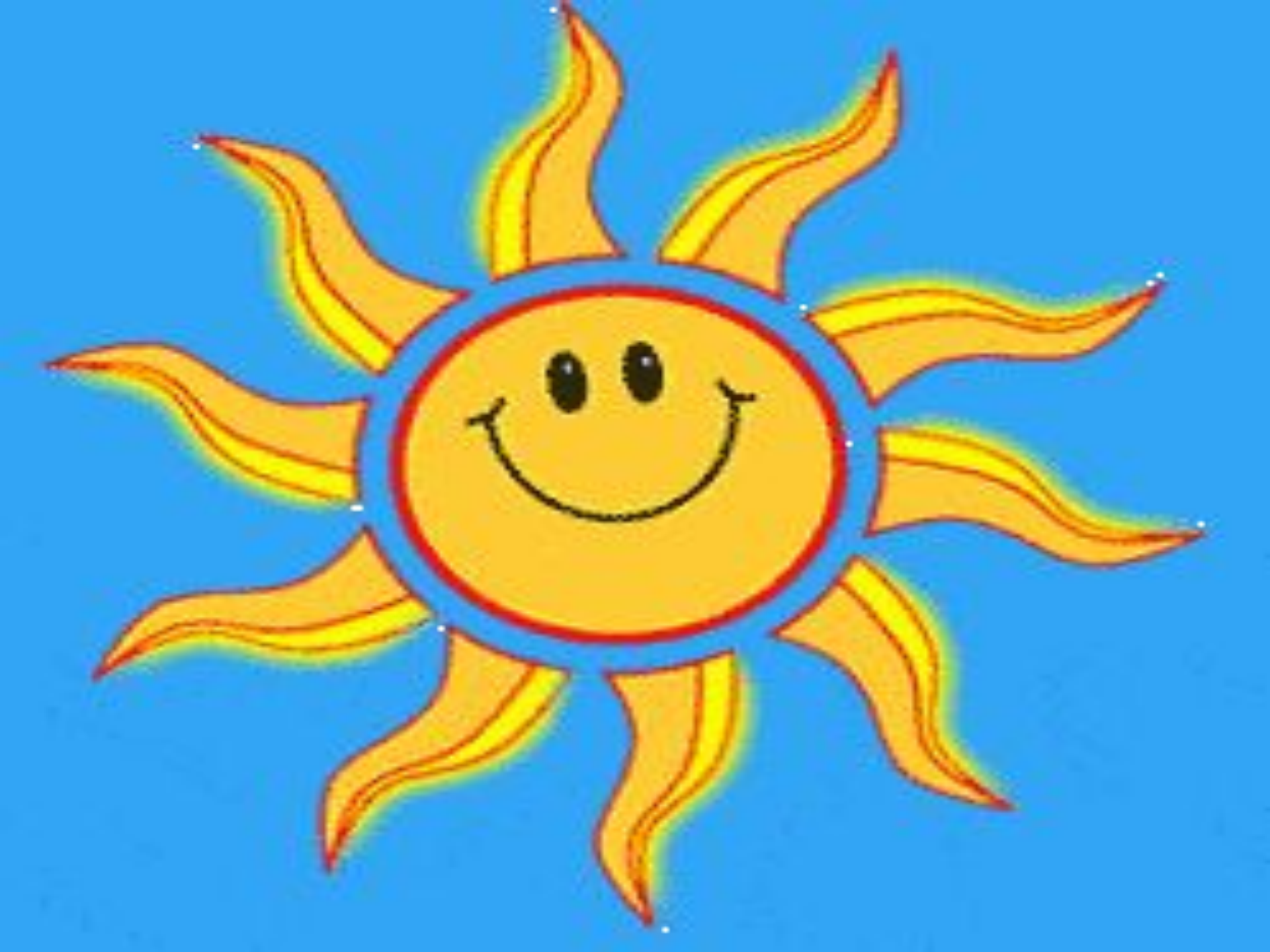

Под кустами грибы сохли,
Ну, а в дождь, конечно, мокли.
10 желтеньких опят,
Да 2 рыжие лисички-
Очень милые сестрички.
2 груздя и боровик.
Вы, ребята, не молчите.
Сколько всех грибов? Скажите.

10+2+2+1=15

Сидят рыбаки, стерегут поплавки.
Рыбак Корней поймал 5 окуней.
Рыбак Евсей - 5 карасей.
А рыбак Михаил 2 сомов уловил.
Сколько рыб из реки натаскали рыбаки?

5+5+2=12

Чтобы меньше мать устала,
Вера мыть тарелки стала.
3 тарелочки она утром вымыла одна.
Пообедавши, опять вымыла их ровно 5.
Вечерком же все, что было,
Наша Верочка помыла,
Скажем прямо,8 штук
Не минуло ее рук.
«Вот бы больше таких Верочек»- мама дочке говорила.
Сколько же всего тарелочек Вера за день перемыла?

3+5+8=16

15 12 16

Задай пример соседу

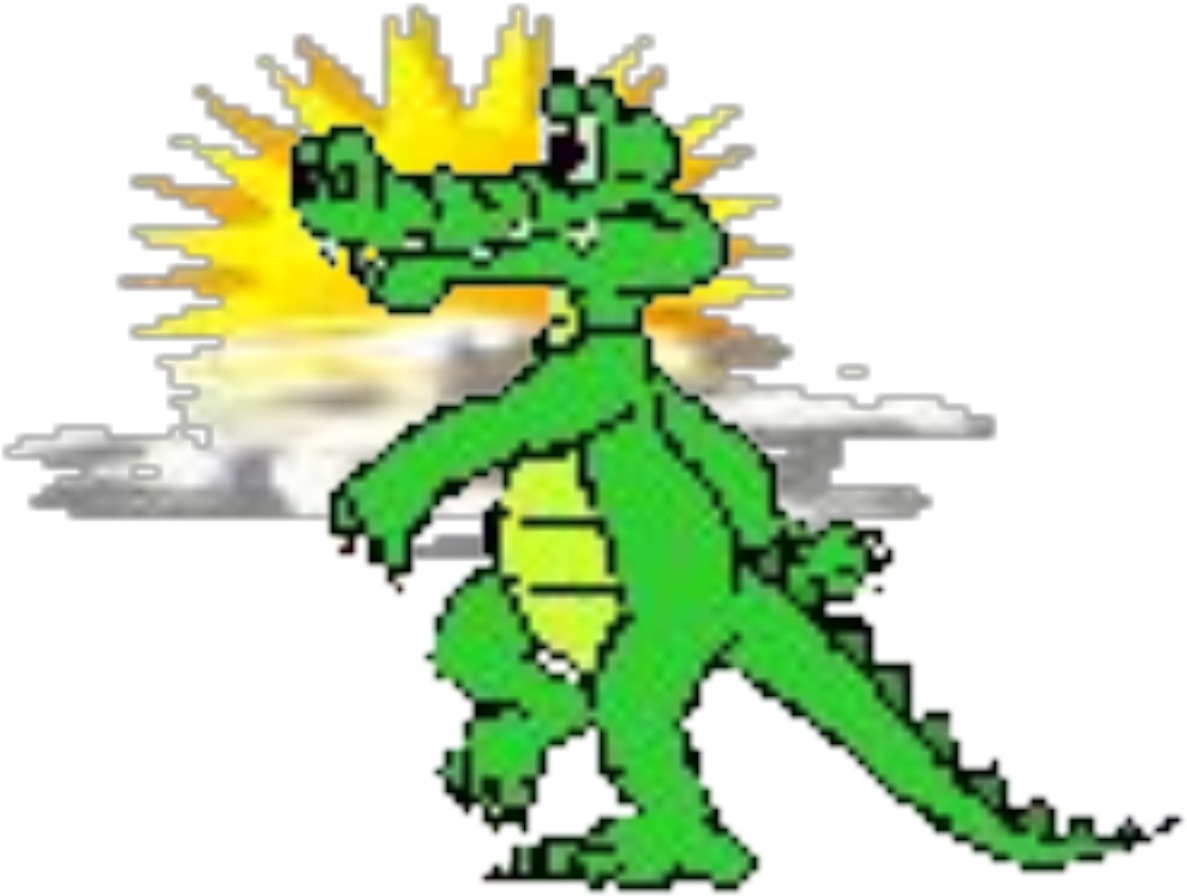

- 1 вариант
- 3+9
- 4+8
- 5+7
- 6+6

- 2 вариант
- 6+6
- 7+5
- 8+4
- 9+3

Задание 1.

12	3	4	5	0
	0	8	7	6

Задание 2.

- 3=2+ ⅃
- 4=2+ N
- 5=2+ ω
- 6=2+ ⅄
- 9=2+ ↿
- 8=2+ ᓄ
- 7=2+ ᔕ

Отгадайте примеры:

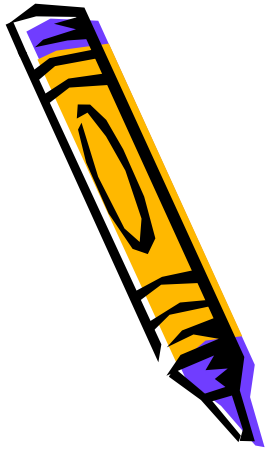

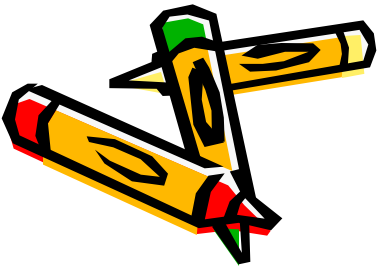

□ + □ = 12

5+7=12

7+5=12

3+9=12

9+3=12

4+8=12

8+4=12

6+6=12

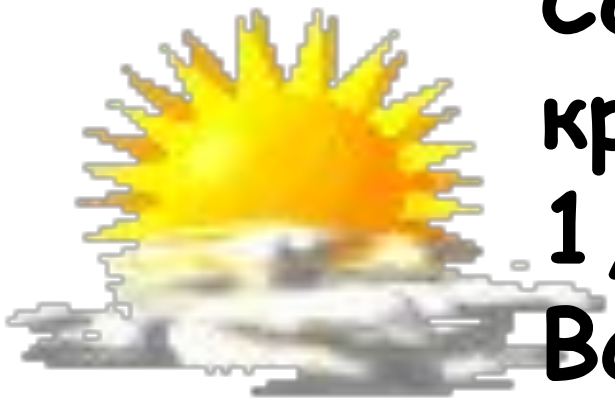

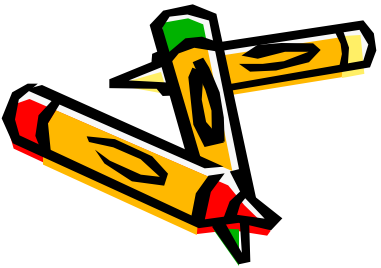

Солнце глянуло в кроватку...
1, 2, 3, 4, 5.
Все мы делаем зарядку,
Надо нам присесть и встать.
Руки вытянуть пошире,
1, 2, 3, 4, 5.
Наклониться – 3, 4,
И на месте поскакать.
На носок, потом на пятку.
Все мы делаем зарядку.

Работа по учебнику

Итог