Практическое применение подобия треугольников

pptcloud.r

План урока.

- Применение подобия треугольников при доказательстве теорем.
- Задачи на построение.
- Измерительные работы на местности.

Применение подобия треугольников при доказательстве теорем

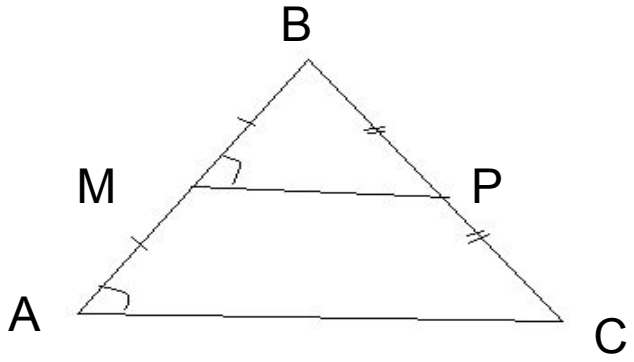

- Теорема о средней линии треугольника.

MP//AC, MP=1/2 AC.

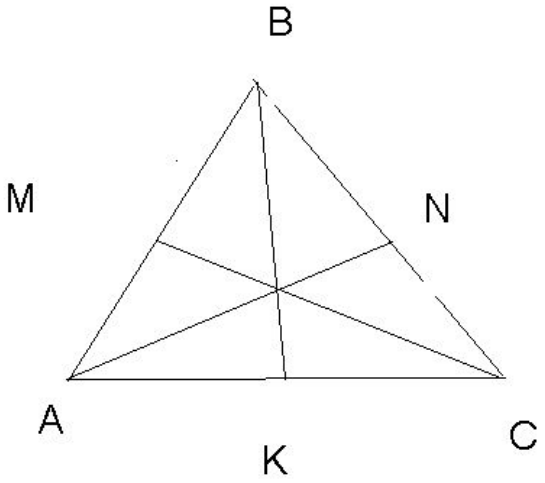

Свойство медиан треугольника.

AO/NO=CO/MO=BO/KO=2/1

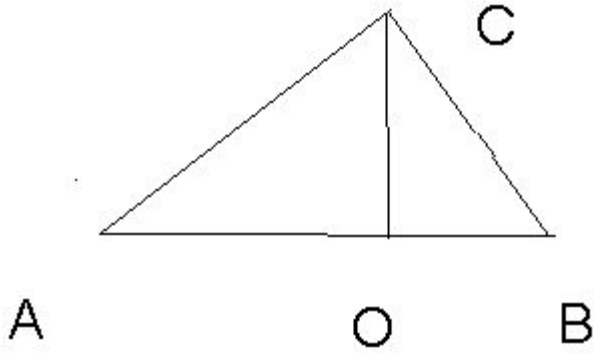

Пропорциональные отрезки в прямоугольном треугольнике.

$$AC = \sqrt{AB * AO}$$

$$BC = \sqrt{AB * BO}$$

$$CO = \sqrt{AO * OB}$$

Задачи на построение.

- Деление отрезка в заданном отношении.

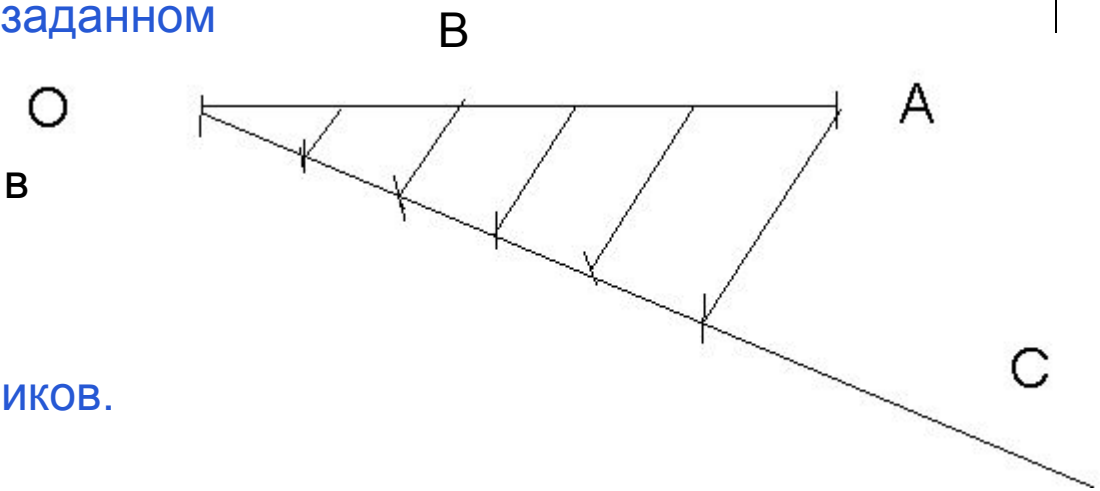

Разделить отрезок в отношении 2/3.

Построение треугольников.

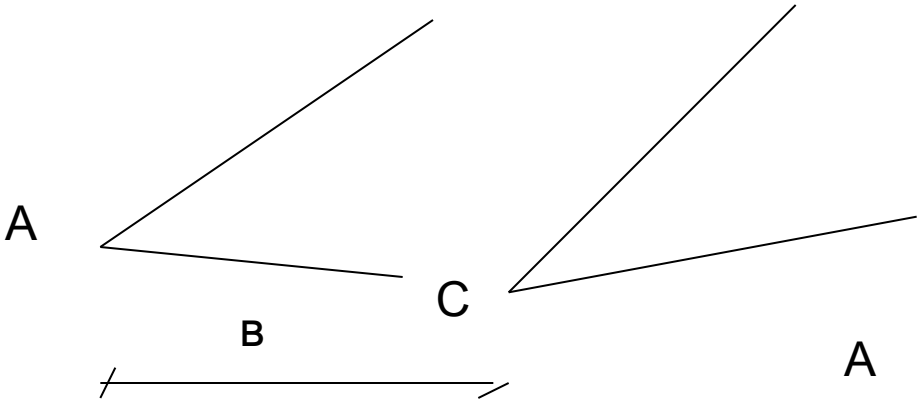

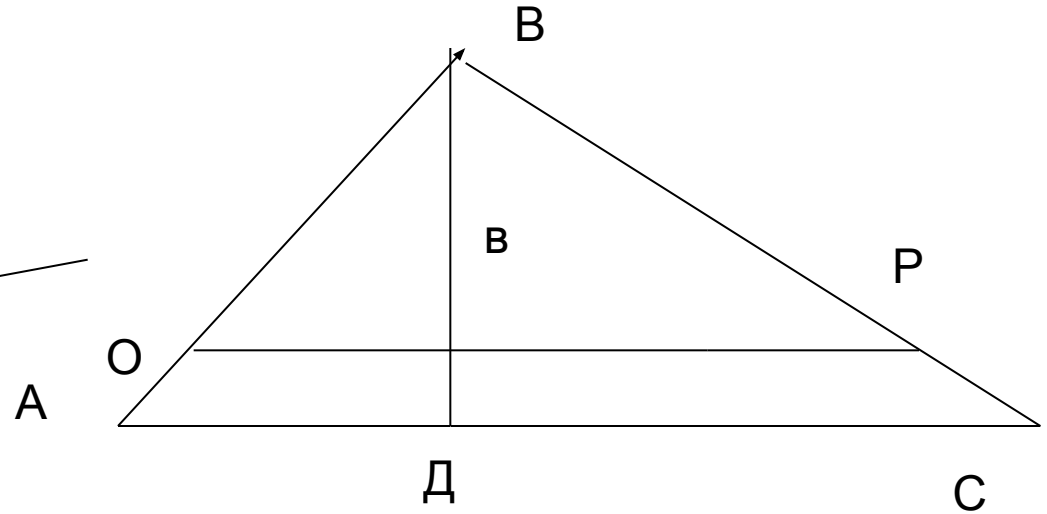

Постройте треугольник ABC по двум углам и высоте проведенной из вершины третьего угла.

Измерительные работы на местности

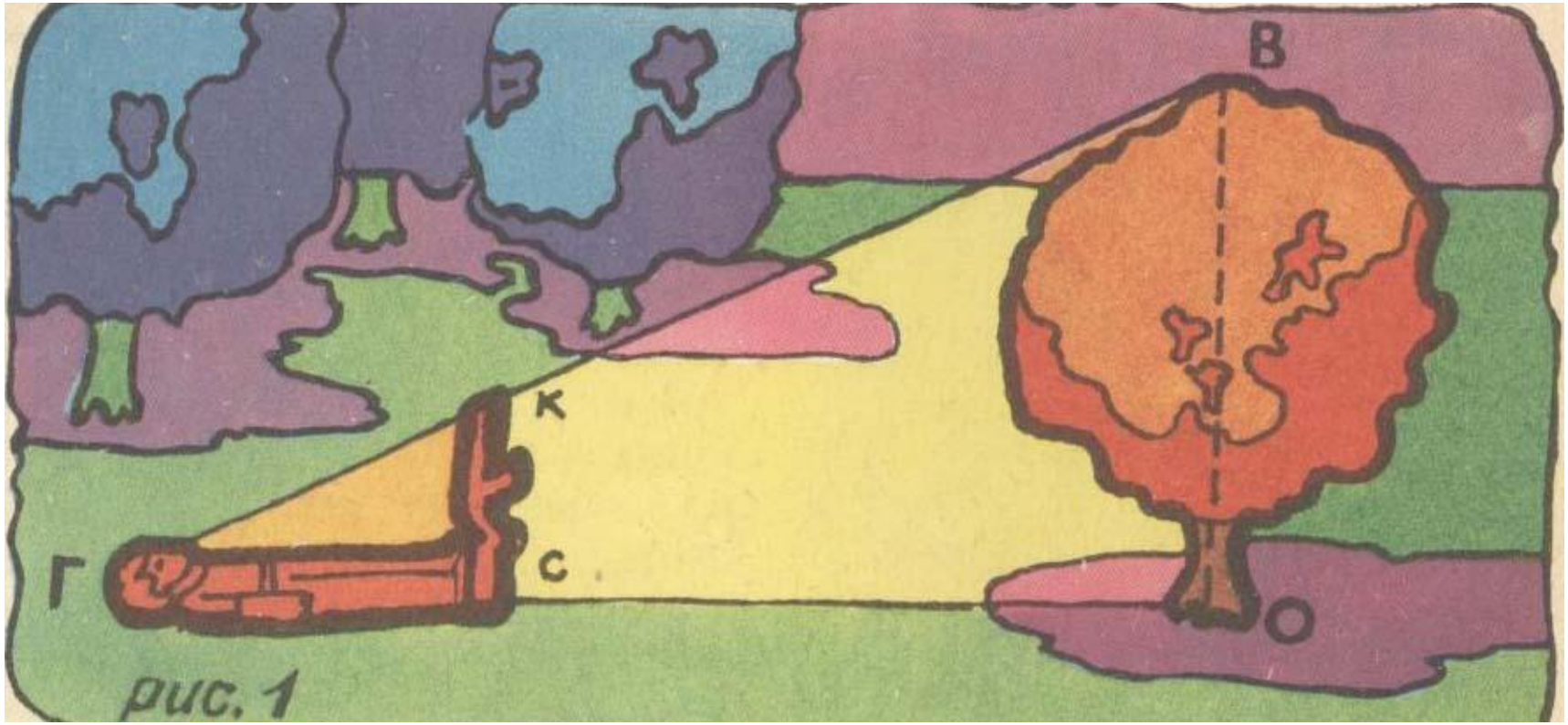

- Определение высоты предмета.

Определение расстояния до недоступной точки.

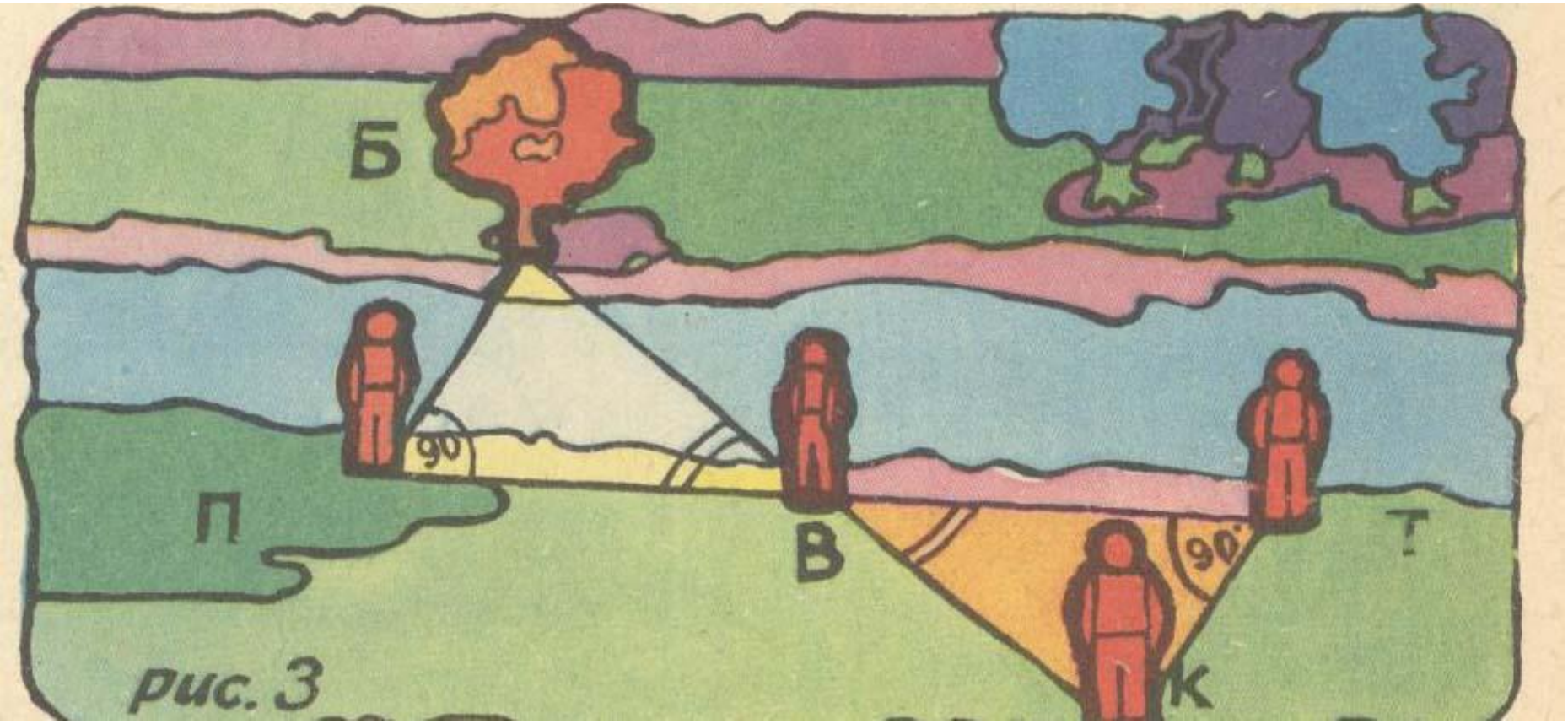

Определение высоты предмета с помощью зеркала.

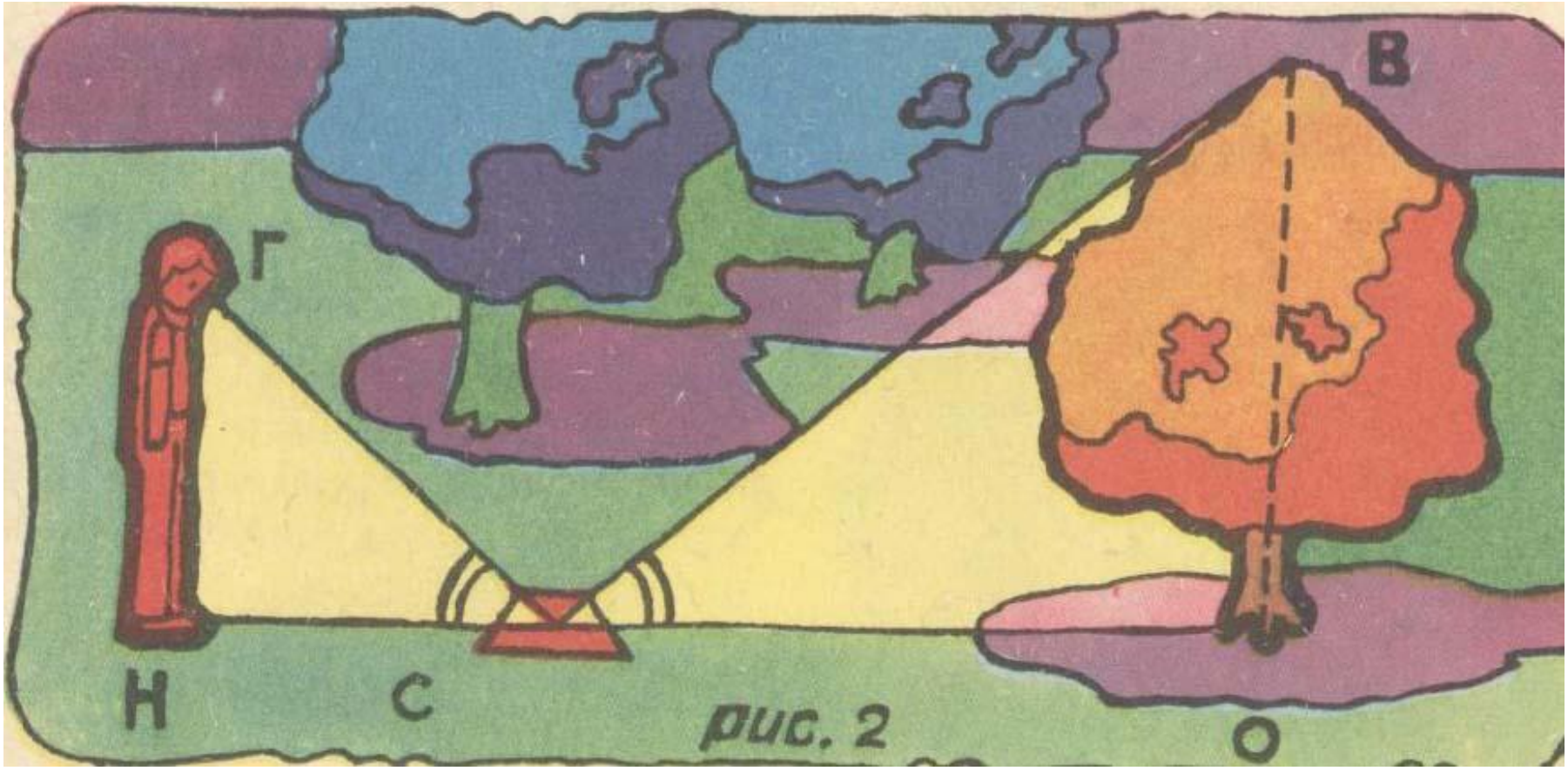

СПАСИБО ЗА ВНИМАНИЕ.