Муниципальное общеобразовательное учреждение
Нурлатская средняя общеобразовательная школа №1
Нурлатского муниципального района Республики Татарстан

# Применение производной для решения задач в формате ЕГЭ

Урок для 11 класса подготовила
учитель математики
Муртазина Римма Хамдямовна

2010-2011 уч. год

- Цель: научить решать  правильно задания ЕГЭ по разделу «Производная», для реализации которой были поставлены следующие задача.

- Задача: показать возможности графика производной функции (нахождение наибольшего и наименьшего значения функции, экстремума функции, углового коэффициента, значение производной функции в точке касания и тангенс угла наклона).

# Теоретическая часть

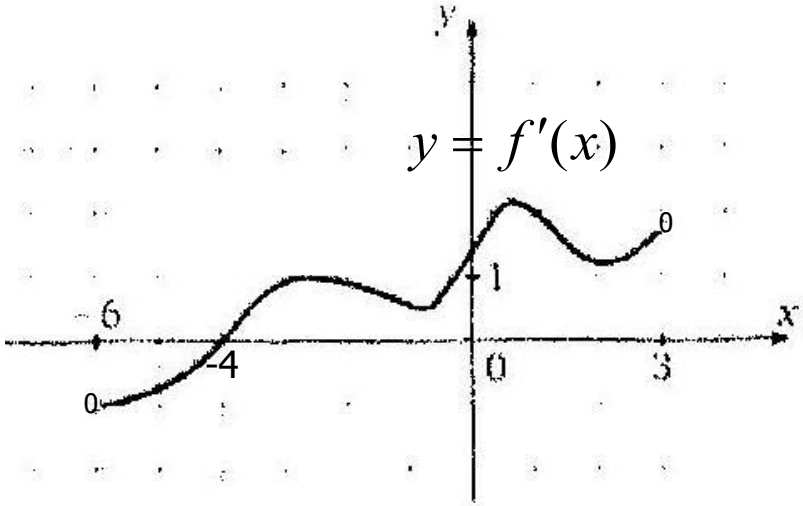

- На рисунке изображен график производной. В какой точке отрезка [-5;0] функция достигает своего наименьшего значения?

Ответ: -4

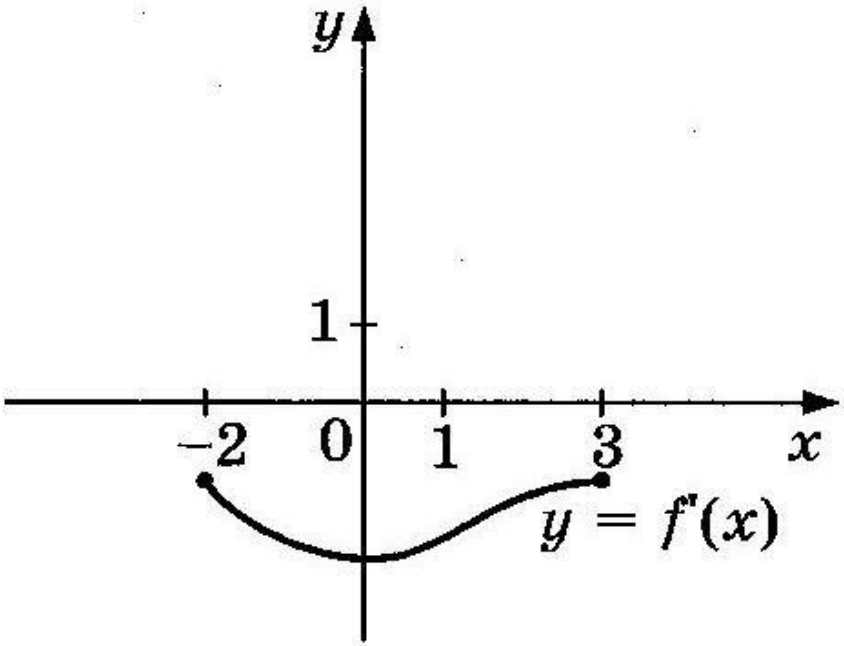

Функция y=f(x) определена на отрезке [-2;3]. На рисунке изображен график производной функции $y = f'(x)$.В какой точке отрезка функция принимает наименьшее значение?

Ответ: 3

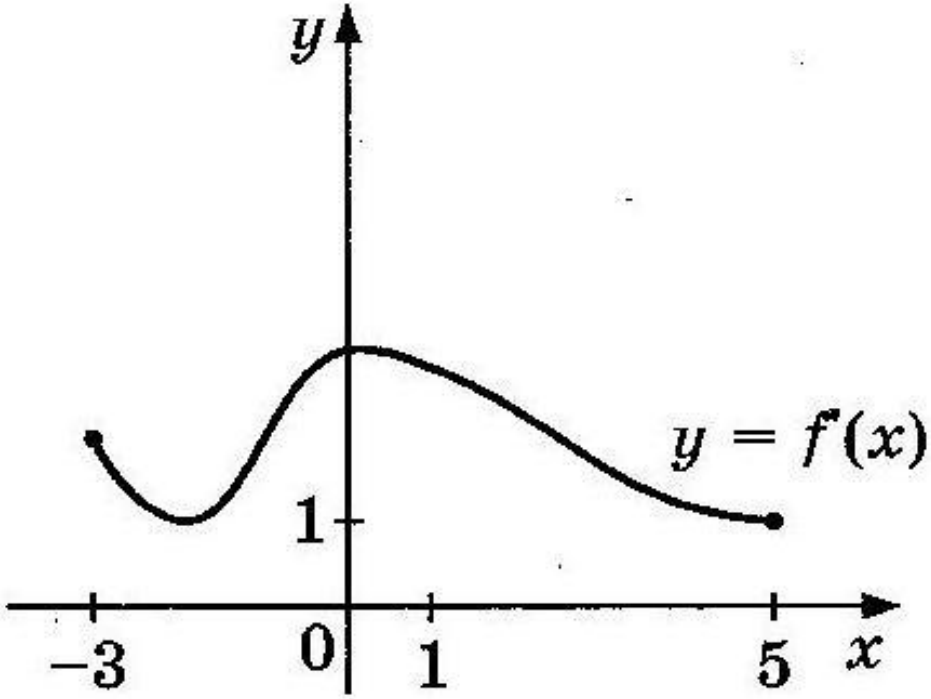

Функция y=f(x) определена на отрезке [-3;5]. На рисунке изображен график производной функции $y = f'(x)$ .В какой точке отрезка функция принимает наибольшее значение?

Ответ: 5

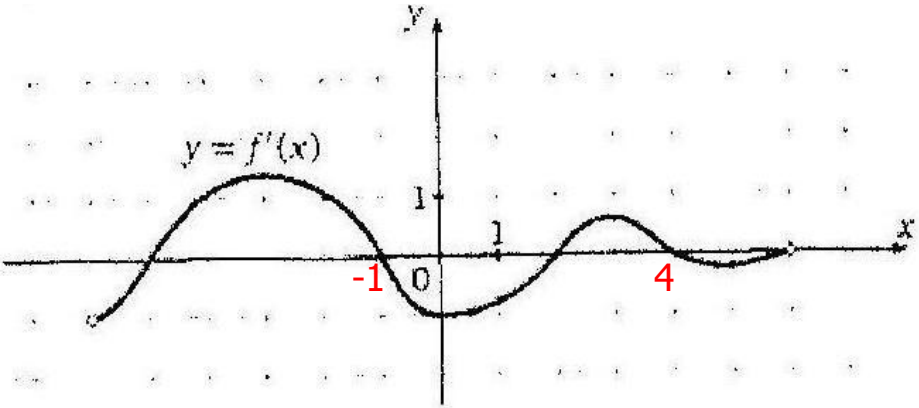

На рисунке изображен график производной. В какой точке отрезка [-1;4] функция достигает своего наибольшего значения?

Ответ: 4

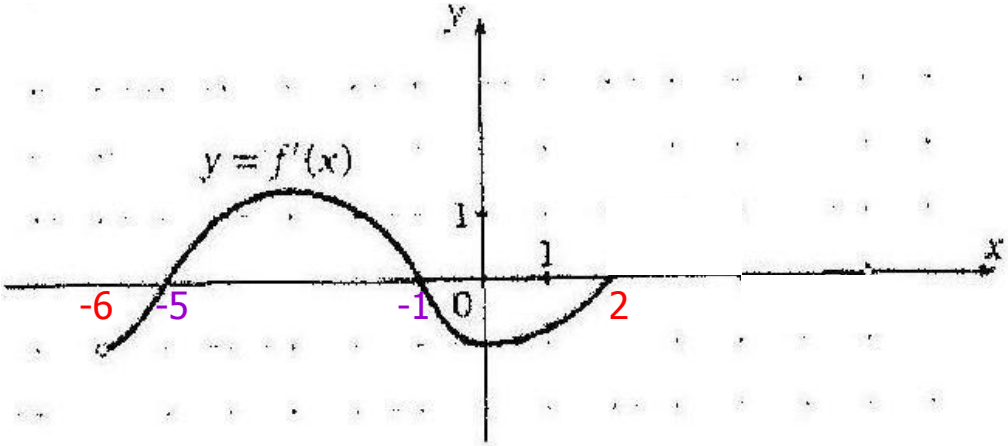

- На рисунке изображен график производной. В какой точке отрезка (-5;2] функция достигает своего наименьшего значения?

Ответ: 2

# Практическая часть (самостоятельно)

Задания из приложения 1

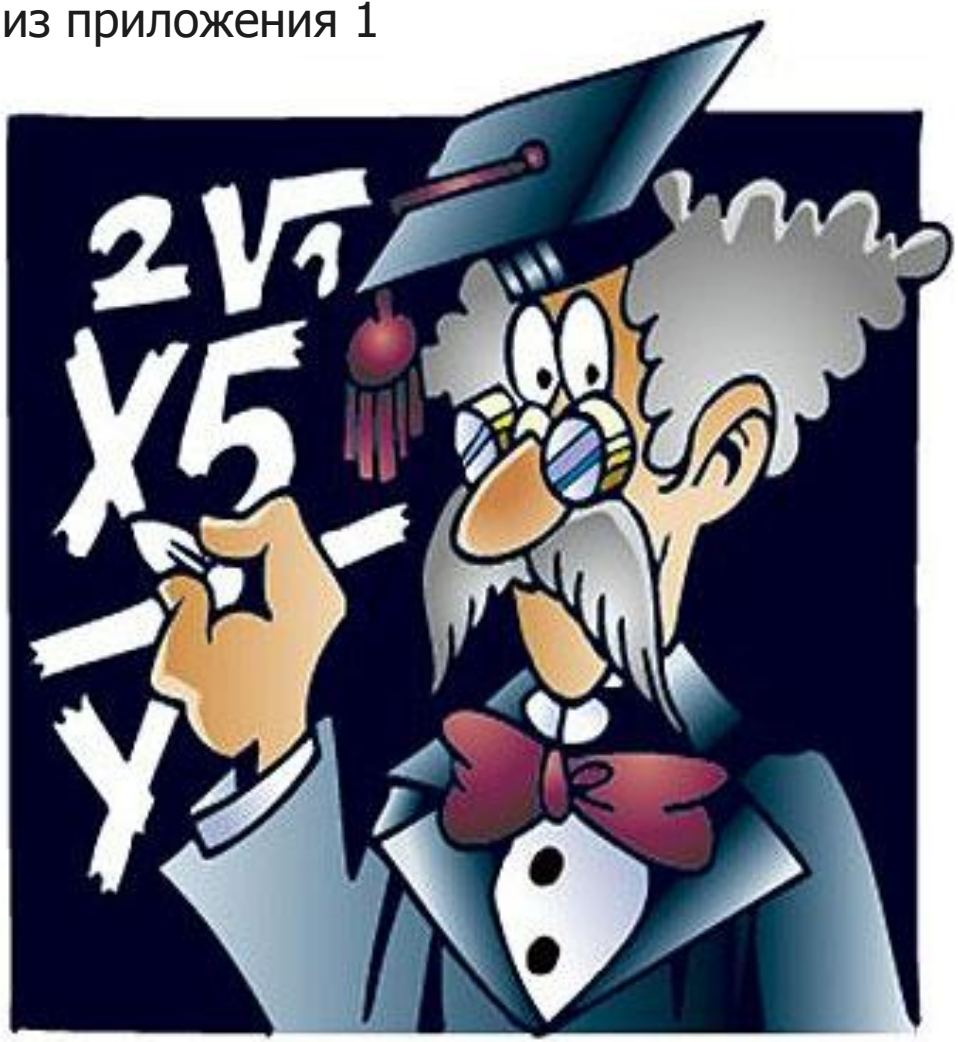

## Приложение 1

- 1.

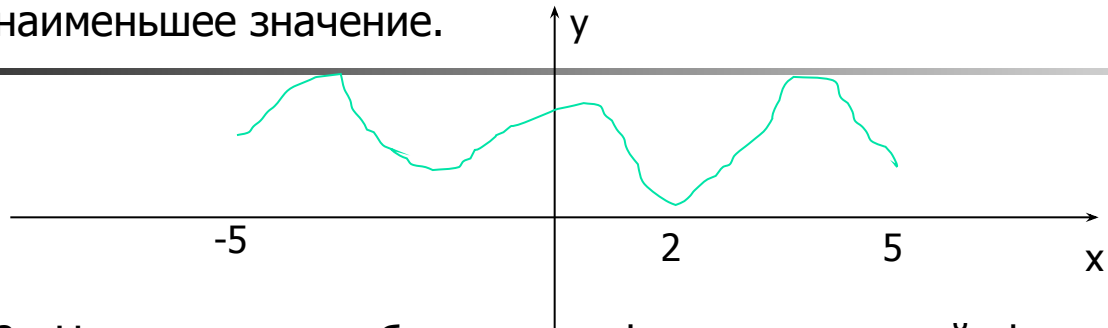

На рисунке изображен график производной функции y=f'(x), которая задана на промежутке [-5;5]. Укажите точку, в которой функция достигает наименьшее значение.

- 2.

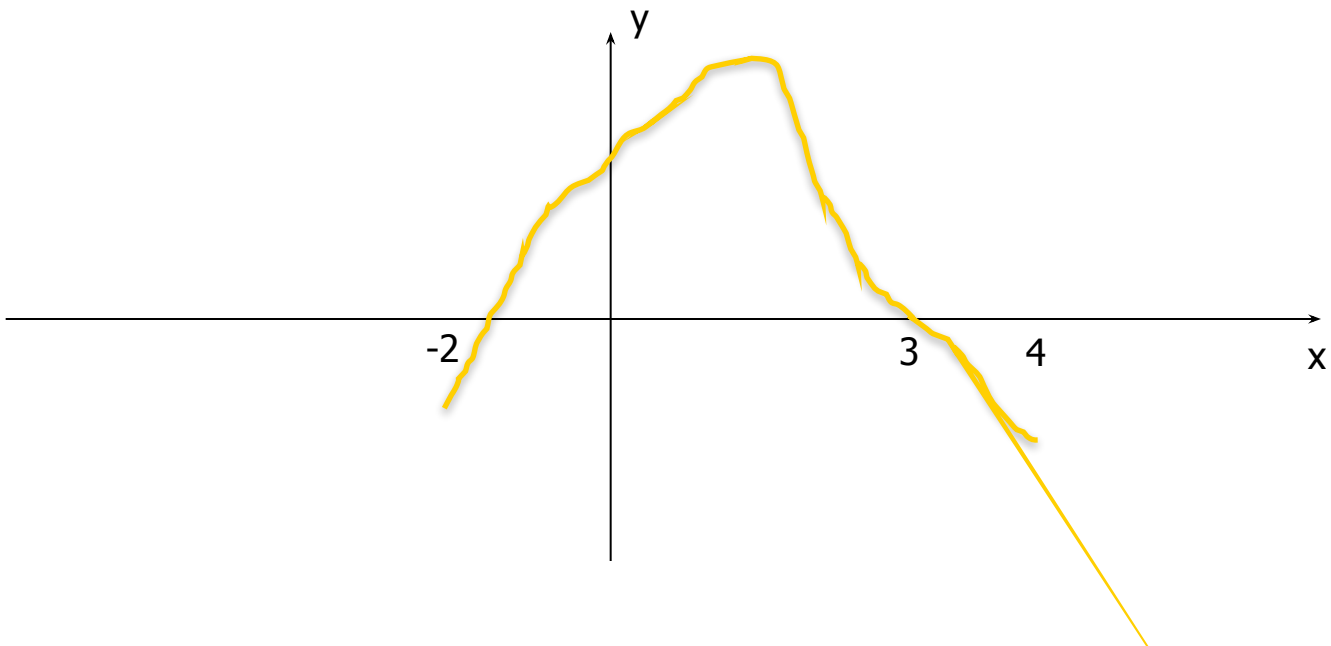

На рисунке изображен график производной функции y=f'(x), которая задана на промежутке (-2; 4). Укажите точку, в которой функция достигает наибольшее значение.

- 3.

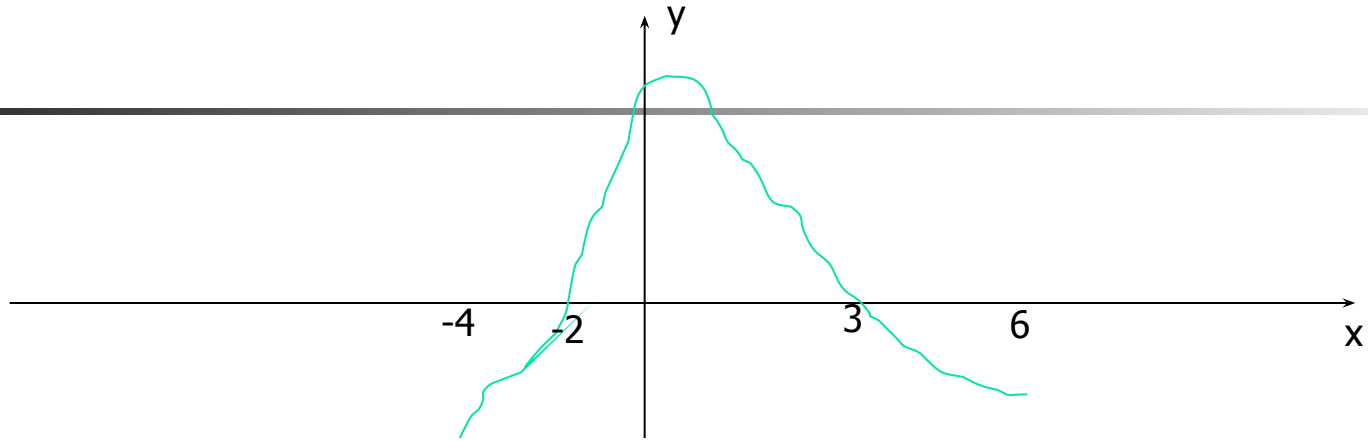

На рисунке изображен график производной функции y=f`(x), которая задана на промежутке (-4; 6). Укажите длину участка возрастания функции.

- 4.

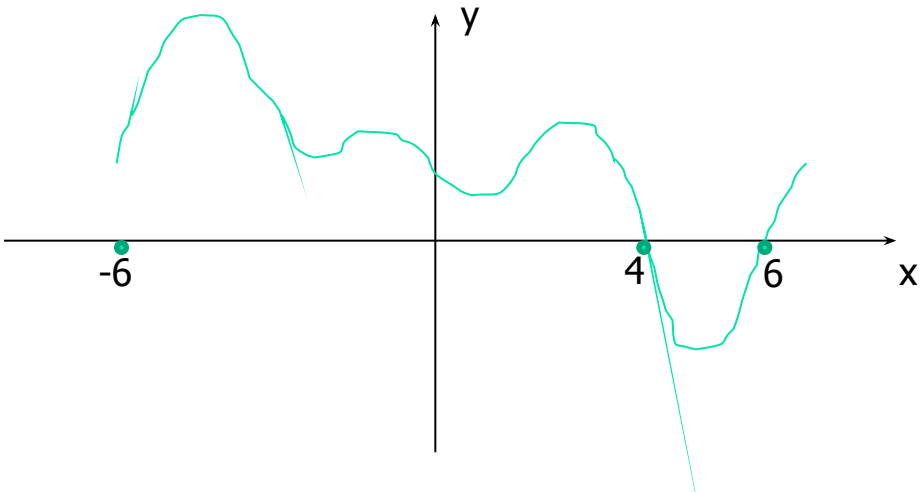

На рисунке изображен график производной функции y=f`(x), которая задана на промежутке [-6; 6]. Укажите точку, в которой функция достигает наименьшее значение.

# Теоретическая часть

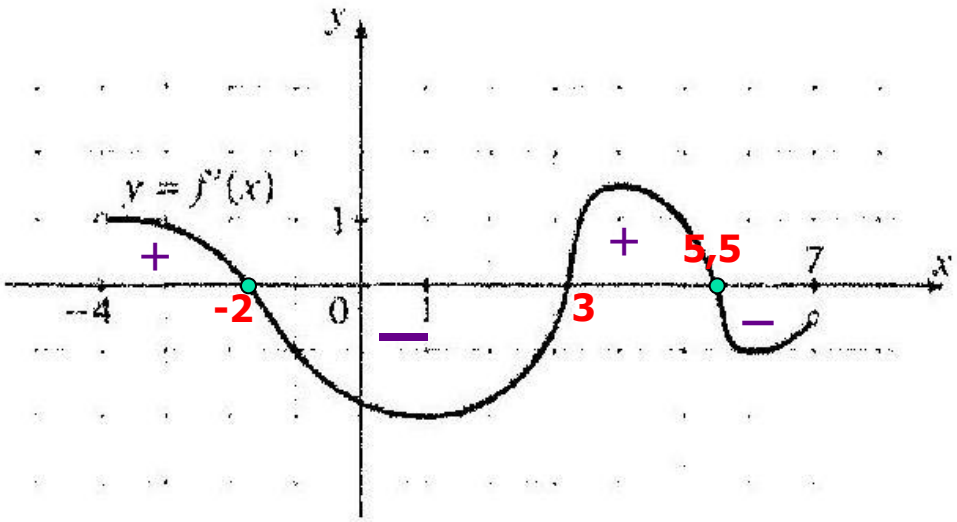

Функция определена на отрезке [-4;7]. На рисунке изображен график её производной y= $f'(x)$. Найдите число точек максимума этой функции на интервале (-3,5;6)

Ответ: 2

На данном рисунке найдите точку минимума

Ответ: 3

# Практическая часть(самостоятельно)

задания из приложения 2

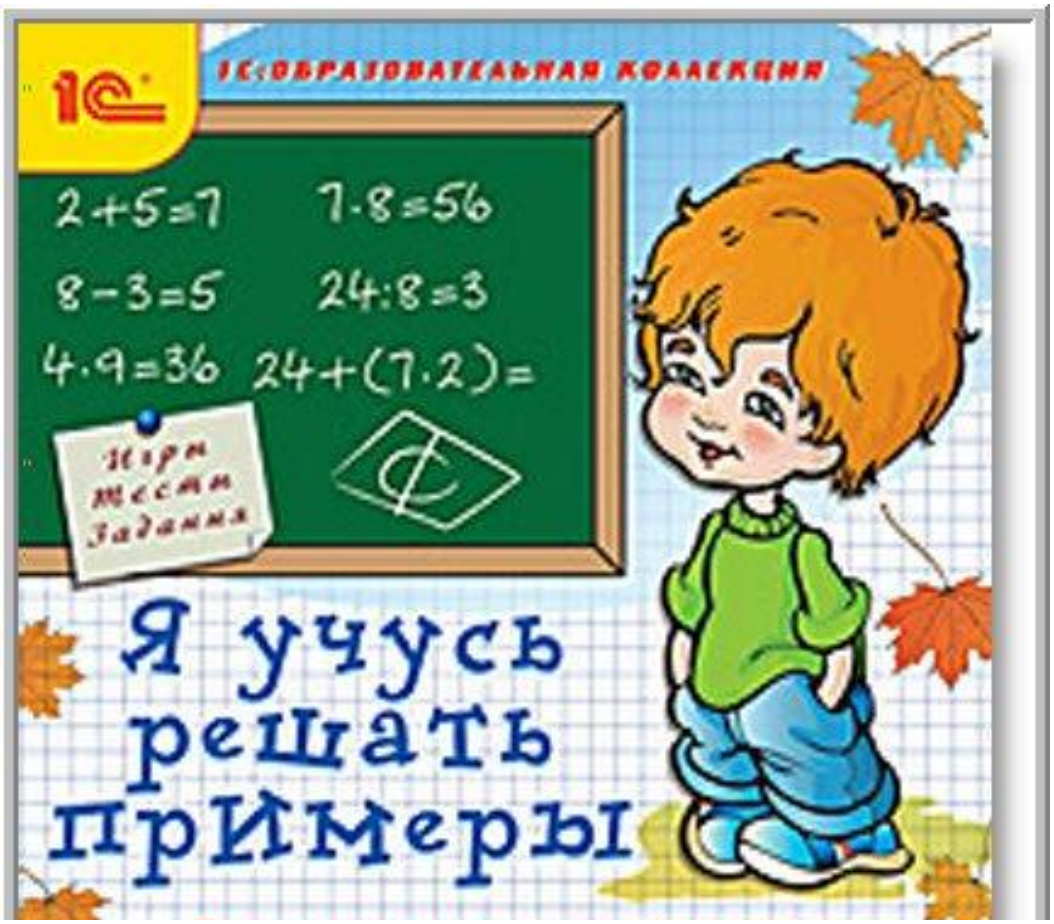

1. Определите количество точек экстремума функции.

А)

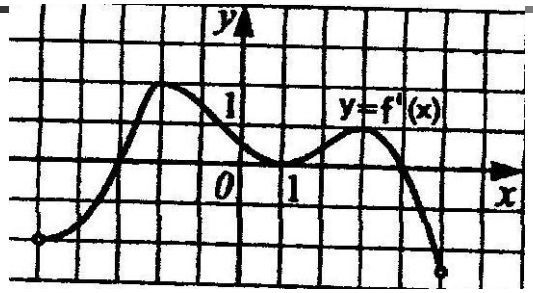


В)

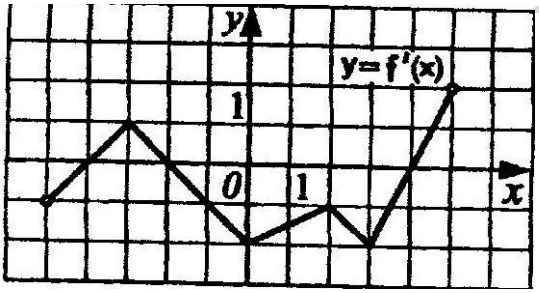


Б)

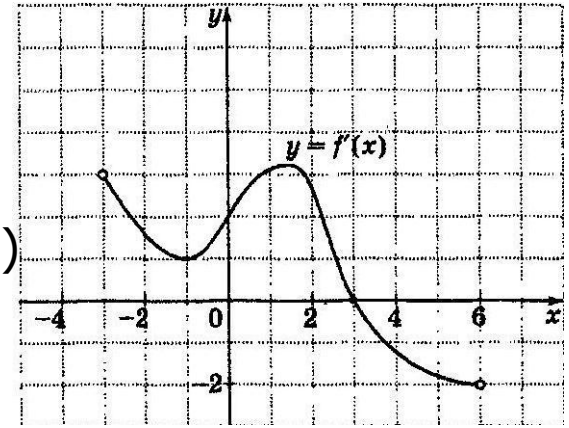


Г)

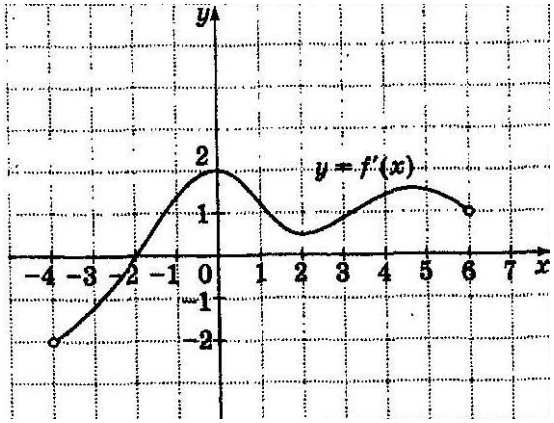


2. На данных чертежах укажите точки максимума.

# Теоретическая часть

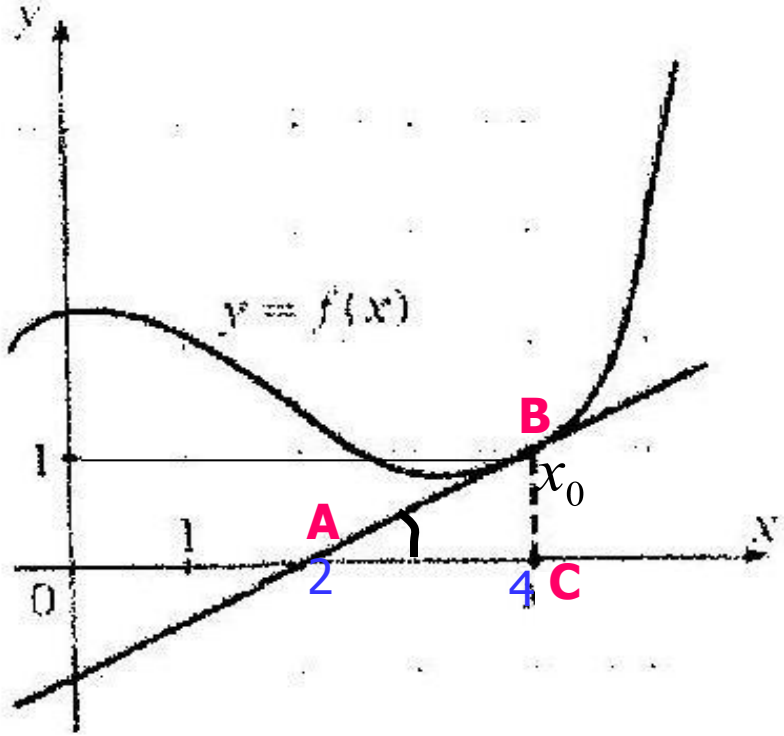

На рисунке изображен график функции и касательная к нему в точке с абсциссой $x_0$ Найдите значение производной $f'(x)$ в точке $x_0$

$$f'(x^0)=\frac{BC}{AC}=\frac{1}{2}$$

Ответ: 0,5

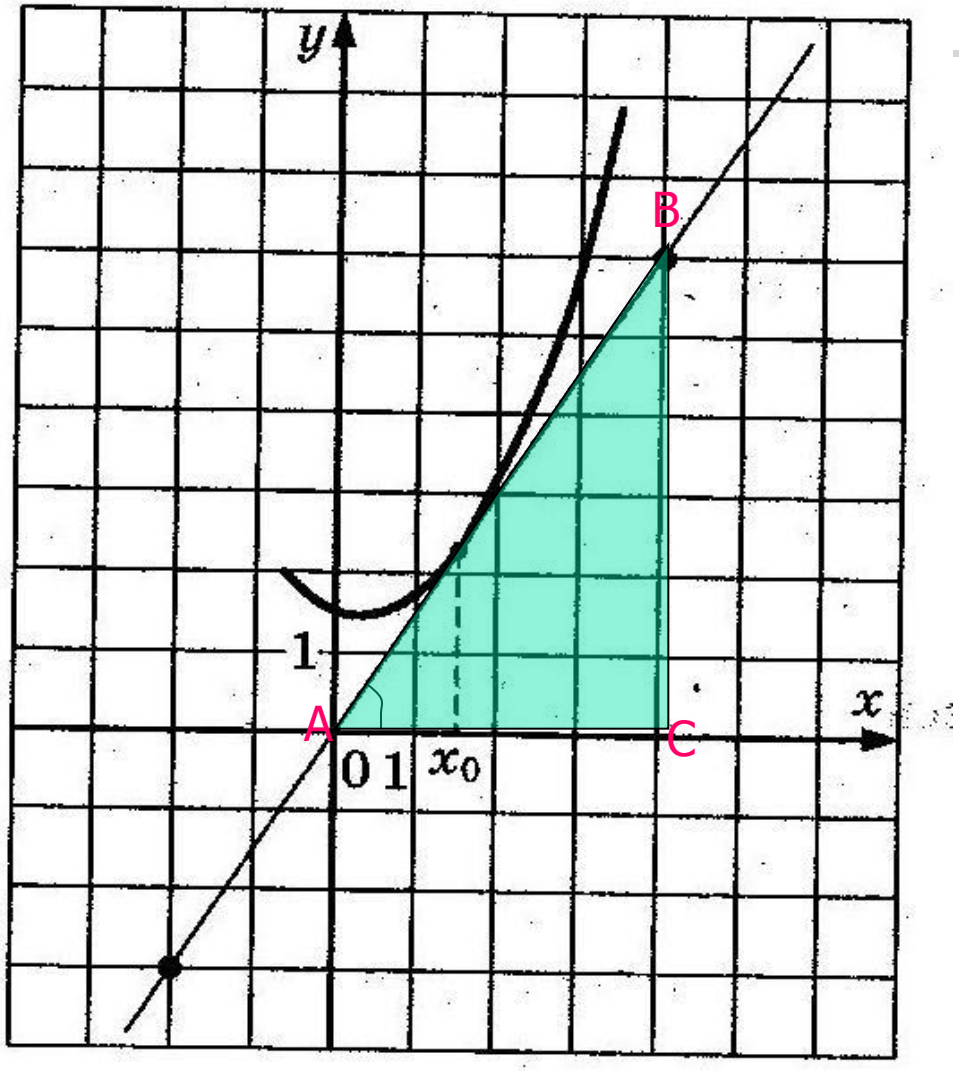

На рисунке изображен график функции и касательная к нему в точке с абсциссой $x_0$. Найдите значение производной $f'(x)$ в точке $x_0$

Ответ: 1,5

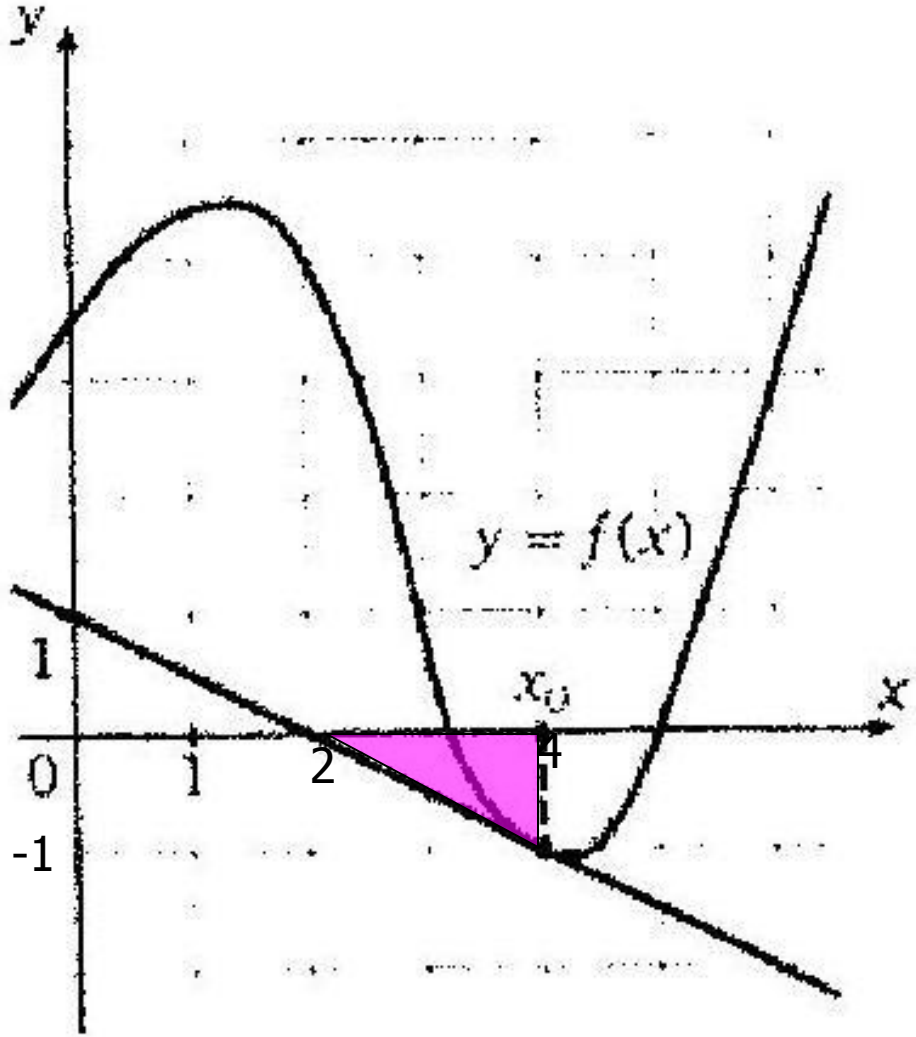

На рисунке изображен график функции y=f(x) и касательная к нему в точке с абсциссой $x_0$. Найдите значение производной $f'(x)$ в точке $x_0$

Ответ: -0,5

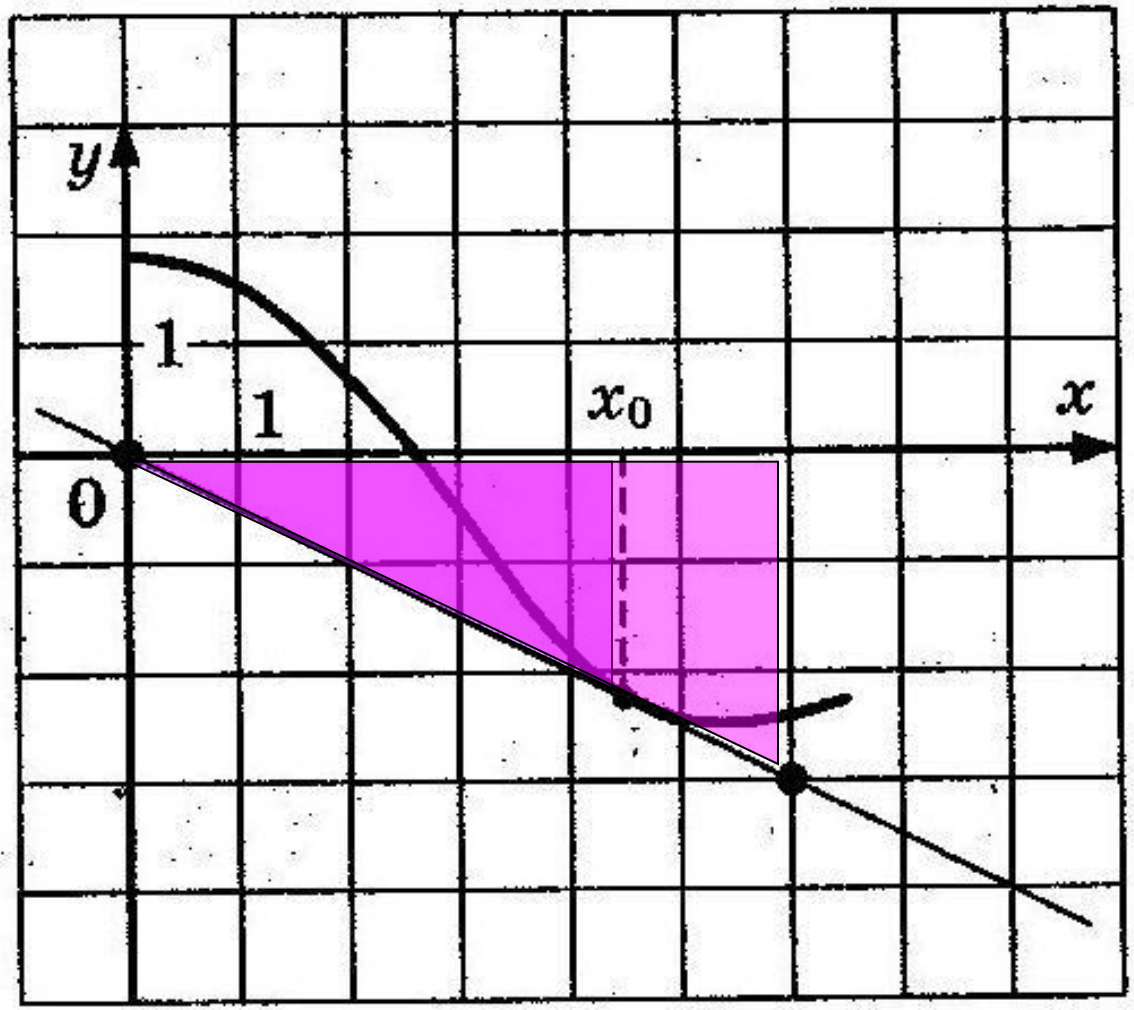

На рисунке изображен график функции и касательная к нему в точке с абсциссой $x_0$. Найдите значение производной $f'(x)$ в точке $x_0$

Ответ:-0,5

# Решаем самостоятельно

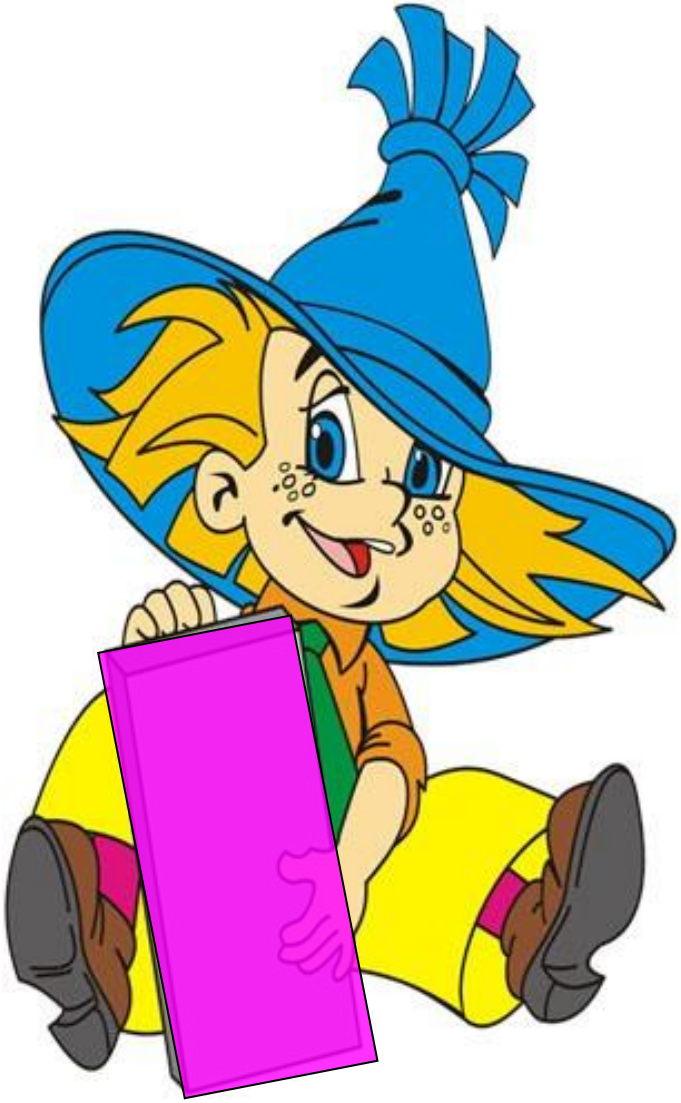

Задания из приложения 3

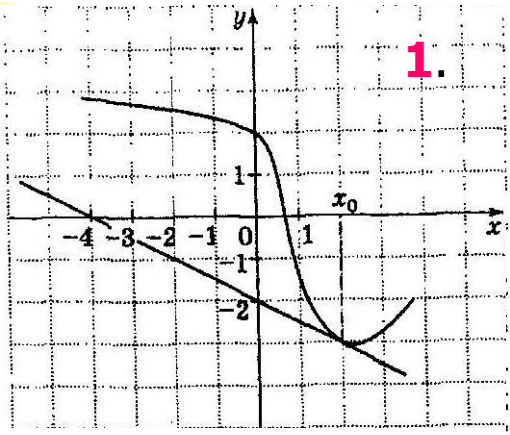

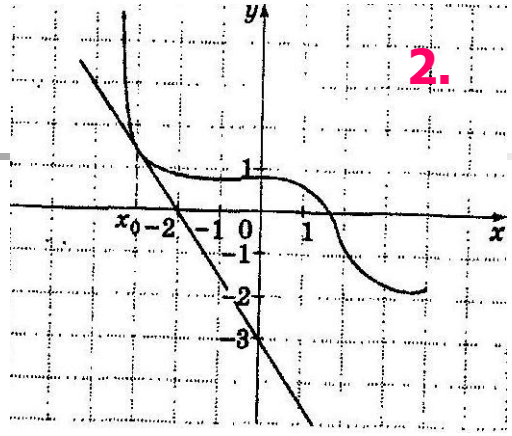

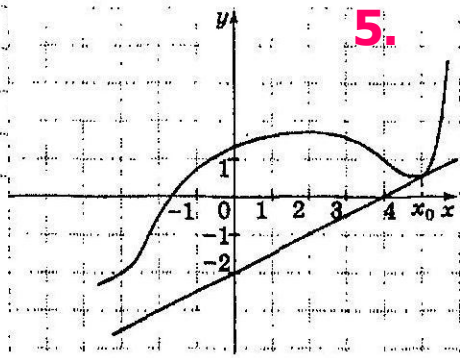

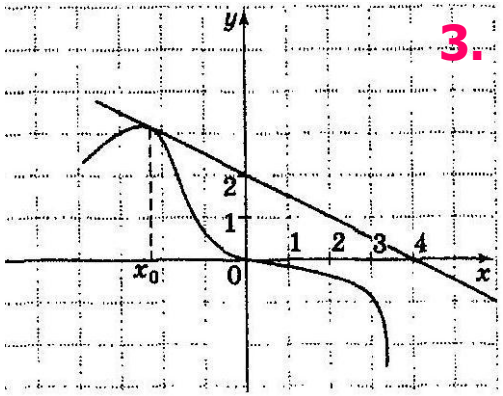

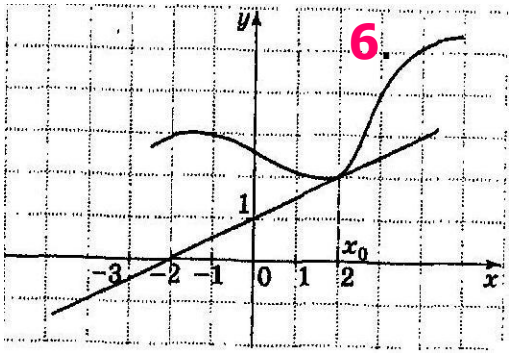

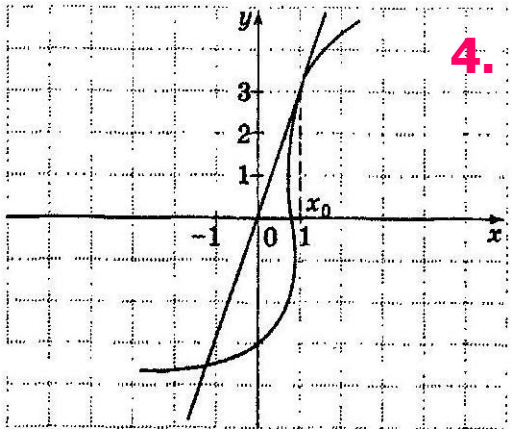

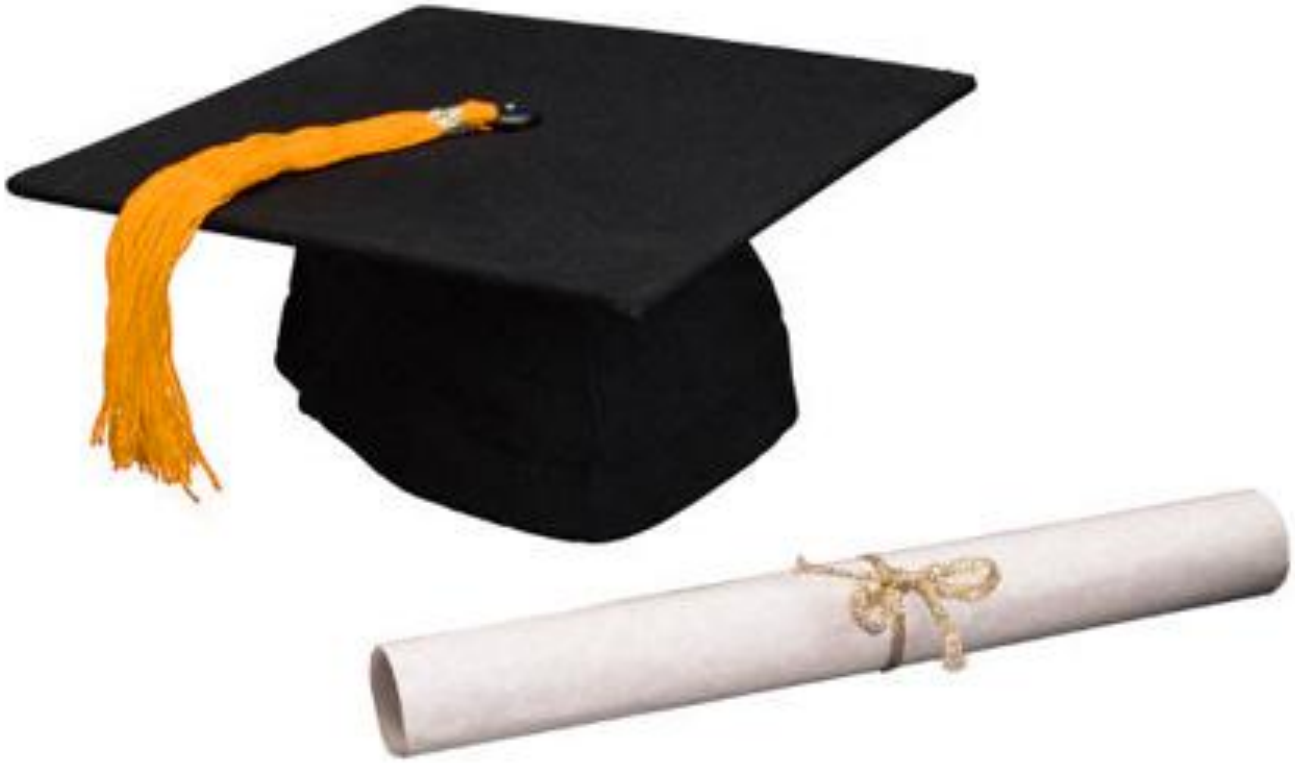

Найти значение производной функции в точке $x_0$