Производная степенной функции

УРОК алгебры и начала анализа в 11 «Б» классе учителя лицея № 179 ПАК НАТАЛЬИ НИКОЛАЕВНЫ

Девиз урока

Кто такой учёный?

Определение.

Тот, кто ночами, забыв про кровать.
Усердно роется в книжной груде.
Чтобы ещё кое-что узнать
Из того, что знают другие люди.

(П. Хейне – американский экономист, доктор философии)

Математики о производной.

« Слова «производная» и «произошло» имеют похожие части слова, да и смысл похож: производная происходит от исходной функции (переложив на отношения человека: исходная функция - *«мама»,* её производная - *«дочь»*).

Производная - часть математической науки, одно из её звеньев. Нет этого звена - прерваны связи между многими понятиями.»

Что называется производной?

Производной функции в данной точке называется предел отношения приращения функции в этой точке к приращению аргумента, когда приращение аргумента стремится к нулю.

$$f'(x) = \lim_{\Delta x \to 0} \frac{f(x_0 + \Delta x) - f(x_0)}{\Delta x}$$

«Алгоритм нахождения производной»

$$\Delta y = f(x_0 + \Delta x) - f(x_0)$$

$$\frac{\Delta y}{\Delta x}$$

$$y' = \lim_{\Delta x \to 0} \frac{\Delta y}{\Delta x}$$

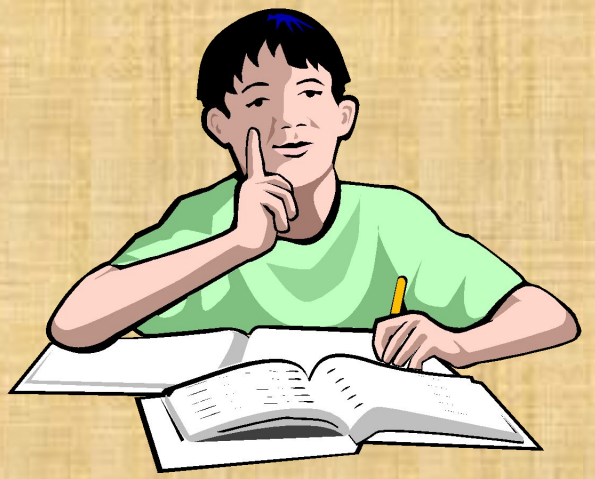

Исследуя функции, можно встретить случаи, когда функция определена, но не дифференцируема. Что это?

Почему так происходит?

Можно ли этому найти объяснения?

Взгляд из детства.

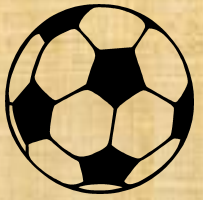

Всем с детства известно такое явление, как движение мяча, падающего на пол и упруго отскакивающего от него.

Это явление можно объяснить с помощью законов физики.

Попробуем переложить всё это на математический язык.

При отскоке от пола (при h=0) направление движения мяча меняется (и функция достигает минимума), однако в эти моменты скорость мяча не равна нулю, касательную к графику h провести нельзя.

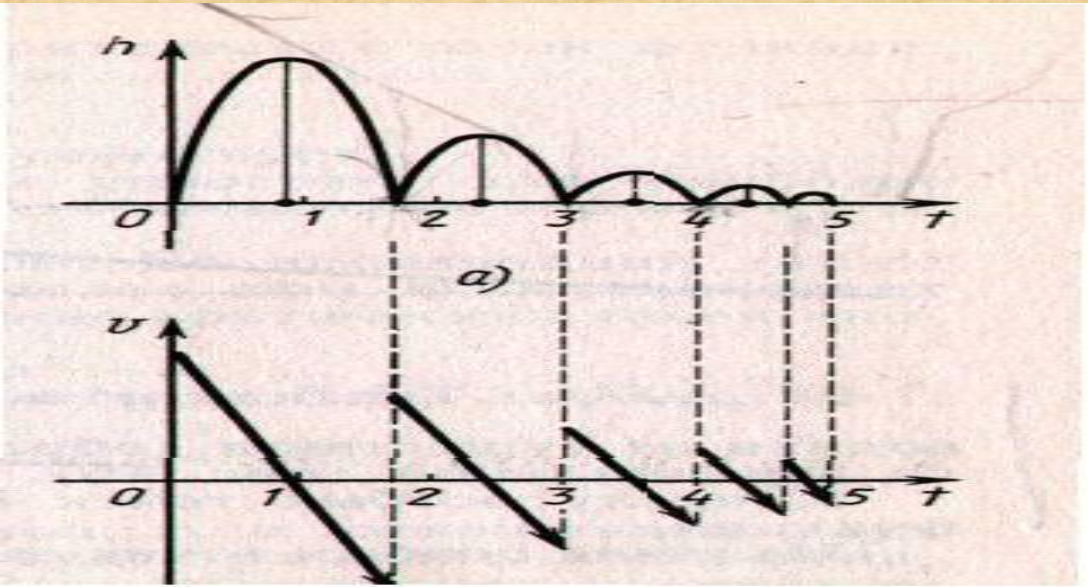

На графике скорости мяча мы видим: в момент отскока скорость мяча однозначно найти нельзя - график скорости в эти моменты имеет разрывы.

(Производная в этих точках не существует).

Примеры функций, имеющих особые точки.

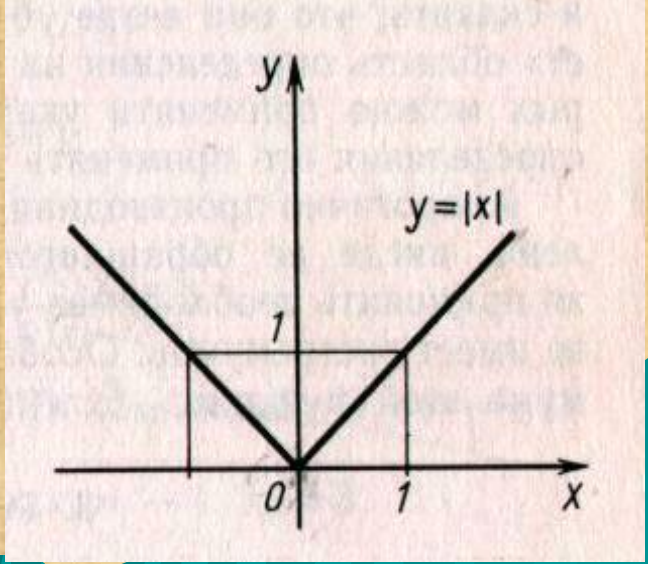

Все функции вида y = |f(x)|, при f(x)=0 имеют особые точки - точки излома.

Частный случай: y = |x|, где x=0 - особая точка.

$$f'(x) = k = tg\alpha$$

- Геометрический смысл производной состоит в том, что значение производной функции $y=f(x)$ в точке x равно угловому коэффициенту касательной к графику функции в точке с абсциссой x_0

Геометрический смысл производной

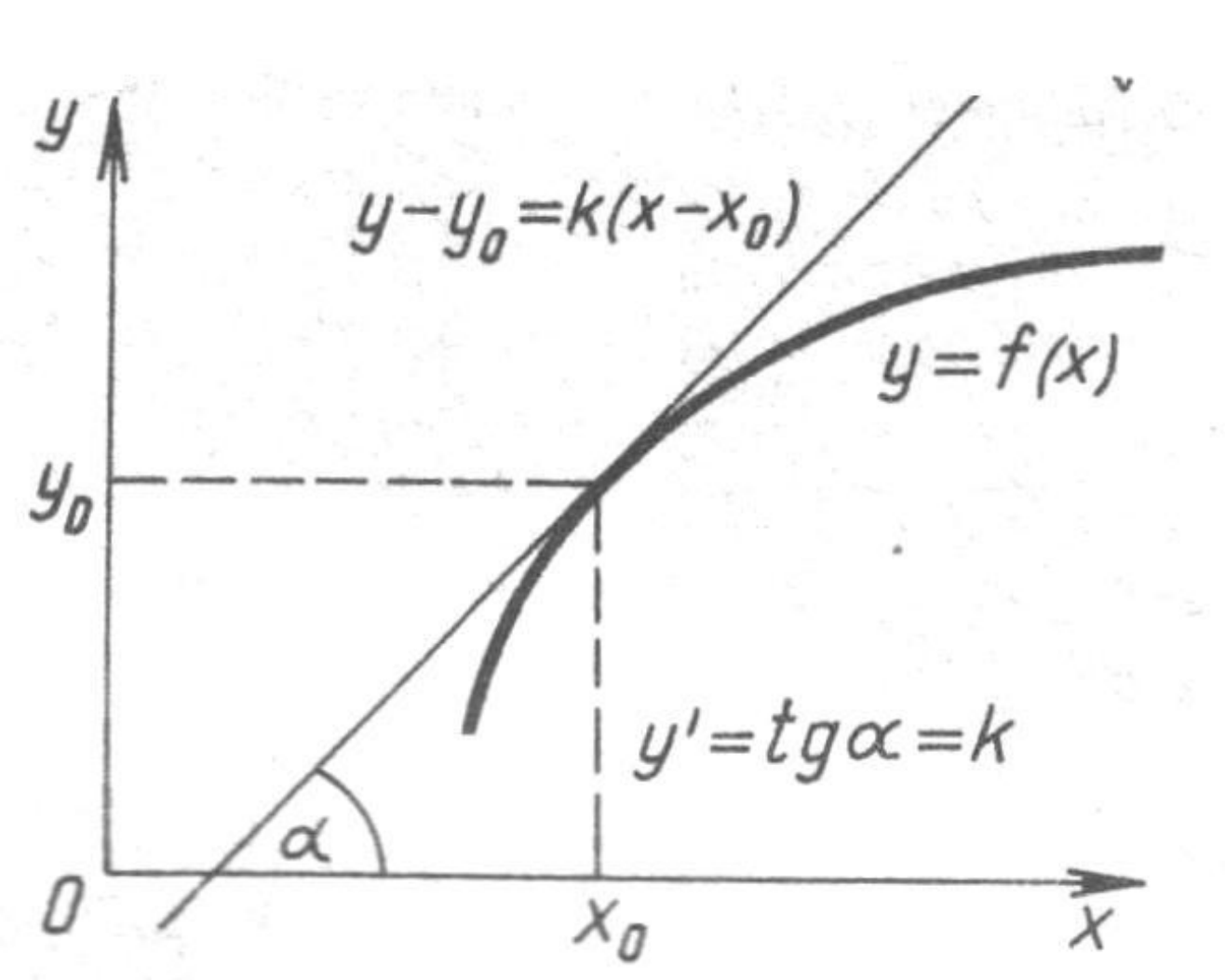

Физический смысл

$$y = f(x)$$

$$f'(x_0)$$ скорость

$$f''(x_0)$$ ускорение

Производная от перемещения по времени является мгновенная скорость.
Производная от скорости по времени является ускорением.

Задача 1

Точка движется прямолинейно по закону $S(t) = 2t^3 - 3t.$
Вычислите скорость движения точки:
а) в момент времени *t;*
б) в момент времени *t=2с.*
<u>Решение.</u>

а) $V(t) = S'(t) = (2t^3 - 3t)' = 6t^2 - 3$

б) $V(2) = 6 * 2^2 - 3 = 21(м/с)$

Задача 2

Найдите скорость и ускорение для точки, движущейся по закону $S(t) = t^2 + 2t + 3$:

а) в момент времени *t;*

б) в момент времени *t=3с.*

<u>Решение.</u>

$$a) V(t) = S'(t) = (t^2 + 2t + 3)' = 2t + 2$$

$$a(t) = V'(t) = S''(t) = 2$$

$$б) V(3) = 2 * 3 + 2 = 8(м/с)$$

$$a(3) = 2(м/с^2)$$

Проблемная задача

- **Две материальные точки движутся прямолинейно по законам**

$$S_1(t) = 2{,}5t^2 - 6t + 1,$$

$$S_2(t) = 0{,}5t^2 + 2t - 3.$$

В какой момент времени скорости их равны, т.е.

$$V_1(t_0) = V_2(t_0), t_0 - ?$$

Решение проблемной задачи

$$V_1(t) = (2{,}5t^2 - 6t + 1)' = 5t - 6$$

$$V_1(t_0) = 5t_0 - 6$$

$$V_2(t) = (0{,}5t^2 + 2t - 3)' = t + 2$$

$$V_2(t_0) = t_0 + 2$$

$$5t_0 - 6 = t_0 + 2$$

$$t_0 = 2$$

Упражнение для глаз

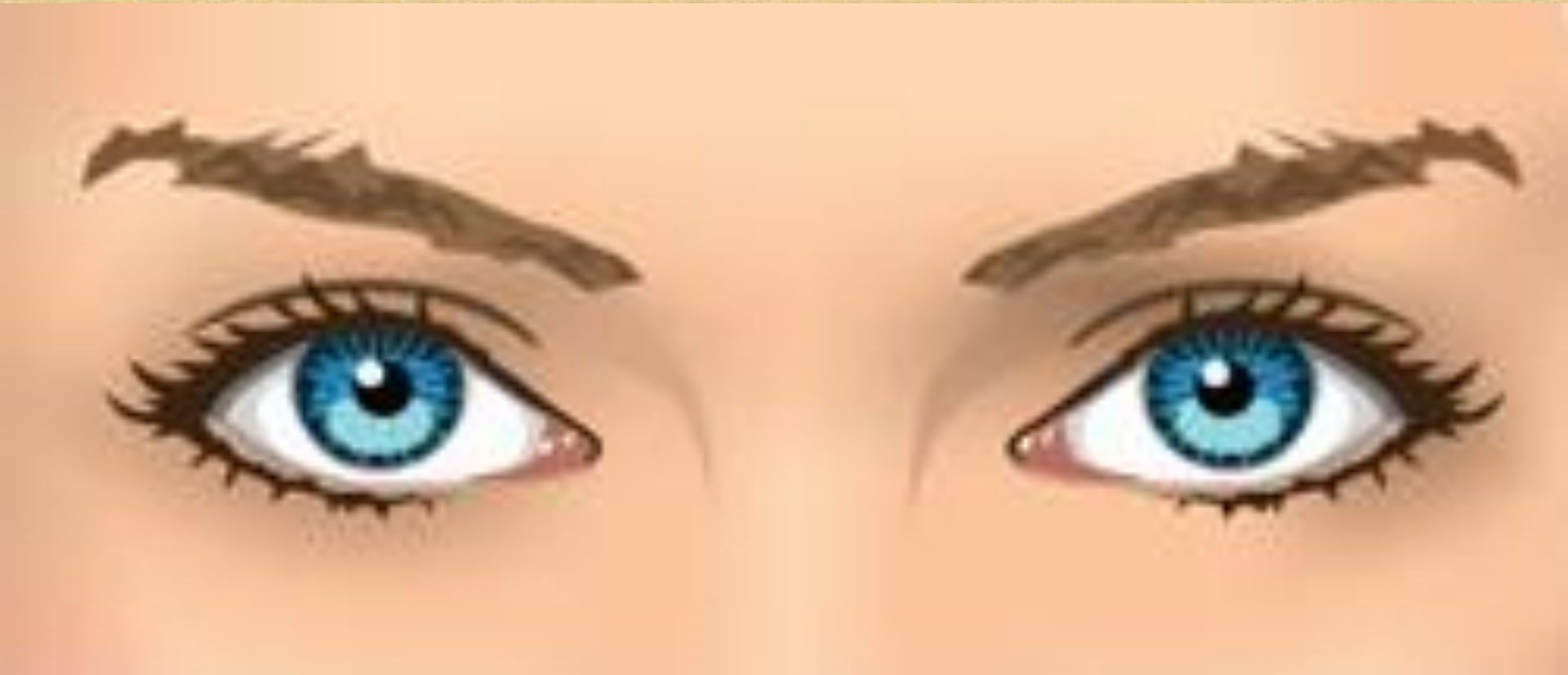

Отдых для глаз

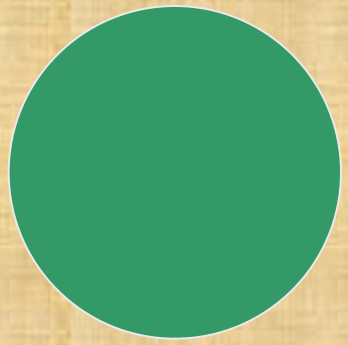

Не отрывая глаз, смотрите на двигающийся круг

Разбор некоторых задач самостоятельной работы

$m(l) = 3l^2 + 5l$ (г), $l_{AB} = 20$ см,

$\rho_{сер} = ?$

Решение:

Т.к. $\rho(l) = m'(l)$, то $\rho(l) = 6l + 5$.

$l = 10$ см, $\rho(10) = 60 + 5 = 65$(г/см^3)

Ответ: 65 г/см^3.

Разбор некоторых задач самостоятельной работы

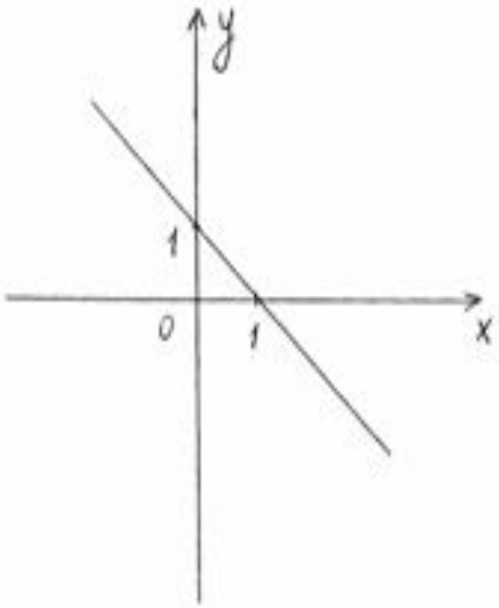

A7 **Какая из указанных ниже функций имеет производную, график которой изображен на рисунке?**

1) $f(x) = 1 - x^2$
2) $f(x) = x - x^2$
3) $f(x) = 1 - \frac{x^2}{2}$
4) $f(x) = x - \frac{x^2}{2}$