Урок математики «Прямоугольник»

Выполнила:
Рябухина Татьяна Михайловна
учитель начальных классов
МБОУ СОШ № 156
Красноглинского района
г.о. Самара

Повторение

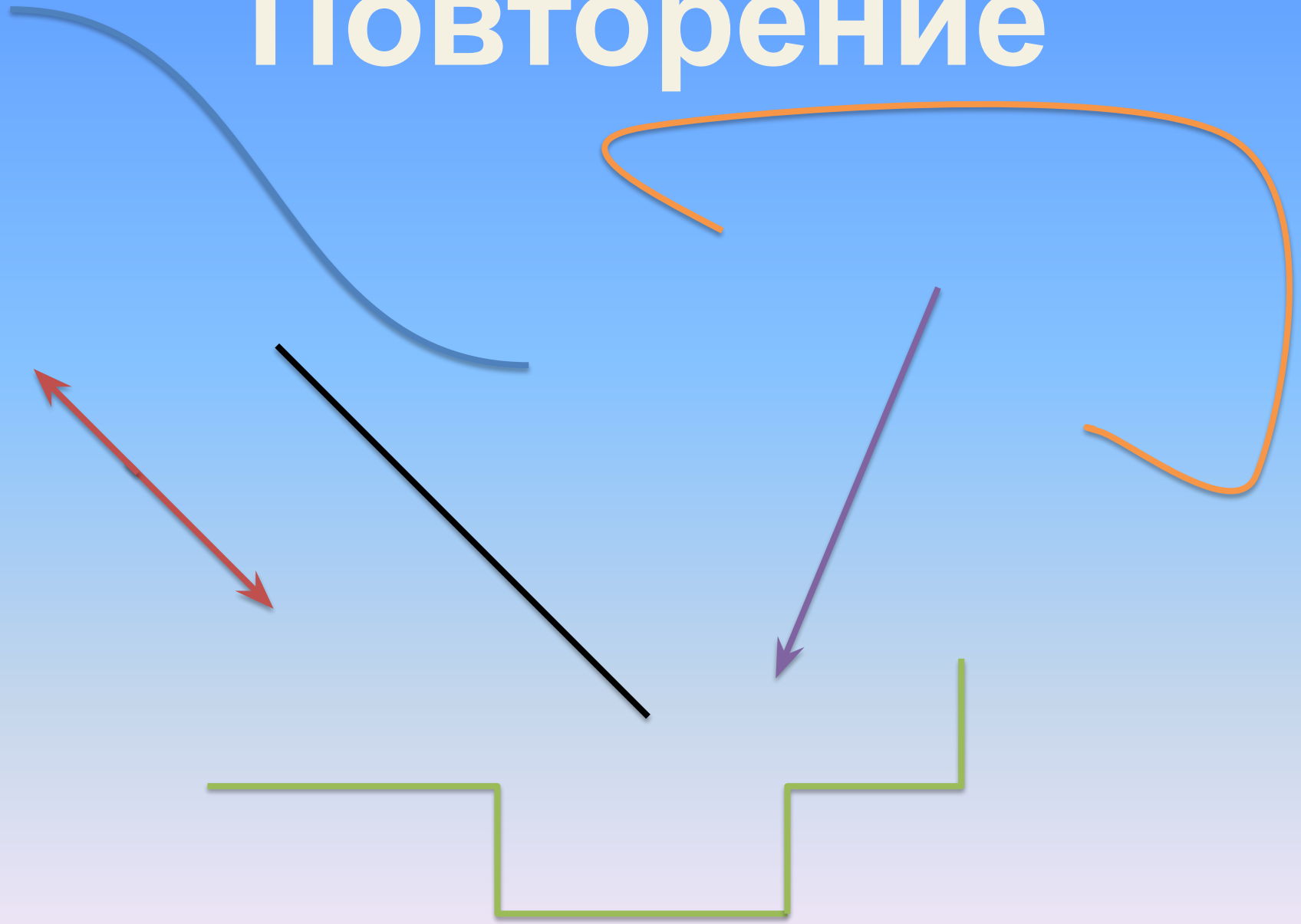

Проверь себя

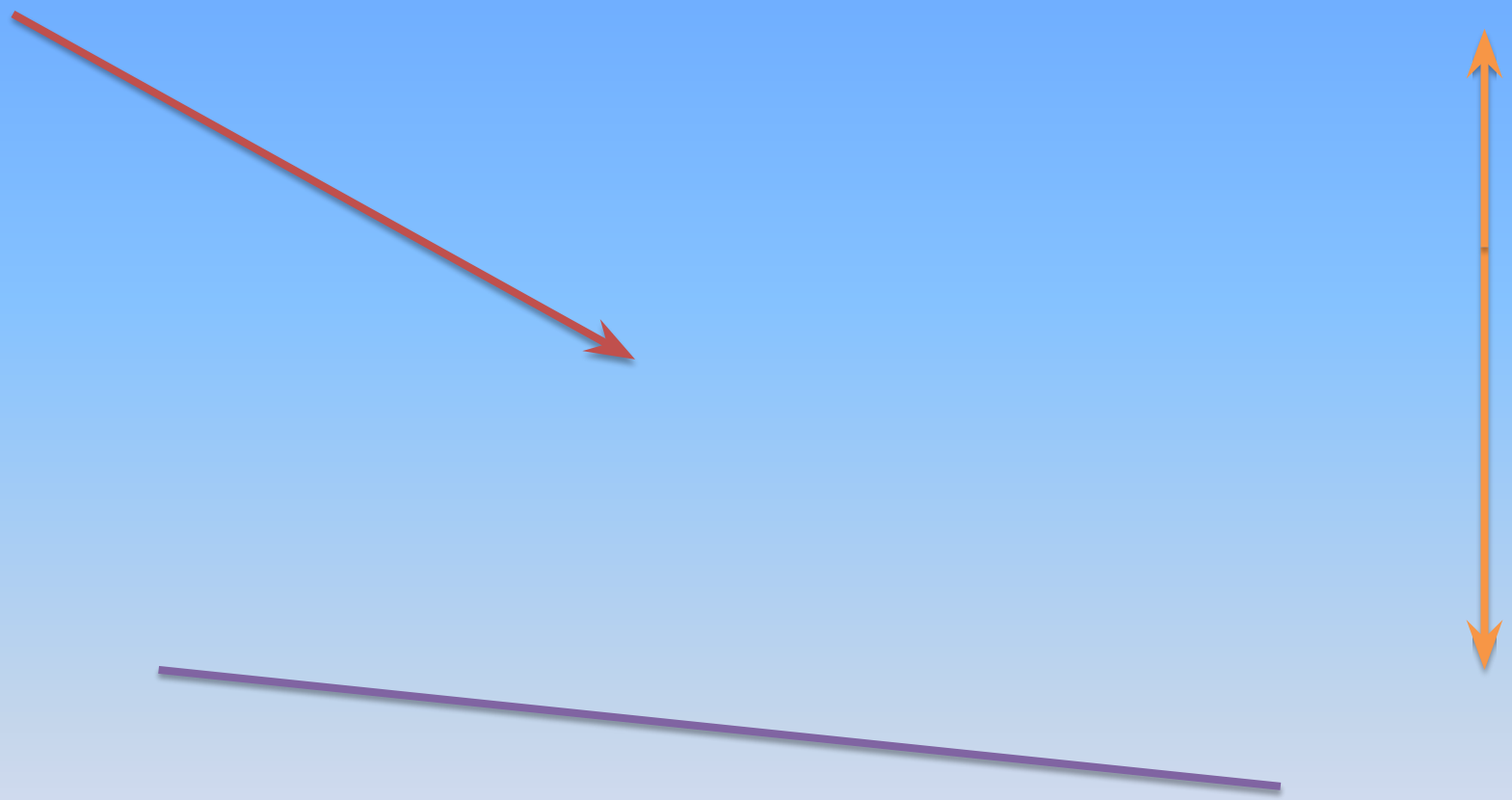

Назовите фигуры и их углы

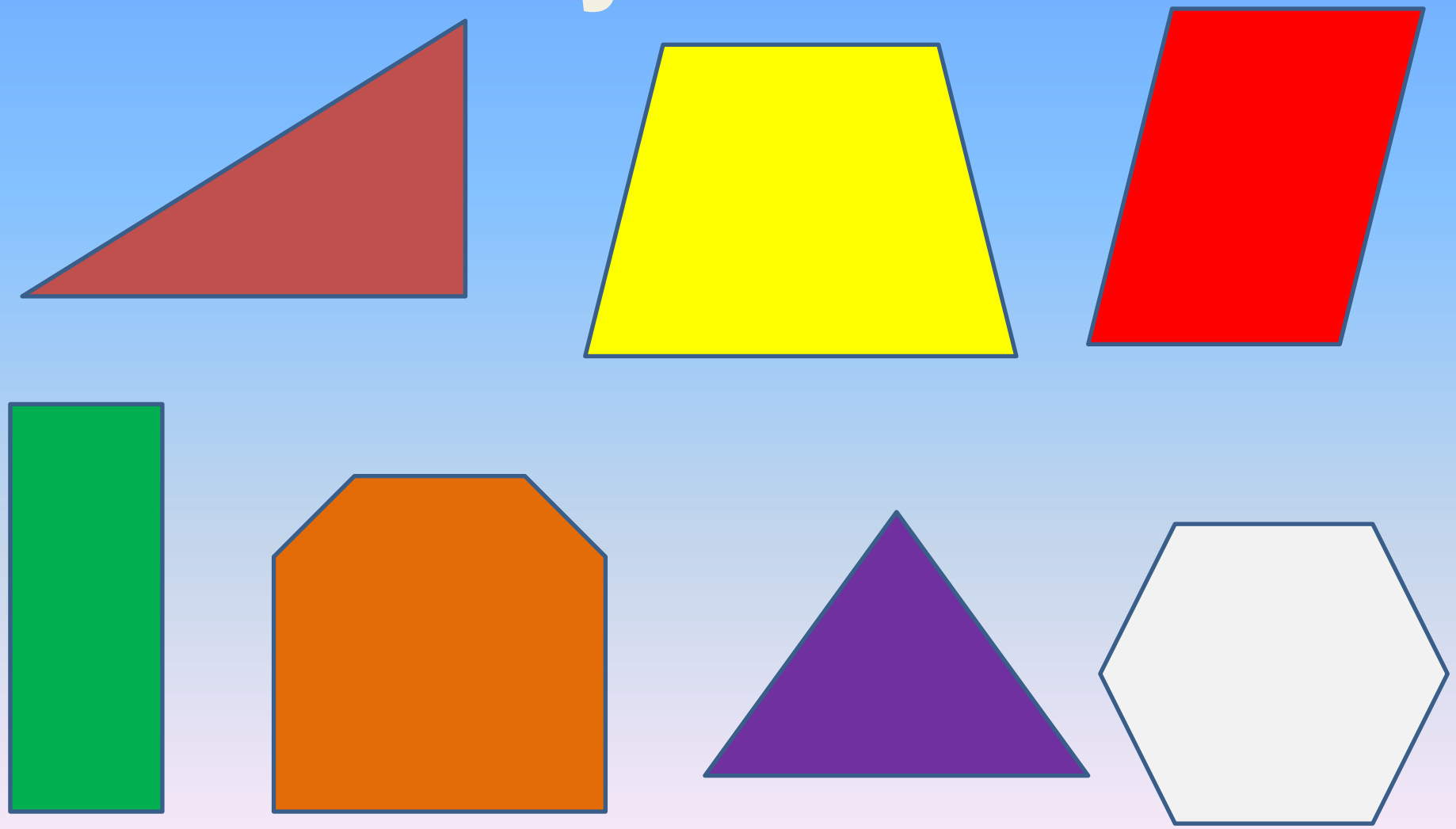

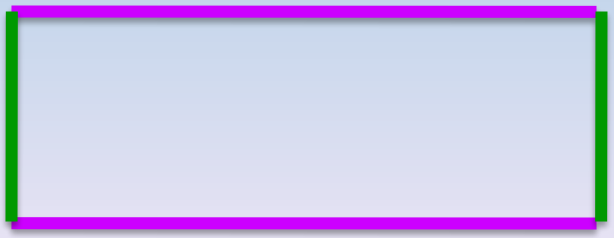

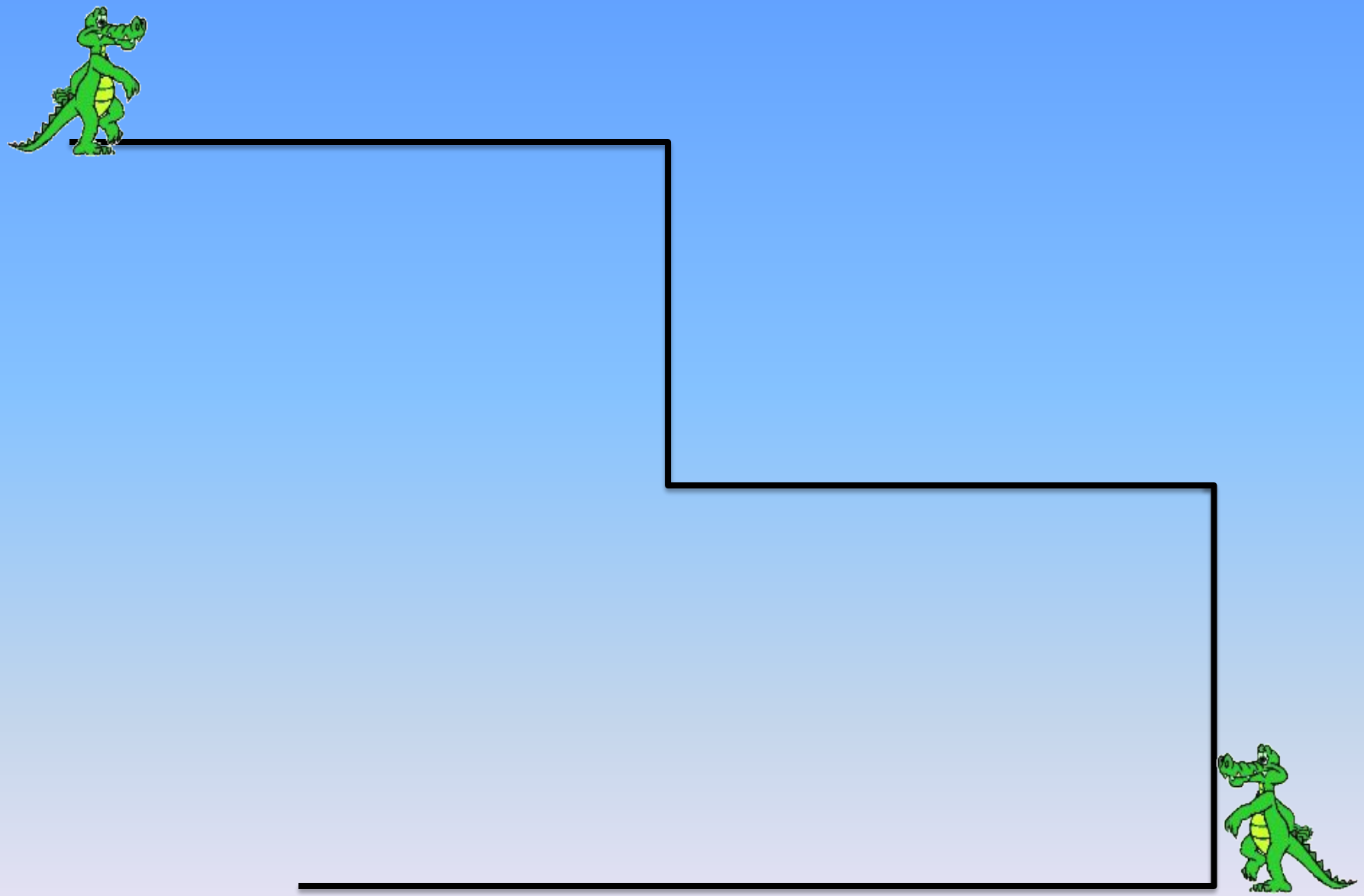

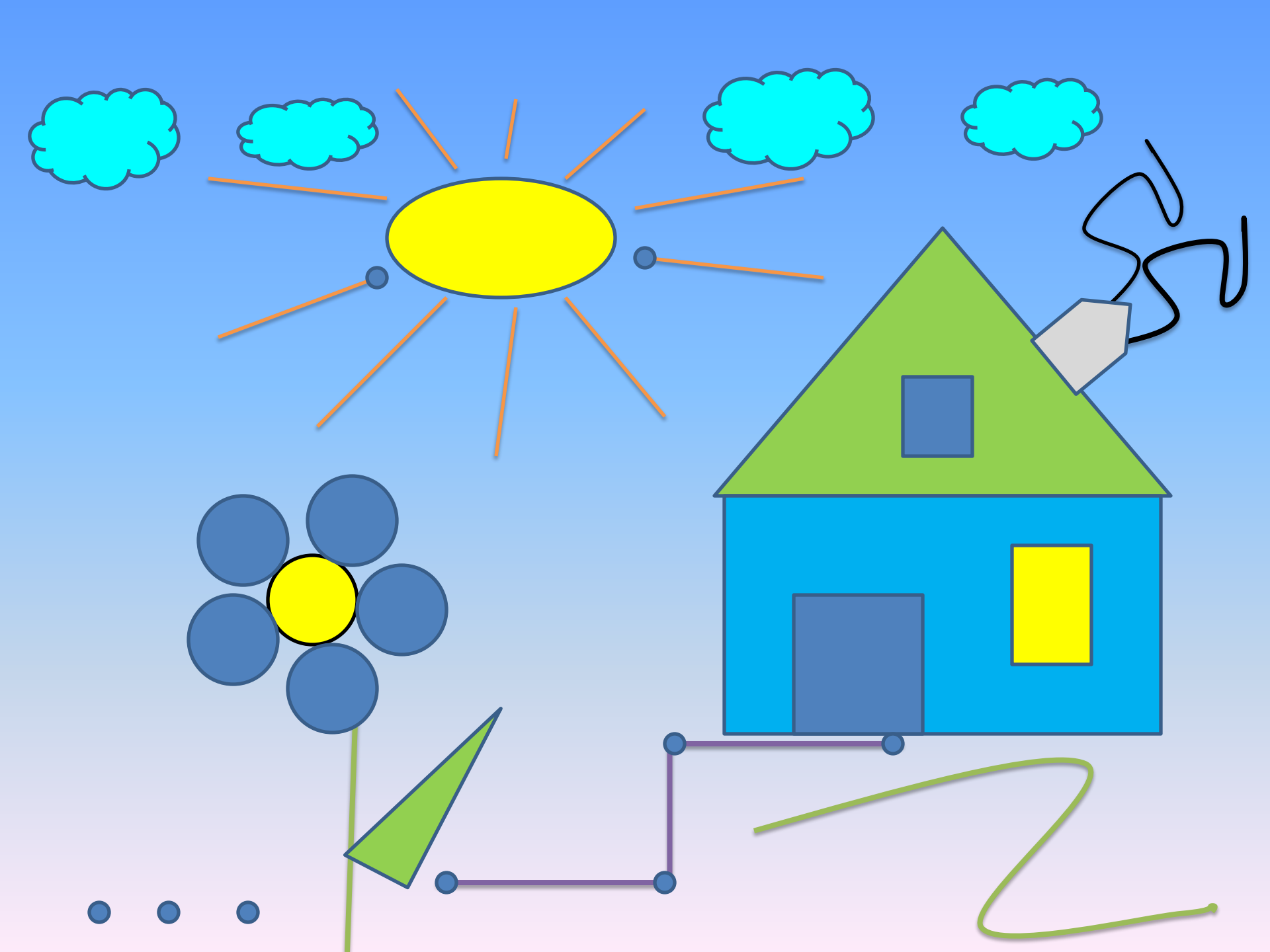

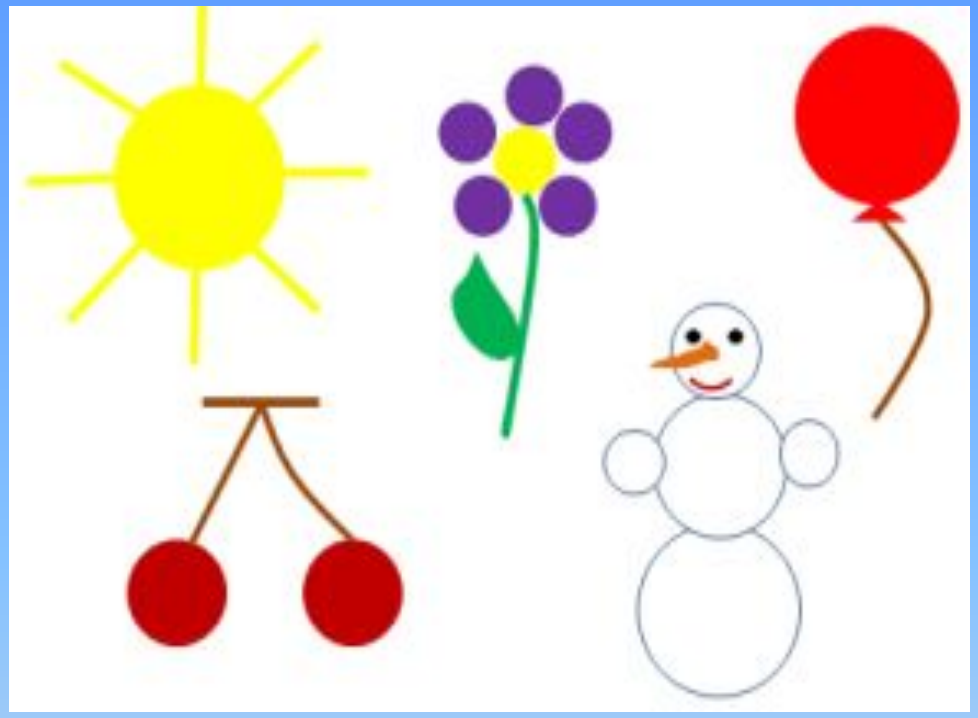

Четырёхугольник, *у которого все углы прямые*, называется – прямоугольный четырёхугольник.

У прямоугольного четырёхугольника противоположные стороны равны.

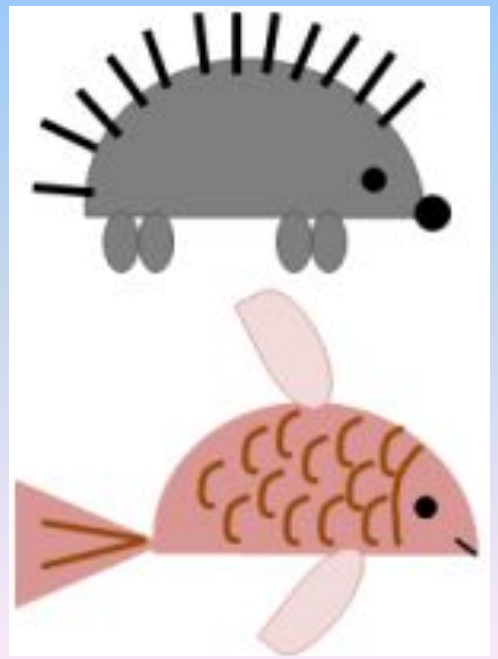

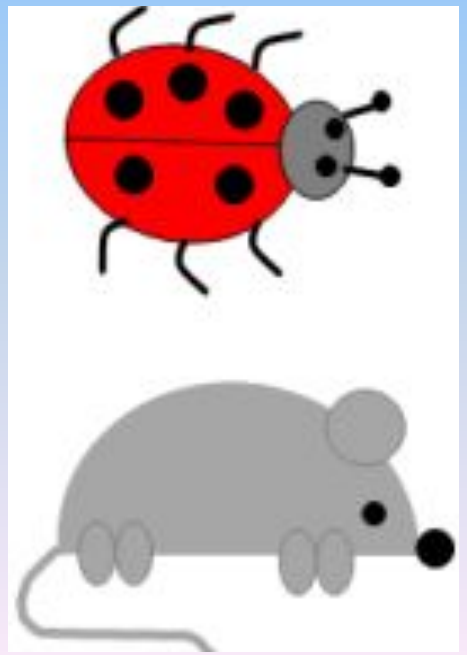

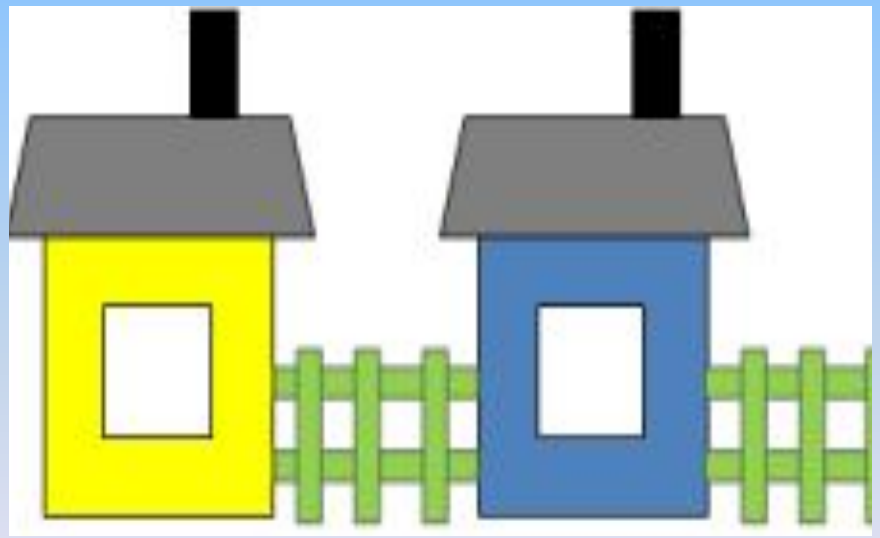

А что составили вы?

Картинки с сайтов

-http://images.google.ru/ ;
-http://images.yandex.ru/;
-http://for-creativity.ucoz.ru/news/2009-02-15-1689