Устная работа

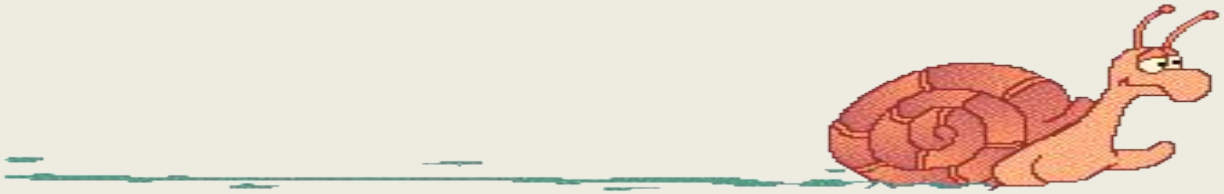

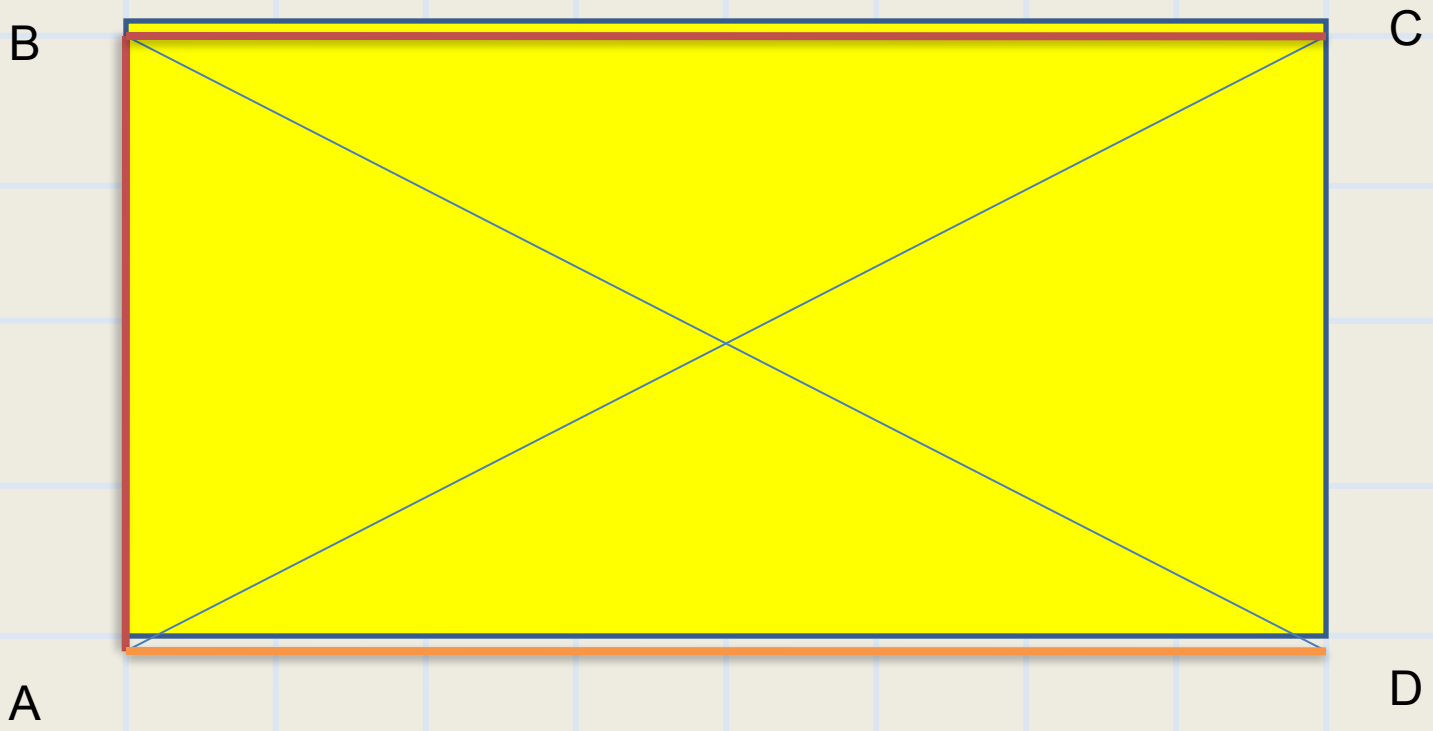

Заполните таблицу:

Множитель		6	11	23		33	6
Множитель	8			4	2	3	
Произведение	96	54	55		18		138

Вершины (углы) обозначают большими латинскими буквами

AB,BC,CD, AD –стороны прямоугольника

AB, BC (CD,AD) – **смежные или соседние** стороны прямоугольника

AB, BC (CD,AD) – ещё называют **длинной и шириной** прямоугольника

AB,CD, (BC,AD) – противоположные стороны прямоугольника

AC,BD –диагонали прямоугольника

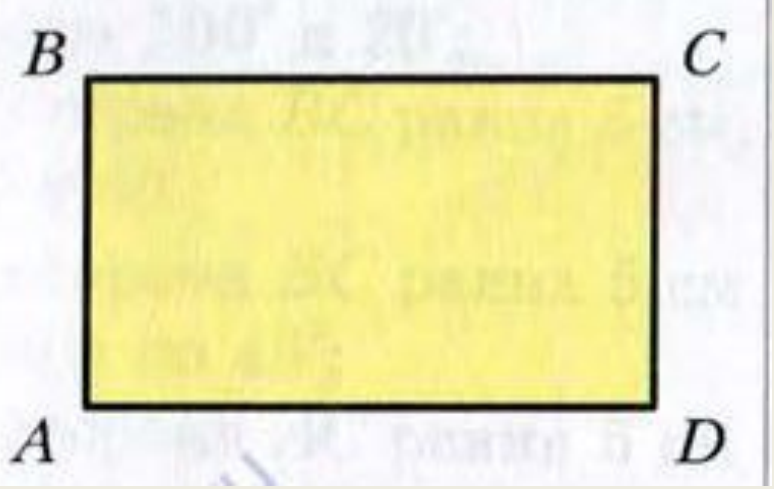

Рис. 125

На рисунке 125 $AB = CD$, $BC = AD$. Если длина прямоугольника равна a, а ширина — b, то его периметр вычисляют по уже знакомой тебе формуле:

$$P = 2a + 2b$$

Прямоугольник у которого все стороны равны называют…?

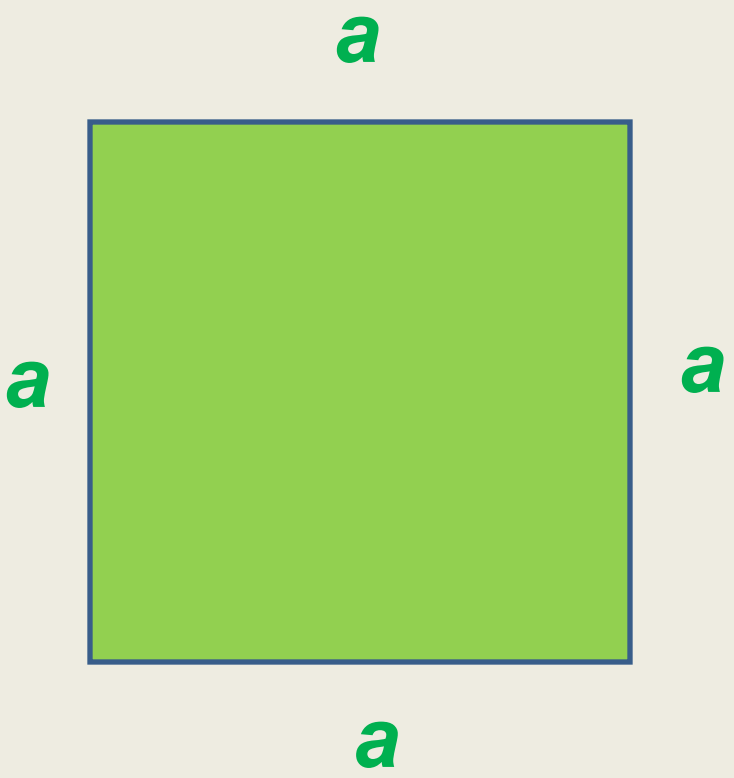

Рис. 133

Квадратом

Если сторона квадрата равна ***а*** см

то Периметр квадрата равен P=4*a

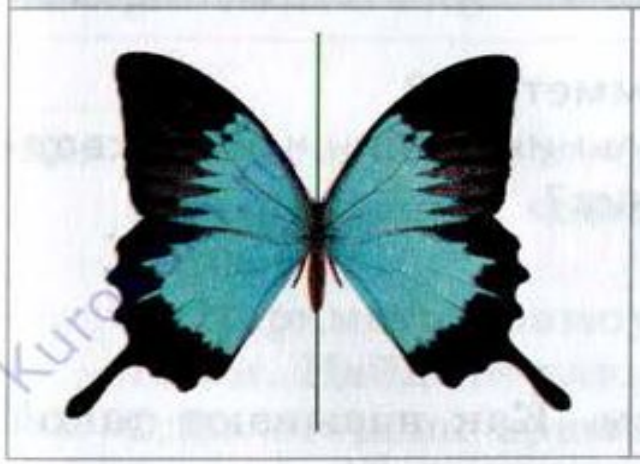

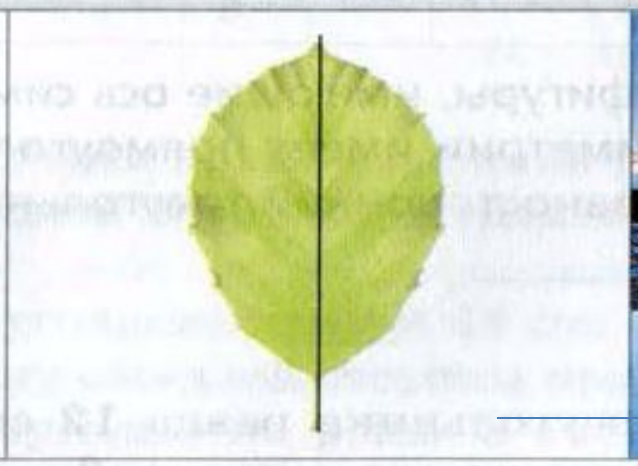

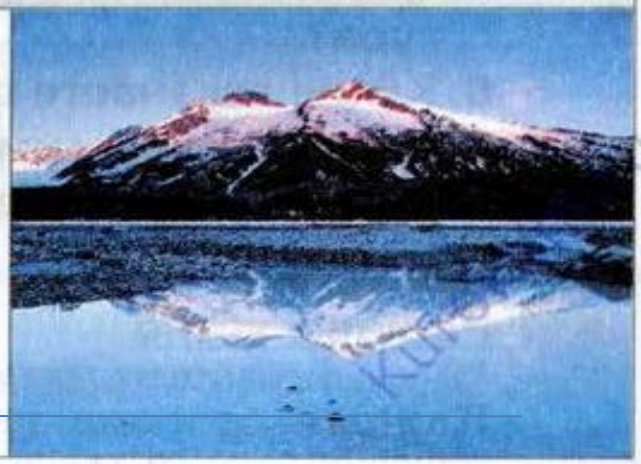

Рис. 134

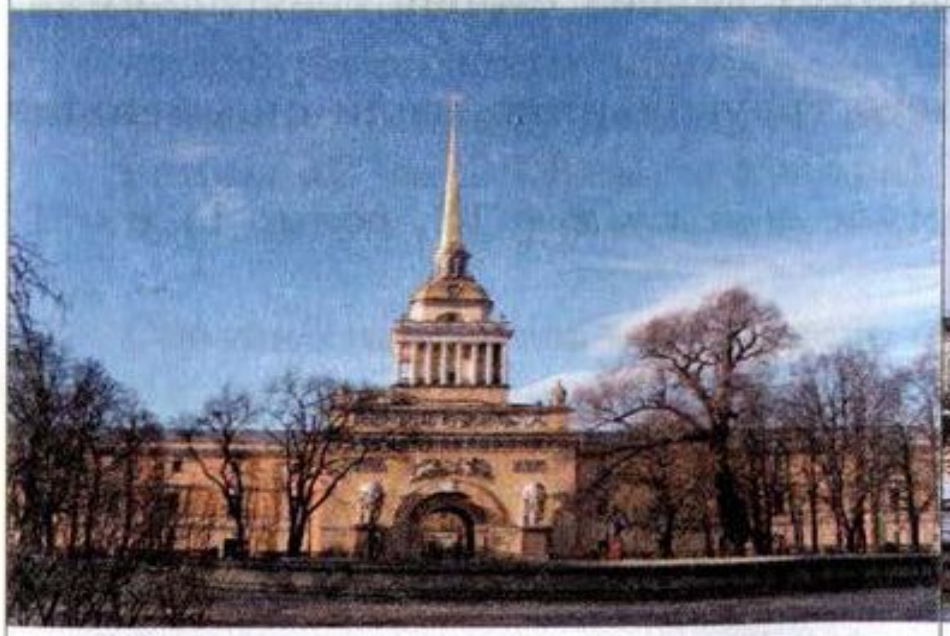

Адмиралтейство, г. Санкт-Петербург

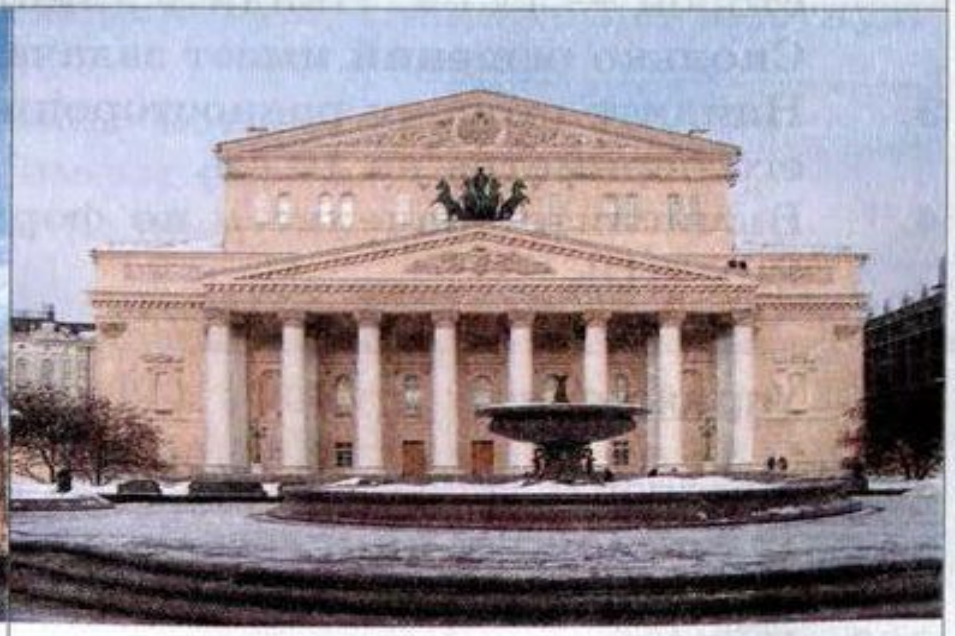

Большой театр, г. Москва

13.11.2017

Классная работа

Прямоугольник. Ось симметрии фигуры

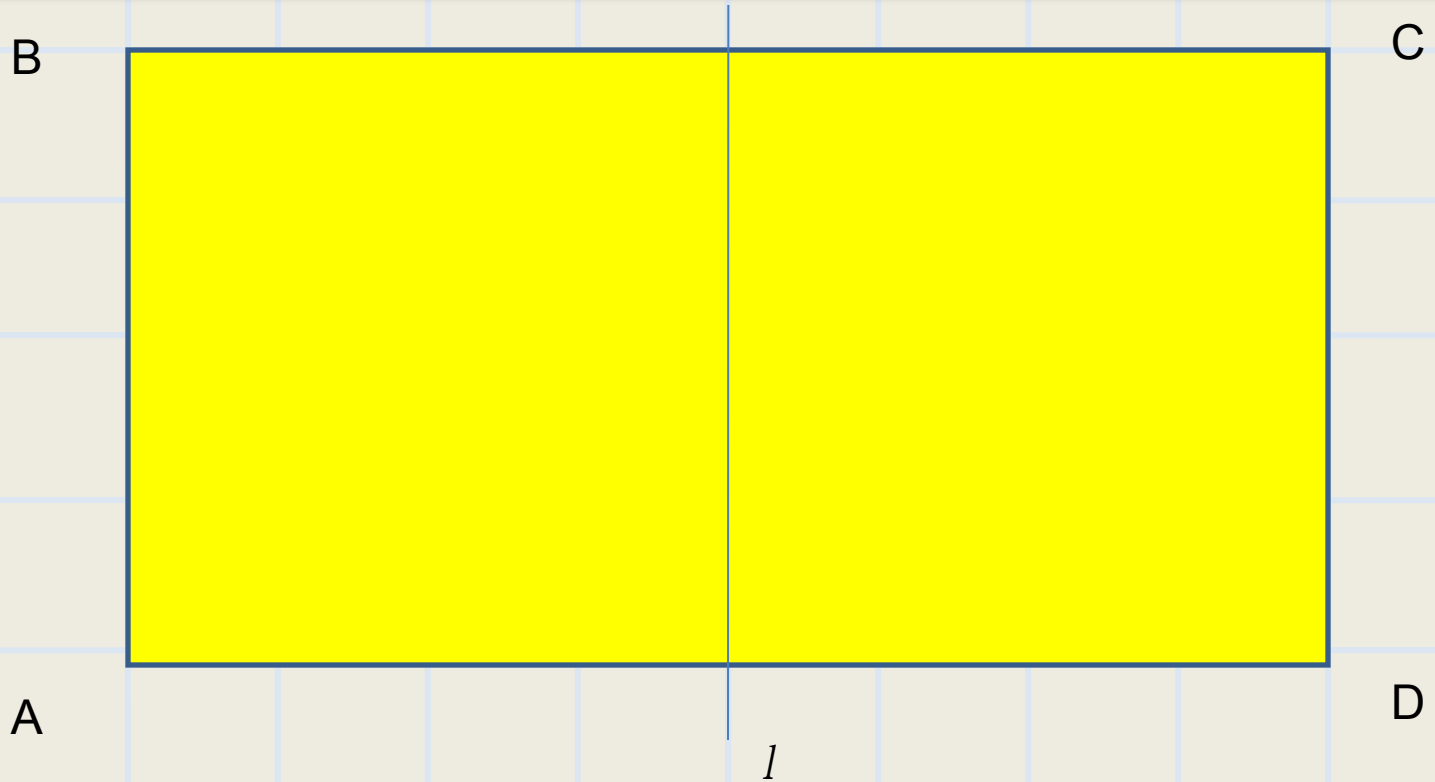

Если через середины противолежащих сторон провести прямую и сложить по ней прямоугольник противоположными сторонами, то они совпадут

Полученная прямая называется ***ось симметрии*** прямоугольника

И так прямоугольник фигура имеющая ось симметрии рис 128

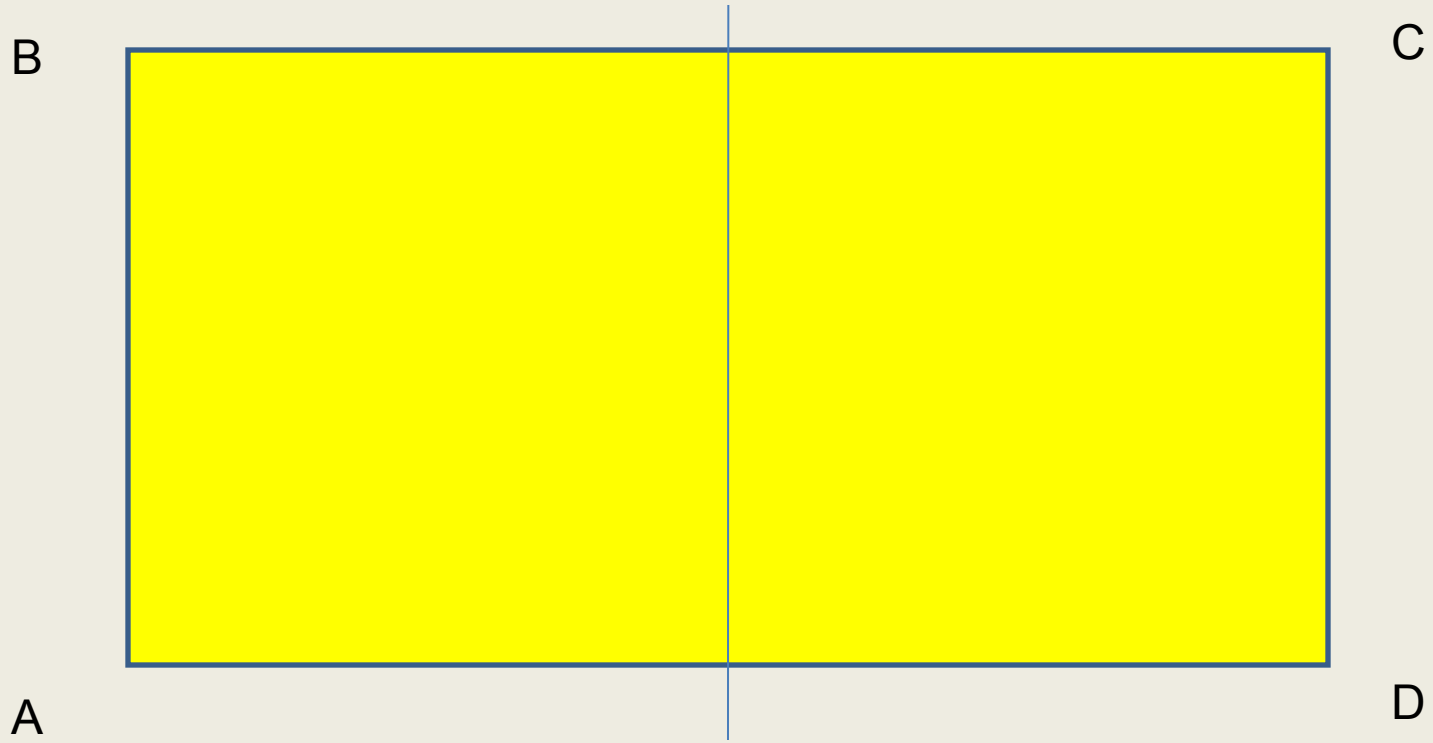

Осью симметрии обладает и равнобедренный треугольник рис 129

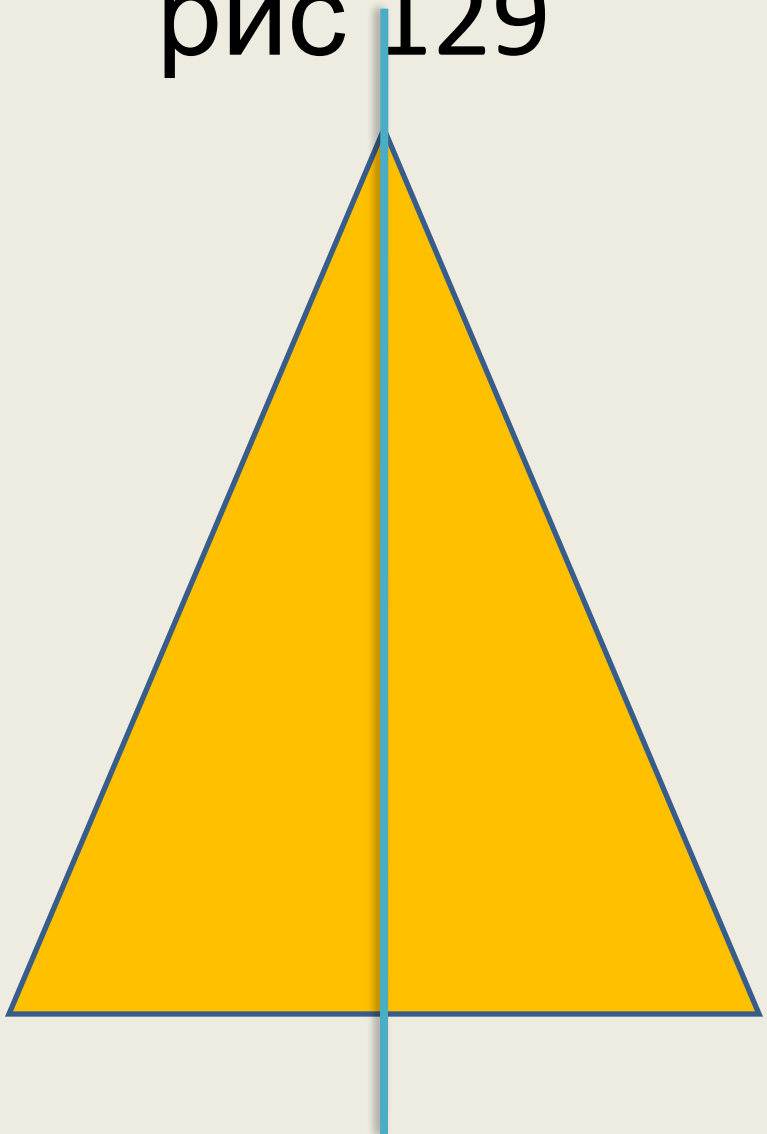

Фигура может обладать несколькими осями симметрии рис 130-132

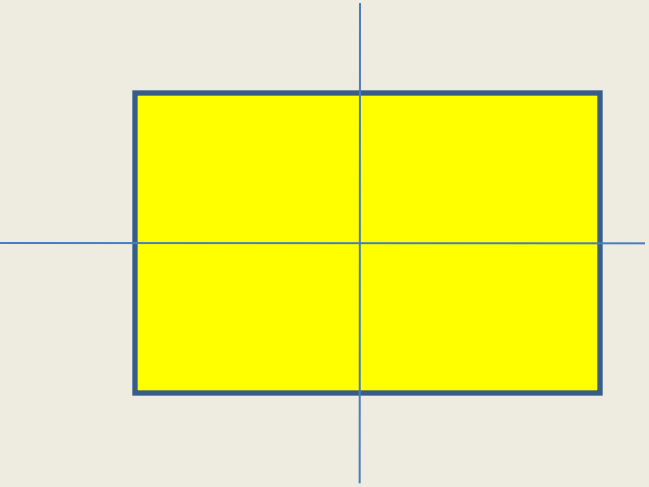

Прямоугольник -2

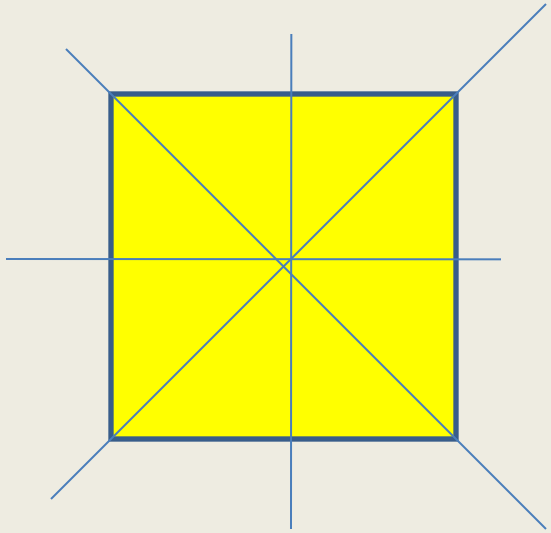

квадрат -4

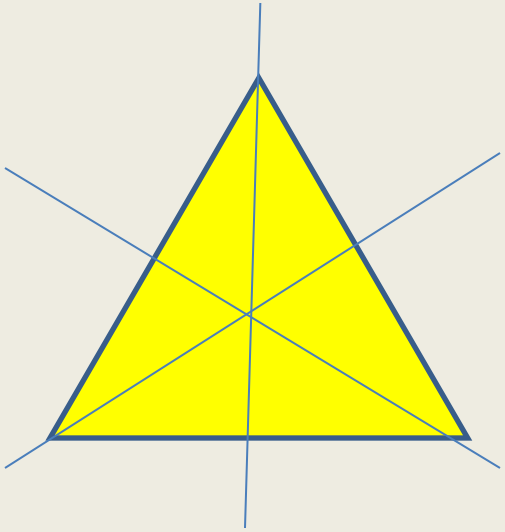

Равносторонний треугольник -3

А сколькими осями симметрии обладает круг?

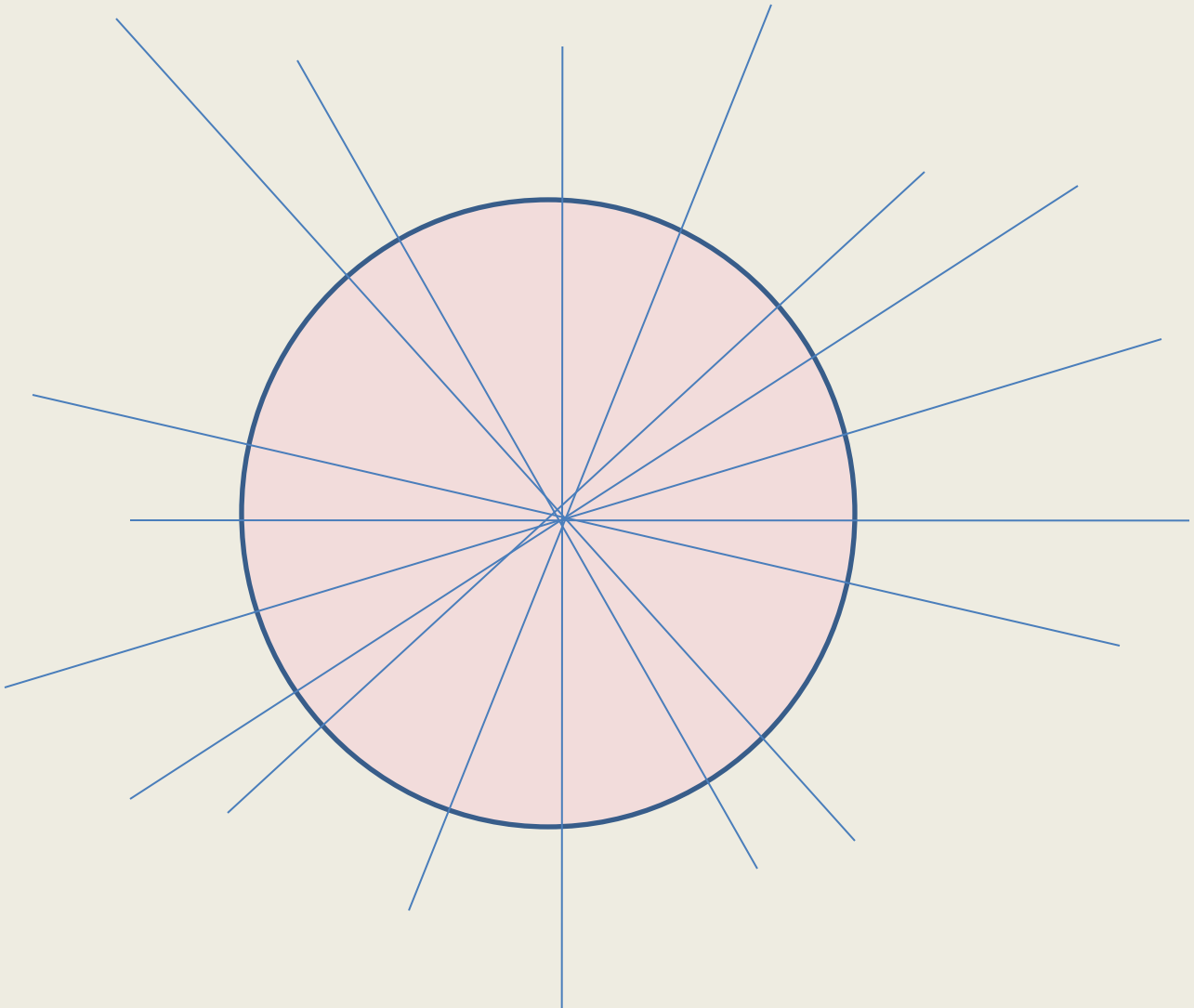

Такими же свойствами обладают и другие фигуры рис 128

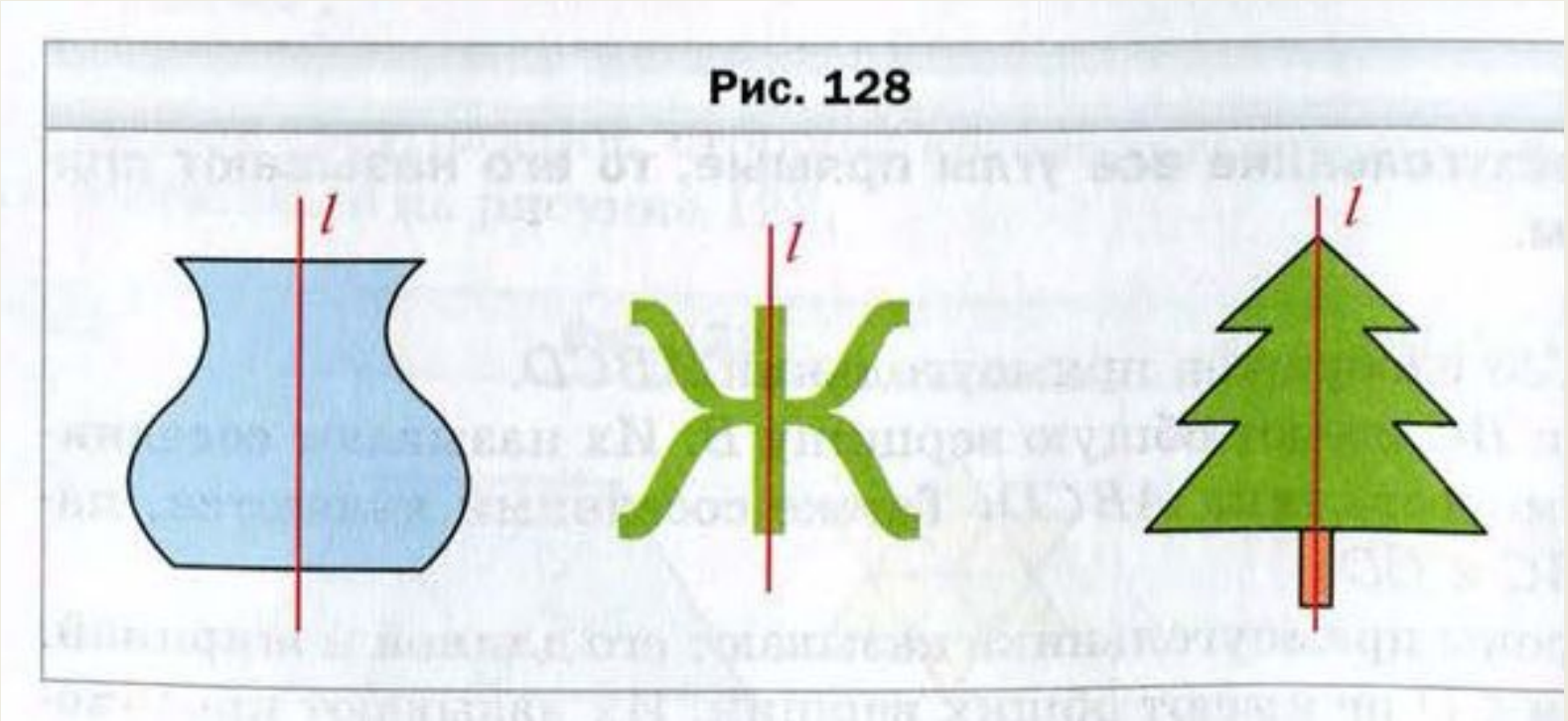

Решить из учебника

- №363
- №365
- №367
- №369

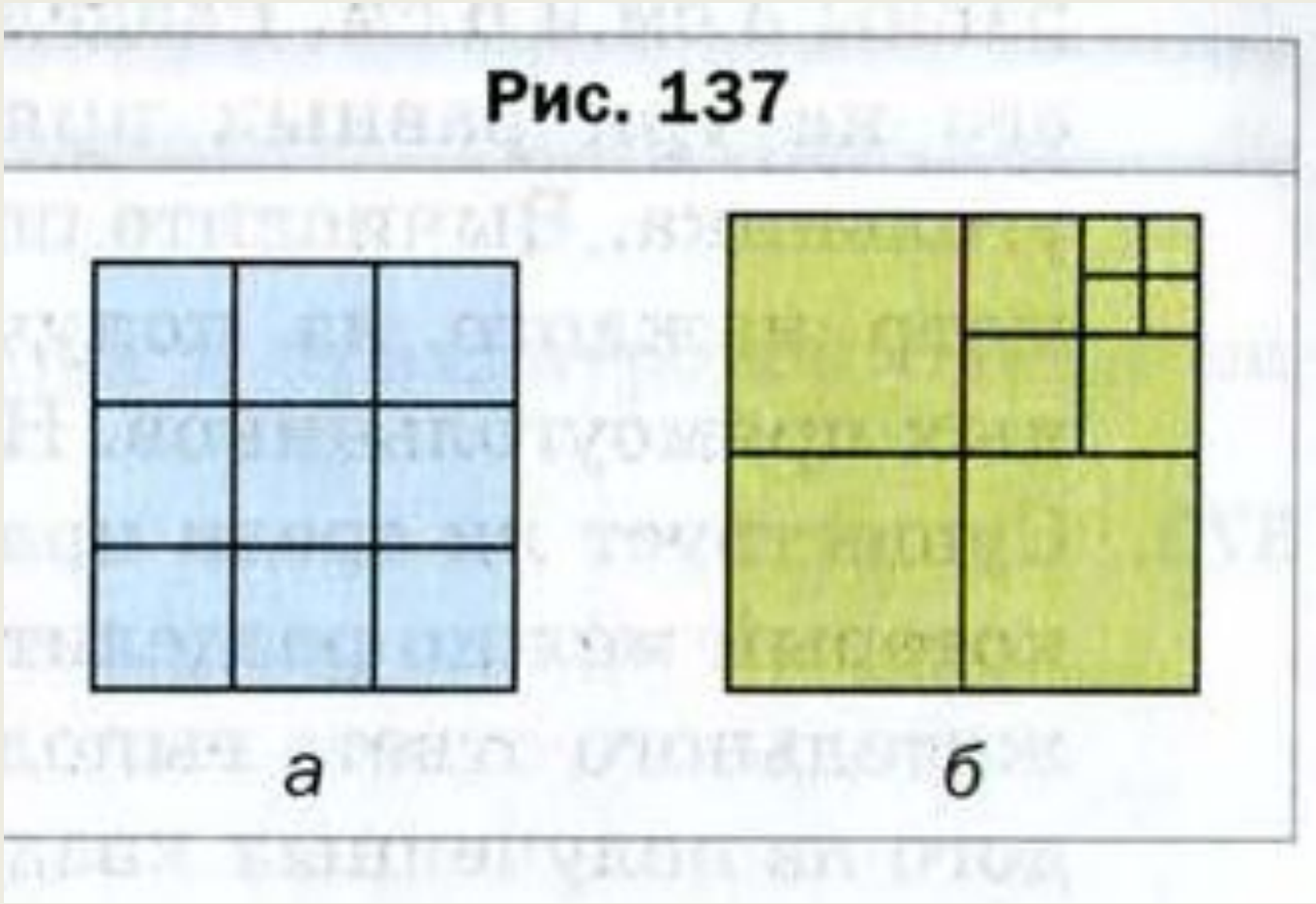

Перевод баллов в оценку:

- 22 б.- 20 б. оценка **5**
- 19 б. – 16 б. оценка **4**
- 15 б. – 8 б. оценка **3**
- 7 б. и ниже очень плохо работали

Домашнее задание

- §15, ?
- №364
- №366
- Дополнительно по желанию № 370

Рефлексия

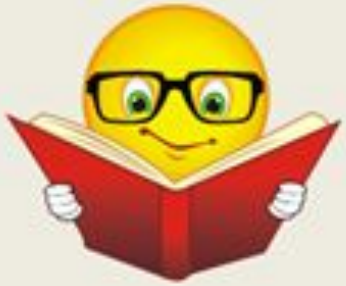

1. Сегодня я узнал…
2. Было интересно…
3. Было трудно…
4. Я выполнял задания…
5. Я понял, что…
6. Теперь я могу…
7. Я почувствовал, что…
8. Я приобрел…
9. Я научился…
10. У меня получилось…
11. Я смог…
12. Я попробую…
13. Меня удивило…
14. Урок дал мне для жизни…
15. Мне захотелось…