Математика

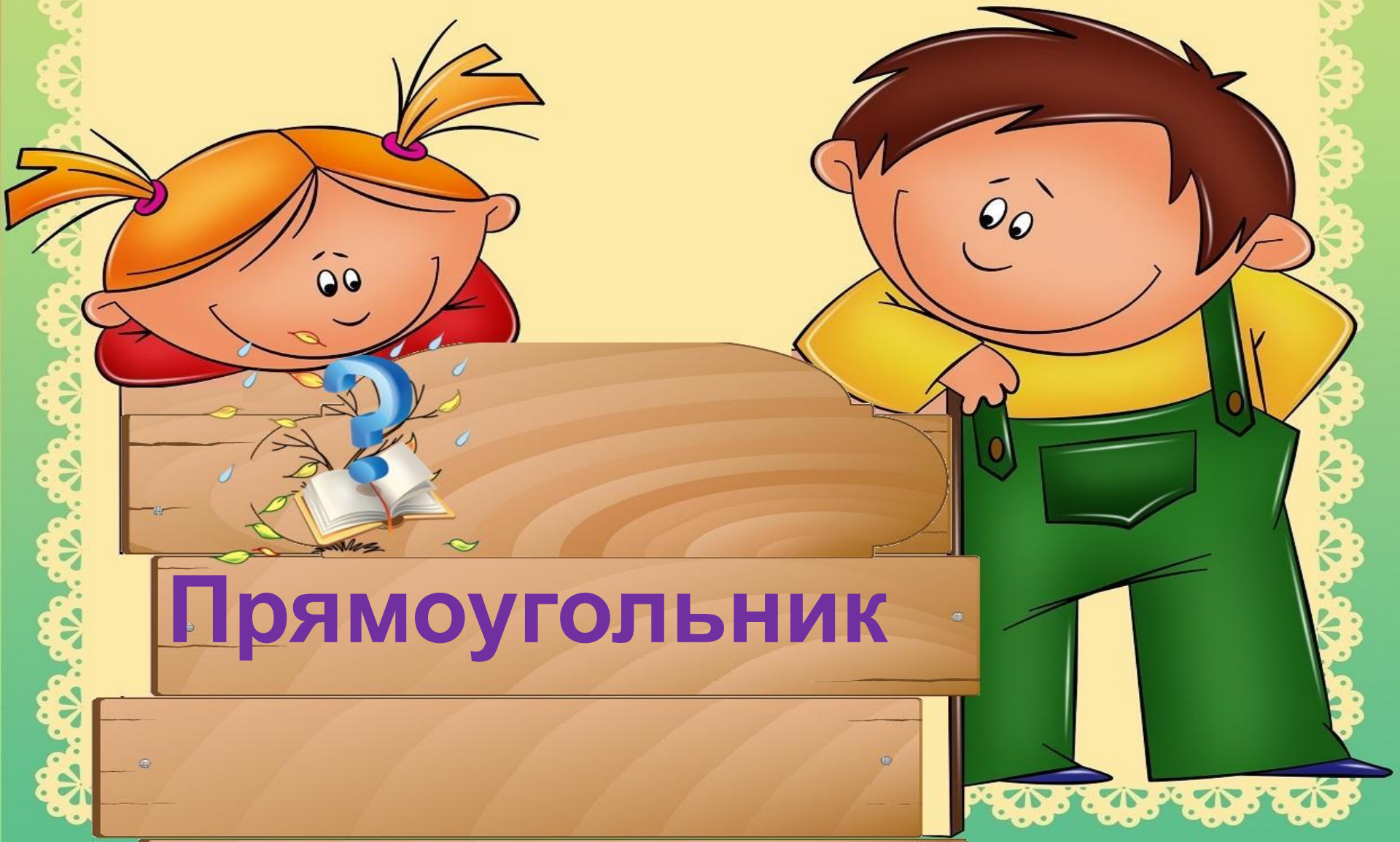

Прямоугольник

26 января.

Классная работа.

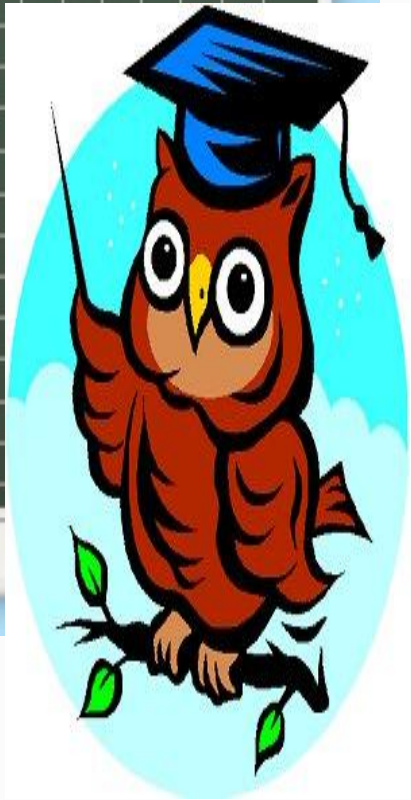

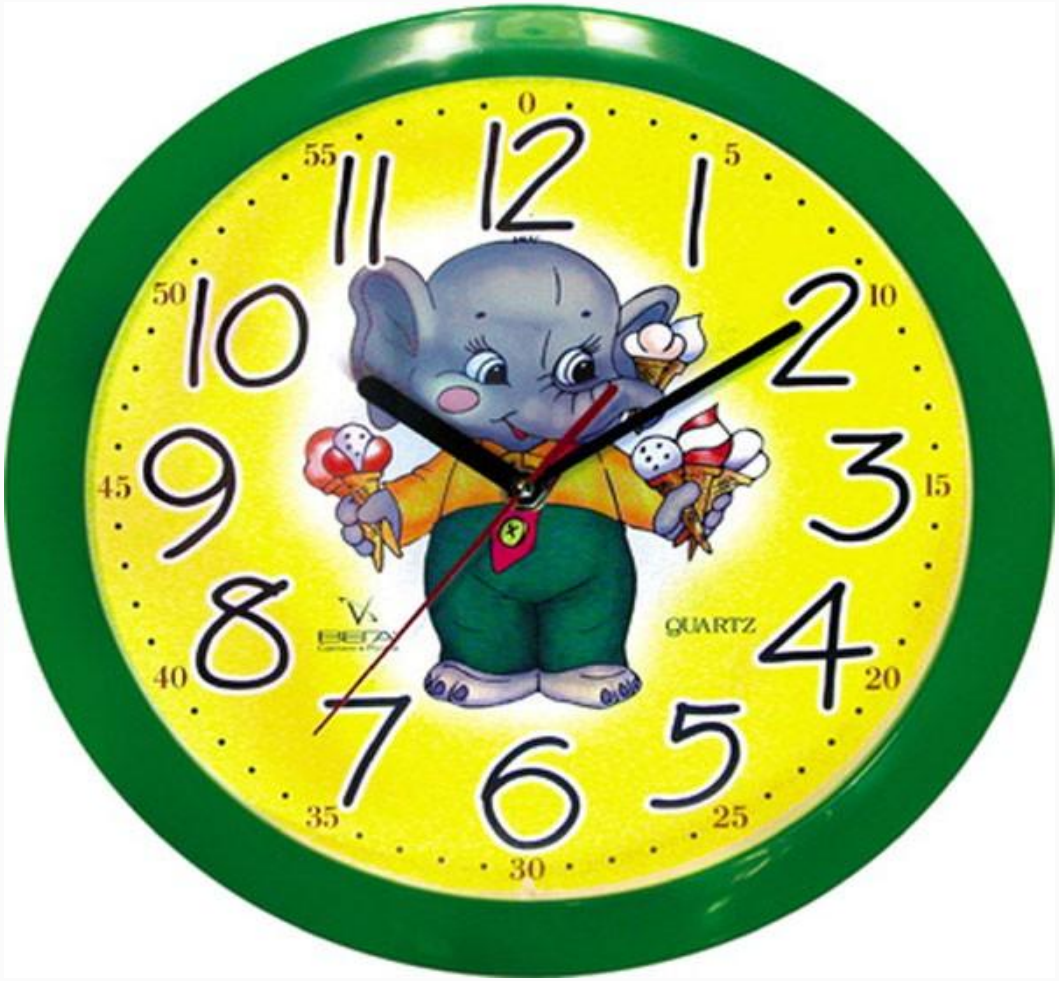

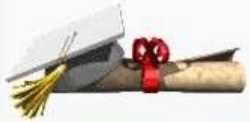

http://aida.ucoz.ru

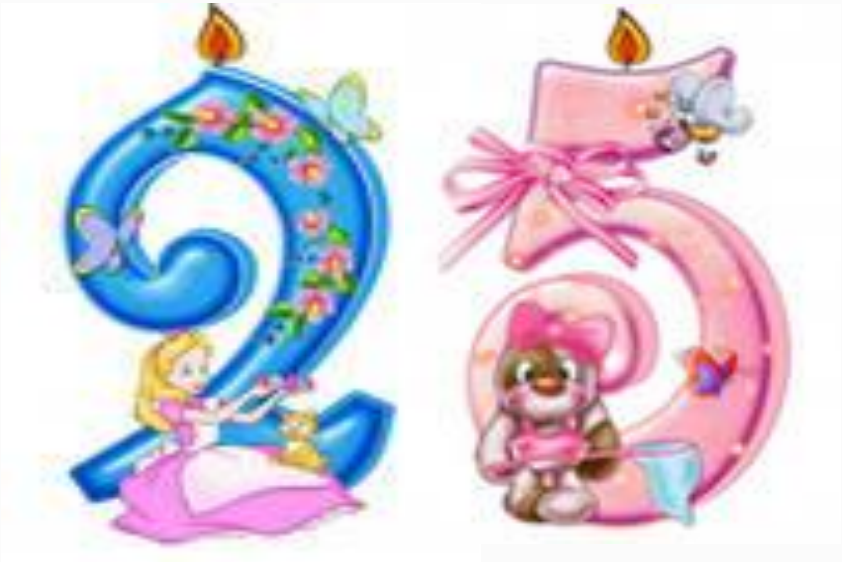

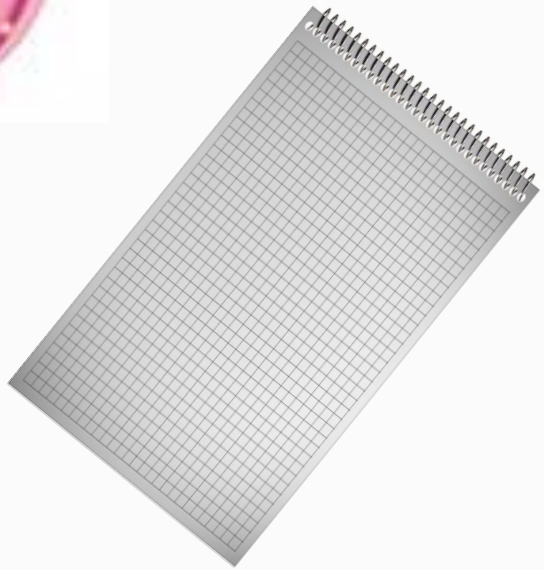

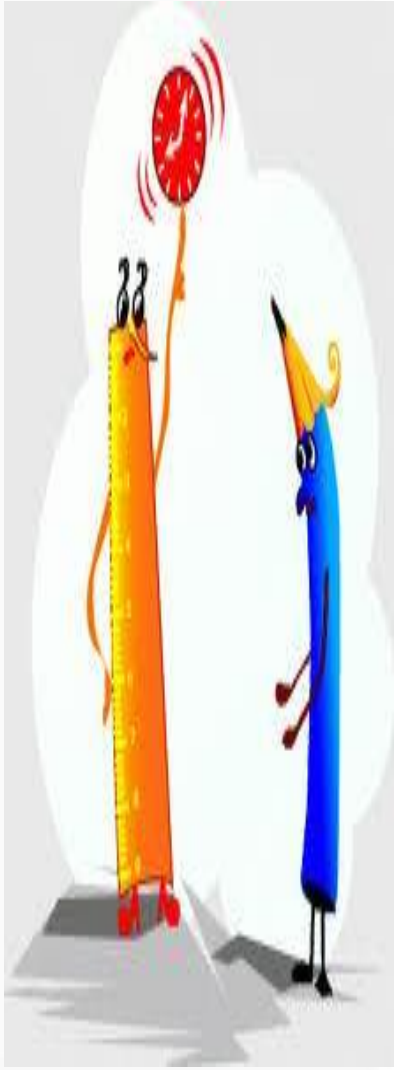

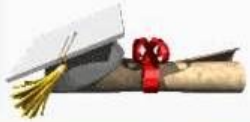

http://aida.ucoz.ru

Поставь знак > < =

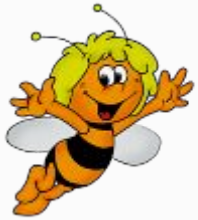

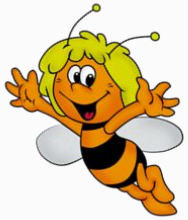

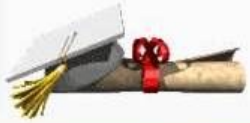

40 < 46	49 = 60 - 11
60 > 25	0 = 19 - 19
28 < 82	68 + 1 > 68
96 > 69	8 + 6 < 15
40 - 1 > 36	50 > 100 - 80
69 +1 < 84	49 > 49 - 49

Помоги пчёлке!

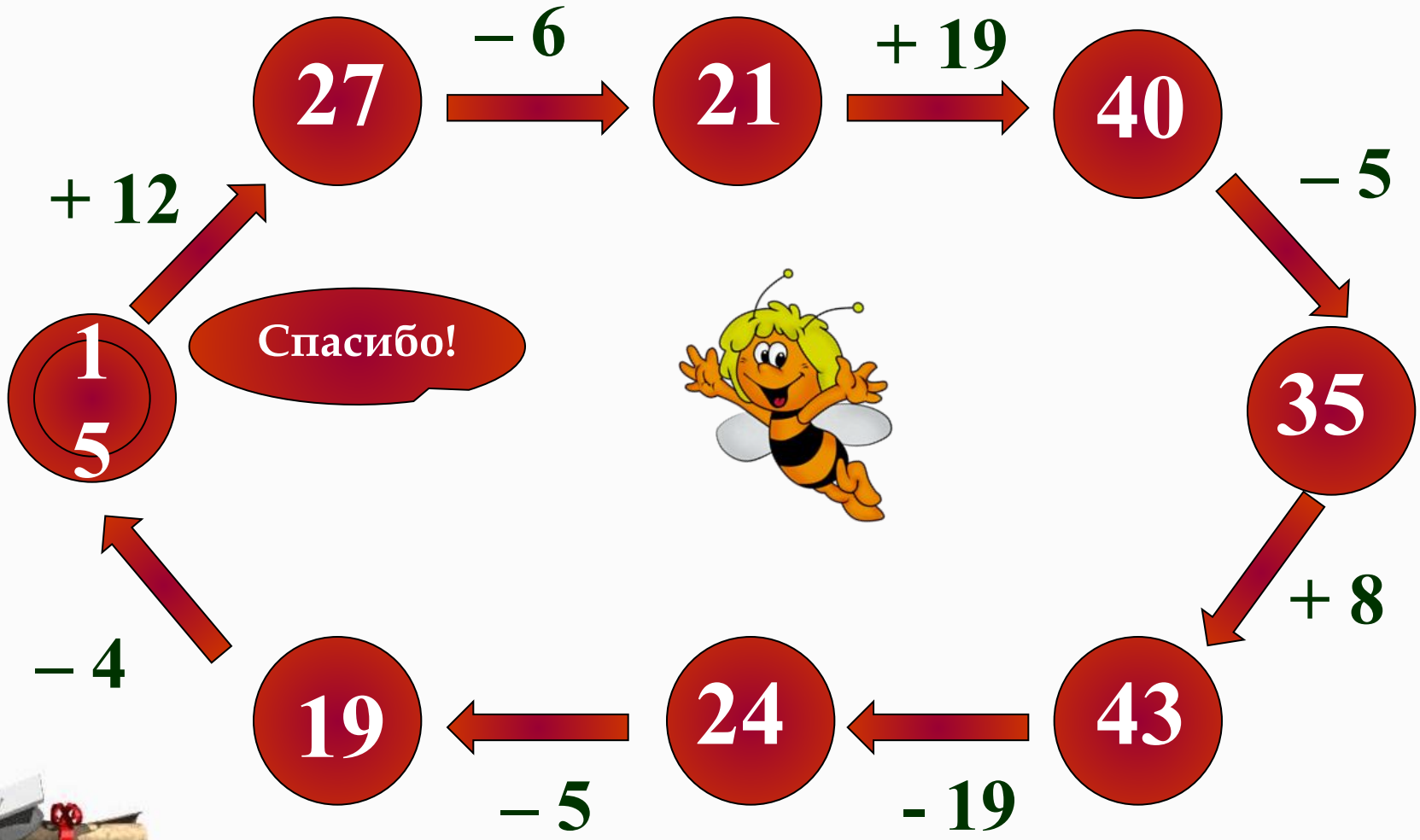

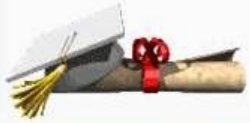

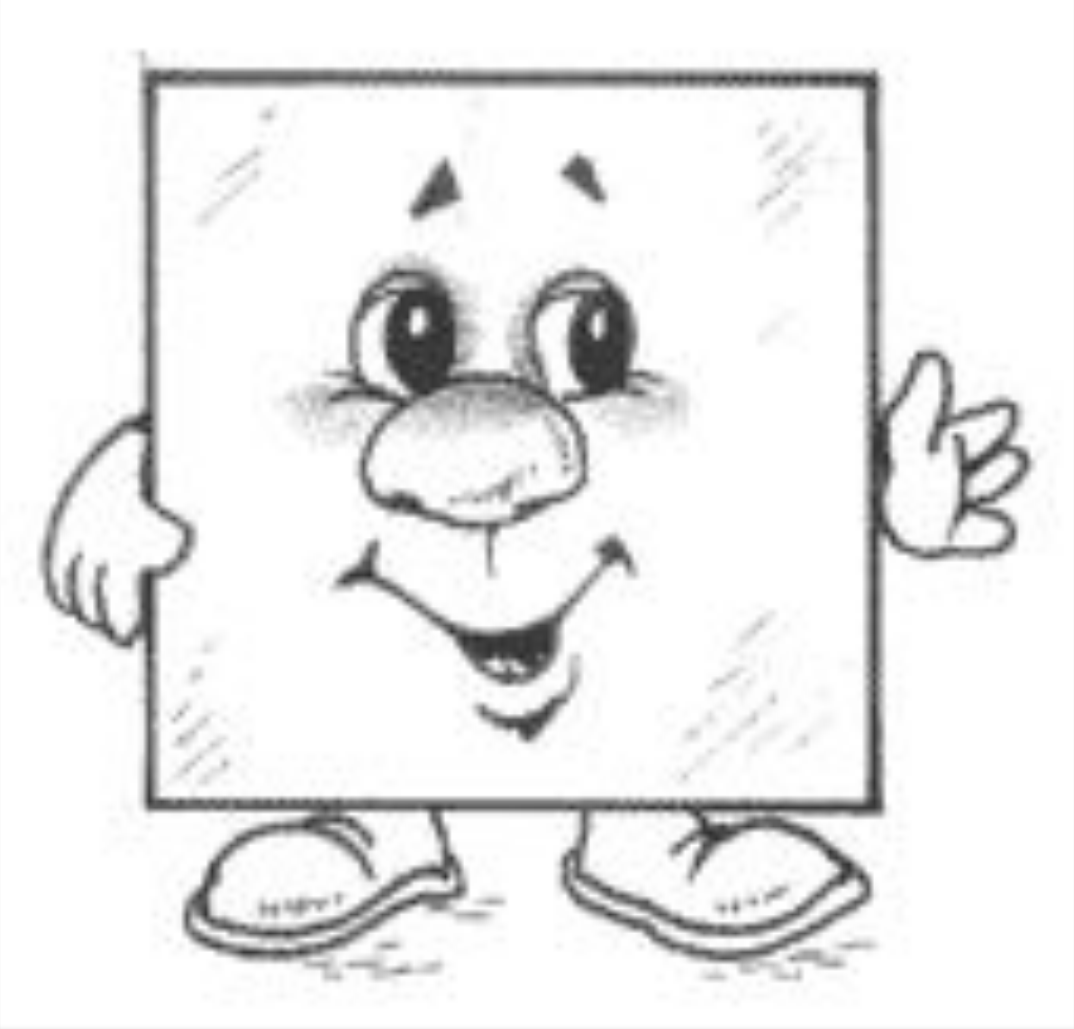

Квадрат. У меня все стороны равны.

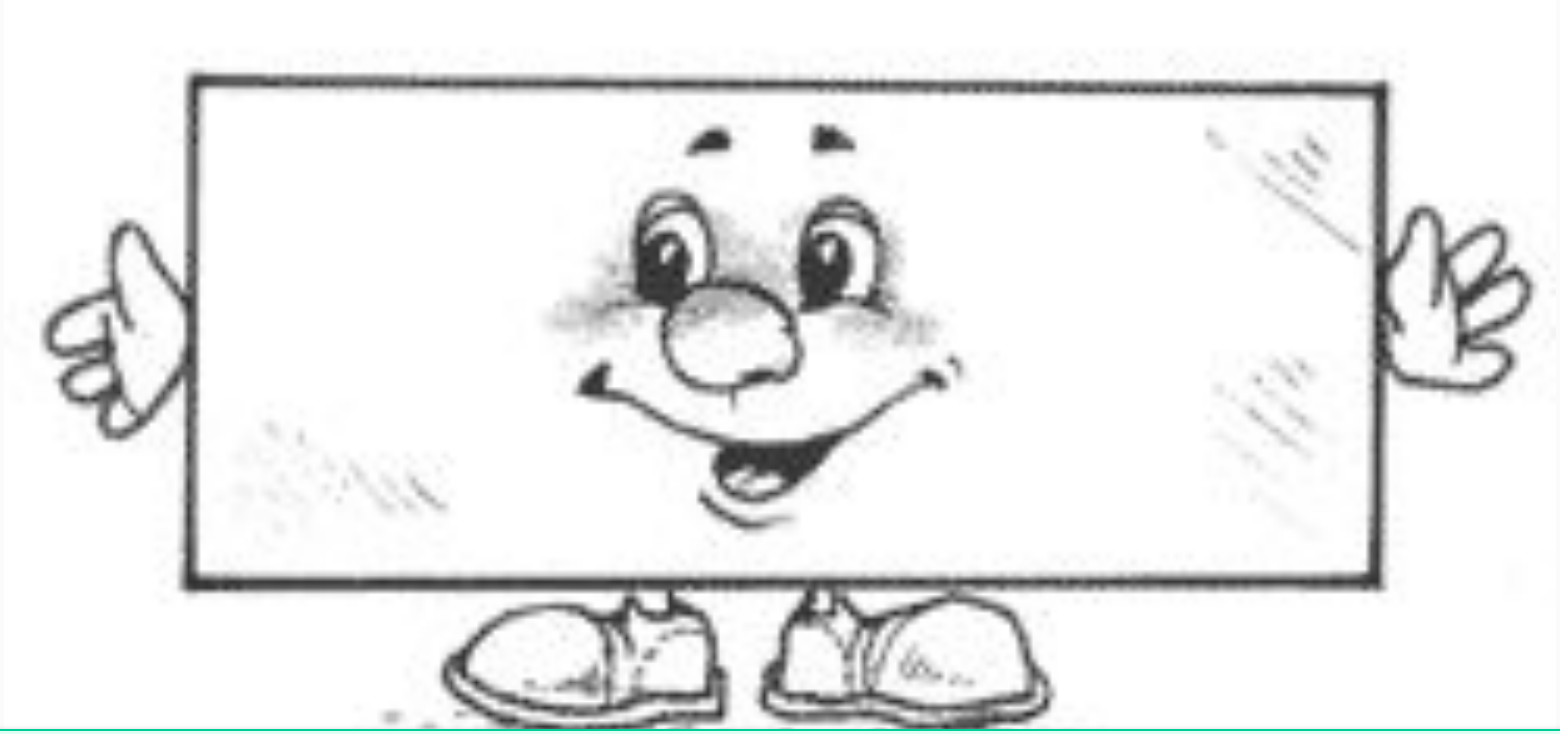

Прямоугольник. У меня все углы прямые, а стороны противоположны друг другу.

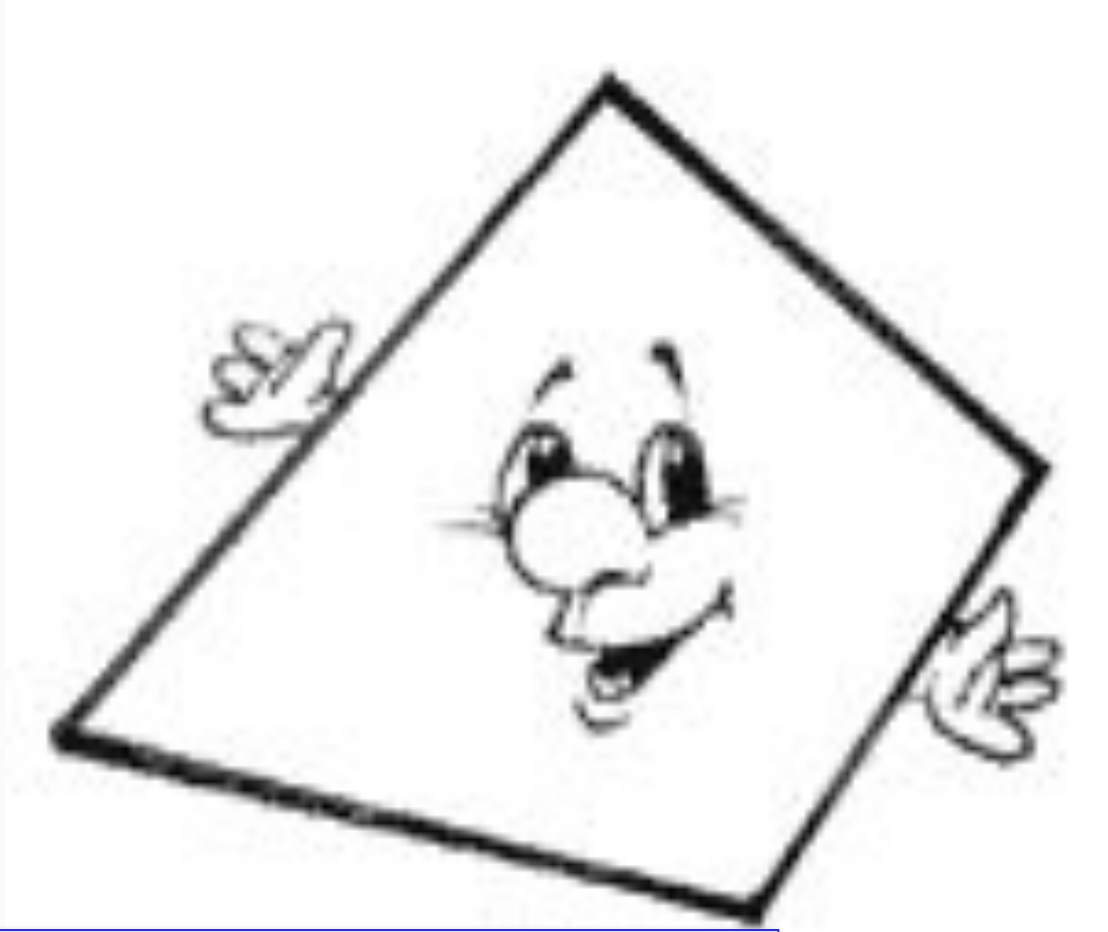

Четырёхугольник

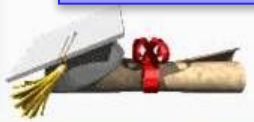

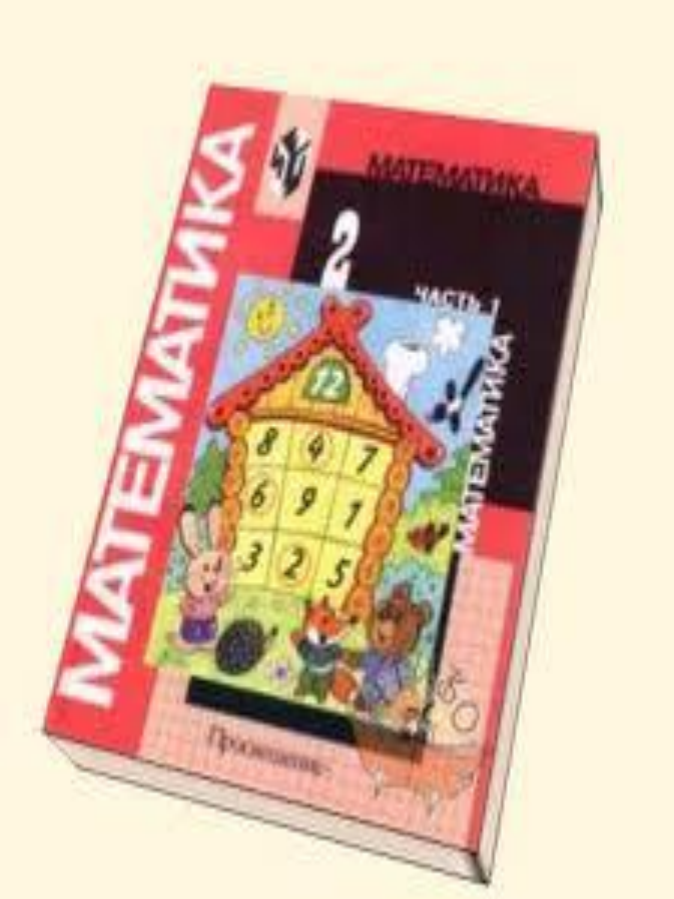

ПРАКТИЧЕСКАЯ РАБОТА

С.12 №1

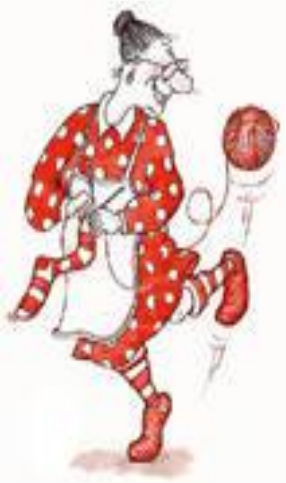

http://aida.ucoz.ru

Б. - 50р.

Ист. - 24р..

Ост - ?р.

.

50 – 24 =26(р.)

Ответ :26 рублей осталось

№6 три примера у доски

4пр. 1 вариант

5пр. 2 вариант

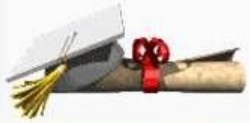

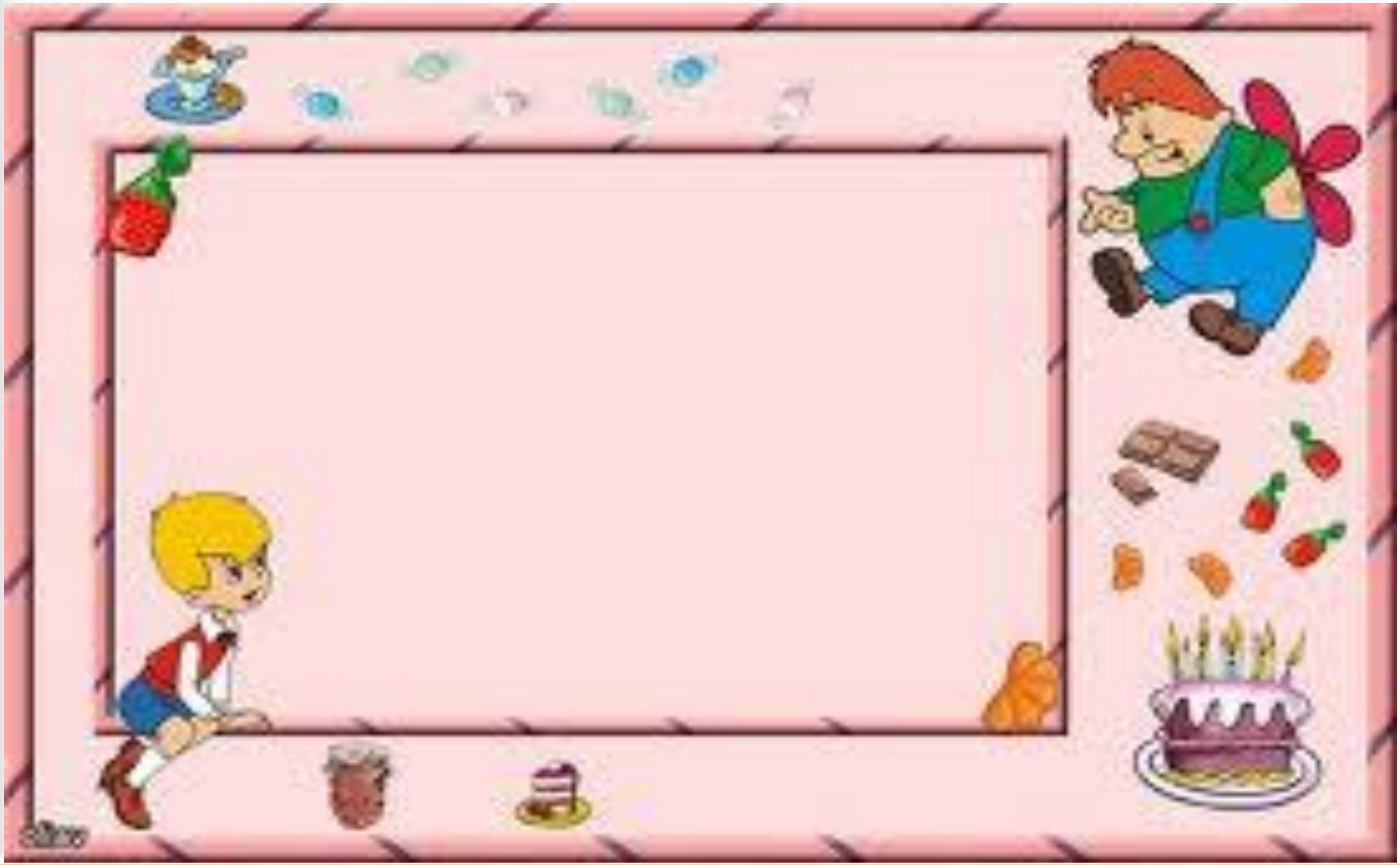

http://aida.ru2.ru

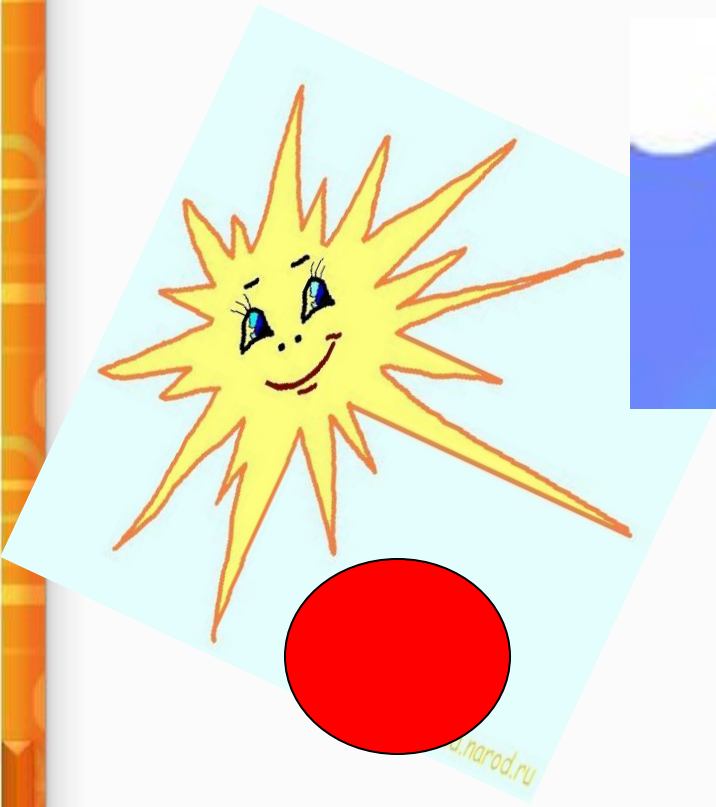

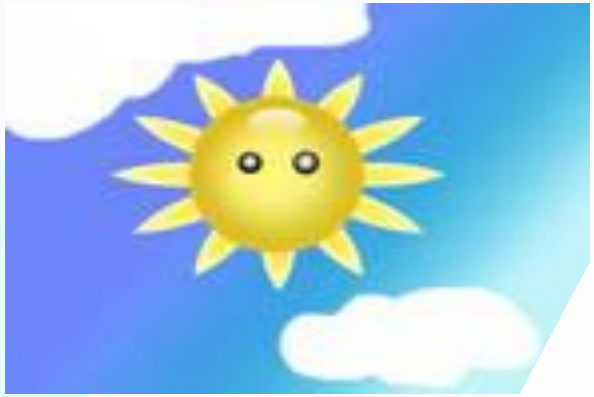

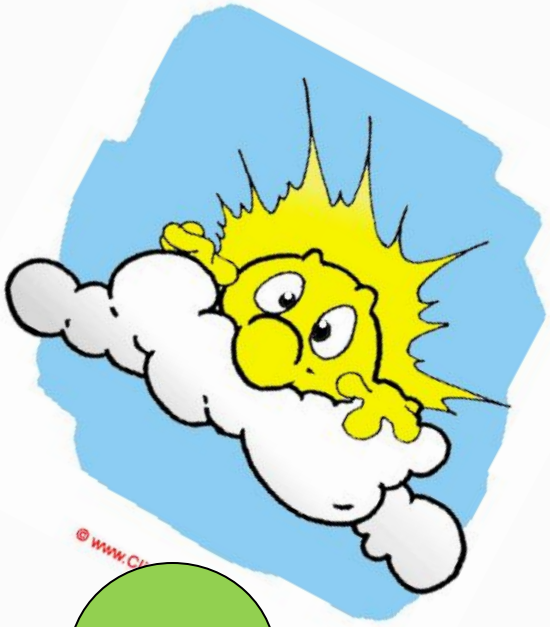

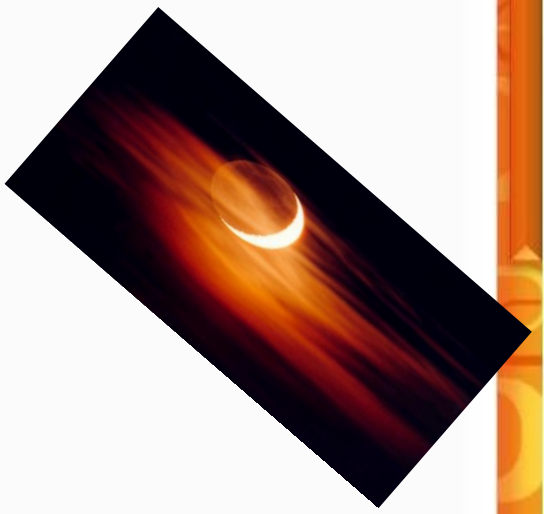

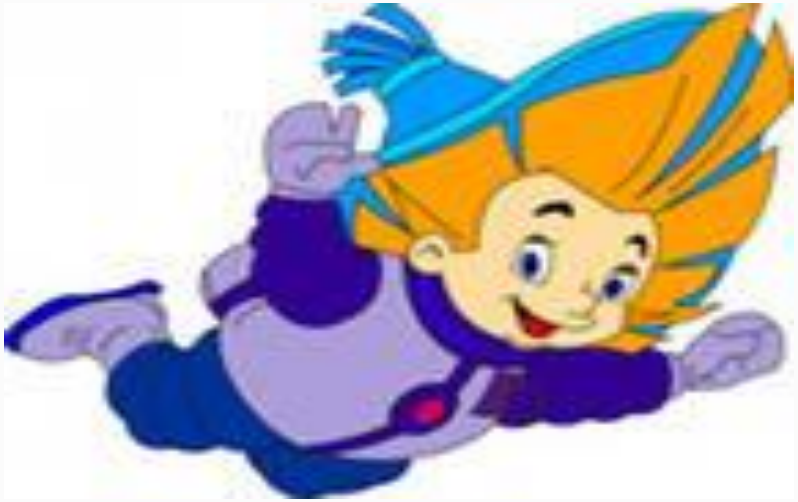

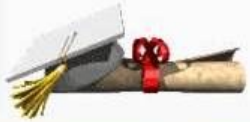

http://aida.ucoz.ru