Прямоугольник

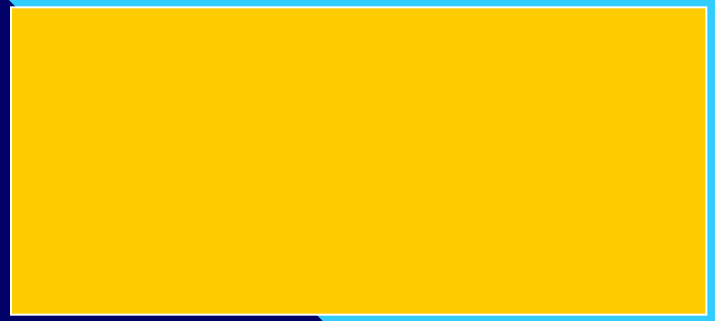

Прямоугольник так называют, так как все его углы прямые

Работу выполнила:
ученица 8А класса МОУ СОШ №1

г. Михайловска
Свердловской области
Нафикова Наиля

-2010-

5klass.net

Определение

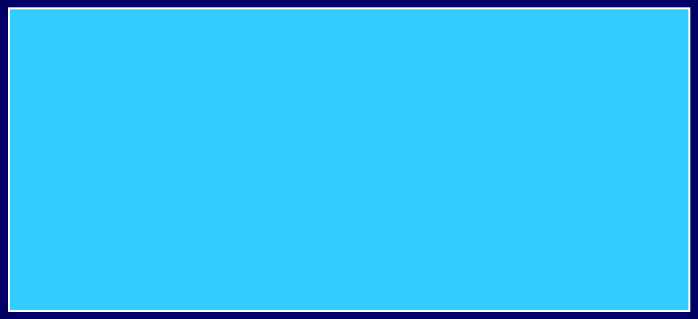

- Прямоугольник – это параллелограмм, у которого все углы прямые.

Свойства

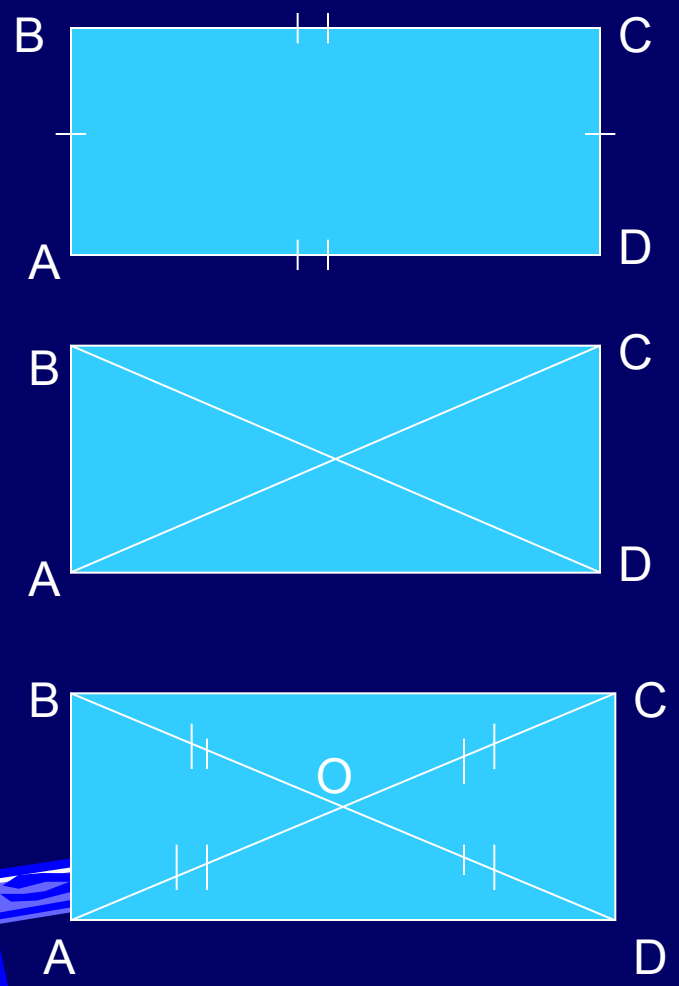

1. Противоположные стороны равны (AB=CD; BC=AD)

2. Диагонали равны (AC=BD)

3. Диагонали точкой пересечения делятся пополам (AO=OC; BO=OD)

Признак

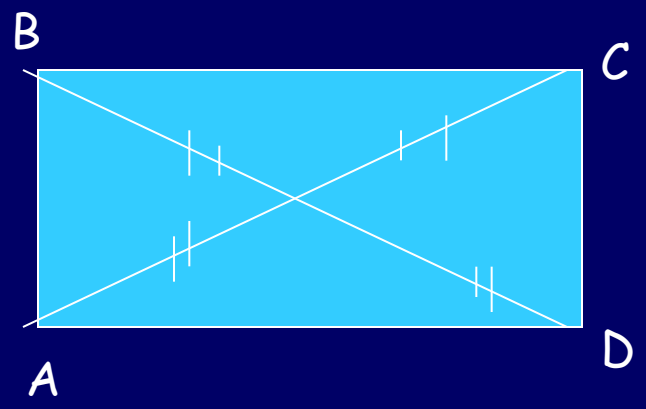

- Если в параллелограмме диагонали равны, то это прямоугольник (AC=BD)

Сказка о прямоугольнике

- В царстве-государстве геометрических фигур жил-был прямоугольник . Он все время завидовал квадрату.
  - Я такой неуклюжий! - жаловался он. - Если поднимусь во весь рост, становлюсь высокий и узким, вот таким ! А если лягу на бок, становлюсь низким и толстым, вот таким . А ты всегда остаешься одинаковым, - сказал он, обращаясь Квадрату. - И стоя, и лежа, и сидя!
  - Да уж! - с гордостью отвечал Квадрат. - У меня все стороны равны! И Квадрат переворачивался с боку на бок, но его рост и ширина при этом не изменялись.

- А однажды случилось вот что. Один Человек заблудился в лесу. Он шел наугад и встретил Квадрат и Прямоугольник. Поскольку у Квадрата был очень важный вид, Человек обратился к нему: "Можно я заберусь на вас и посмотрю, где мой дом?" Квадрат согласился и подставил Человеку свои бока. Человек сначала забрался на одну его сторону, но ничего не увидел из-за деревьев. Потом он попросил Квадрат перевернуться, но и на этот раз ничего не увидел, поскольку все стороны Квадрата равны.
  - Господин Квадрат! - взмолился Человек. - Помогите мне хотя бы через речку перебраться!
  Квадрат подошел к речке и попытался дотянуться до другого берега, но... Плюх! - и упал в воду.
  - Может быть, я смогу помочь вам? - скромно спросил Человека Прямоугольник. Он встал во весь рост, Человек забрался на него и оказался выше деревьев! Он увидел свой дом и узнал, куда идти. Тогда Прямоугольник лег на бок и стал мостом.
  - А вы, оказывается, полезная фигура! - с удивлением сказал Квадрат Прямоугольнику.
  - Ну, что вы! - скромно ответил Прямоугольник. - Просто мои стороны разной длины: две длинные и две короткие...

Прямоугольник в жизни

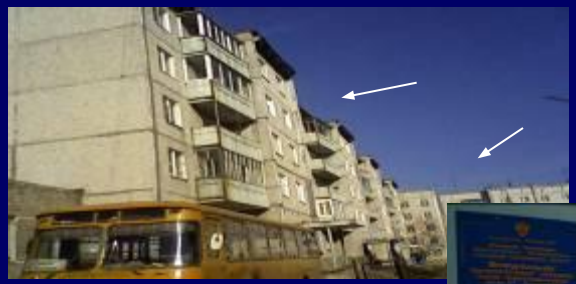

1.

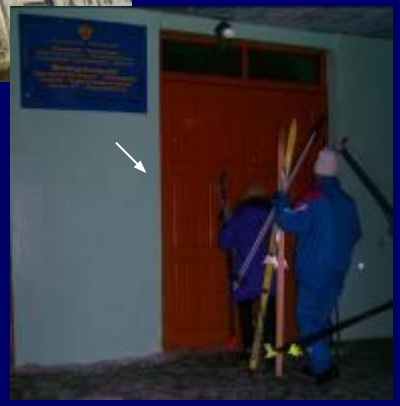

За основу строительства дома берут прямоугольник

2.

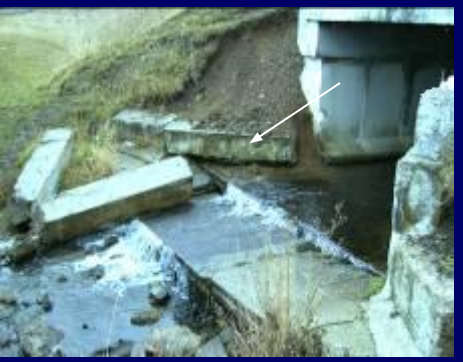

Двери нашей школы

3.

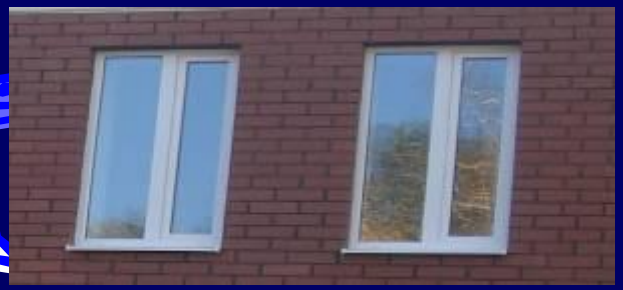

Бетонные плиты

4.

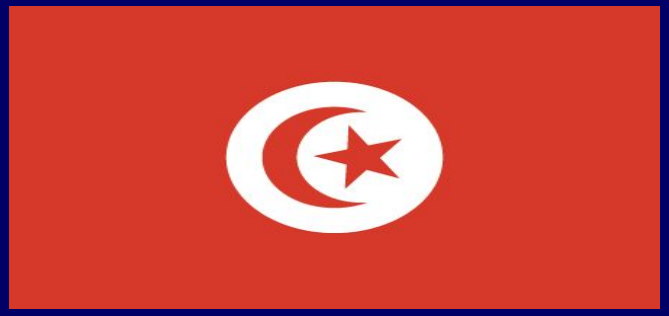

Окна в доме

5.

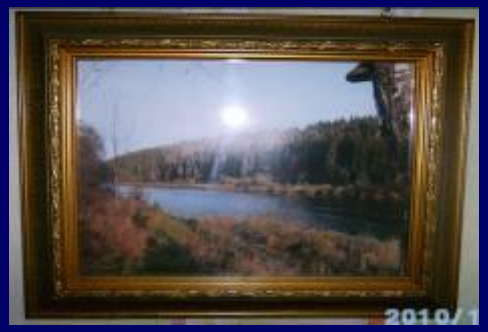

Флаг

6.

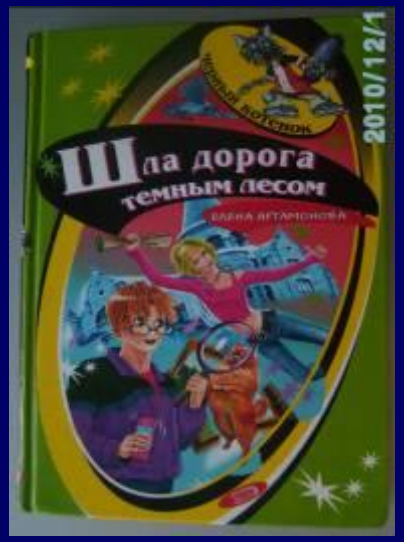

Картины

7.

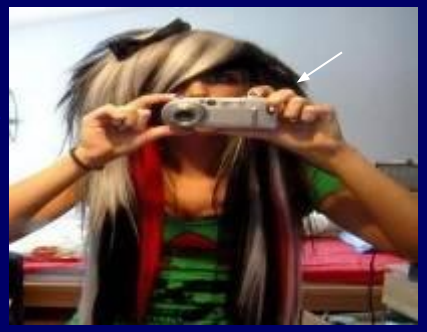

Книги

8. Фотоаппарат

И многое другое……..

Площадь прямоугольника

$$S = a \cdot b$$

S – площадь прямоугольника

a - сторона прямоугольника

b - сторона, смежная со стороной a

Периметр прямоугольника

$$P = 2(a + b)$$

P – периметр прямоугольника

a - сторона прямоугольника

b - сторона, смежная со стороной a

Задачки

1.

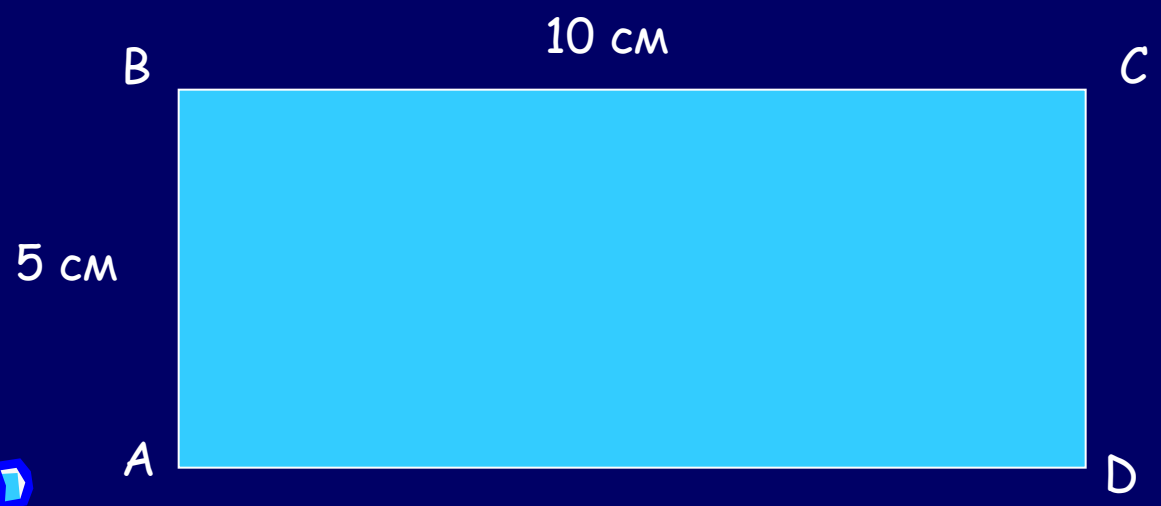

Сторона прямоугольника ВС = 10 см, АВ = 5 см. Найдите другие стороны прямоугольника.

- 2.

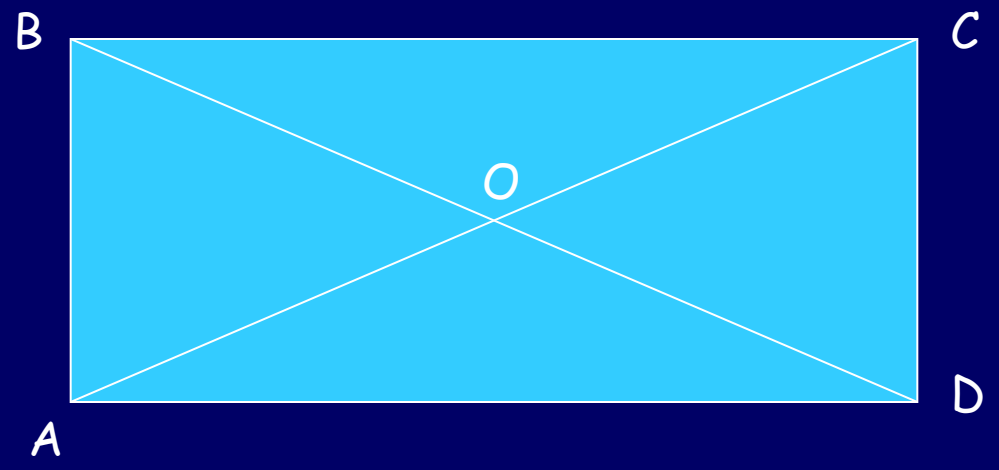

В прямоугольнике диагональ BD = 20 см. Найти длину OC.

3.

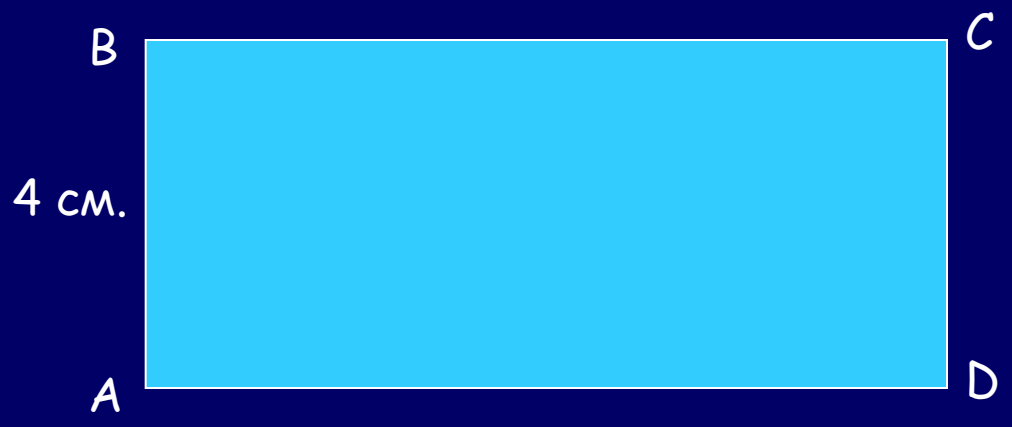

Периметр прямоугольника ABCD = 24см. Найти другие стороны прямоугольника, если AB = 4см.

Ответы к задачам

1. Ответ: CD = 5см. ; AD = 10см.
2. Ответ: OC = 5 см.
3. Ответ: BC =8см. ; CD =4см. ; AD = 8см.

Ссылки

- http://detklass.narod.ru/lessons_27.html (сказка о прямоугольнике)