ПРЯМОУГОЛЬНЫЙ ТРЕУГОЛЬНИК

Презентация разработана учителем математики МОУ «Корниловская средняя школа» Купцовой Е.В.

ПРЯМОУГОЛЬНЫЙ ТРЕУГОЛЬНИК-

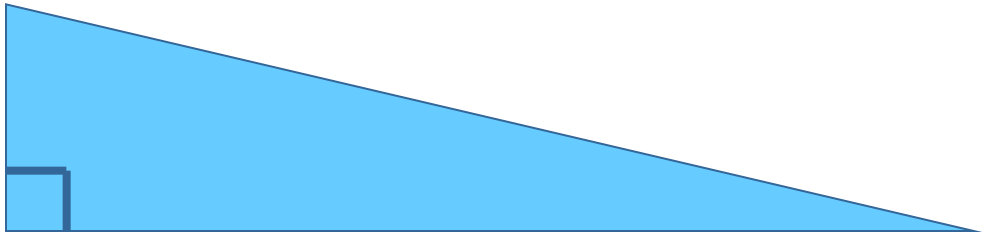

ЭТО ТРЕУГОЛЬНИК, В КОТОРОМ ОДИН ИЗ УГЛОВ ПРЯМОЙ (90°)

СТОРОНЫ ПРЯМОУГОЛЬНОГО ТРЕУГОЛЬНИКА

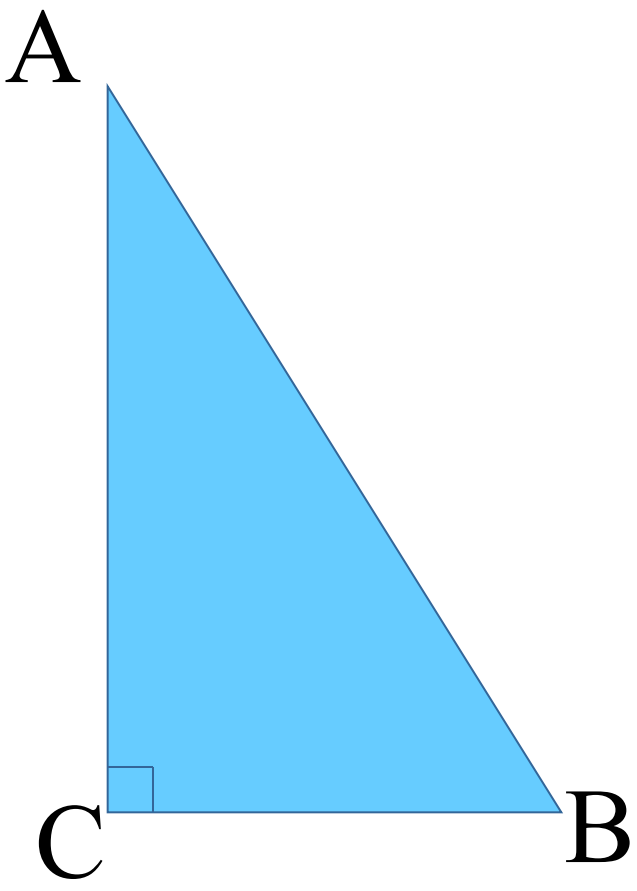

- **АВ – ГИПОТЕНУЗА**
- **АС – КАТЕТ**
- **ВС - КАТЕТ**

ПРИЗНАКИ РАВЕНСТВА ПРЯМОУГОЛЬНЫХ ТРЕУГОЛЬНИКОВ

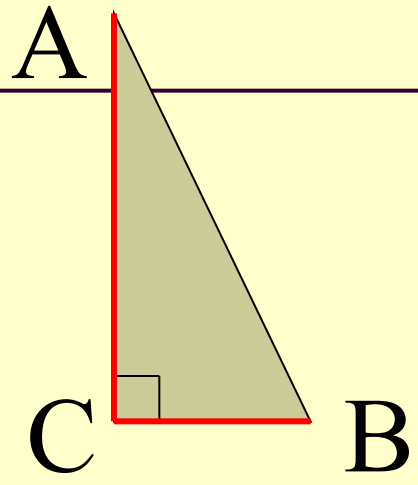

$AC=A_1C_1$

$BC=B_1C_1$

1.

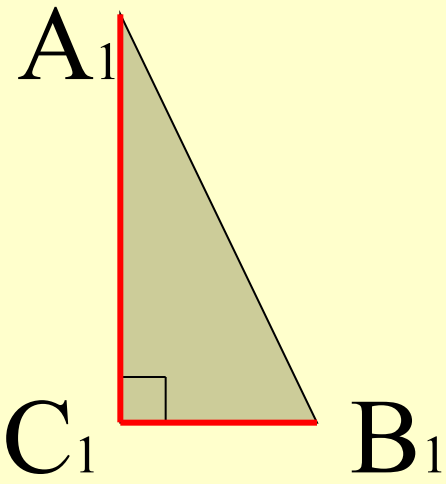

Если катеты одного прямоугольного треугольника соответственно равны катетам другого прямоугольного треугольника, то такие треугольники равны.

$AC = A_1C_1$

$\angle A = \angle A_1$

2.

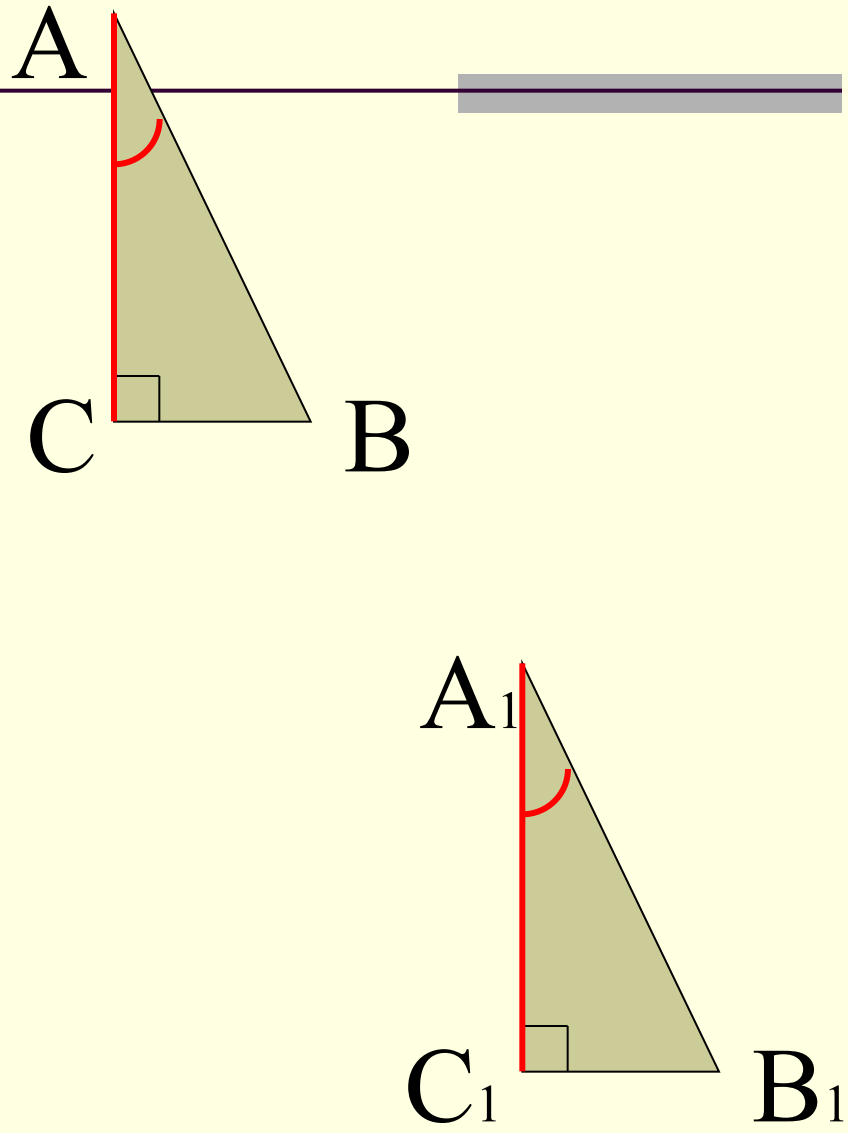

Если катет и прилежащий к нему острый угол одного прямоугольного треугольника соответственно равны катету и прилежащему к нему острому углу другого, то такие треугольники равны.

$AB = A_1B_1$

$\angle A = \angle A_1$

3.

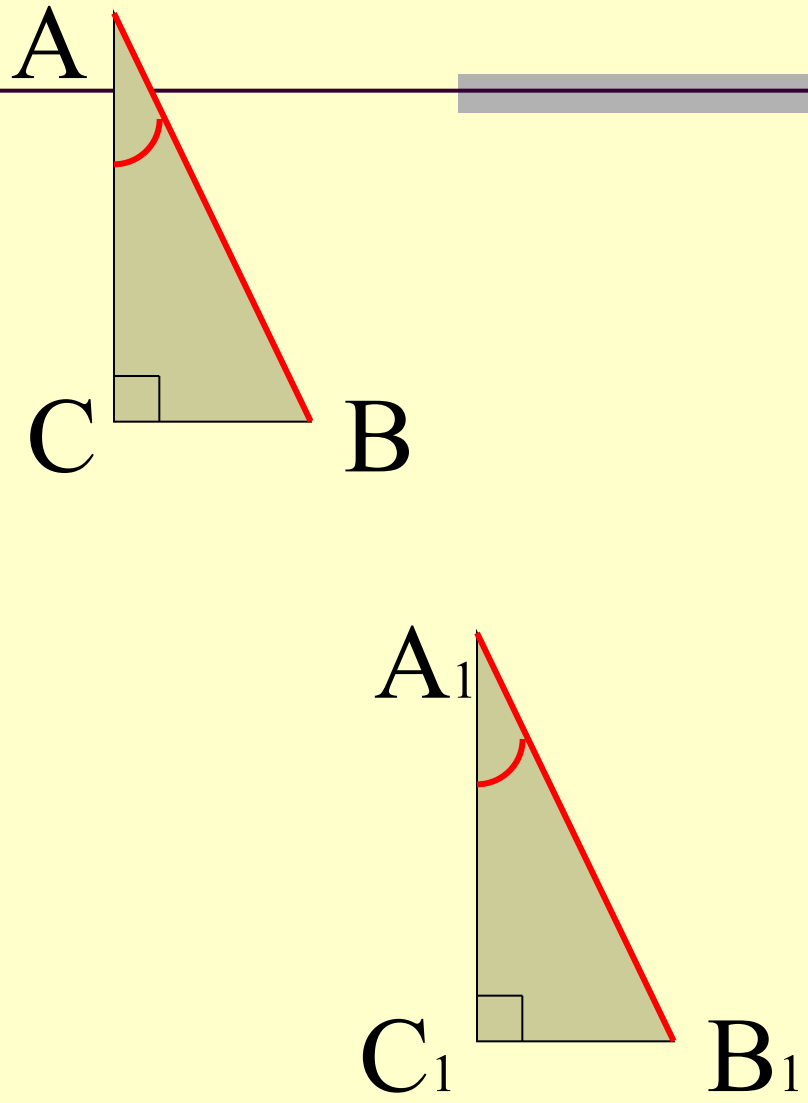

Если гипотенуза и острый угол одного прямоугольного треугольника соответственно равны гипотенузе и острому углу другого, то такие треугольники равны.

$AB=A_1B_1$

$BC=B_1C_1$

4.

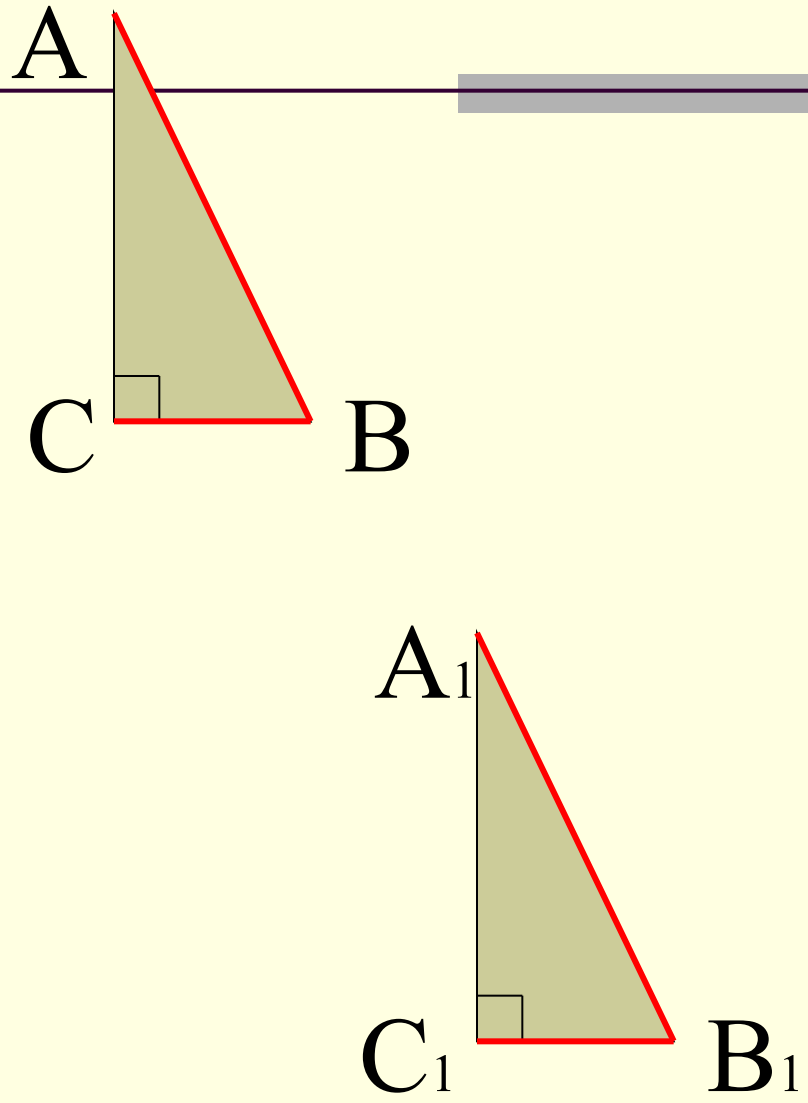

Если гипотенуза и катет одного прямоугольного треугольника соответственно равны гипотенузе и катету другого, то такие треугольники равны.

НЕКОТОРЫЕ СВОЙСТВА ПРЯМОУГОЛЬНОГО ТРЕУГОЛЬНИКА

ТЕОРЕМА ПИФАГОРА

В прямоугольном треугольнике квадрат гипотенузы равен сумме квадратов катетов.

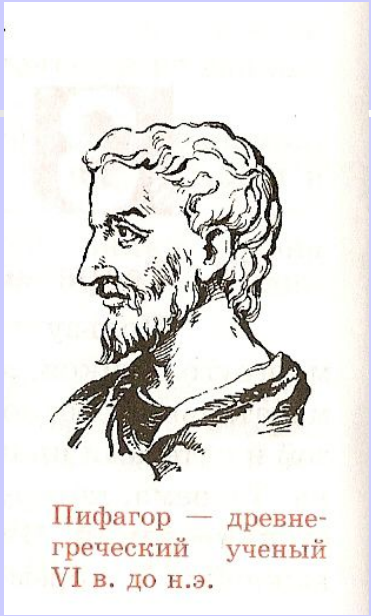

$$AC^2 + BC^2 = AB^2$$

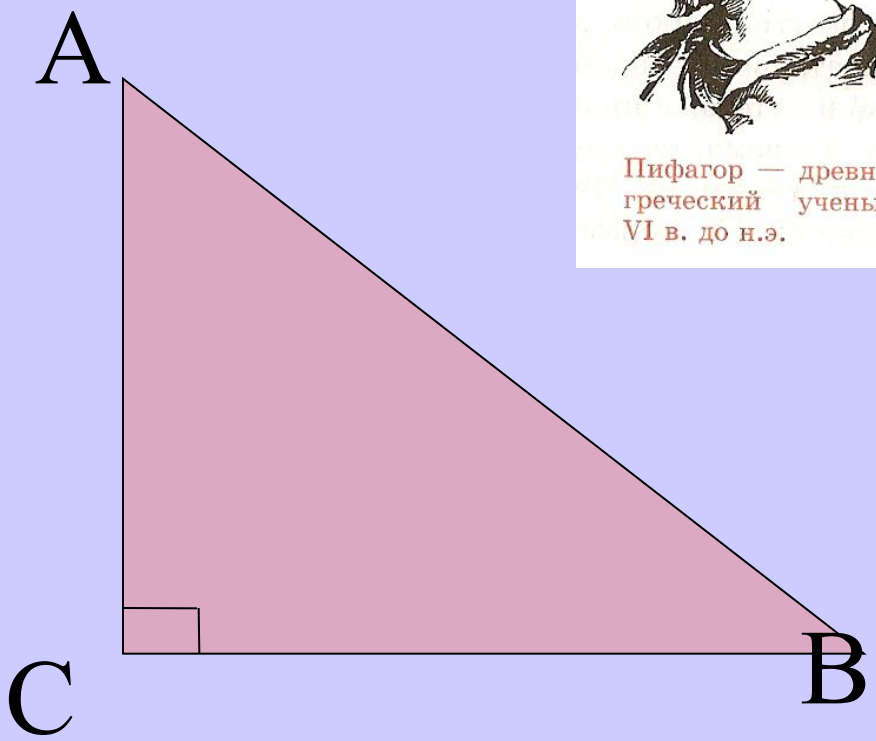

Сумма острых углов прямоугольного треугольника равна 90°

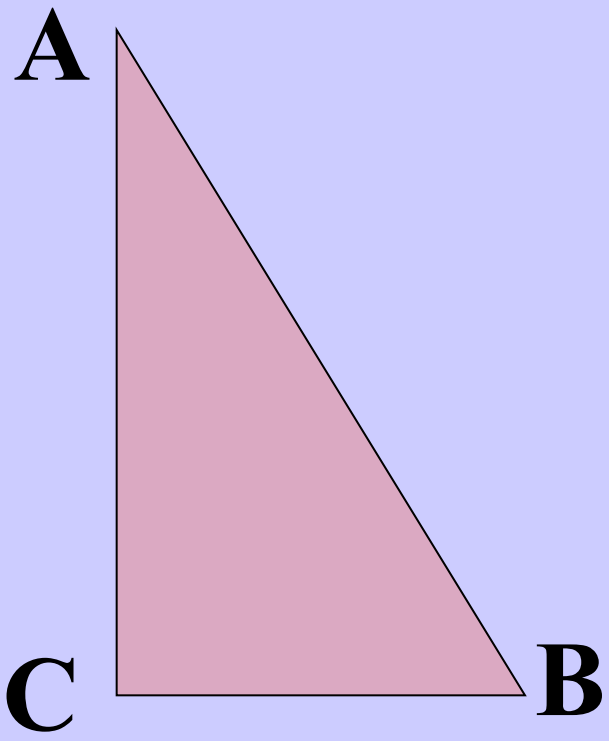

$\angle C = 90°$

$\angle A + \angle B = 90°$

В прямоугольном равнобедренном треугольнике острые углы равны 45°.

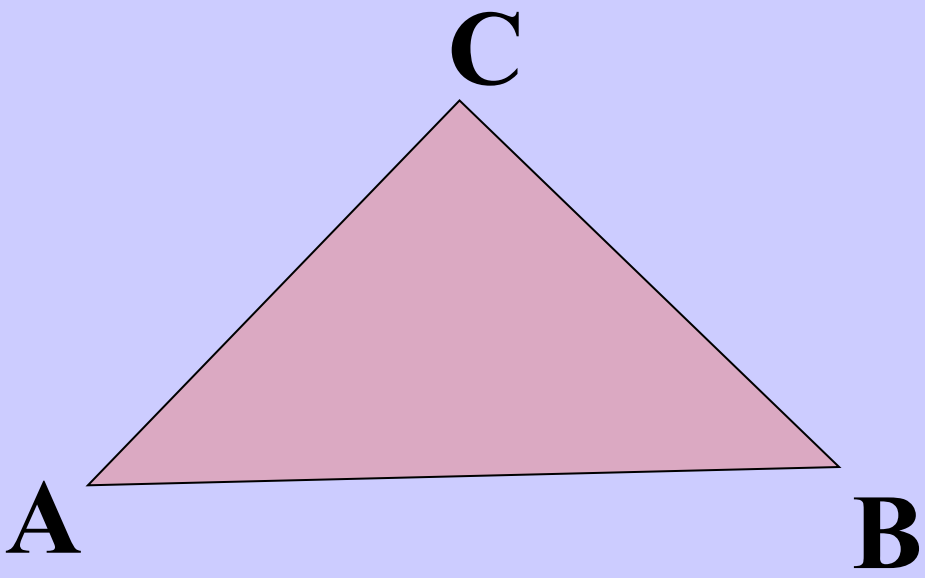

$\angle C = 90°$

$AC = BC$

$\angle A = 45°$

$\angle B = 45°$

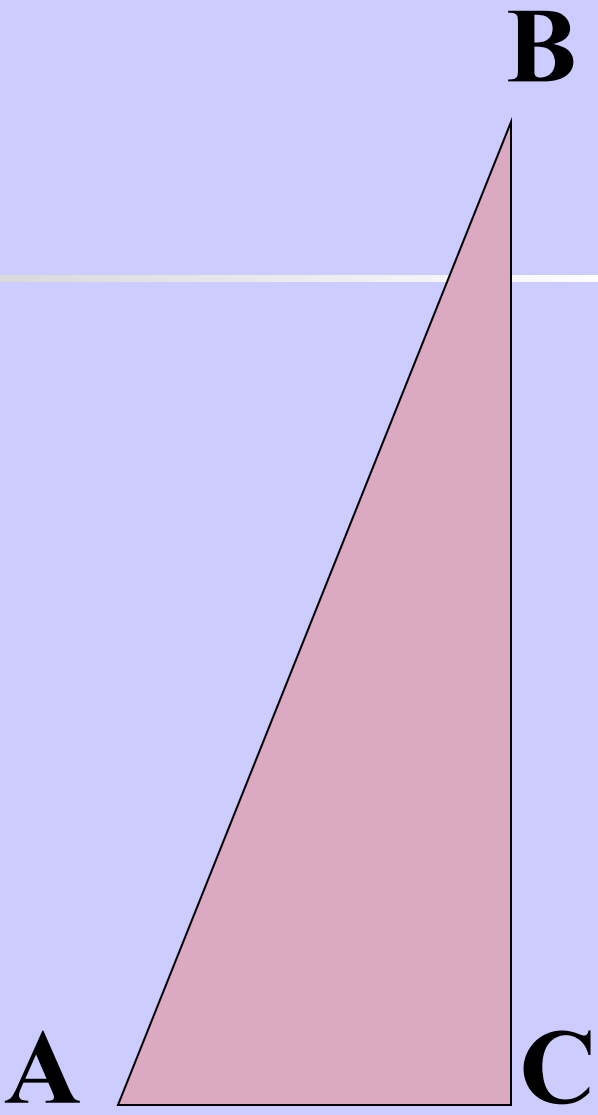

Катет прямоугольного треугольника, лежащий против угла в 30°, равен половине гипотенузы.

$$\angle B = 30^\circ \quad \Rightarrow$$

$$AC = AB/2$$

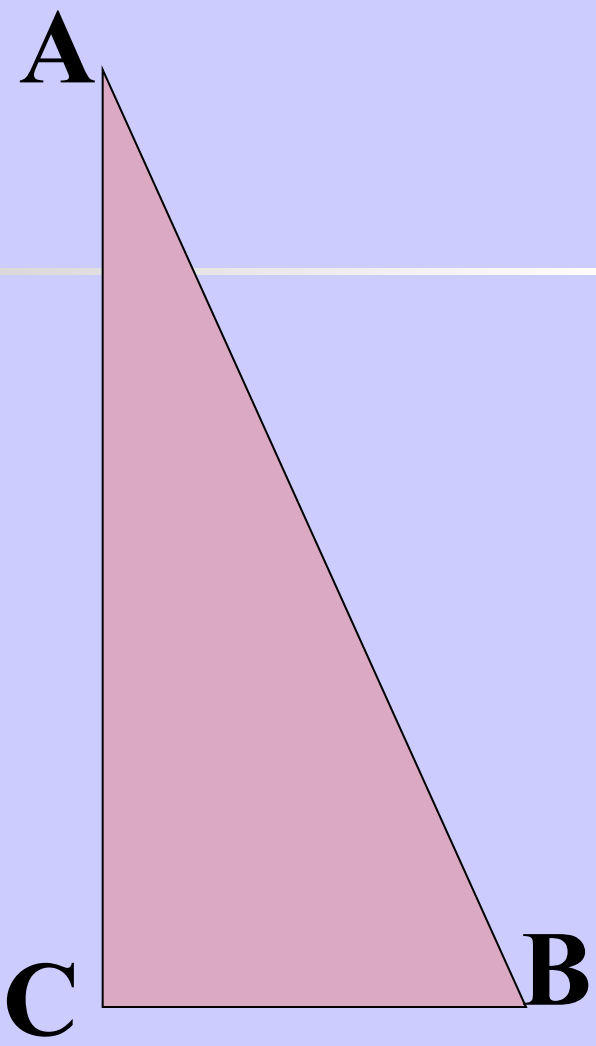

Если катет прямоугольного треугольника равен половине гипотенузы, то угол, лежащий против этого катета, равен 30°.

$$AC=AB/2 \Rightarrow$$

$$\angle B=30°$$

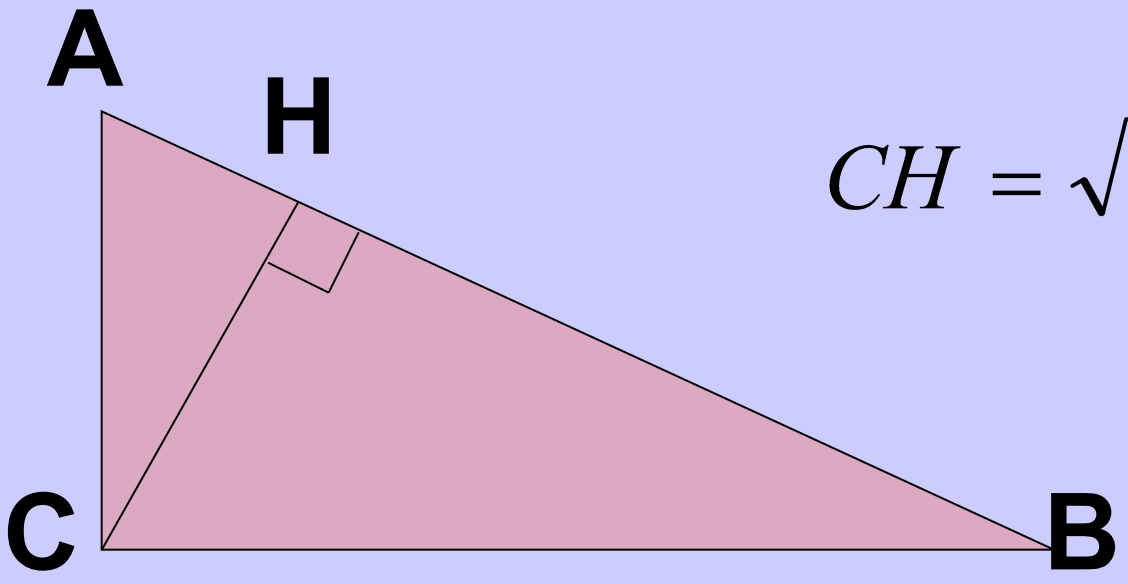

Высота прямоугольного треугольника, проведённая из вершины прямого угла, есть среднее пропорциональное для отрезков, на которые делится гипотенуза высотой.

$$CH = \sqrt{AH \cdot HB}$$

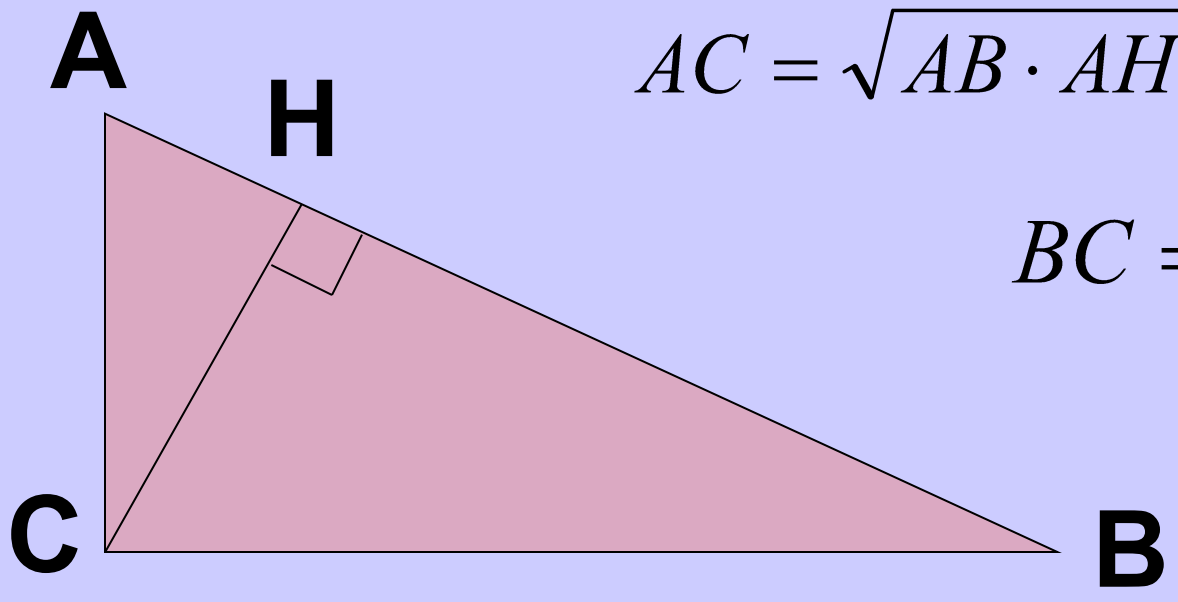

Катет прямоугольного треугольника есть среднее пропорциональное для гипотенузы и отрезка гипотенузы, заключённого между катетом и высотой, проведённой из вершины прямого угла.

$$AC = \sqrt{AB \cdot AH}$$

$$BC = \sqrt{AB \cdot BH}$$