Прямые и кривые линии

2 урок

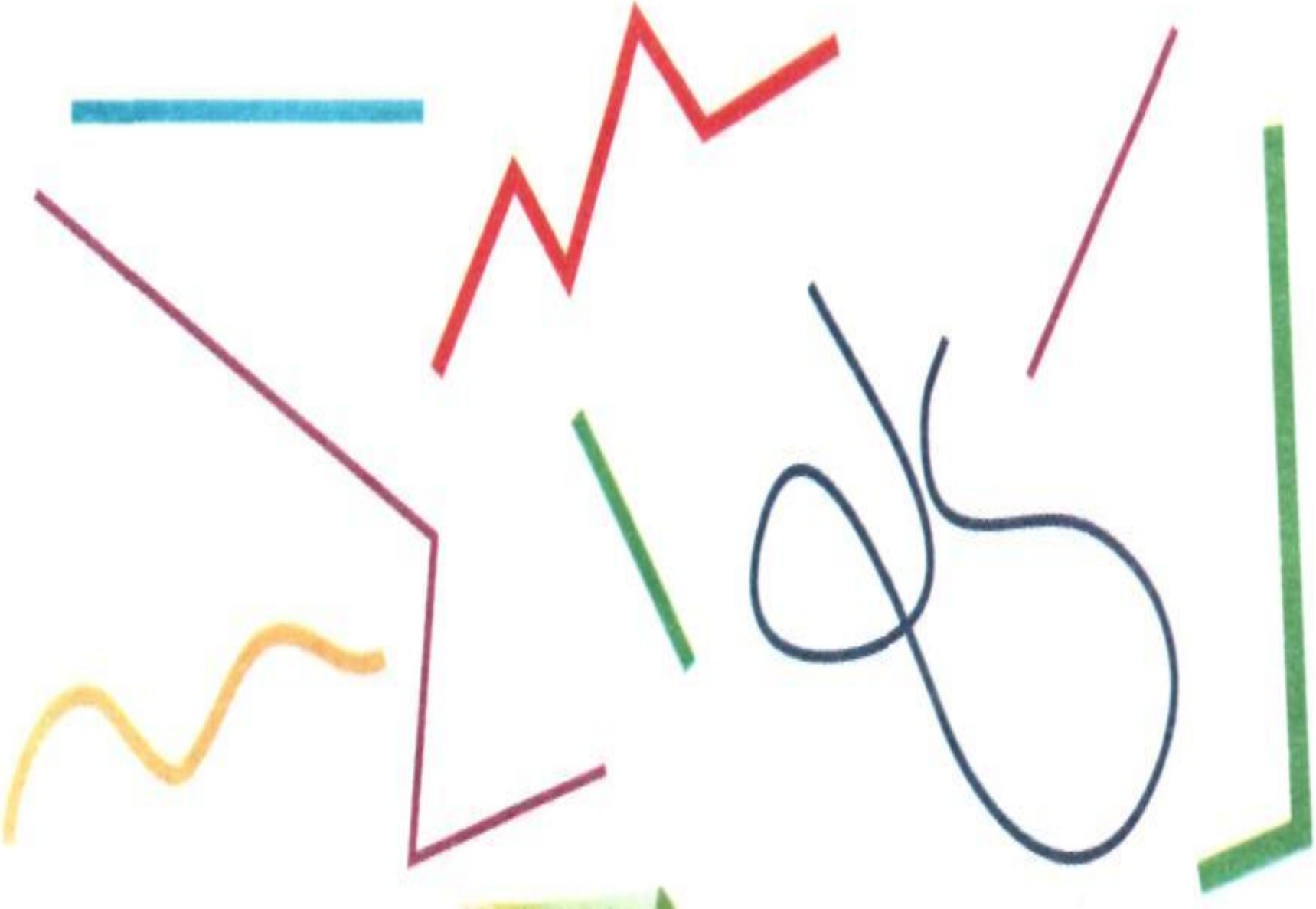

Покажи на рисунке, где прямые линии.

Что лишнее?

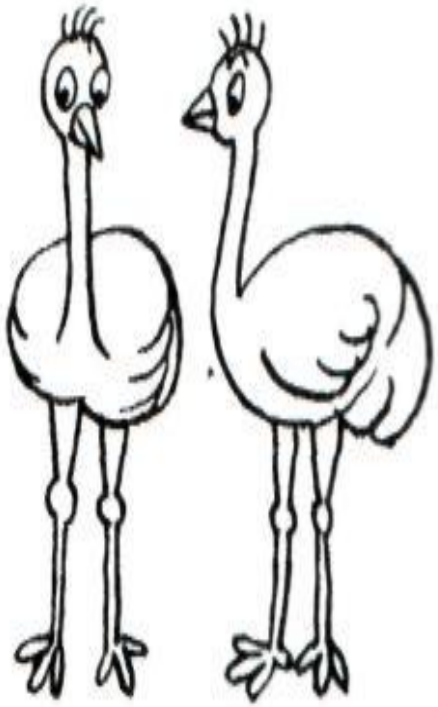

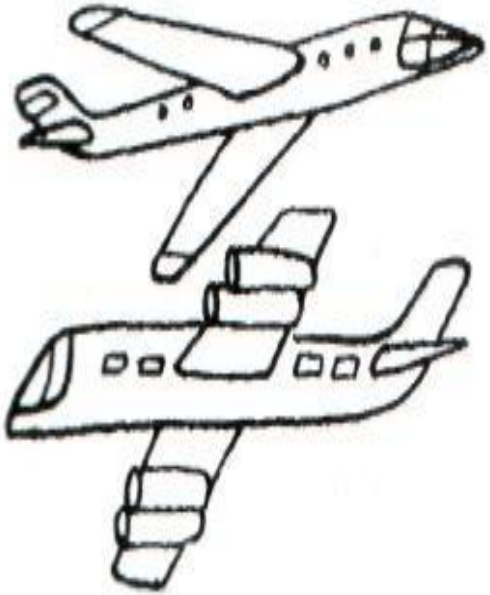

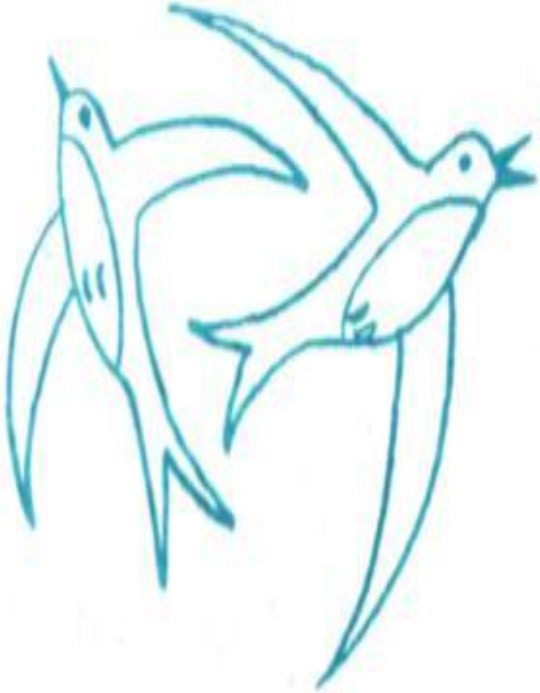

Прочитай, посчитай!

Известно, что сапожек не носит кошка,
Но мама купила кошке сапожки.

Сколько сапожек мама купила,

Чтоб кошка ножки не замочила?

(4)

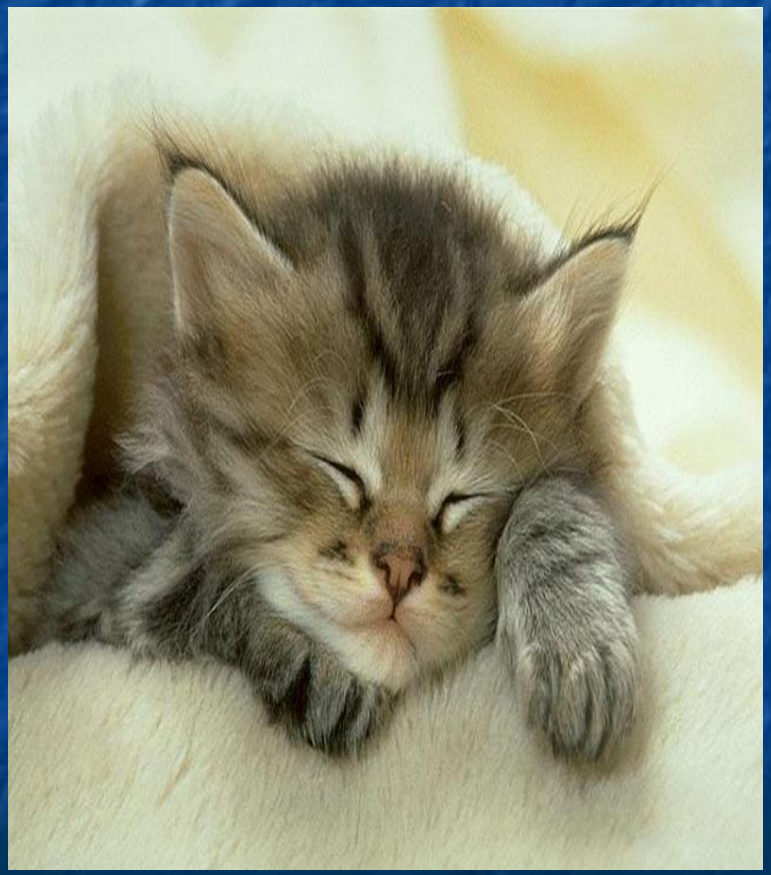

Найди ошибки и зачеркни их крестиком

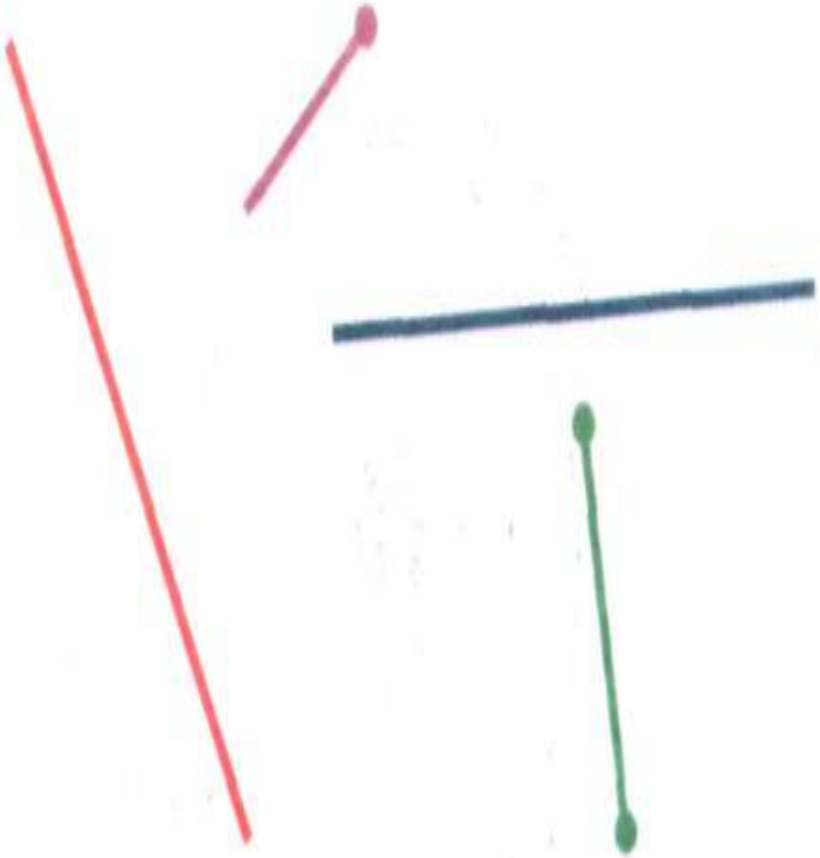

Это прямые линии

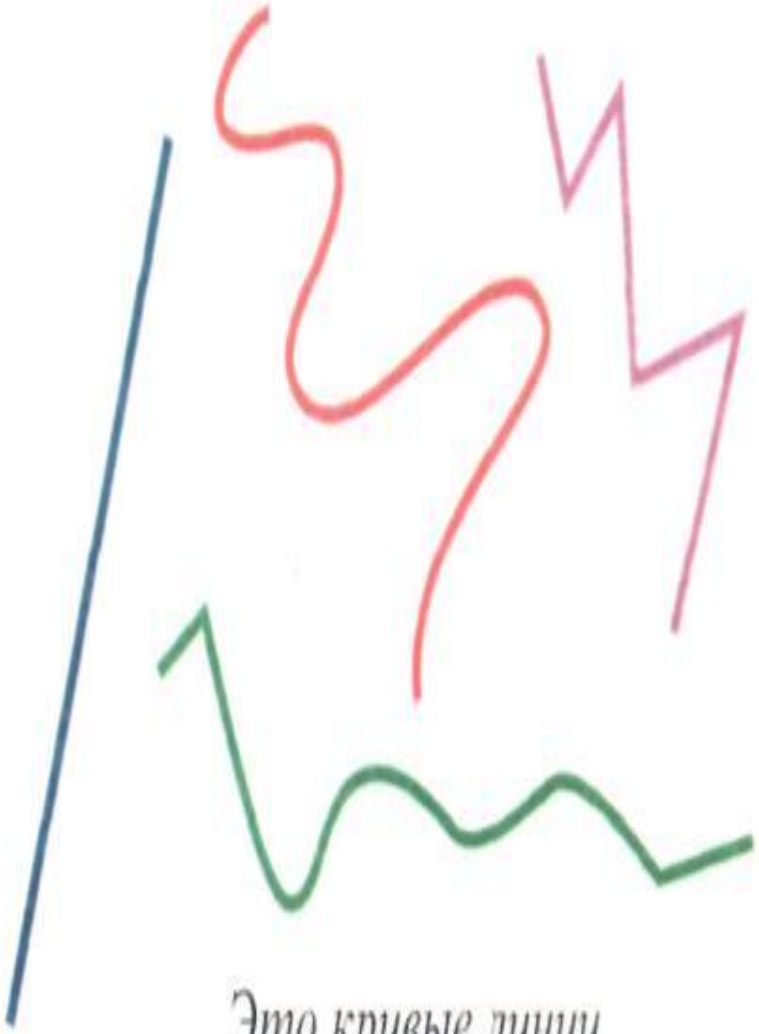

Это кривые линии

(3) Через точку проведи прямые и кривые линии.

(4) Через две точки проведи прямую и кривую линии.

5 Обведи лишнюю линию.

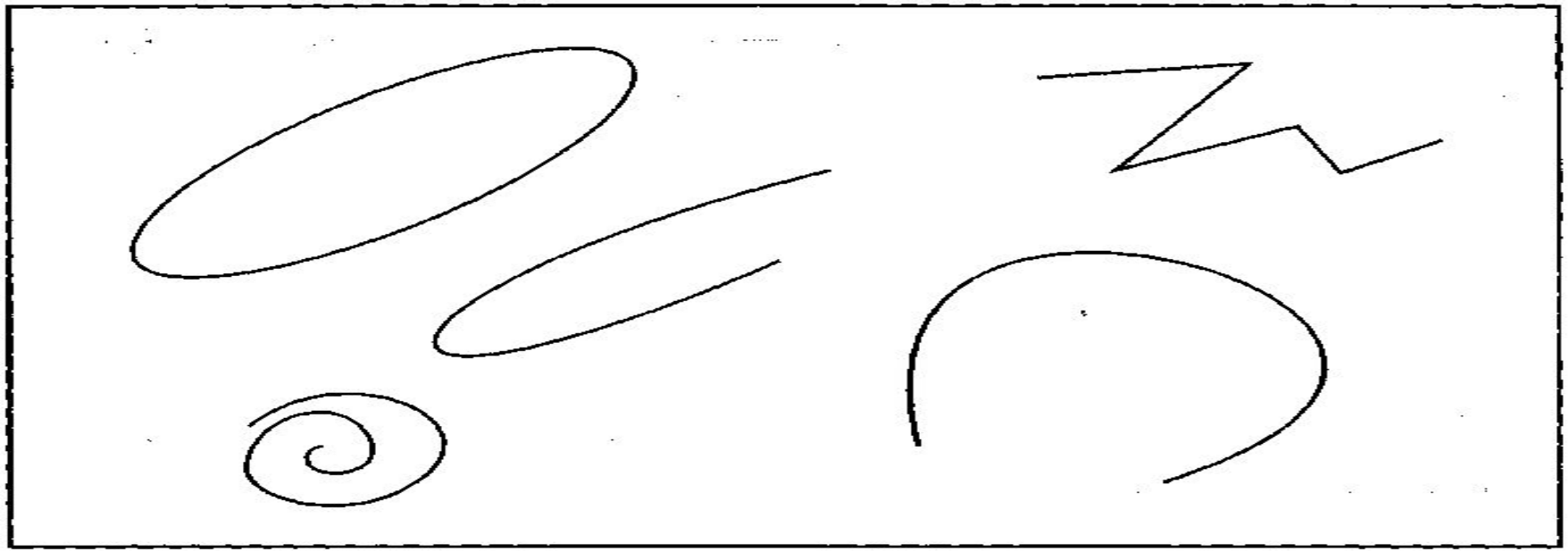

6 Проведи кривую линию через все точки.

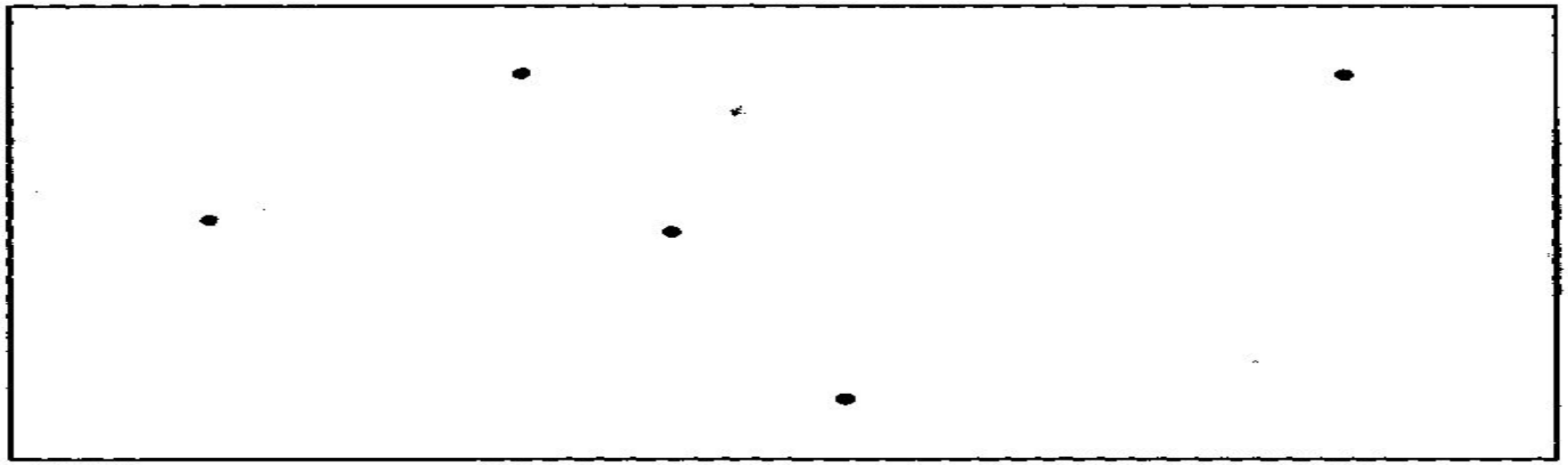