Путешествие в Царство математики

Учитель математики
Лазарева Светлана Николаевна
МКОУ СОШ №26 города Пятигорска

Замок Сказок

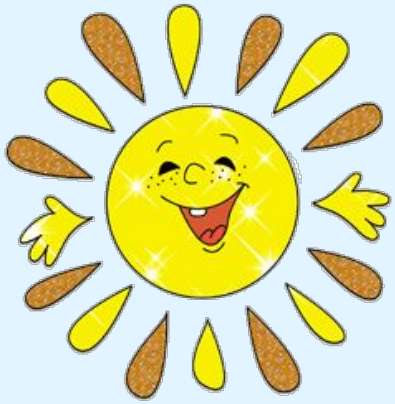

Село Забавных цифр

Полустанок
Куринных ножек

Город Весёлых
математиков

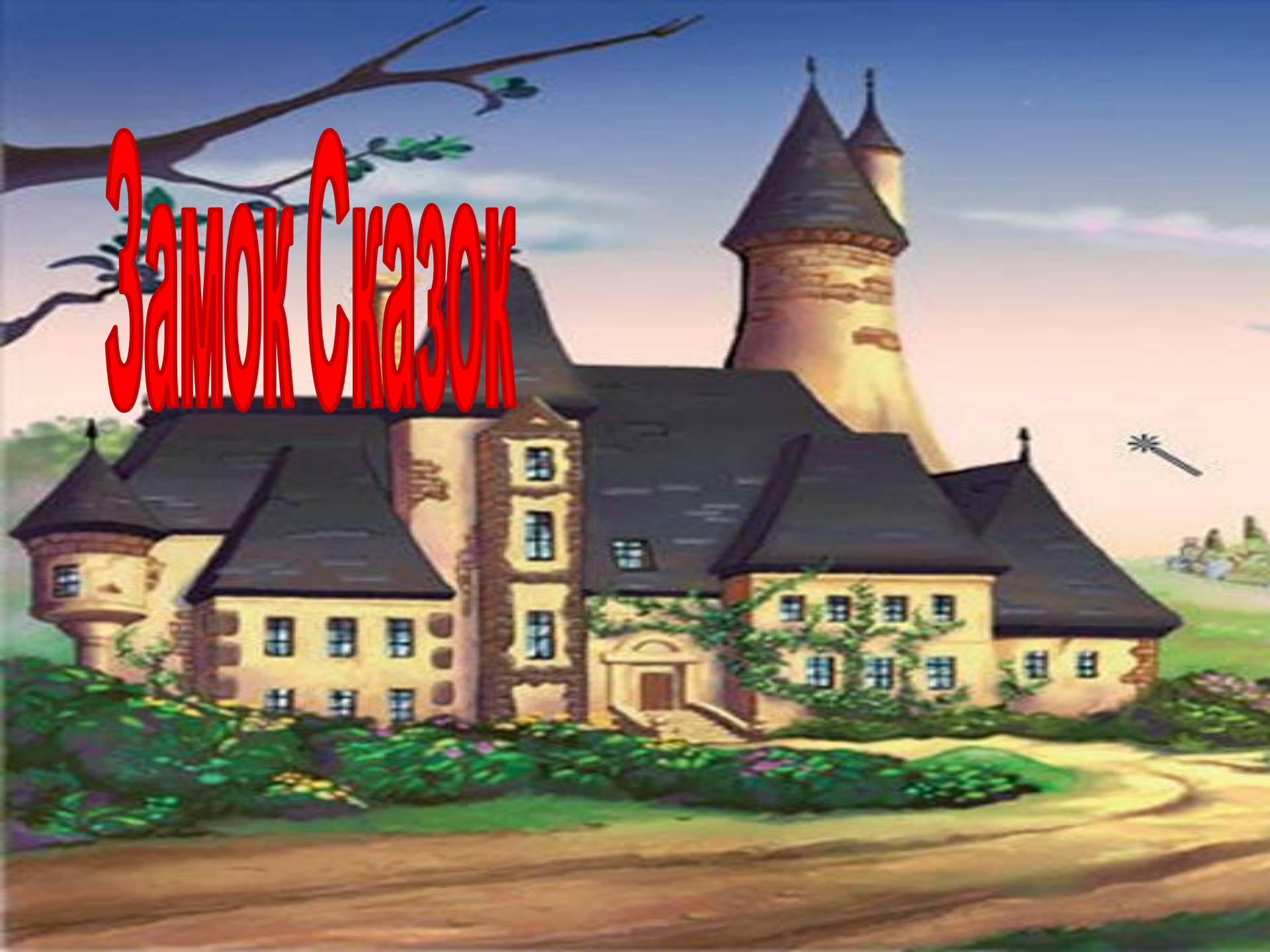
Замок Сказок

Сколько лет жили старик со старухой в своей землянке «у самого синего моря»?

33

Сколько братьев – богатырей было у царевны – лебедь?

33

Сколько лет длился сон спящей красавицы?

100

Сколько раз приплывала рыбка к старику?

6

Сколько раз князь Гвидон летал к отцу?

3

Сколько оловянных солдатиков было в коробке?

25

Село Забавн ых цифр

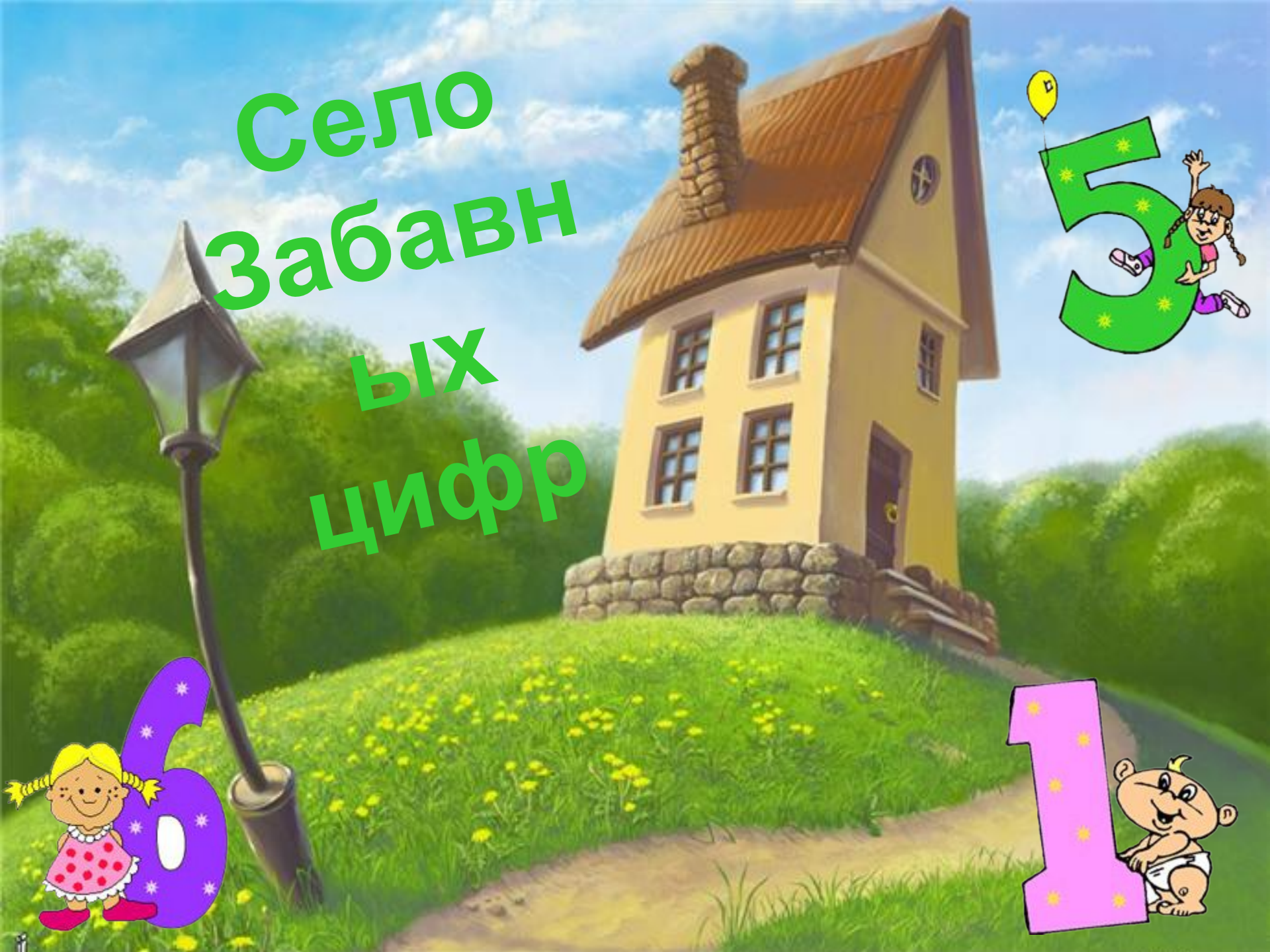

1 команда.

1) $2^3 - 4 =$;

2) $(6^3 - 16) : 25 =$;

3) $(6^3 + 12^2) : 15 =$;

4) $(3*6)^2 : 9 - 24 =$;

2 команда.

1) $5^2 + 2^3 =$;

2) $(7^3 - 43) : 50 =$;

3) $(5^3 + 13^2) : 21 =$;

4) $12 * 2^3 - (4*8)^2 : 16 =$.

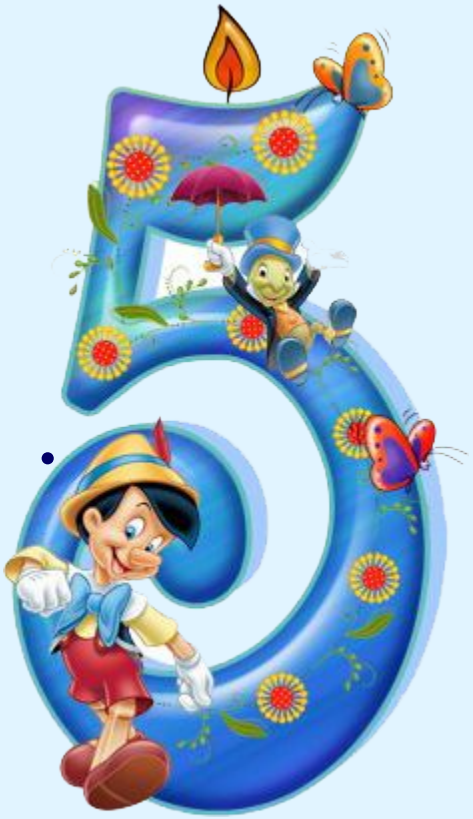

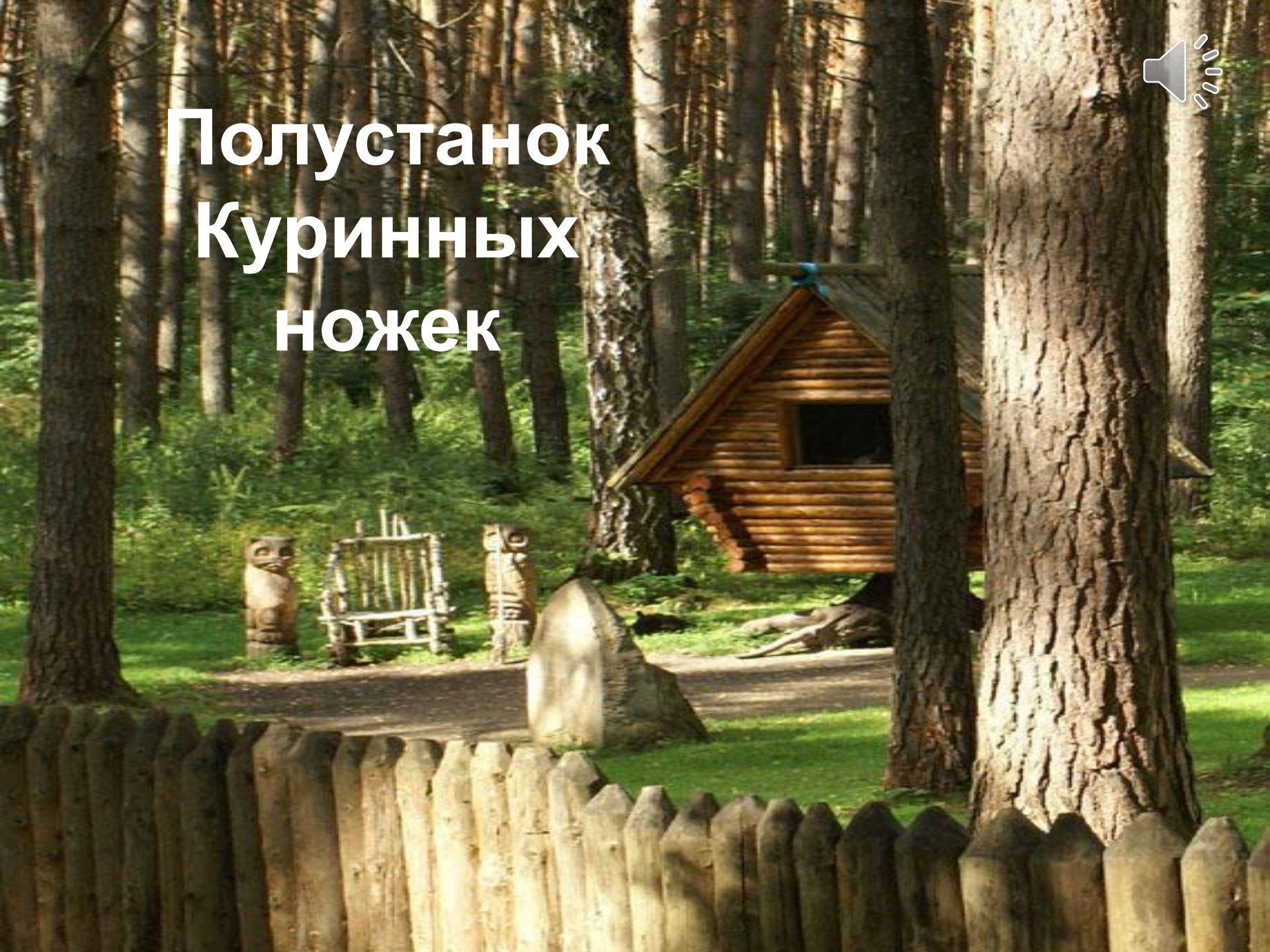
Полустанок
Куринных
ножек

Город Весёлых математиков

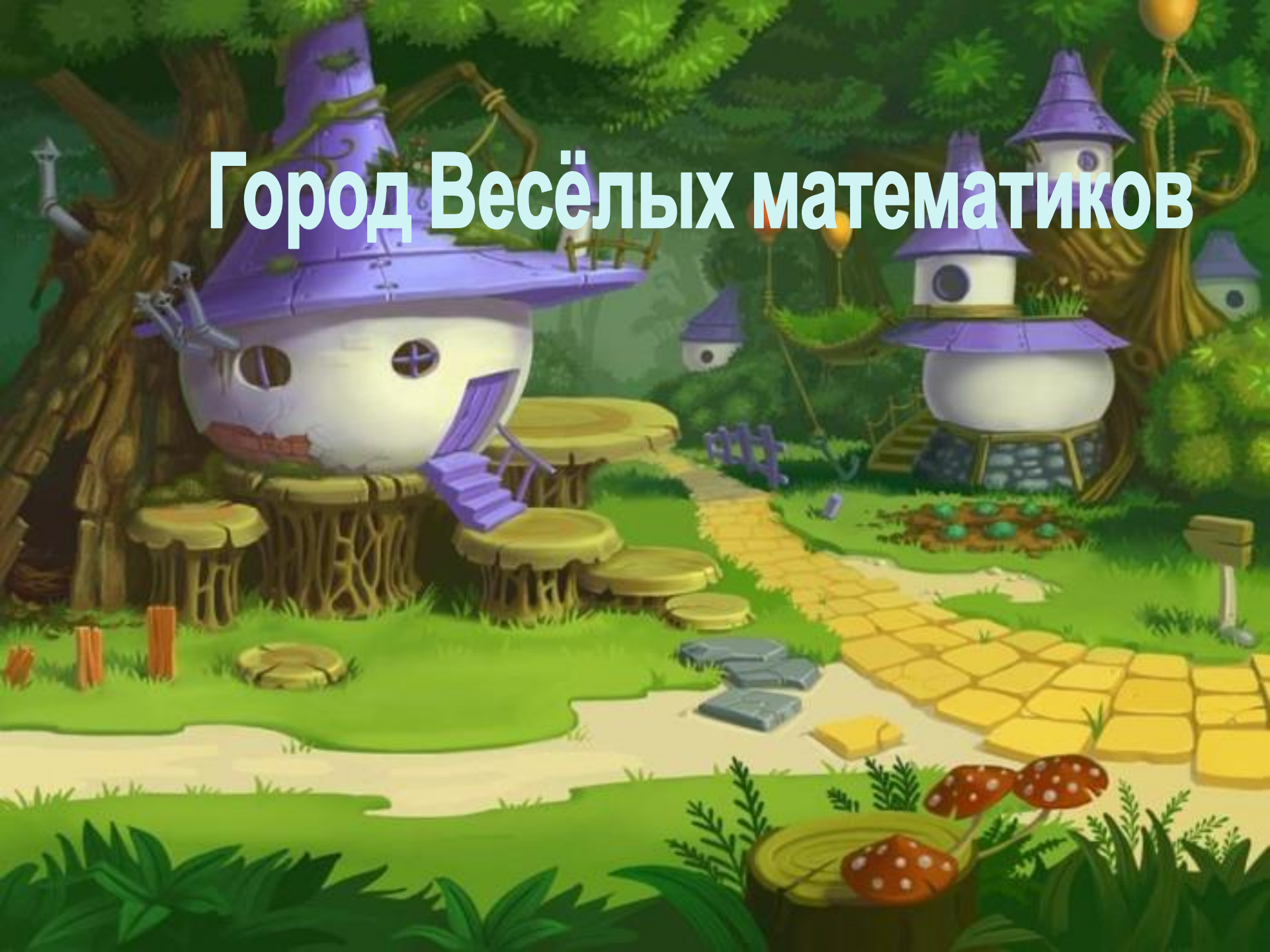

К серой цапле на урок прилетело 7 сорок.

А из них лишь 3 сороки приготовили уроки.

Сколько лодырей сорок прилетело на урок?

4

Я, Серёжа, Коля, Ванда – волейбольная команда.

Женя с Игорем пока – запасных два игрока.

А когда подучатся, сколько нас получится?

6

Мы – большущая семья, самый младший – это я.

Сразу нас не сосчитать!

Юра, Шура, Клаша, Саша и Наташа тоже наша.

Мы по улице идем, говорят что детский дом.

Сосчитайте поскорей, сколько нас в семье

детей?

6

Сидят рыбаки, стерегут поплавки.

Рыбак Корней поймал 13 окуней,

Рыбак Евсей – 4 карасей,

А рыбак Михаил двух сомов изловил.

Сколько рыб рыбаки натаскали из реки?

19

Что за цифра акробатка? Если на голову встанет –

Ровно на 3 меньше станет.

9

Он давно знакомый мой, каждый угол в нём прямой,

Все 4 стороны одинаковой длины.

Вам его представить рад. Как зовут его?

Квадрат

Зайцы пилят бревно. Они сделали 10 распилов. Сколько получилось чурбачков?

11

Когда Коля и Толя были маленькими, они часто пугались, и от страха у них по спинам бегали мурашки. У Коли по спине бегало 27 мурашек, а Толи на 3 мурашки больше. Сколько всего мурашек бегало по спинам у мальчиков?

57

Одеяло убежало, улетела простыня,
И подушка, как лягушка, ускакала от меня.
Я – за свечку, свечка – в печку,
Я – за книжку, та – бежать
И в припрыжку под кровать.
Я хочу напиться чаю, к самовару подбегаю,
Но пузатый от меня убежал, как от огня!
Что такое? Что случилось? Отчего же все кругом
Завертелось, закружилось и помчалось колесом?
Утюги за сапогами, сапоги за пирогами,
Пироги за утюгами, кочерга за кушаком.
Всё вертится, всё кружится и несётся кувырком!..
Сколько предметов убежало от грязнули?

11

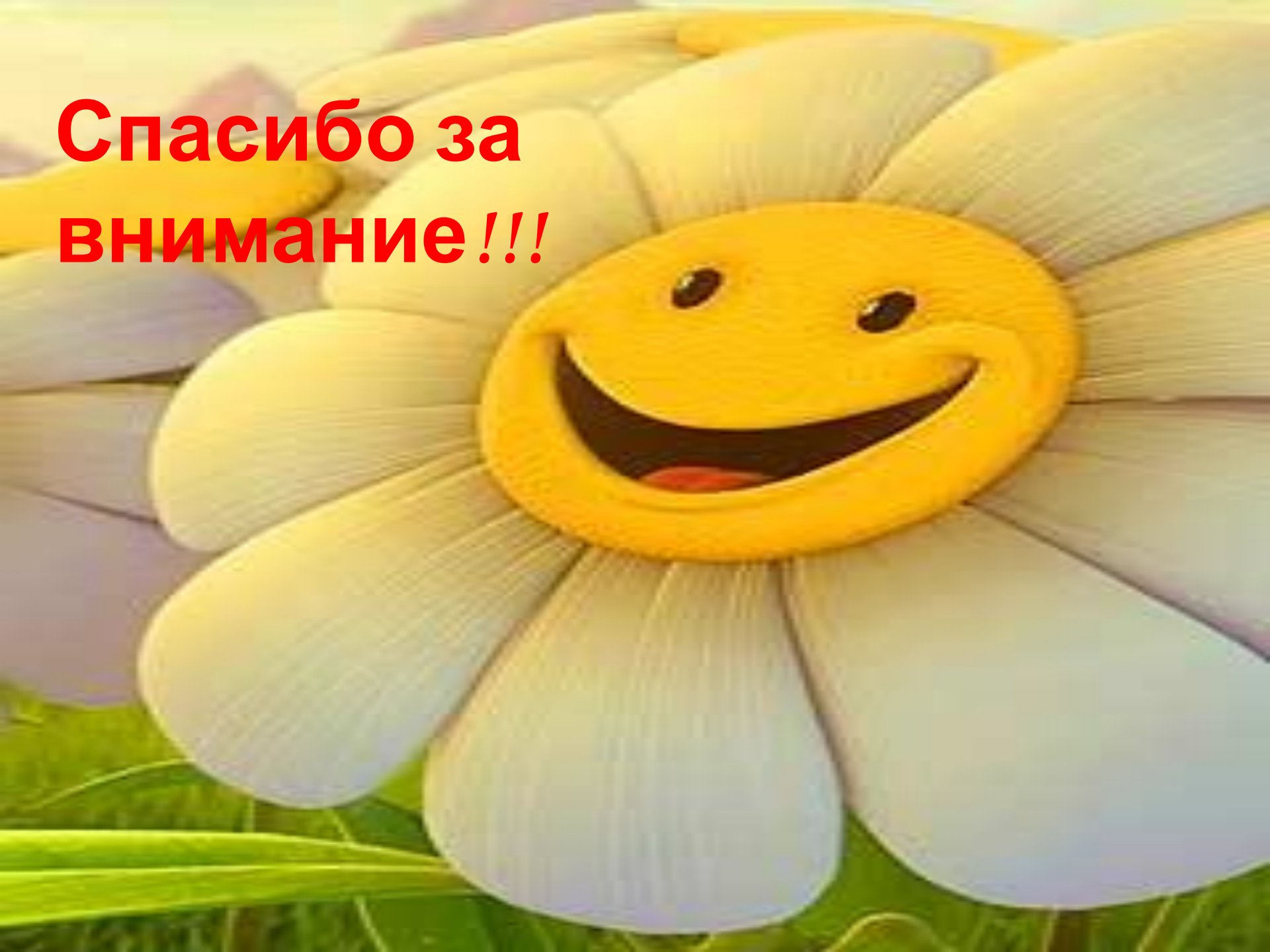
Спасибо за
внимание!!!