Устный счёт

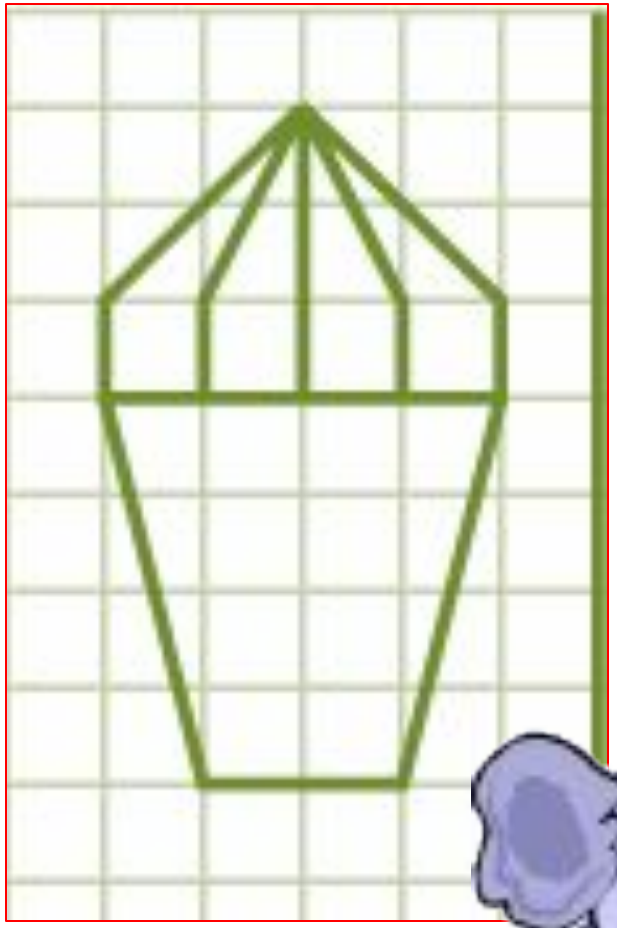

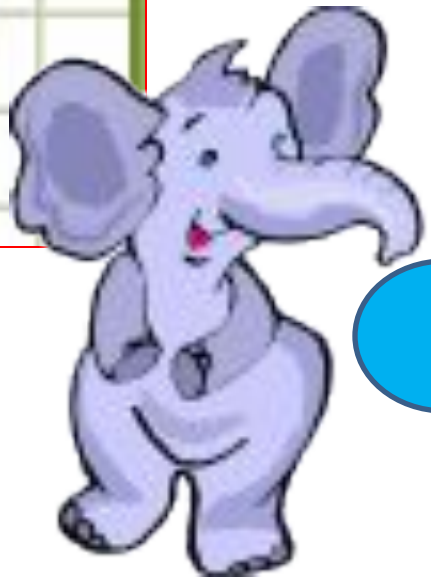

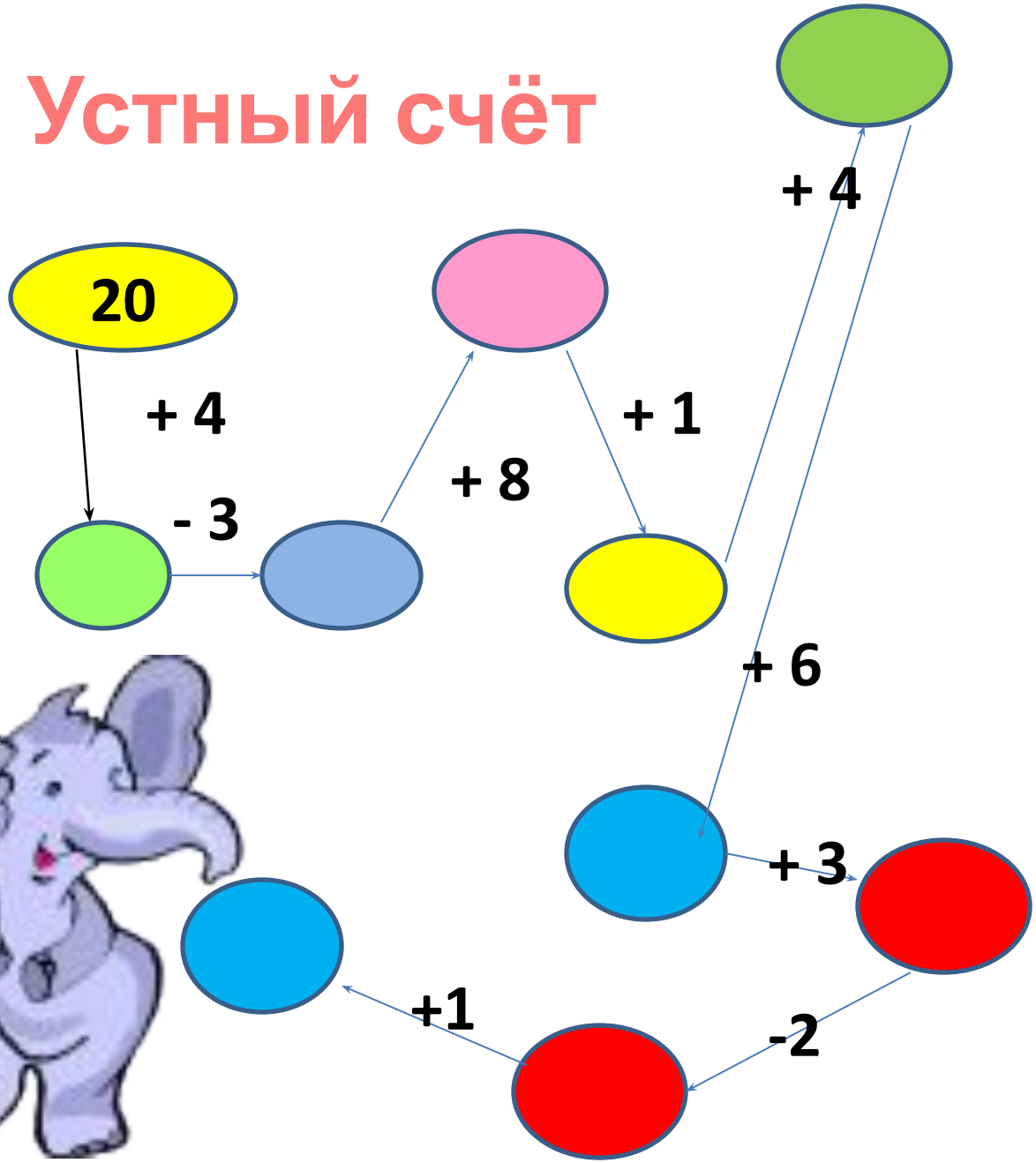

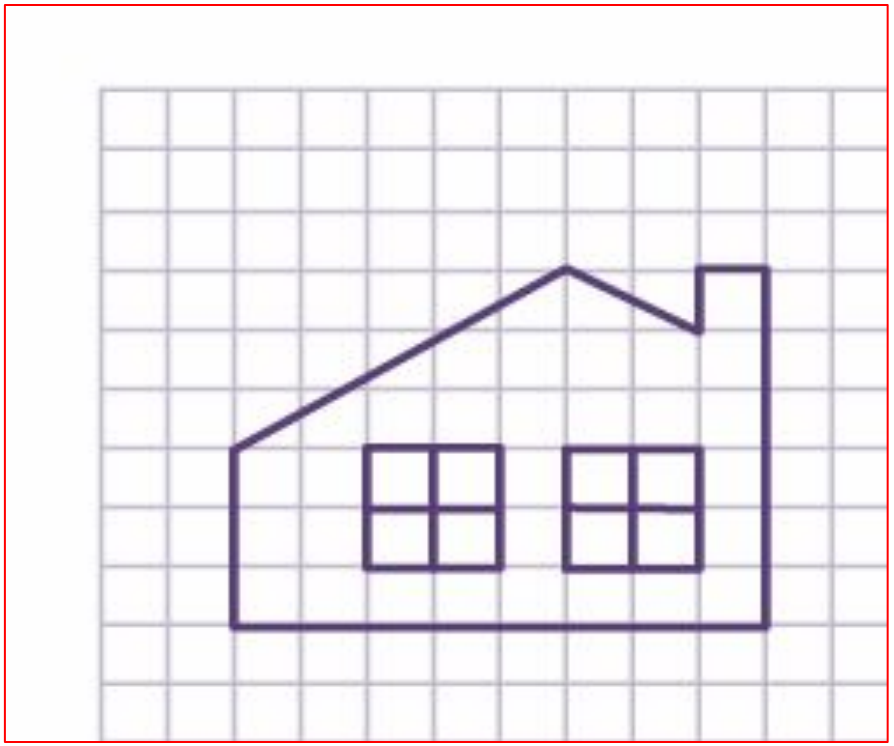

1) Прочитайте числа; какое число самое большое (маленькое).
2) Найти сумму чисел 14 и 20.
3) Найдите сумму чисел 3 и 7.
5) 20 уменьшить на 2.
7) На сколько 9 больше 7.
9) Сколько десятков и единиц в числе 17.
4) 14 увеличить на 2.
6) За 2 тетради заплатили 20 рублей. Сколько стоит одна тетрадь?
8) Найти сумму чисел 17 и 2.
10) Какое число близко к 17 и имеет 2 десятка?

Устный счёт

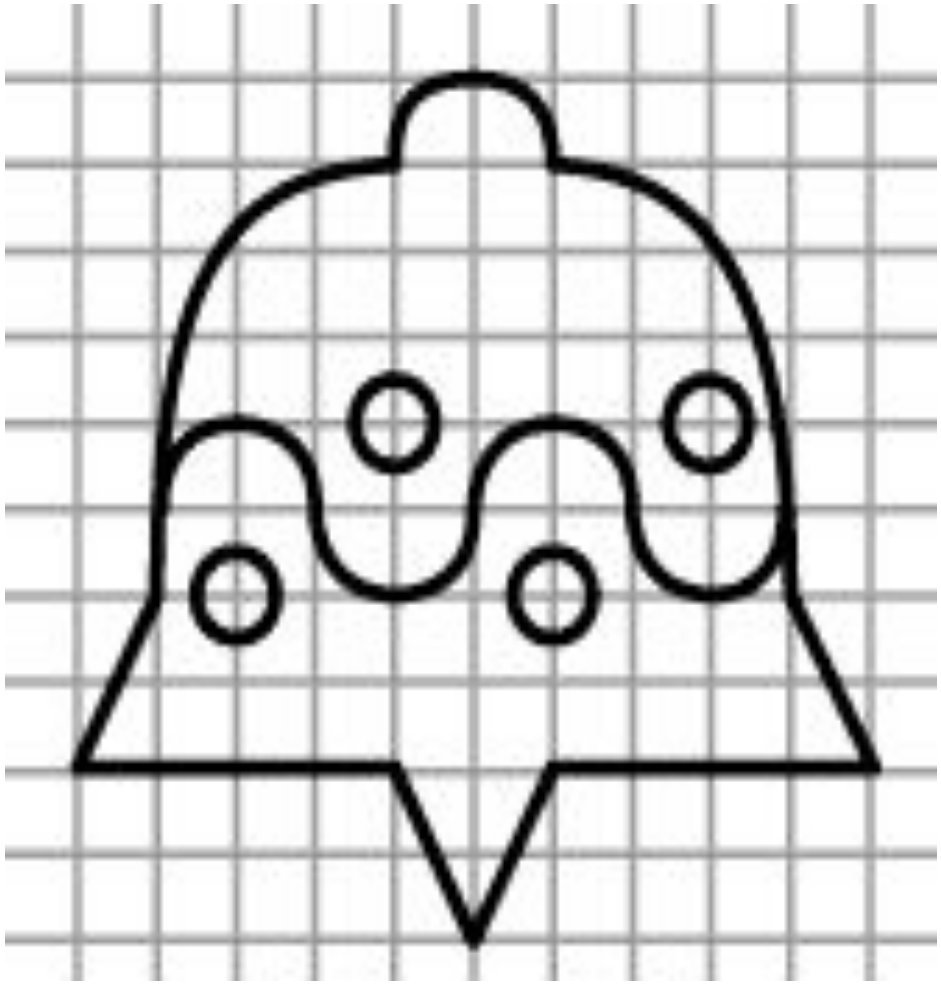

7, 3, 2, 14, 9, 20, 17.

Устный счёт

15-6+2=

55- 10=

17-7-3=

68-38=

47-7+4=

91-71=

33-1+8=

54+25=

5+15-3=

63+22=

18-4-2=

71+18=

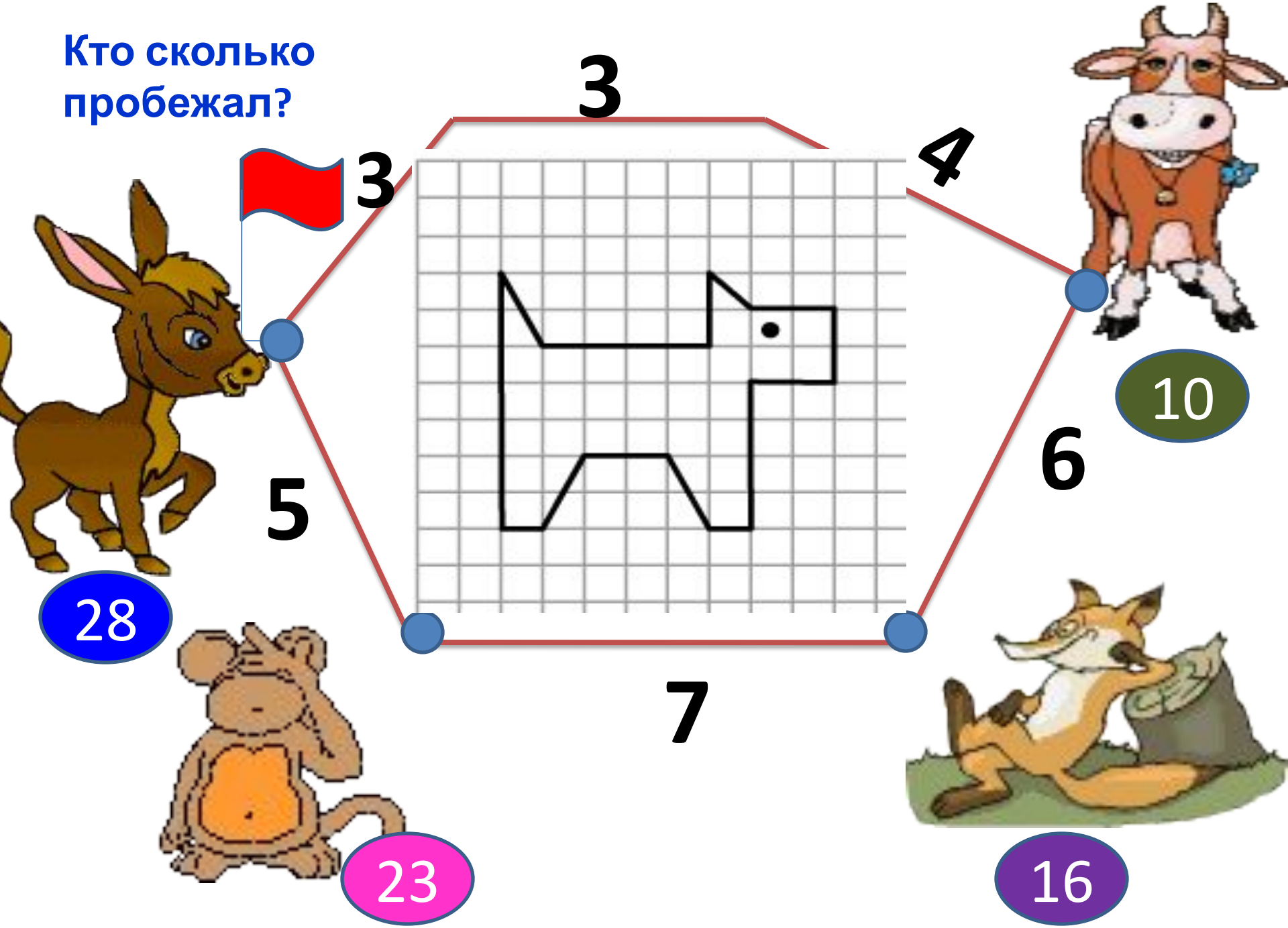

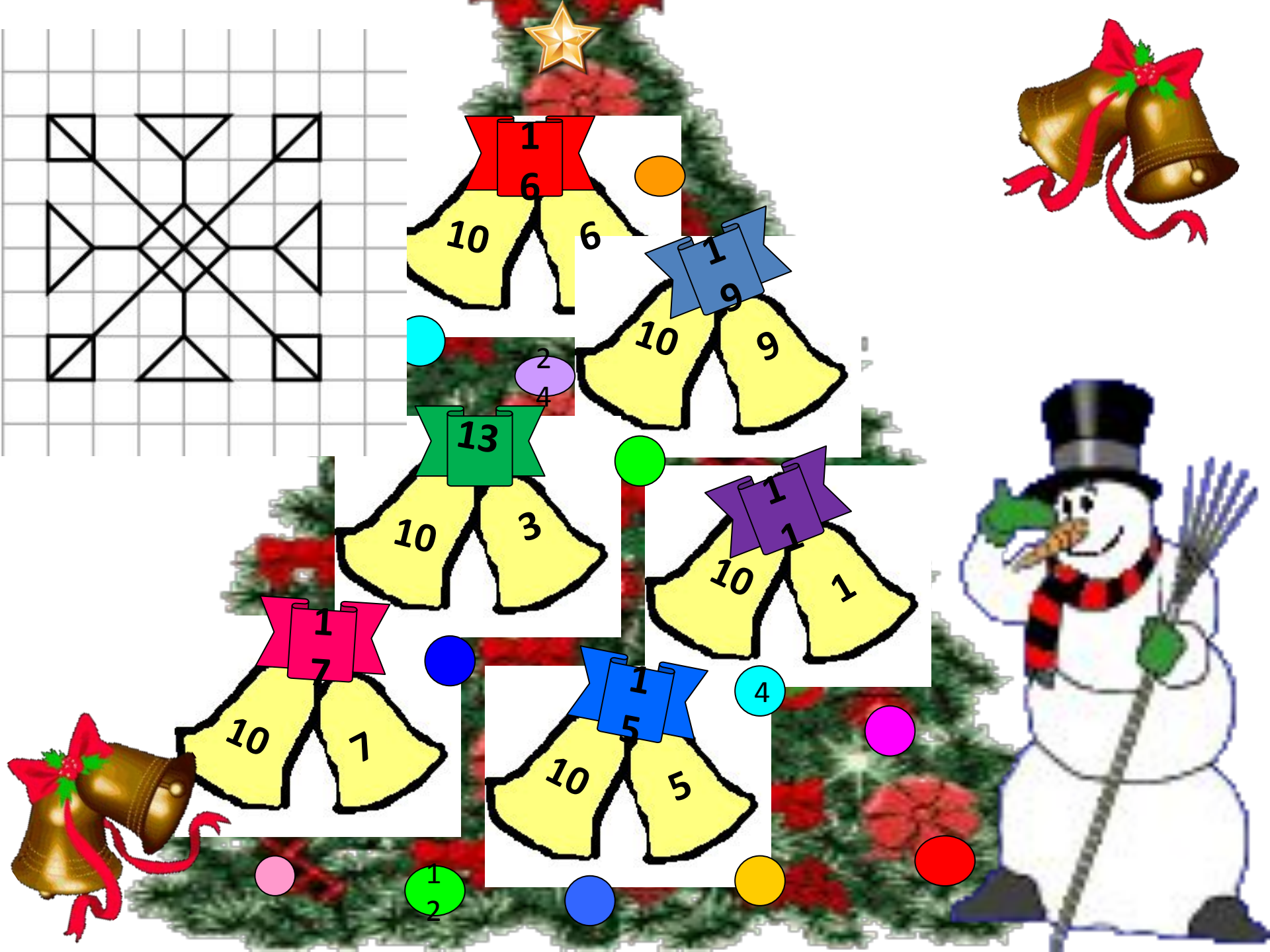

Кто сколько пробежал?

16
10
6
19
10
9
24
13
10
3
11
10
1
17
10
7
15
10
5
12

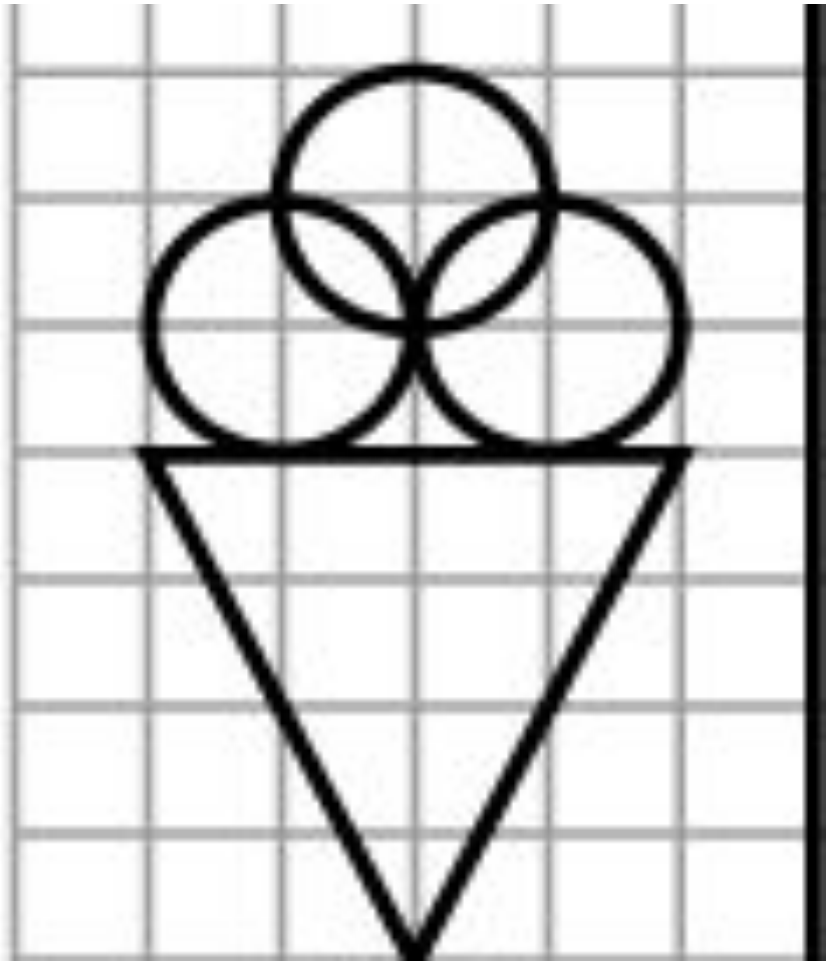

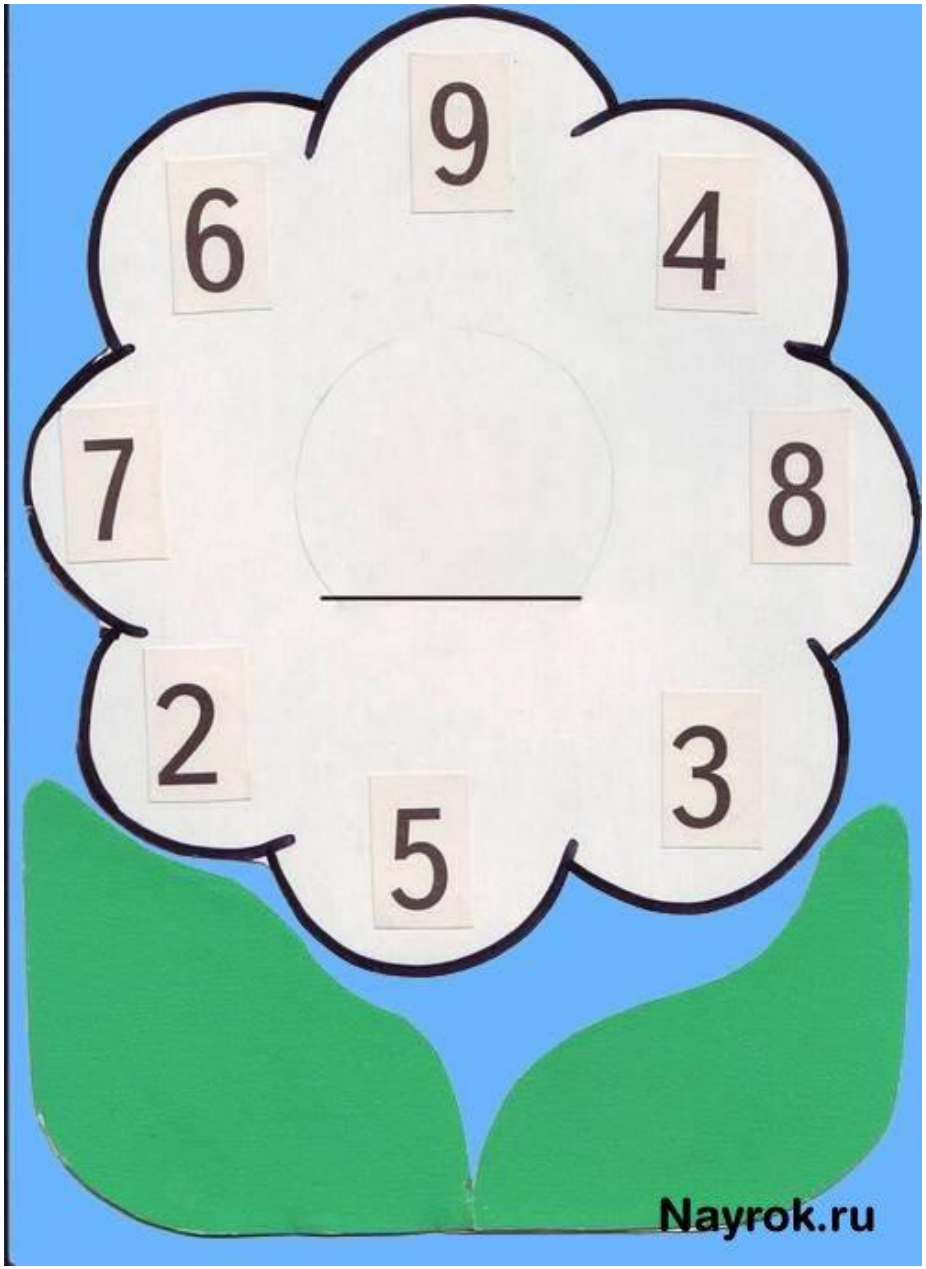
9
6
4
7
8
2
3
5
Nayrok.ru

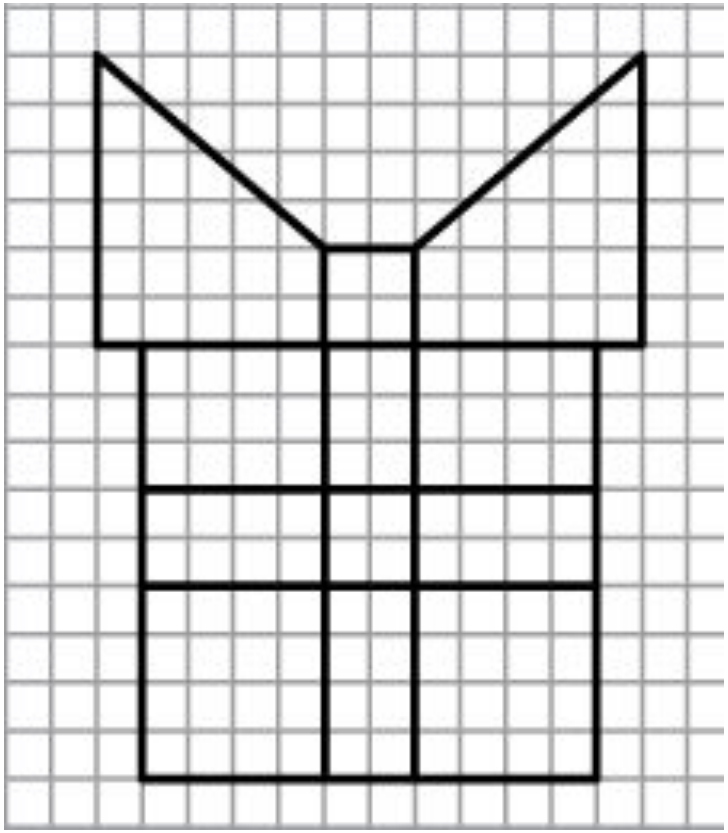

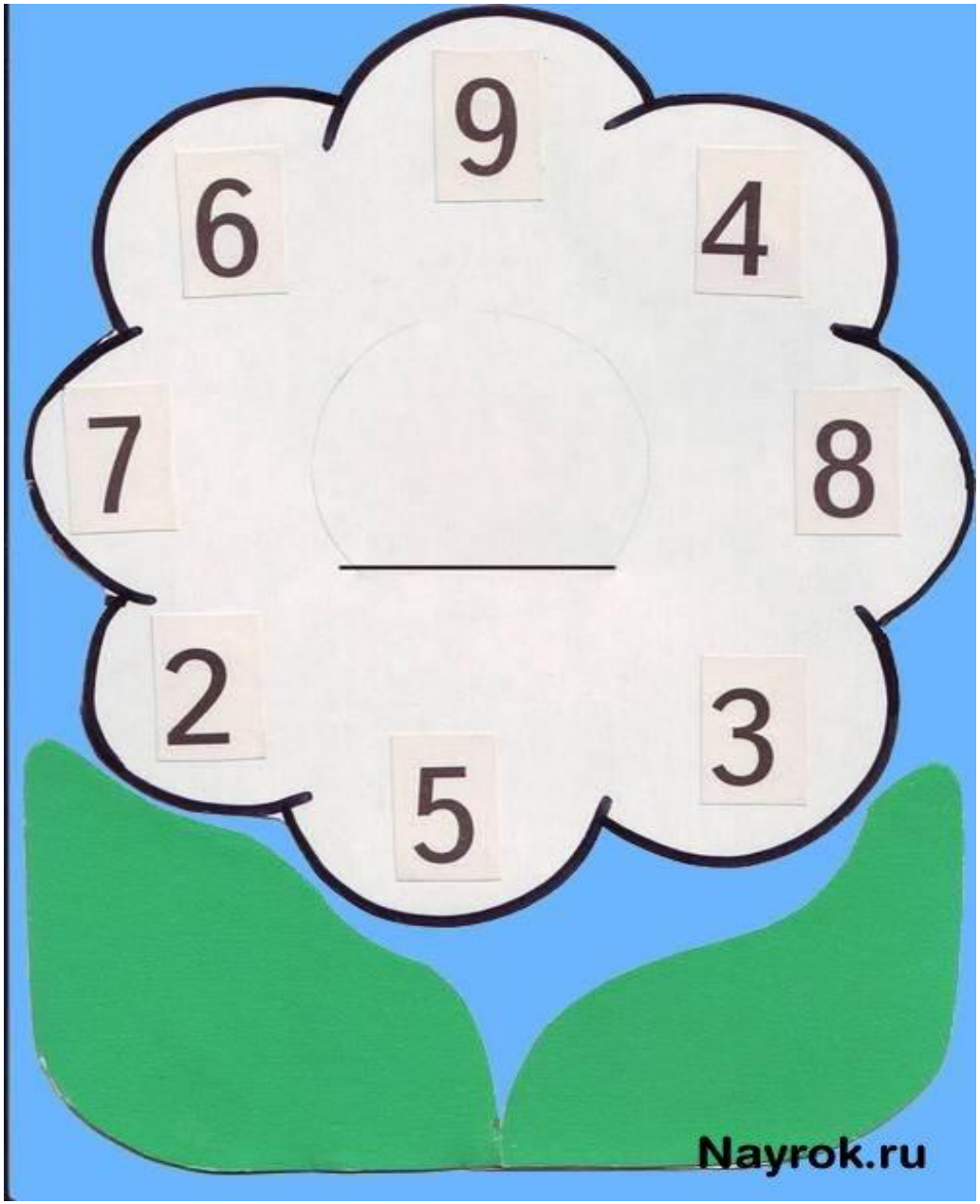
9
6
4
7
8
2
3
5
Nayrok.ru

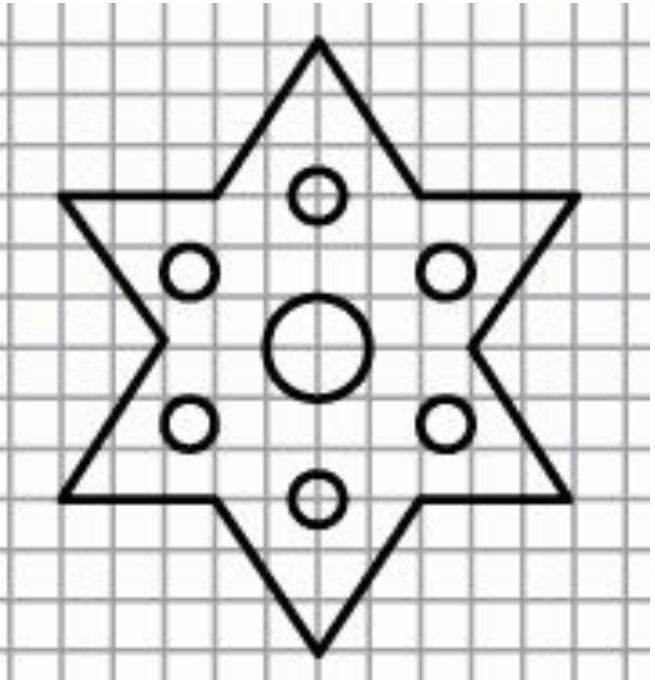

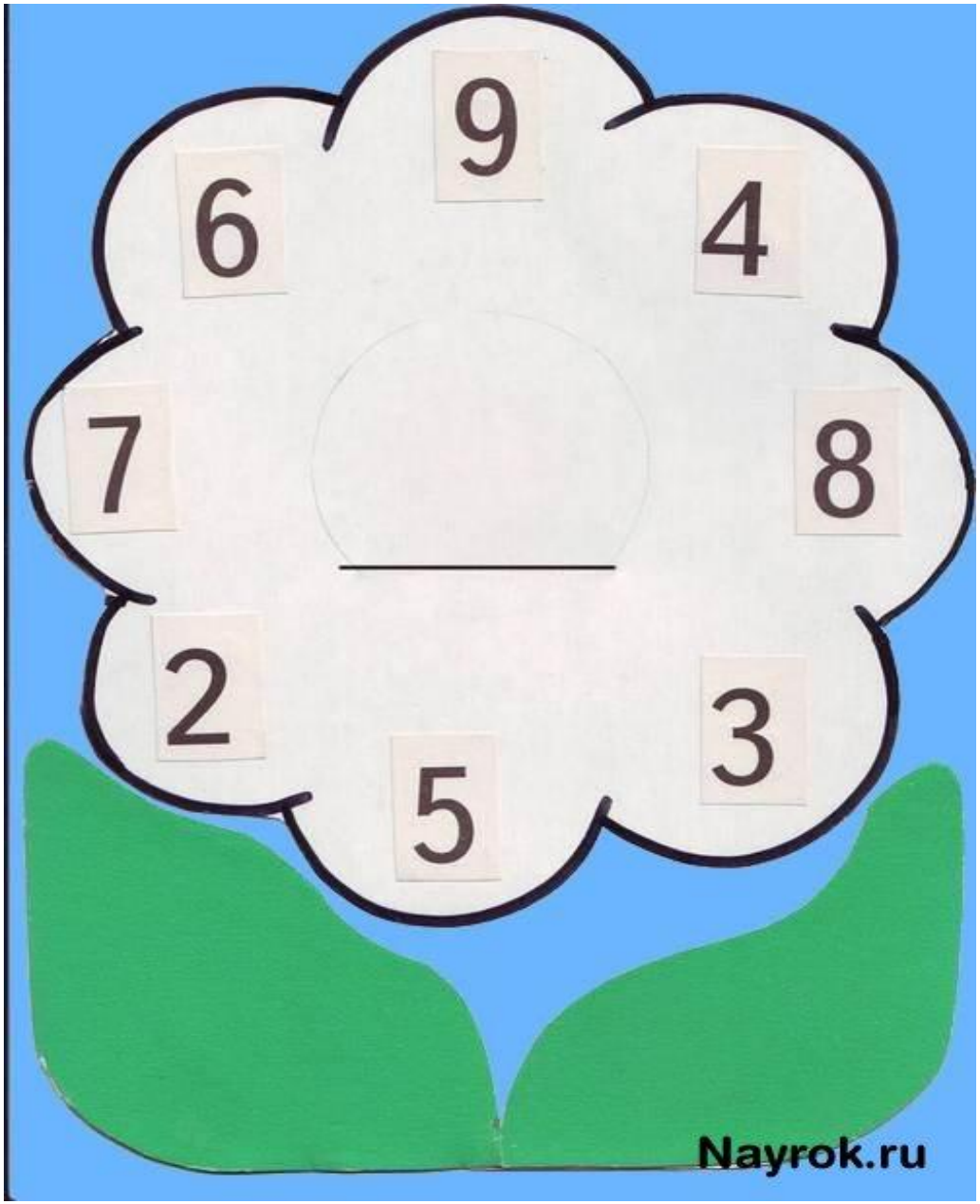
9
6
4
7
8
2
3
5
Nayrok.ru

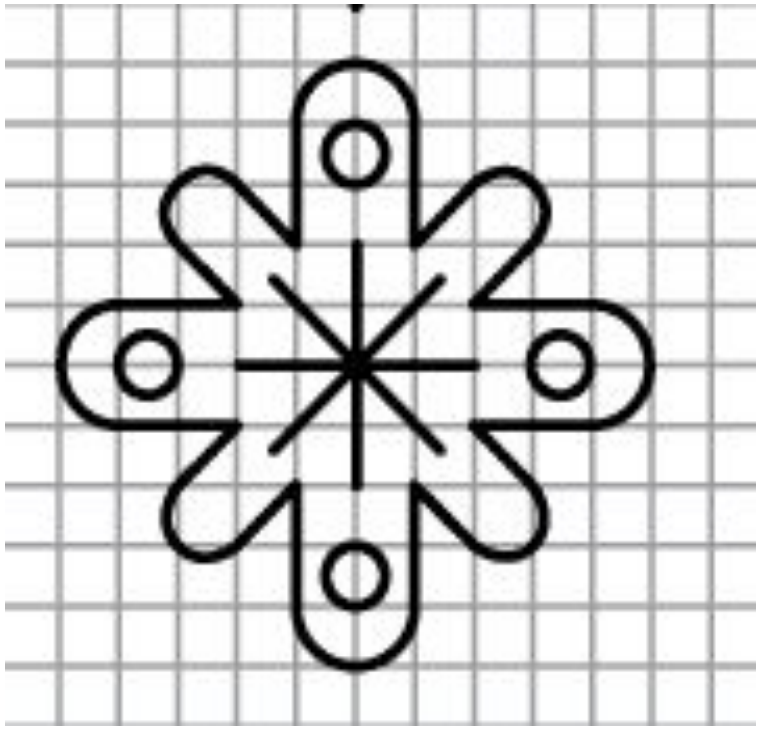

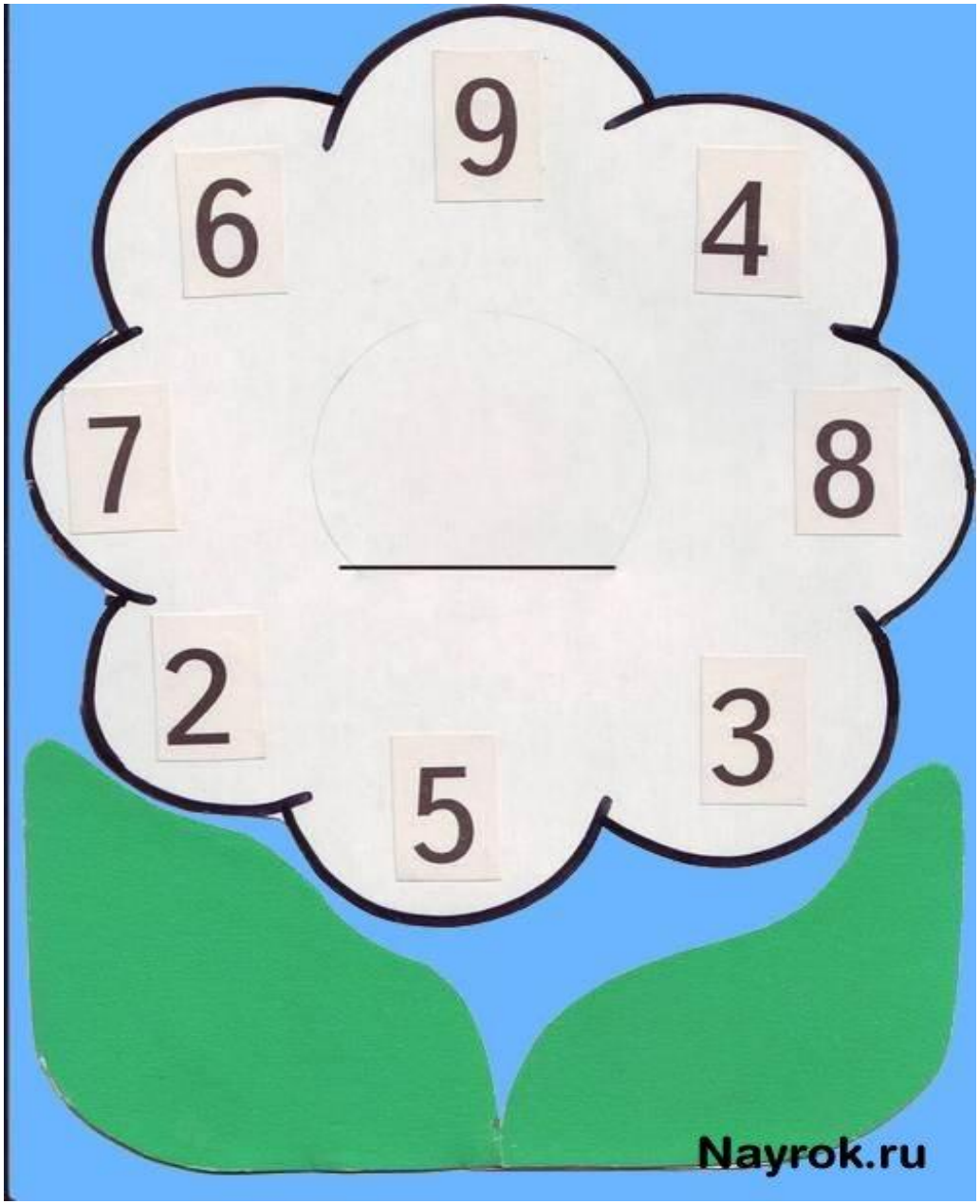
9
6
4
7
8
2
3
5
Nayrok.ru

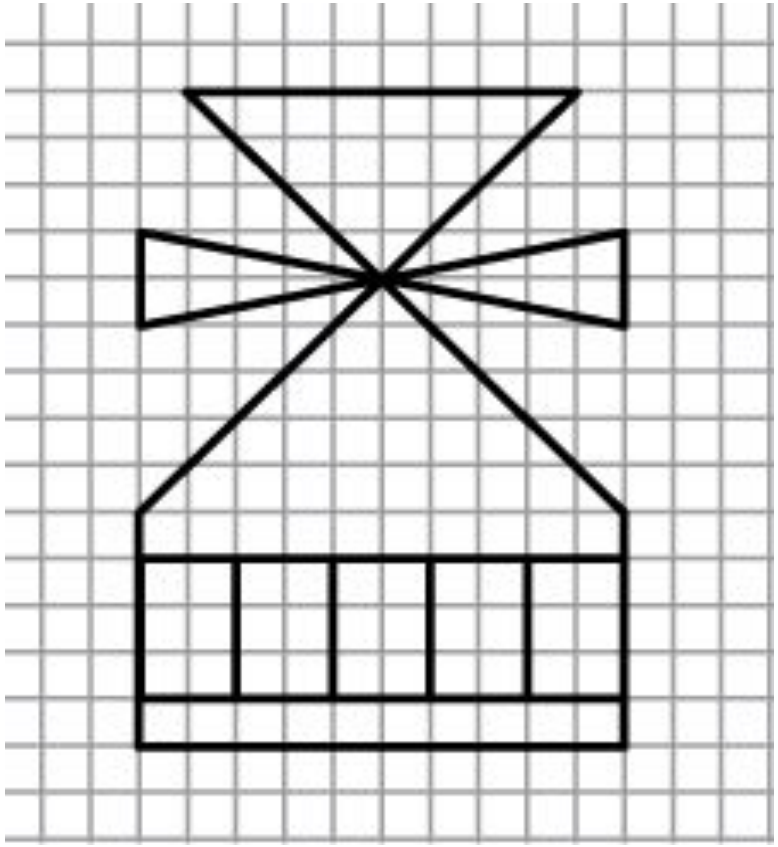

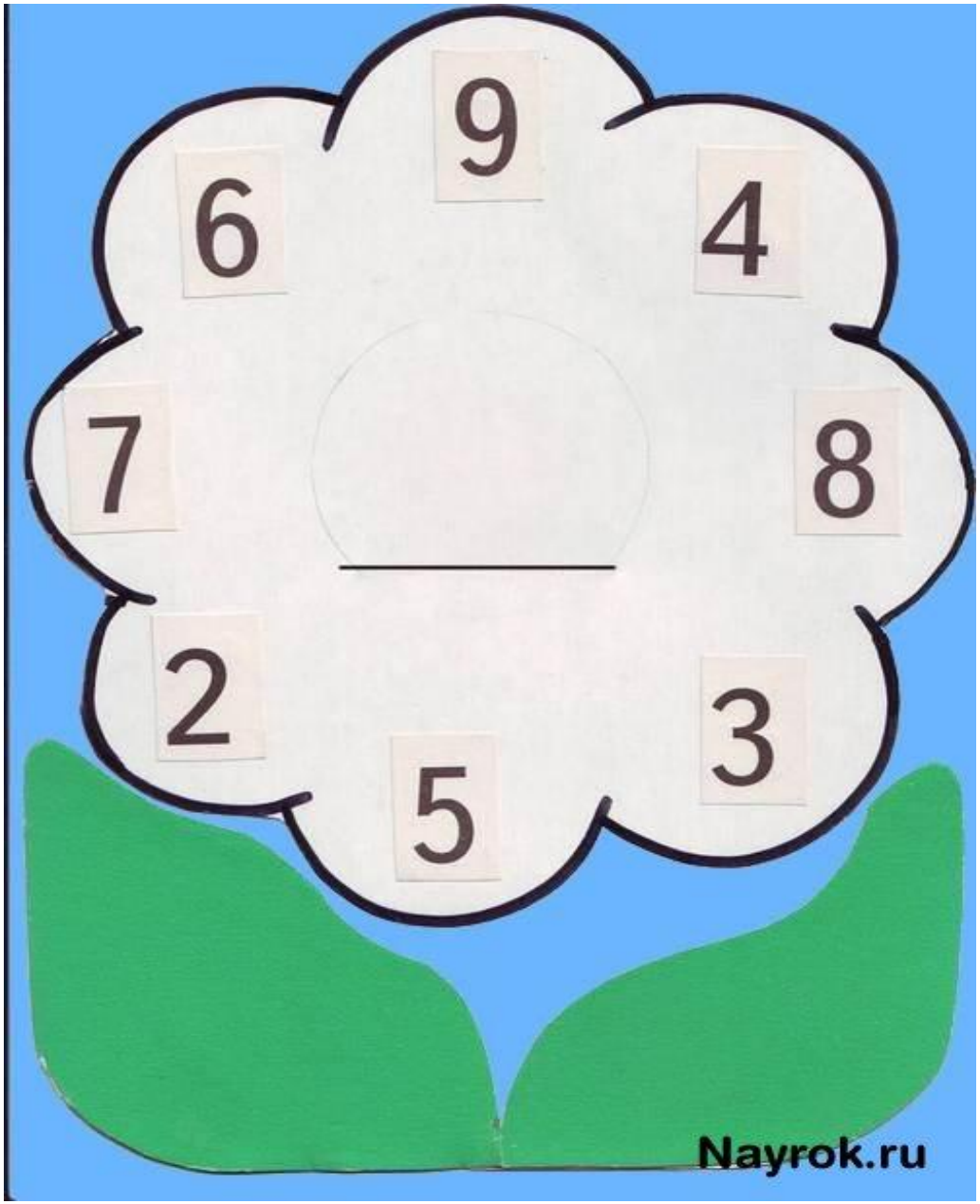
9
6
4
7
8
2
3
5
Nayrok.ru

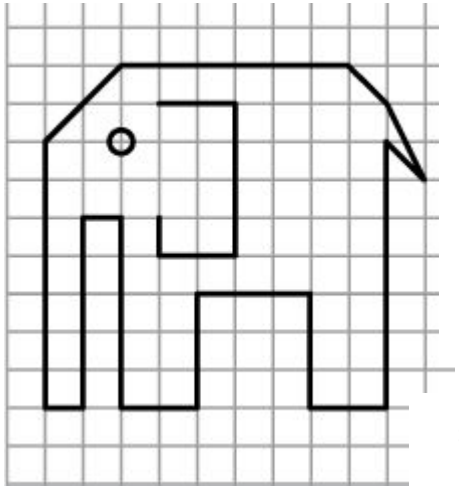

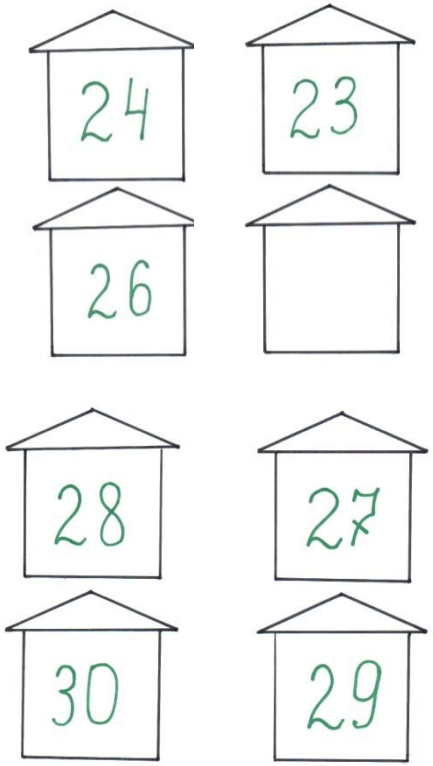

Назовите номера домов на левой стороне улицы.
-Какую закономерность заметили?
-Кто может продолжить этот ряд чисел?
-Прочитайте номера домов на правой стороне улицы.
-Номер какого дома пропущен?
-Какое из чисел состоит из круглых десятков?
-Назовите число десятков и единиц в числах 24, 26, 28.
-Представьте числа 23, 25, 27, 29 в виде суммы разрядных

23+17 50-36+14
38+12 13+56-12
24-16 35-16-15
45-26 28+34

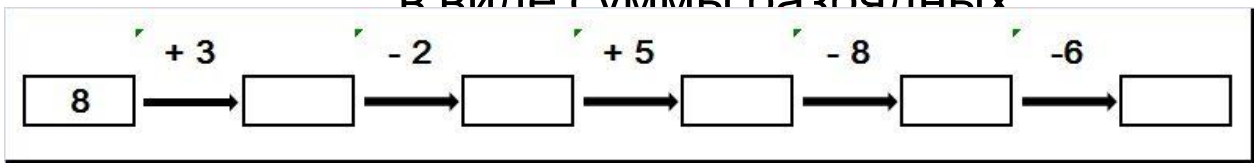

Вычислите:

50+30=

41-1 =

84-80 =

10+9 =

90-30 =

44+1 =

37-20 =

90+9 =

80-20 =

30+15=

74-20 =

70-9 =

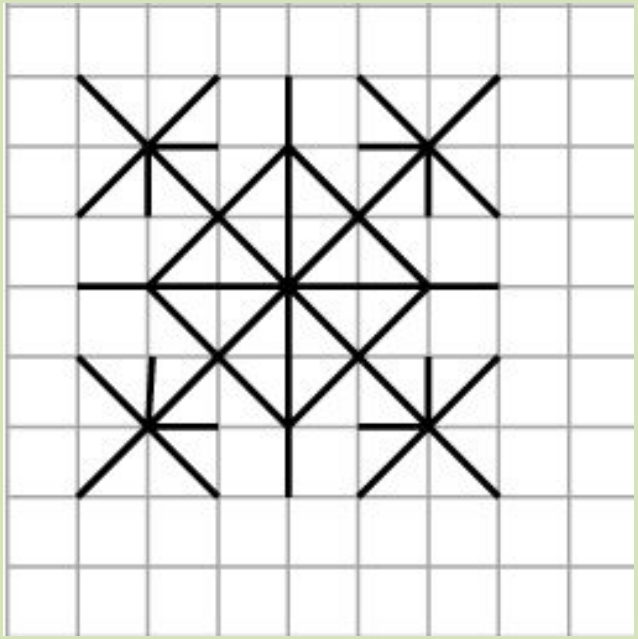

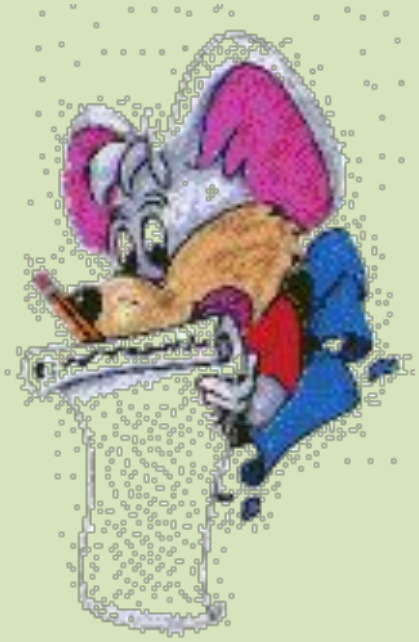