«Расположение предметов по размеру».

Назови и посчитай геометрические фигуры.

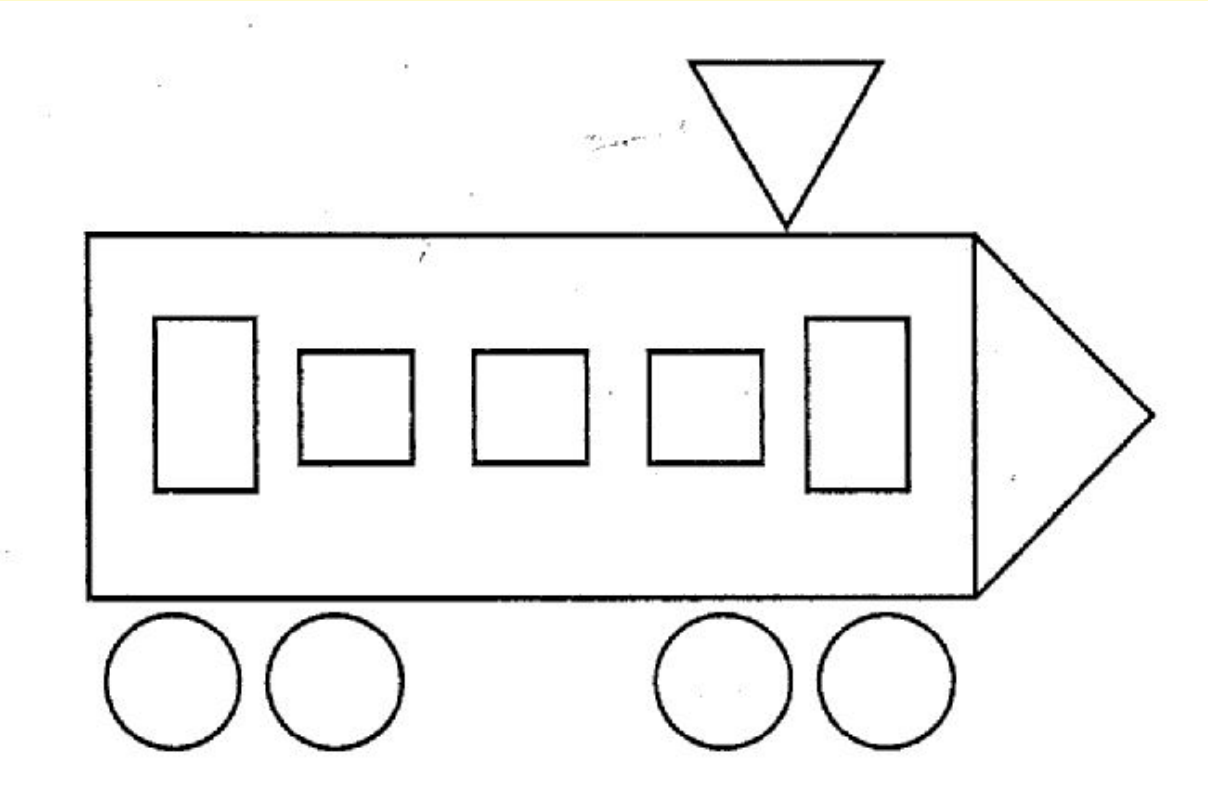

Определи в каком доме живет белочка, если это не самый высокий и не красный дом.

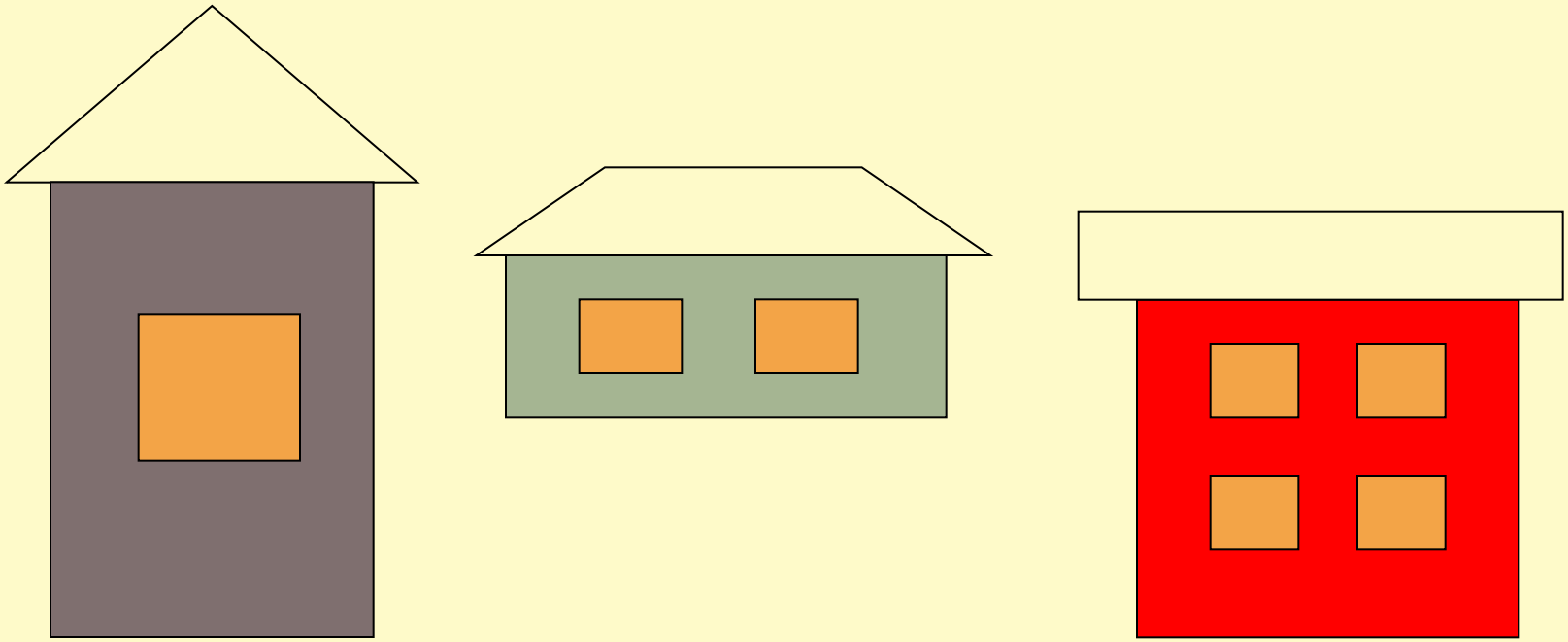

Реши задачу.

В снег упал Серёжка,

А за ним Алёшка,

А за ним Марина,

А за ней Ирина,

А потом Игнат.

Сколько было всех ребят?

Найди отличия.

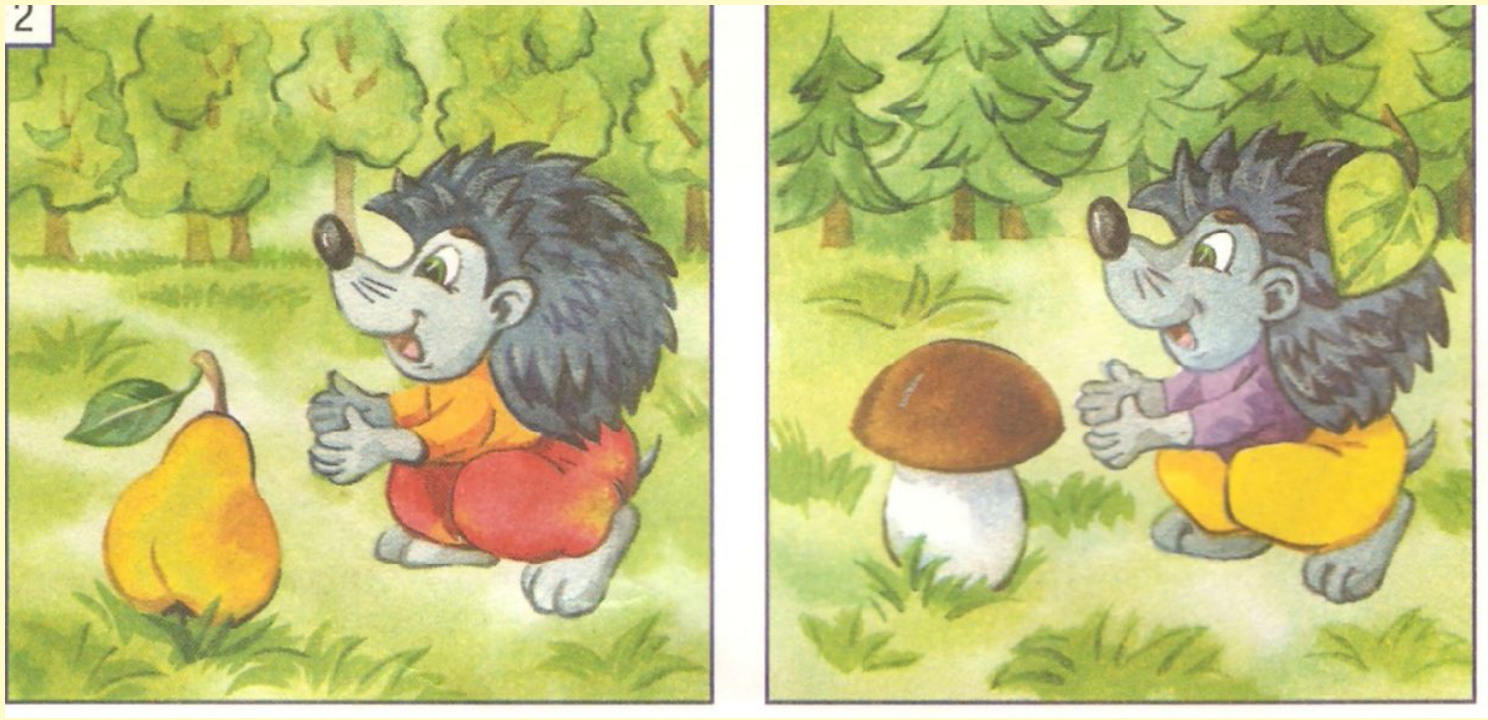

Молодцы!!!