Математика *1* класс.
Учебник М. И. Морро.
Тема*:* Закрепление пройденного материала.

МБОУ «СОШ№*4*» г. Вязники
Учитель*:* Коннова Ирина Николаевна.

elenaranko.ucoz.ru

Устный счёт

elenaranko.ucoz.ru

5+2

7

elenaranko.ucoz.ru

4+4

8

elenaranko.ucoz.ru

6+3

9

elenaranko.ucoz.ru

1+2

3

elenaranko.ucoz.ru

2+2

4

elenaranko.ucoz.ru

3+3

6

elenaranko.ucoz.ru

3+3

6

elenaranko.ucoz.ru

2 4 6 8 10

+2

elenaranko.ucoz.ru

9 7 5 3 1

- 2

elenaranko.ucoz.ru

0				4			7			10

elenaranko.ucoz.ru

Какое число спрятала снежинка?

2+ ★ = 5

1+ ★ =5

1+ ★ = 4

6+ ★ =9

4+ ★ =6

elenaranko.ucoz.ru

Сравните

4-1*4

7*4

4-2*1

5+3*7

8+0*8

5*6

elenaranko.ucoz.ru

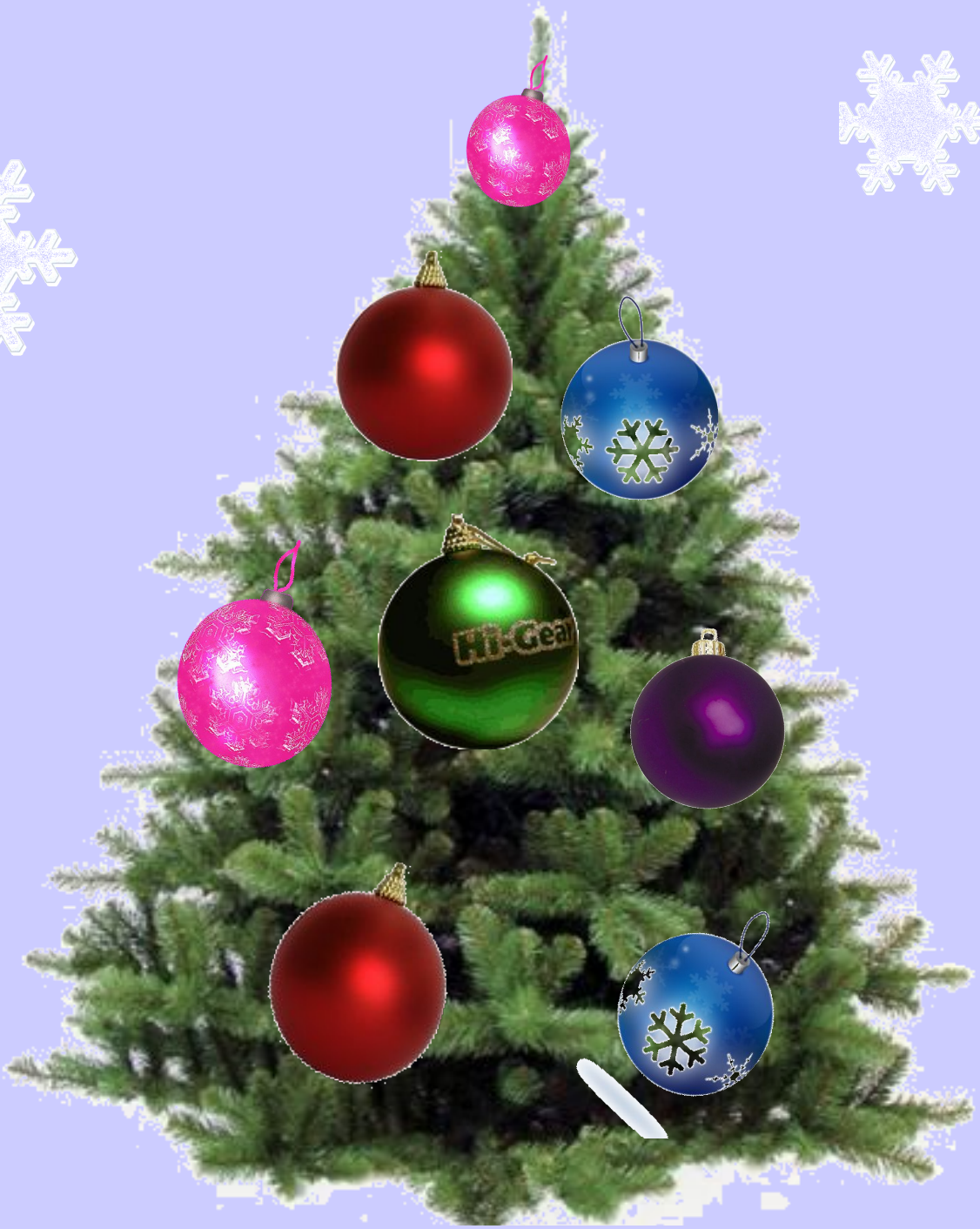
Hi-Gear

Задачка или нет.

elenaranko.ucoz.ru

1. Под елкой лежало 2 больших шишки и 5 маленьких.

2. Дед Мороз Кате принес 4 подарка .Сколько всего подарков принесли Кате?

3. Зимой животные ложатся в зимнюю спячку. На сколько больше уснуло медведей, чем ежей?

4. На Новогоднюю елку повесили 3 красных шара и 4 синих. Сколько всего шаров повесили на елку?

5. Зайчику подарили морковку. Сколько морковок стало.

6. Было 3 машины. Сколько машин уехало?

elenaranko.ucoz.ru

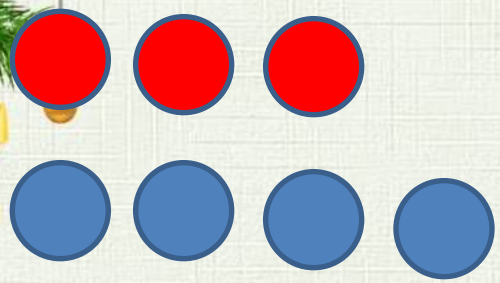

3+4=7(ш)

Ответ: 7 шаров.

elenaranko.ucoz.ru

Молодцы!!!

elenaranko.ucoz.ru