Присчитывание и отсчитывание по одному предмету. Число и цифра 0.

МБОУ «СОШ с.Дубового»
1 класс
Осауленко Любовь Анатольевна

12.

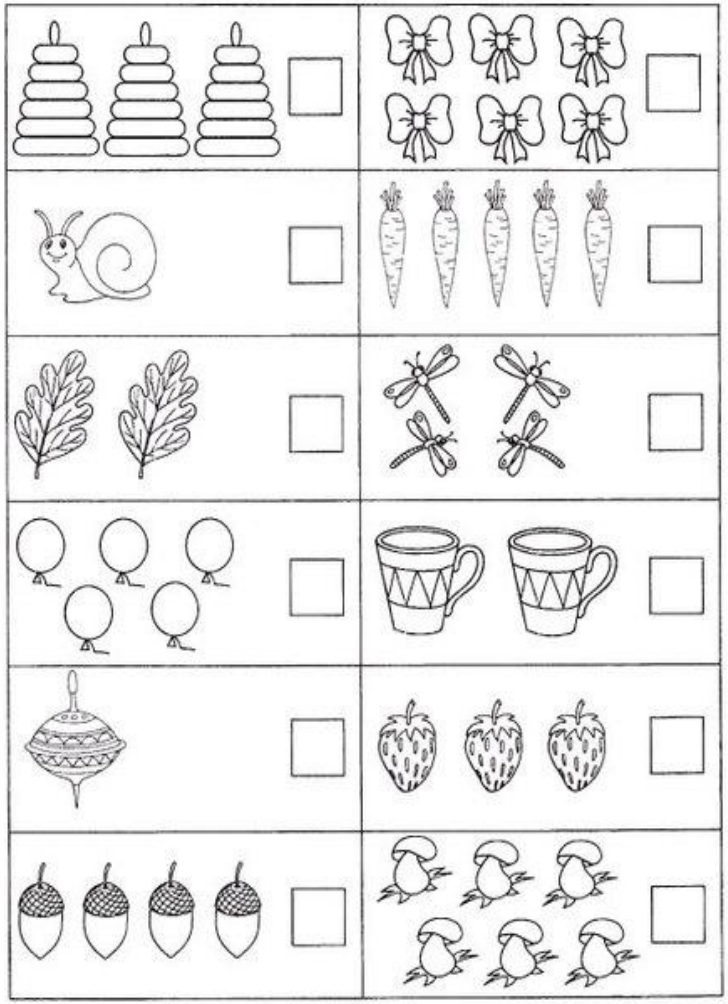

Посчитай, сколько предметов нарисовано в каждом прямоугольнике? Напиши ответы в пустых клеточках. Раскрась рисунки цветными карандашами.

http://www.liveinternet.ru/users/maknika/

Раскрась столько предметов, сколько показывает число.

Дата: _____

Имя: _____

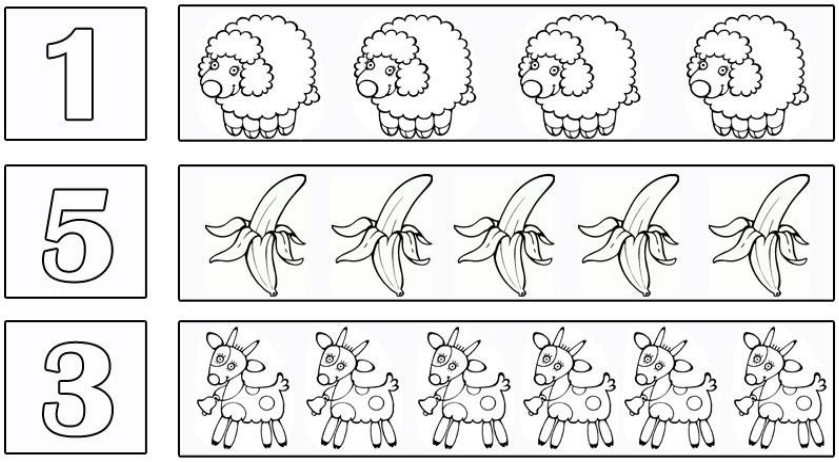

Посчитай предметы на картинках и напиши число в пустой квадратик.

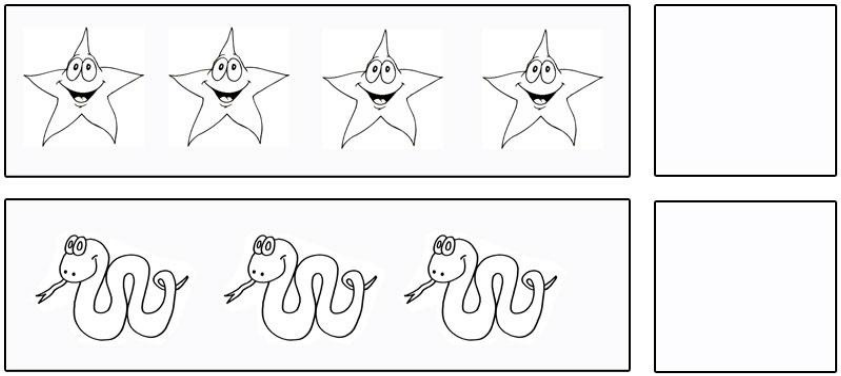

www.RazvitieRebenka.com

Обведи указанное количество предметов

Дата: _____

Имя: _____

Обведи 4 торта

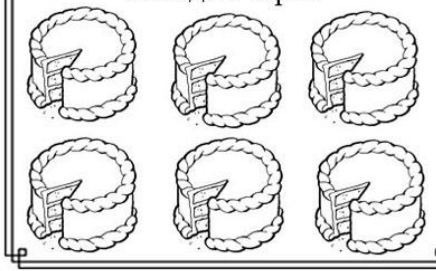

Обведи 6 груш

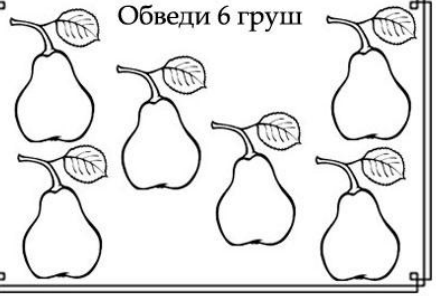

Обведи 5 луковиц

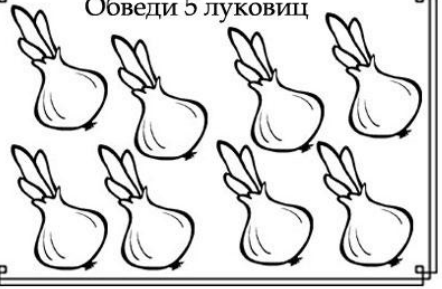

Обведи 7 пломбиров

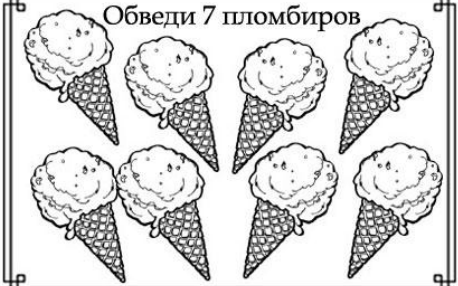

Обведи 6 яблок

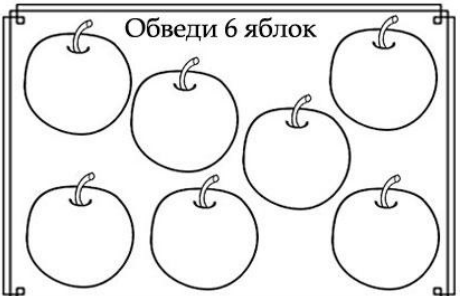

Обведи 8 огурцов

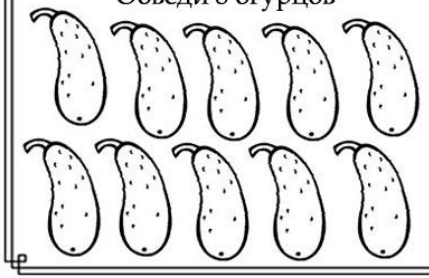

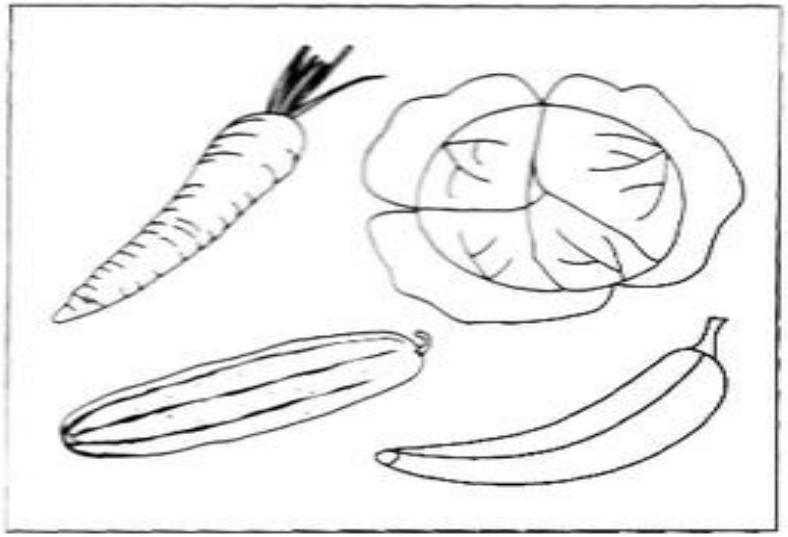

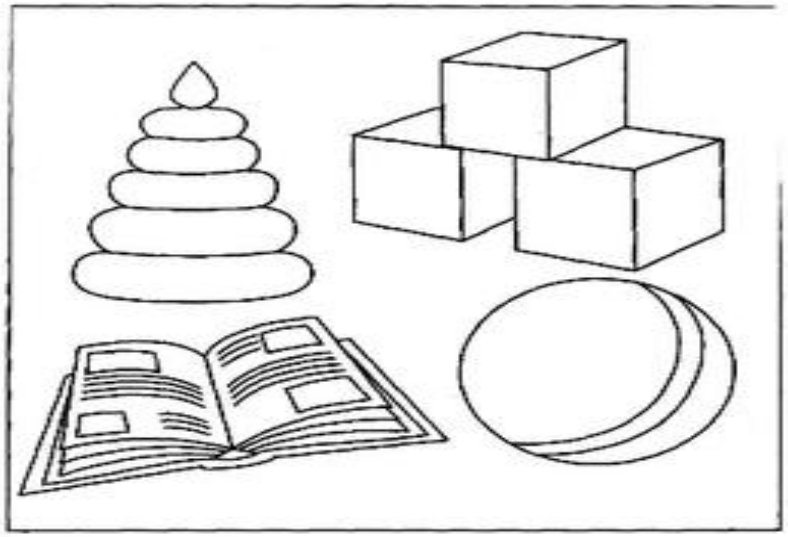

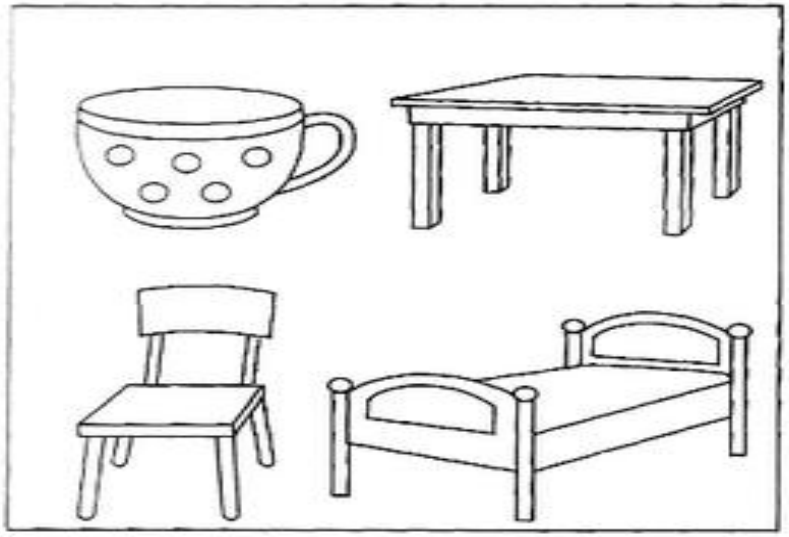

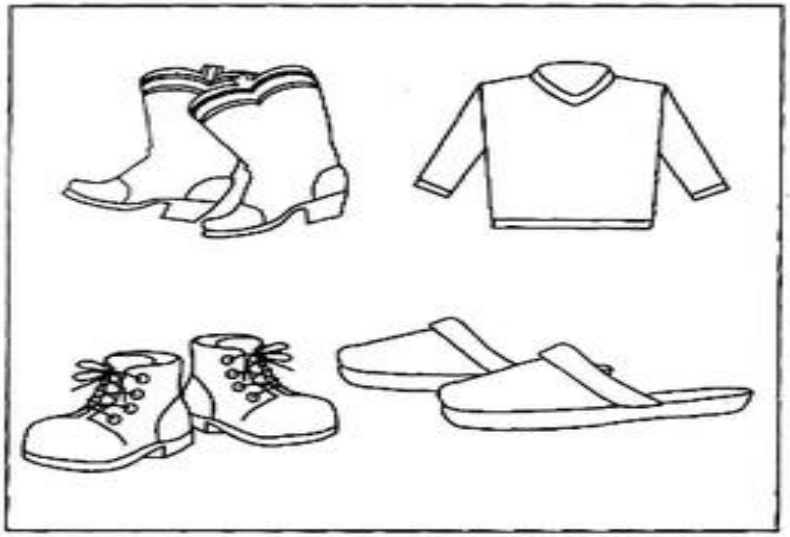

Найди в каждой рамке “лишний” предмет
Объясни, почему он не подходит к остальным.

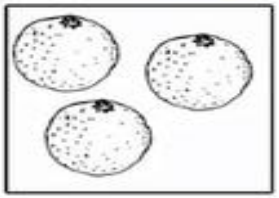

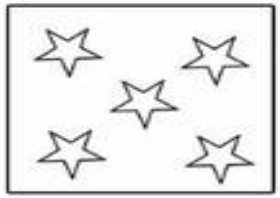

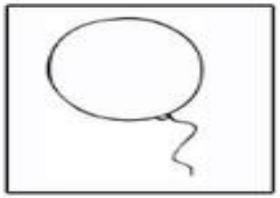

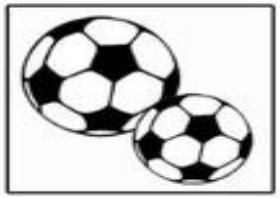

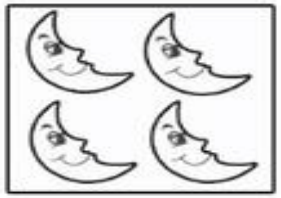

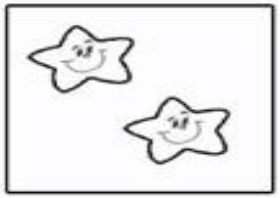

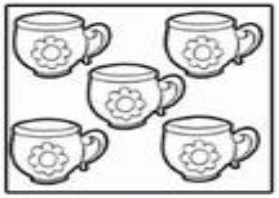

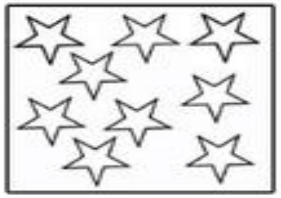

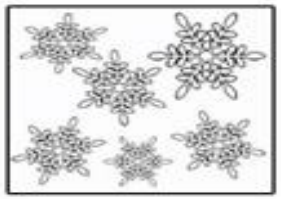

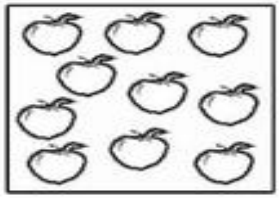

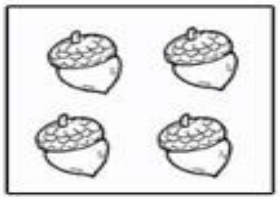

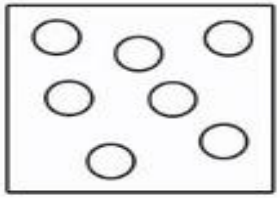

Под каждой картинкой напиши цифру соответствующую кол-ву предметов на картинке.

Дата: _____

Имя: _____

www.RazvitieRebenka.com

0

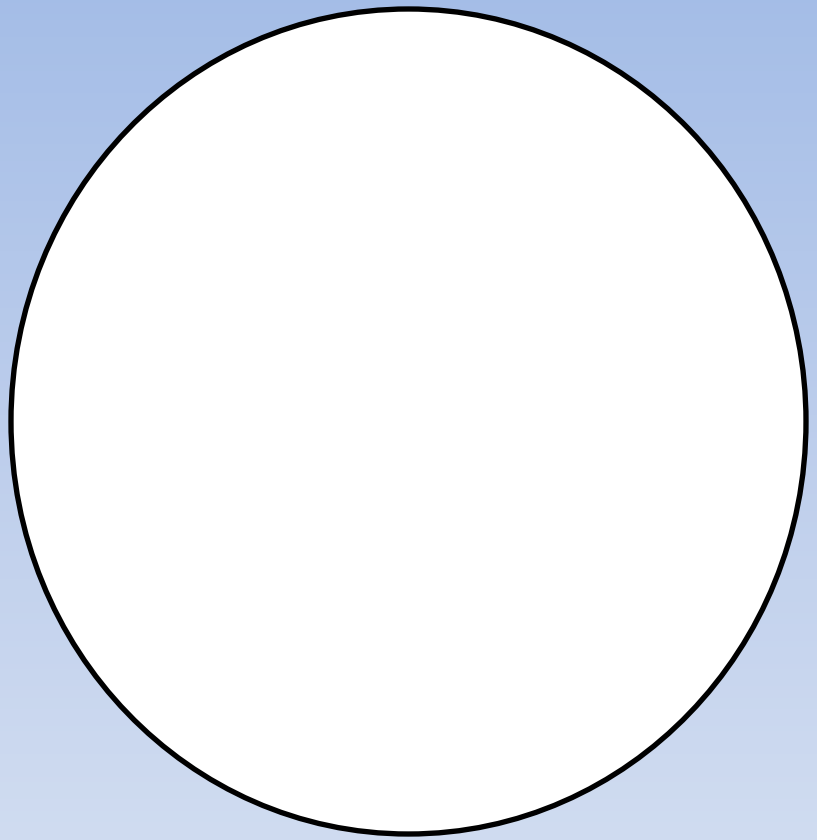

120. Запиши цифрой, сколько яблок в корзинке.

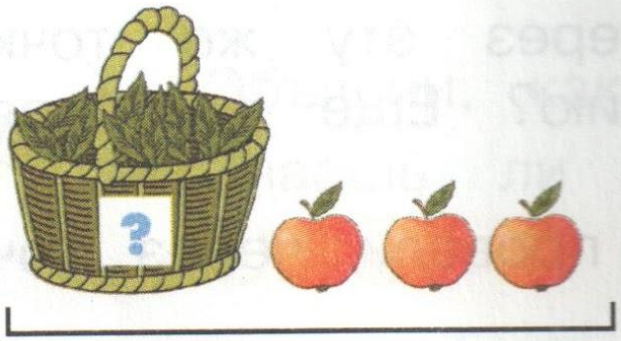

3

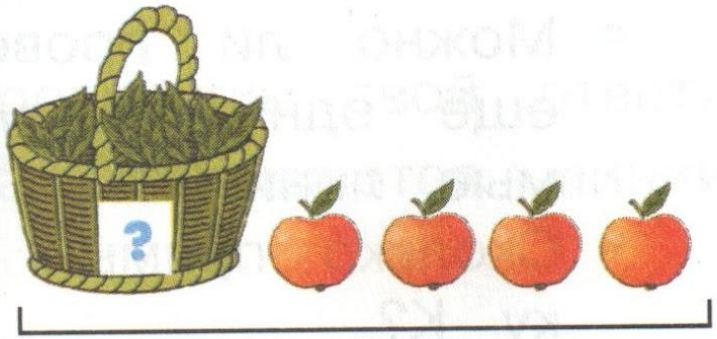

4

121.

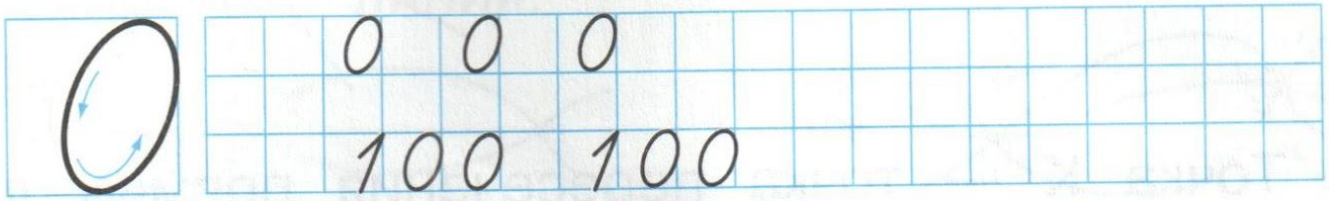

Учись писать цифру

0

молодцы