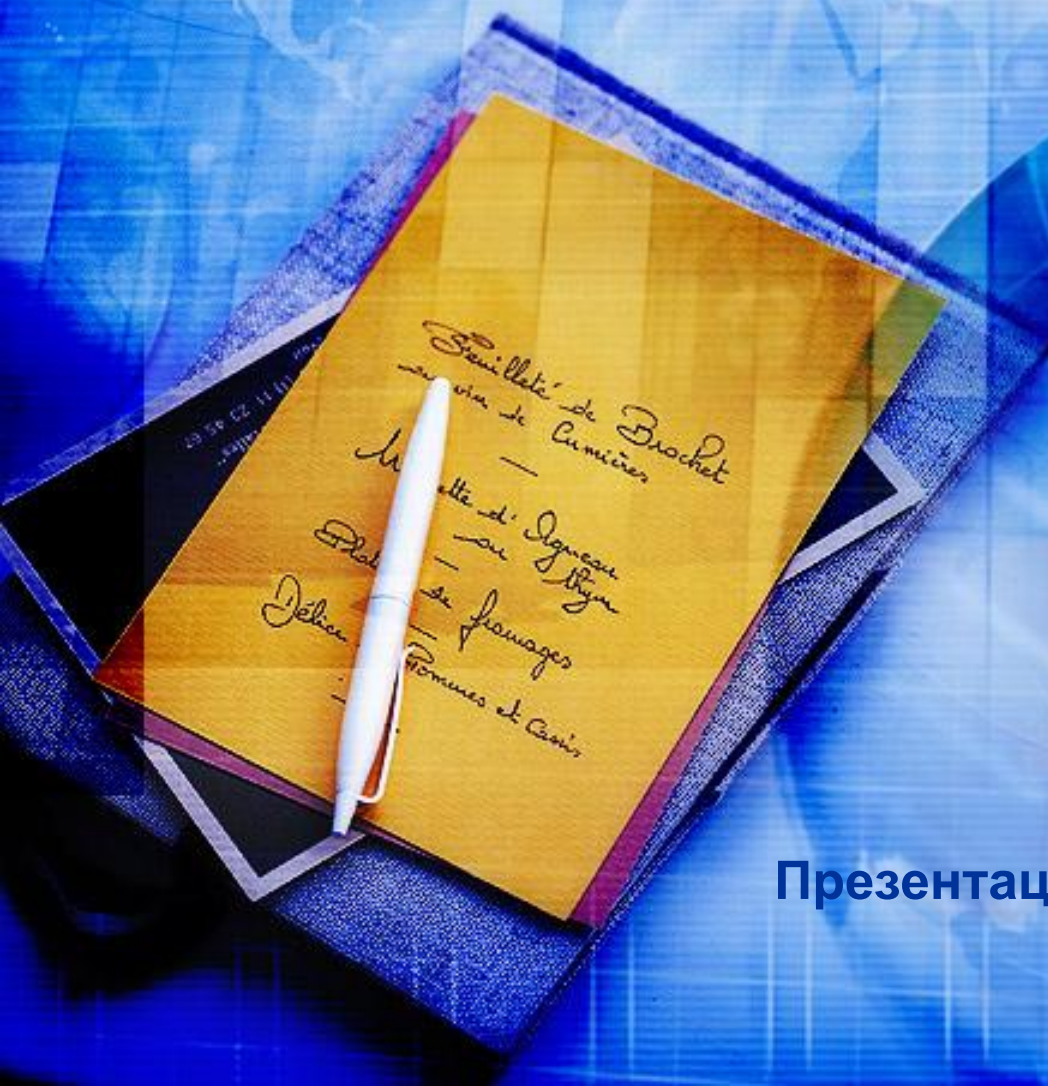


Развитие логического мышления на уроках математики

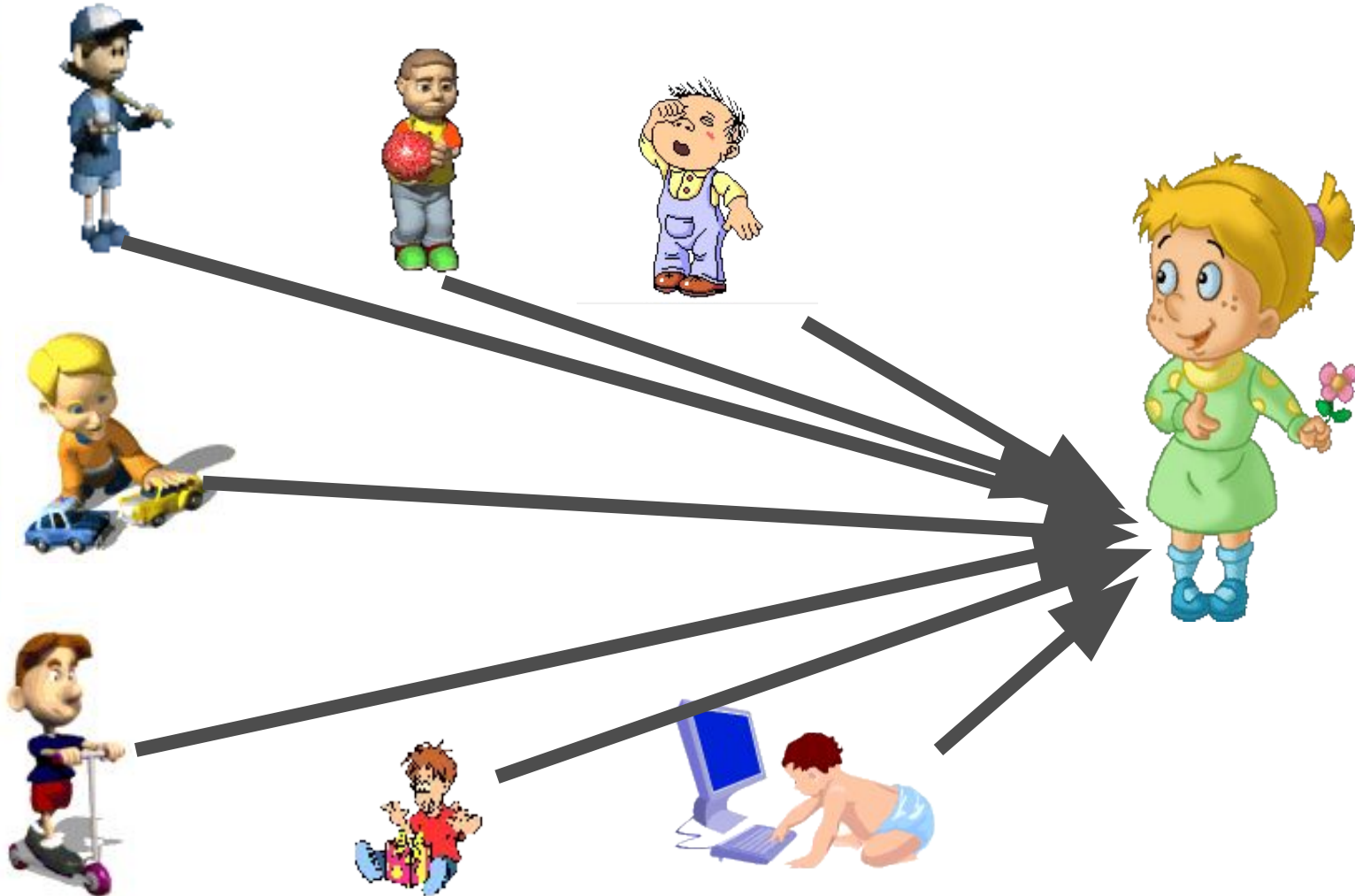


Feuille de Brochet
au vin de Lumière
—
Mette d'Ignace
—
de Jouvances
—
Hommes et Casis

Презентацию составила Шарапова В.М.
Москва 2010 г.


Упражнение № 1

У семи братьев по одной сестрице.
Сколько всего детей?




Упражнение № 2

Эту картинку нужно разделить тремя прямыми линиями так, чтобы каждый гусь оказался на отдельной площадке




ПРОВЕРКА

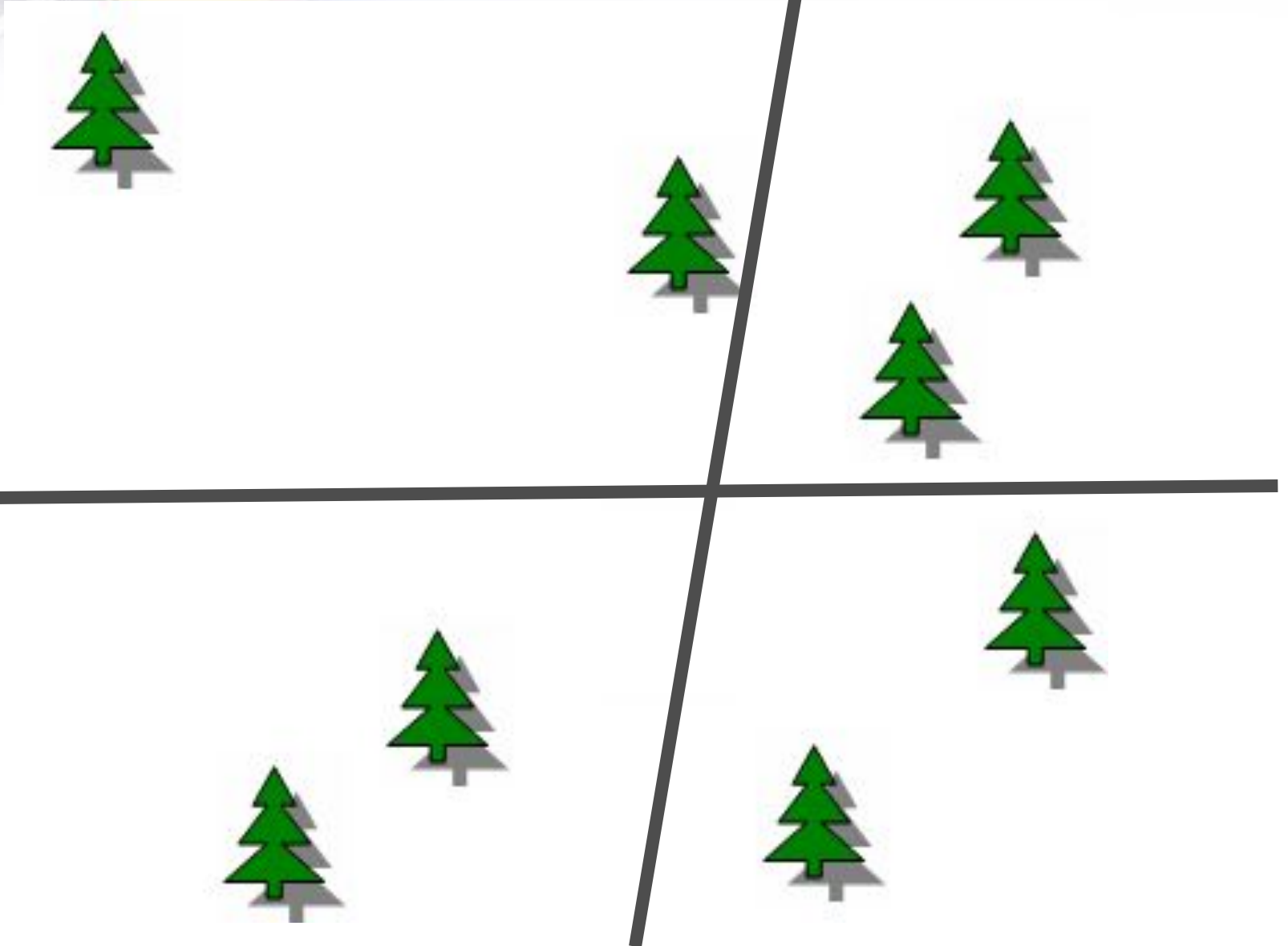


Упражнение № 3

- Участок, с растущими на нем деревьями, надо разделить двумя прямыми линиями на 4 части так, чтобы в каждой части было по два дерева




ПРОВЕРКА

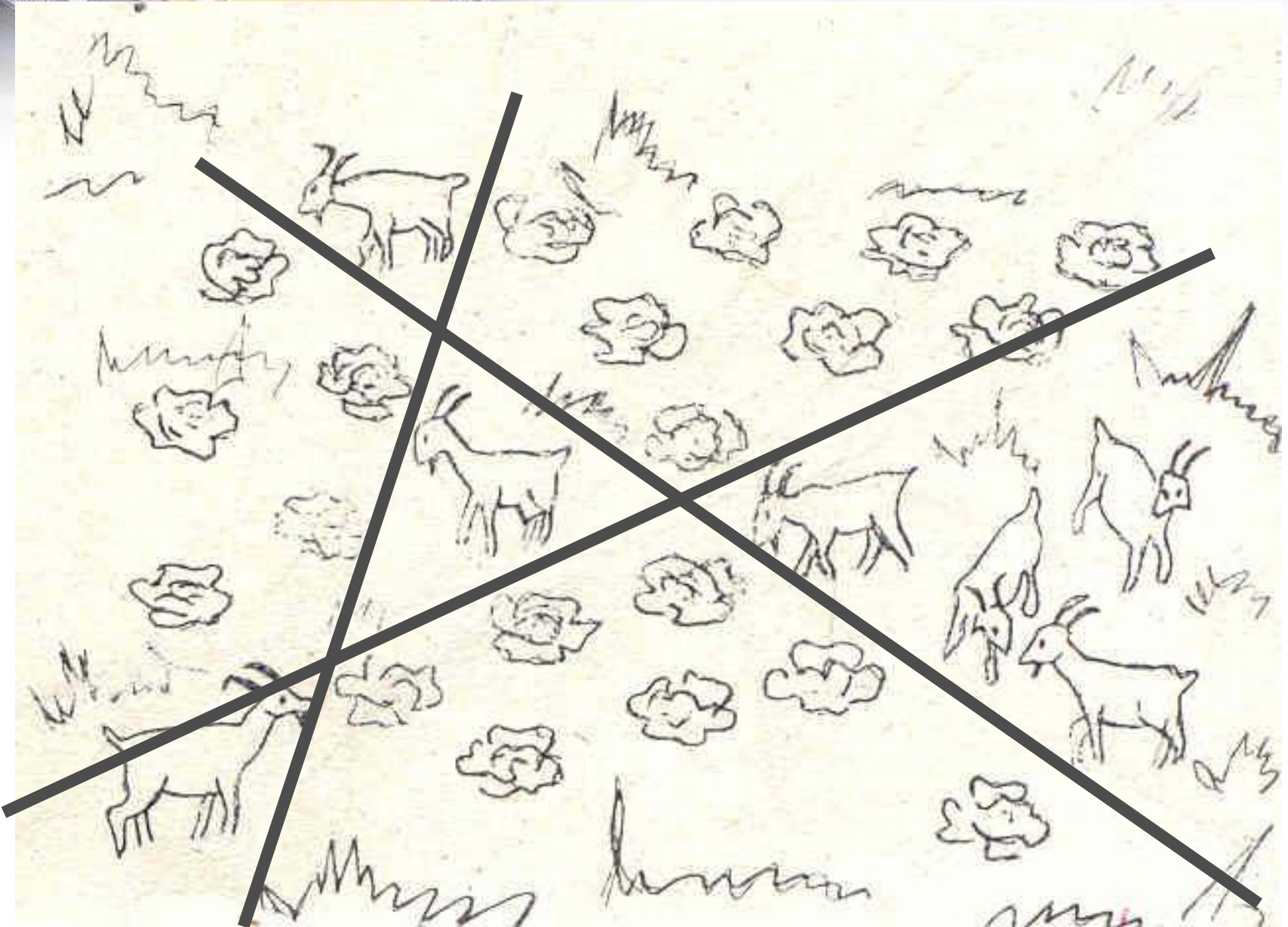


Упражнение № 4

Отделите коз от капусты тремя прямыми линиями




ПРОВЕРКА



Упражнение № 5

К берегу подошел человек. С ним были волк, коза и капуста. Всем им было необходимо переплыть через речку на лодке. Но трудность заключалась в том, что в лодке мог поместиться только человек, а с ним или волк, или коза, или капуста. Если оставить волка с козой, то волк съест козу, если оставить козу с капустой, то коза съест капусту. Человек долго думал, как решить эту задачу, и все же решил. Попробуйте и вы решить её



ПРОВЕРКА



Упражнение № 6

Шла бабка в Москву, а навстречу ей три старика, у каждого по 2 мешка. Сколько всего человек шло в Москву?

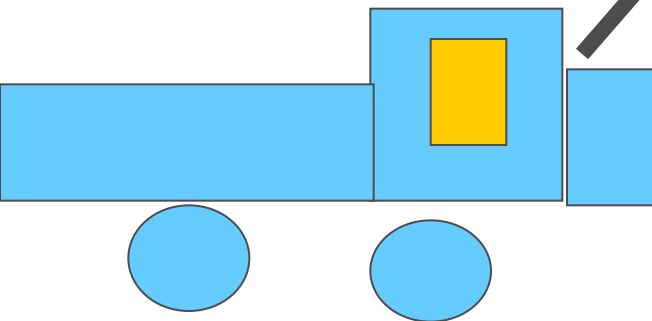
ПРОВЕРКА



Упражнение № 7

Самосвал ехал в поселок. По дороге он встретил 3 легковые машины и трактор. Сколько всего машин ехало в этот поселок?

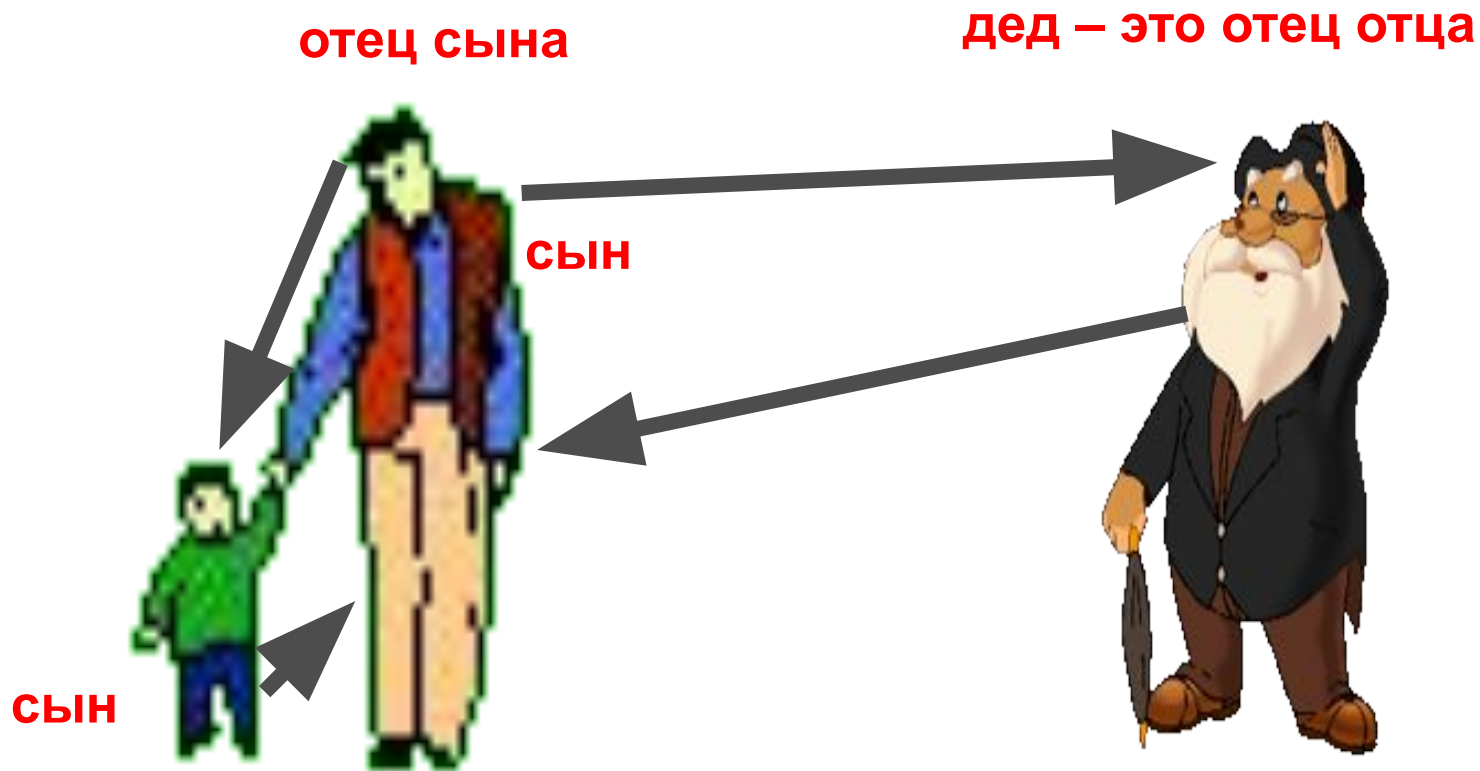
ПРОВЕРКА



Упражнение № 8


Два отца и два сына съели 3 яйца.
По сколько яиц съел каждый?

ПРОВЕРКА





Упражнение № 9

Тремя линиями надо отделить деревья от зайцев




Упражнение № 10

Четырёхугольное поле окружено рвом шириной $3m$. Ров наполнен водой. Как перейти на поле, если имеются две толстые доски, длина каждой из которых тоже по $3m$. (ни гвоздей, ни молотка, вообще ничего под руками больше нет, кроме этих двух досок)



Упражнение № 10

ПРОВЕРКА



При подборе материала была использована следующая литература:

1.Богоявленская Д.Б. Пути к творчеству. – М., 1981.

2.Волков И.П. Учим творчеству. – М.: Педагогика, 1988.

3.Игры и упражнения по развитию умственных способностей у детей дошкольного возраста /Сост. Л.Н. Венгер, О.М. Дьяченко. – М.: Просвещение, 1990.

4.Падалко А.Е. Задачи и упражнения по развитию творческой фантазии учащихся. – М.: Просвещение, 1985.