Тема: « Решение арифметических задач. Вычислительные умения и навыки»

3 «А» класс

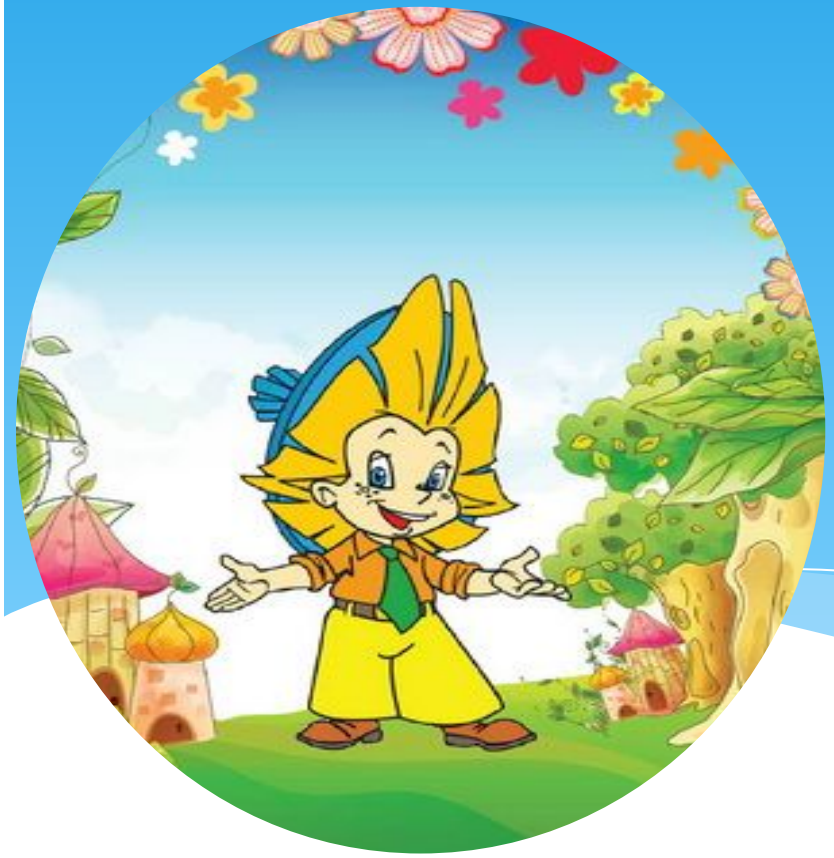

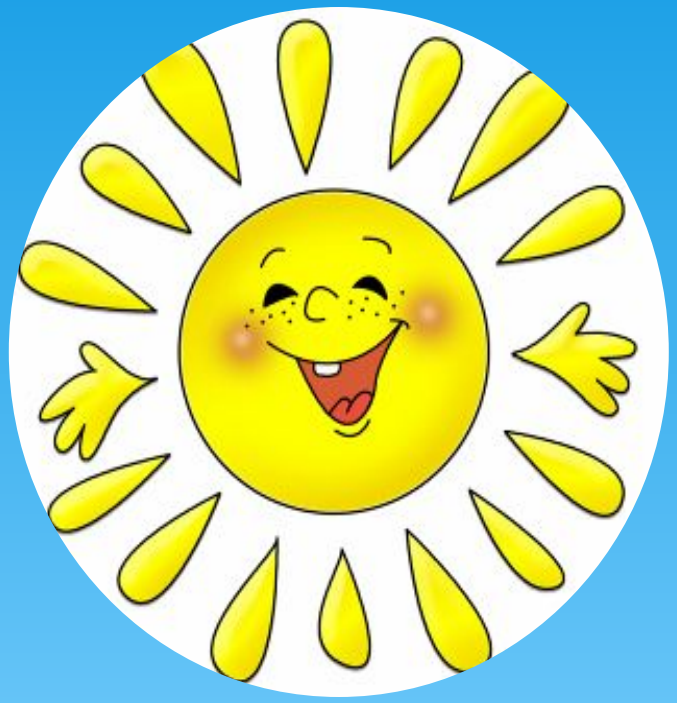

Математическая разминка

На сколько 350 больше, чем 60?

Увеличь 19 в 2 раза.

Уменьши 640 в 8 раз.

Из 8 сотен вычти 6 десятков.

Во сколько раз 100 больше, чем 10?

Найди произведение 5 и 100.

Найди частное чисел 120 и 60.

на 290

38

80

740

в 10 раз

500

2

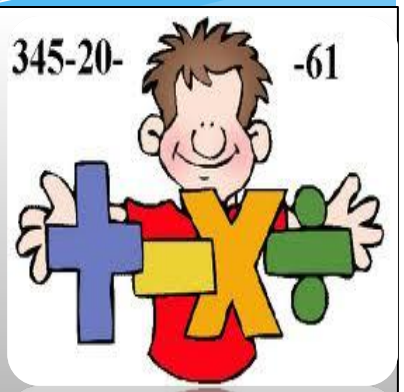

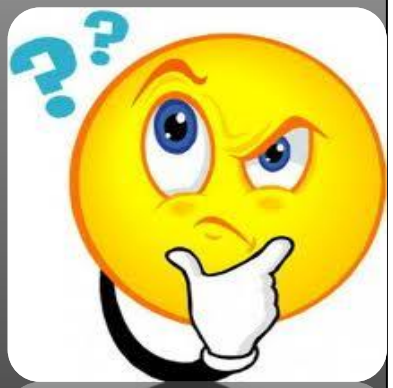

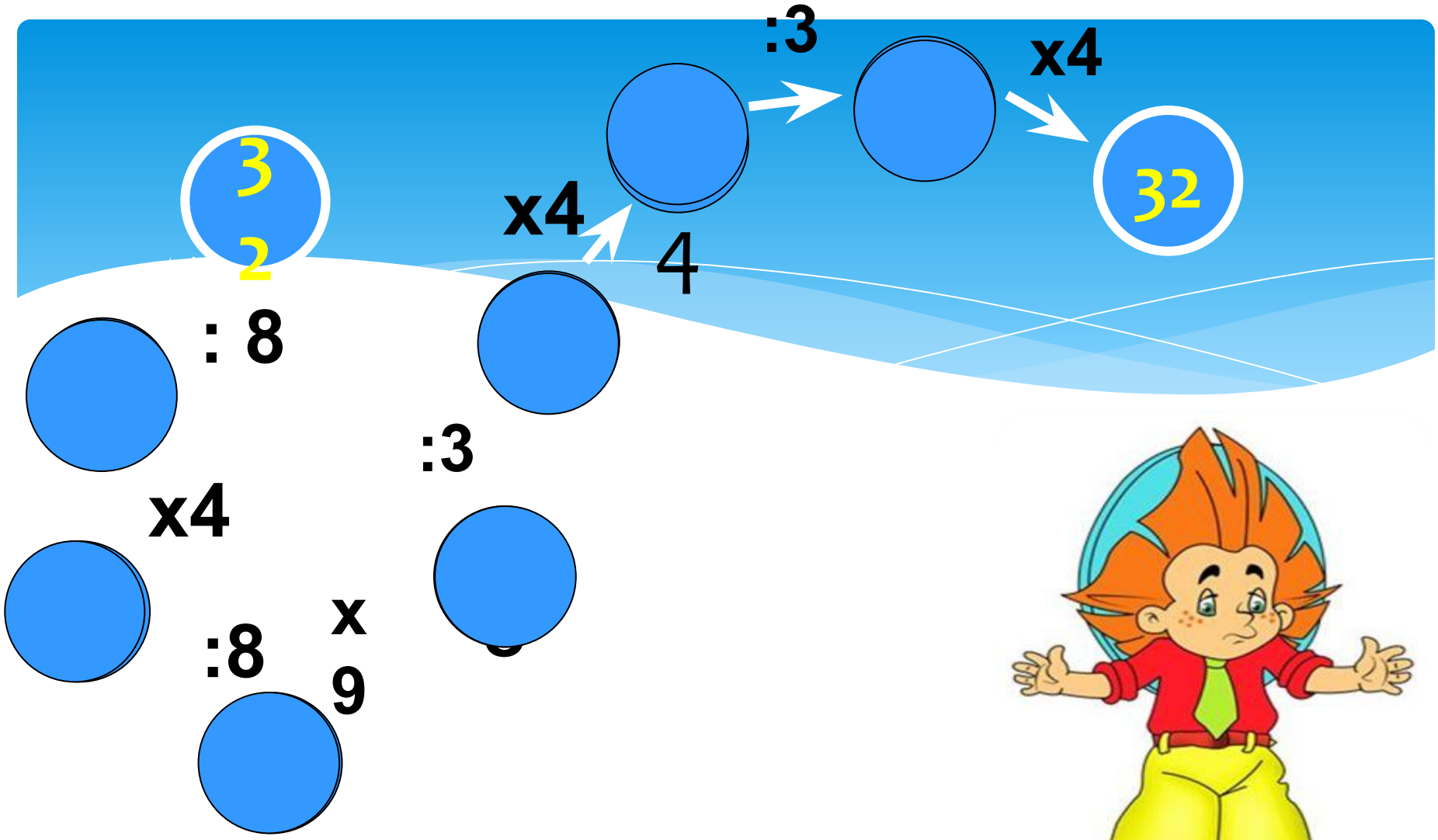
:3
x4
32
3
2
x4
4
: 8
:3
x4
:8
x
9

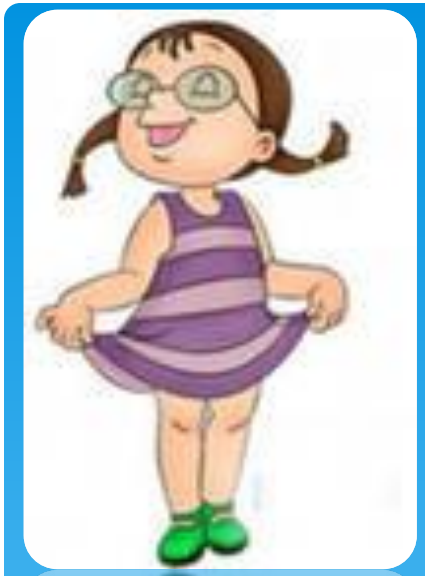

Задача.

В магазин Цветочного города привезли 15 банок малинового варенья, по 3 кг в каждой банке и 12 банок вишневого варенья, по 3 кг в каждой банке. Сколько всего килограммов варенья привезли в магазин?

Физкультминутка

Как же долго мы сидели,
Наши ноги онемели,
Наши ноги затекли,
Ими топнем: раз, два, три!
Руки в стороны, дружок,
Раз, два, три, потом – прыжок,
А теперь присядь скорее,
не держись за батарею.
Со здоровьем всё в порядке,
если делаешь зарядку!

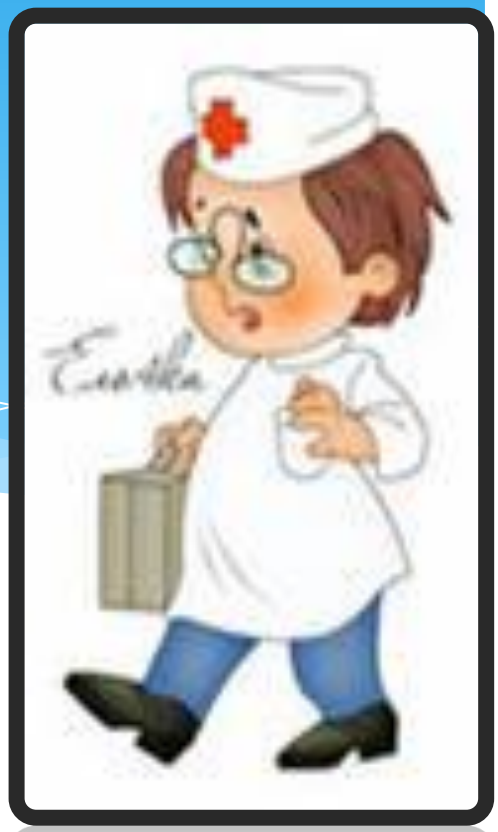

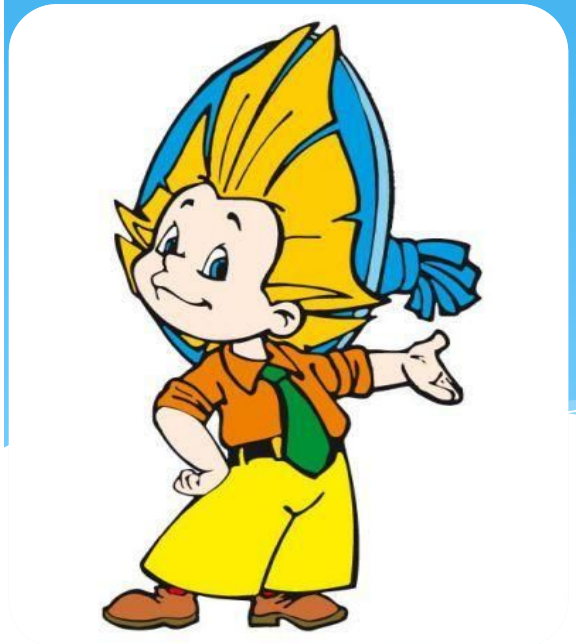

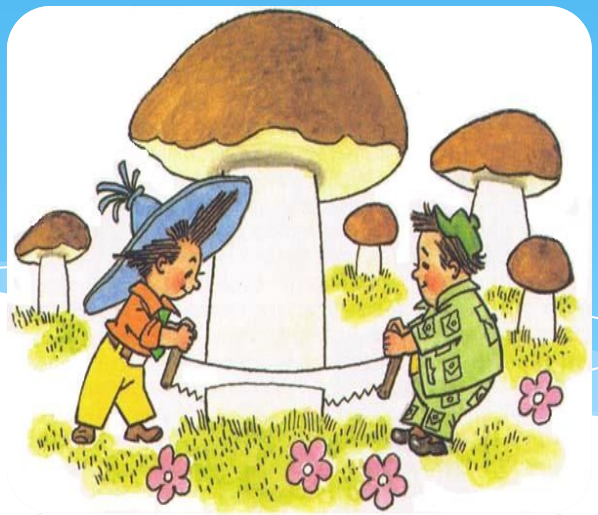

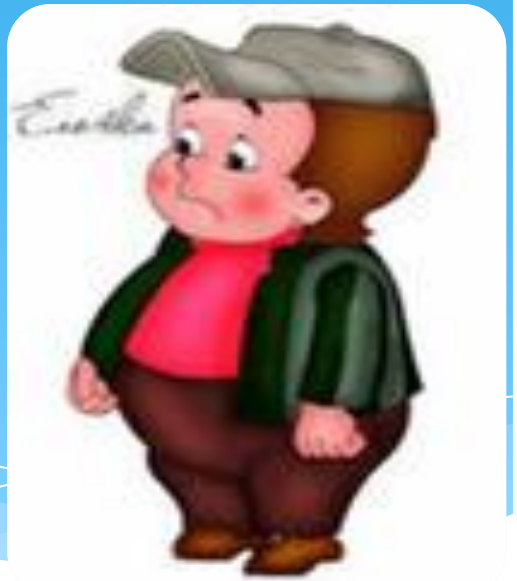

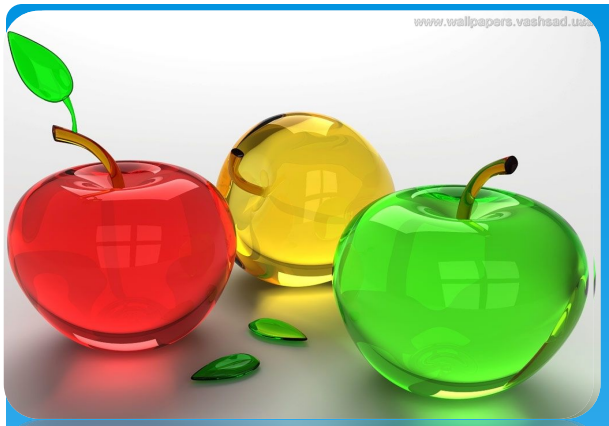

У Незнайки и Пончика возник спор, кто из них больше собрал грибов.

Незнайка собрал 25 сыроежек, это на 7 грибов больше, чем Пончик. Сколько грибов собрал Пончик?

Самостоятельная работа (разноуровневая)

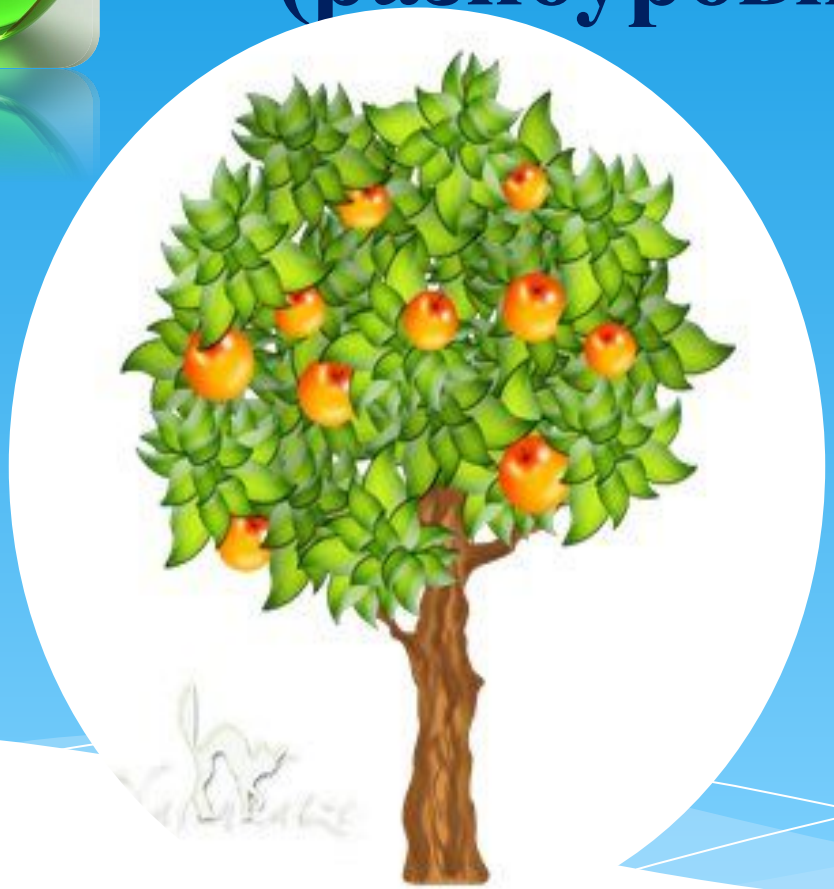

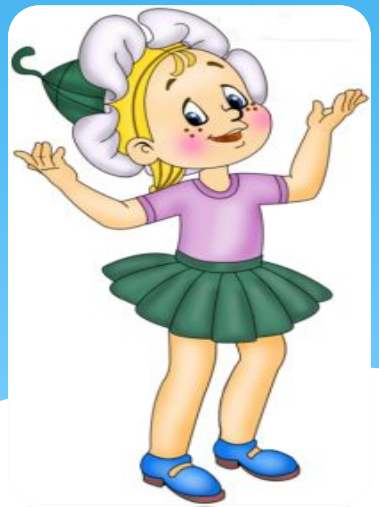

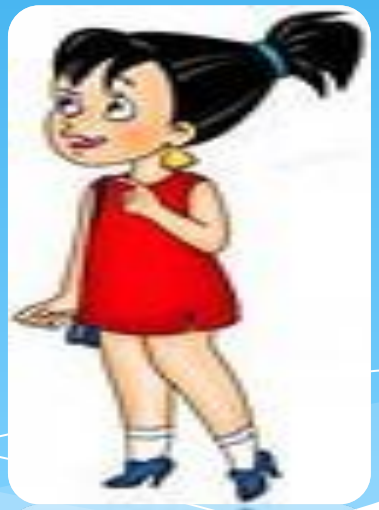

1 уровень. Найди значение выражений.

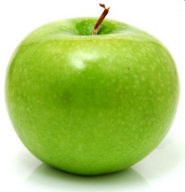

11x5= 45:5= 10x5=

12x3= 20x10= 63:9=

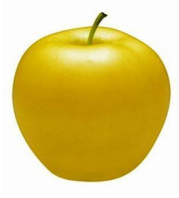

2 уровень. Найди значение выражений и запиши ответы в порядке возрастания.

17x5= 60:3 = 29x3=

27x2= 240:80= 350:5=

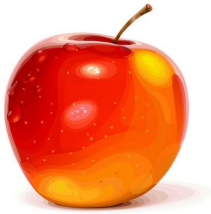

3 уровень. Пользуясь распределительным свойством умножения, вставь пропущенные числа так, чтобы равенства были верными.

(6 +…) x 7=6 x7+49

(5+…) x…=5 x 8+32

(…+…) x 5=35+45

(…+…) x…=63+72

До новых встреч!

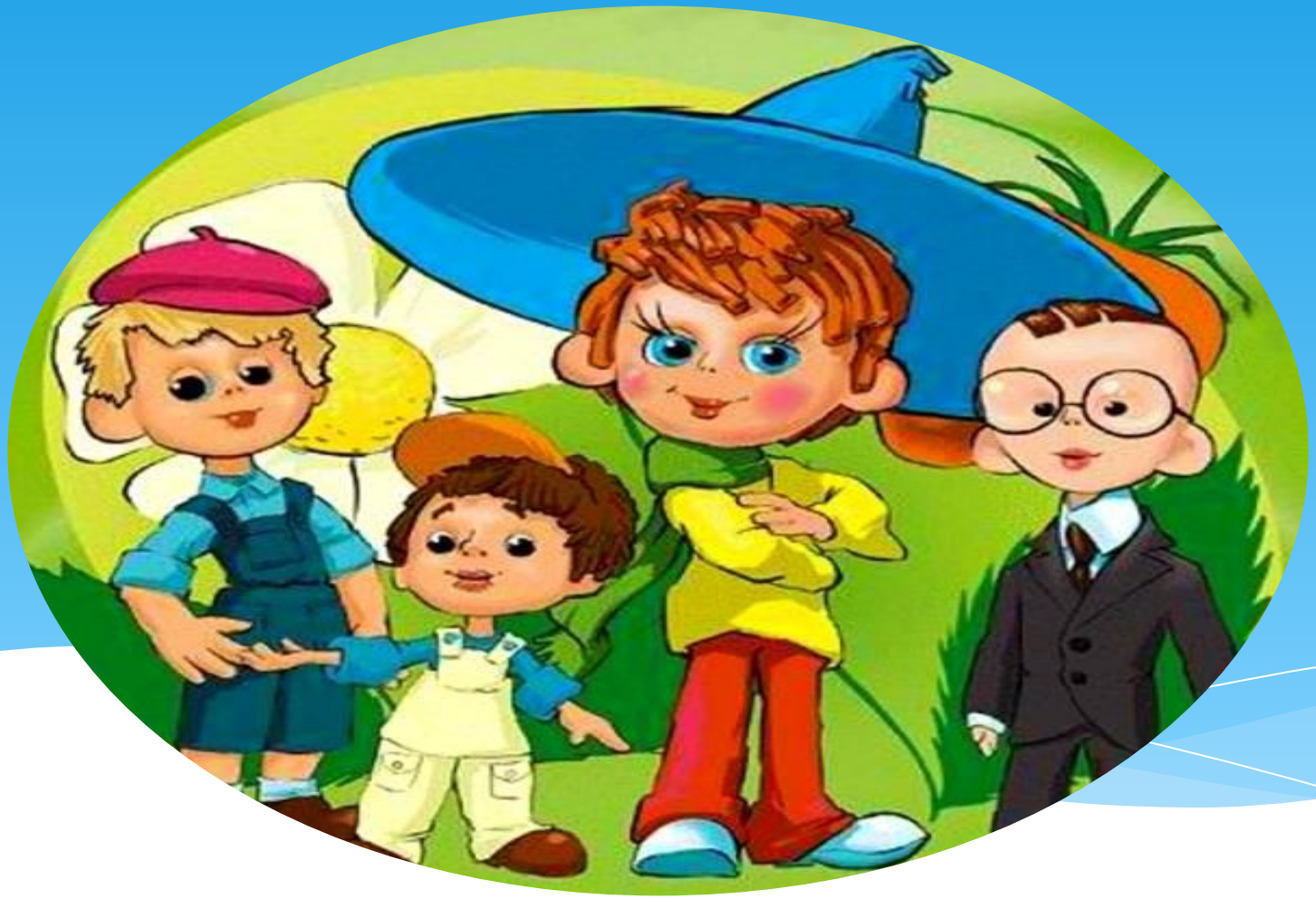