pptcloud.ru

Модуль

Цель: **повторить , обобщить и систематизировать знания учащихся о модуле и его свойствах, умения решать различные уравнения , содержащие модуль.**

Учитель МОУ СОШ №6 г.Маркса
Мартышова Л. И.

Вид урока: урок – проект.

Тип урока: обобщение и систематизация знаний с элементами исследования и организации проектной деятельности.

Цели урока:

- ***Образовательные:*** обобщить и систематизировать знания учащихся о модуле и его свойствах; умения решать различные уравнения, содержащие модуль и уравнения, приводимые к уравнениям, содержащим модуль.
- ***Развивающие:*** развивать творческую и мыслительную деятельность учащихся, навыки проектно-исследовательской деятельности, способствовать формированию навыков коллективной работы, развивать умение чётко и ясно излагать свои мысли.
- ***Воспитательные:*** формирование интереса к предмету посредством вовлечения их в проектную деятельность, способствовать формированию навыков взаимодействия в малых группах.

Проект -

это специально
организованный учителем
и самостоятельно выполняемый
учащимися
комплекс действий,
завершающихся созданием
творческого продукта.

Определение модуля $|a| = \begin{cases} a, если\ a \geq 0, \\ -a, если\ a < 0. \end{cases}$

$$|ab| = |a||b|$$

$$\left|\frac{x}{y}\right| = \frac{|x|}{|y|}, y \neq 0.$$

$$|x^2| = |x|^2$$

$$\sqrt{x^2} = |x|$$

$$\sqrt{x^2 y} = |x|\sqrt{y}$$

$$\log_a x^2 = 2\log_a |x|$$

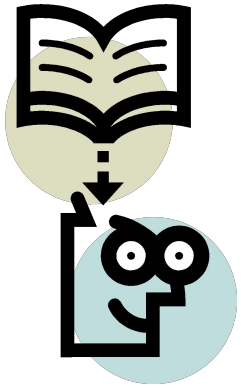

Геометрический смысл модуля

- Геометрически $|x|$ есть расстояние от точки x числовой оси до начала отсчёта – точки O.

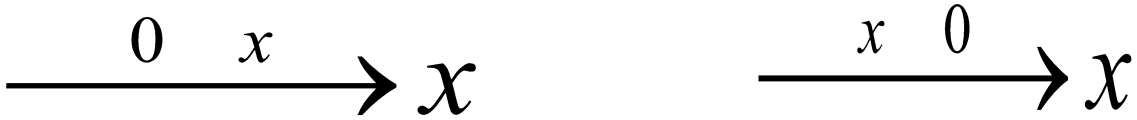

- $|x-a|$ есть расстояние между точками x и a числовой оси.

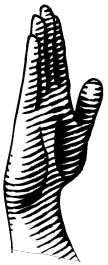

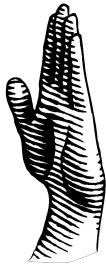

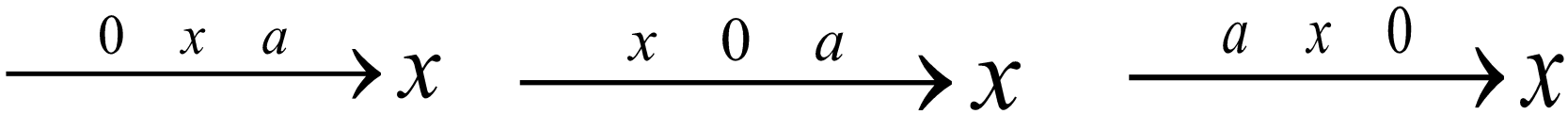

Устная работа

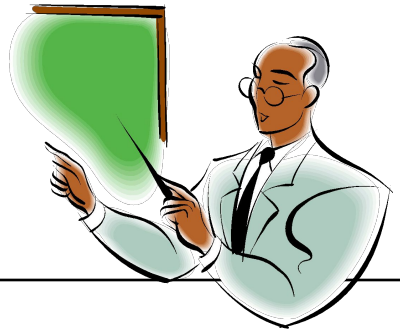

1). $|5x-2|=4$

2). $|3-7x|=-2$

3). $|3-4x|=|5-6x|$

4). $|14-2x|=3-5x$

5). $7x^2+2|x-1|+2=0$

6). $|3x-8|+|2-4x|+|x-5|=7$

7). $|\sin x|=\frac{1}{2}$

8). $|2x|=|3x-1|$

9). $|10x-2|=4x-8$

10). $|3-8x|=5$

11). $\sqrt{(4x-7)^2}=9$

12). $\sqrt{36+5x|x+3|}=x+6$

Решите уравнения

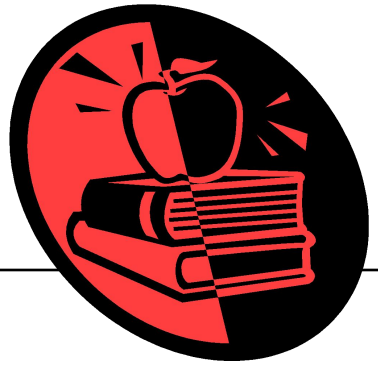

$1.\left|2x-3\right|=5$

$2.\left|1-\frac{x+3}{4}\right|=5$

$3.\left|x+4\right|=3(2-x)$

$4.\left|8+5x\right|=2$

$5.\sqrt{36+5x\left|x+3\right|}=6+x$

$6.(x^2-1)-7\left|x^2-1\right|-18=0$

$7.\left|x+2\right|+\left|x-3\right|=5$

$8.\sqrt{4x^2+20x+25}=-3x-10$

$9.9\log_3 x^2=6$

$10.\left|x-1\right|+\left|x-2\right|=x+3$

$11.\log_2^2(-x)-3\log_2 x^2-5=0$

$12.\left|6x-5\right|=\left|7-3x\right|$

$13.\left|8x+1\right|=4x-`13$

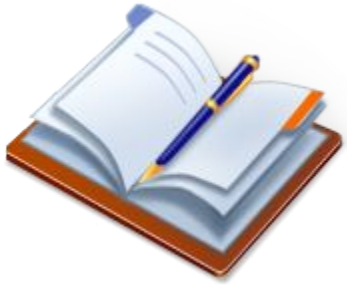

$14.\sqrt{25+9x\left|x+4\right|}-5=2x$

Инструкция по работе над проектом.

- 1. Решить уравнения.
- 2. Проанализировать способы решения.
- 3. Провести классификацию данных уравнений:
- а) сгруппировать примеры по способам решения;
- б) определить, в чём заключается общий вид уравнений в каждой группе;
- в) дать название каждой группе уравнений.
- 4. Создать проект таблицы: « Решение уравнений, содержащих модуль».
- 5. Подготовить защиту проекта.

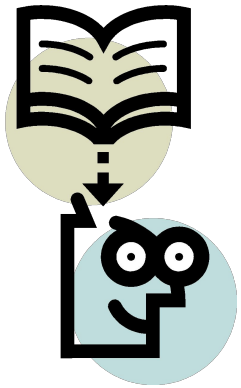

Защита проектов.

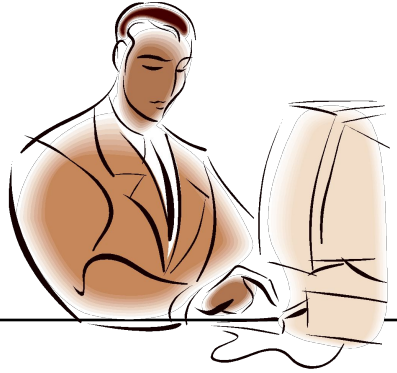

- **. Оценочный лист**. (5-бальная система)
- Владеет докладчик терминологией, которую использует в своём проекте
- Смог докладчик проекта доказать, что разработанная группой структура самая оптимальная для решения поставленной задачи
- Выполнила ли группа все поставленные перед ней задачи
- Творческие способности докладчика
- Оформление проекта

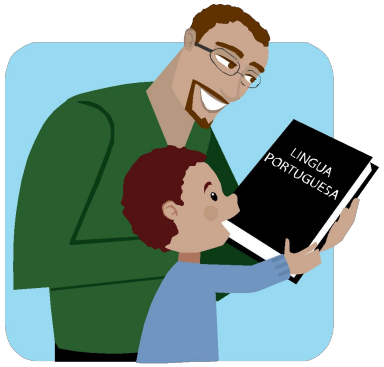

Простейшие уравнения вида $|f(x)| = b$,b>0.

- **По определению модуля**

1. $$|2x-3| = 5 \Leftrightarrow \left[\begin{array}{l} 2x-3=5, \\ 2x-3=-5 \end{array}\right. \Leftrightarrow \left[\begin{array}{l} 2x=8, \\ 2x=-2 \end{array}\right. \Leftrightarrow \left[\begin{array}{l} x=4, \\ x=-1. \end{array}\right.$$

$$Ответ: -1;4$$

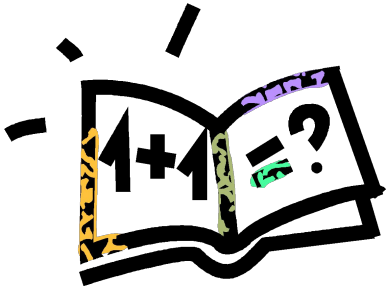

$$2.\left|1-\frac{x+3}{4}\right| = 5 \Leftrightarrow \left|\frac{4-(x+3)}{4}\right| = 5 \Leftrightarrow \left|\frac{1-x}{4}\right| = 5 \Leftrightarrow \frac{|1-x|}{4} = 5 \Leftrightarrow$$

$$\Leftrightarrow |1-x| = 20 \Leftrightarrow \left[\begin{array}{l} 1-x=20, \\ 1-x=-20 \end{array}\right. \Leftrightarrow \left[\begin{array}{l} x=-19, \\ x=21. \end{array}\right.$$

Ответ: -19;21.

Уравнения более общего вида $|f(x)| = g(x)$

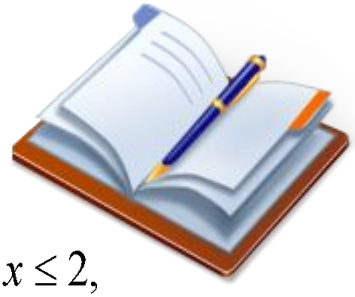

- Условие $g(x) \geq 0$

$$3.\ |x+4| = 3(2-x) \Leftrightarrow \begin{cases} 2-x \geq 0, \\ \left[\begin{array}{l} x+4 = 3(2-x), \\ x+4 = -3(2-x) \end{array}\right. \end{cases} \Leftrightarrow \begin{cases} -x \geq -2, \\ \left[\begin{array}{l} x+4 = 6-3x, \\ x+4 = -6+3x \end{array}\right. \end{cases} \Leftrightarrow \begin{cases} x \leq 2, \\ \left[\begin{array}{l} 4x = 2, \\ -2x = -10 \end{array}\right. \end{cases} \Leftrightarrow \begin{cases} x \leq 2, \\ \left[\begin{array}{l} x = 0{,}5, \\ x = 5 \end{array}\right. \end{cases} \Leftrightarrow x = 0{,}5.$$

Ответ : 0,5.

$$13.\ |8x+1| = 4x-13 \Leftrightarrow \begin{cases} 4x-13 \geq 0, \\ \left[\begin{array}{l} 8x+1 = 4x-13, \\ 8x+1 = -(4x-13) \end{array}\right. \end{cases} \Leftrightarrow \begin{cases} 4x \geq 13, \\ \left[\begin{array}{l} 8x-4x = -13-1, \\ 8x+1 = -4x+13 \end{array}\right. \end{cases} \Leftrightarrow \begin{cases} x \geq \dfrac{13}{4}, \\ \left[\begin{array}{l} 4x = -14, \\ 12x = 12 \end{array}\right. \end{cases} \Leftrightarrow \begin{cases} x \geq 3{,}25, \\ \left[\begin{array}{l} x = -3{,}5 \\ x = 1 \end{array}\right. \end{cases} \Leftrightarrow$$

$\Leftrightarrow$ *решений нет.*

Ответ : *решений нет.*

Уравнения вида $|f(x)| = |g(x)|.$

- уравнение

$$|f(x)| = |g(x)| \Leftrightarrow f^2(x) = g^2(x) \Leftrightarrow (f(x) - g(x))(f(x) + g(x)) = 0 \Leftrightarrow \left[\begin{array}{l} f(x) - g(x) = 0, \\ f(x) + g(x) = 0. \end{array}\right. \Leftrightarrow \left[\begin{array}{l} f(x) = g(x), \\ f(x) = -g(x). \end{array}\right.$$

$$12.\ |6x - 5| = |7 - 3x| = \left[\begin{array}{l} 6x - 5 = 7 - 3x, \\ 6x - 5 = -(7 - 3x) \end{array}\right. \Leftrightarrow \left[\begin{array}{l} 9x = 12, \\ 3x = -2 \end{array}\right. \Leftrightarrow \left[\begin{array}{l} x = \dfrac{4}{3}, \\ x = -\dfrac{2}{3}. \end{array}\right.$$

$$Ответ: -\frac{2}{3}, 1\frac{1}{3}.$$

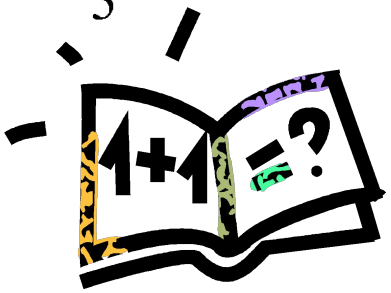

Уравнения, приводимые к уравнениям, содержащим модуль.

- Иррациональное уравнение

$$8.\sqrt{4x^2+20x+25}=-3x-10 \Leftrightarrow \sqrt{(2x+5)^2}=-3x-10 \Leftrightarrow \begin{cases} |2x+5|=-3x-10, \\ -3x-10\ge 0 \end{cases} \Leftrightarrow$$

$$\Leftrightarrow \begin{cases} \left[\begin{array}{l} 2x+5=-3x-10, \\ 2x+5=3x+10, \end{array}\right. \\ -3x-10\ge 0 \end{cases} \Leftrightarrow \begin{cases} \left[\begin{array}{l} 5x=-15, \\ -x=5, \end{array}\right. \\ -3x\ge 10 \end{cases} \Leftrightarrow \begin{cases} \left[\begin{array}{l} x=-3, \\ x=-5, \end{array}\right. \\ x\le -3\frac{1}{3} \end{cases} \Leftrightarrow x=-5.$$

$Ответ: -5.$

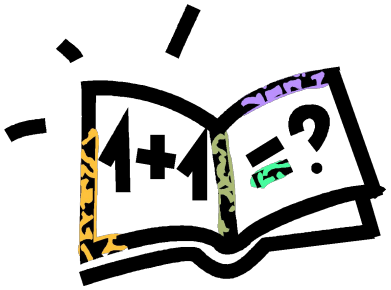

Уравнения, приводимые к уравнениям, содержащим модуль

- Логарифмическое уравнение

$$9.\log_3 x^2 = 6 \Leftrightarrow 2\log_3|x| = 6 \Leftrightarrow \log_3|x| = 3 \Leftrightarrow |x| = 27 \Leftrightarrow \left[\begin{array}{l} x = 27, \\ x = -27. \end{array}\right.$$

$$Ответ: -27; 27.$$

$$11.\log_2^2(-x) - 3\log_2 x^2 + 5 = 0 \Leftrightarrow \begin{cases} -x > 0, \\ \log_2^2|x| - 6\log_2|x| + 5 = 0 \end{cases} \Leftrightarrow \begin{cases} x < 0, \\ \log_2|x| = t, \\ t^2 - 6t + 5 = 0 \end{cases} \Leftrightarrow \begin{cases} x < 0, \\ \log_2|x| = t, \\ \left[\begin{array}{l} t = 1, \\ t = 5 \end{array}\right. \end{cases} \Leftrightarrow$$

$$\Leftrightarrow \begin{cases} x < 0, \\ \left[\begin{array}{l} \log_2|x| = 1, \\ \log_2|x| = 5 \end{array}\right. \end{cases} \Leftrightarrow \begin{cases} x < 0, \\ \left[\begin{array}{l} |x| = 2, \\ |x| = 32 \end{array}\right. \end{cases} \Leftrightarrow \begin{cases} x = -2, \\ x = -32. \end{cases}$$

$$Ответ: -32; -2.$$

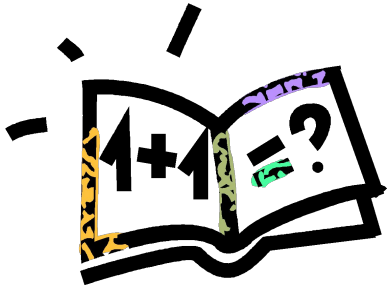

Иррациональные уравнения, содержащие модуль.

- В силу того, что $x \geq -2,5$ модуль $|x+4|$ раскрывается однозначно.

$$\sqrt{25+9x|x+4|}-5=2x \Leftrightarrow \sqrt{25+9x|x+4|}=2x+5 \Leftrightarrow \begin{cases} 25+9x|x+4|=4x^2+20x+25, \\ 2x+5\geq 0; \end{cases} \Leftrightarrow$$

$$\begin{cases} 9x(x+4)=4x^2+20x, \\ x\geq -2,5; \end{cases} \Leftrightarrow \begin{cases} 9x^2+36x-4x^2-20x=0, \\ x\geq -2,5; \end{cases} \Leftrightarrow \begin{cases} 5x^2+16x=0, \\ x\geq -2,5; \end{cases} \Leftrightarrow \begin{cases} \left[\begin{array}{l} x=0, \\ x=-3\frac{1}{5}, \end{array}\right. \\ x\geq -2,5; \end{cases} \Leftrightarrow x=0.$$

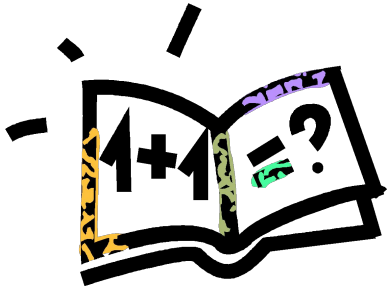

$$\sqrt{36+5x|x+3|}=x+6 \Leftrightarrow \begin{cases} 36+5x|x+3|=(x+6)^2, \\ x+6\ge 0; \end{cases} \Leftrightarrow \begin{cases} 36+5x|x+3|=x^2+12x+36, \\ x\ge -6; \end{cases} \Leftrightarrow$$

$$\Leftrightarrow \begin{cases} 5x|x+3|=x^2+12x, \\ x\ge -6; \end{cases} \Leftrightarrow \begin{cases} \left[\begin{array}{l} \begin{cases} x+3\ge 0, \\ 5x(x+3)=x^2+12x, \end{cases} \\ \begin{cases} x+3\le 0, \\ 5x(-x-3)=x^2+12x, \end{cases} \end{array}\right. \\ x\ge -6; \end{cases} \Leftrightarrow \begin{cases} \left[\begin{array}{l} \begin{cases} x\ge -3, \\ 5x^2+15x-x^2-12x=0, \end{cases} \\ \begin{cases} x\le -3, \\ -5x^2-15x-x^2-12x=0, \end{cases} \end{array}\right. \\ x\ge -6; \end{cases} \Leftrightarrow$$

$$\Leftrightarrow \begin{cases} \left[\begin{array}{l} \begin{cases} x\ge -3, \\ 4x^2+3x=0, \end{cases} \\ \begin{cases} x\le -3, \\ -6x^2-27x=0, \end{cases} \end{array}\right. \\ x\ge -6; \end{cases} \Leftrightarrow \begin{cases} \left[\begin{array}{l} \begin{cases} x\ge -3, \\ \left[\begin{array}{l} x=0, \\ x=-\dfrac{3}{4}, \end{array}\right. \end{cases} \\ \begin{cases} x\le -3, \\ \left[\begin{array}{l} x=0, \\ x=-4,5, \end{array}\right. \end{cases} \end{array}\right. \\ x\ge -6; \end{cases} \Leftrightarrow \begin{cases} \left[\begin{array}{l} x=0, \\ x=-\dfrac{3}{4}, \end{array}\right. \\ x=-4,5. \end{cases}$$

Иррациональные уравнения, содержащие модуль.

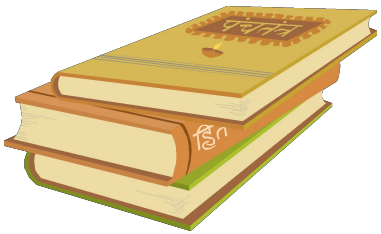

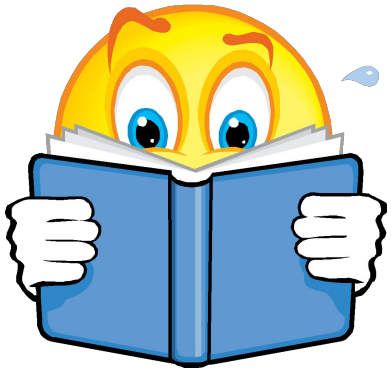

- В силу того, что $x \geq -6$ модуль $|x+3|$ раскрывается двузначно.
- Ответ: -4,5; -0,75; 0.

Замена модуля.

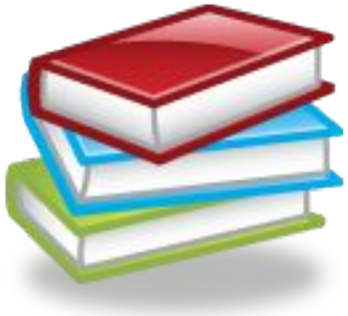

$$(x^2-1)^2-7|x^2-1|-18=0 \Leftrightarrow |x^2-1|^2-7|x^2-1|-18=0 \Leftrightarrow \begin{cases} |x^2-1|=t, \\ t\ge 0, \\ t^2-7t-18=0 \end{cases} \Leftrightarrow \begin{cases} |x^2-1|=t, \\ t\ge 0, \\ \left[\begin{array}{l} t=9, \\ t=-2 \end{array}\right. \end{cases} \Leftrightarrow$$

$$\Leftrightarrow |x^2-1|=9 \Leftrightarrow \left[\begin{array}{l} x^2-1=9, \\ x^2-1=-9 \end{array}\right. \Leftrightarrow \left[\begin{array}{l} x^2=10, \\ x^2=-8 \end{array}\right. \Leftrightarrow x^2=10 \Leftrightarrow \left[\begin{array}{l} x=\sqrt{10}, \\ x=-\sqrt{10}. \end{array}\right.$$

$\hat{I}\grave{o}\hat{a}\mathring{a}\grave{o}$ $: -\sqrt{10}; \sqrt{10}.$

Уравнения, содержащие несколько модулей.
(Решаемые с помощью метода интервалов)

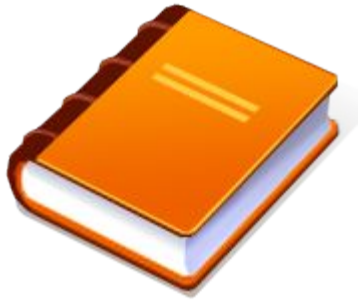

$$10.\ |x-1|+|x-2|=x+3$$

- 1.Найдём значения x, при которых значения выражений, стоящих под знаком модуля, равны 0:

x -1 = 0 при x = 1.

x – 2=0 при x = 2.

- 2. Эти значения разбивают ОДЗ на промежутки:

$$(-\infty;1),\ [1;2],\ (2;\infty).$$

- 3.Запишем на каждом из промежутков данное уравнение без знаков модуля.
- Получим совокупность систем.

Уравнение, содержащее несколько модулей.

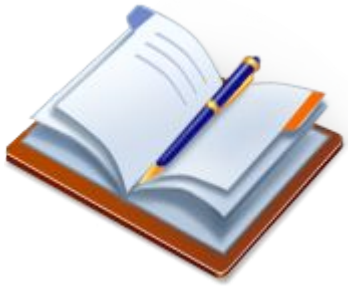

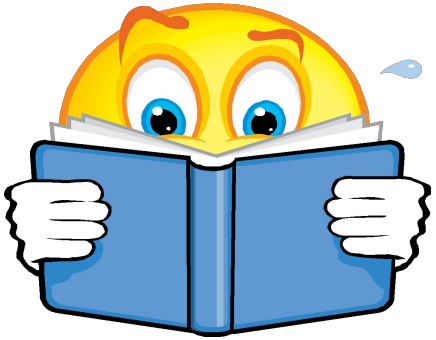

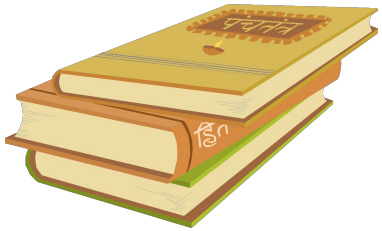

- Метод интервалов

$$|x-1|+|x-2|=x+3 \Leftrightarrow \left[\begin{array}{l} \begin{cases} x<1, \\ -(x-1)-(x-2)=x+3, \end{cases} \\ \begin{cases} 1\le x\le 2, \\ (x-1)-(x-2)=x+3, \end{cases} \\ \begin{cases} x>2, \\ (x-1)+(x-2)=x+3 \end{cases} \end{array}\right. \Leftrightarrow \left[\begin{array}{l} \begin{cases} x<1, \\ -x+1-x+2=x+3, \end{cases} \\ \begin{cases} 1\le x\le 2, \\ x-1-x+2=x+3, \end{cases} \\ \begin{cases} x>2, \\ x-1+x-2=x+3 \end{cases} \end{array}\right. \Leftrightarrow \left[\begin{array}{l} \begin{cases} x<1, \\ -3x=0, \end{cases} \\ \begin{cases} 1\le x\le 2, \\ x=-2, \end{cases} \\ \begin{cases} x>2, \\ x=6 \end{cases} \end{array}\right. \Leftrightarrow \left[\begin{array}{l} x=0, \\ x=6. \end{array}\right.$$

Îòâåò : 0;6.

Слайды из презентации учащихся

1.Простейшее уравнение,

содержащее модуль, где b>0:

$$|f(x)| = b \Leftrightarrow \left[\begin{array}{l} f(x) = b, \\ f(x) = -b. \end{array}\right.$$

2.

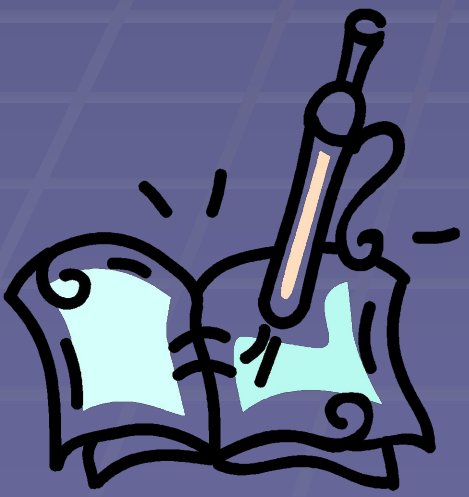

Уравнение более общего вида,
содержащее модуль:

$$|f(x)| = g(x) \Leftrightarrow \begin{cases} g(x) \geq 0, \\ \left[\begin{array}{l} f(x) = g(x), \\ f(x) = -g(x). \end{array}\right. \end{cases}$$

Уравнение вида $f(|g(x)|) = b$

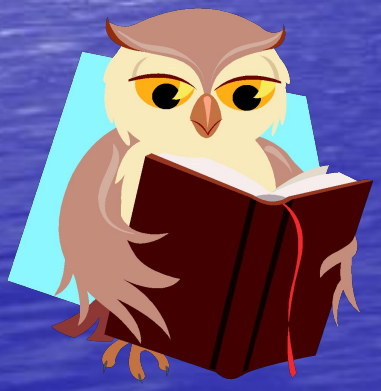

- **По определению модуля**

$$f(|g(x)|) = b \Leftrightarrow \left[\begin{array}{l} \begin{cases} g(x) \geq 0, \\ f(g(x)) = b, \end{cases} \\ \begin{cases} g(x) < 0, \\ f(-g(x)) = b. \end{cases} \end{array}\right.$$

Уравнения, приводимые к уравнениям, содержащим модуль.

- 1

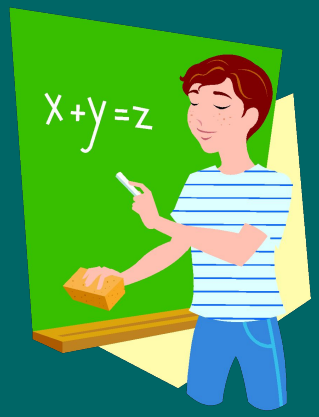

$$\sqrt{f^2(x)} = b \Leftrightarrow |f(x)| = b$$

$$\log_a f^2(x) = b \Leftrightarrow 2\log_a |f(x)| = b$$

Уравнения, содержащие несколько модулей

и те, которые не сводятся к виду $|f(x)| = g(x)$ решаются с помощью метода интервалов:

1.Найдём значения x, при которых значение выражений, стоящих под знаком модуля, равны нулю.
2.Найденные значения x разбивают ОДЗ на промежутки.
3.Запишем на каждом из промежутков уравнение без знаков модуля. Получим совокупность систем.

Всего доброго, Вам!

Спасибо за урок!

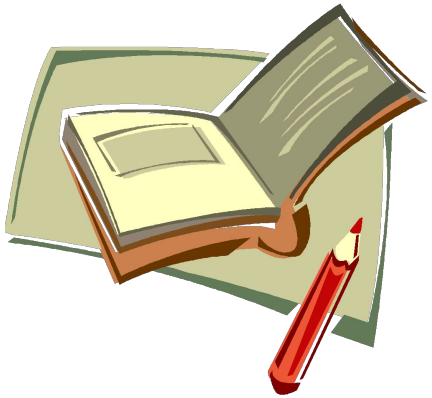