Решение задач по математике

Класс: 5

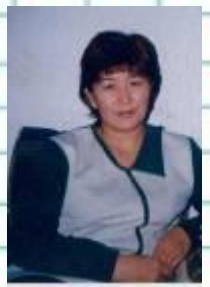

Автор: ***Дильмагамбетова Салтанат Нуркебаевна***

Место работы: ***Мартукская СШ №1 с.Мартук***

Должность: ***учитель математики***

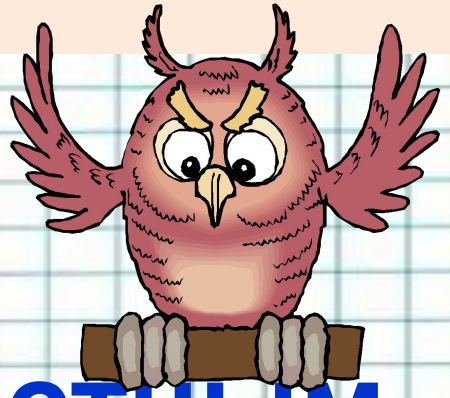

Можно считать несчастным тот день, в который ты не усвоил ничего нового, ничего не прибавил к своему образованию

Ян Амос Коменский

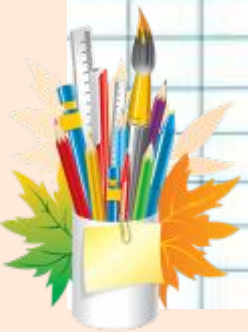

Задачи:

Образовательная – формирование умений решения задач (на движение, работу, составление уравнений), умений составления схем для решения задач.

Развивающая - формирование способности анализировать, обобщать полученные знания. формирование логического мышления;

Воспитательная - активизация интереса к получению новых знаний, воспитание уверенности, трудолюбия.

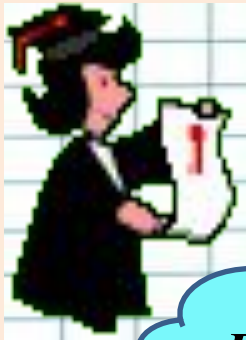

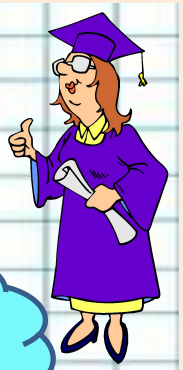

Решение задач

Среднее арифметическое

Геометрия

Задачи на движение

Задачи на работу

Логические задачи

Анаграммы

Задачи на составление уравнений

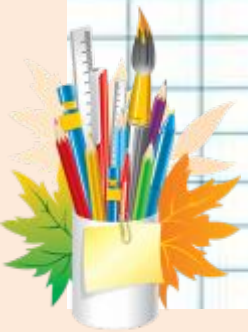

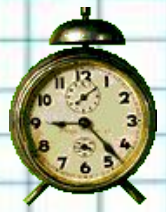

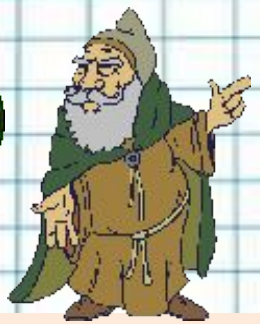

Среднее арфметическое

1

2

3

4

5

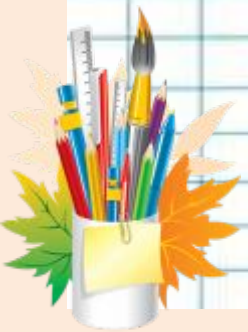

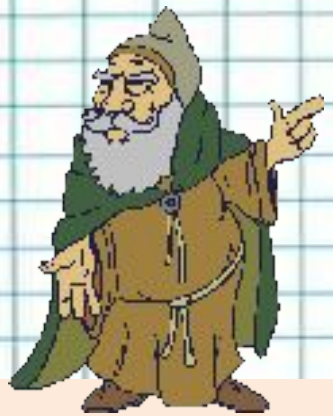

Среднее арифметическое

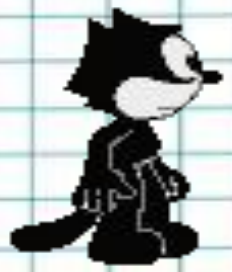

В волейбольной команде двум игрокам по 21 году, трем по 20 лет и одному 24 года. Каков средний возраст игроков?

Ответ: **21 год**

Среднее арифметическое

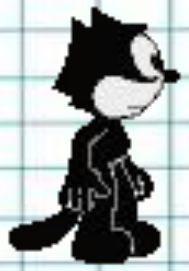

Поезд шел

2 часа со скоростью 80 км/ч

и 3 часа со скоростью 90 км/ч.

Найти среднюю скорость поезда.

Ответ: 86 км/ч

Среднее арифметическое

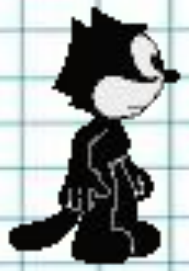

Купили поросят.

Масса двух из них по 27 кг, трех по 32 кг и одного 18кг.

Найти среднюю массу купленных поросят.

Ответ: 28 кг

Среднее арифметическое

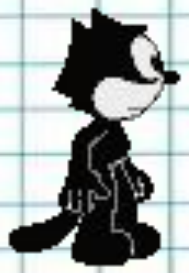

В команде шахматистов трем игрокам по 15 лет, двум по 23 года и двум по 35 лет.. Найдите средний возраст игрока команды.

Ответ: 23 года

Среднее арифметическое

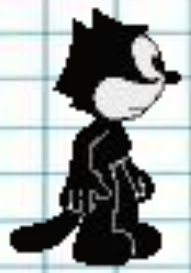

Турист шел 6 часов со скоростью 5 км/ч и 2 часа ехал на автомашине со скоростью 45 км/ч. Найти среднюю скорость движения туриста на всем пути.

Ответ: 15 км/ч

Задачи на движение

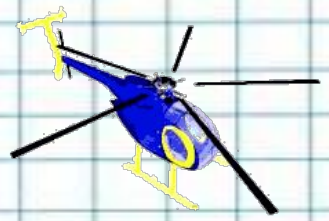

1

2

3

4

5

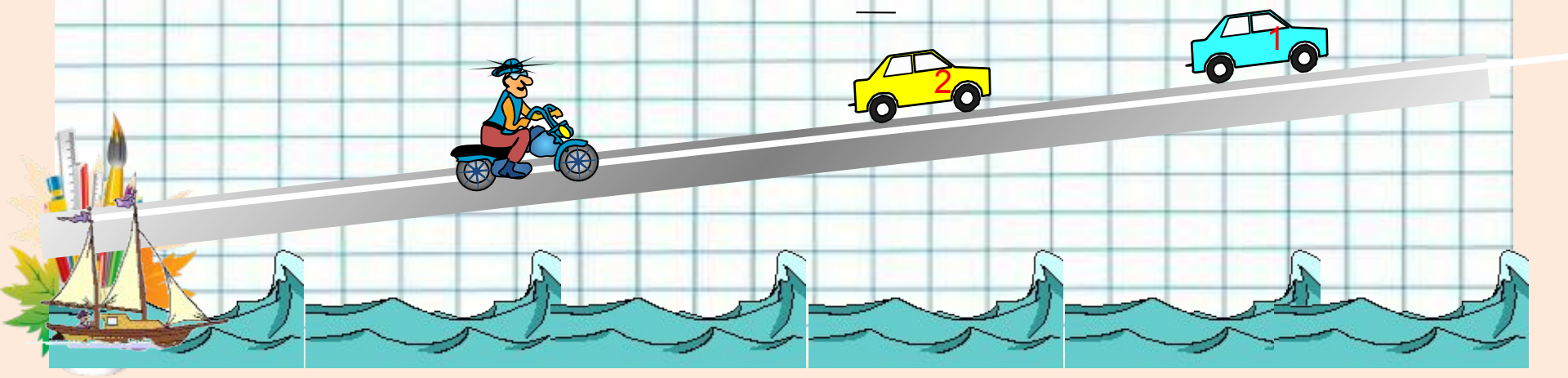

Задача на движение

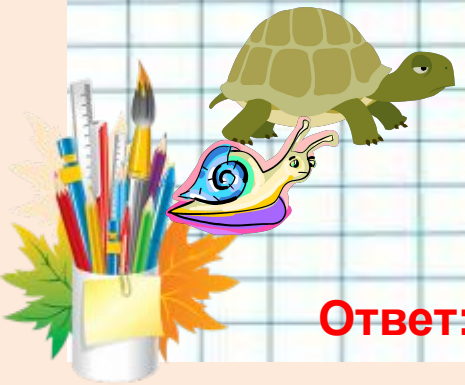

Черепаха прошла 12 м со скоростью 6 м/мин. За это же время улитка проползла 30 см.

С какой скоростью двигалась улитка?

Ответ: 15 см/мин=0,15 м/мин

Задача на движение

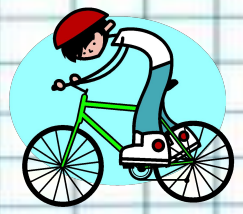

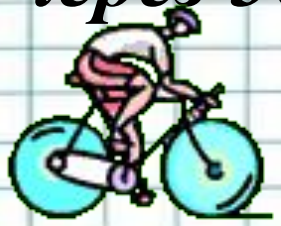

Из одного пункта одновременно в противоположных направлениях выехали два велосипедиста. Скорость одного из них 15 км/ч, другого - 20 км/ч. Какое расстояние будет между ними через 30 минут?

Ответ: 17,5 км

Задача на движение

Собственная скорость теплохода 27км/ч, скорость течения реки 3 км/ч. Сколько времени затратит теплоход на путь по течению реки между двумя причалами, если расстояние между ними 120 км?

Ответ: 4 часа

Задача на движение

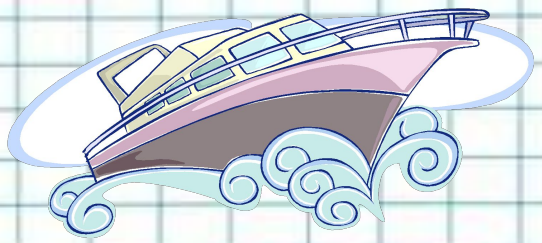

Катер, имеющий собственную скорость 15 км/ч, проплыл 2 часа по течению реки и 3 часа против течения. Какое расстояние проплыл катер за все время, если скорость течения реки 2 км/ч?

Ответ: 73 км

Задача на движение

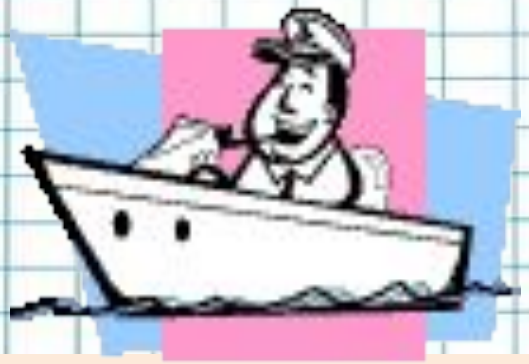

Расстояние между двумя причалами 24 км. Сколько времени потратит моторная лодка на путь от одного причала до другого и обратно, если собственная скорость моторной лодки 10 км/ч, а скорость течения 2 км/ч?

Ответ: 5 часов

Анаграммы, ребусы

1

2

3

4

5

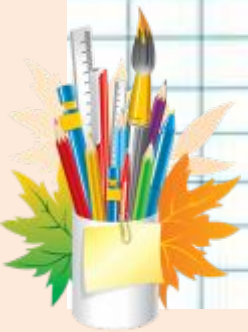

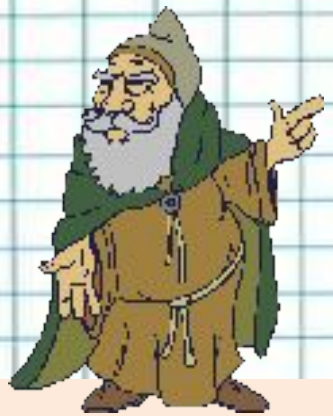

Анаграммы

зреотко

Ответ: отрезок

Ребус

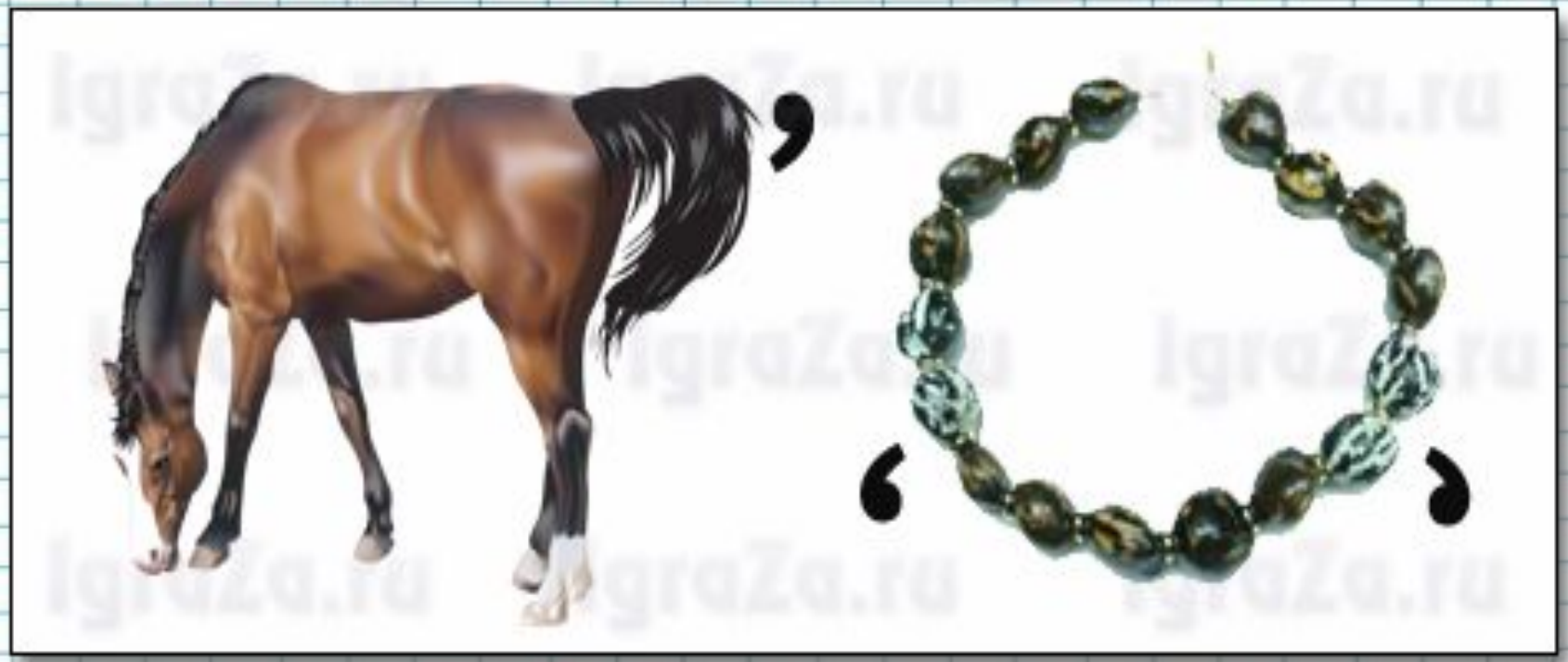

Ответ: **конус**

Анаграммы

отнекуглрьи

Ответ: треугольник

Ребус

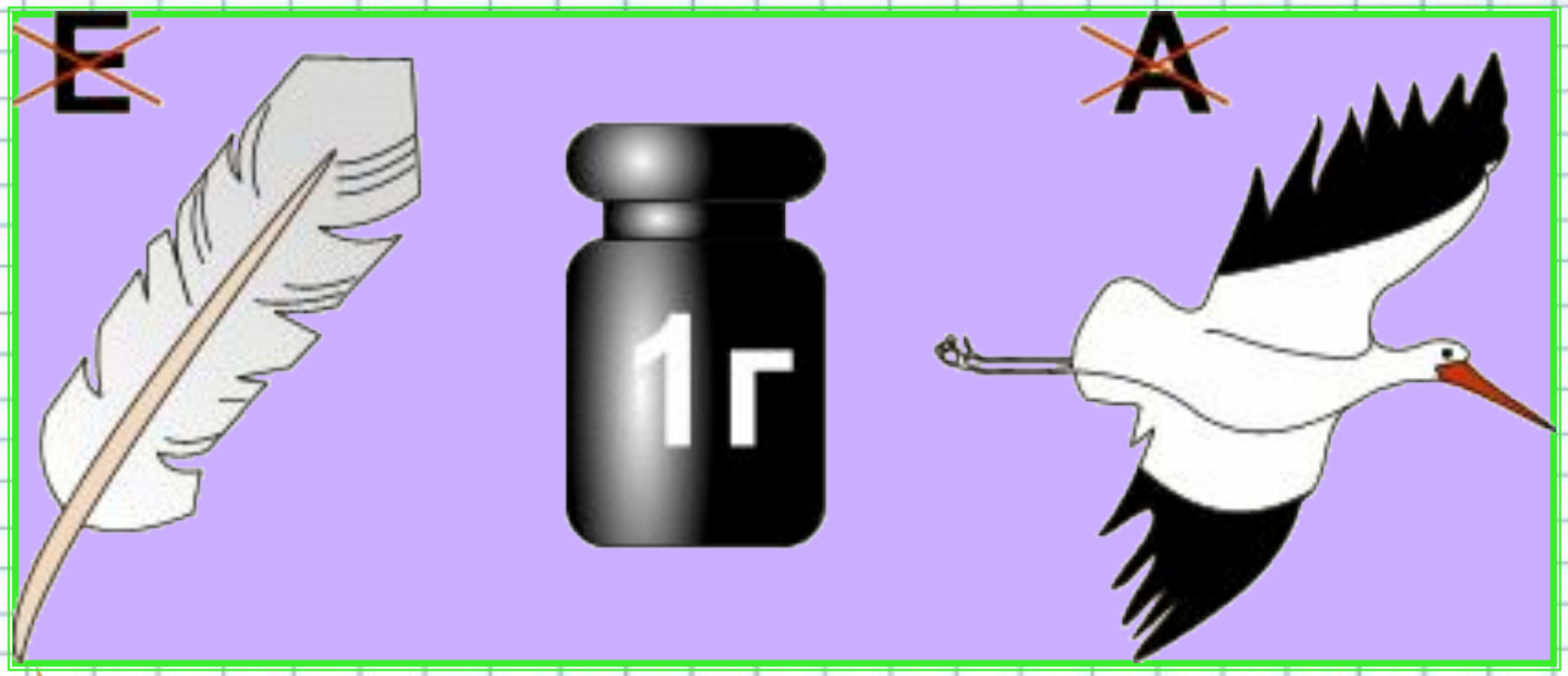

Ответ: программист

Анаграммы

нуторськжо

Ответ: **окружность**

Задачи на составление уравнений

1 2 3 4 5

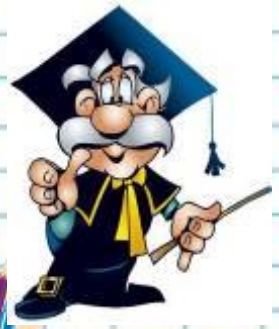

Пусть х неизвестное, тогда…

Задача на составление уравнения

Старинная задача (Греция)

— Скажи мне, знаменитый Пифагор, сколько учеников посещают твою школу и слушают твои беседы?

— Вот сколько, — ответил философ, — половина изучает математику, четверть музыку, седьмая часть пребывает в молчании и, кроме того, есть еще три женщины. Сколько учеников посещали школу Пифагора?

Ответ: 28 учеников

Задача на составление уравнения

Комплект из открытки, конверта и блокнота стоит 375,8 тенге. Блокнот в 2 раза дороже открытки, а открытка на 45 тенге дороже конверта. Сколько стоит открытка?

Ответ: 105,2 тенге

Задача на составление уравнения

За три дня продали 15т. картофеля. В первый день продали на 1т. меньше, чем во второй день, а в третий день 2/3 того, что во второй день.

Сколько тонн картофеля продали во второй день?

Ответ: 6 т

Задача на составление уравнения

Из двух городов, расстояние между которыми 200 км, одновременно навстречу друг другу выехали легковой автомобиль и грузовик и встретились через 2 часа. Скорость легкового автомобиля 60 км/ч. Найти скорость грузовика.

Ответ: 40км/ч

Задача на составление уравнения

В первый день купили в 2 раза больше яблок, чем во второй день, а в третий день на 0,5 кг меньше, чем в первый день. Сколько яблок было куплено в третий день, если всего купили ?

Ответ: 3,75кг

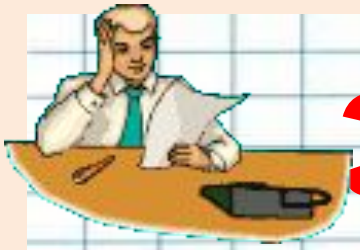

Задачи на работу

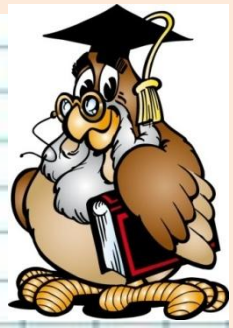

1

2

3

4

5

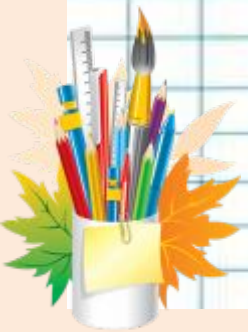

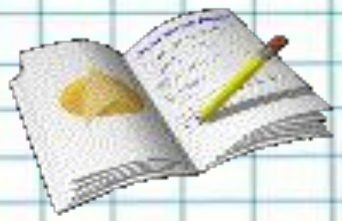

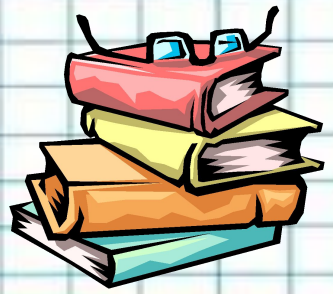

Задача на работу

Первая машинистка может напечатать рукопись за 4 часа, а вторая за 12 часов. За сколько часов могут напечатать рукопись машинистки, если будут работать одновременно?

Ответ: 3 часа

Задача на работу

Заготовленных материалов первой бригаде хватит для работы на 12 дней, а второй на 6 дней. На сколько дней хватит заготовленных материалов, если обе бригады будут работать одновременно?

Ответ: 4 дня

Задача на работу

Для выравнивания дороги поставлены две грейдерные машины различной мощности. Первая машина может выполнить всю работу за 36 дней, а вторая – 45 дней.

За сколько дней выполнят всю работу обе машины, работая совместно?

Ответ: 20 дней

Задача на работу

В городе есть водоем. Одна труба может заполнить его за 4 ч, вторая – за 8 ч, а третья – за 24 ч. За сколько времени наполнится водоем, если открыть сразу три трубы?

Ответ: 2,4 часа

Задача на работу

Малыш может съесть банку варенья за 30 мин, а Карлсон – в 5 раз быстрее. За сколько времени они съедят такую банку варенья, если начнут со своей обычной скоростью есть ее вместе?

Ответ: 5 минут

Геометрия

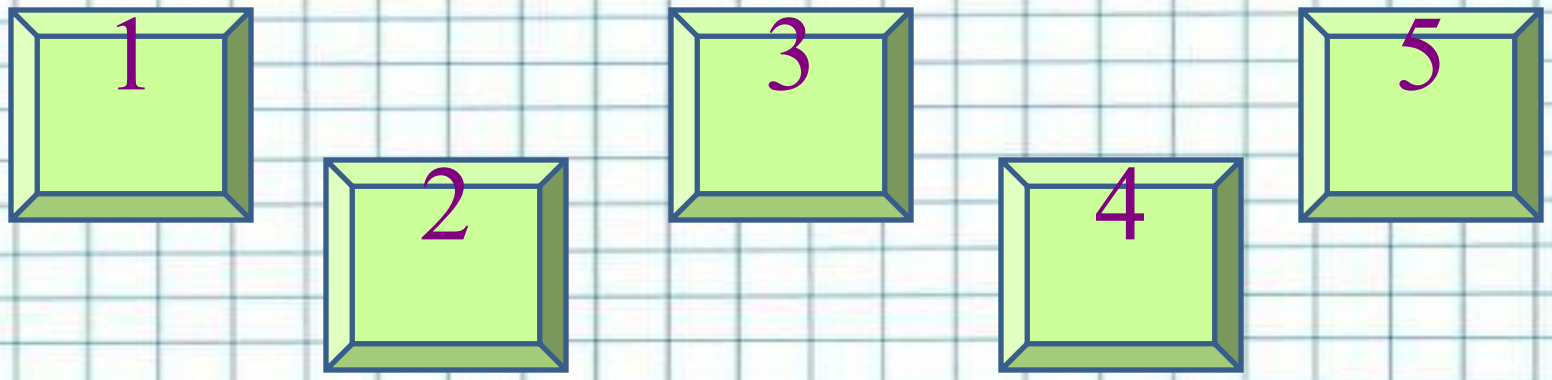

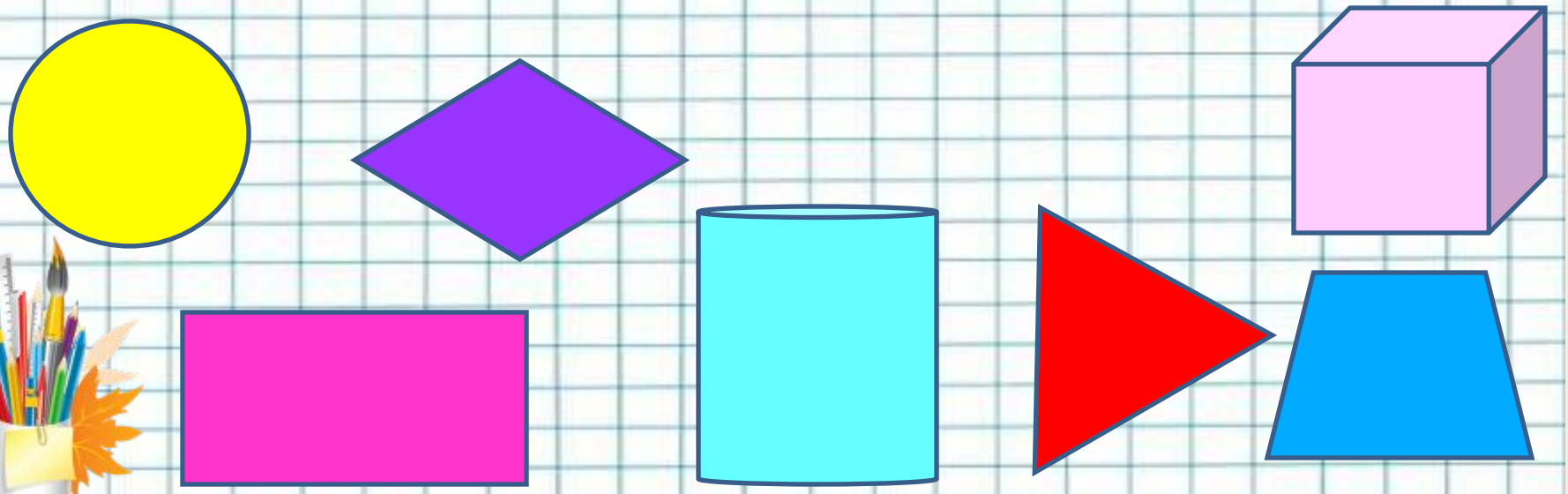

Геометрия

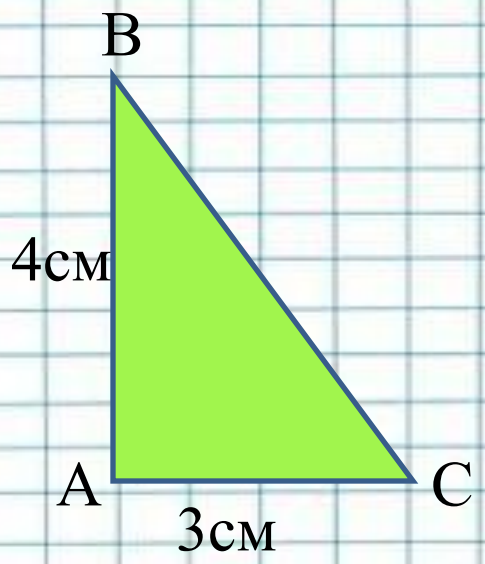

Найти площадь ▲

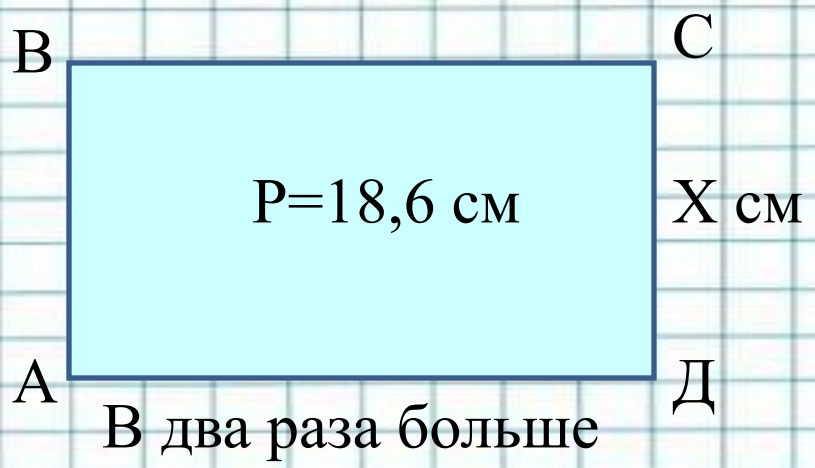

Найти стороны

Ответ: 6см^2

Ответ: 3,1см и 6,2см

Геометрия

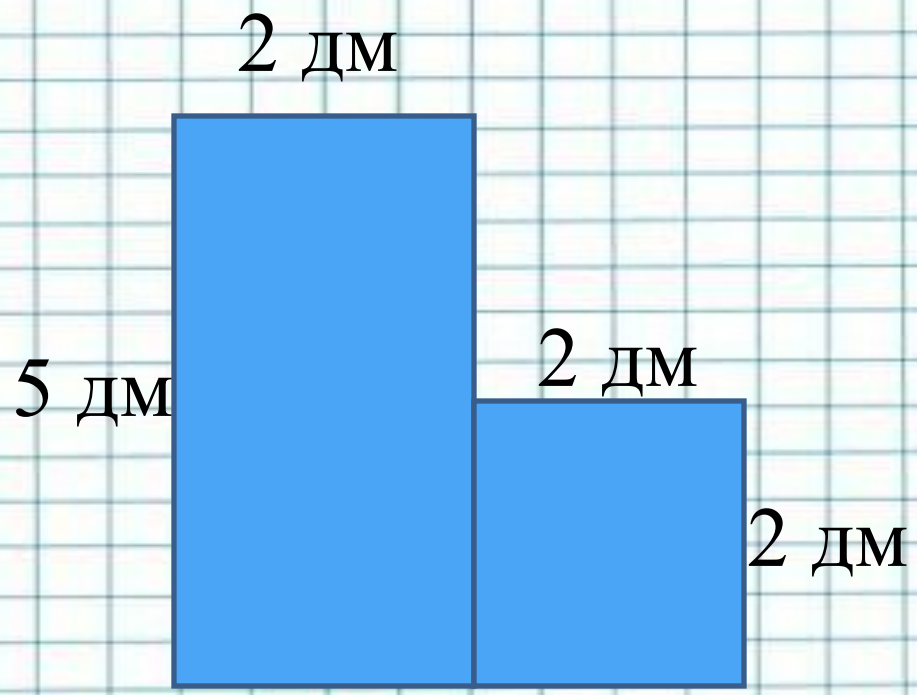

Найти площадь и периметр закрашенной фигуры

Ответ: 14дм^2 ; 18дм

Геометрия

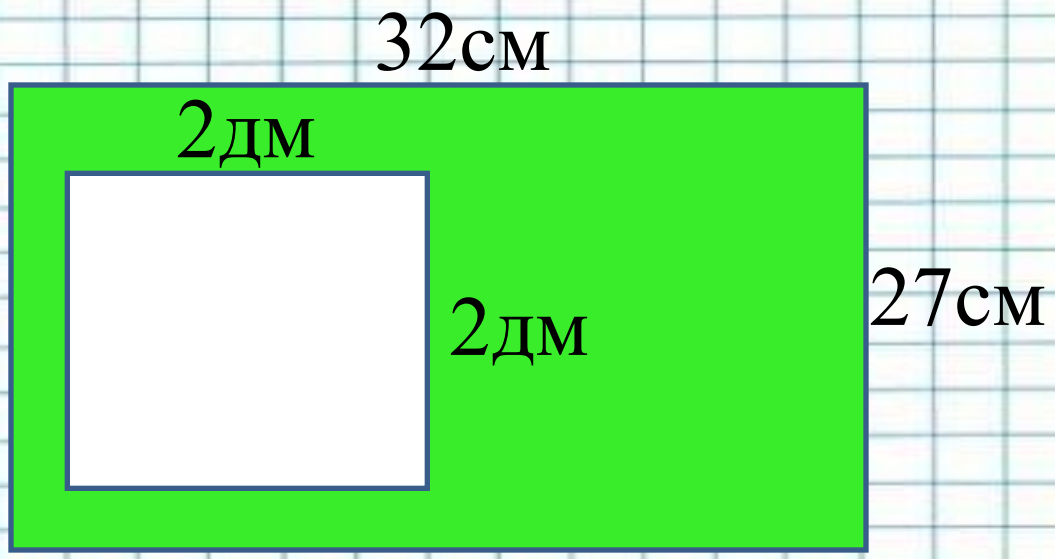

Найти площадь закрашенной фигуры?

Ответ: 4,64 дм^2

Геометрия

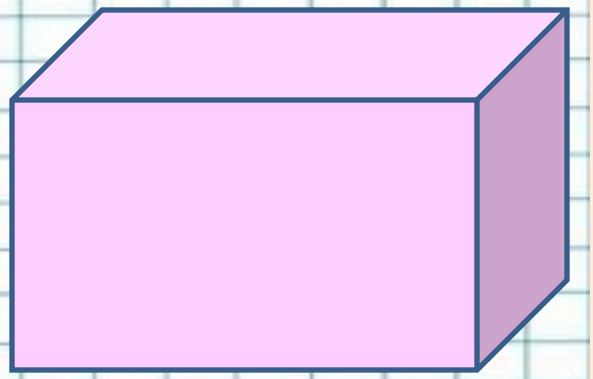

Ширина прямоугольного параллелепипеда $2\frac{1}{3}$ *м, а длина на* $2\frac{2}{3}$ *м больше. Найти объём параллелепипеда, если известно, что его высота на* $2\frac{6}{7}$ *м меньше длины.*

Ответ: 25 м^3

Геометрия

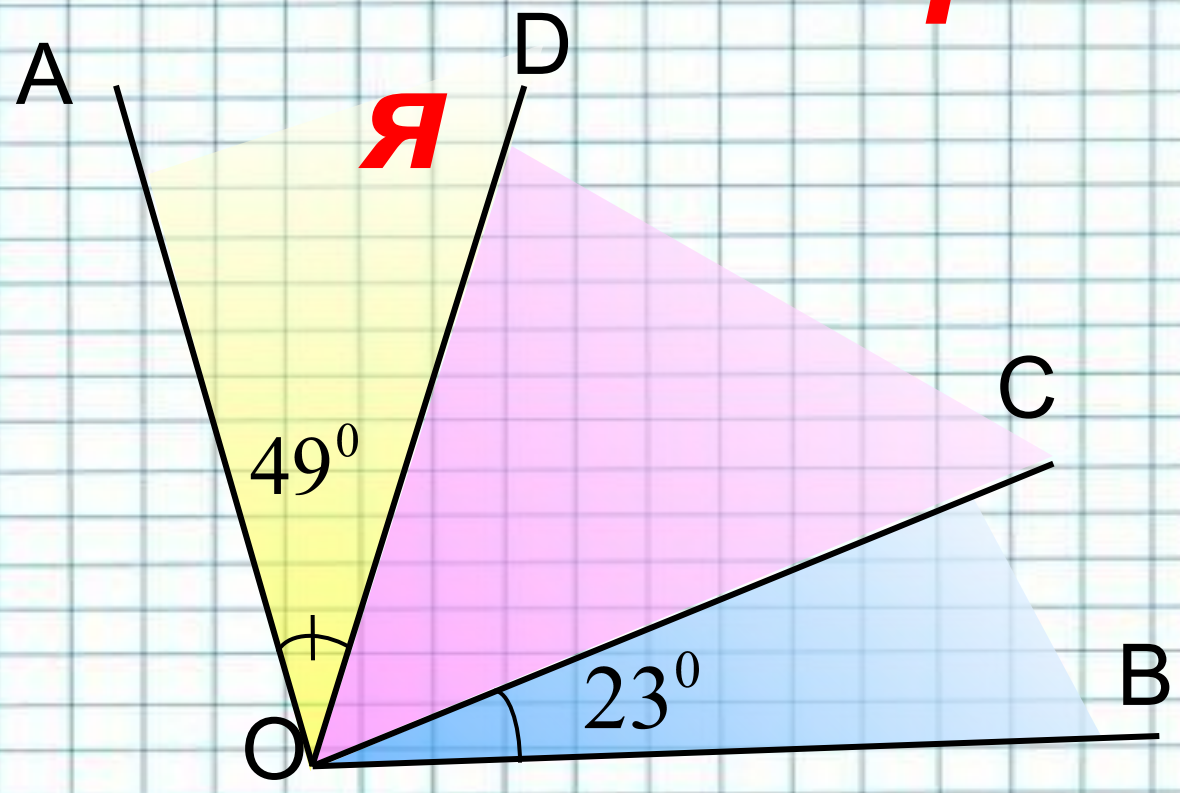

$$\angle \text{ÀÎÂ} = 122^0$$

$$\angle COD = ?$$

Ответ: 50^0

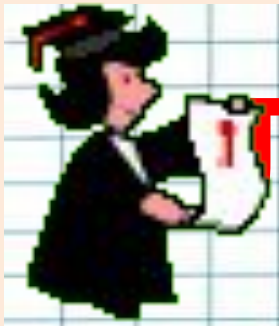

Логические задач

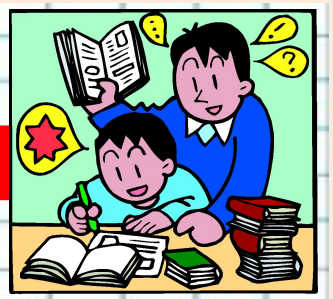

1

2

3

4

5

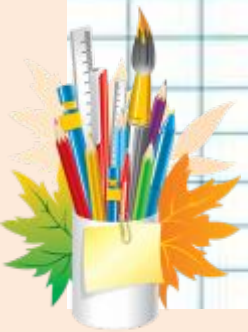

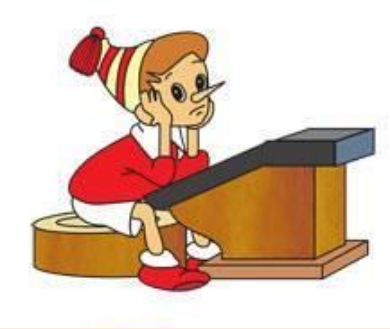

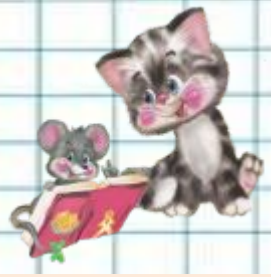

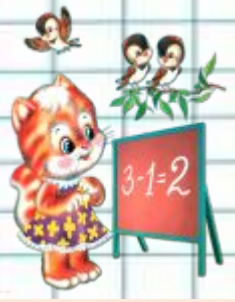

Уменьшаемое, вычитаемое и разность

Сумма вычитаемого, уменьшаемого и разности равна 2004.

Тогда уменьшаемое равно:

(A)1002; (B) 501; (C) 384; (D) 2004; (E) 167;

Ответ: Д

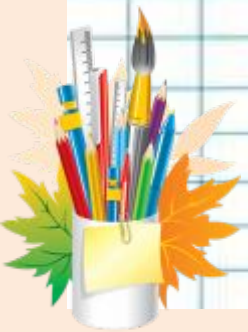

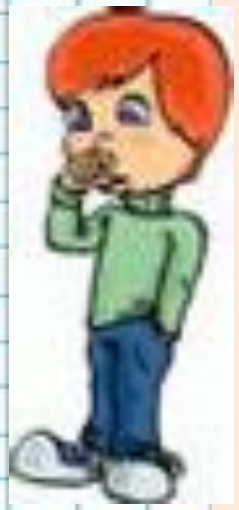

Кто сидит рядом с мамой Мари?

На скамейке сидит Мари, ее мама, бабушка и кукла. Бабушка сидит рядом с внучкой, но не рядом с куклой. Кукла не сидит рядом с мамой. Кто сидит рядом с мамой Мари ?

(A) Мари; (B) бабушка;
(C) Мари и бабушка;
(D)Мари и кукла; (E) бабушка и кукла.

Ответ: B

Что вырастет у рассеянной хозяйки?

У рассеянной хозяйки есть три ящика для рассады с надписью "Огурцы","Цветы" и "Ромашки".
Она посадила семена ромашек, огурцов и колокольчиков в эти ящики так, что все надписи оказались неверными.
Что вырастет в ящике с надписью "Ромашки"?
(A) огурцы; (B) колокольчики; (C) ромашки;
(D) нельзя определить; (E) арбузы.

Ответ: B

Пасмурные дни не любят туристы

На некотором острове необычайно регулярный климат: по понедельникам и средам всегда идут дожди, по субботам - туман, зато в остальные дни - солнечно. Утром какого дня недели нужно начать свой отдых группе туристов, если они хотят пробыть там 44 дня и захватить при этом как можно больше солнечных дней?

(A) в понедельник; (B) в среду; (C) в четверг;
(D) в пятницу; (E) во вторник

Ответ: С

Ищем число

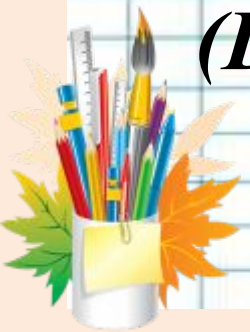

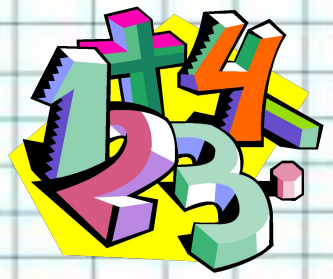

Остаток от деления 100 на некоторое число равен 4.

При делении 90 на это же число в остатке получается 18. На какое число делили?

(A)18; (B) 32; (C) 36;

(D) 24; (E)48;

Ответ: Д

МОЛОДЦЫ!!!

Спасибо за урок!