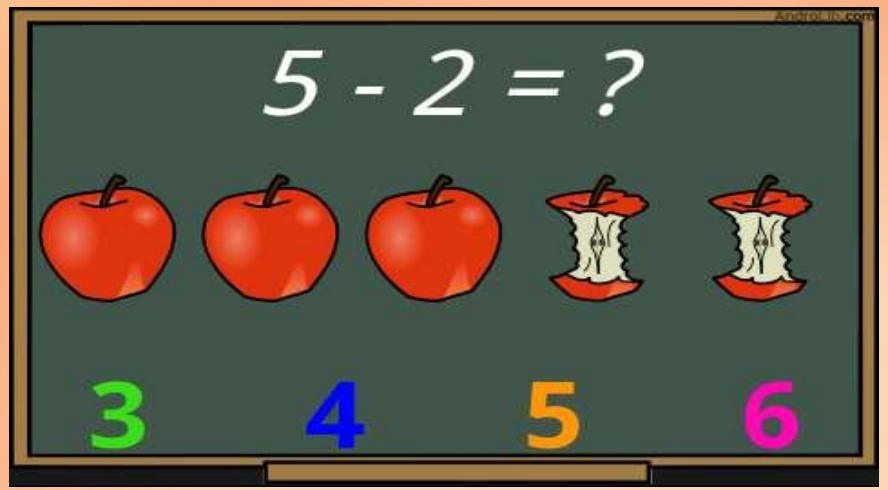

Решение задач при помощи схем- моделей

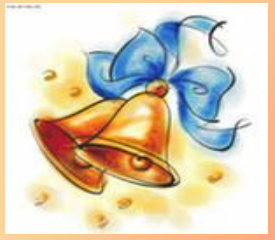

схема

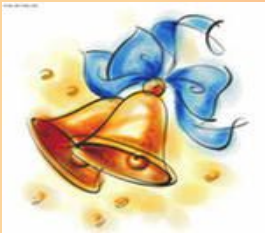

Описание изображения в главных чертах

Чертеж, разъясняющий принципы работы, условие

РЕШЕНИЕ ЗАДАЧ ПРИ ПОМОЩИ СХЕМ - МОДЕЛЕЙ

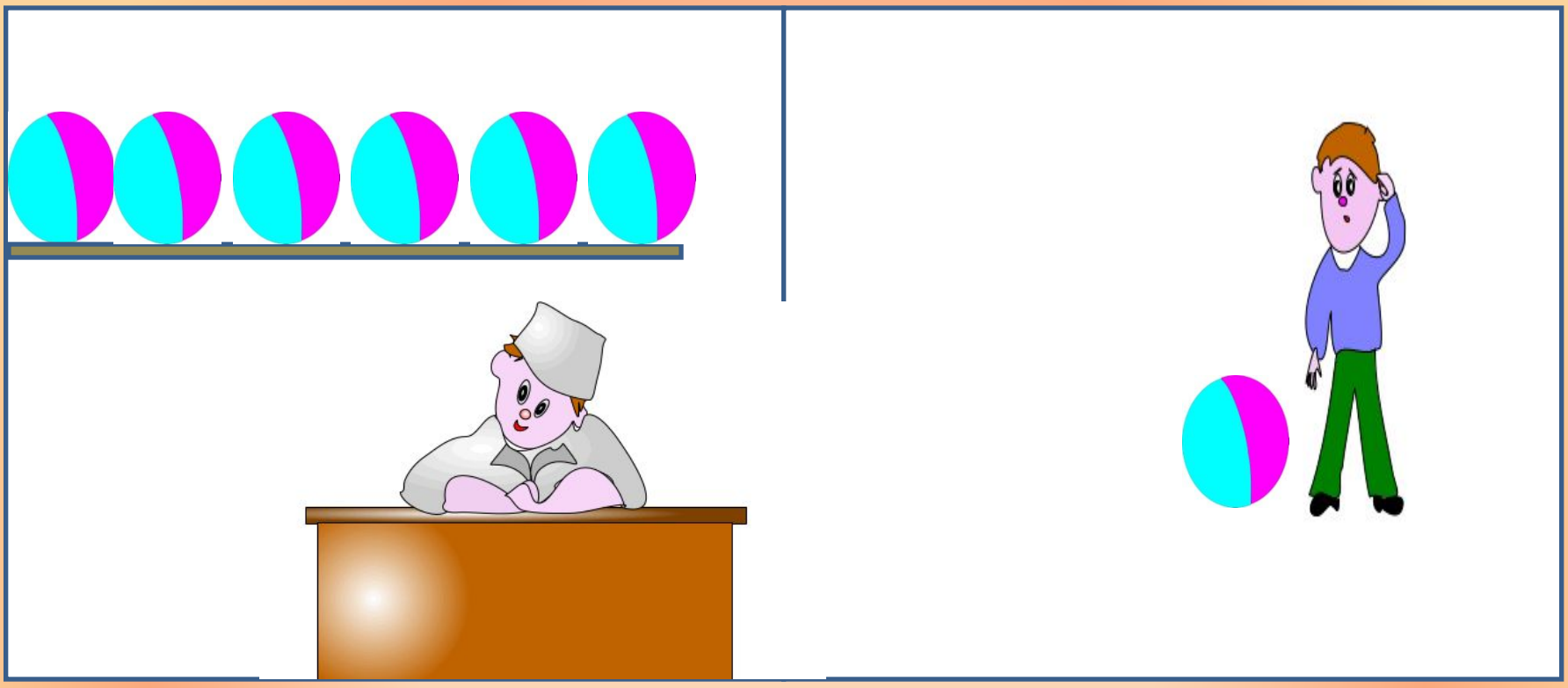

6-1=	5

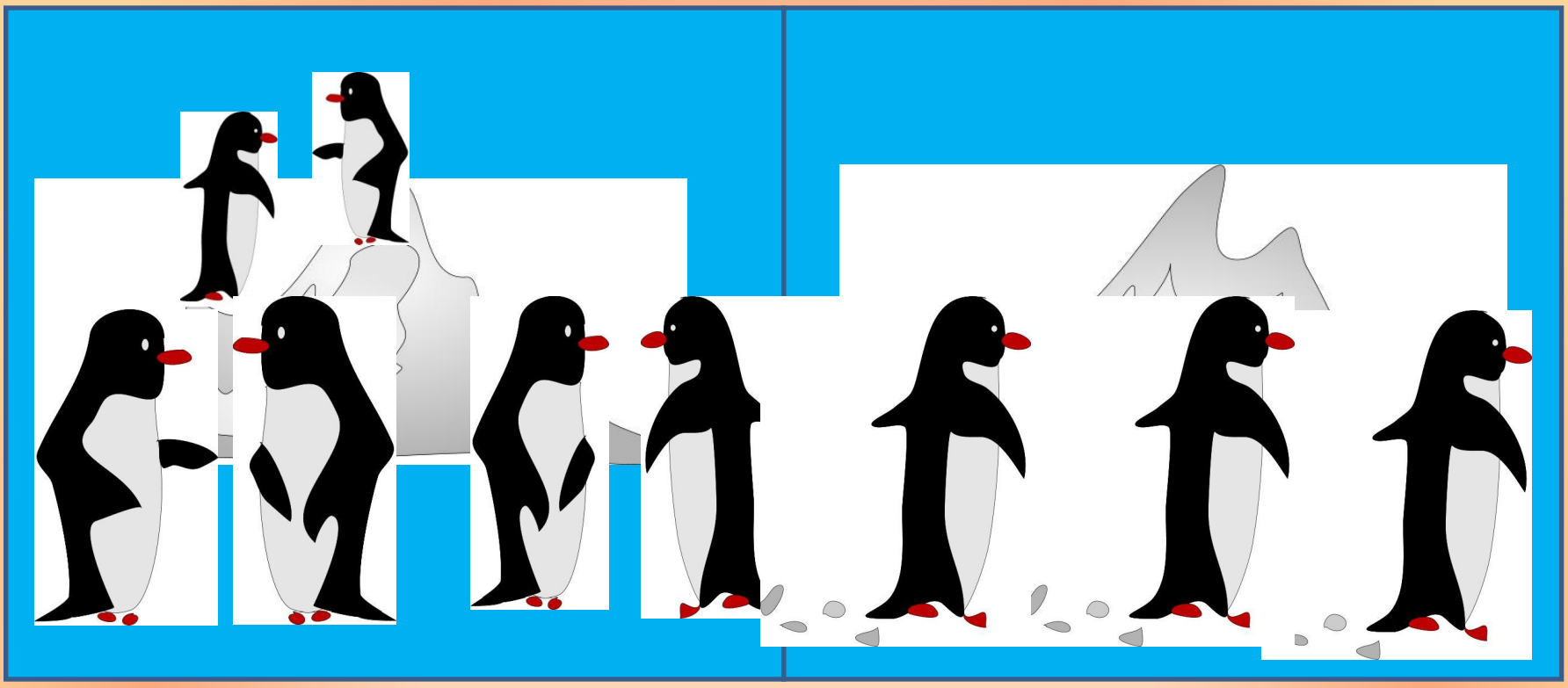

6-3=	3

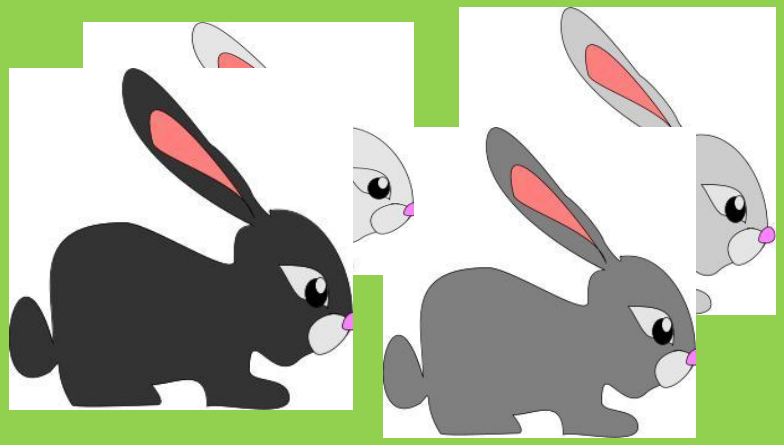

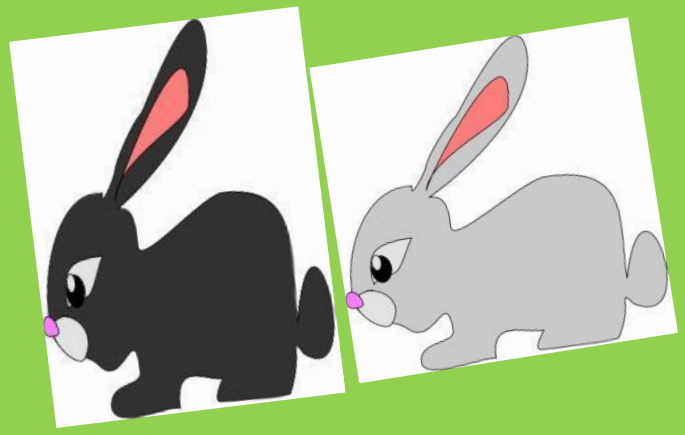

4+2=	6

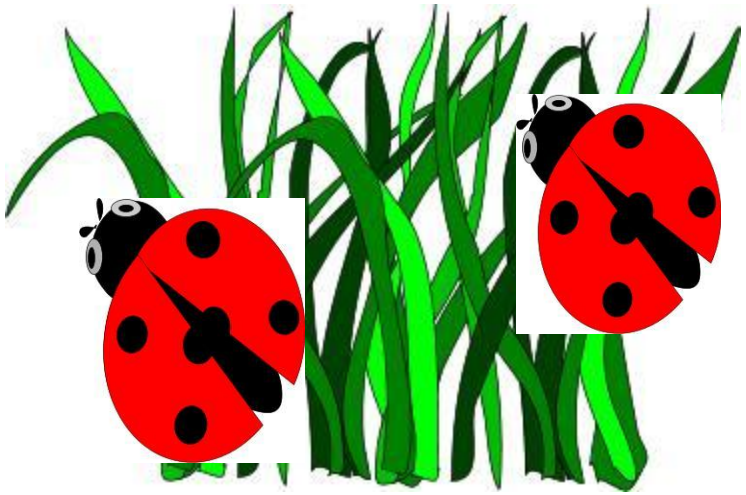

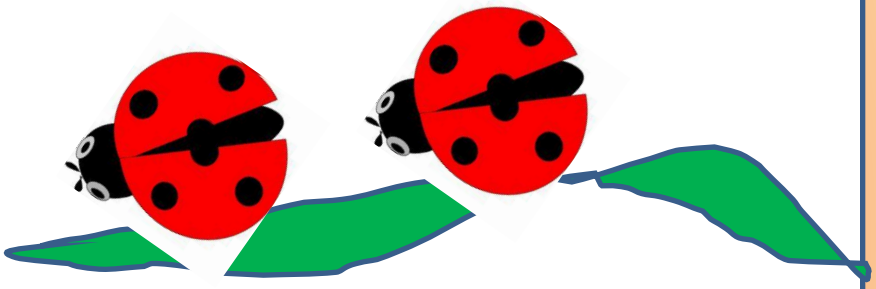

2+2=	4