**МАОУ «Давыдовская гимназия»
Орехово – Зуевского района
Московской области**

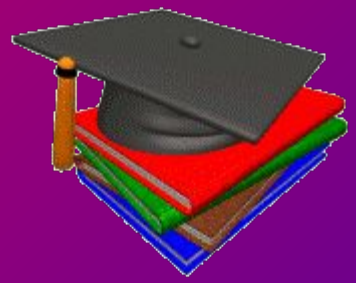

УРОК В 10 КЛАССЕ ПО МАТЕМАТИКЕ

РЕШЕНИЕ ЗАДАНИЙ ЕГЭ

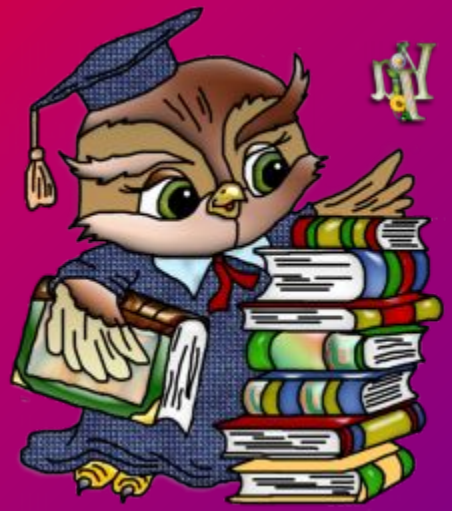

Авторы: Владимирова Ольга Григорьевна,
Кирьянова Галина Михайловна,
Сахарова Лидия Ивановна

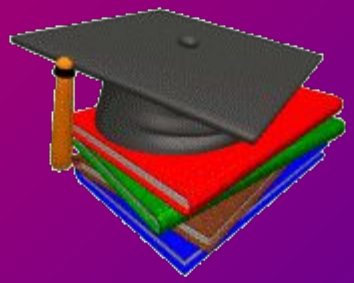

Синий раунд

ЗАДАНИЯ НА 1 БАЛЛ

Красный раунд

ЗАДАНИЯ НА 2 БАЛЛА

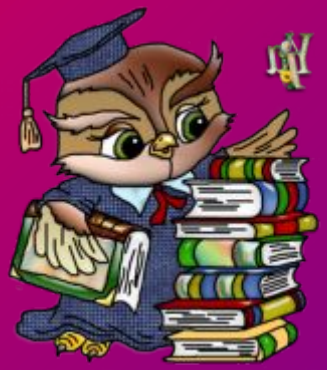

Проверка самостоятельной работы

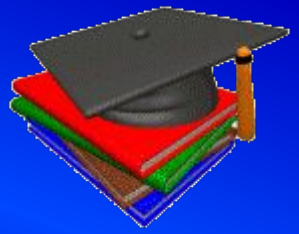

ЗАДАНИЯ НА 1 БАЛЛ

УРАВНЕНИЯ	1	2	3	4	5
ГЕОМЕТРИЯ (планиметрия)	1	2	3	4	5
ВЕРОЯТНОСТЬ	1	2	3	4	5

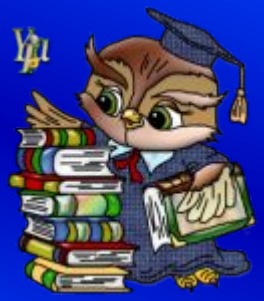

В НАЧАЛО

В КРАСНЫЙ РАУНД

УРАВНЕНИЯ 1

Найдите корень уравнения

$$\left(\frac{1}{2}\right)^{14-5x} = 64$$

[2]

Правильный ответ **4**

УРАВНЕНИЯ 1

Найдите корень уравнения

$$\log_{\frac{1}{7}}(x+7) = -2.$$

[2]

Правильный ответ **42**

УРАВНЕНИЯ 1

Найдите корень уравнения.

$$\sqrt{-24-5x}=4$$

[2]

Правильный ответ **- 8**

ия 1

Найдите корень уравнения

$$\sqrt{3x+40} = -x$$

Если уравнение имеет более одного корня, укажите больший из них [2]

Правильный ответ **- 5**

УРАВНЕНИЯ 1

Найдите корень уравнения

$$\frac{13x}{2x^2-7}=1$$

Если уравнение имеет более одного корня, в ответе запишите меньший из них. [2]

Правильный ответ

-0,5

ГЕОМЕТРИЯ (планиметрия) 1

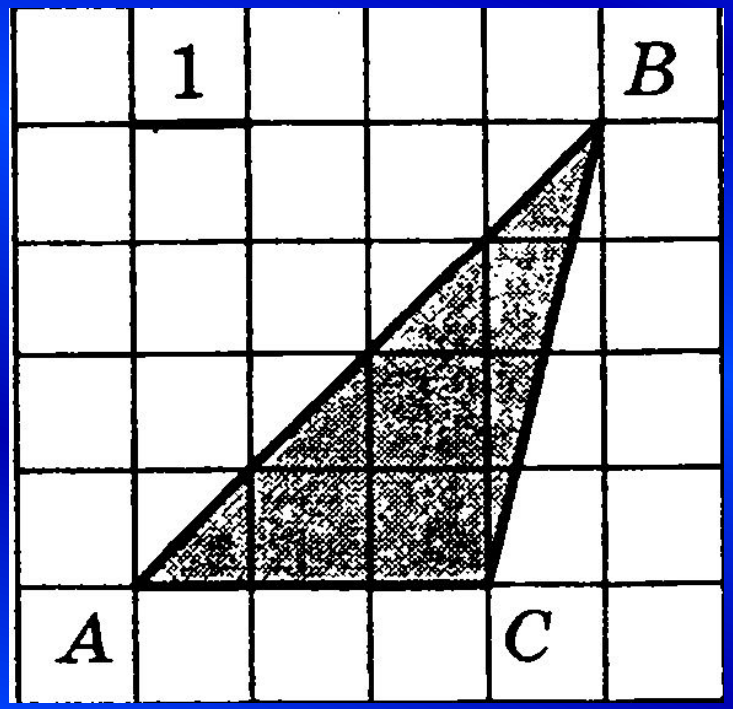

Найдите площадь треугольника ABC.

[2]

Правильный ответ **6**

ГЕОМЕТРИЯ (планиметрия) 1

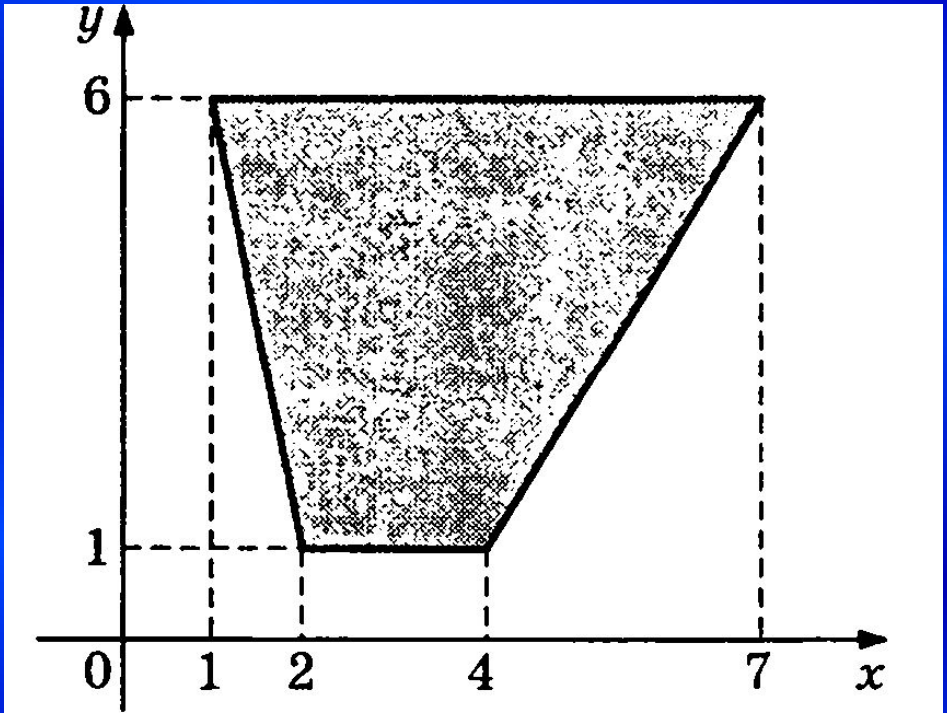

Найдите площадь трапеции, вершинами которой являются точки с координатами (1; 6), (7; 6), (4; 1), (2; 1)

[2]

Правильный ответ

20

ГЕОМЕТРИЯ (планиметрия) 1

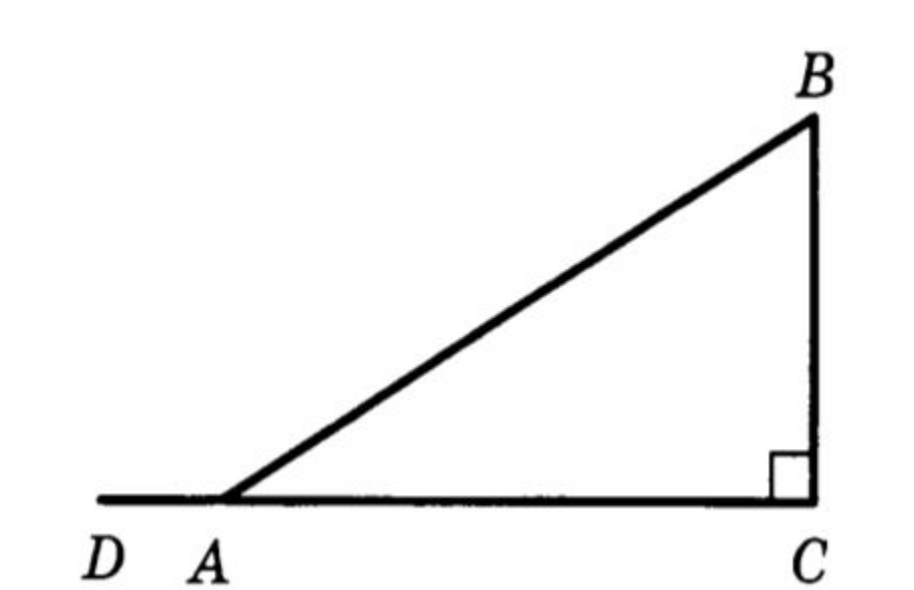

В треугольнике ABC угол C равен $90°$, угол B равен $60°$. Найдите синус угла BAD.

[2]

Правильный ответ 0,5

ГЕОМЕТРИЯ (планиметрия) 1

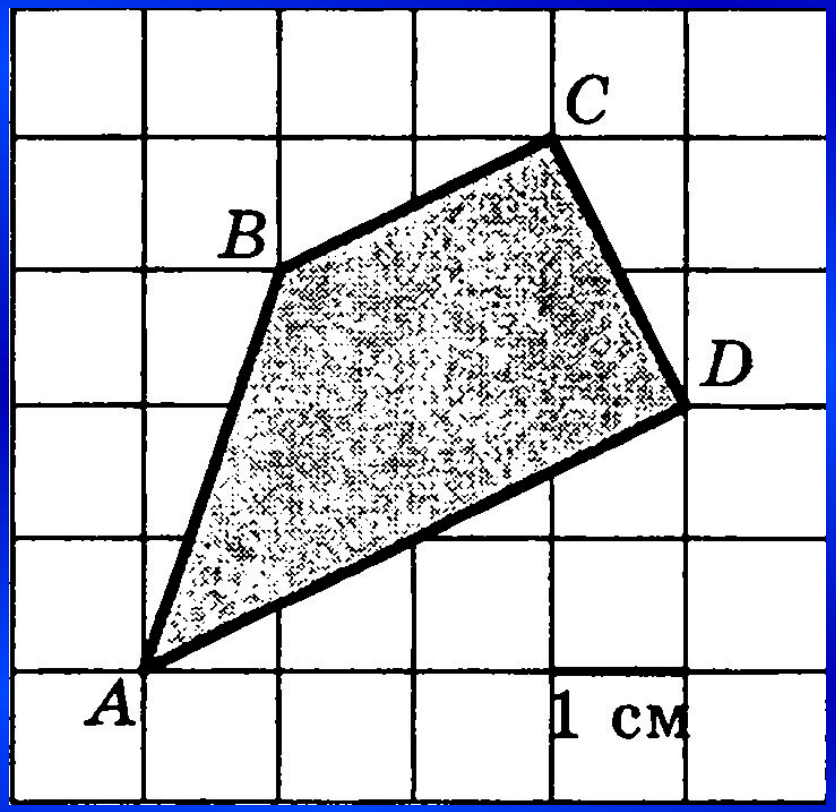

Найдите площадь трапеции ABCD.

[2]

Правильный ответ *7,5*

ГЕОМЕТРИЯ (планиметрия) 1

Один острый угол прямоугольного треугольника на 20 градусов больше другого. Найдите больший острый угол. [2]

Правильный ответ **55**

«ВЕРОЯТНОСТЬ» 1

Валя выбирает случайное трёхзначное число. Найдите вероятность того, что оно делится на 51. [2]

Правильный ответ

0,02.

«ВЕРОЯТНОСТЬ» 1

В случайном эксперименте бросают две игральные кости. Найдите вероятность того, что в сумме выпадет 8 очков. Результат округлите до сотых. [2]

0,14.

Правильный ответ

«ВЕРОЯТНОСТЬ» 1

На соревнования по метанию диска приехали 6 спортсменов из Австрии, 3 из Болгарии и 6 из Швейцарии. Найдите вероятность того, что третьим будет выступать спортсмен из Болгарии. [2]

0,2. *Правильный ответ*

«ВЕРОЯТНОСТЬ» 1

При двукратном бросании игрального кубика в сумме выпало 6 очков. Найдите вероятность того, что в первый раз выпало меньше 3 очков. [2]

Правильный ответ 0,4.

«ВЕРОЯТНОСТЬ» 1

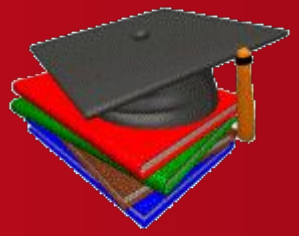

Фабрика выпускает сумки. В среднем на 100 качественных сумок приходится восемь сумок со скрытыми дефектами. Найдите вероятность того, что купленная сумка окажется качественной. Результат округлите до сотых. [2]

Правильный ответ

0,93.

ЗАДАНИЯ НА 2 БАЛЛА

РЕАЛЬНАЯ МАТЕМАТИКА	1	2	3	4	5
ТРИГОНОМЕТРИЯ	1	2	3	4	5
ГЕОМЕТРИЯ (стереометрия)	1	2	3	4	5

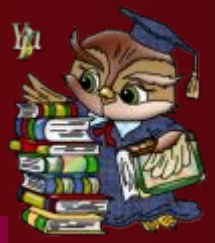

В НАЧАЛО

В СИНИЙ РАУНД

РЕАЛЬНАЯ МАТЕМАТИКА. 2

Трое решают, как им обойдётся дешевле доехать из Москвы в Санкт-Петербург – на поезде или на автомобиле. Билет на поезд стоит 600 рублей на одного человека. Автомобиль расходует 10 литров бензина на 100 км пути, расстояние по шоссе равно 700 километрам, а цена бензина равна 19 рублям за литр. Сколько рублей придётся заплатить за наиболее дешёвую поездку на троих? [2]

Правильный ответ

1330

РЕАЛЬНАЯ МАТЕМАТИКА. 2

Билет на автобус стоит 110 рублей. Ожидается повышение цены на 10%. Какое наибольшее число билетов можно купить на 1000 рублей? [2]

Правильный ответ **8**

РЕАЛЬНАЯ МАТЕМАТИКА.

2

Шоколадка стоит 30 рублей.

В воскресенье в супермаркете действует специальное предложение: заплатив за две шоколадки, покупатель получает три, одну в подарок?

[2]

Правильный ответ

9

РЕАЛЬНАЯ МАТЕМАТИКА. 2

В квартире, где проживает Дмитрий , установлен прибор учёта расхода холодной воды (счётчик). 1 июня счётчик показывал расход 178 куб.м. воды, а 1 июля – 189 куб. м. Какую сумму должен заплатить Дмитрий за холодную воду за июнь, если цена за 1 куб. м. холодной воды составляет 19р. 60 коп? Ответ дайте в рублях. [2]

Правильный ответ

215,6

РЕАЛЬНАЯ МАТЕМАТИКА. 2

При строительстве сельского дома можно использовать один из двух типов фундамента: каменный или бетонный. Для каменного фундамента необходимо 11 тонн природного камня и 13 мешков цемента. Для бетонного фундамента необходимо 8 тонн щебня и 57 мешков цемента. Тонна камня стоит 1500 рублей, щебень стоит 690 рублей за тонну, а мешок цемента стоит 250 рублей. Сколько рублей будет стоить материал для фундамента, если выбрать наиболее дешевый вариант? [2]

Правильный ответ **19750**.

ТРИГОНОМЕТРИЯ. 2

Найдите значение выражения

$$\frac{9\sin 132^\circ}{\sin 228^\circ}.$$

[2]

Правильный ответ **- 9**

ТРИГОНОМЕТРИЯ. 2

Найдите $\cos\alpha$, если $\sin\alpha = \frac{\sqrt{7}}{4}$ и $\alpha \in (0;\ 0,5\pi)$.

[2]

Правильный ответ **0,75**

ТРИГОНОМЕТРИЯ. 2

Найдите значение выражения

$$\frac{50 \sin 19^\circ \cdot \cos 19^\circ}{\sin 38^\circ}$$

[2]

Правильный ответ **25**

ТРИГОНОМЕТРИЯ. 2

В треугольнике ABC угол C равен 90 градусов, AB = 8, BC = 2. Найдите sin A. [2]

Правильный ответ

0,25

ТРИГОНОМЕТРИЯ. 2

Найдите значение выражения

$$\sin 70^\circ \cos 40^\circ - \sin 40^\circ \cos 70^\circ$$

[2]

Правильный ответ **0,5**

СТЕРЕОМЕТРИЯ. 2

Найдите квадрат расстояния между вершинами C и A_1 прямоугольного параллелепипеда, для которого AB=5, AD=4, AA_1=3. [1]

Правильный ответ

50

СТЕРЕОМЕТРИЯ. 2

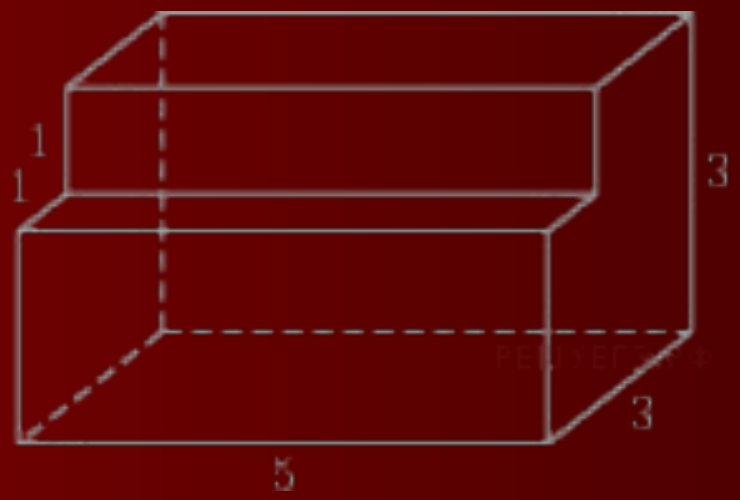

Найдите площадь поверхности многогранника, изображённого на рисунке

[1]

Правильный ответ

76.

СТЕРЕОМЕТРИЯ. 2

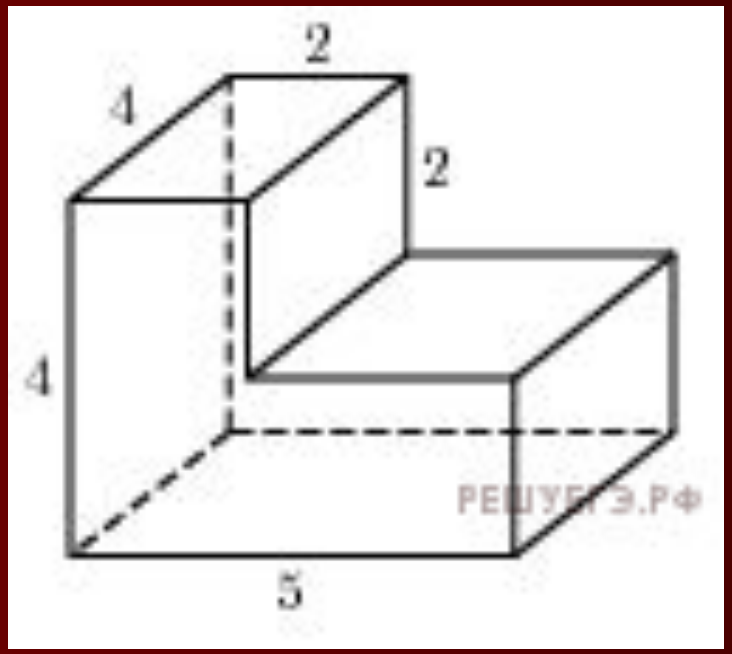

Найдите объём многогранника, изображённого на рисунке

[1]

Правильный ответ **56**

СТЕРЕОМЕТРИЯ. 2

Стороны основания правильной четырёхугольной пирамиды равны 10, боковые рёбра равны 13. Найдите площадь поверхности этой пирамиды. [1]

Правильный ответ

340

СТЕРЕОМЕТРИЯ. 2

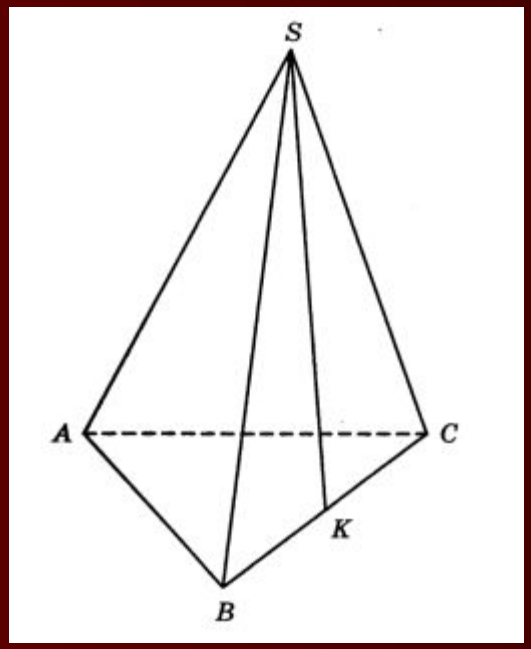

В правильной треугольной пирамиде SABC K – середина ребра BC, S- вершина. Известно, что AB=4, SK=21. Найдите площадь боковой поверхности.

Правильный ответ **126**

[1]

ВАРИАНТ 1	
В 1	180
В 2	2
В 3	4,5
В 4	353
В 5	5

ВАРИАНТ 2	
В 1	9
В 2	7
В 3	8
В 4	9
В 5	0,8

ВАРИАНТ 3	
В 1	202
В 2	0,6
В 3	4,5
В 4	- 5
В 5	0,96

ВАРИАНТ 4	
В 1	10
В 2	0,6
В 3	353
В 4	5
В 5	0,84

ВАРИАНТ 5	
В 1	2
В 2	13,5
В 3	1070
В 4	- 2
В 5	0,25

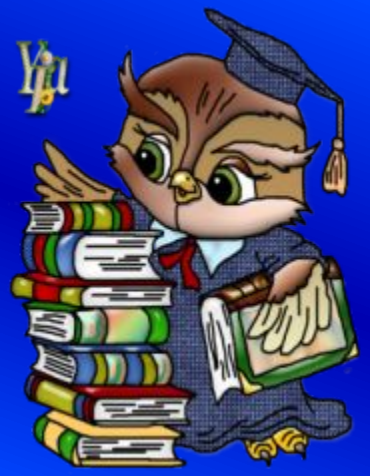

0 – 2 балла «2»

3 – 4 балла «3»

5 – 6 баллов «4»

7 и более «5»

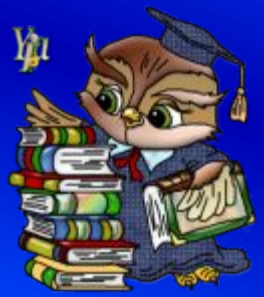