42.

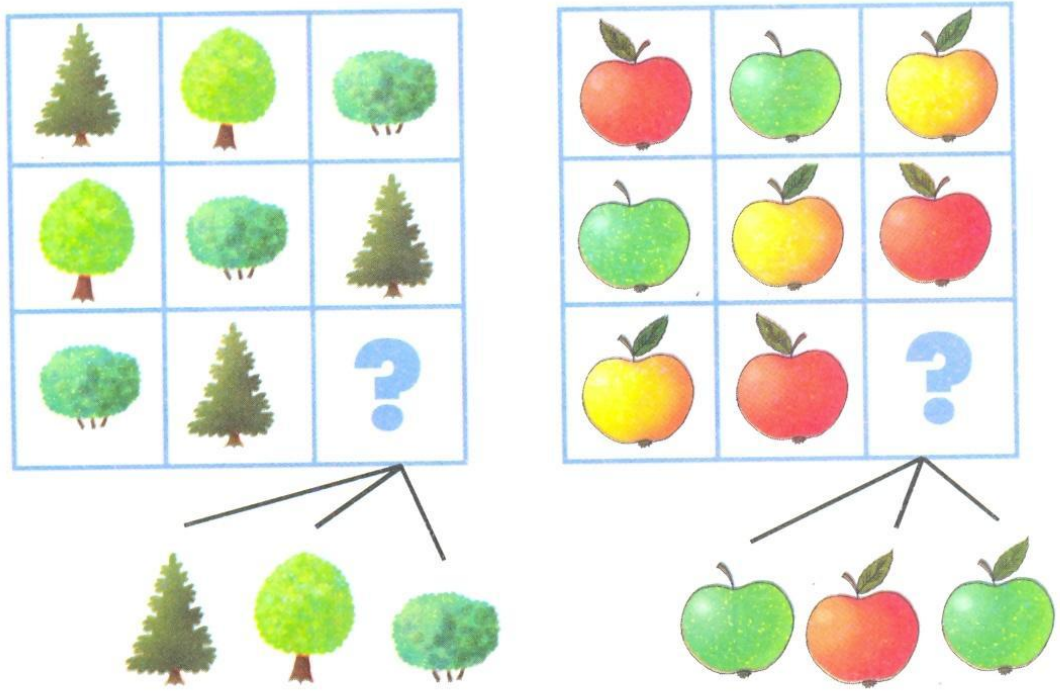

Выбери картинку.

43.

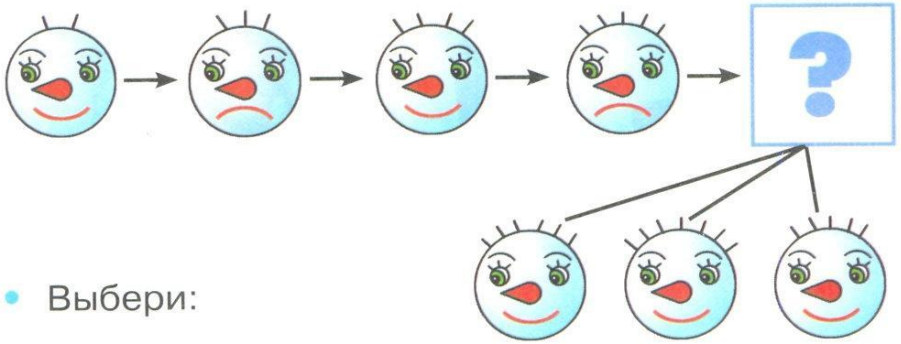

Что изменяется?

- Выбери:

44.

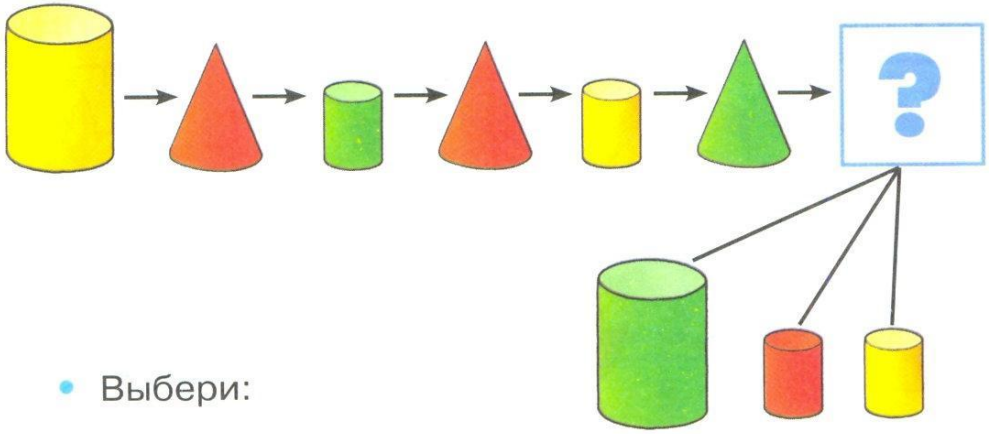

Назови признаки, которые изменяются в каждой следующей фигуре.

- Выбери:

- Чем отличаются друг от друга третья и пятая фигуры?
- Верно ли утверждение, что вторая и четвёртая фигуры одинаковые?

45.

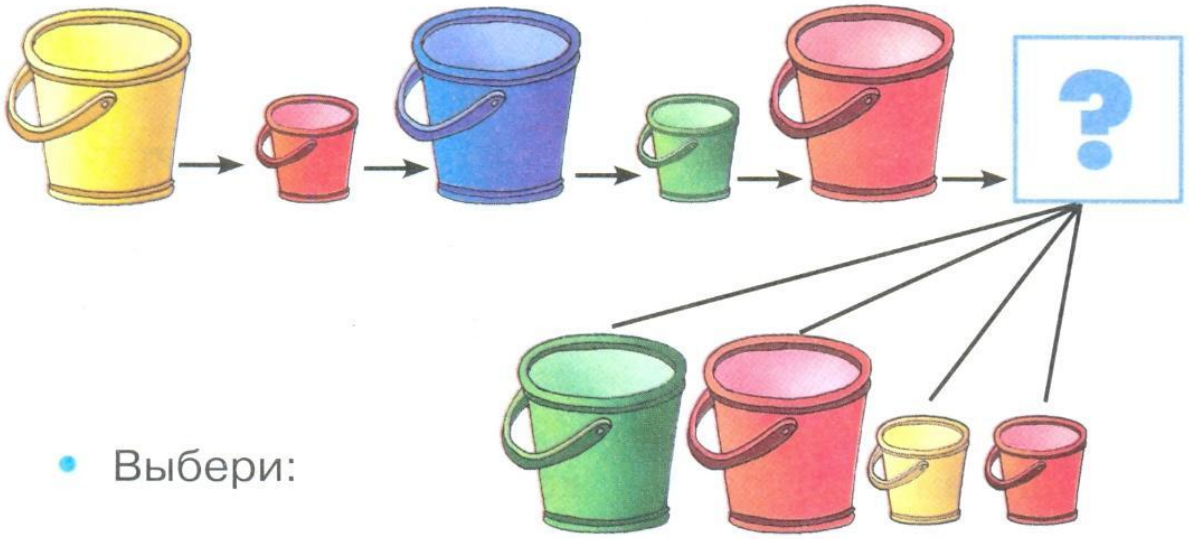

Какие признаки предметов изменяются? Какие не изменяются?

- Выбери:

47.

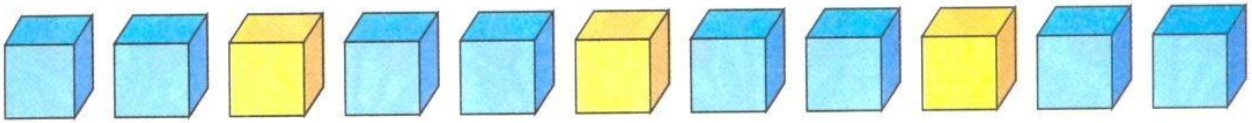

По какому правилу расположены кубики в ряду?

48.

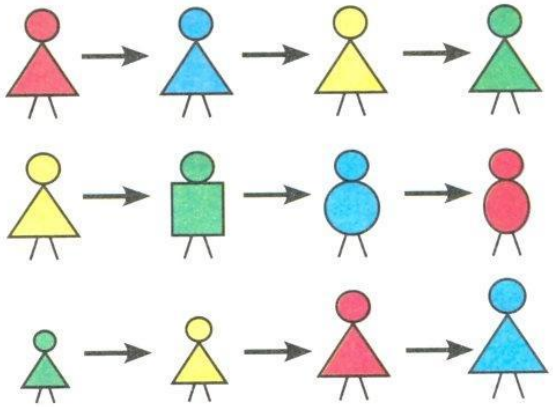

Что изменяется? Что не изменяется?