Сантиметр

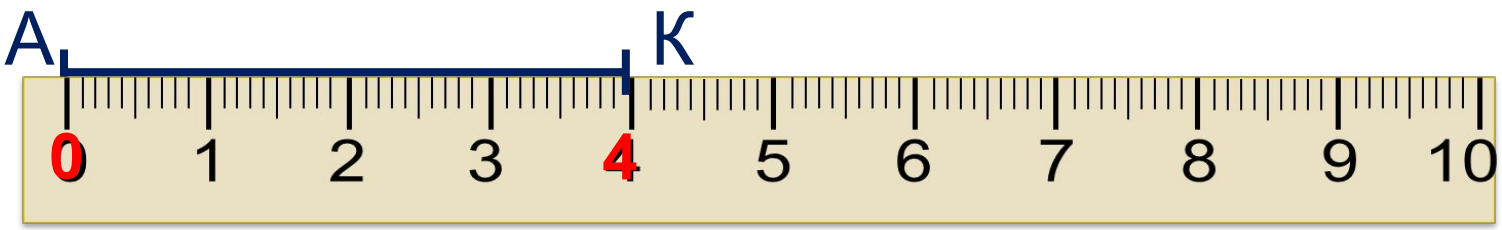

Построение отрезок АК = 4см с помощью линейки.

АК = 4см

Сантиметр

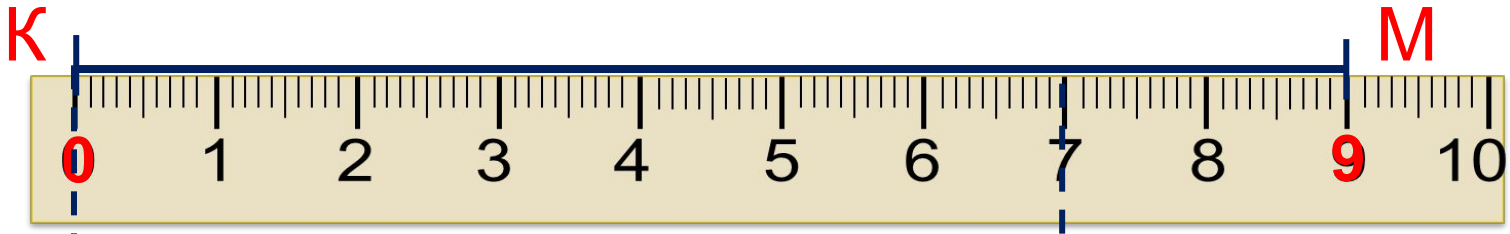

Измерение с помощью линейки длины отрезка КМ.

К М = 9 см

- Какое число стоит напротив точки К?
- Какое число показывает длину отрезка?

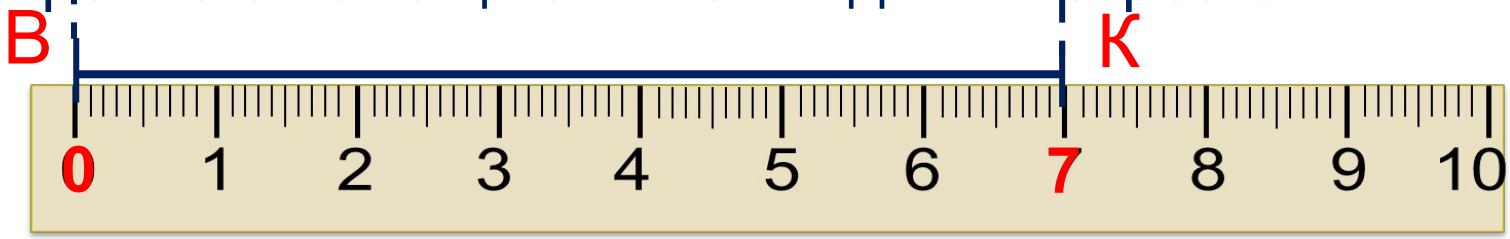

Измерение с помощью линейки длины отрезка ВК.

В К = 7 см

- Можете ли вы сравнить длины отрезков?

9 см > 7 см

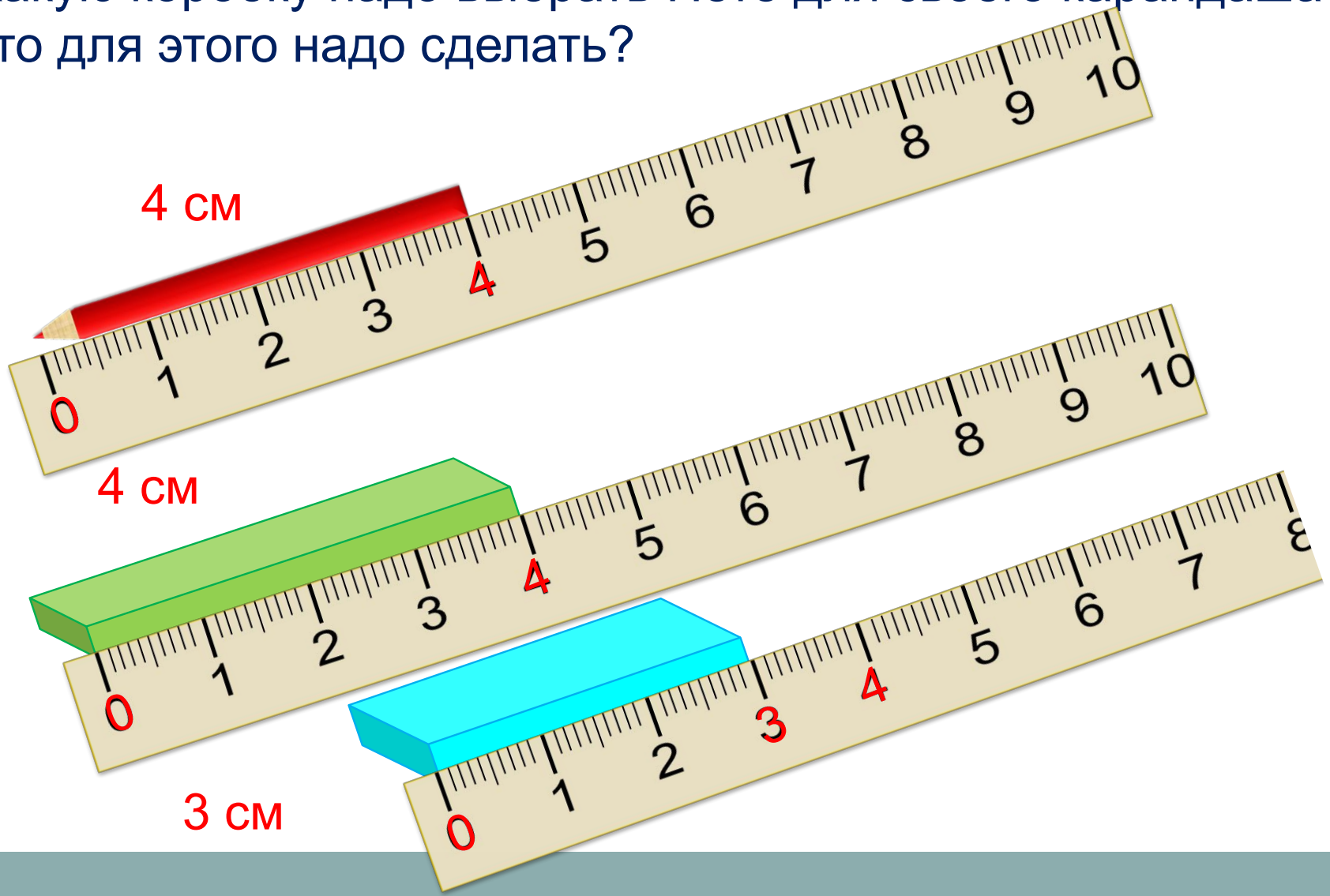

Какую коробку надо выбрать Пете для своего карандаша?
Что для этого надо сделать?

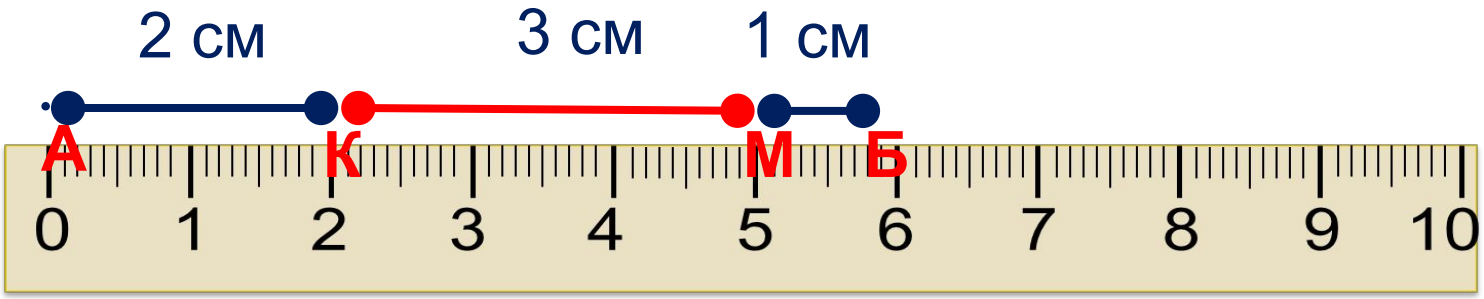

Как начертить отрезок АБ. Он состоит из трёх частей:

АК= 2 см; КМ = 3 см; МБ = 1 см

АБ = АК + КМ + МБ

Дециметр

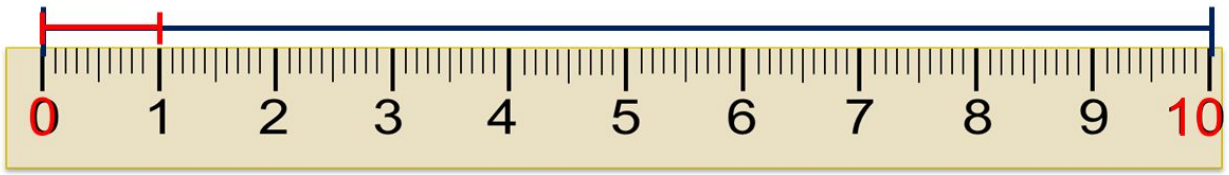

10 см = 1дм 1 дециметр - мера длины

1см

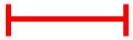

1 сантиметр – мера длины

Дециметр

Измерение длины отрезка.

1см

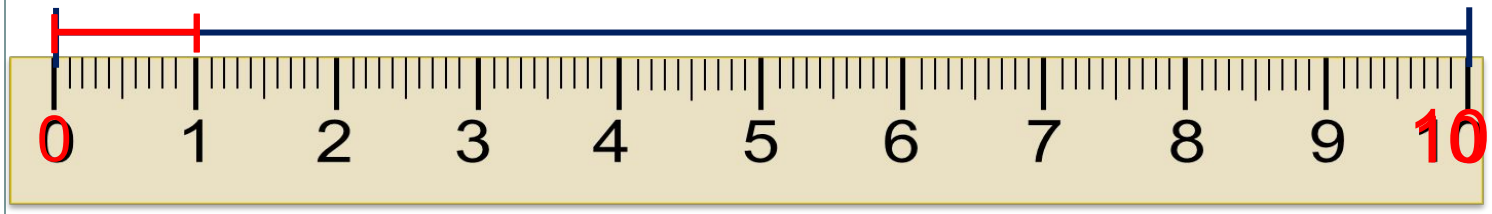

Чему равна длина отрезка?

см = 1дм 1 дециметр – мера длины.

1см 1 сантиметр – мера длины.

Дециметр

2.

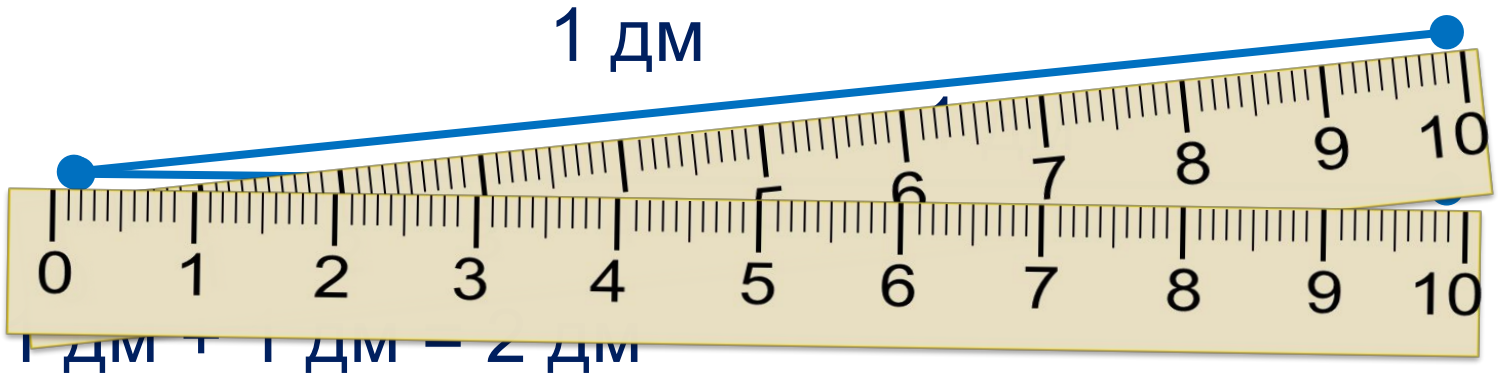

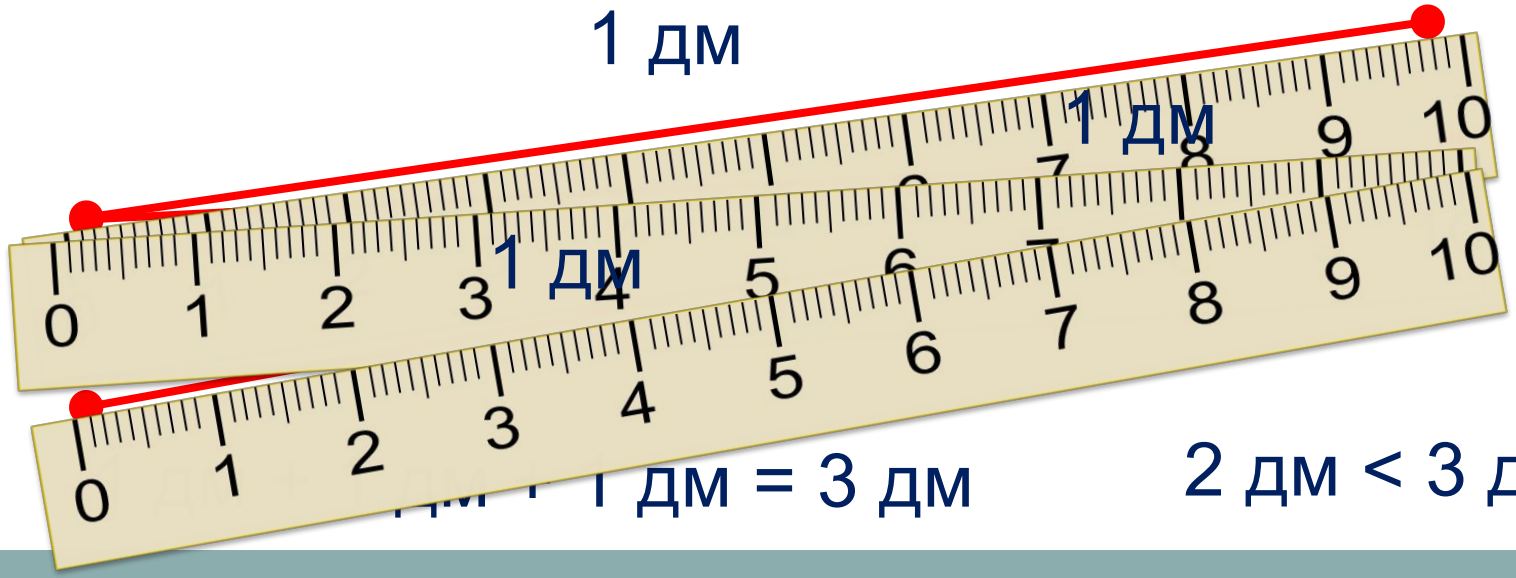

Катя начертила синюю ломаную, а Петя – красную. Чья ломаная длиннее? Чья ломаная короче?

2 дм < 3 дм