«Шагаем» по линейке

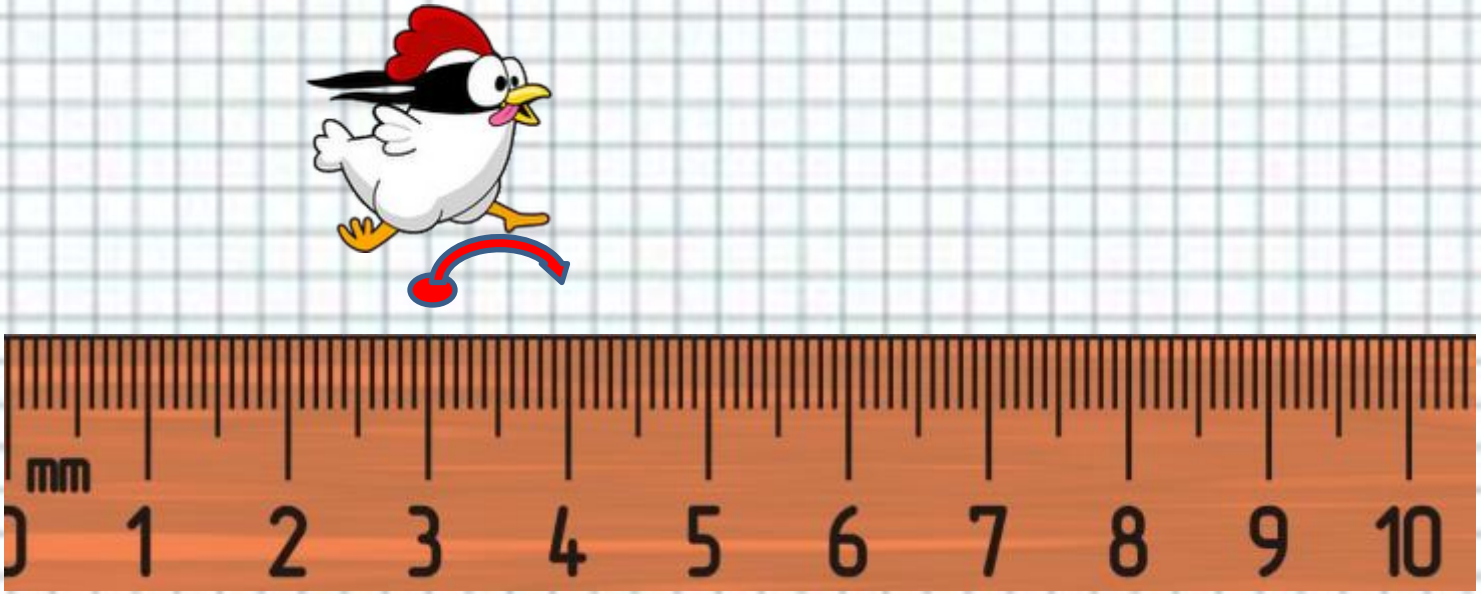

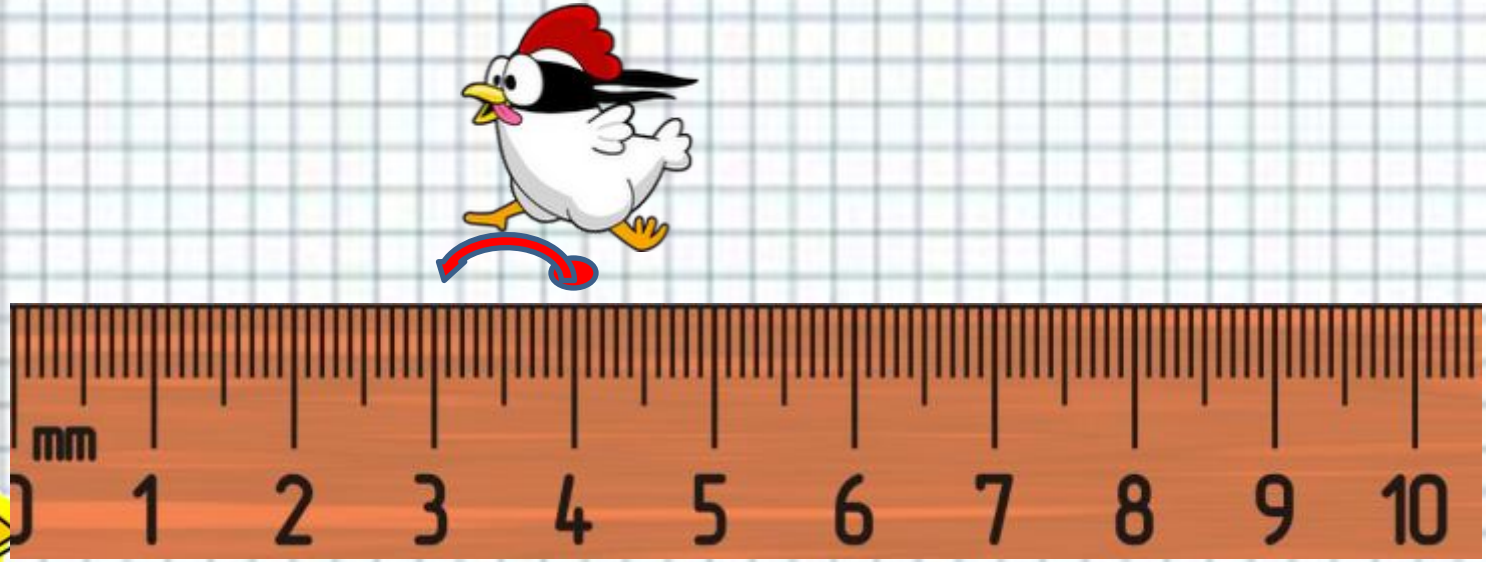

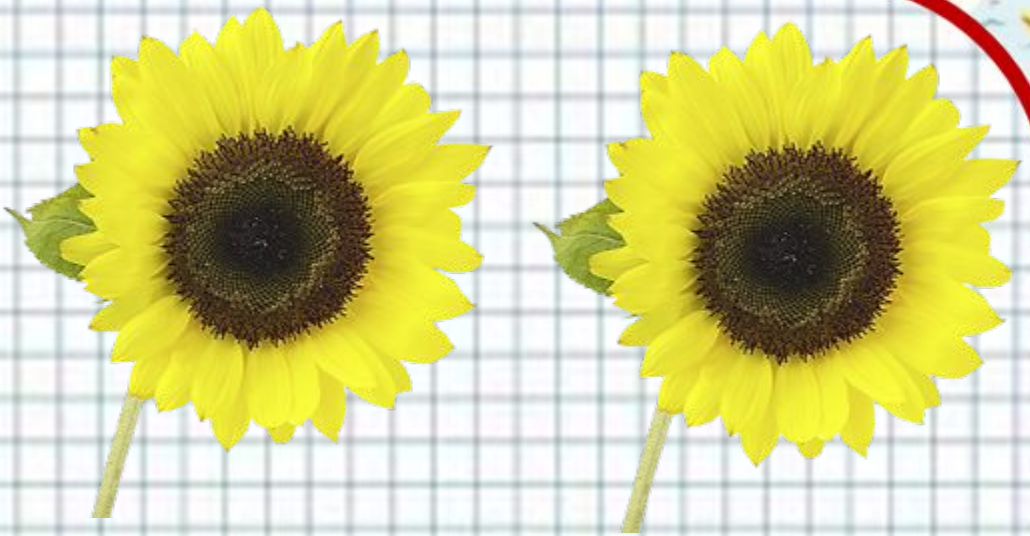

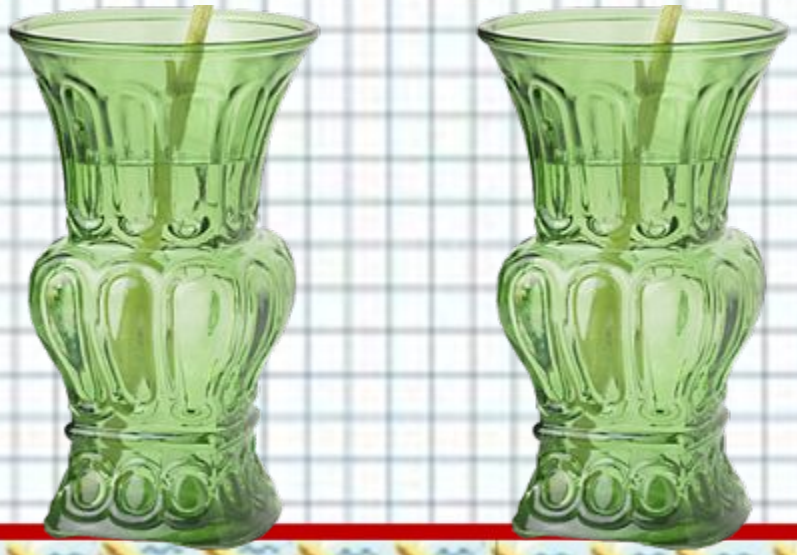

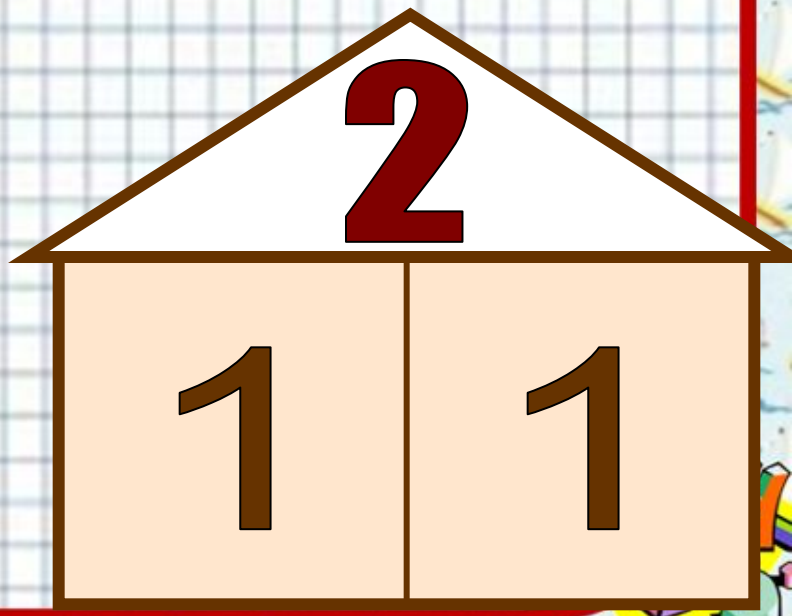
2
1
1

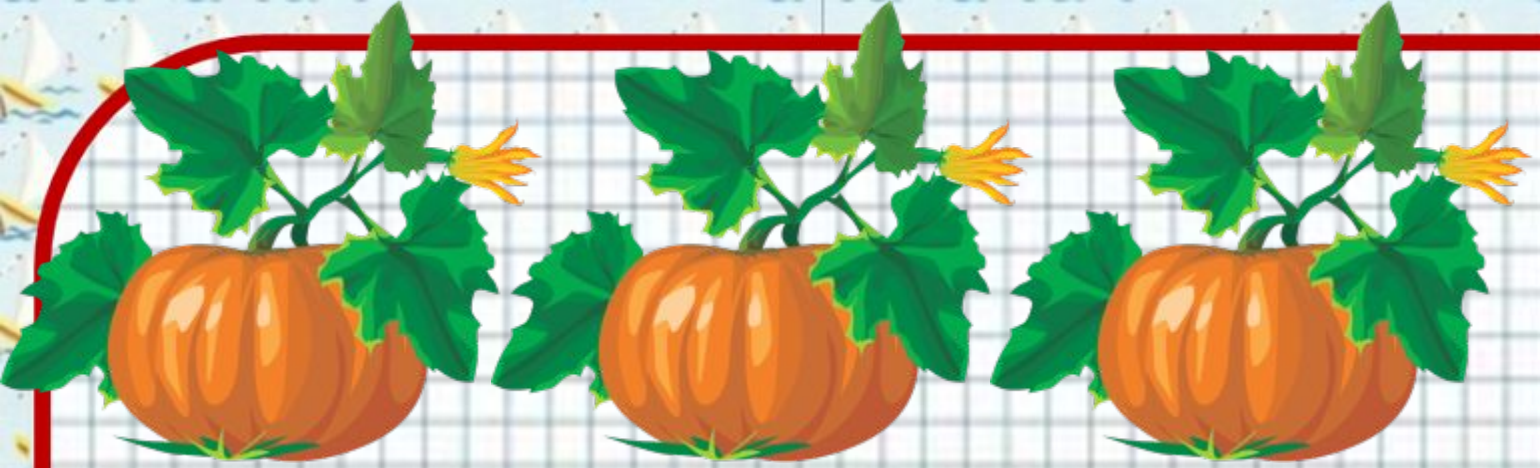

3

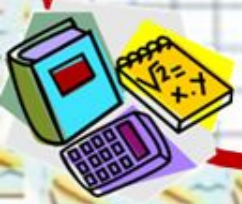

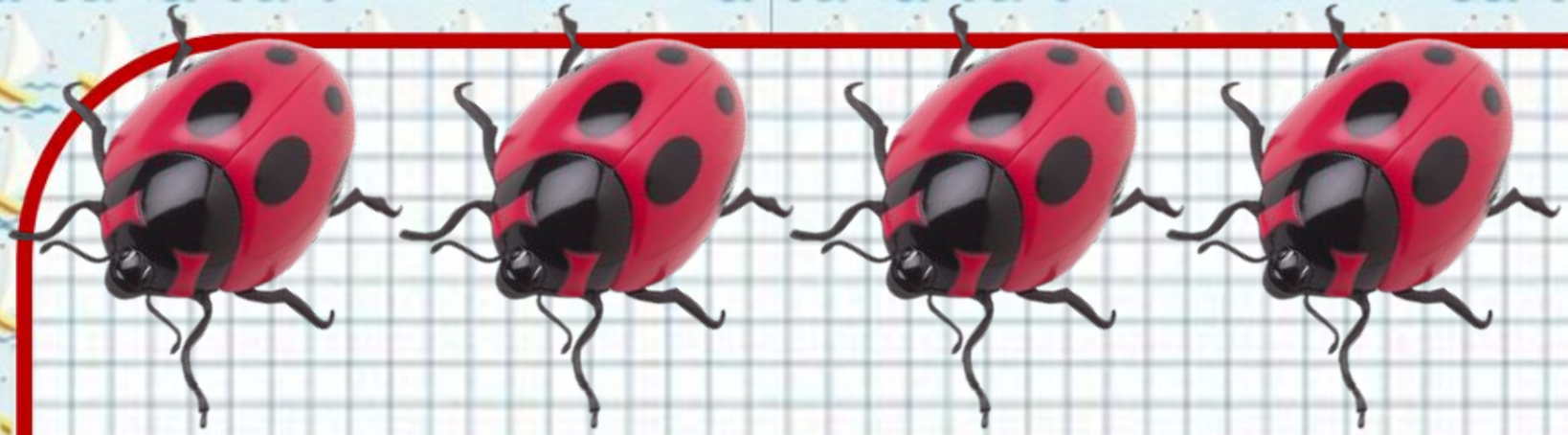

2	1
1	2

4

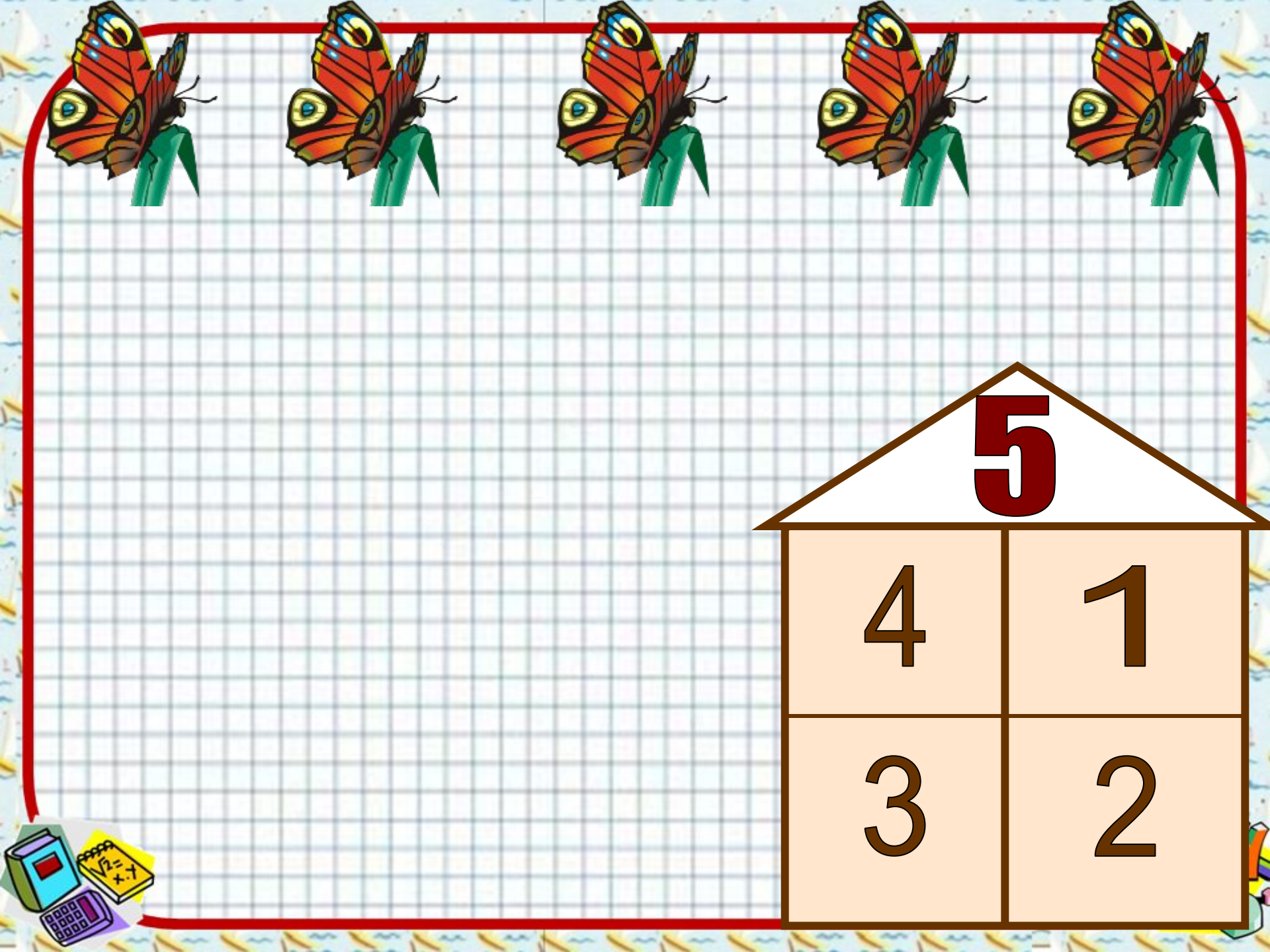

3	1
2	2

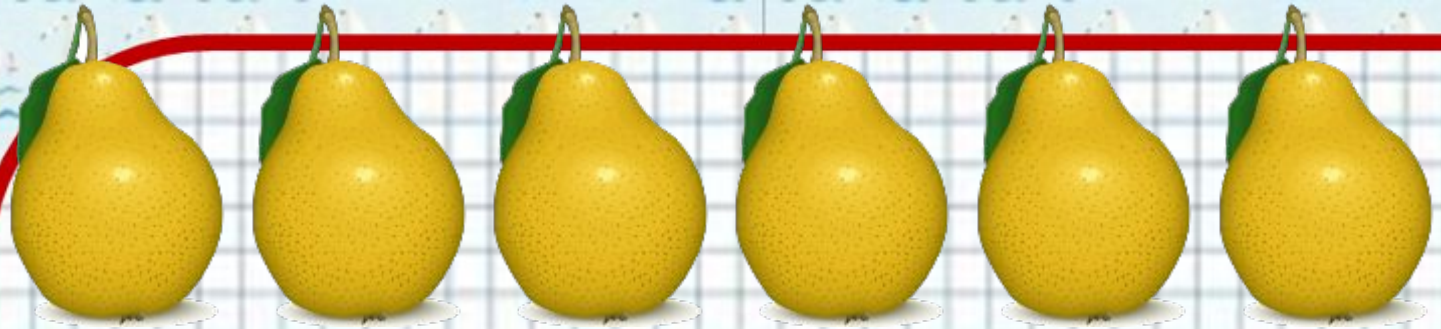

5
4
1
3
2

6

5	1
4	2
3	3

Состав числа 6

0 и 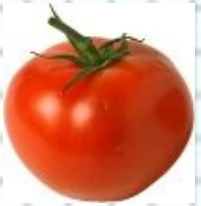

2 и 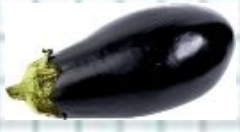

4 и 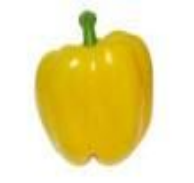

5 и 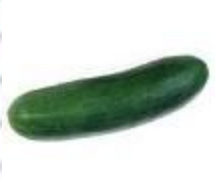

1 и 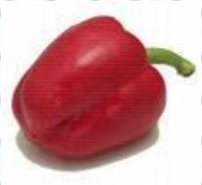

3 и 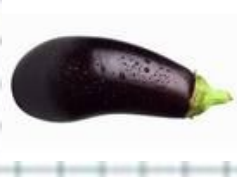

6 и 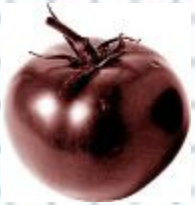

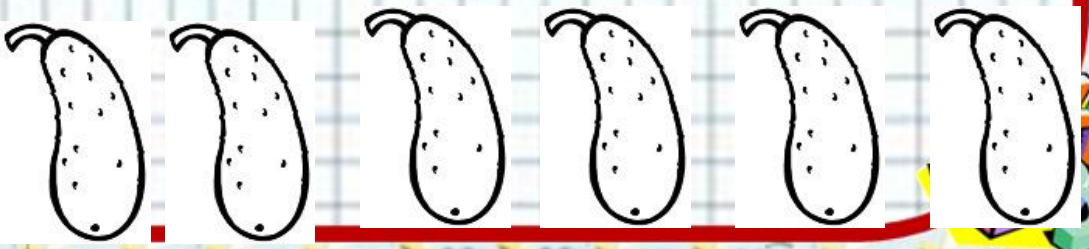

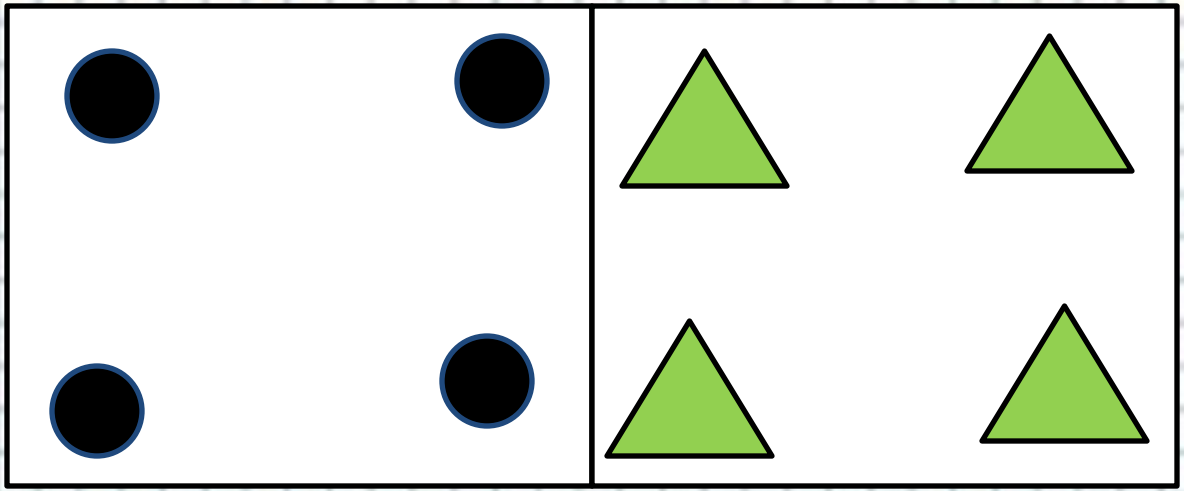

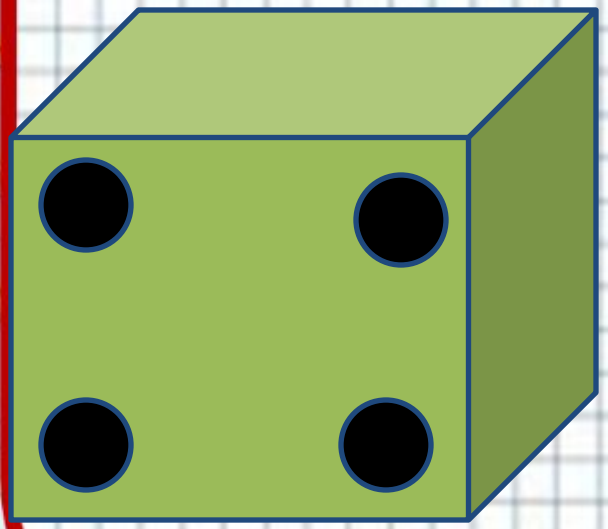

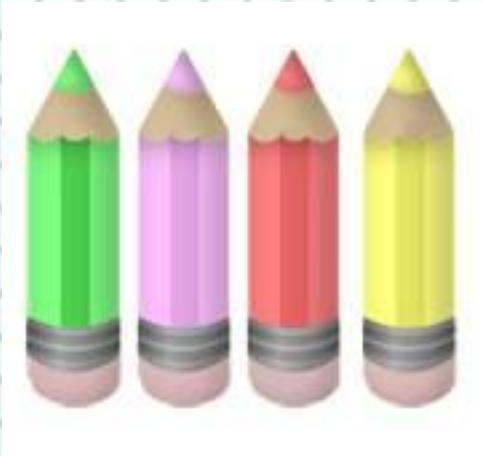

4

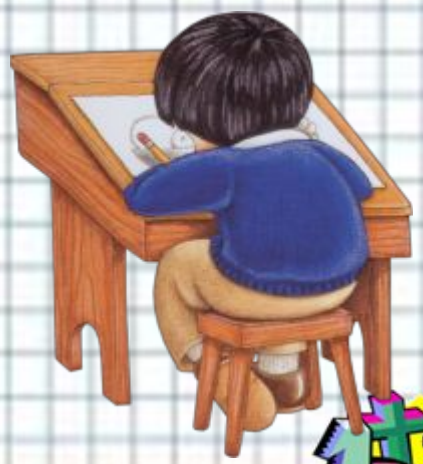

1	2	3	4	5	6	7	8	9	10

предыдущее

последующее

Найдите картинку соответствующую числу

4

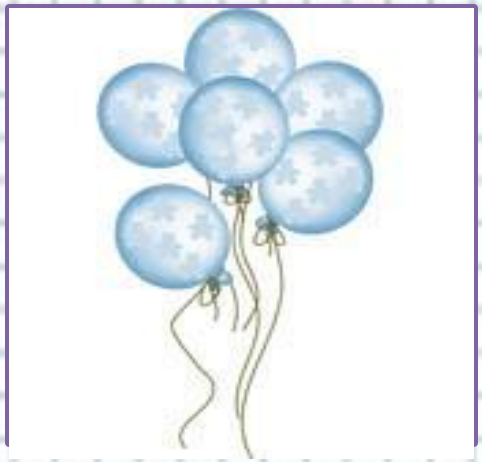

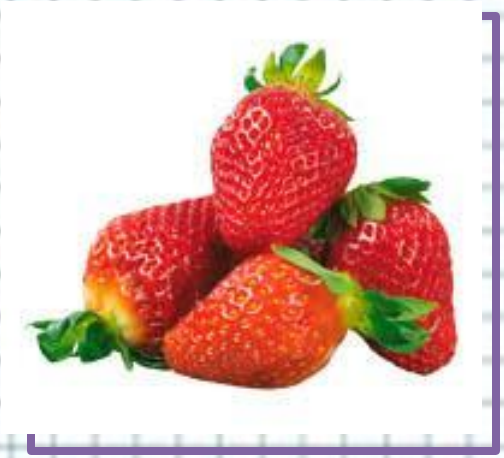

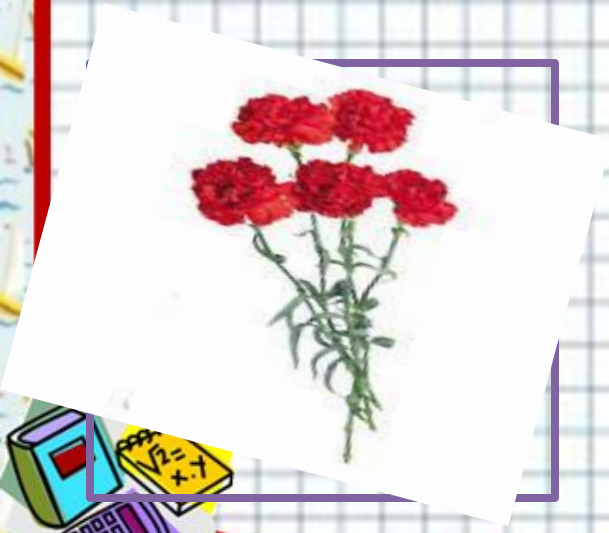

1 2 3 4

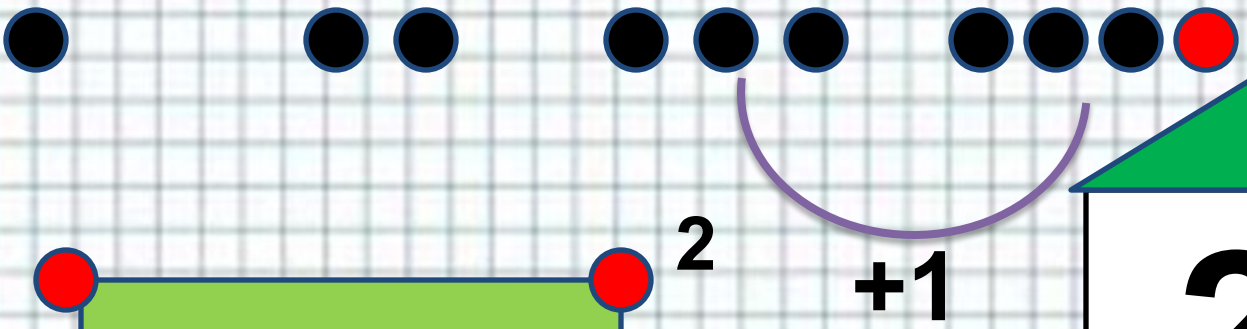

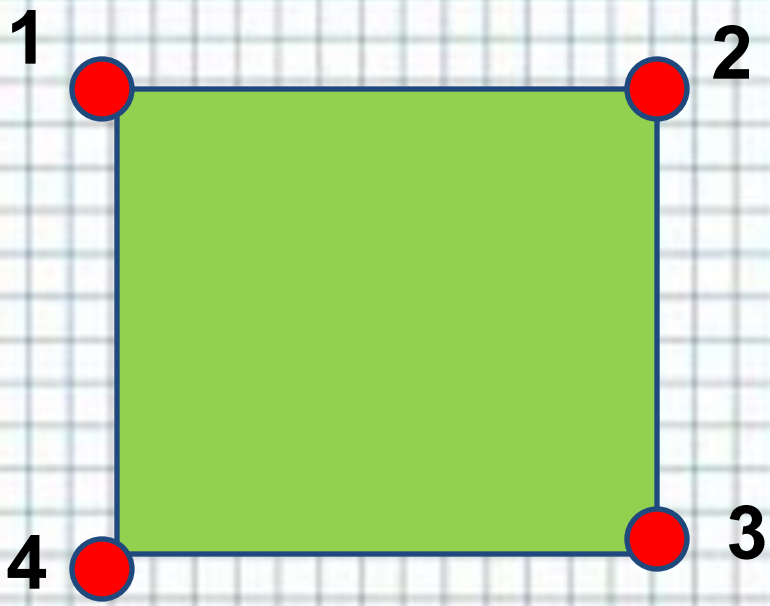

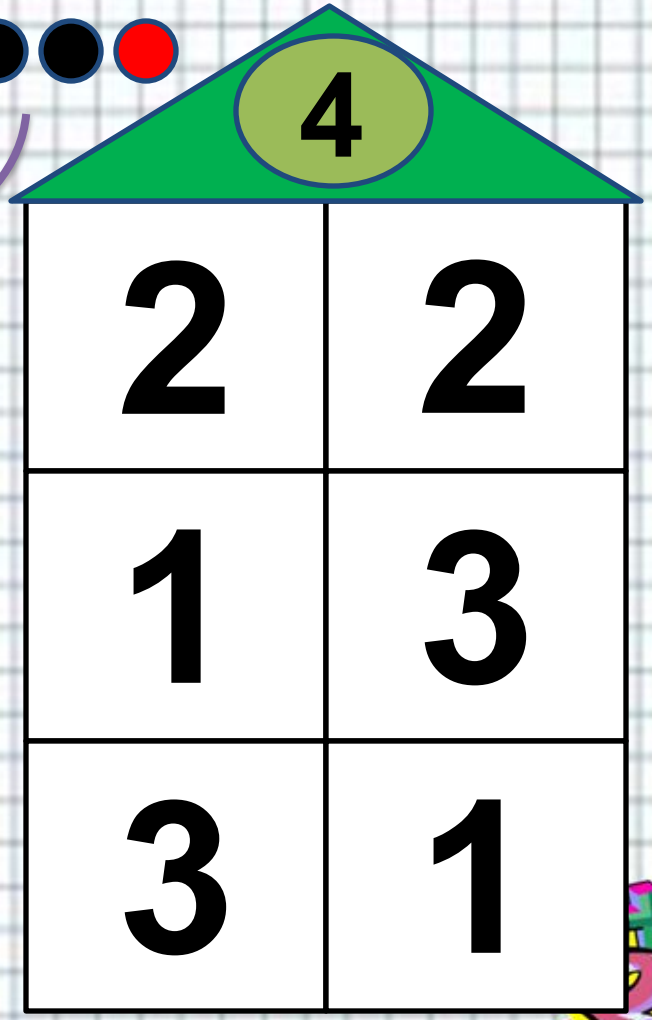

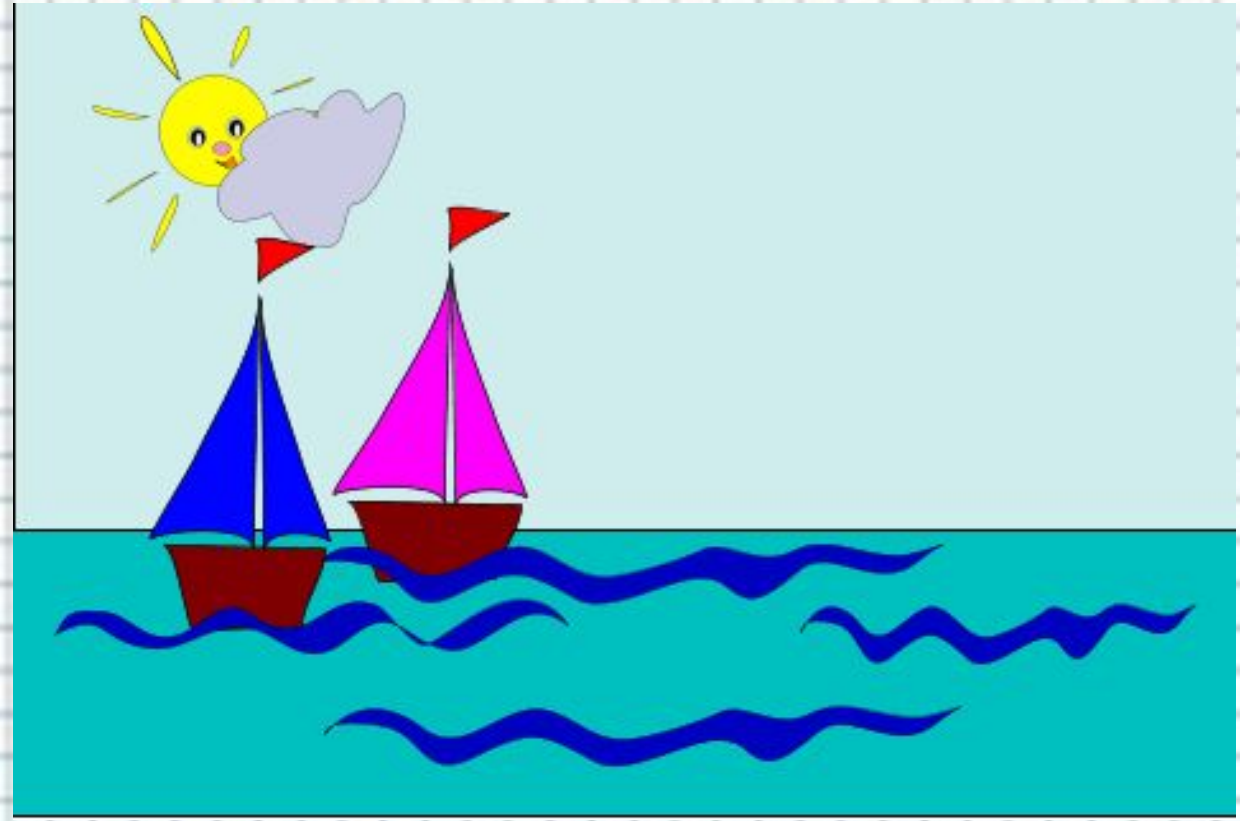

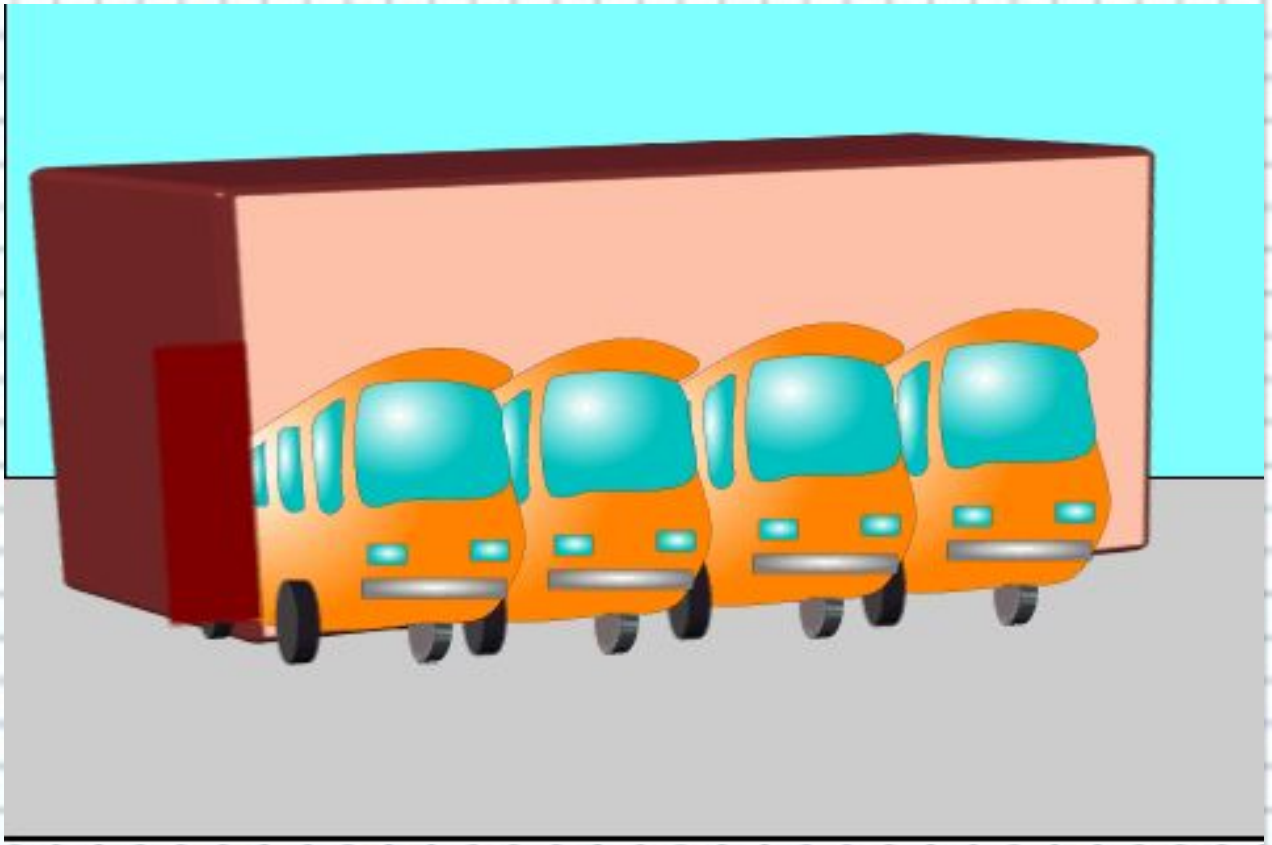

2 + 1

2 + 2

4 - 2

3 + 1

5 - 1

4 - 1

2 + 2

4 - 2

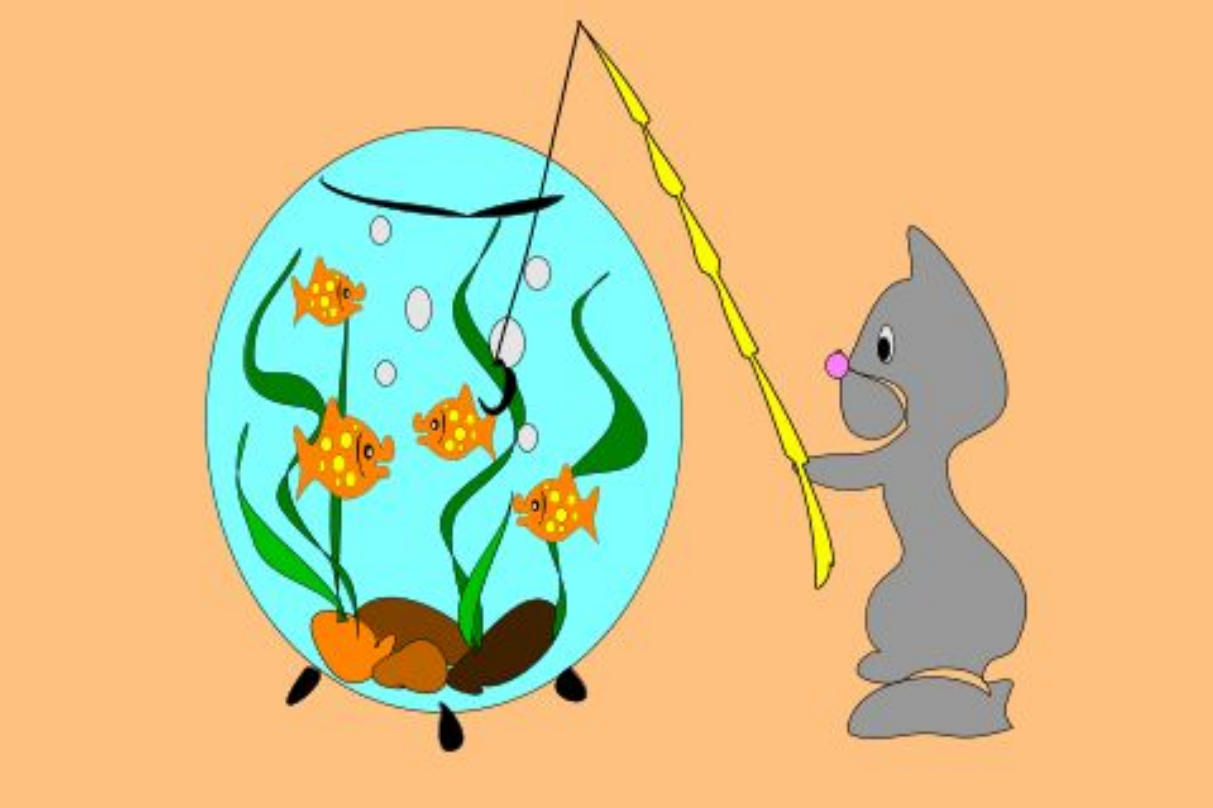

5 - 1

4 - 2

3 + 1

4 - 1

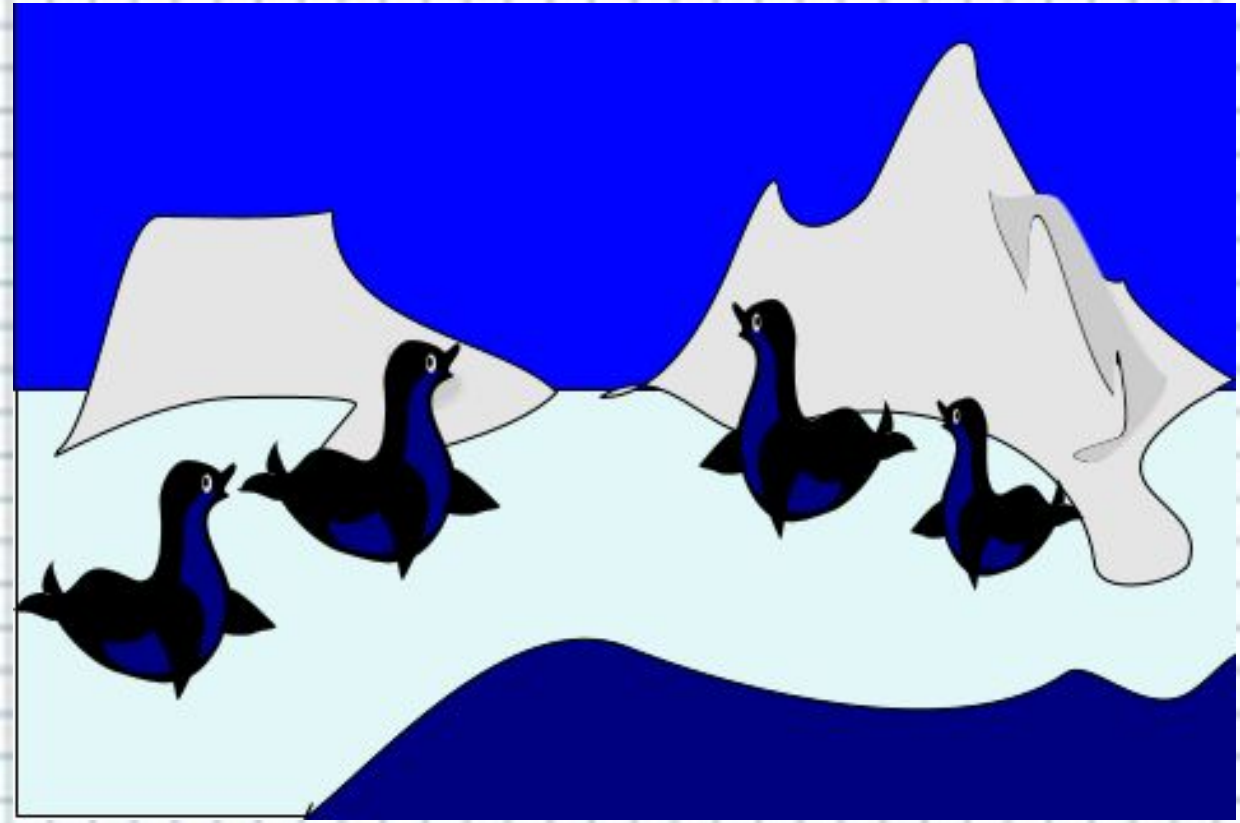

4 + 1

4 - 1

4 - 2

5 - 1

4

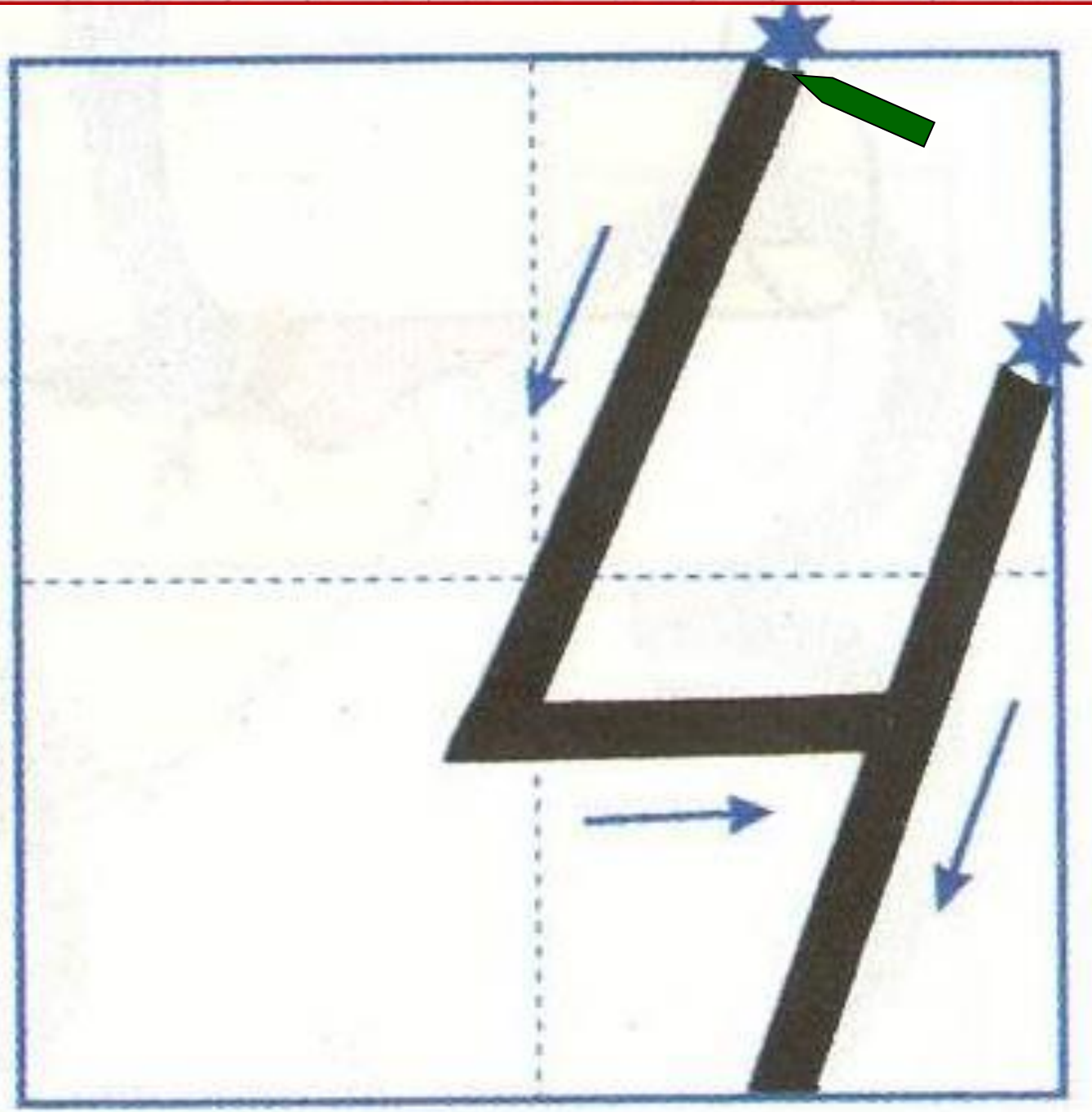