В математику тропинки одолеем без

1 класс

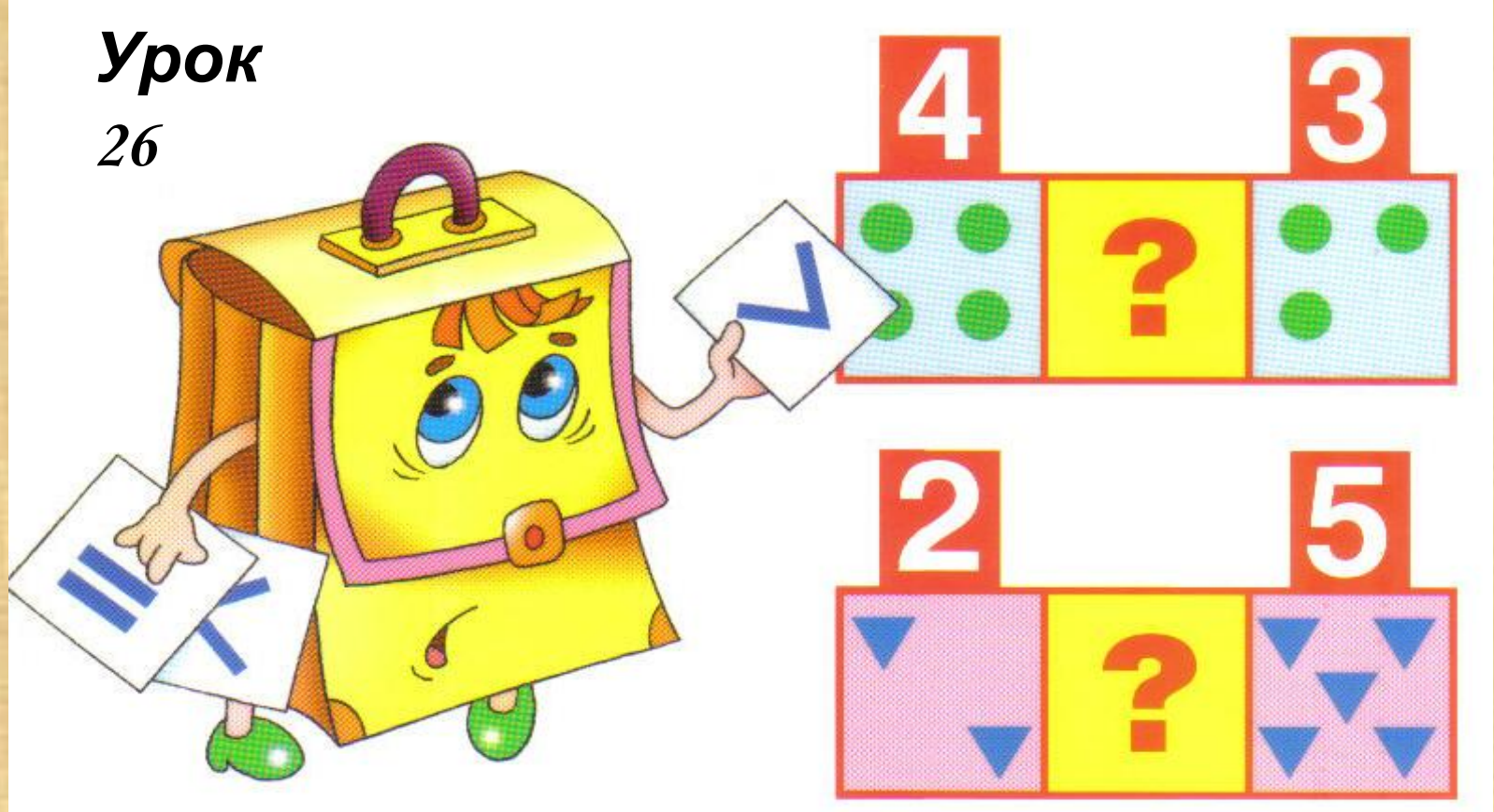

Сосчитаем медвежат!

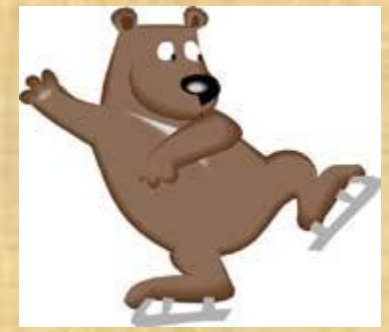

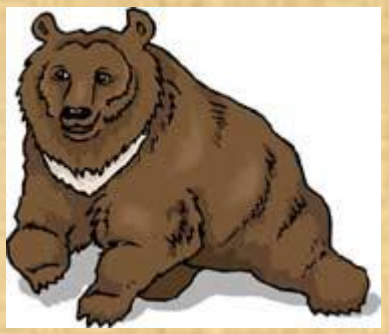

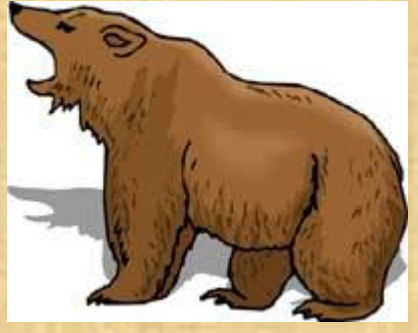

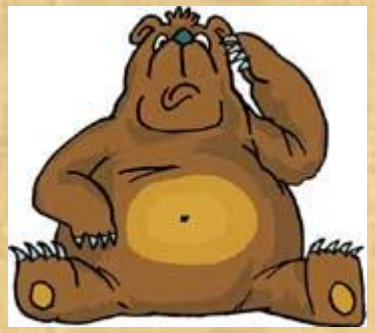

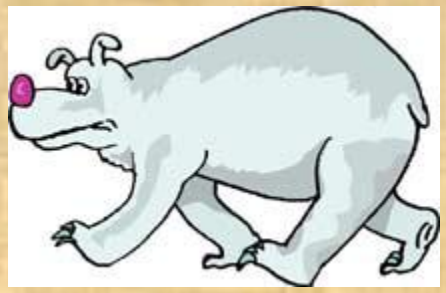

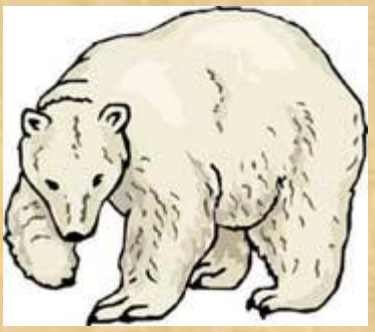

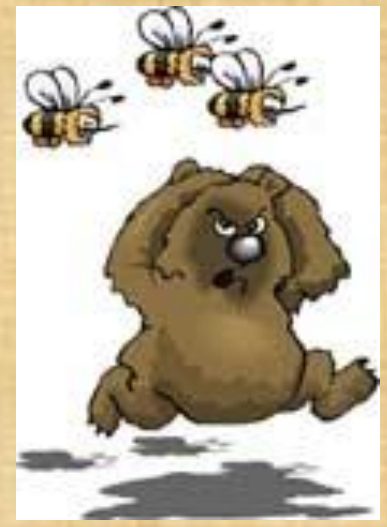

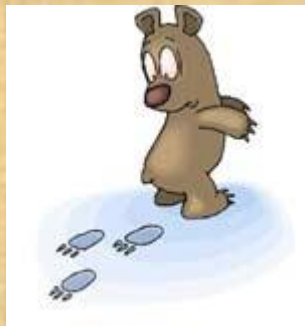

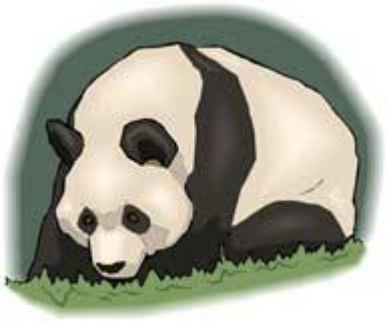

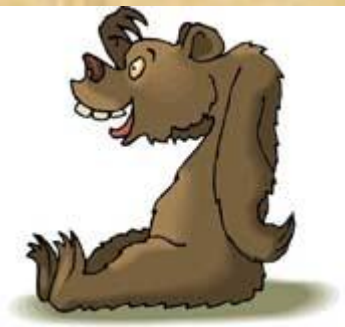

1

2

4

5

7

9

10

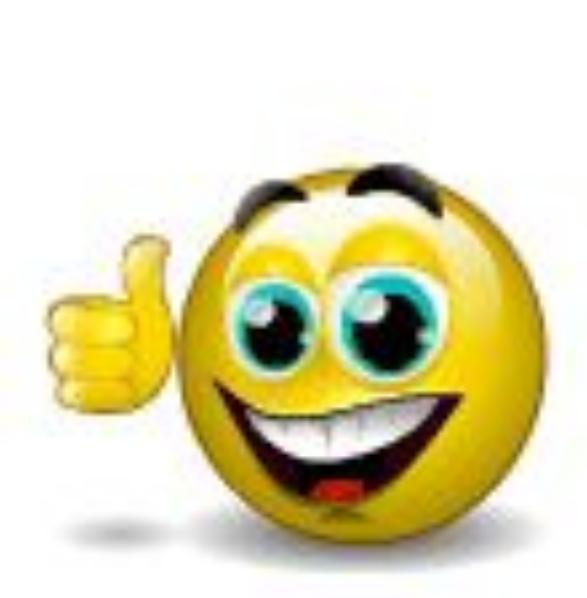

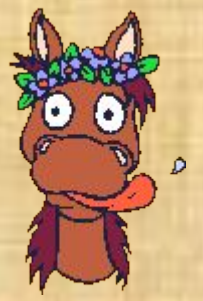
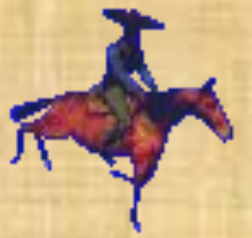
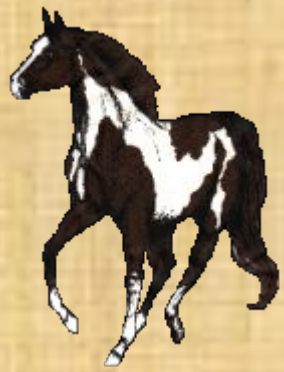
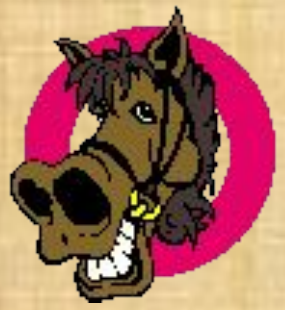
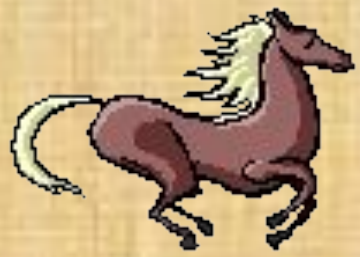
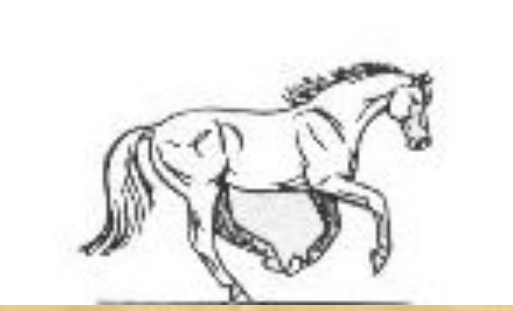
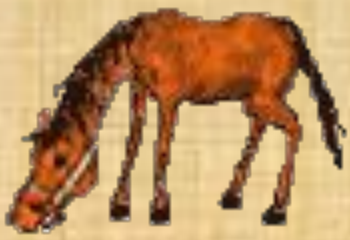
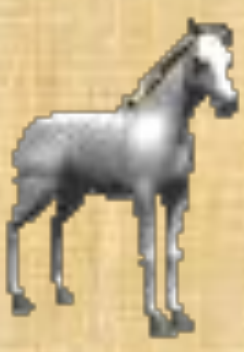
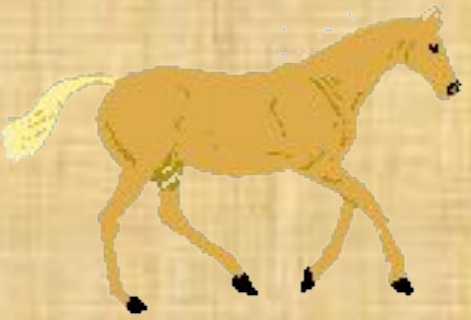
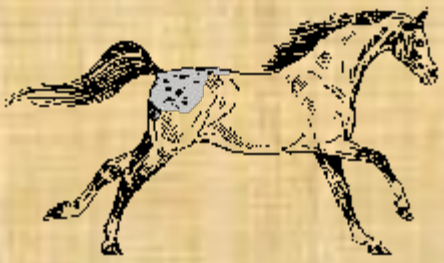

9

5

4

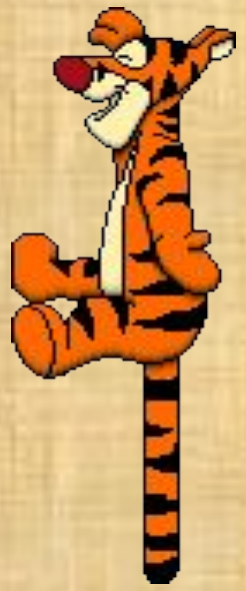

3

1

6

7

8

2

10

9

4

5

3

1

6

7

8

2

10

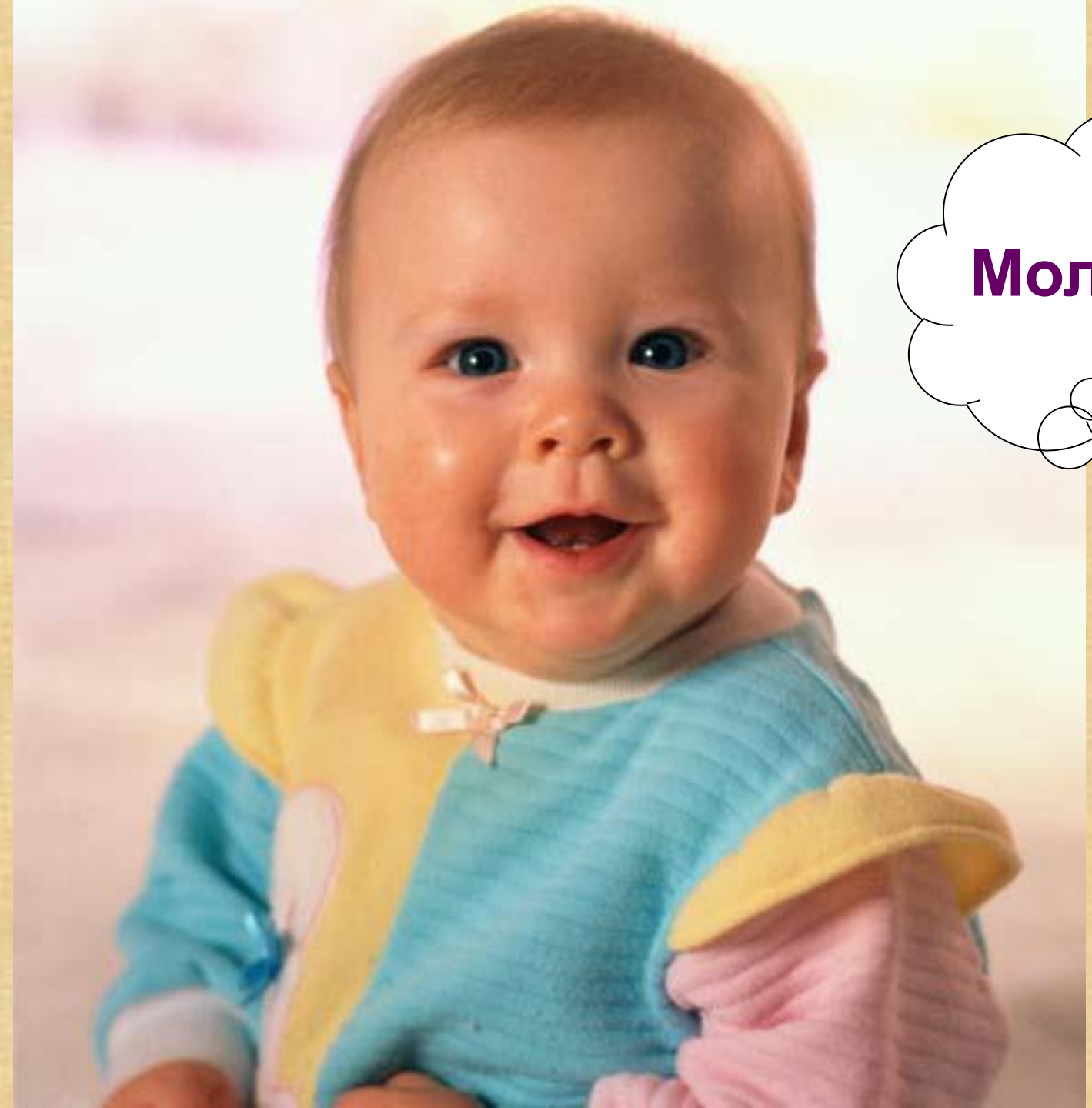

Молодцы!

Игра «Угадай числа»

Какие это фигуры?
Сколько кругов?
Квадратов?
Сколько красных фигур?
Сколько желтых фигур?

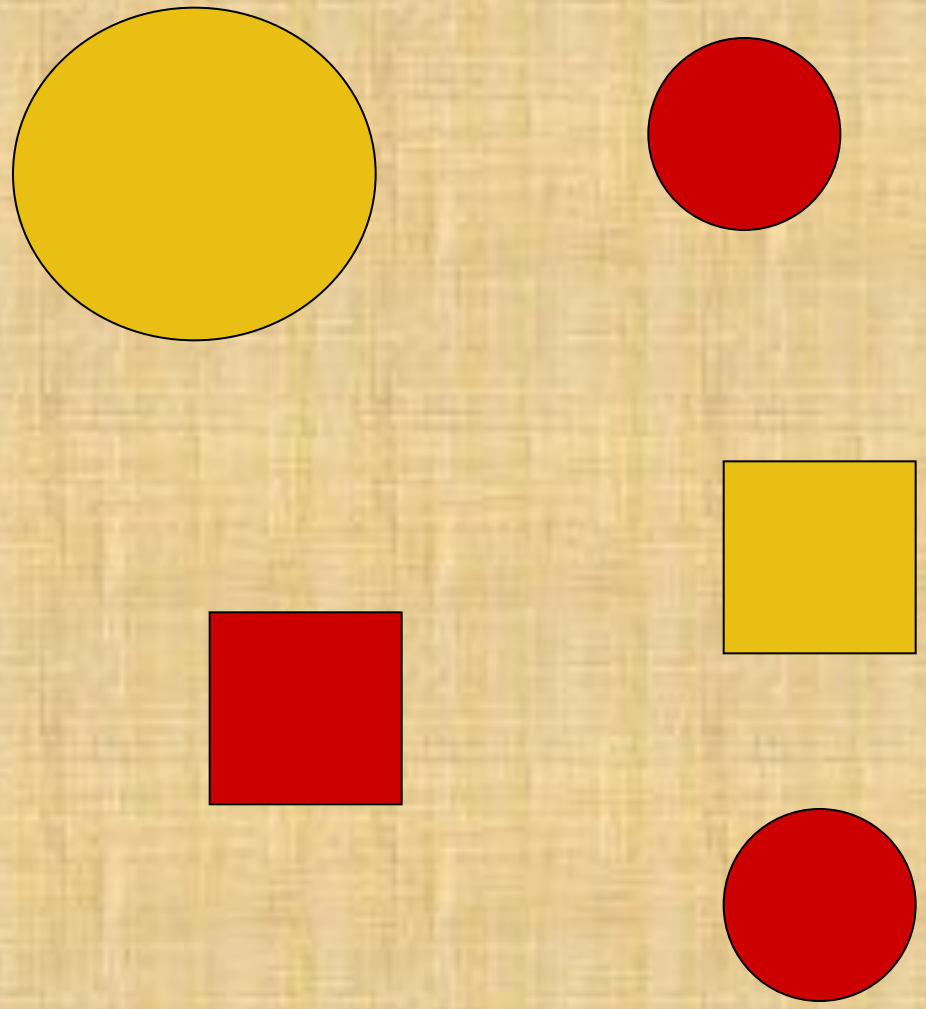

Восстановите запись:

? + ? = 5

Работа с математическим набором

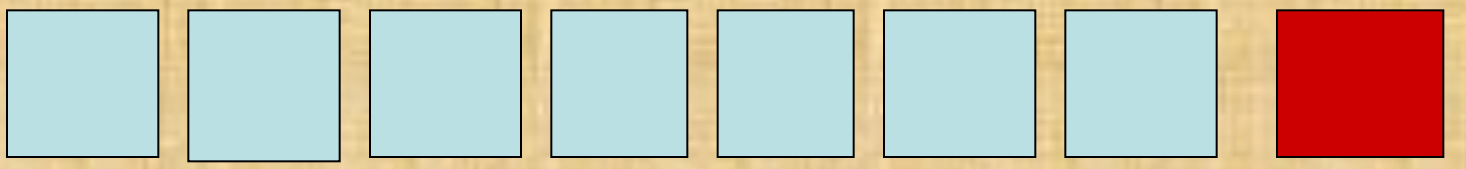

7 ? 8

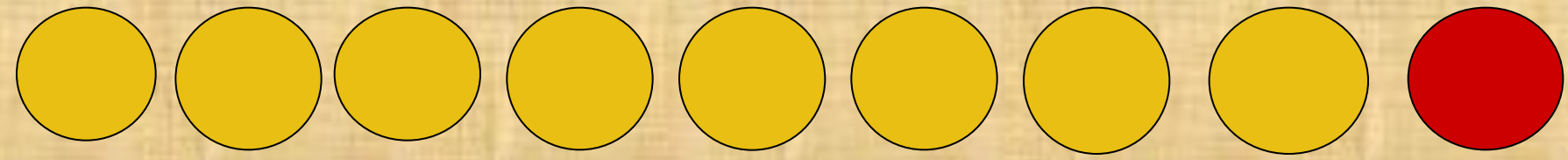

9 ? 8

Составь и реши задачу

8 - 5 = 3

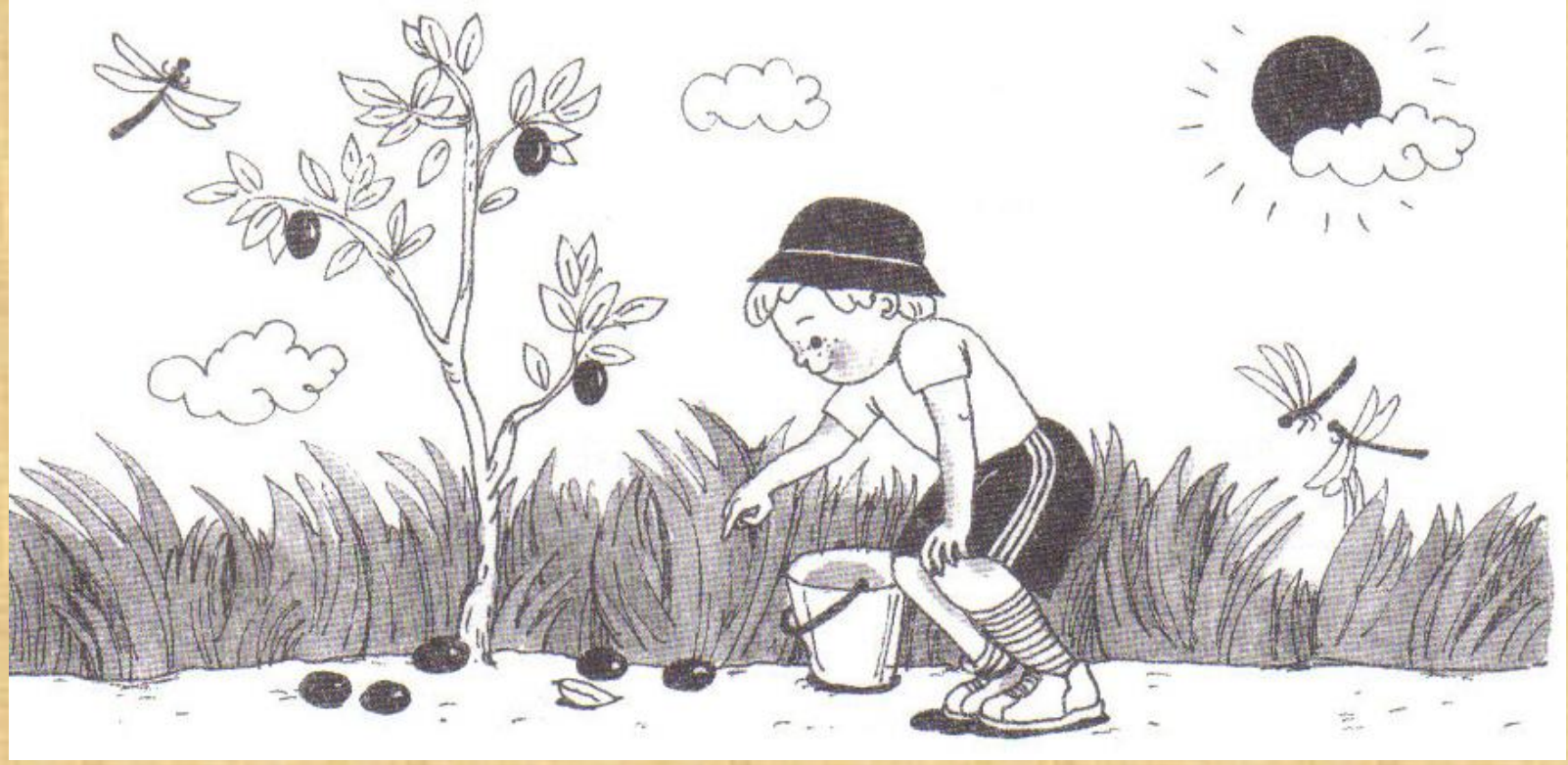

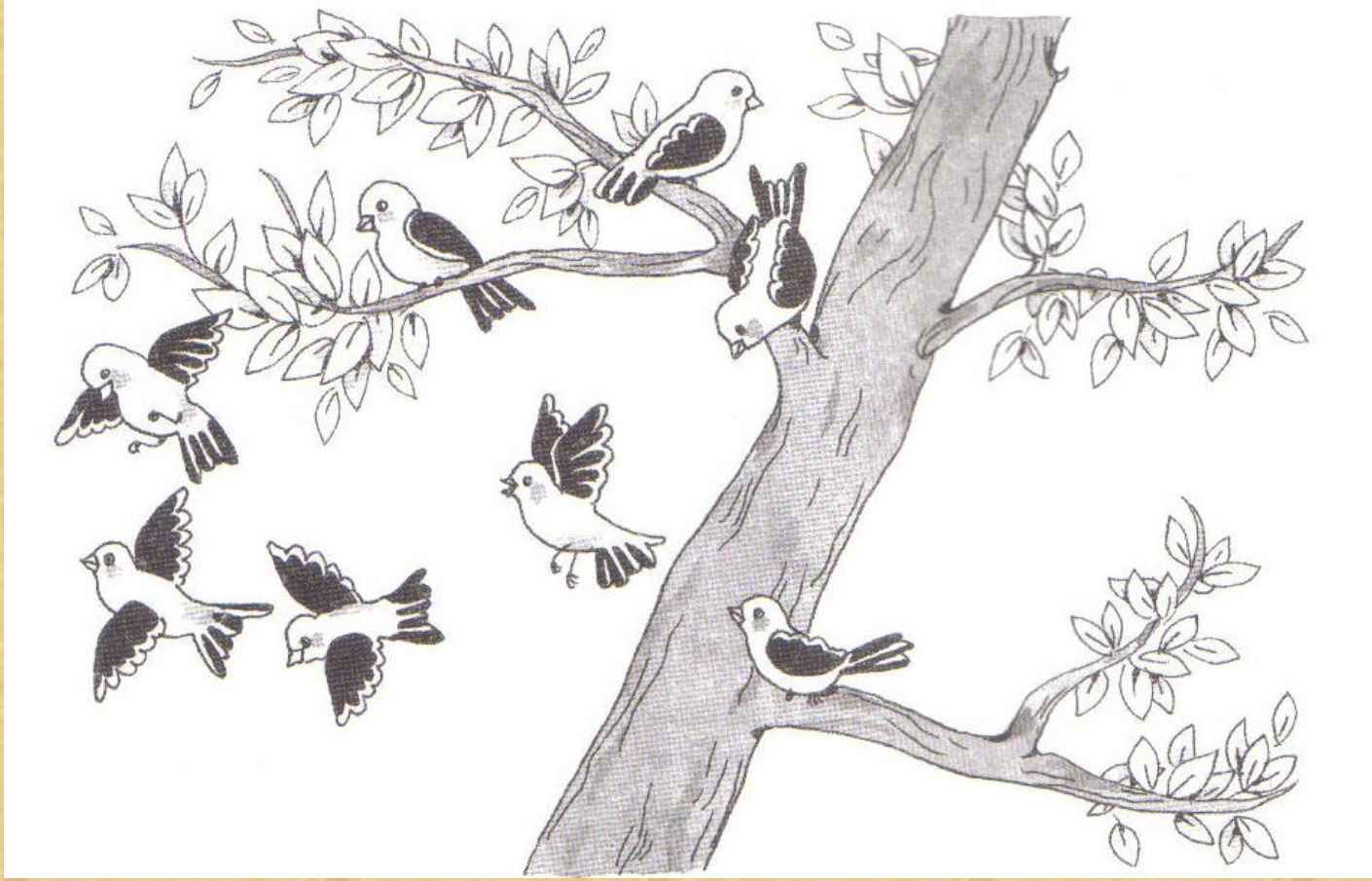

8 – 4 = 4

4 + 2 = 6

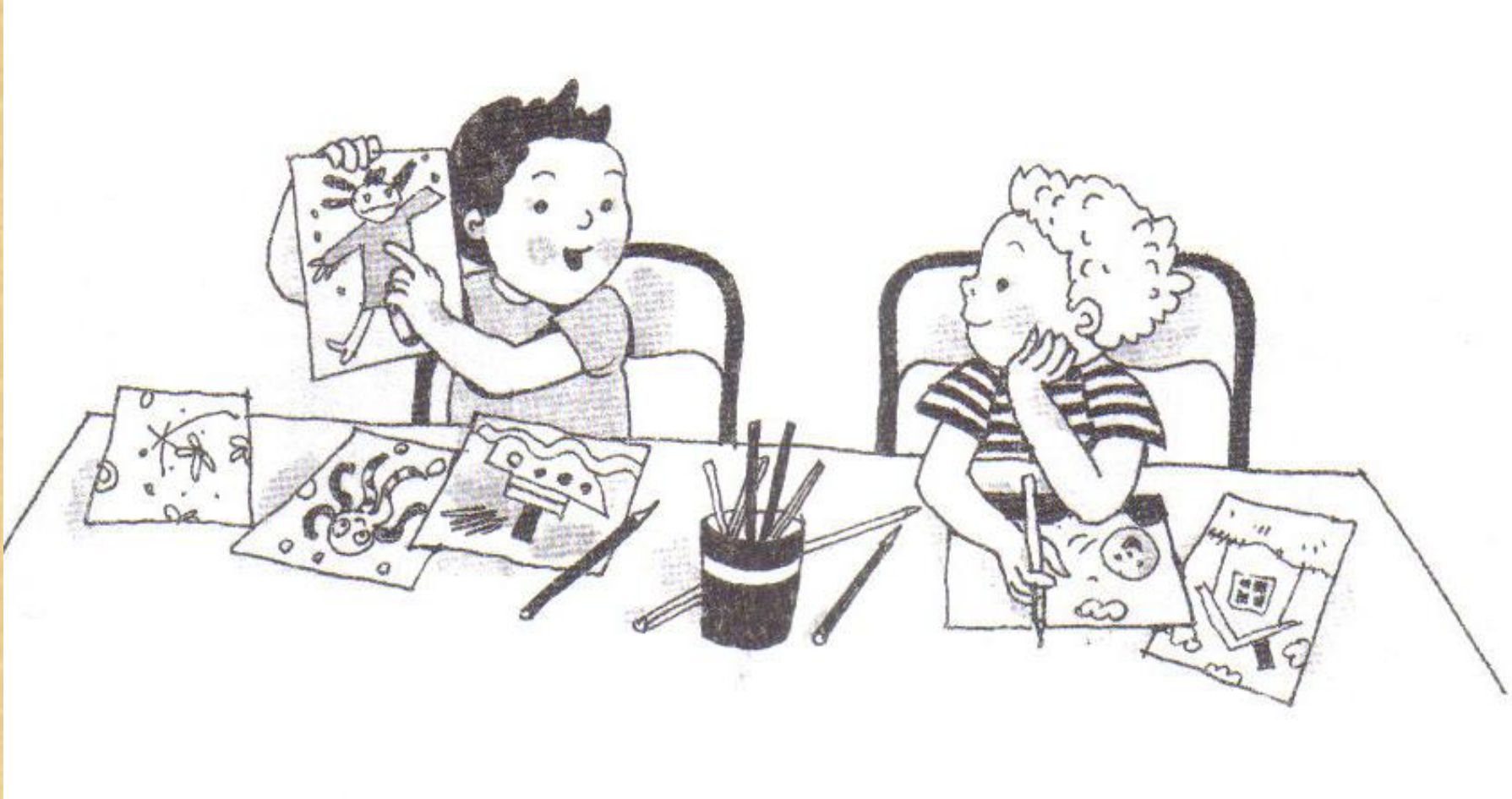

Геометрия

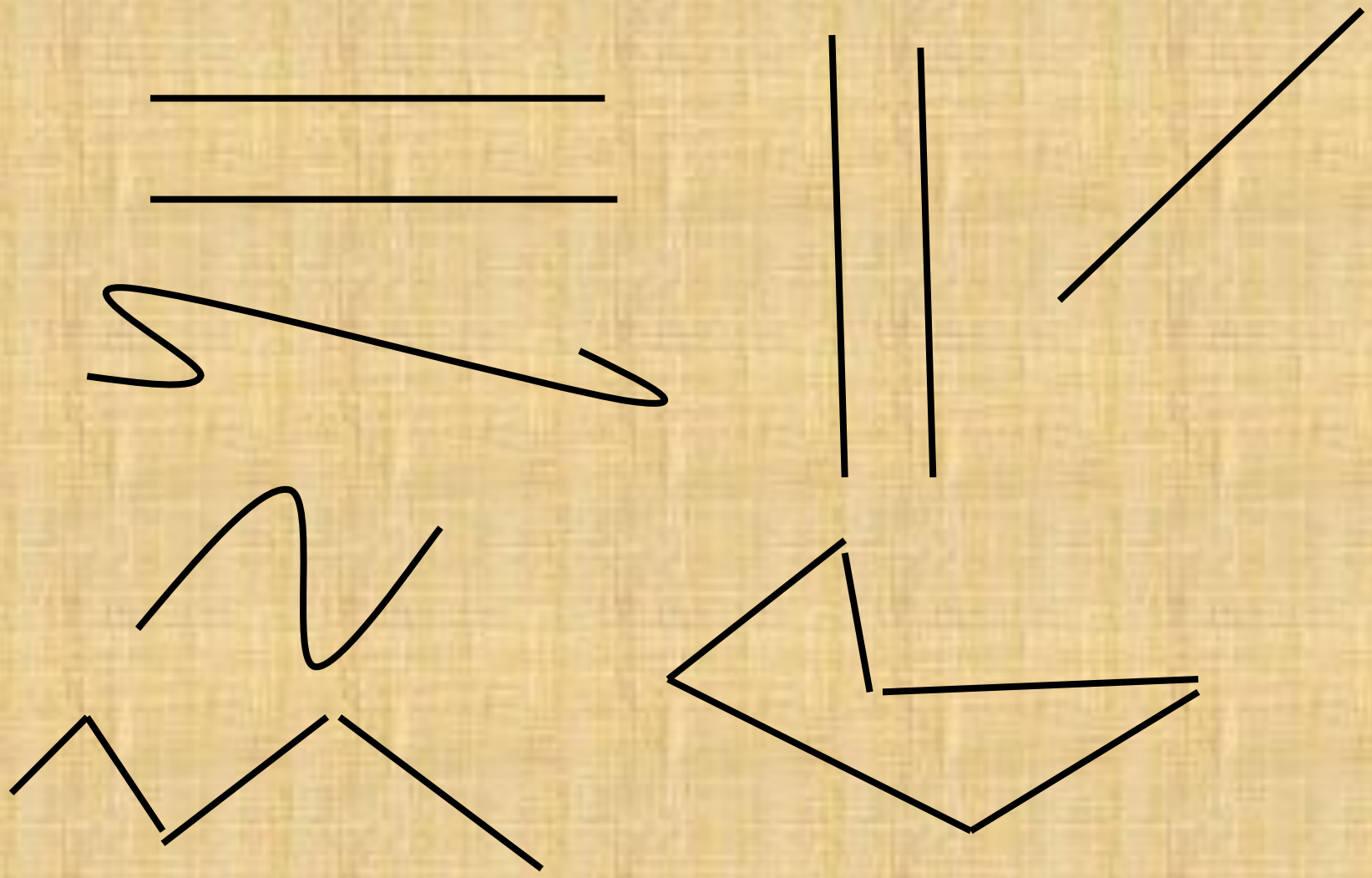

Начертить отрезки:

8 см

5 см

Найти значение выражений:

4 – 3=
5 – 1 =
6 – 3 =
3 + 5 =
6 + 1 =

8 - ? = 7
6 +? = 8
9 - ? = 8
6 - ? = 4
4 +? = 8