Урок по геометрии в 8 классе

Симметрия.

Осевая и центральная симметрии

Я в листочке, я в кристалле,
Я в живописи, архитектуре,
Я в геометрии, я в человеке.
Одним я нравлюсь, другие
Находят меня скучной.
Но все признают, что
Я - элемент красоты.

Слово «симметрия» греческого происхождения («сим» - с, «метрон» - мера) и буквально означает «соразмерность».

Симметрия является той идеей, с помощью которой человек веками пытается объяснить и создать порядок, красоту и совершенство.

Герман Вейль.

Что общего на данных рисунках?

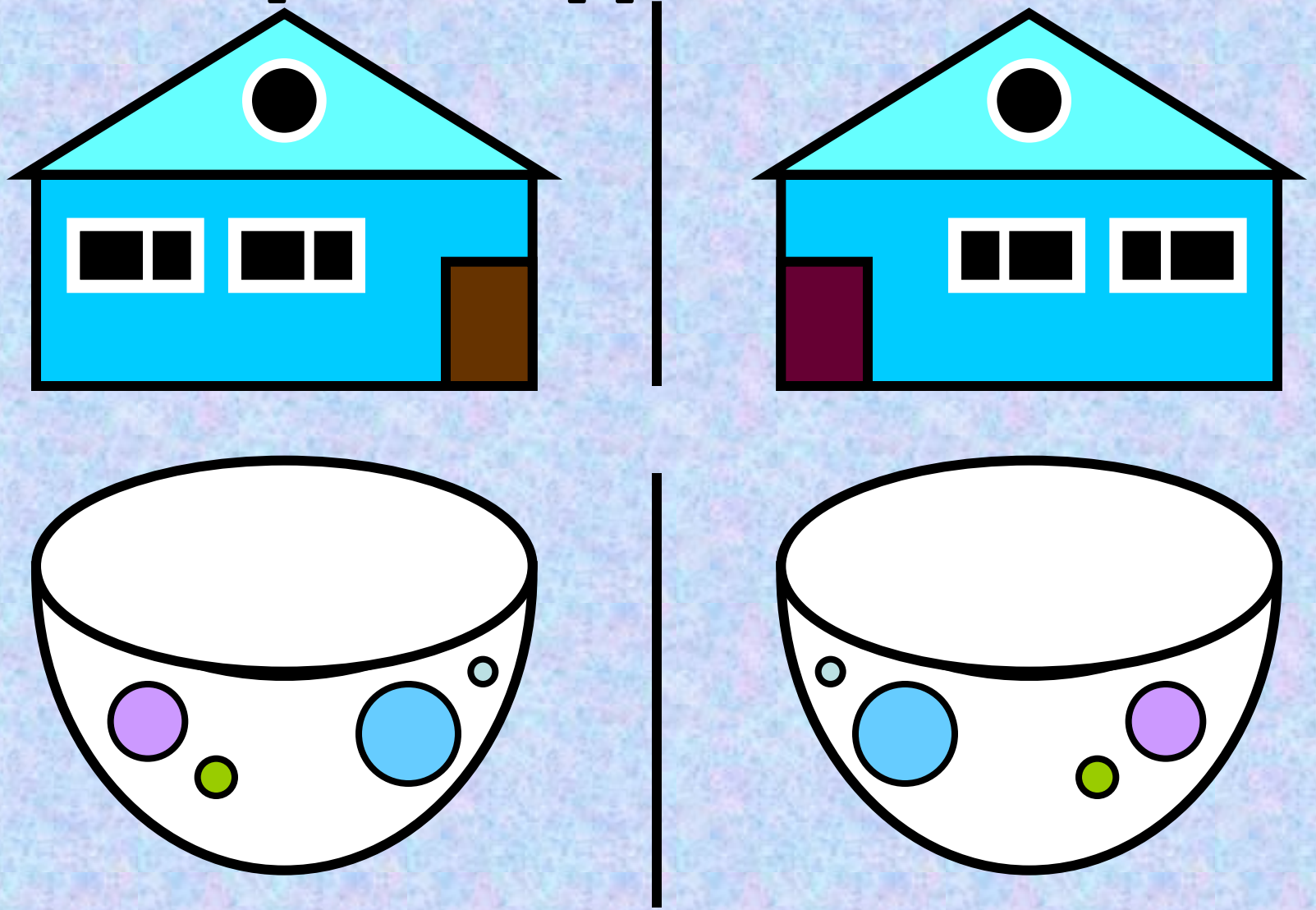

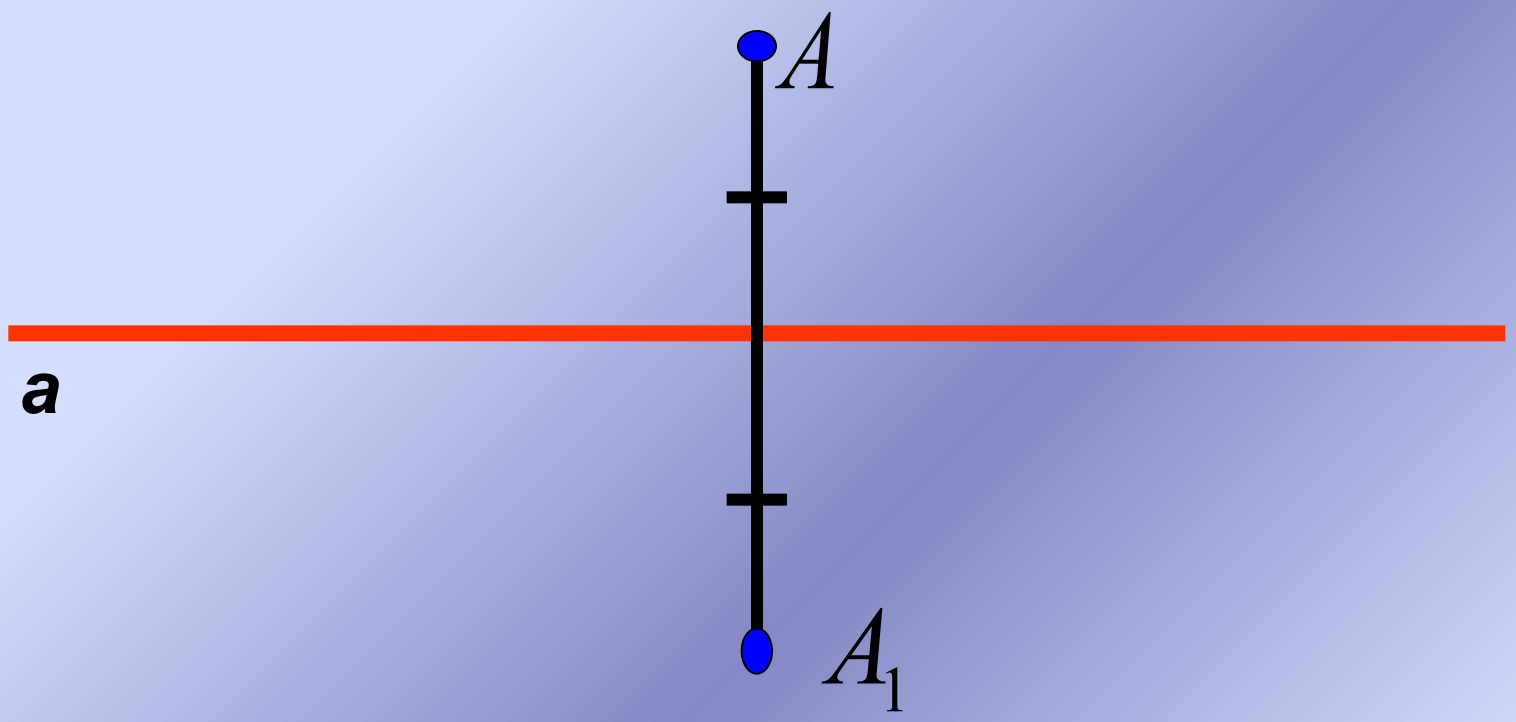

Две точки A и A_1 называются симметричными относительно прямой *а*, если эта прямая проходит через середину через середину отрезка AA_1 и перпендикулярна к нему.

Прямая *а* называется осью симметрии.

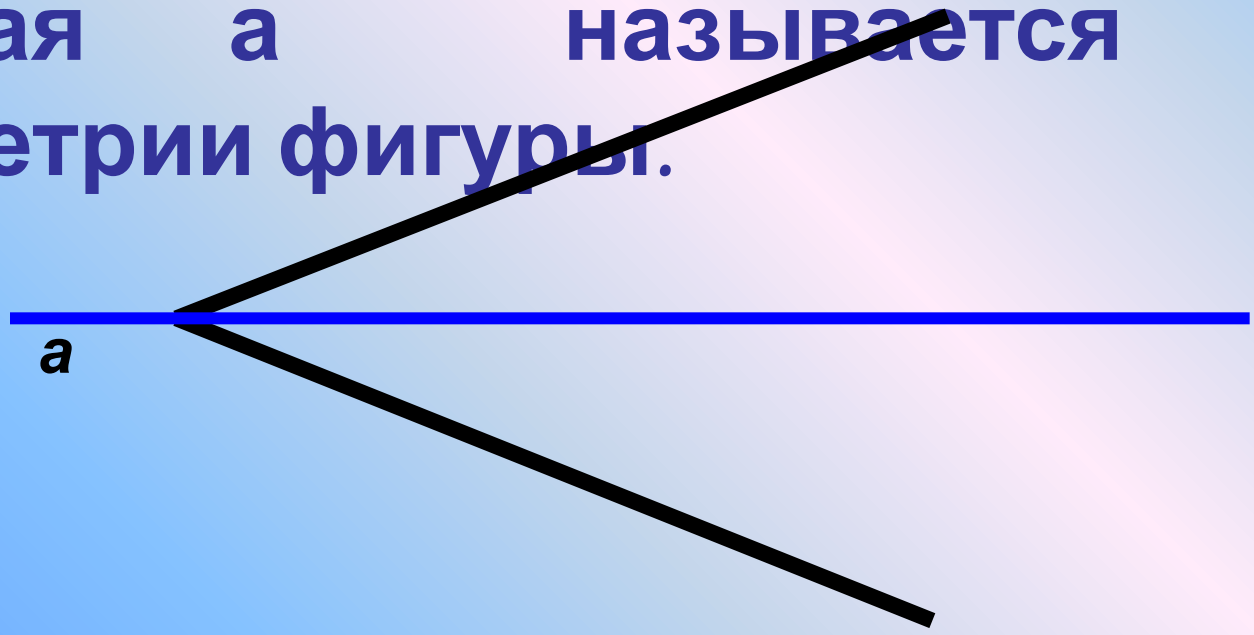

Фигура называется симметричной относительно прямой *а*, если для каждой точки фигуры симметричная ей точка относительно прямой *а* также принадлежит этой фигуре.

Прямая а называется осью симметрии фигуры.

Фигуры, обладающие осевой симметрией

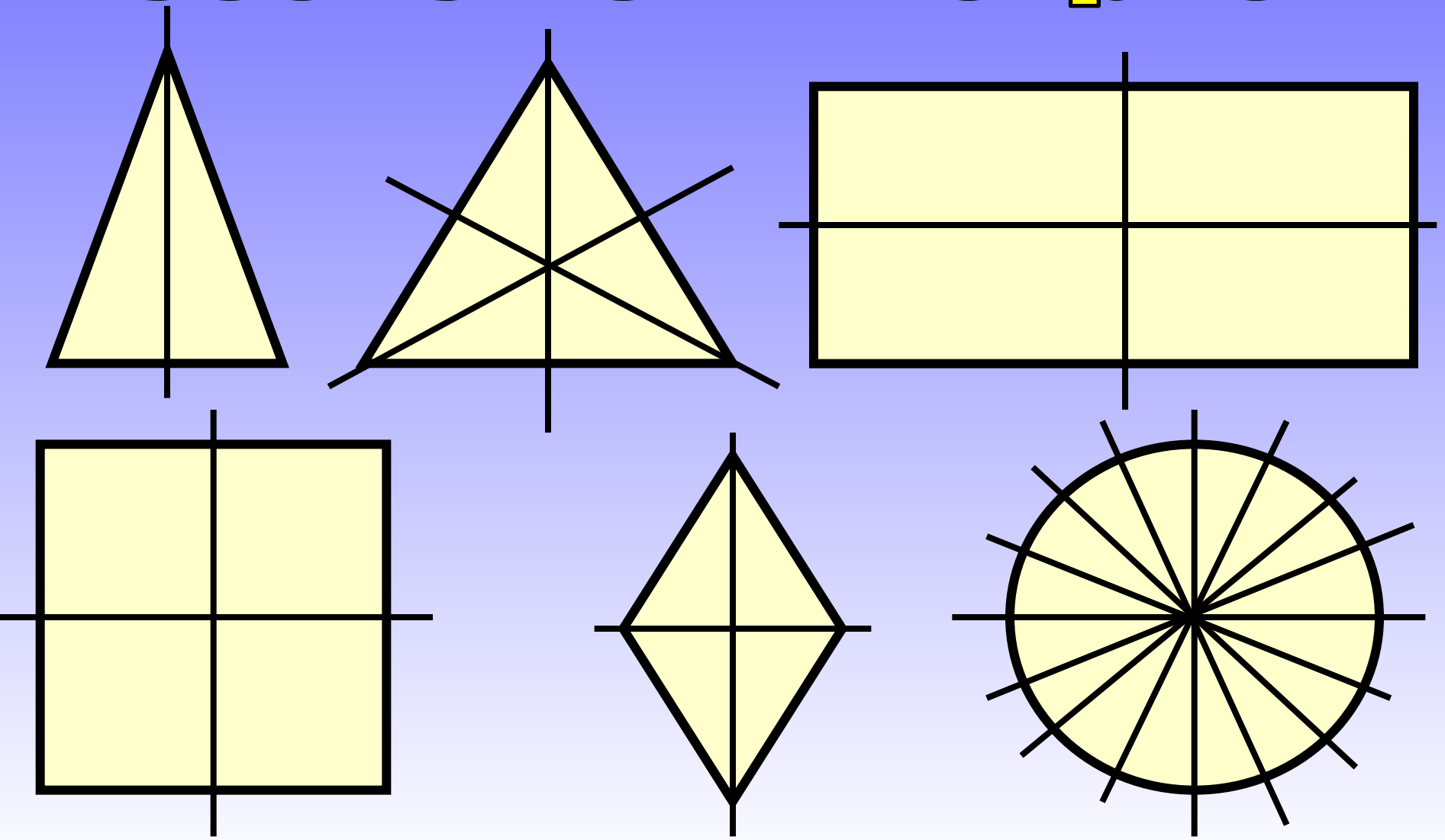

Буквы, имеющие горизонтальную ось симметрии

В Е Ж З К Н О

С Ф Х Э Ю

Буквы, имеющие вертикальную ось симметрии

А Д Ж Л М Н

О П Т Ф Х Ш

Буквы, не имеющие ось симметрии

Б Г И Р У Ц Ч

Я Щ

Симметрия широко распространена в природе

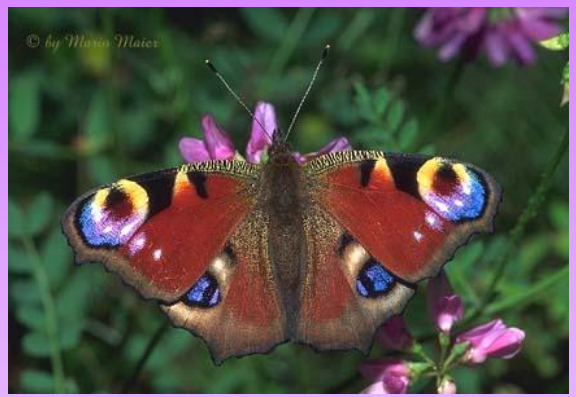

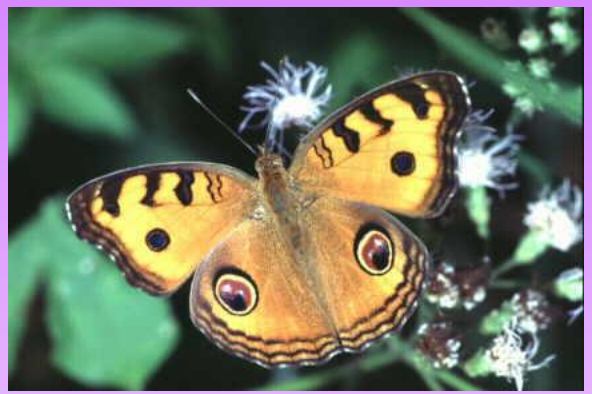

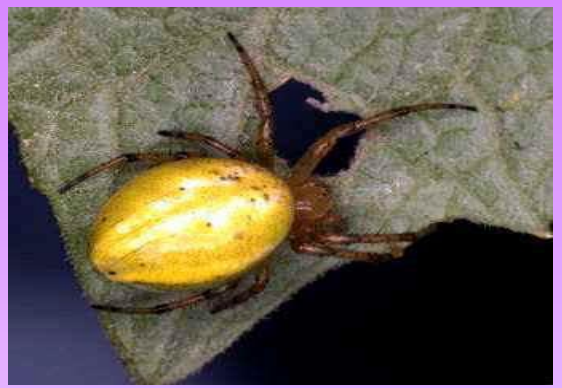

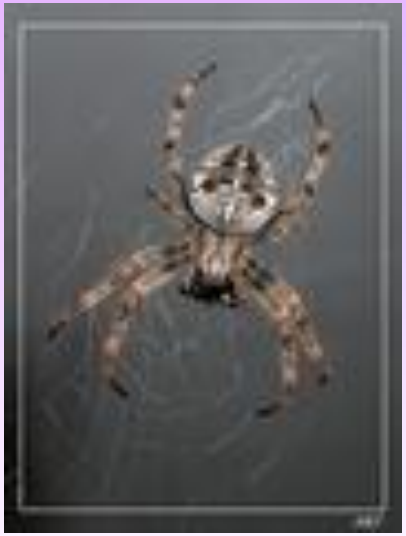

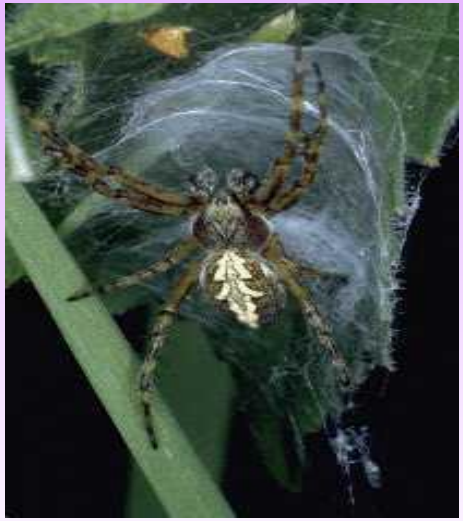

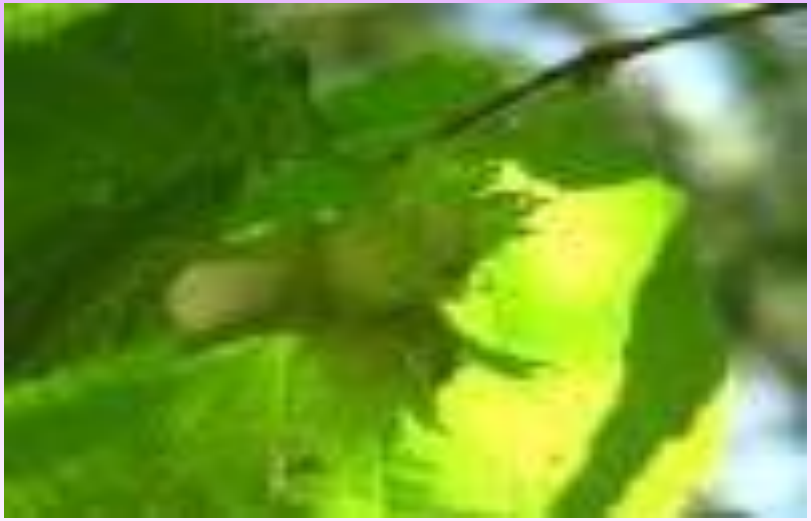

Издавна человек использовал симметрию в архитектуре

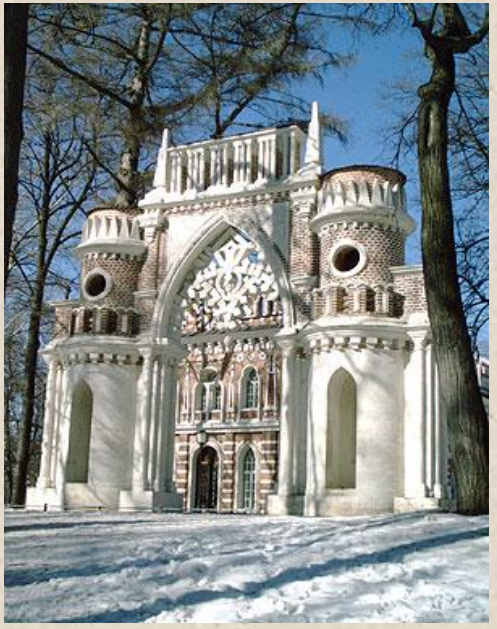

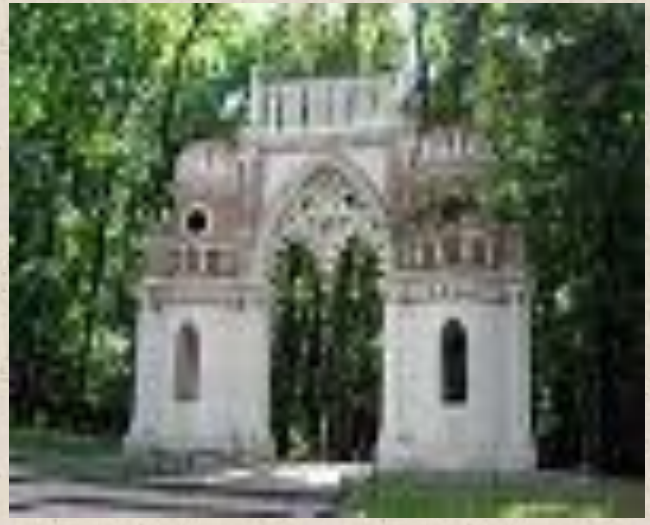

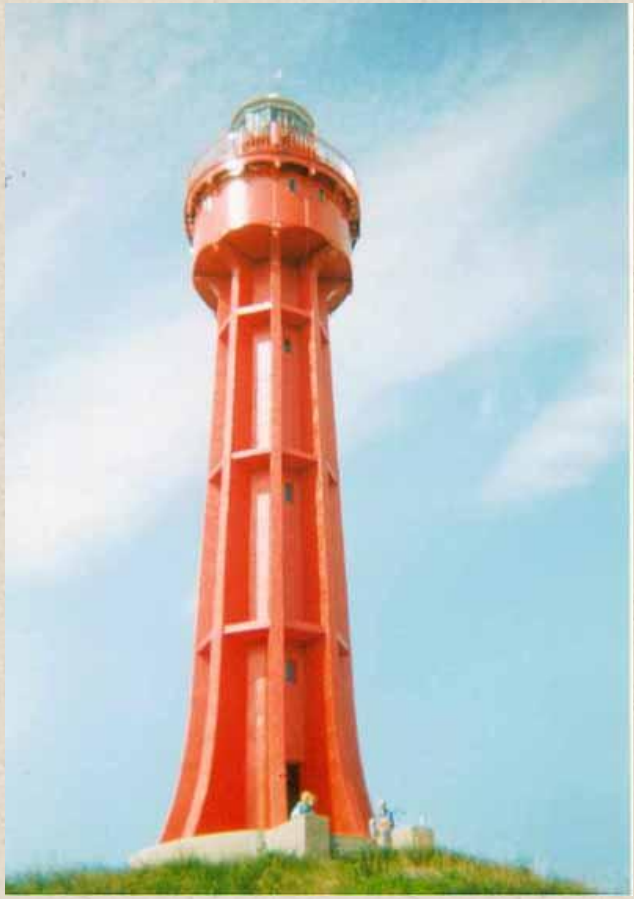

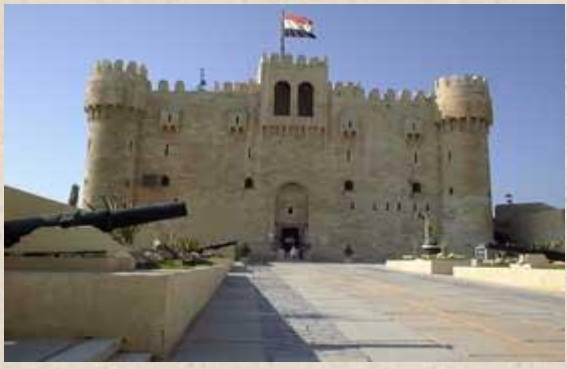

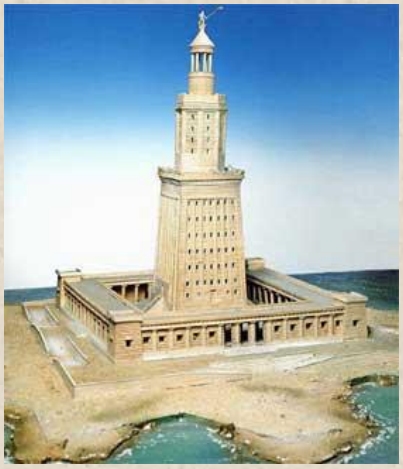

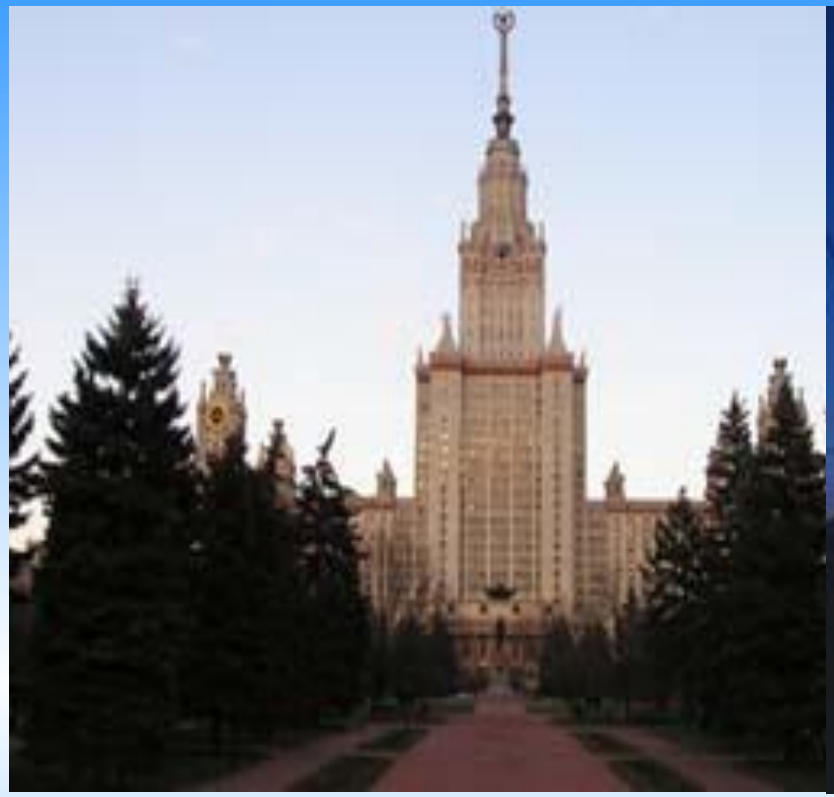

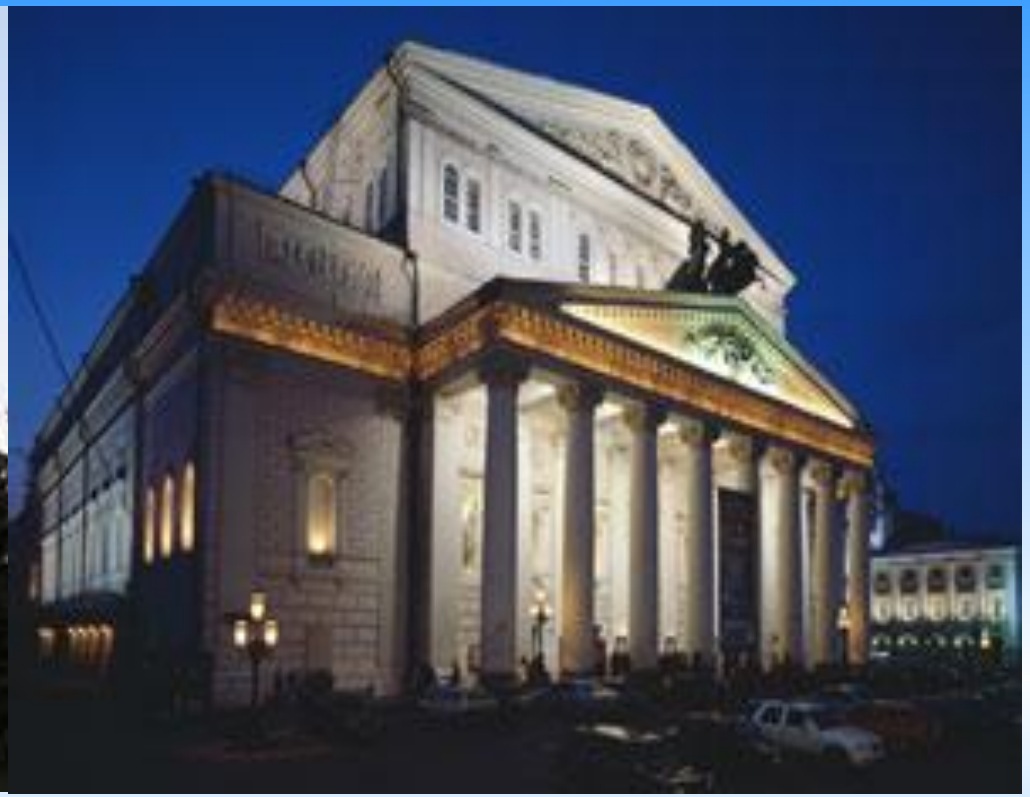

Здание МГУ им. М. В. Ломоносова

Здание Большого театра в Москве

Многие атомы располагаются в пространстве по принципу симметрии

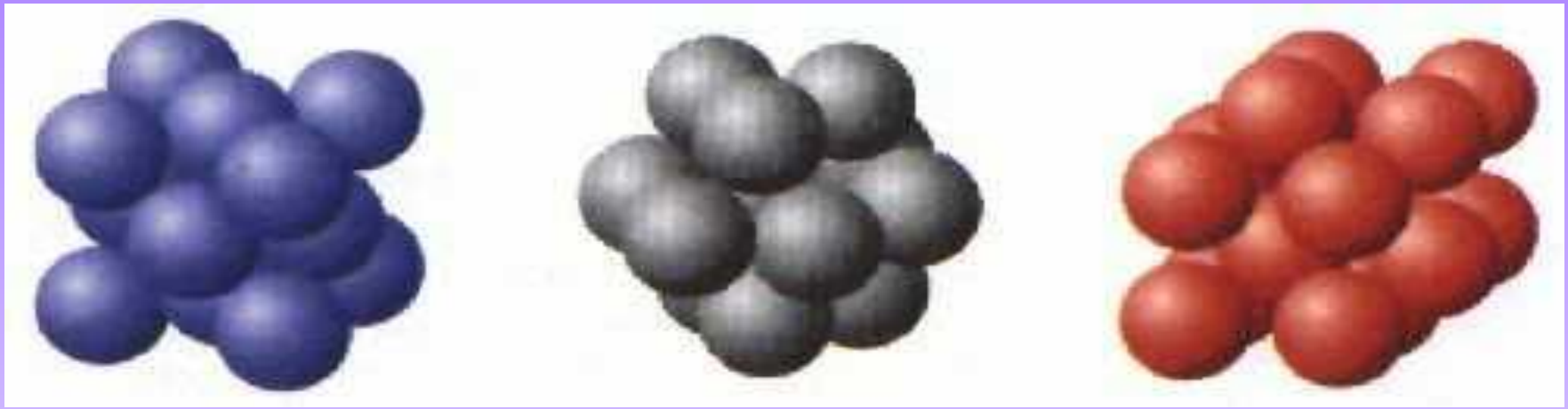

медь магний железо

Кристаллы блещут симметрией

Е. С. Федоров (кристаллограф)

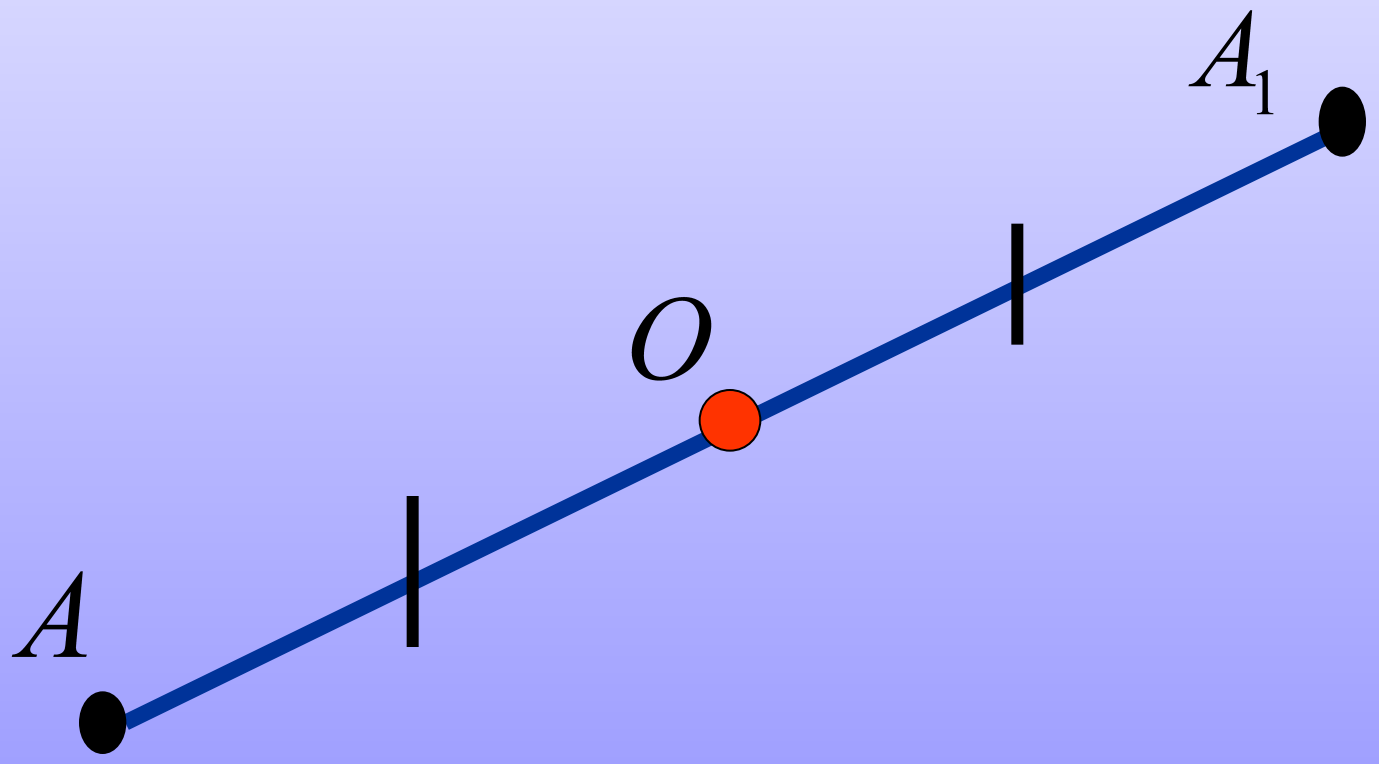

Две точки A и A_1 называются симметричными относительно точки О, если О – середина отрезка AA_1.

Точка О – называется центром симметрии

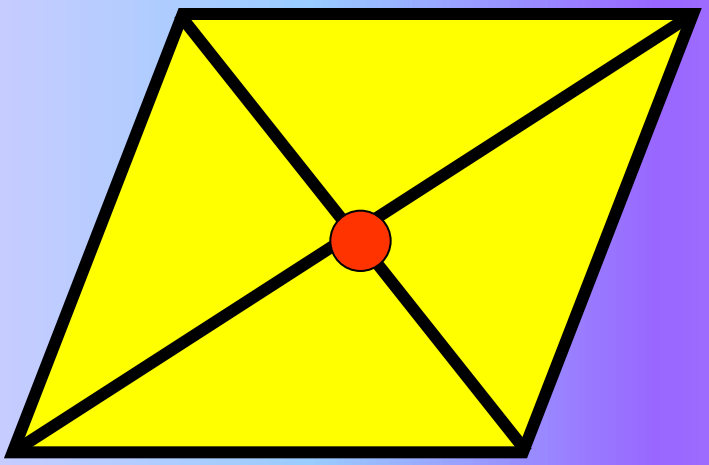

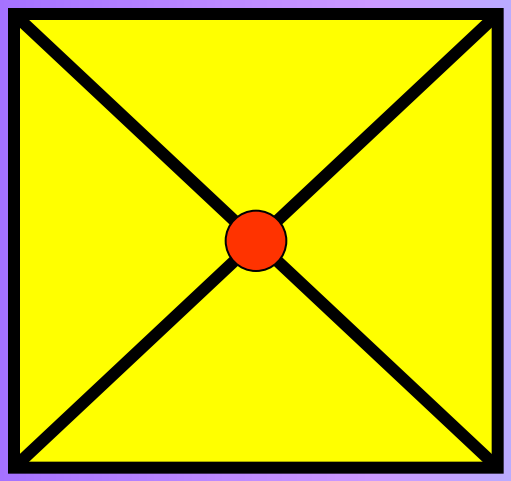

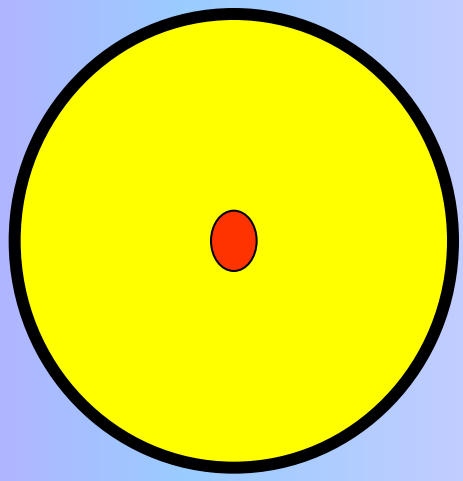

Фигура называется симметричной относительно точки О, если для каждой точки фигуры симметричная ей точка относительно точки О также принадлежит этой фигуре.

Точка О называется центром симметрии фигуры.

Задача:

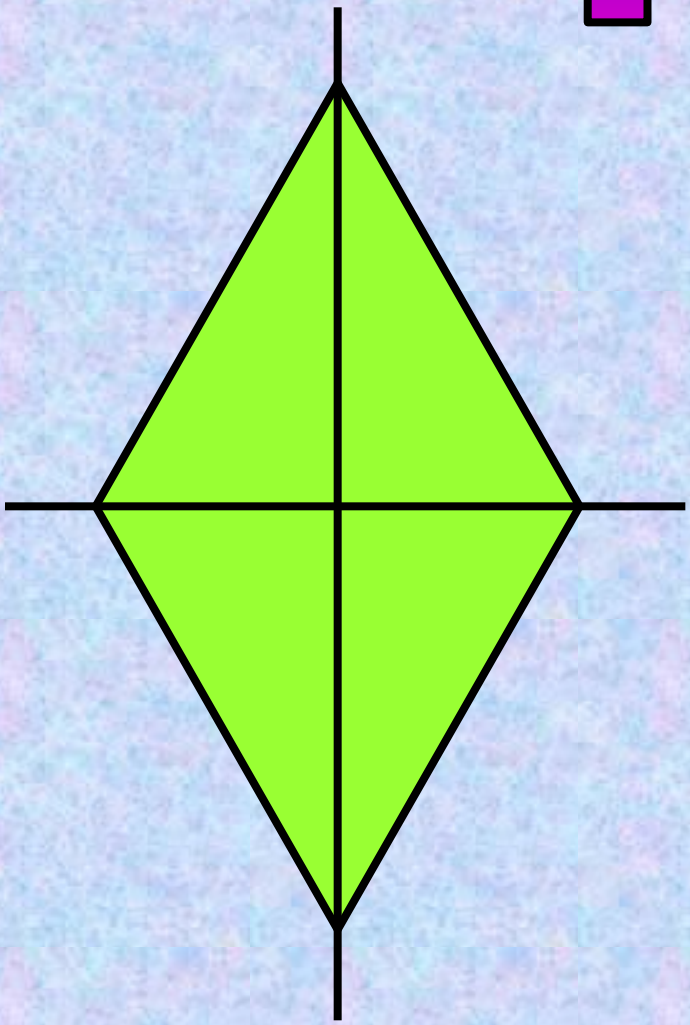

Докажите, что прямые, содержащие диагонали ромба, являются его осями симметрии.

Задача:

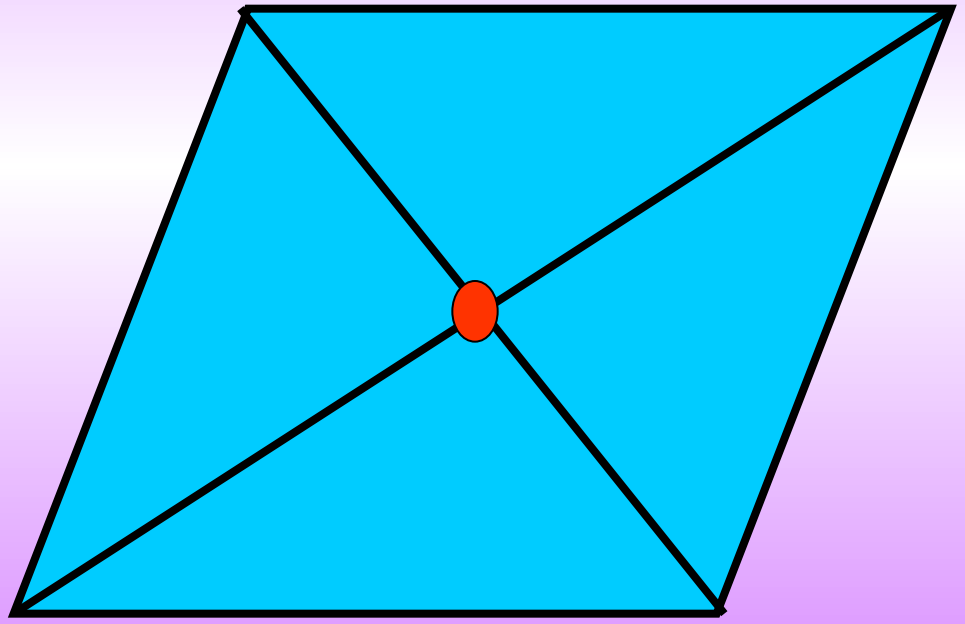

Докажите, что точка пересечения диагоналей параллелограмма является его центром симметрии.

Задача:

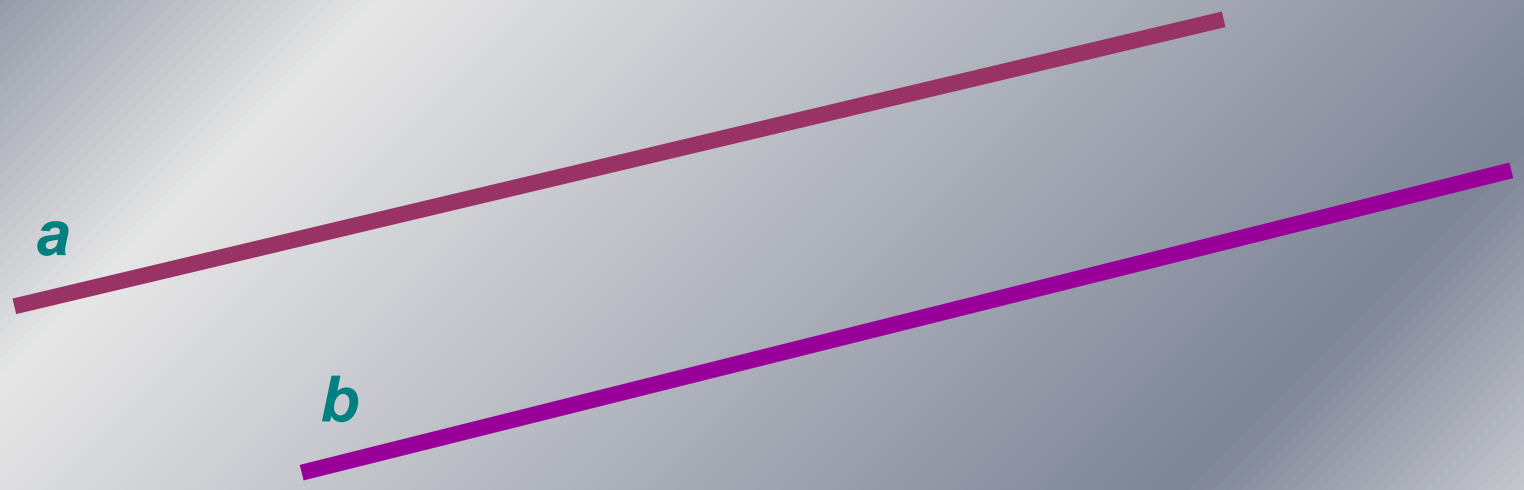

Сколько осей симметрии имеет пара параллельных прямых?