# СООТНОШЕНИЯ МЕЖДУ СТОРОНАМИ И УГЛАМИ ПРЯМОУГОЛЬНОГО ТРЕУГОЛЬНИКА

Доронкина Светлана Вячеславовна
Учитель математики МОУ СОШ № 75
Городской округ «Город Лесной»
Свердловская область

# Синус, косинус, тангенс острого угла прямоугольного треугольника

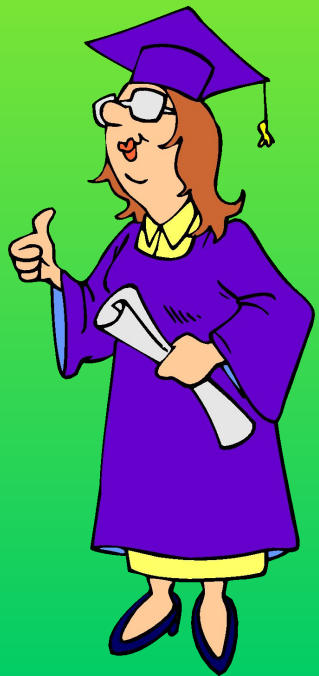

# Расположение углов и сторон

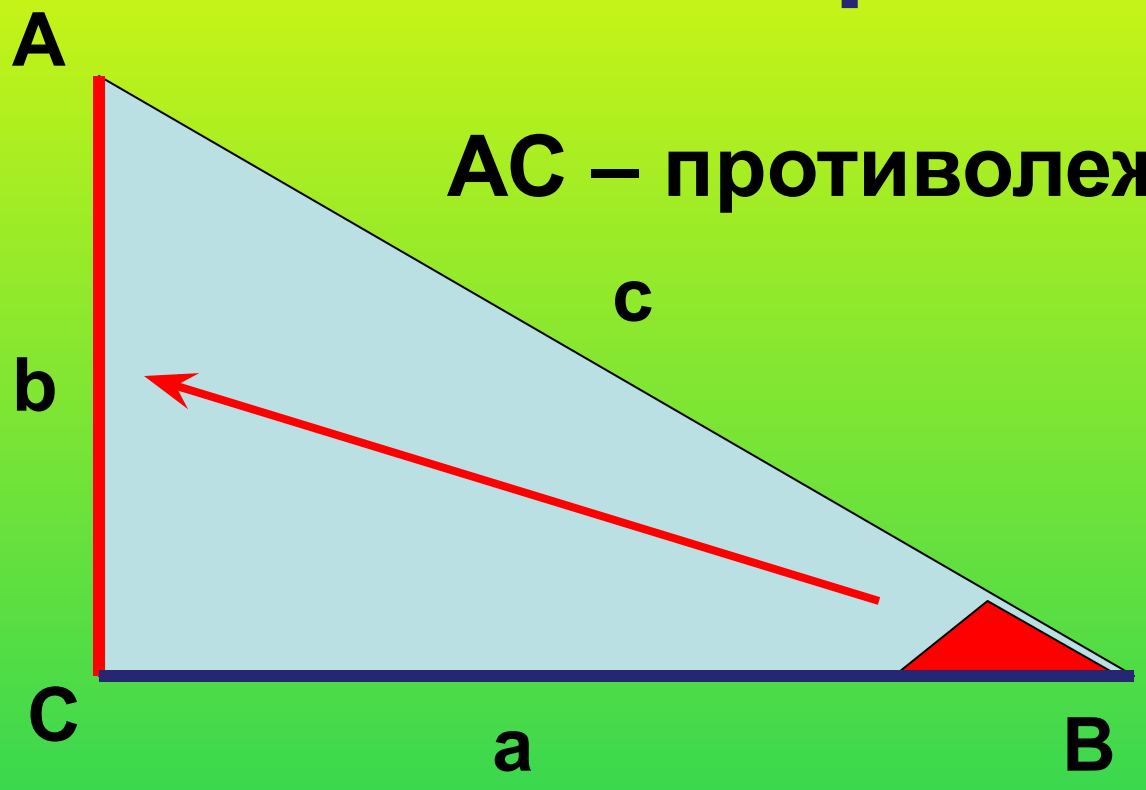


**AC – противолежащий катет**

**BC – прилежащий катет**

# Расположение углов и сторон

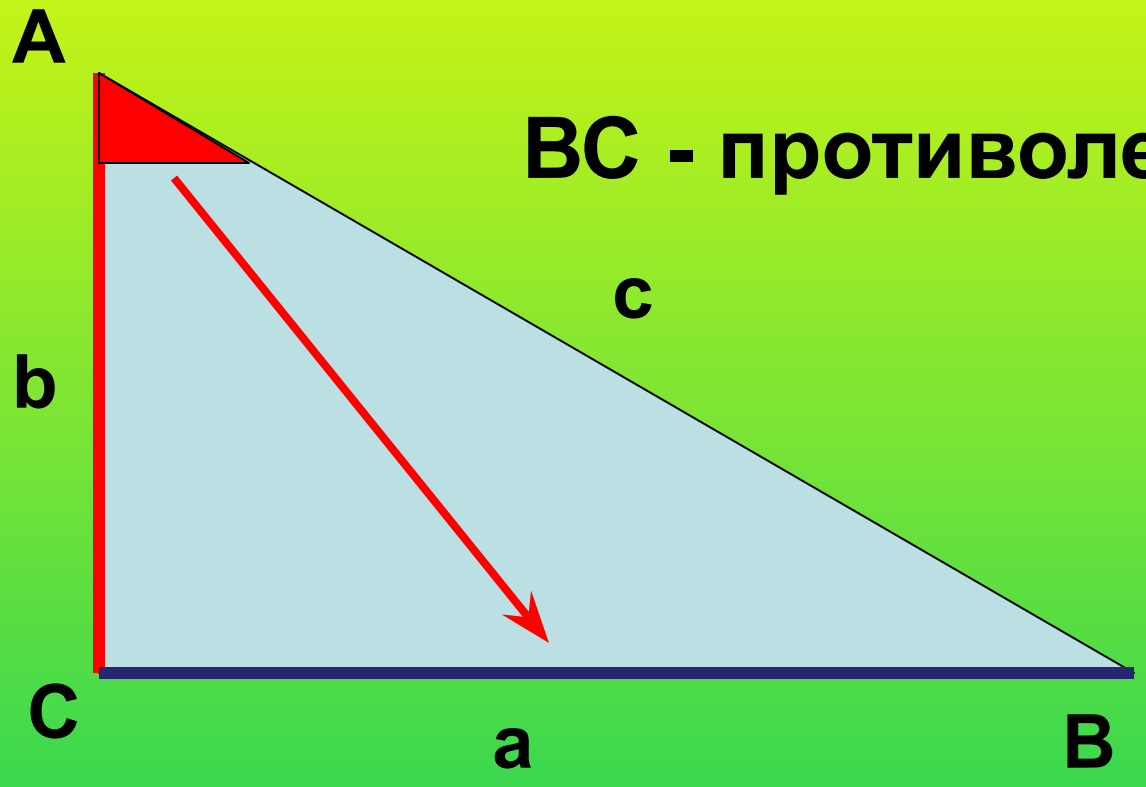


**BC - противолежащий катет**

**AC – прилежащий катет**

# Отношение сторон

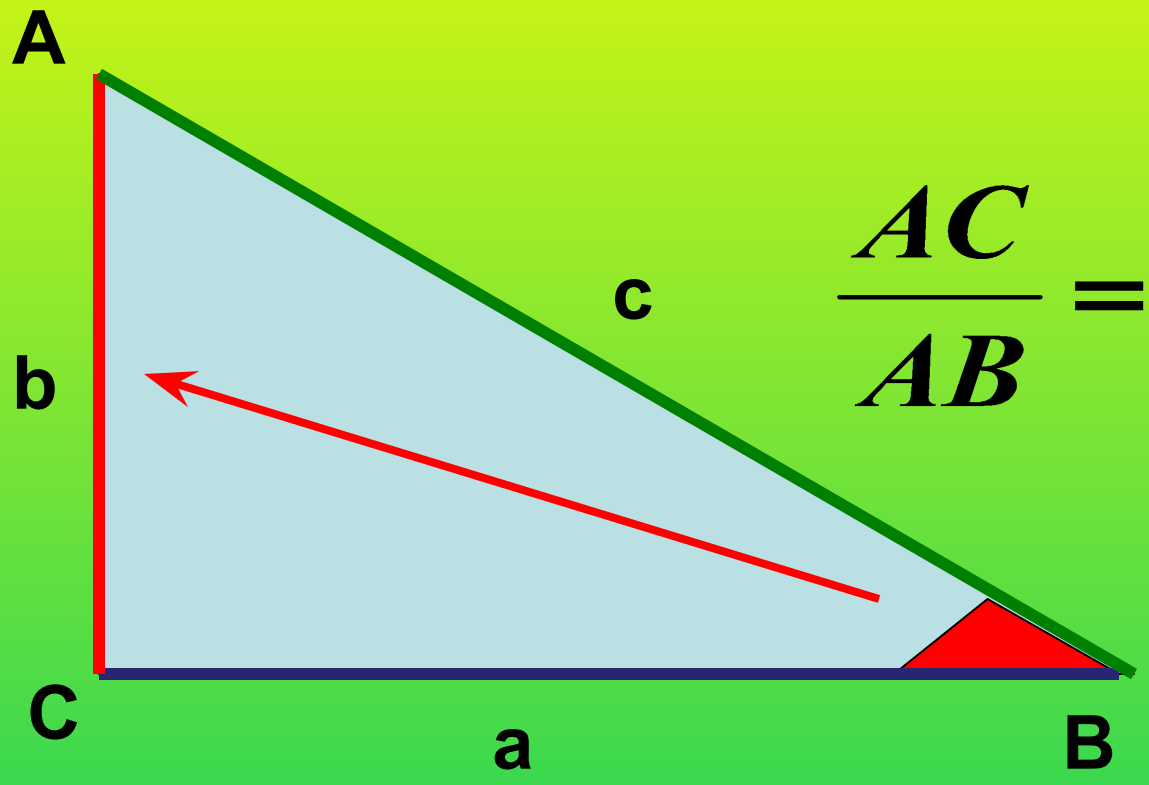


$$\frac{AC}{AB} = \frac{b}{c} = \sin B$$

$$\frac{BC}{AB} = \frac{a}{c} = \cos B$$

# Отношение сторон

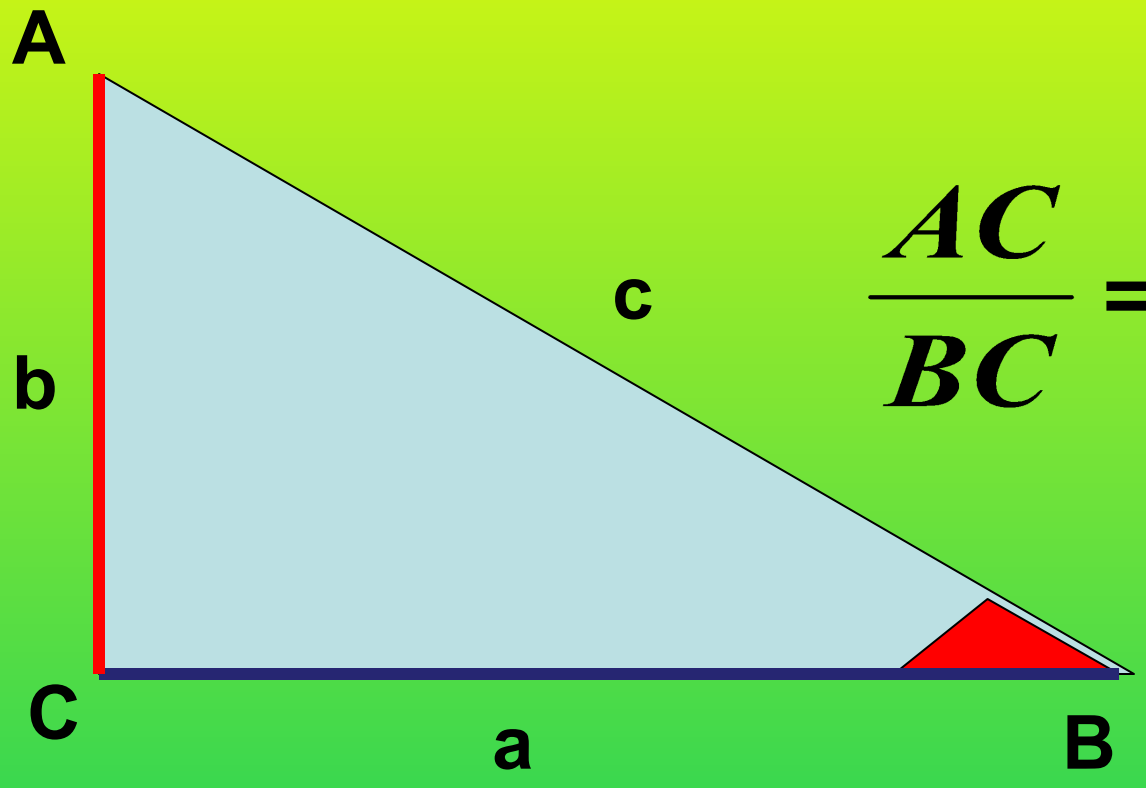


$$\frac{AC}{BC} = \frac{b}{a} = tgB$$

- Тангенсом острого угла в прямоугольном треугольнике называется отношение противолежащего катета к прилежащему катету

# Проверь себя

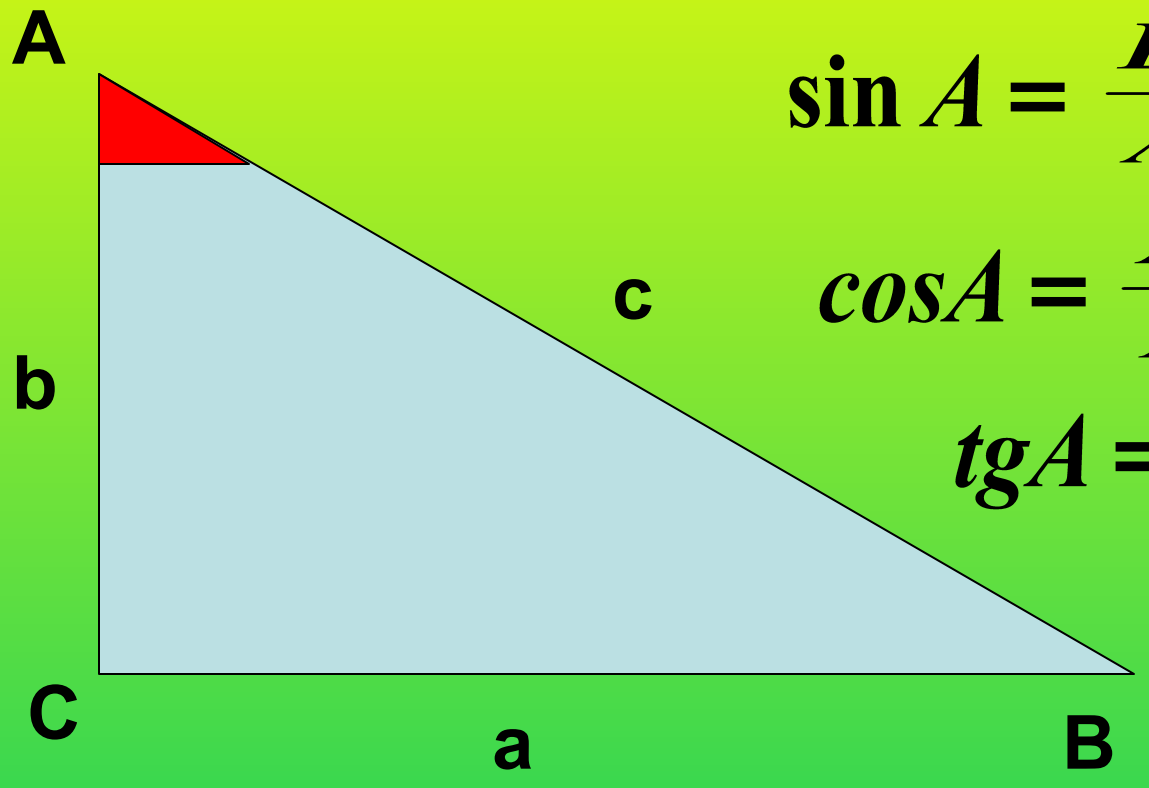


$$\sin A = \frac{BC}{AB} = \frac{a}{c}$$

$$\cos A = \frac{AC}{AB} = \frac{b}{c}$$

$$tg A = \frac{BC}{AC} = \frac{a}{b}$$

# Найди синус, косинус, тангенс острых углов

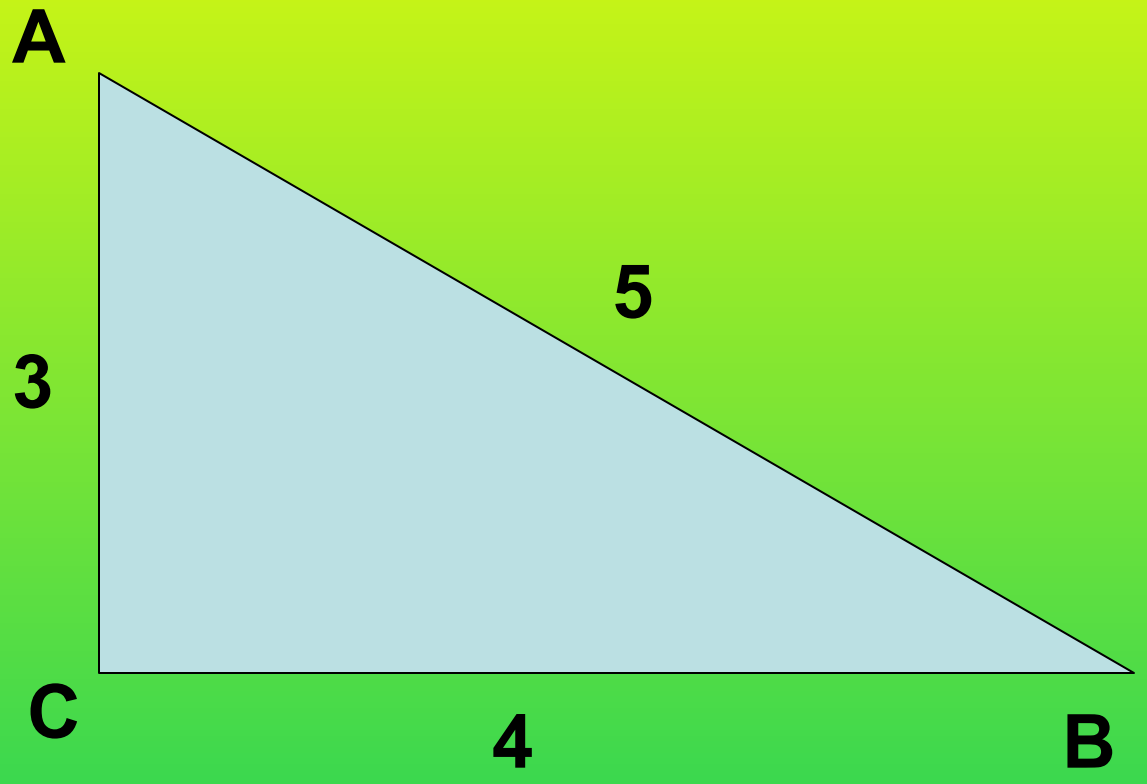

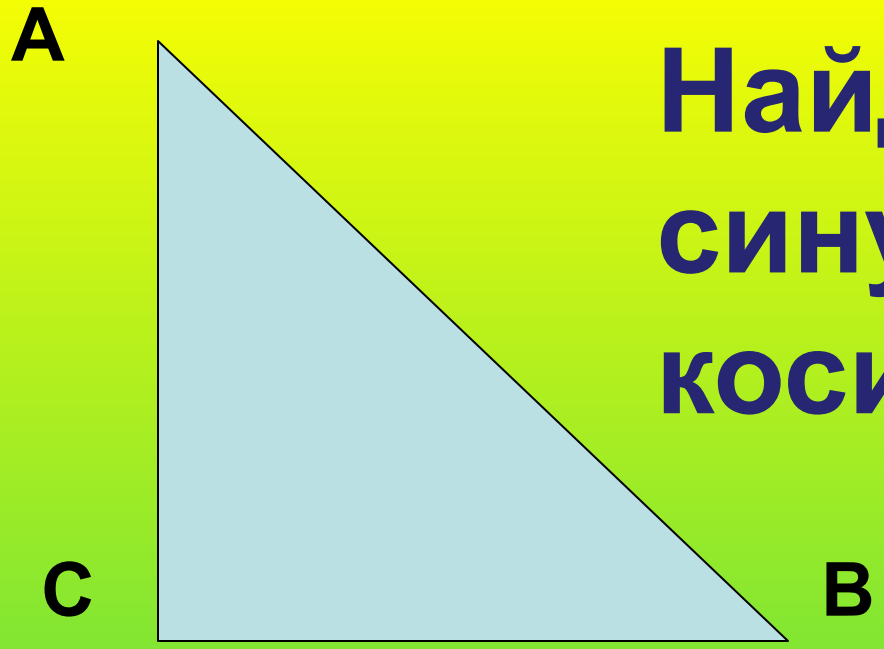


# Найдем отношение синуса угла А к его косинусу

$$\frac{\sin A}{\cos A} = \frac{BC}{AB} \div \frac{AC}{AB} = \frac{BC \bullet AB}{AB \bullet AC} = \frac{BC}{AC} = tgA$$

$$\frac{\sin A}{\cos A} = tgA$$

Тангенс угла равен отношению синуса к косинусу этого угла

$$tgA = \frac{\sin A}{\cos A}$$

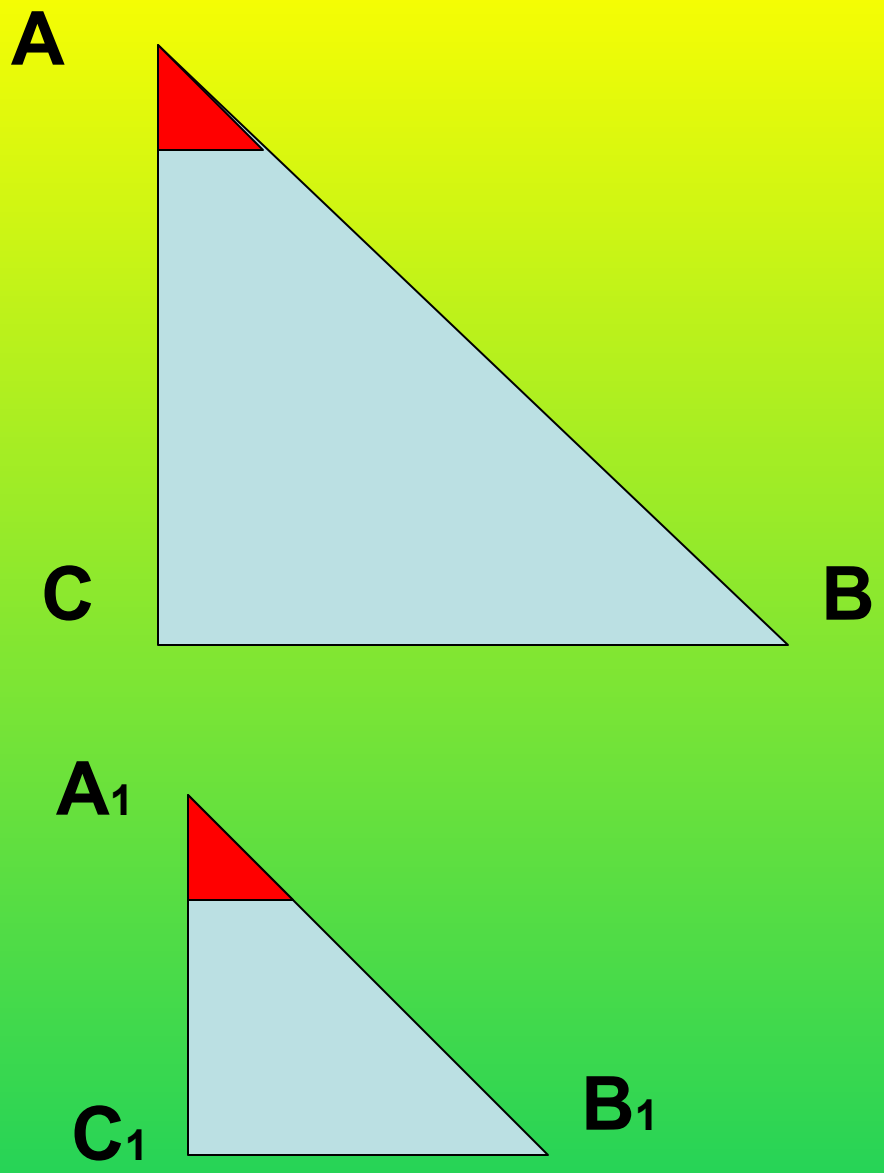


Если острый угол одного треугольника равен острому углу другого треугольника, то

- синусы этих углов равны
- косинусы этих углов равны
- тангенсы этих углов равны

# Докажем равенство

$$\sin^2 A + \cos^2 A = 1$$

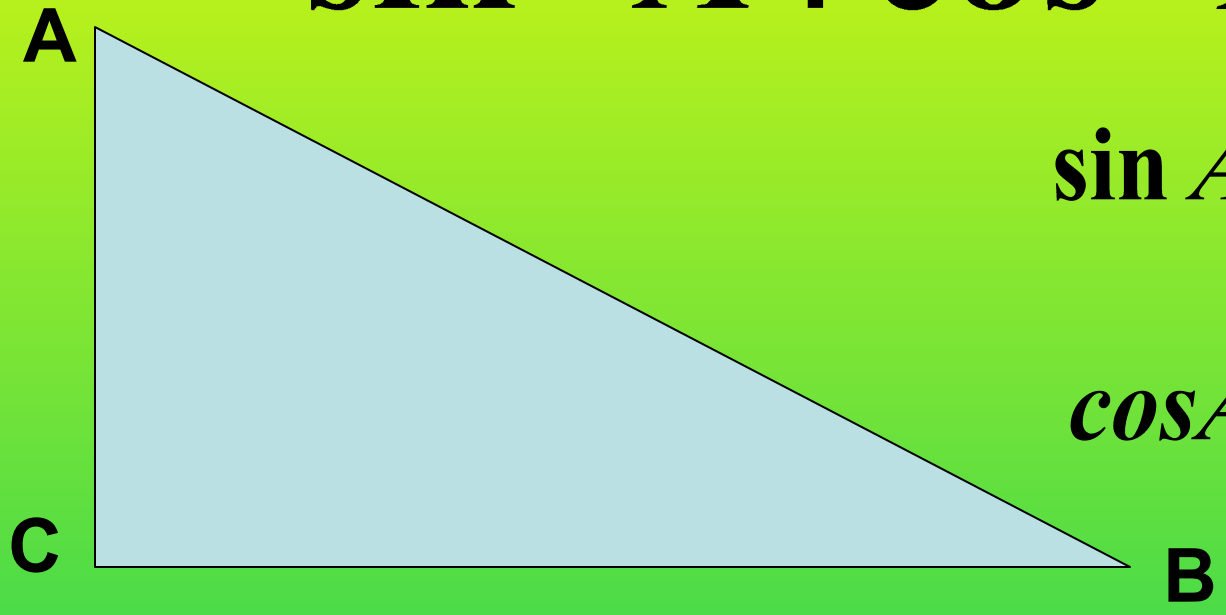


$$\sin A = \frac{BC}{AB}$$

$$\cos A = \frac{AC}{AB}$$

$$\frac{BC^2}{AB^2} + \frac{AC^2}{AB^2} = \frac{BC^2 + AC^2}{AB^2} = \frac{AB^2}{AB^2} = 1$$

# Основное тригонометрическое тождество

$$\sin^2 A + \cos^2 A = 1$$

**Тригонометрия - измерение треугольников**