Слагаемые.
Сумма.

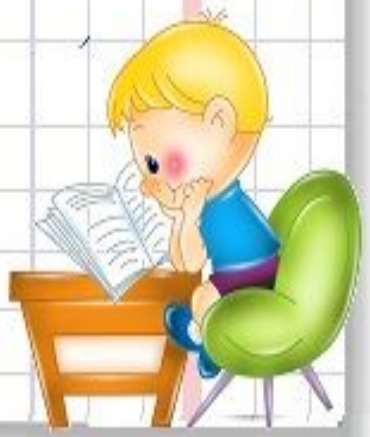

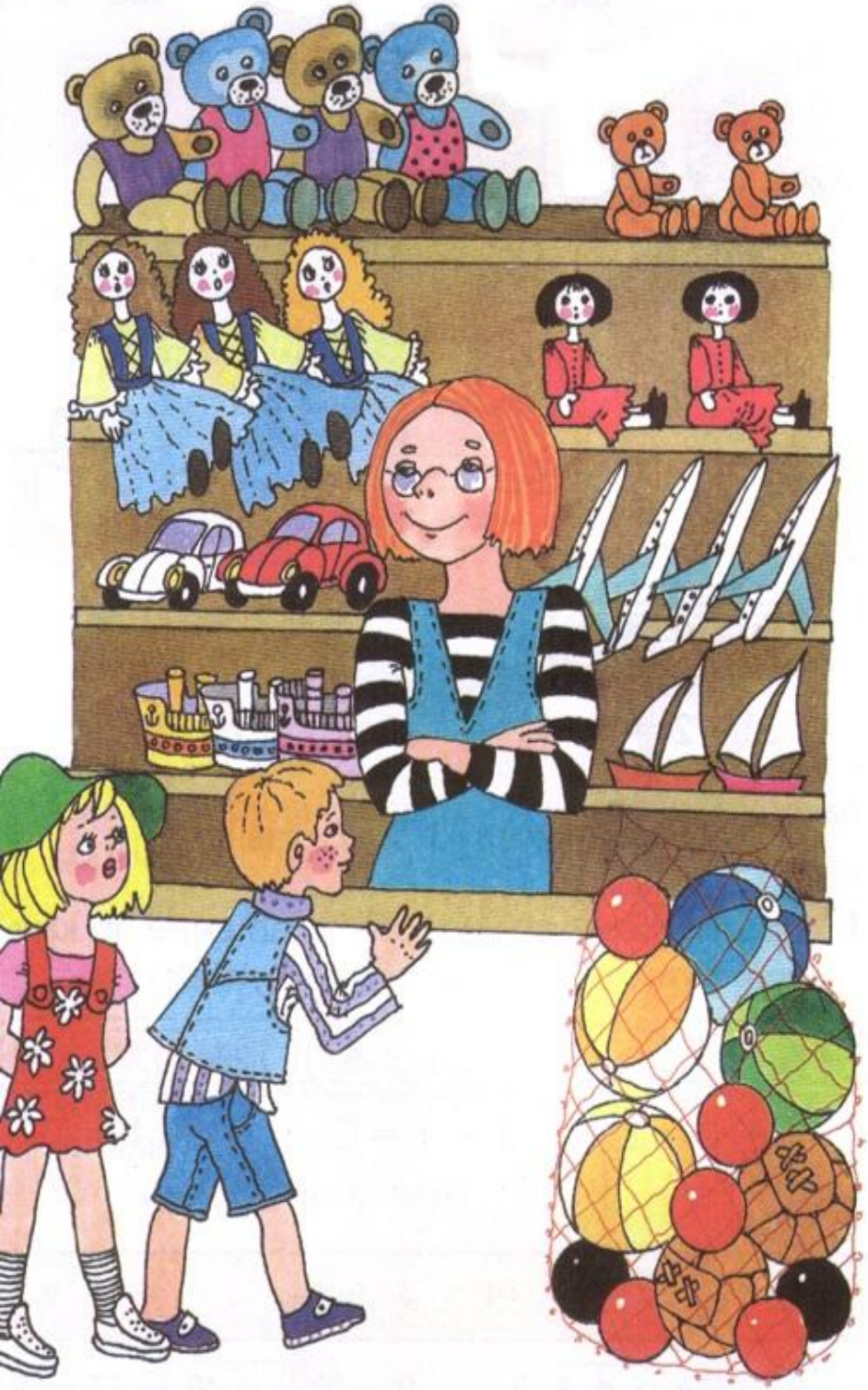

Сколько мишек всего?

4 + 2 = 6

Каких мишек больше и на сколько?

4 – 2 = 2

Посчитаем?

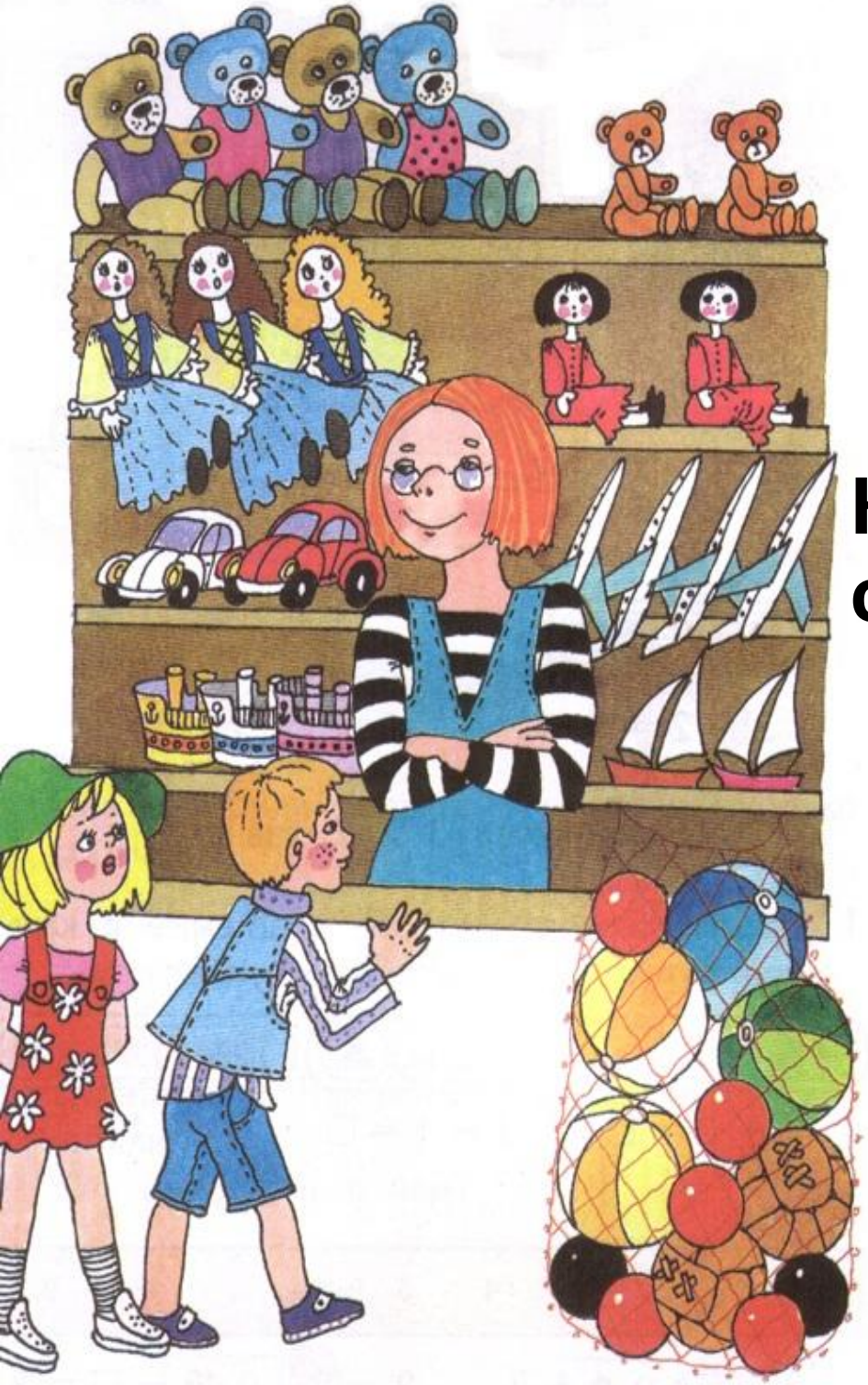

Сколько кукол всего?

$3 + 2 = 5$

Каких кукол больше и на сколько?

$3 - 2 = 1$

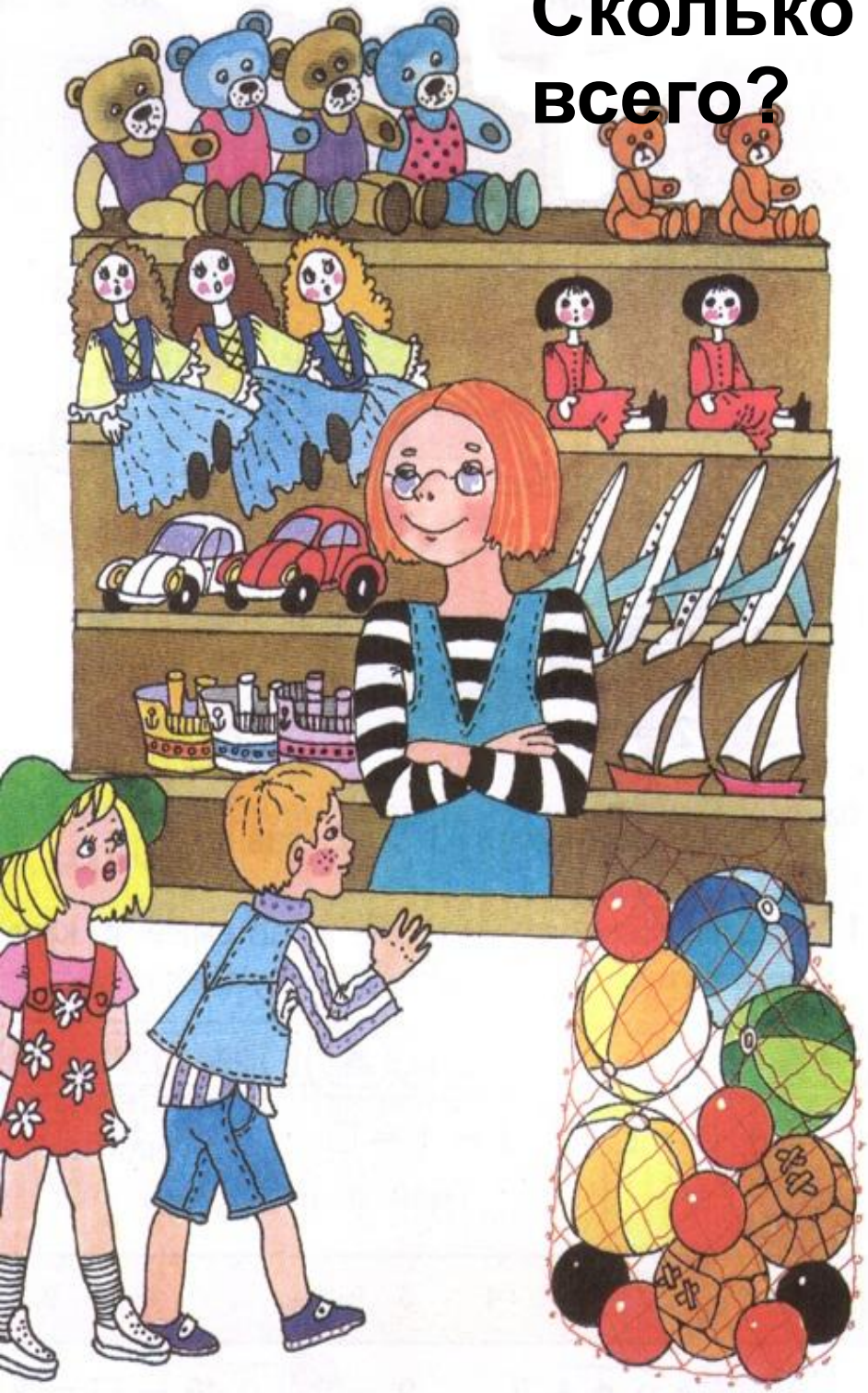

Сколько машин и самолетов всего?

$$2 + 4 = 6$$

На сколько самолетов больше, чем машин?

$$4 - 2 = 2$$

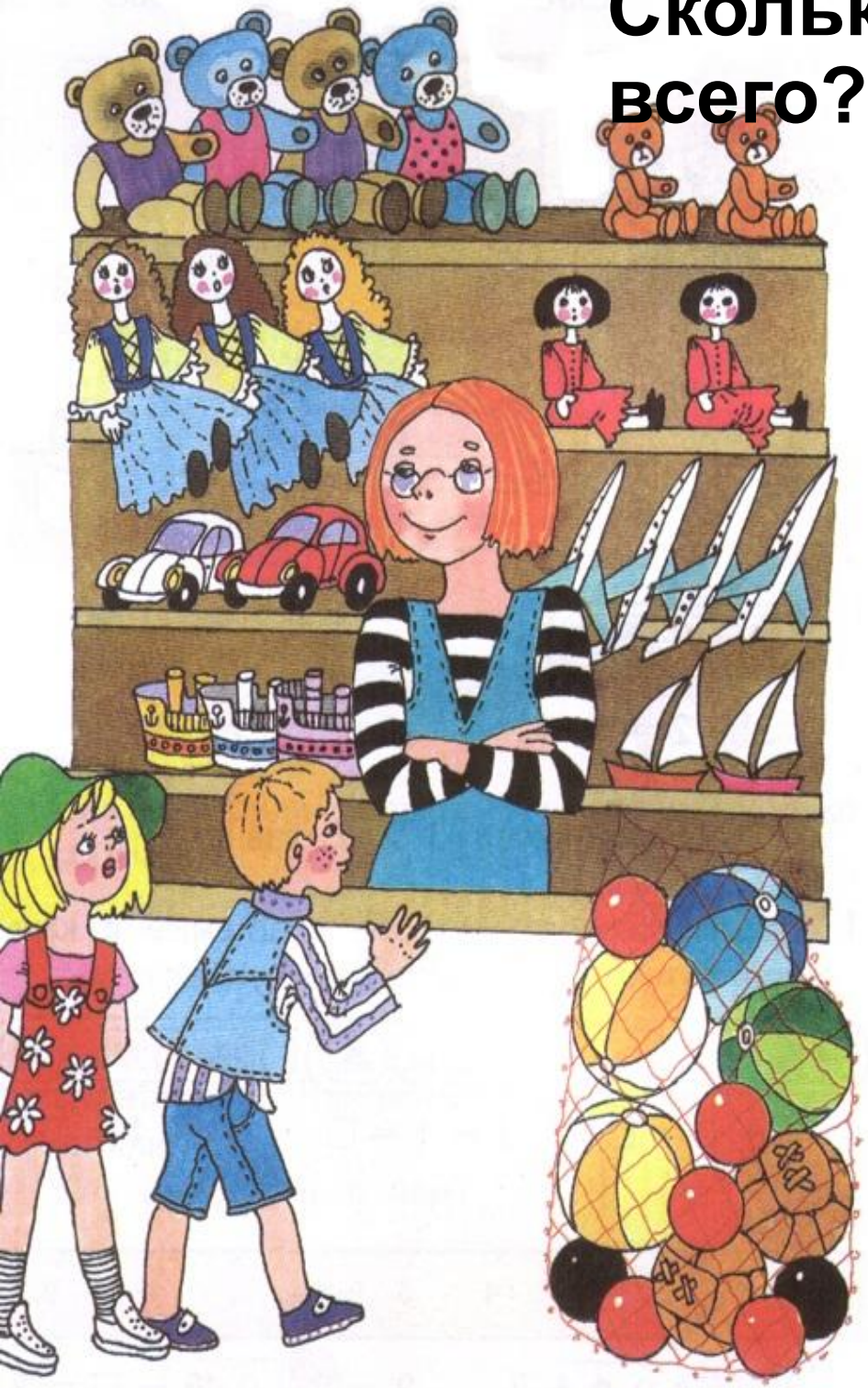

Сколько корабликов и лодок всего?

$$3 + 2 = 5$$

На сколько корабликов больше лодок?

$$3 - 2 = 1$$

ЗАДАНИЕ НА СМЕКАЛКУ

1 2 3 4 5 6 7

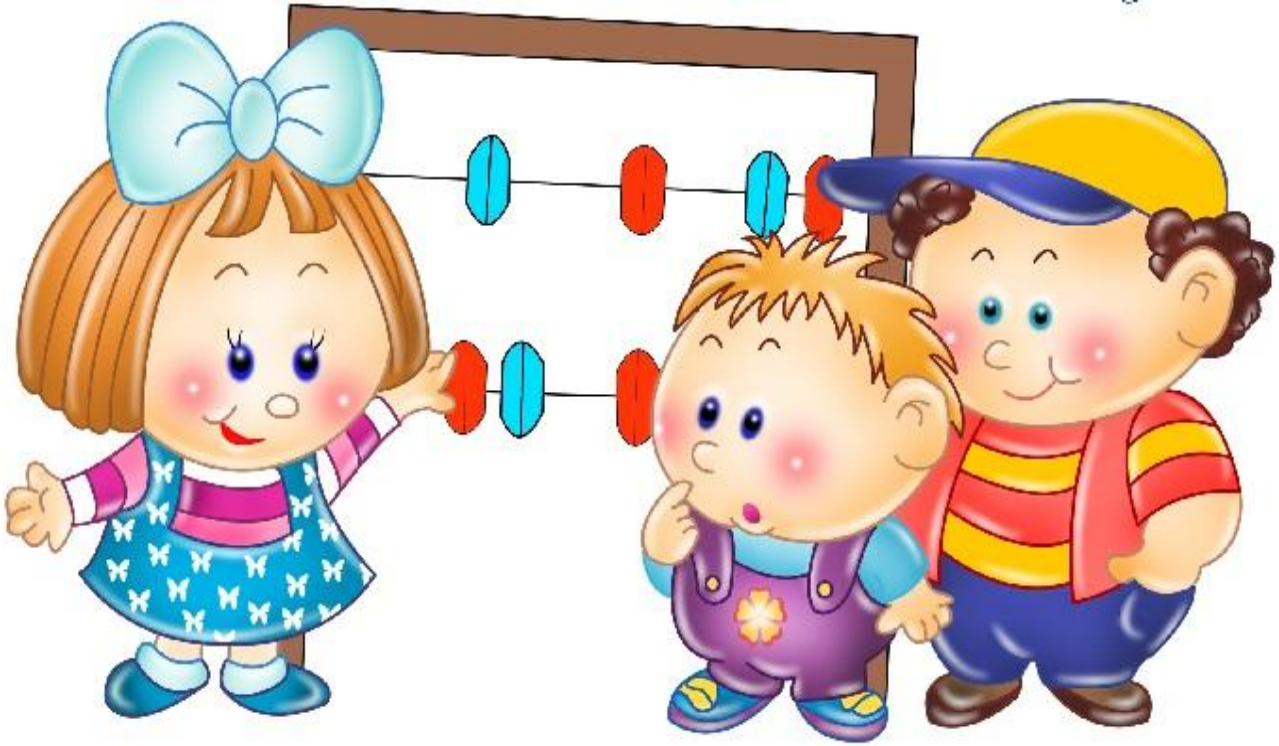

Бабушка испекла такие печенья, как на картинках. Есть ли среди них 2 одинаковых? Назовите их номера.

2 5

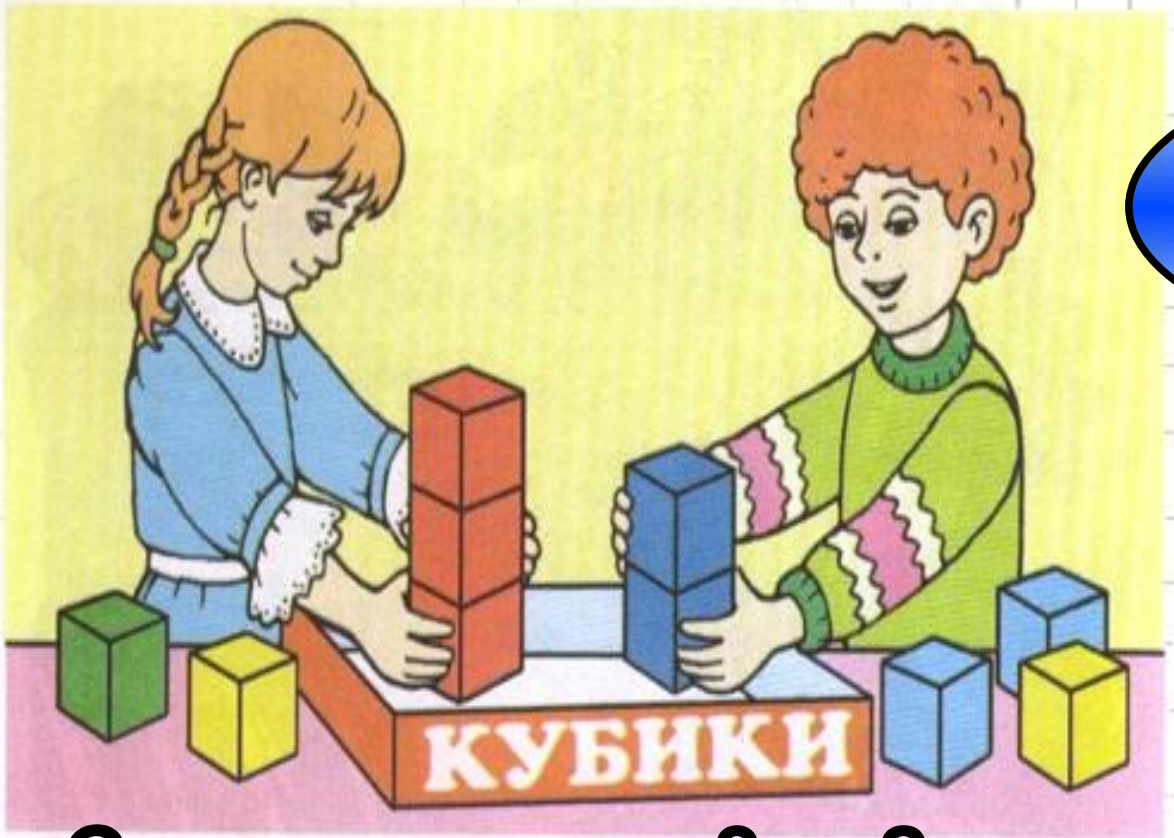

ЗАДАНИЕ НА СМЕКАЛКУ

1 2 3 4 5 6 7

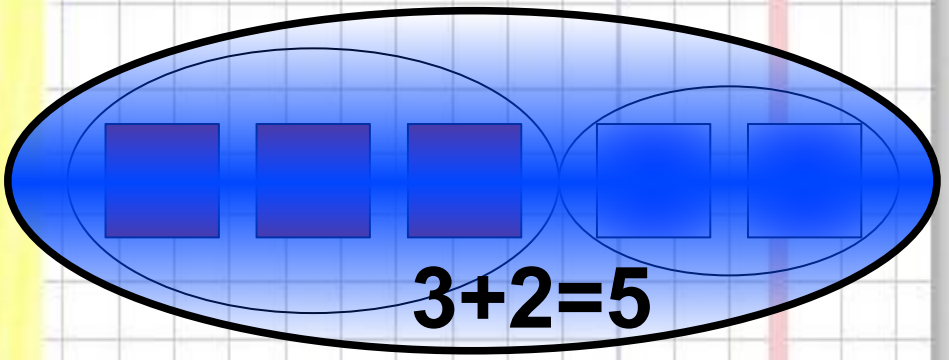

3-слагаемое
2-слагаемое
5-сумма

Сумма чисел 3 и 2 равна 5 3+2-сумма

Назовите первое и второе слагаемые в каждой сумме и вычислите эти суммы

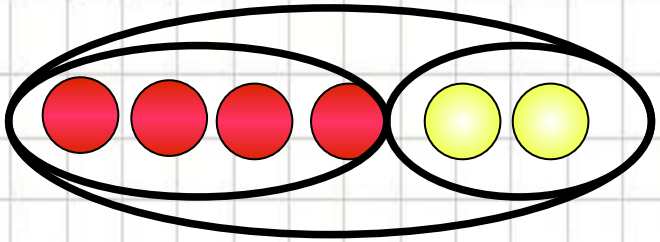

4+2=□

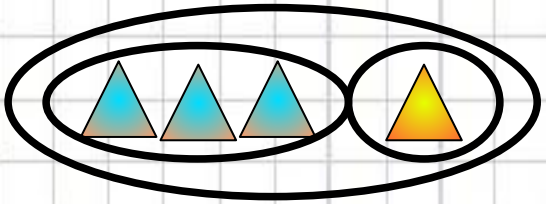

3+1=□

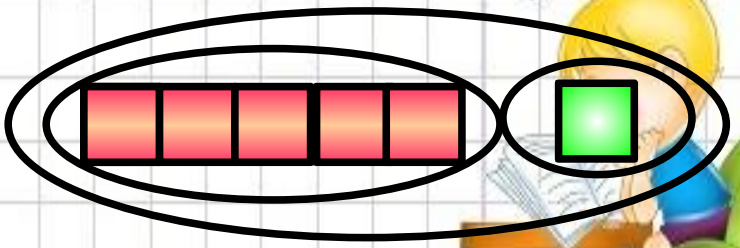

5+1=□

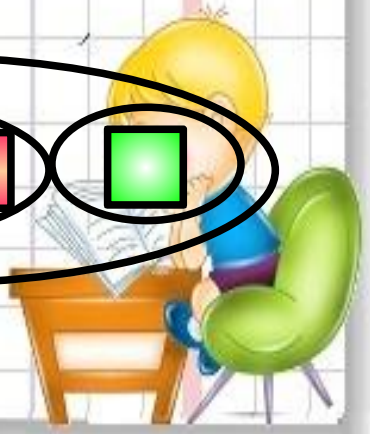

Самостоятельная работа

2+2= 4

0+2= 2

4+2= 6

6-2= 4

9-2= 7

7-2= 5

10-2=8

8-2=6

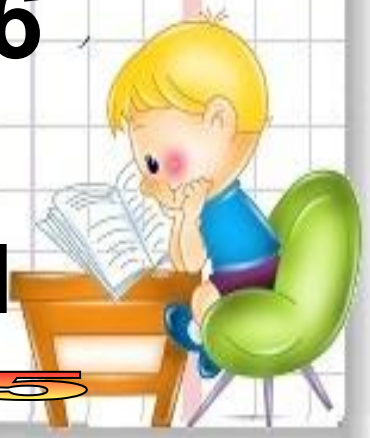

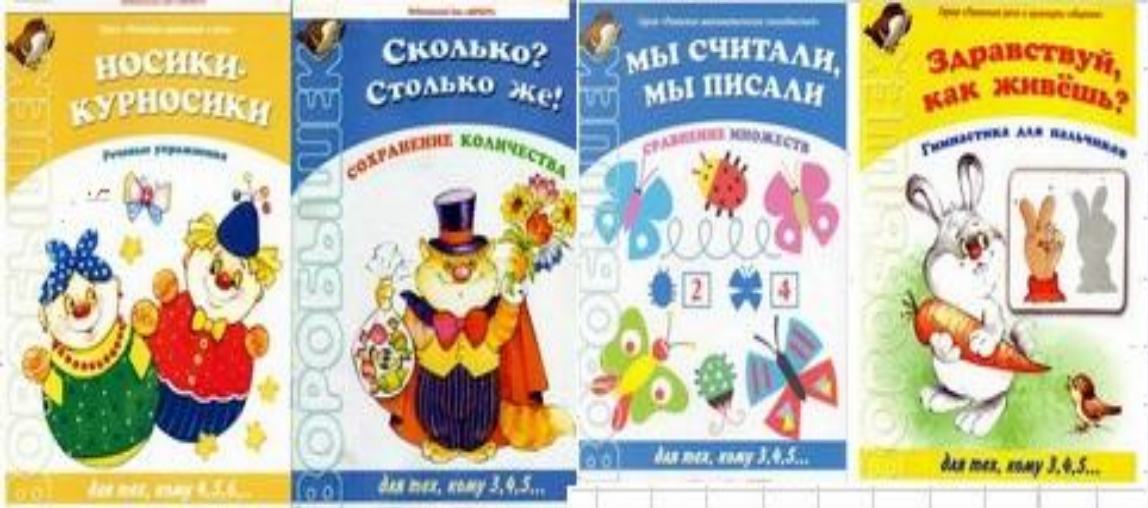

1+1 2+1 2+2 3+1 3+2 4+1

2 3 4 4 5 5

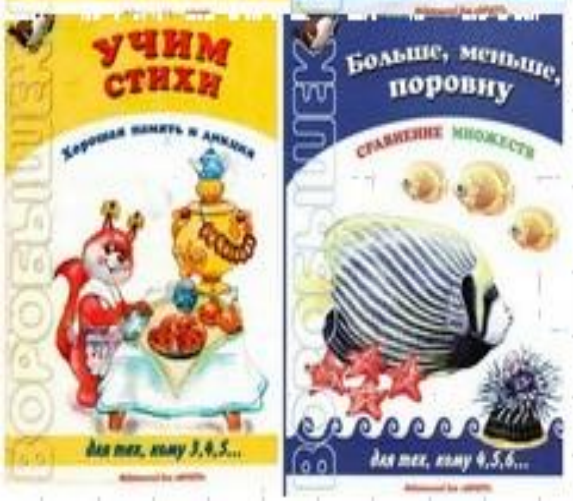

У Васи было
6 книг

Ему подарили
ещё
2 книги

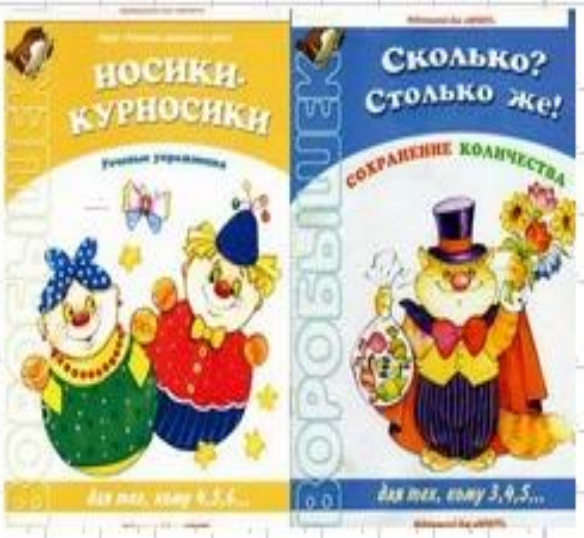

Сколько книг стало у Васи?

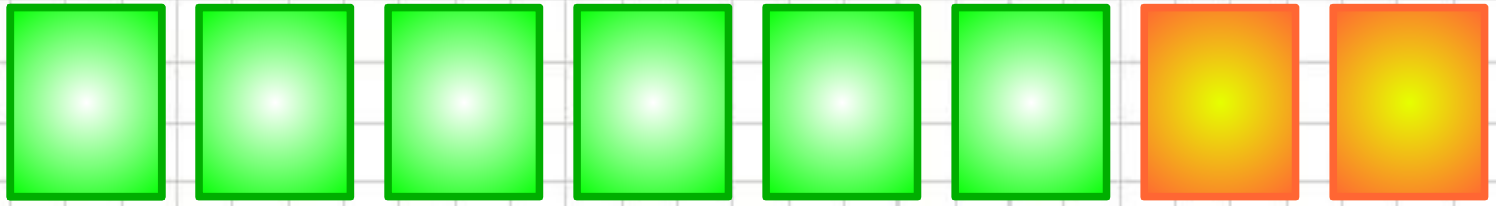

8

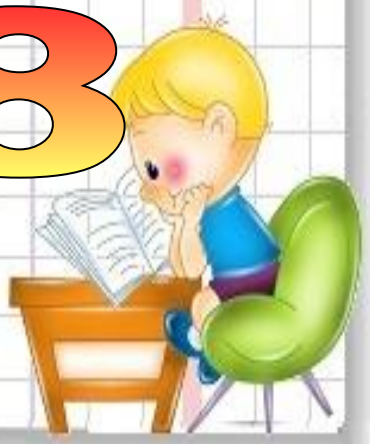

У Лены было

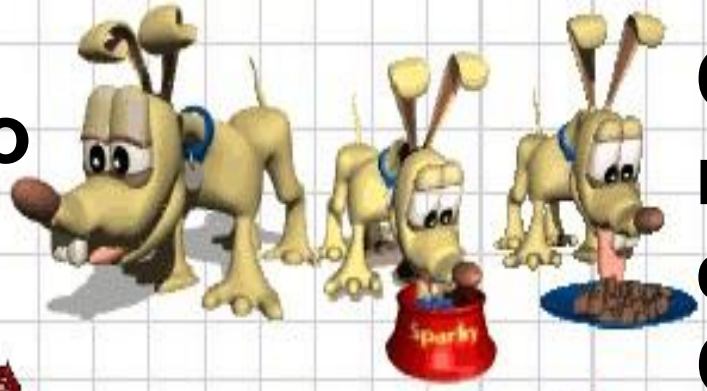

Она подарила подруге 1 собачку. Сколько собачек осталось у Лены?

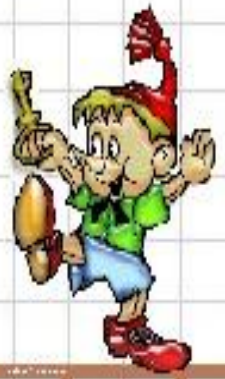

4+2

8-2

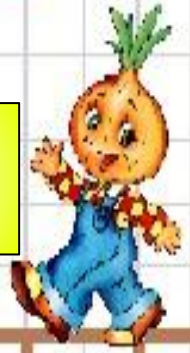

1	2	3	4	5	6	7	8	9	10

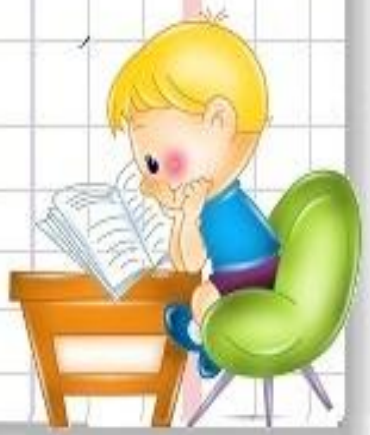

Буратино и Чиполлино прибавляли и вычитали 2. Кто ошибся и в чём?

Спасибо

за урок

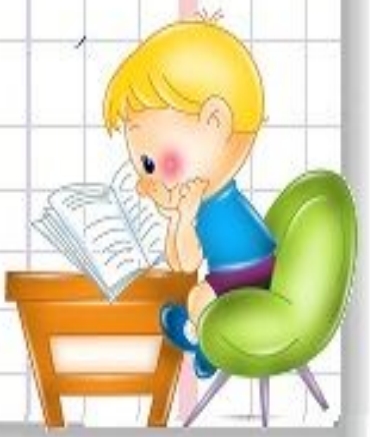