- Найди сумму чисел 22 и 8
- Назови следующее число за числом 4
- Назови предыдущее число за числом
- Какое число больше 7 на 5?
- Уменьши 18 на 7
- Назови число, в котором 1 десяток и 8 единиц
- Назови число, в котором 4 десятка и 9 единиц
- Найди разность чисел 76 и 6
- Найди сумму чисел 83 и 5

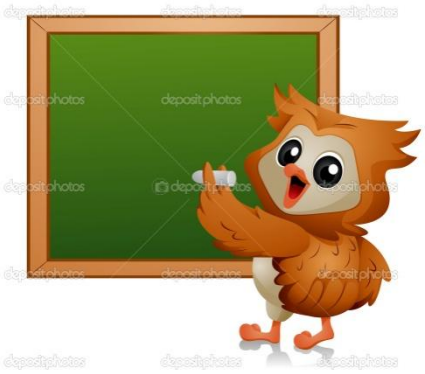

- Реши удобным способом 30+3+50+7

  2+60+8+20

Устный счет

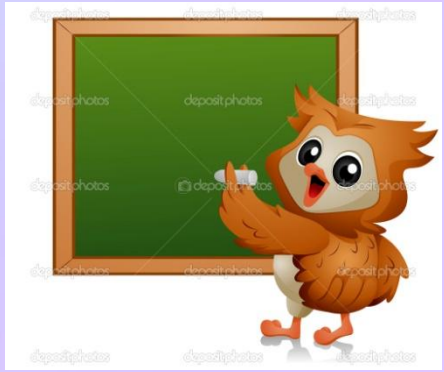

Заполни пропуски:

47-? =7 51+ ? =71

4? 30=34 48 ?13=35

61+?+6=70 99-5-?=90

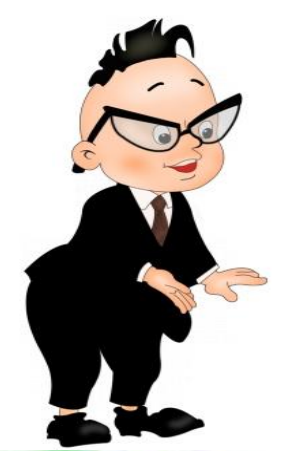

Расположи в порядке возрастания.

8, 16, 20, 5, 70, 31, 45.

Найди лишнюю фигуру

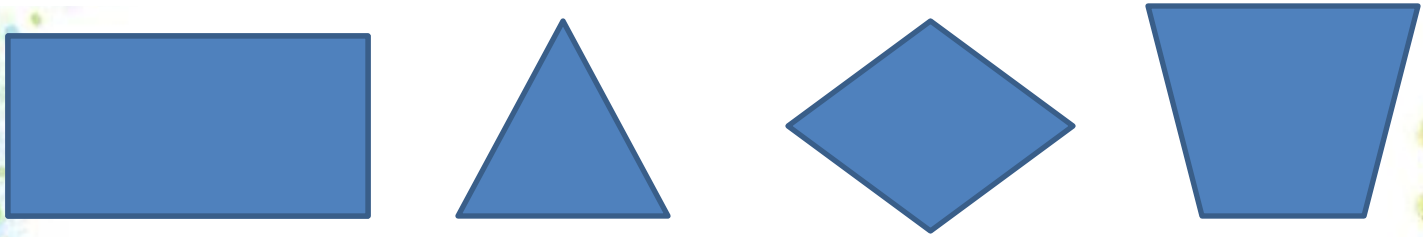

Найдите периметры данных геометрических фигур.

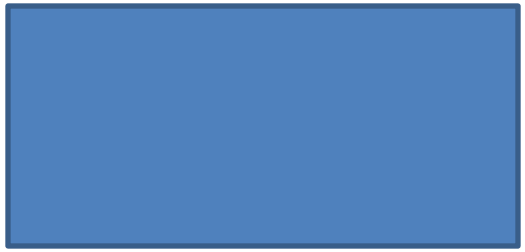

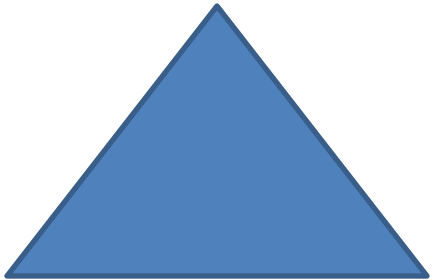

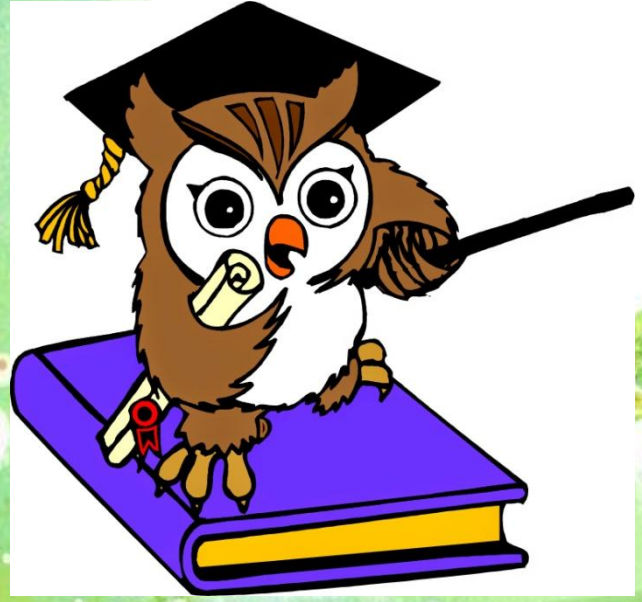

5 см

3 см

2 см

4 см

24+5 46+40 27+3 26+7

«Прием вычисления вида 26+7»

2 класс

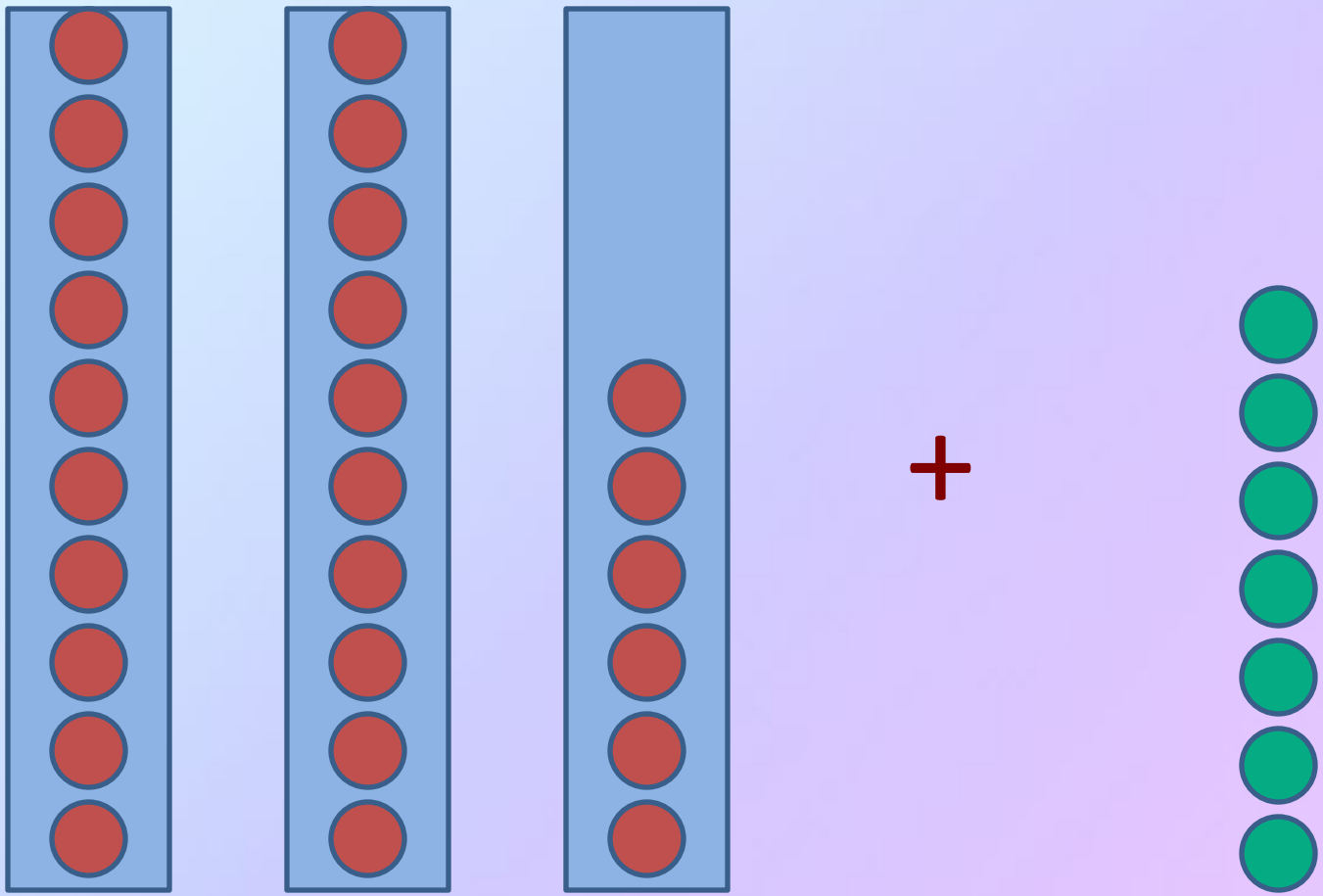

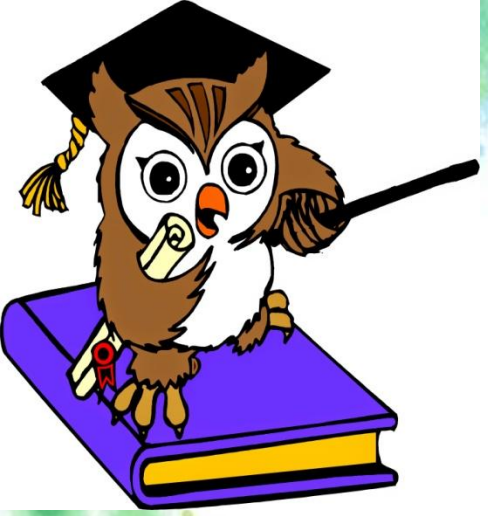

26+7=26+4+3=30+3

4+3

Второе слагаемое представим суммой удобных слагаемых

- 54+8=62 6+75=81

  62+9=71 8+46=54

Вычисли

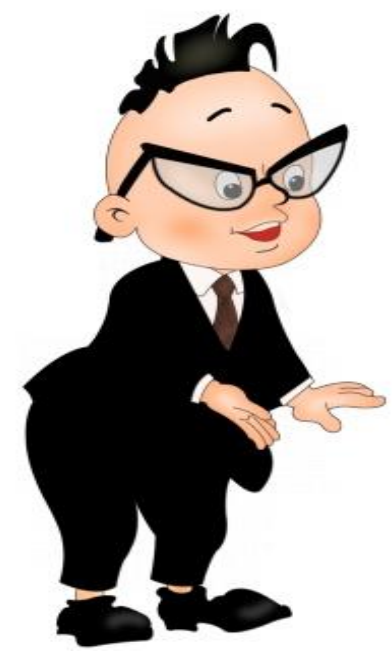

56+(27-7)=

(33-30) +14=

1м-3дм= дм

6см-20мм=

70мин-10мин= ч

1сут-12ч= ч

Помогите сравнить

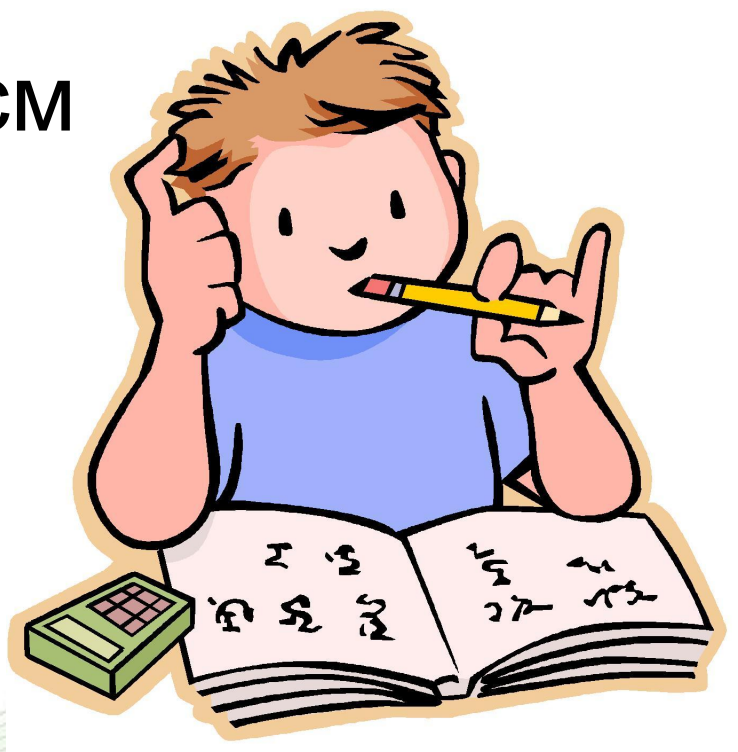

50см 5дм 7см

29см 4дм 9см

1ч 60мин

13дм 31см

Кто решил правильно?

В автобусе ехало 5 человек. На первой остановке зашли 3 женщины, а на другой 4 мужчины. Сколько всего человек стало в автобусе?

5+(3+4) 5+3-4 (5+3)+4

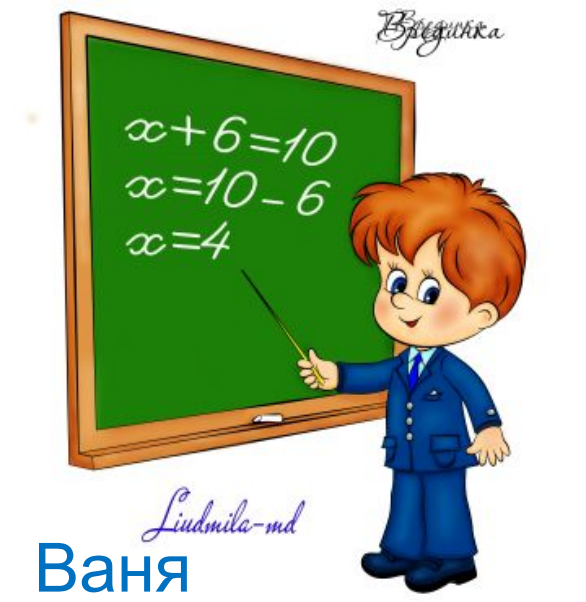

Ваня

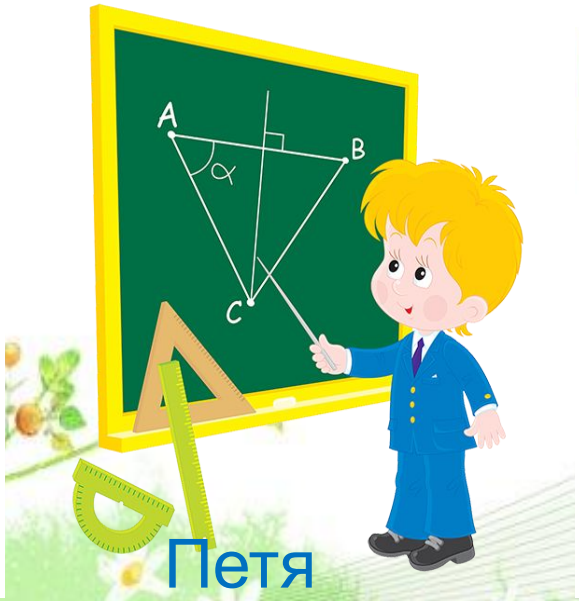

Петя

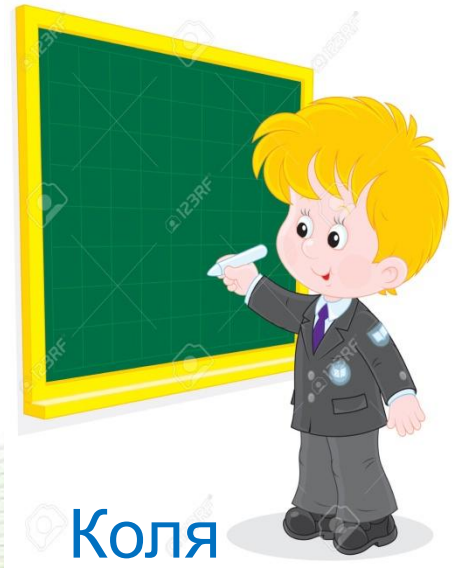

Коля

Рефлексия

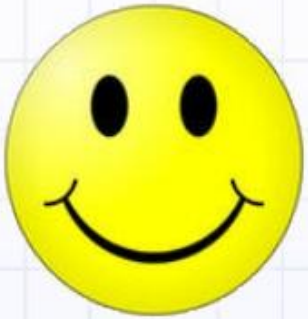

Я доволен своей работой на уроке.

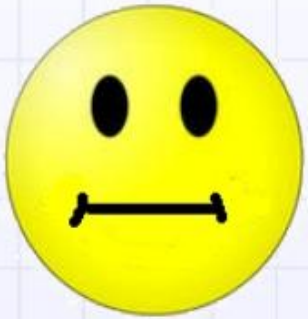

На уроке я работал неплохо.

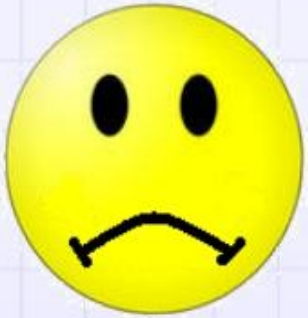

На уроке мне было трудно.

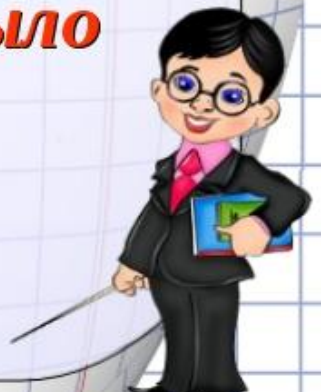

.

Итоги урока

Дом. Задание:стр 66,№4,8.