Сложение
и
вычитание
векторов

Перемещение из одной точки в другую может быть различным

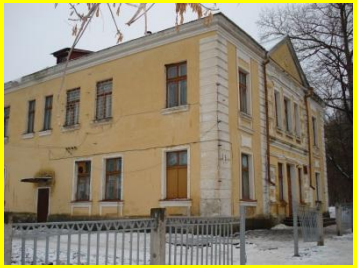

Школа

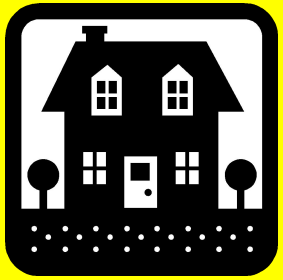

Дом

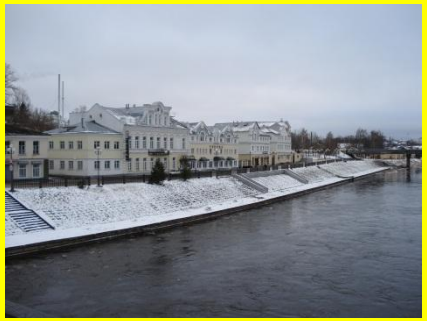

Левый берег
Тверцы

Правило Треугольника

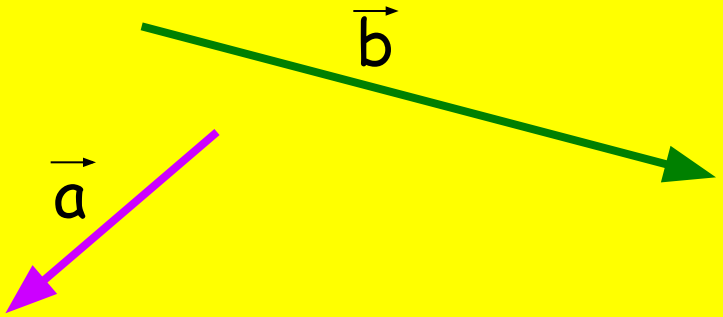

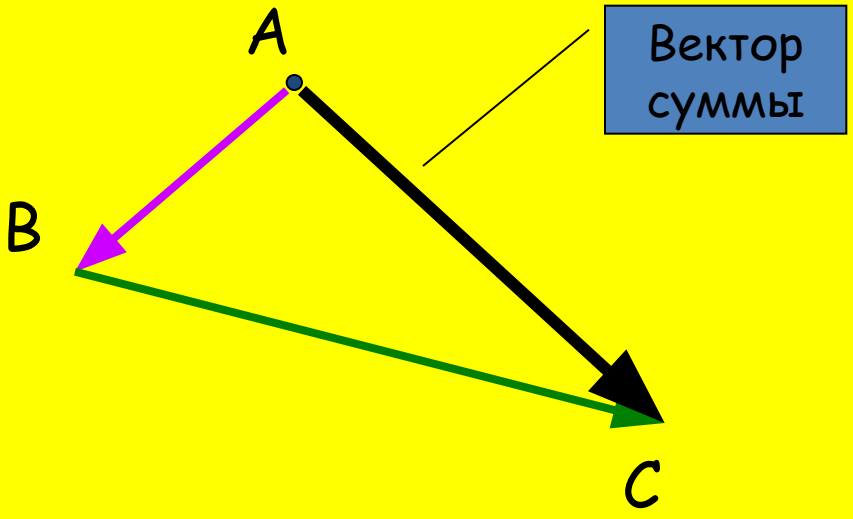

Пусть $\vec{a}$ и $\vec{b}$ – два вектора.

Отметим произвольную точку A

Отложим от этой точки вектор $\overrightarrow{AB}$, равный $\vec{a}$

Отложим от точки B вектор $\overrightarrow{BC}$, равный $\vec{b}$

Вектор $\overrightarrow{AC}$ называется суммой векторов $\vec{a}$ и $\vec{b}$

Правило Параллелограмма

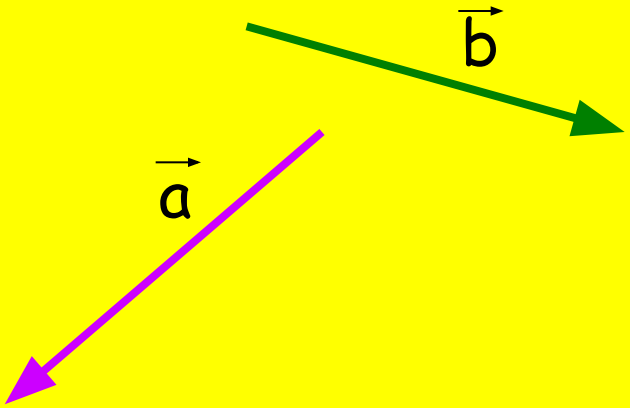

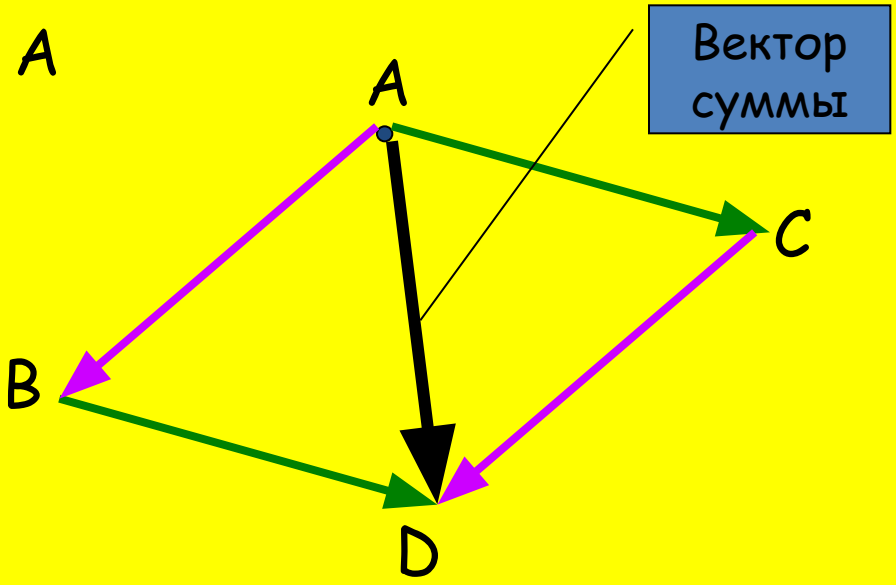

Пусть $\vec{a}$ и $\vec{b}$ – два вектора.

Отметим произвольную точку A

Отложим от этой точки вектор $\overrightarrow{AB}$, равный $\vec{a}$

Отложим от точки A вектор $\overrightarrow{AC}$, равный $\vec{b}$

Достроим до параллелограмма ABCD

Вектор $\overrightarrow{AD}$ называется суммой векторов $\vec{a}$ и $\vec{b}$

Законы сложения векторов

Теорема: Для любых векторов $\vec{a}$, $\vec{b}$ и $\vec{c}$ справедливы равенства

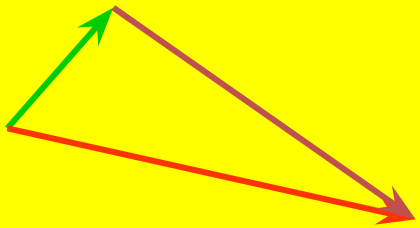

$\vec{a} + \vec{b} = \vec{b} + \vec{a}$ (переместительный закон)

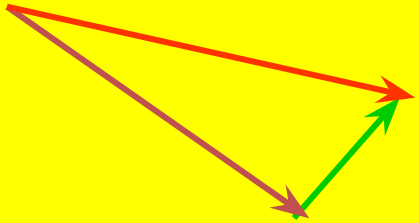

2.

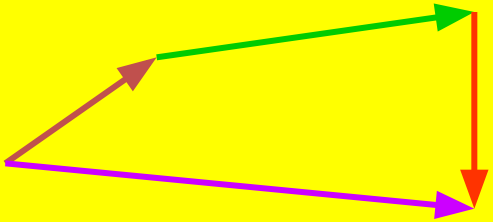

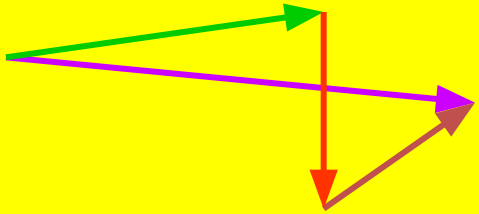

$(\vec{a} + \vec{b}) + \vec{c} = \vec{a} + (\vec{b} + \vec{c})$ (сочетательный закон)

Сложение нескольких векторов

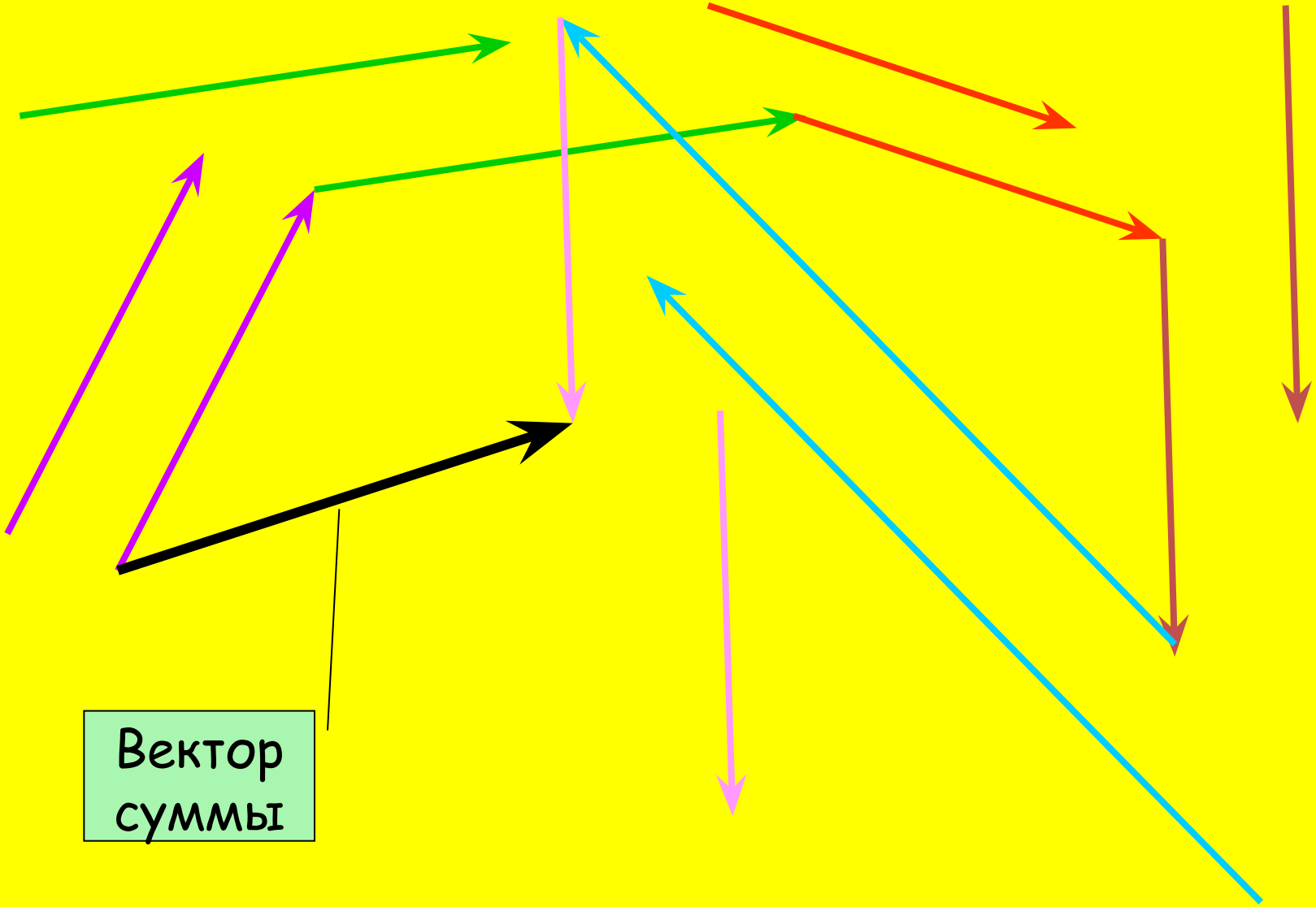

Вычитание векторов

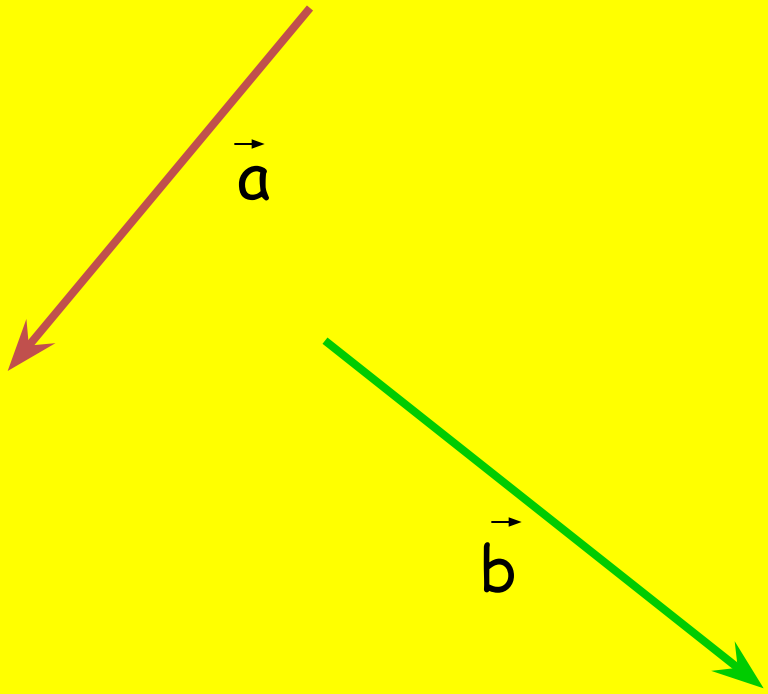

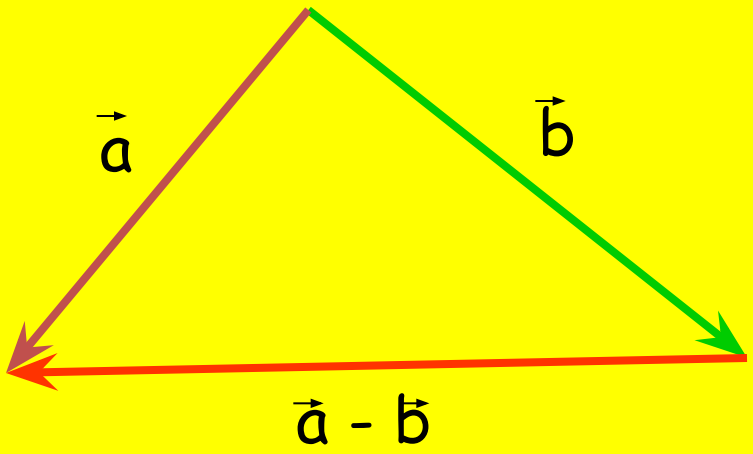

Разностью векторов $\vec{a}$ и $\vec{b}$ называется такой вектор, сумма которого с вектором $\vec{b}$ равна вектору $\vec{a}$

Тест

Вопрос №1

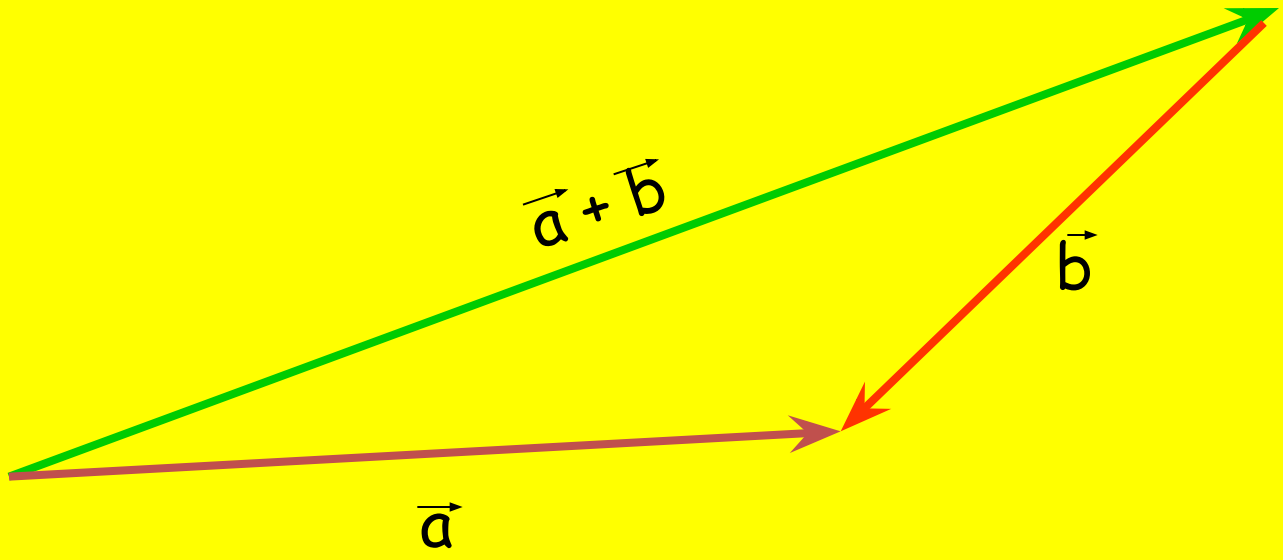

Верно ли, что сумма длин двух неколлинеарных векторов равна длине их суммы?

да

нет

Вектора $\vec{a}$, $\vec{b}$ и $\vec{a} + \vec{b}$ являются сторонами треугольника, а нам известно, что сторона треугольника меньше суммы двух других сторон

Вопрос №2

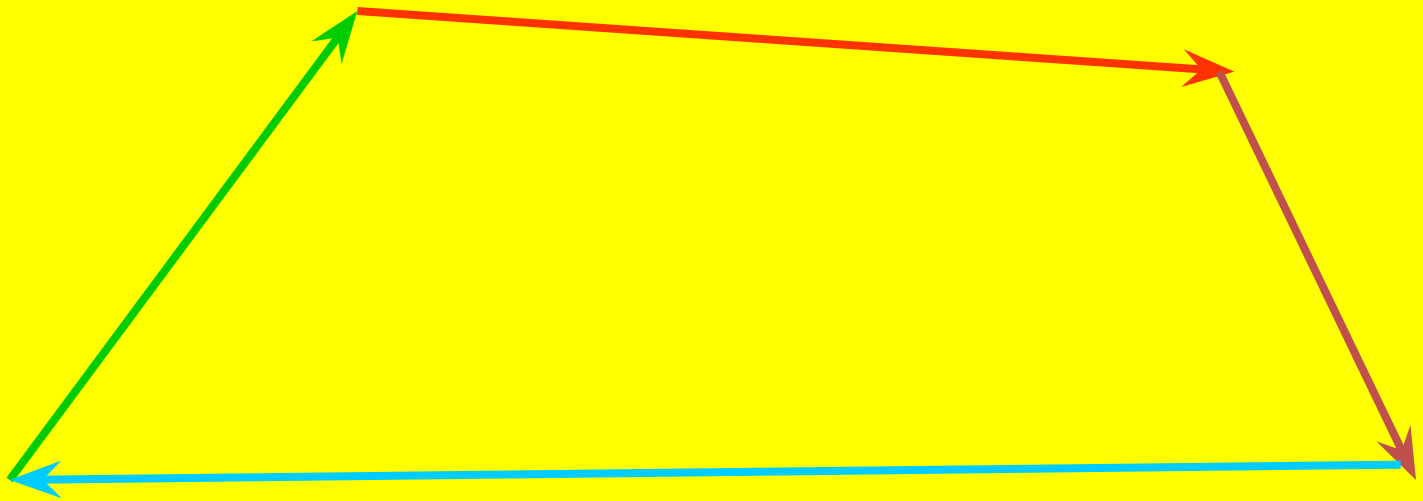

Может ли сумма нескольких векторов равняться нулевому вектору?

да

нет

Если начало первого вектора совпадает с концом последнего вектора, то сумма данных векторов равна нулевому вектору.

Вопрос №3

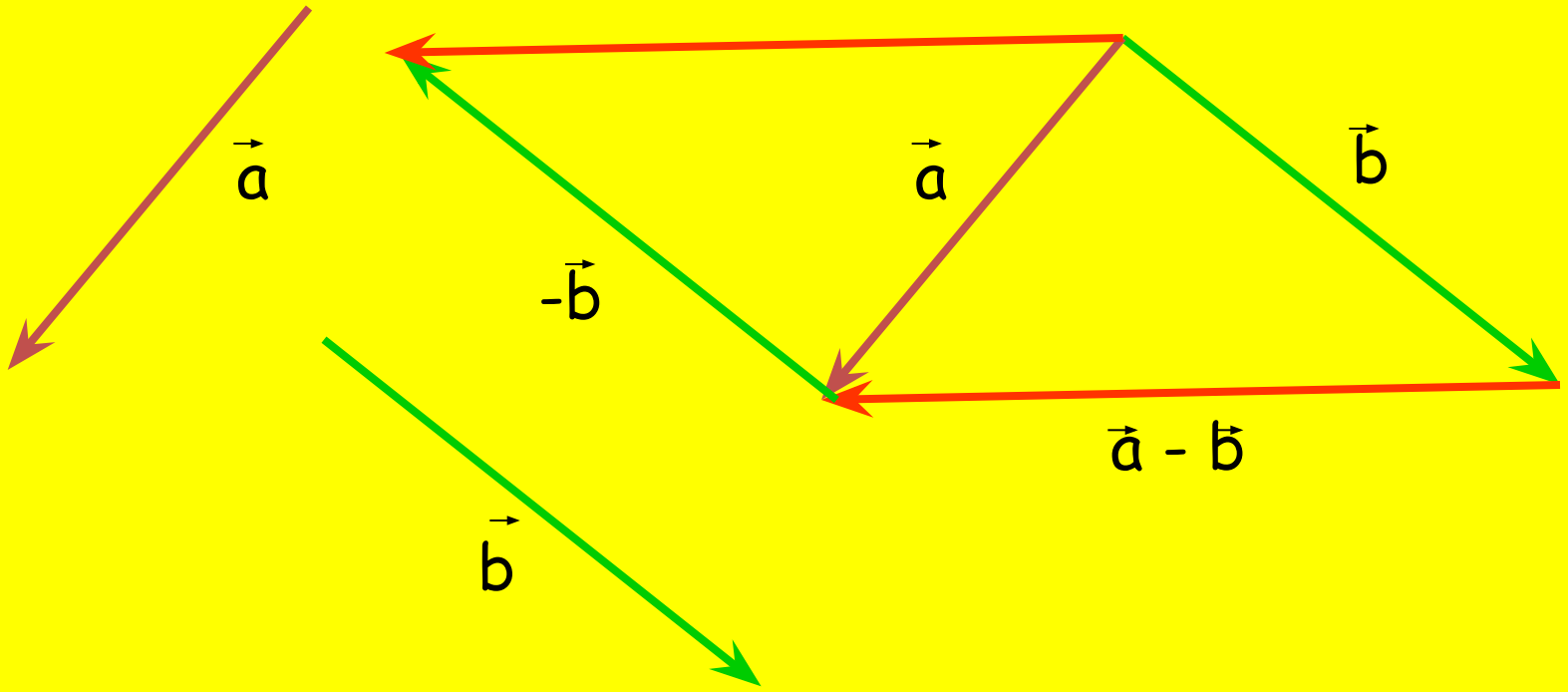

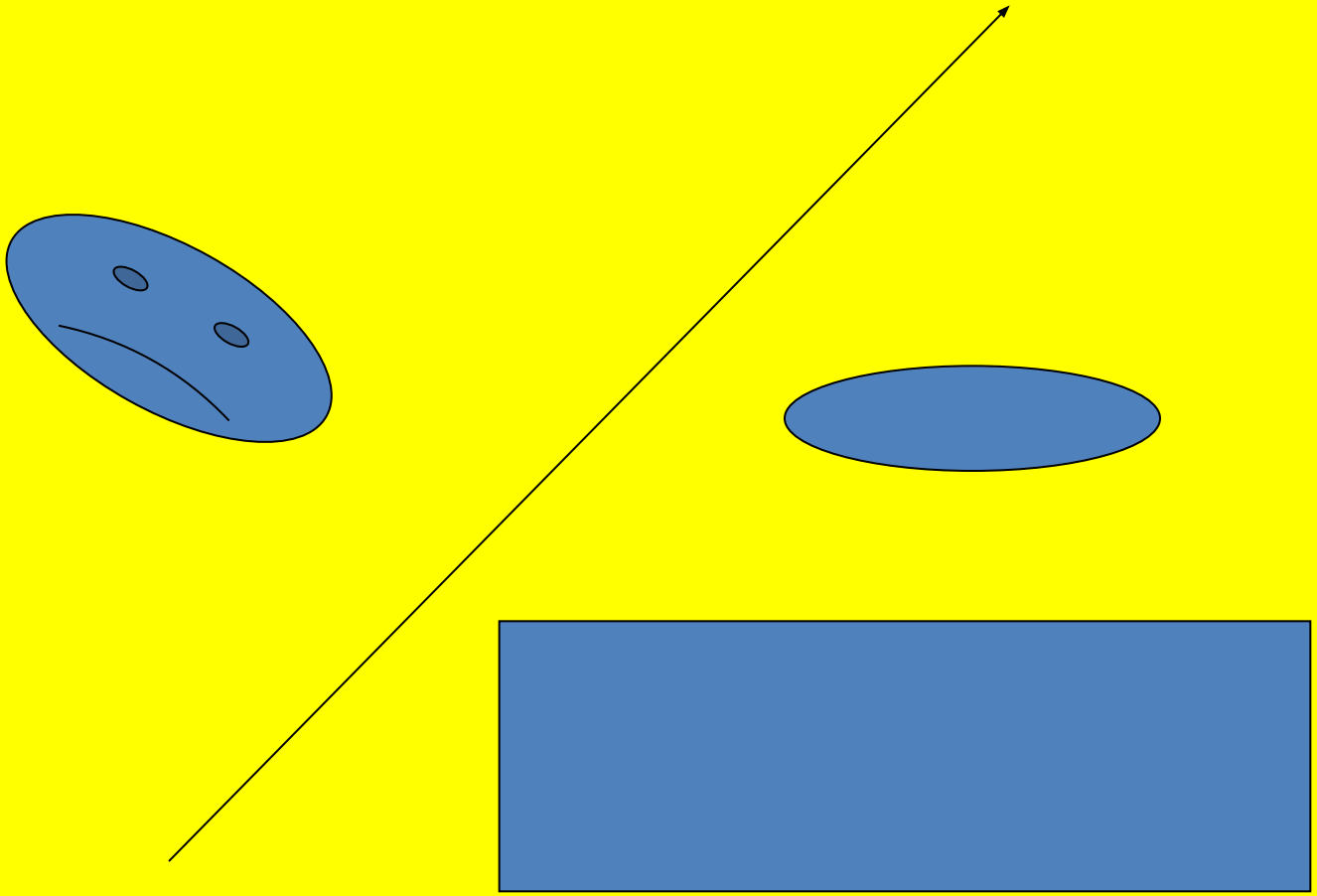

Верно ли, что $\vec{a} - \vec{b} = \vec{a} + (-\vec{b})$?

да

нет

$\vec{a}$
$\vec{b}$
$-\vec{b}$
$\vec{a}$
$\vec{a} - \vec{b}$