Сложение и вычитание положительных и отрицательных чисел.

МБОУ Туроверо-Россошанская СОШ
учитель математики Будкова О.В.

Рене Декарт (1596-1650)

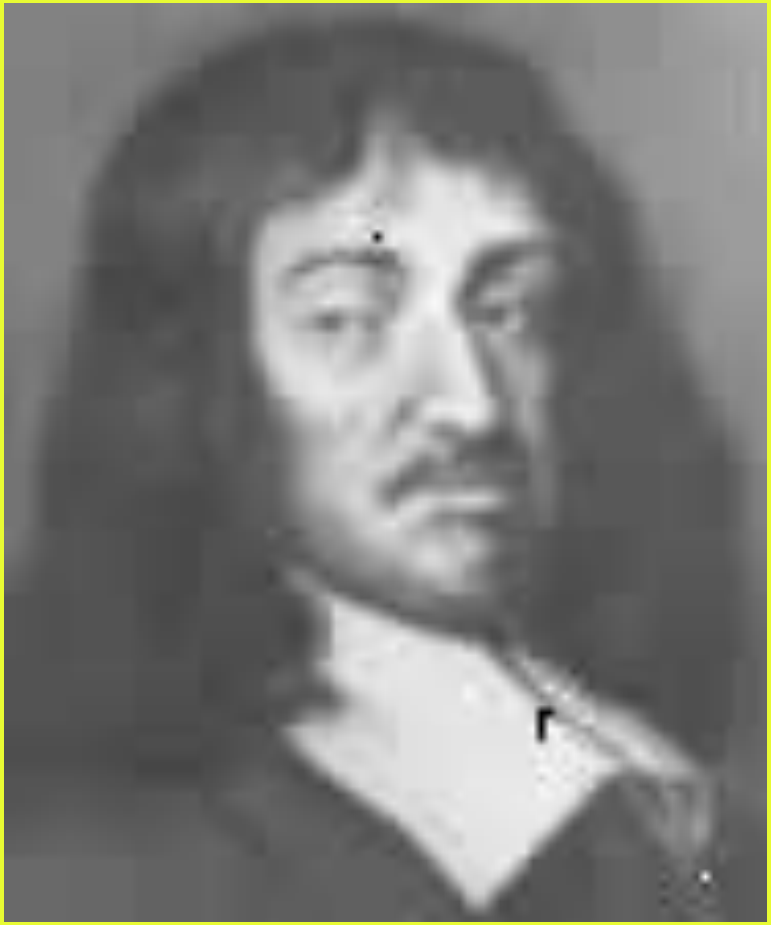

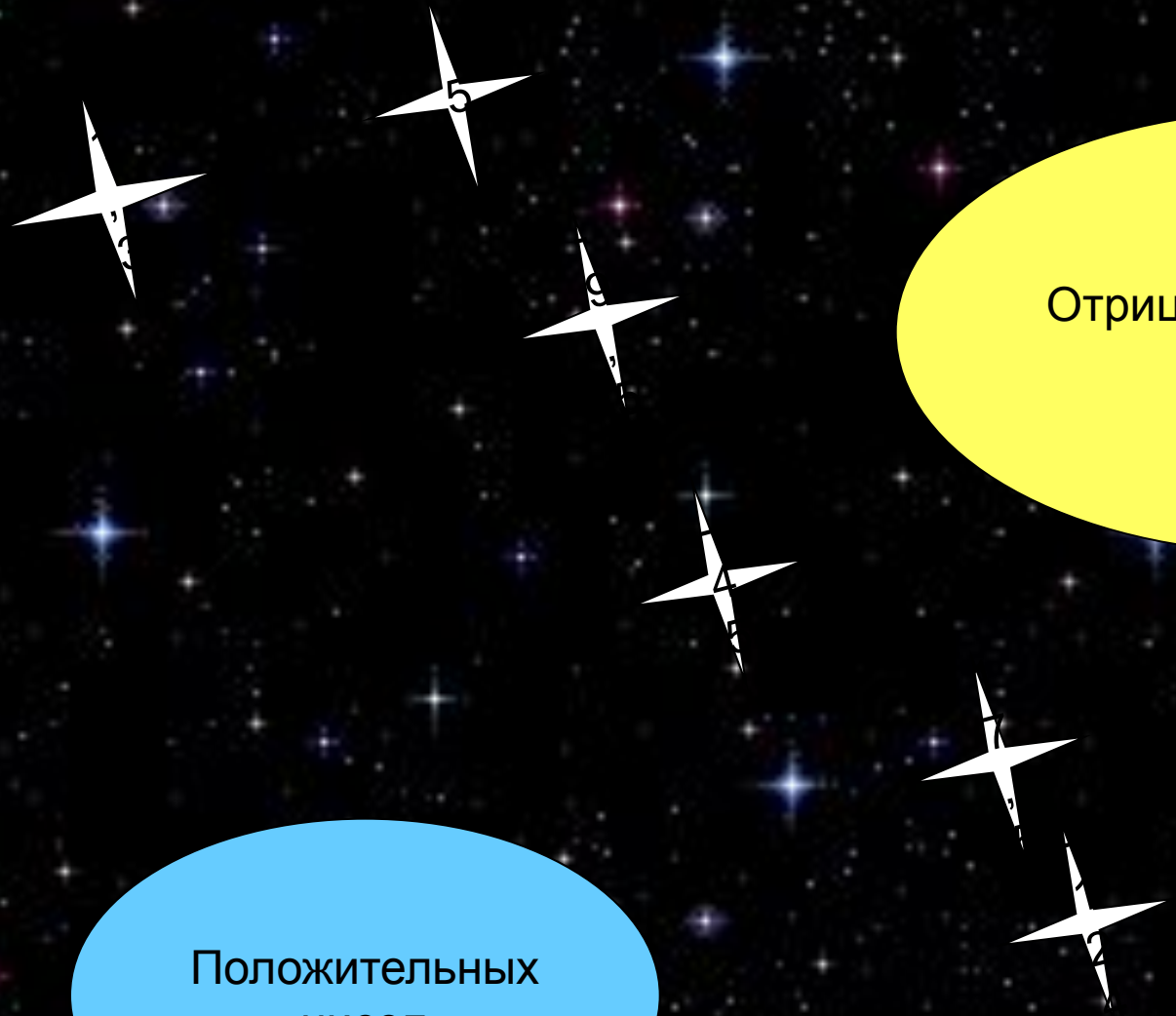

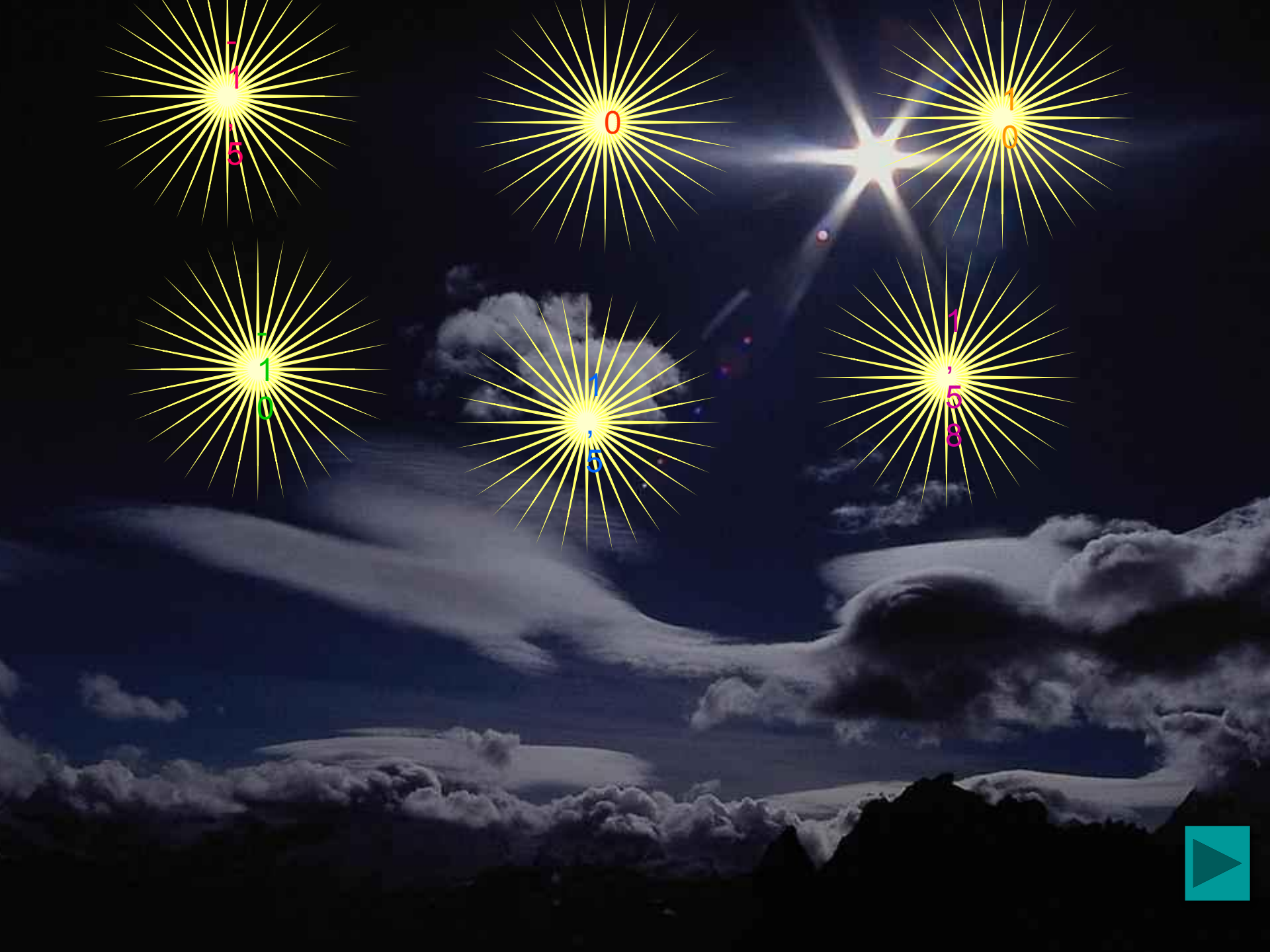

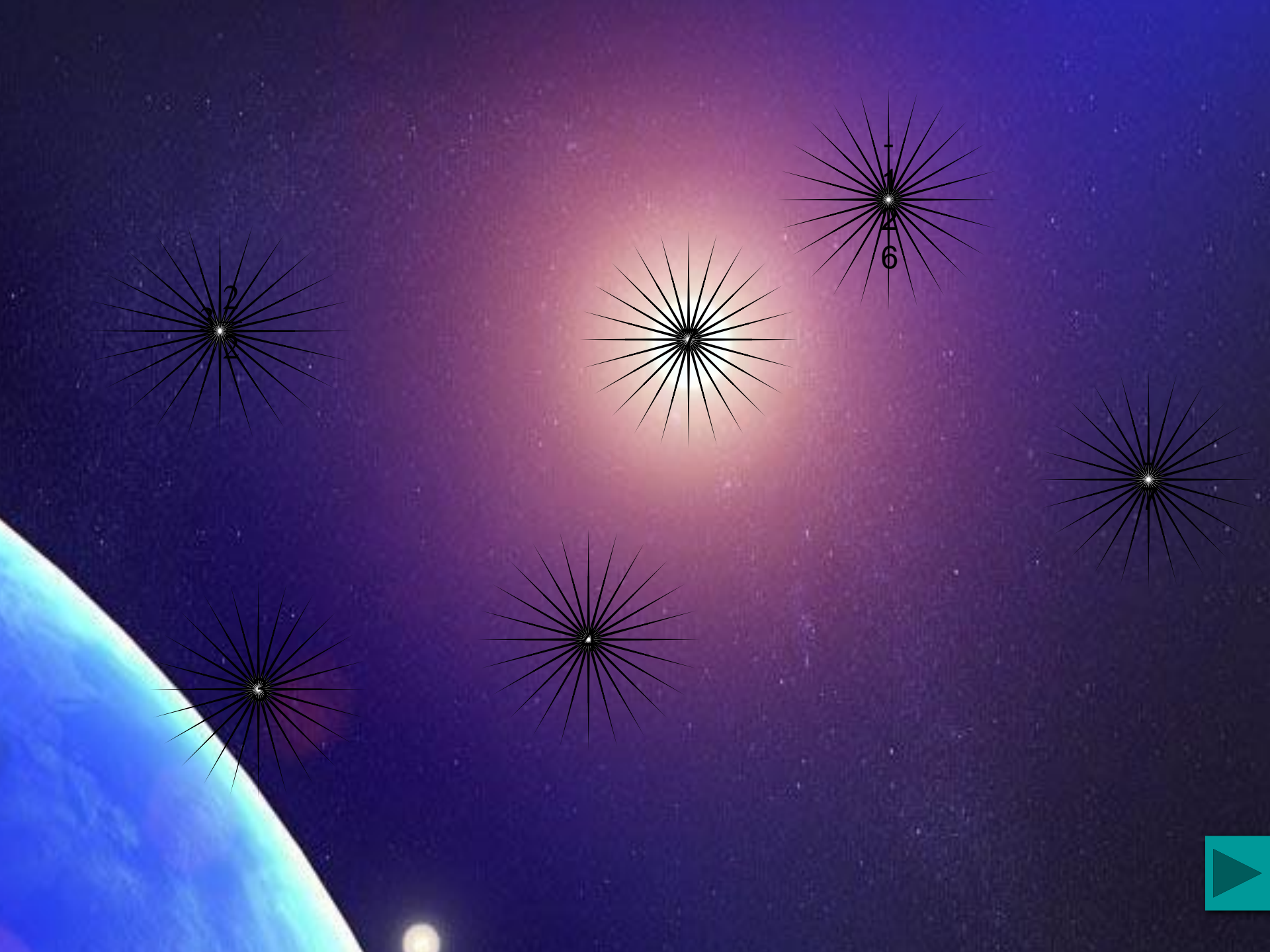

Отрицательных чисел

Положительных чисел

-15
0
10
-10
1,5
1,58

$\frac{1}{2}$
6
$\frac{2}{2}$
7

Проверьте приборы космического корабля:

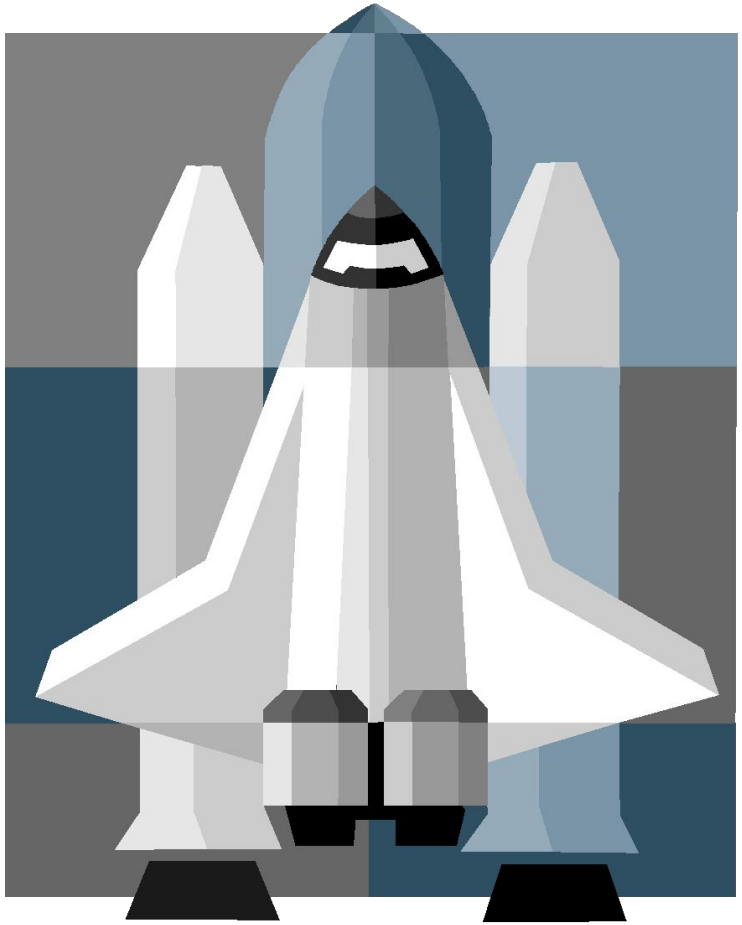

а	-5	-1,5	$\frac{2}{9}$	-3,2
в	7	-0,5	$-\frac{1}{3}$	$\frac{1}{5}$
а+в	2	-2	-1/9	-3
а-в	-12	-1	5/9	-3

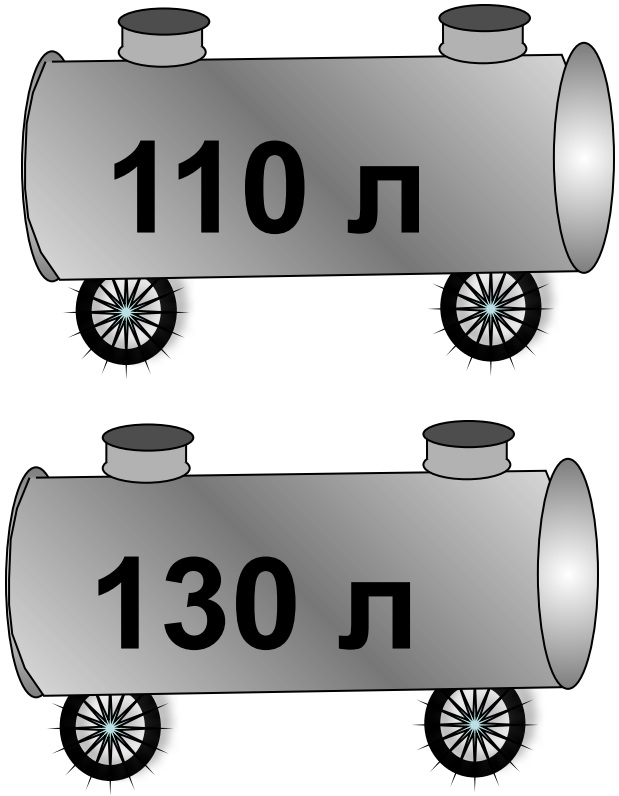

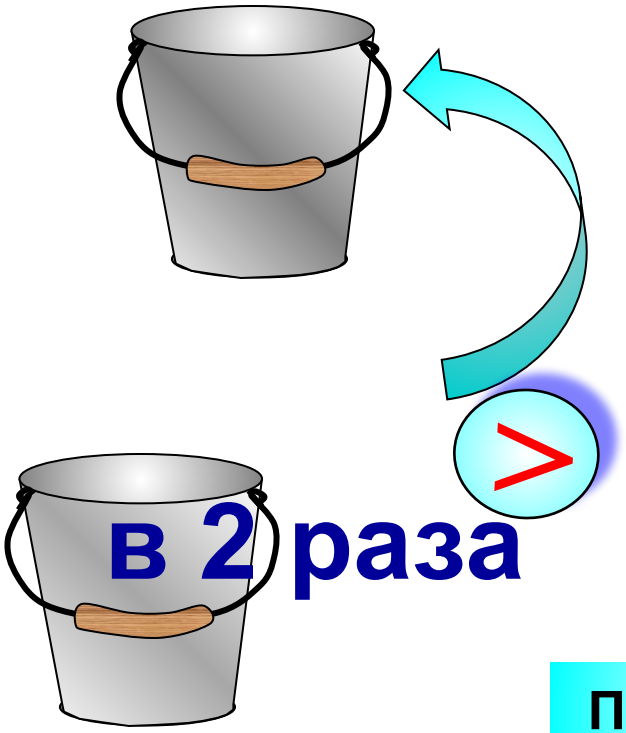

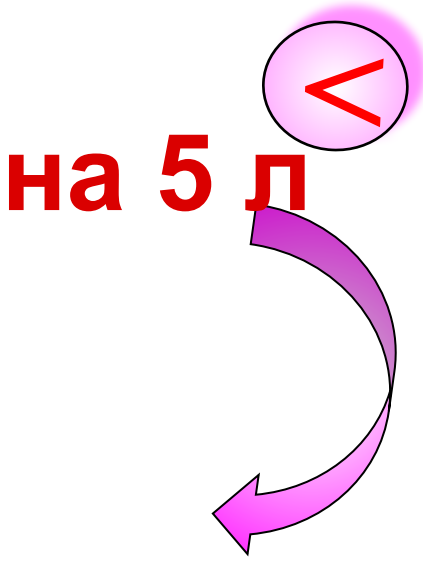

В одной бочке 110 л бензина, а в дугой 130 л. После того как из второй бочки взяли в 2 раза больше бензина, чем из первой, в первой оказалось на 5 л больше, чем во второй. Сколько литров бензина взяли из каждой бочки?

было **взяли** **осталось**

Показать (2)

	Было, л	Взяли, л	осталось
1 бочка	110	x	110-x
2 бочка	130	2x	130-2x

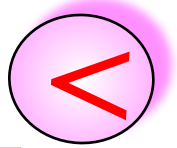

на 5л

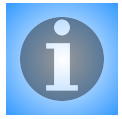

было взяли осталось

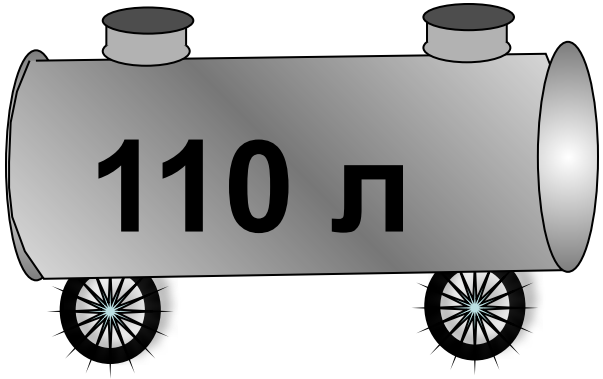

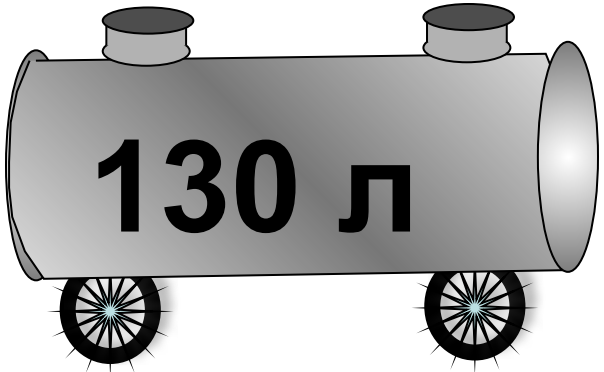

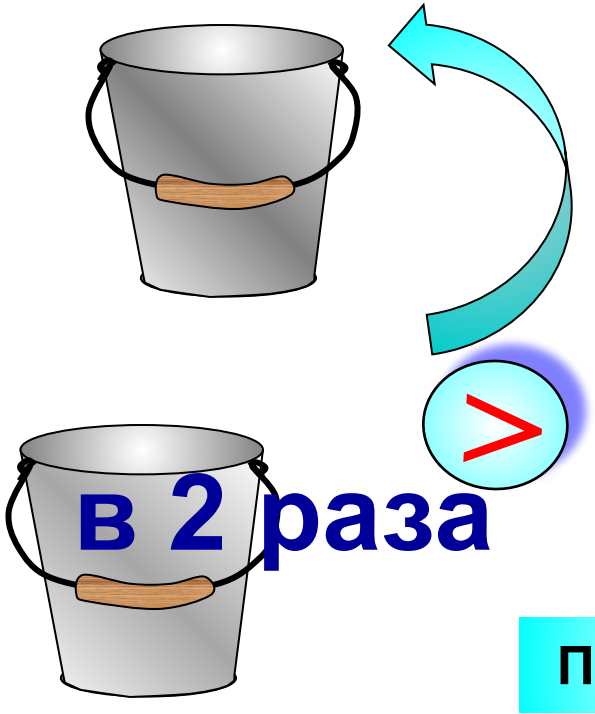

в 2 раза

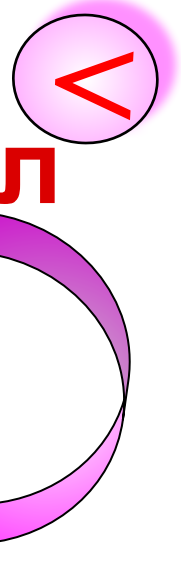

на 5 л

Показать (2)

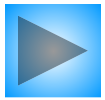

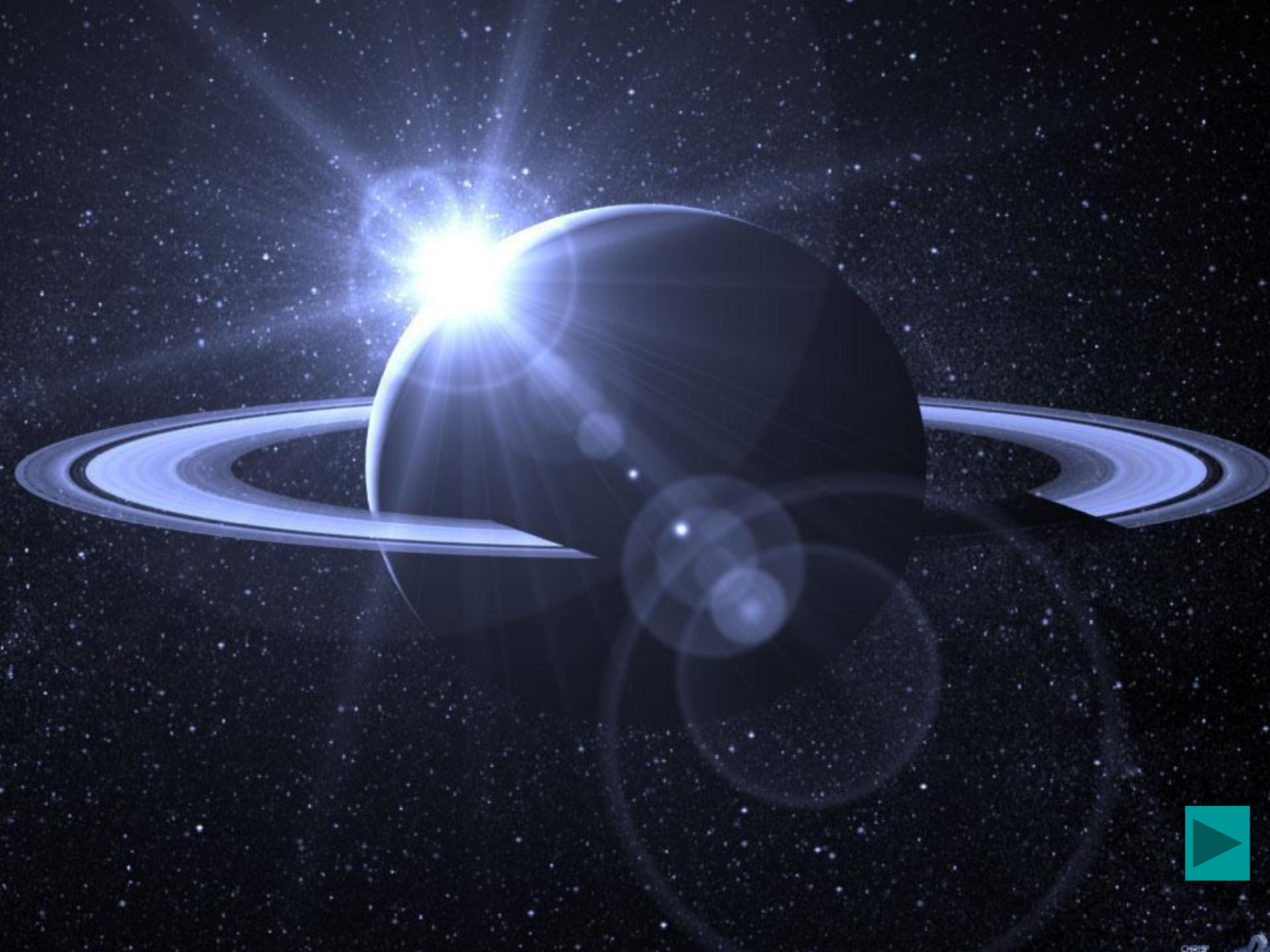

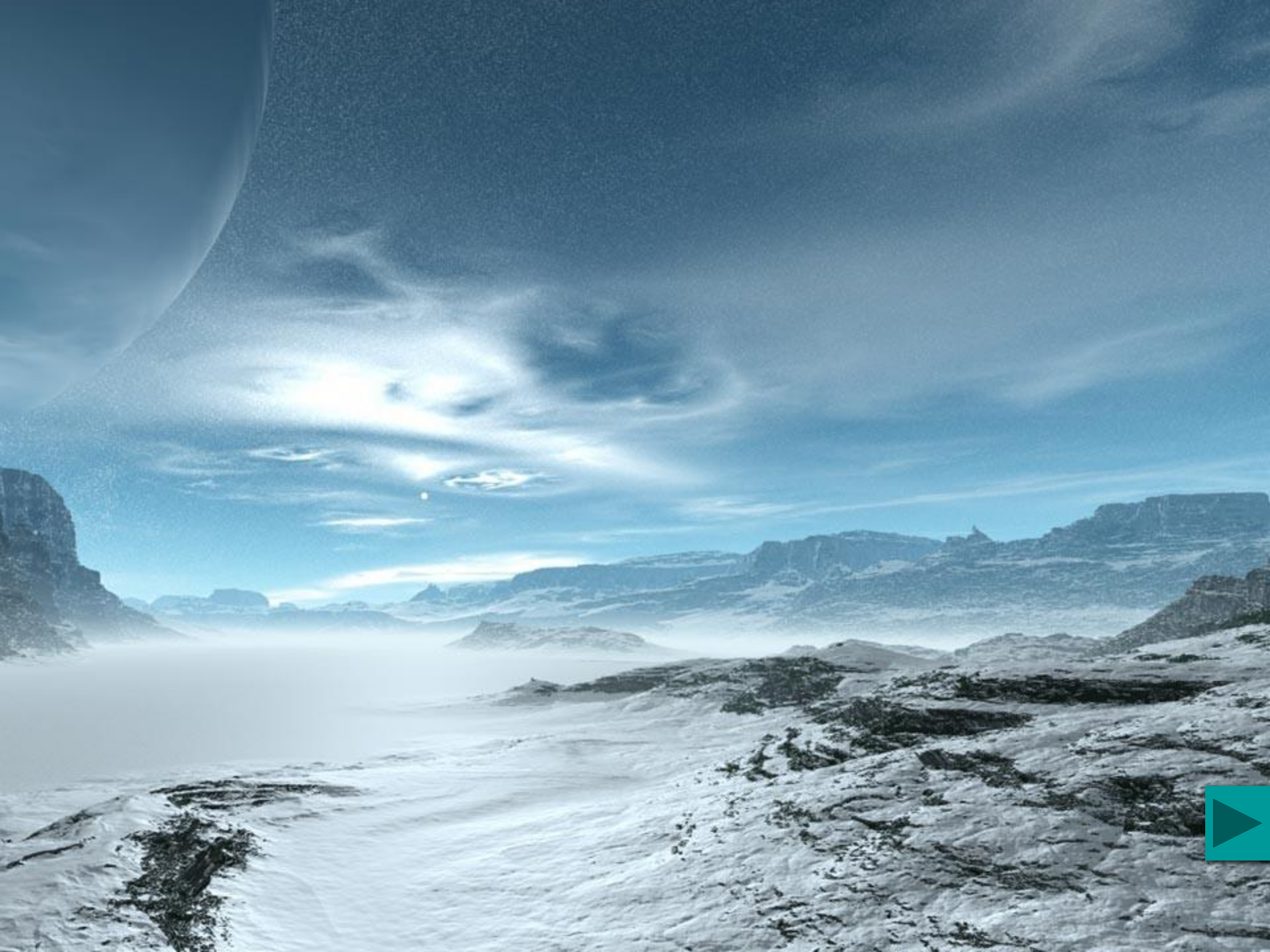

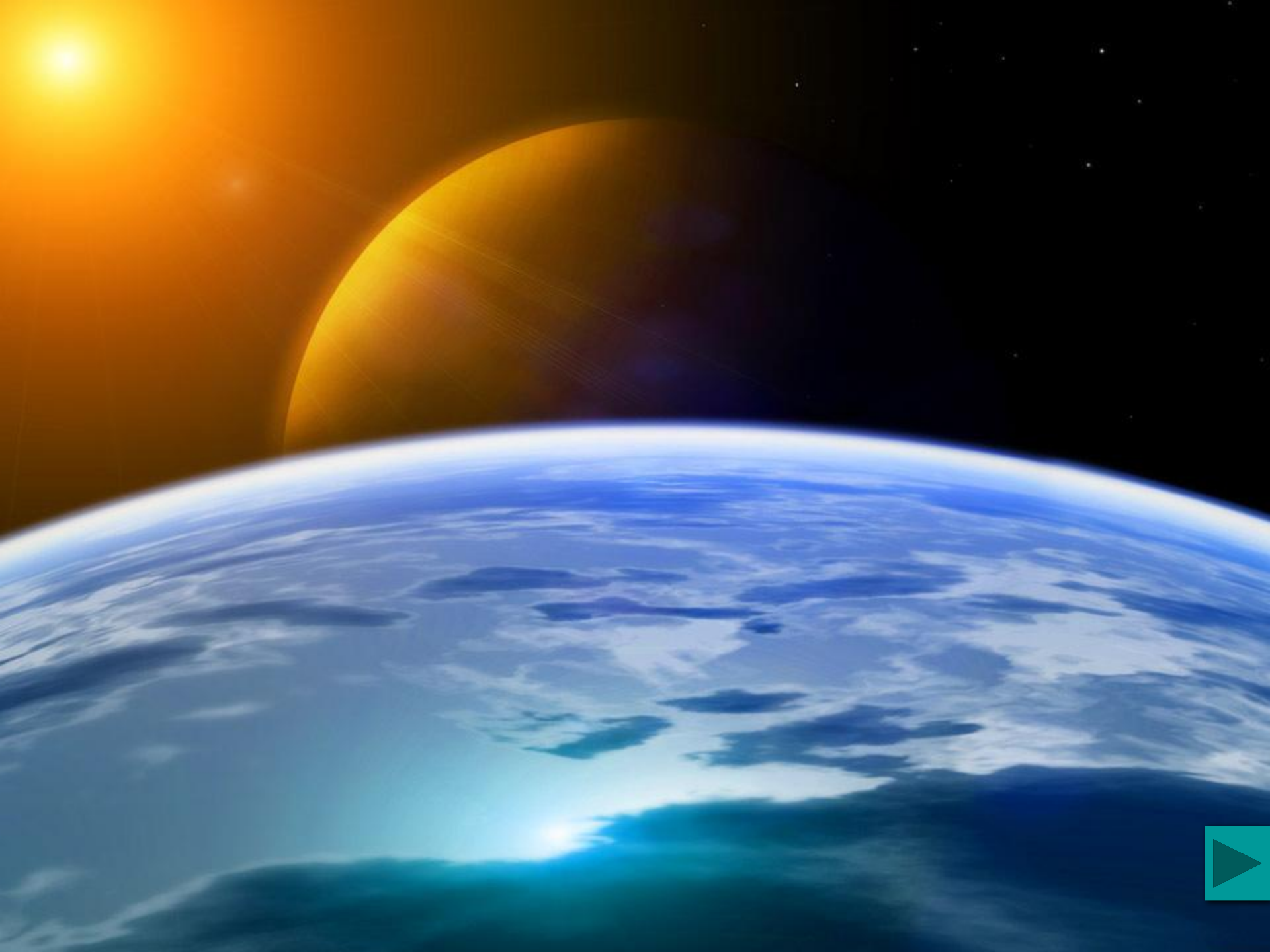

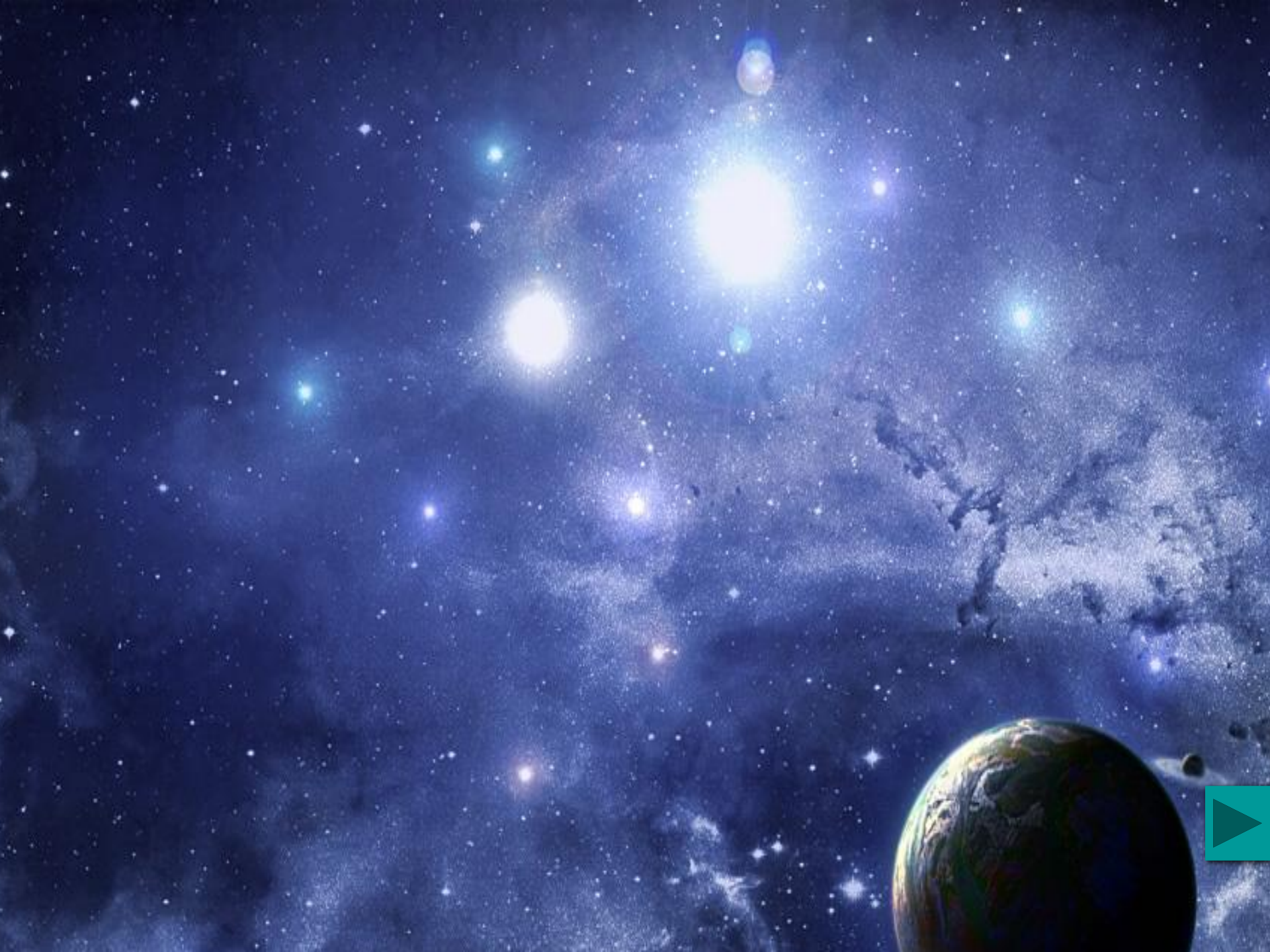

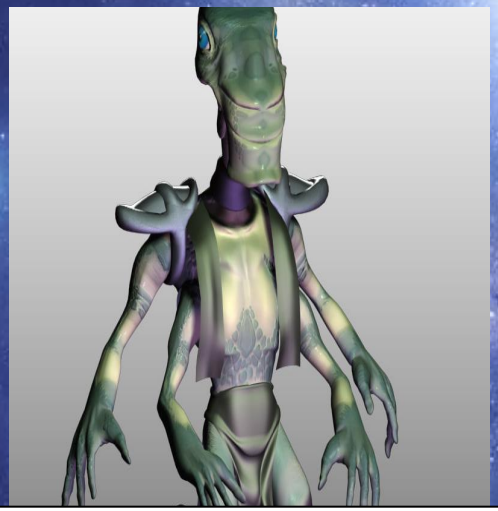

$$x + \frac{7}{18} = -\frac{2}{3}$$

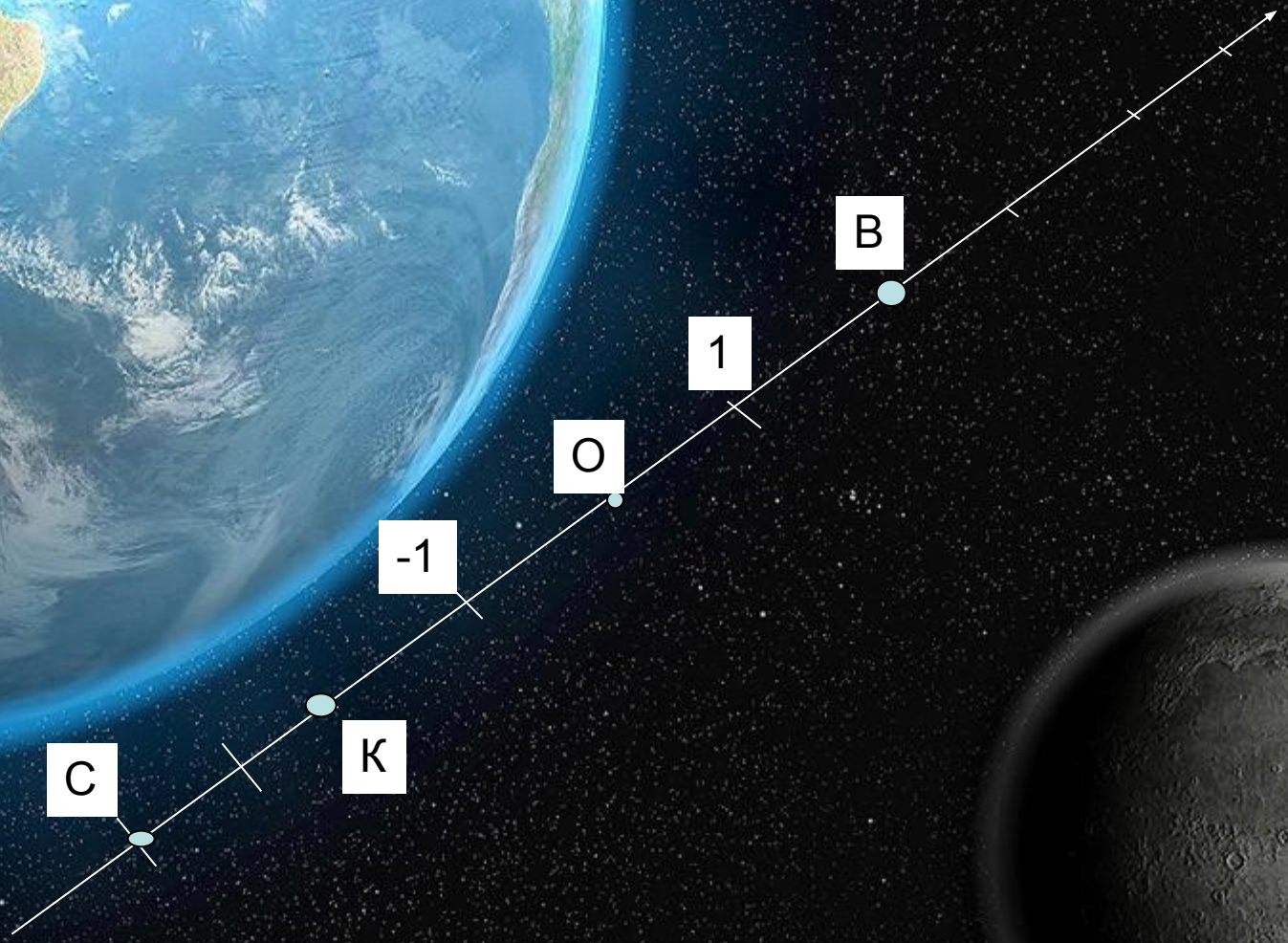

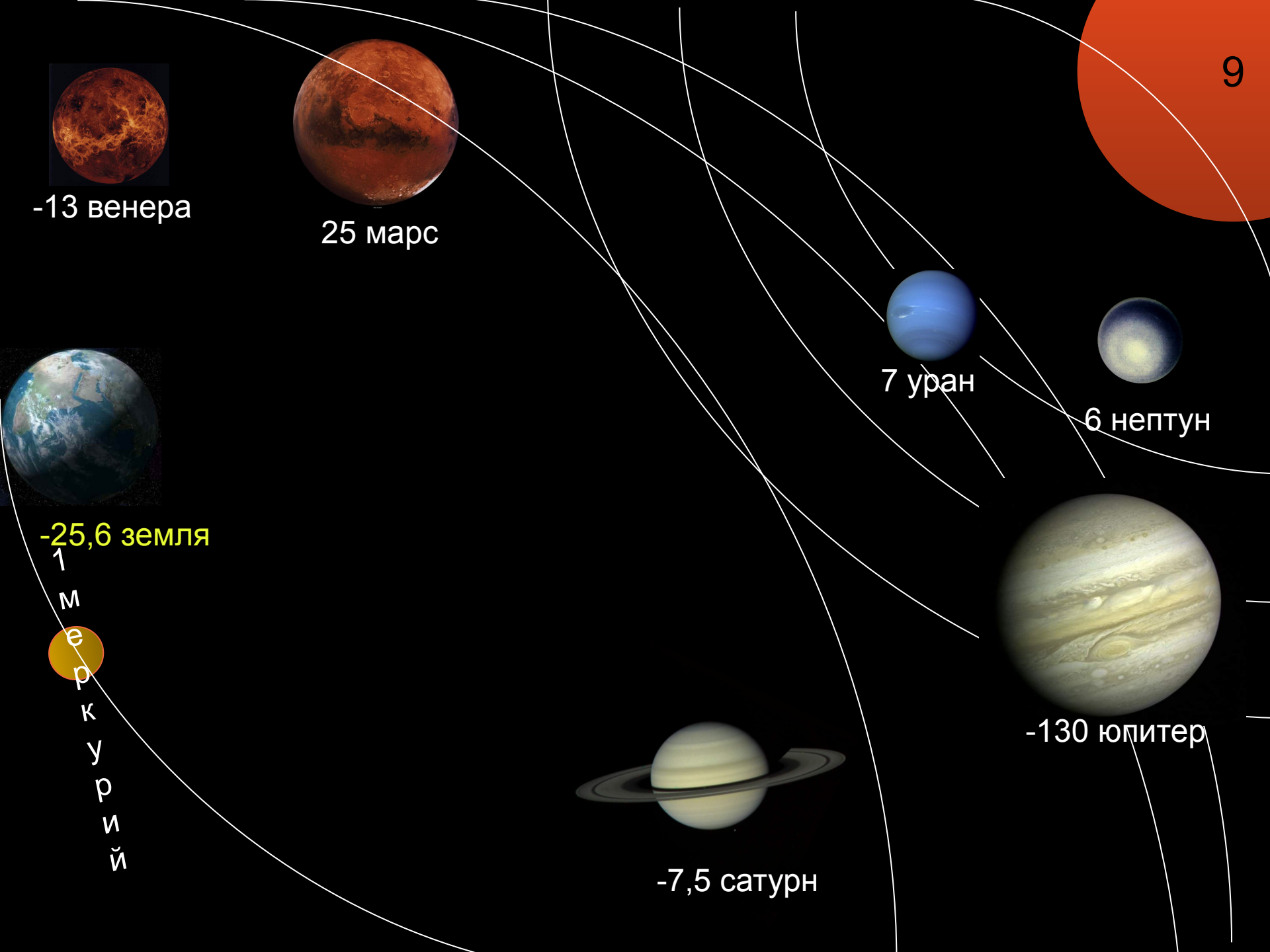

Определить координаты точек, расположенных на координатной прямой:

9
-13 венера
25 марс
7 уран
6 нептун
-25,6 земля
1 меркурий
-130 юпитер
-7,5 сатурн