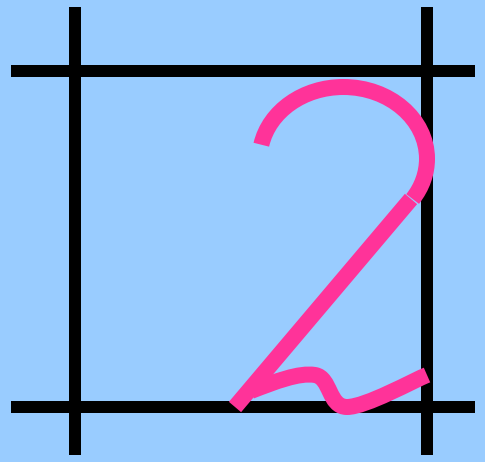

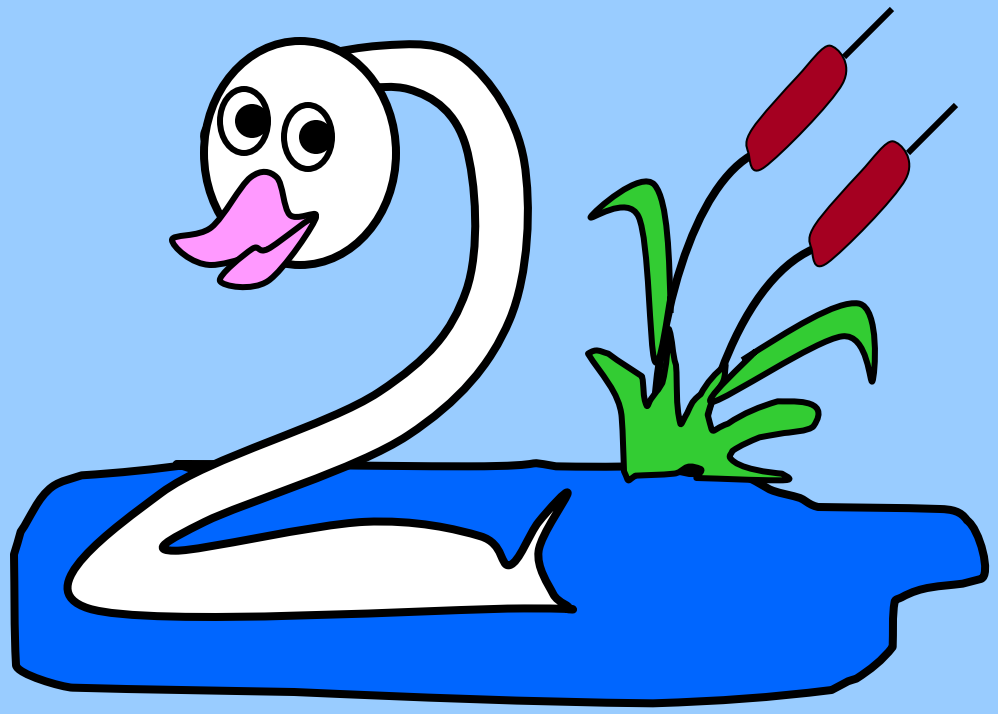

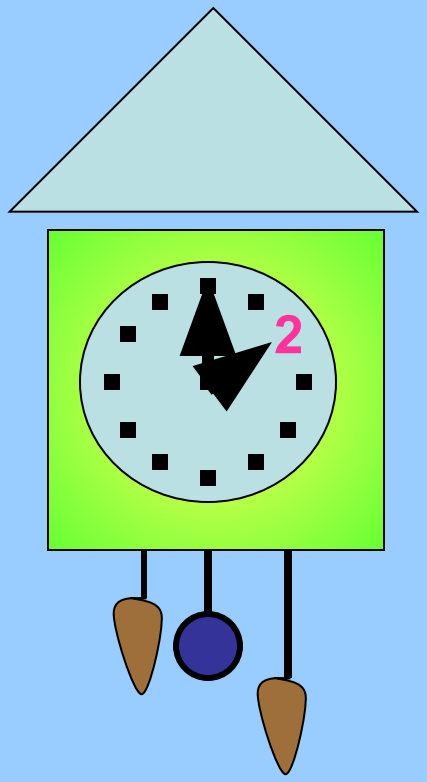

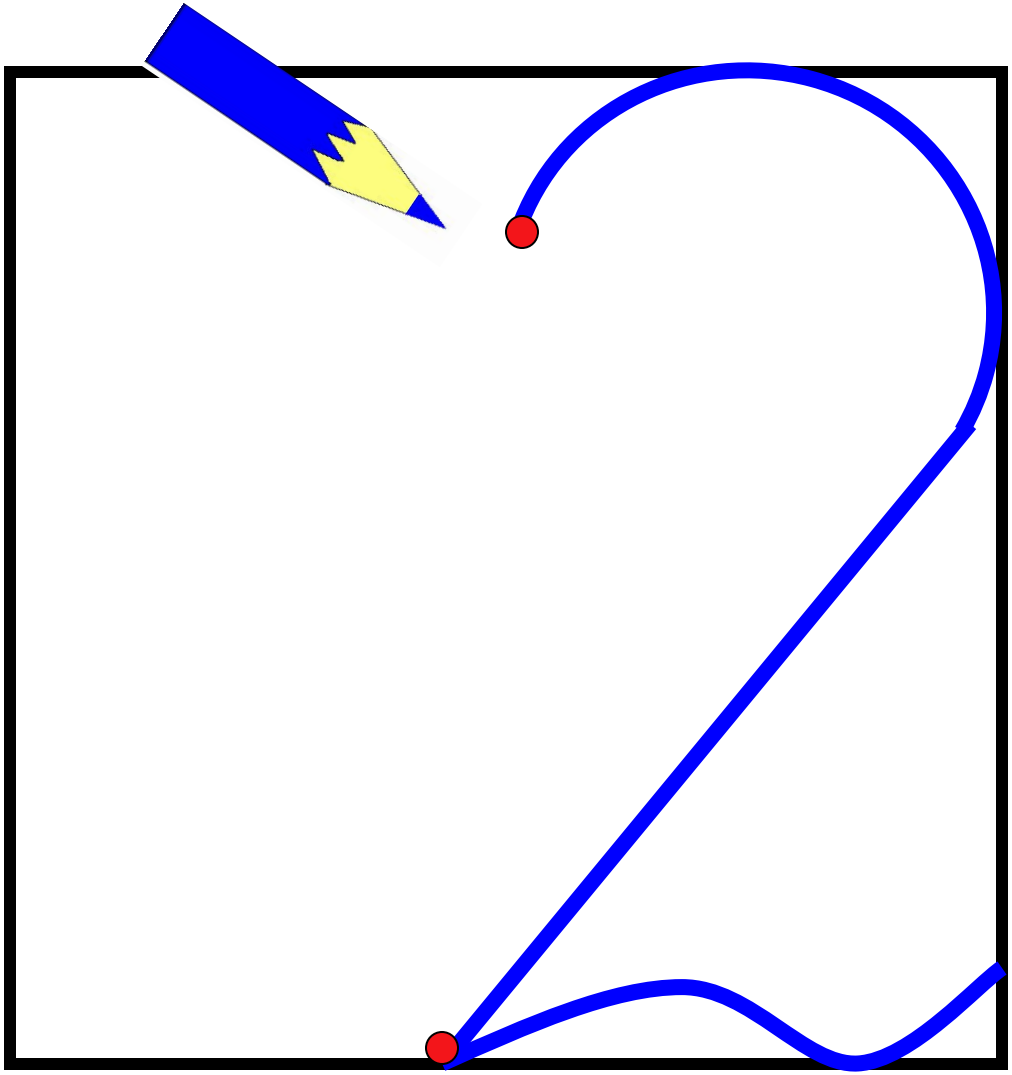

А вот это - цифра два.
Полюбуйся, какова:
Выгибает двойка шею,
Волочится хвост за нею.

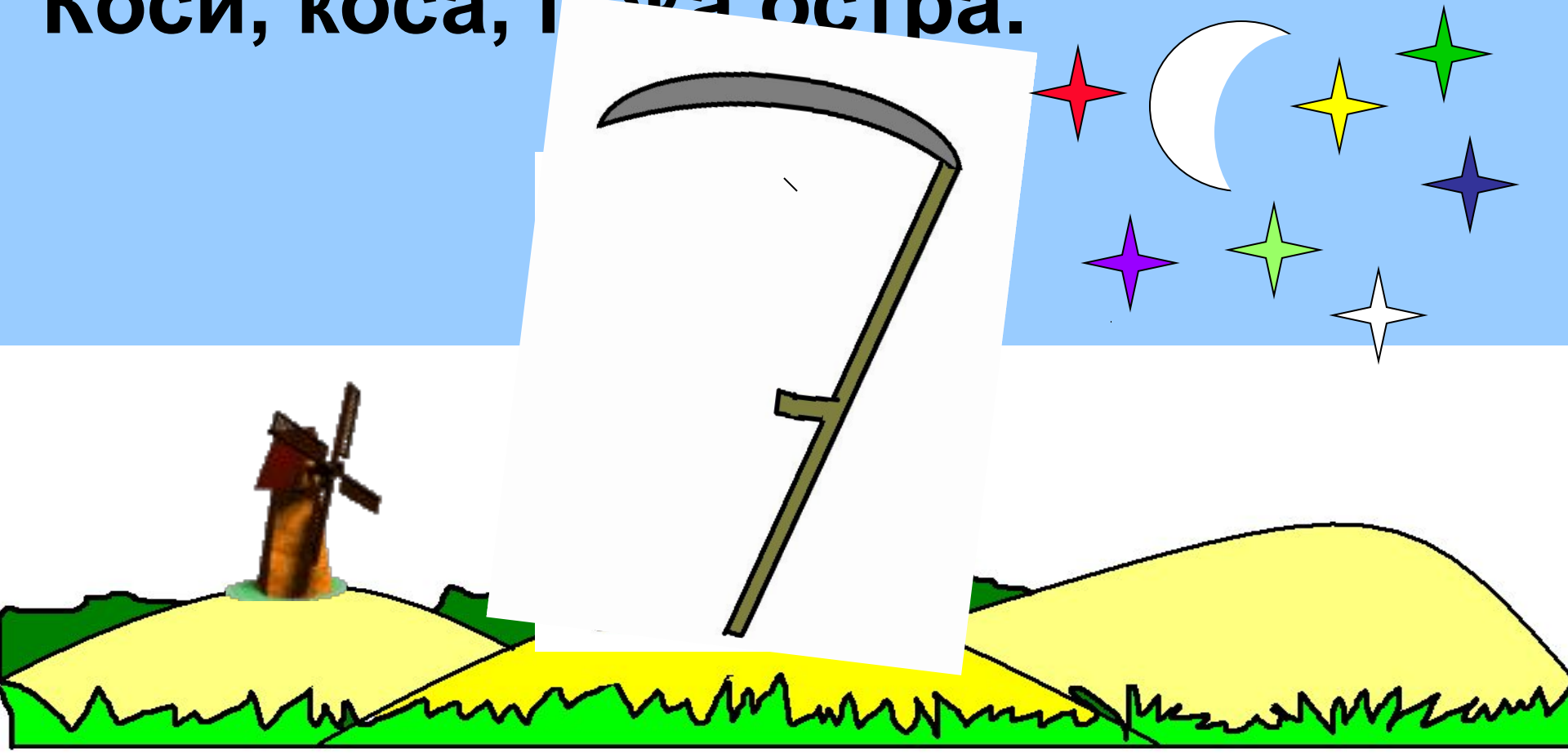

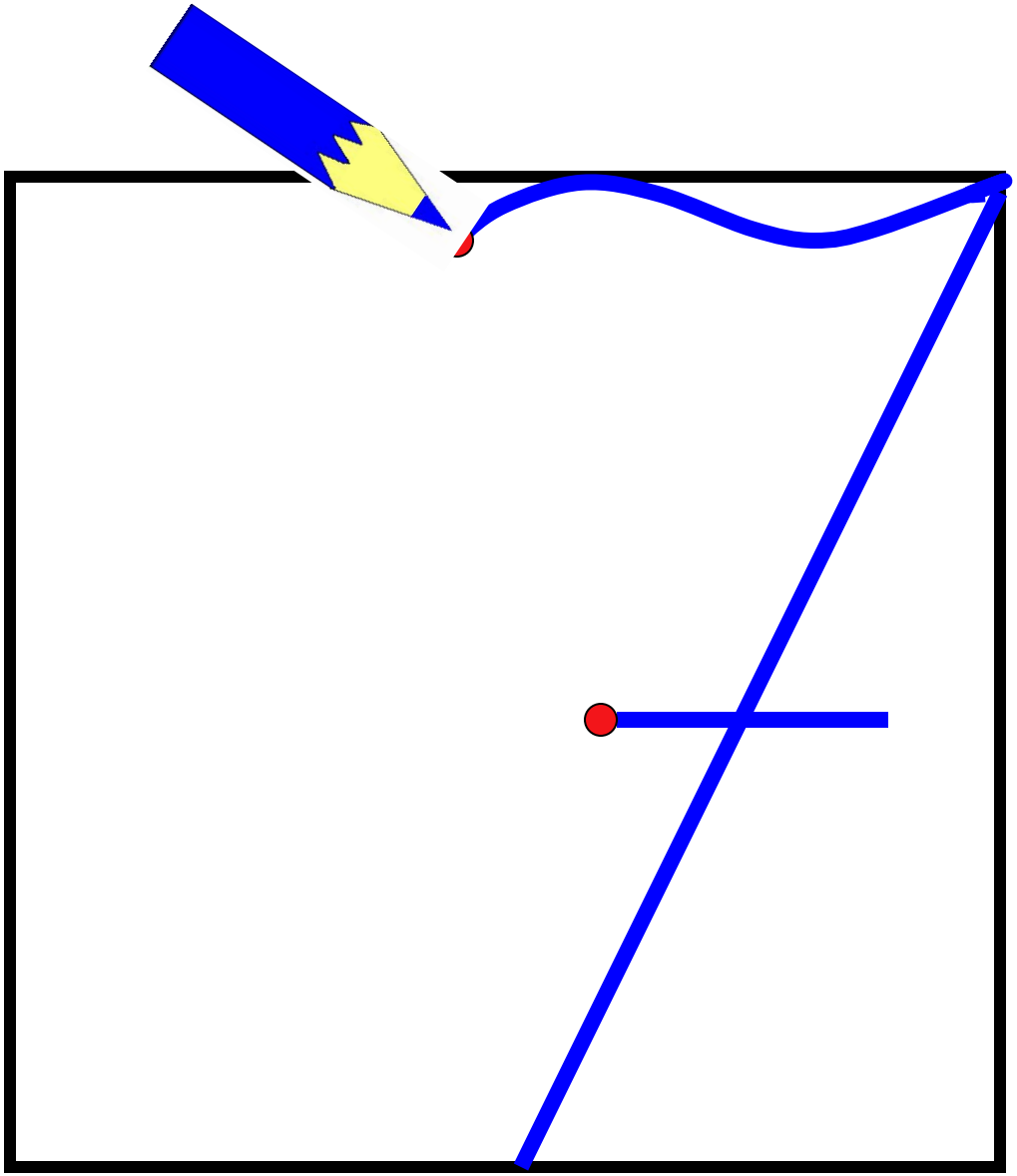

Вот семёрка – кочерга.
У неё одна нога.

Семь – точно острая коса.
Коси, коса, пока остра.

Математический диктант

70, 20, 44, 98, 89, 27, 36,

80, 9, 11, 9, 12, 3, 2.

БОЛЬШЕ

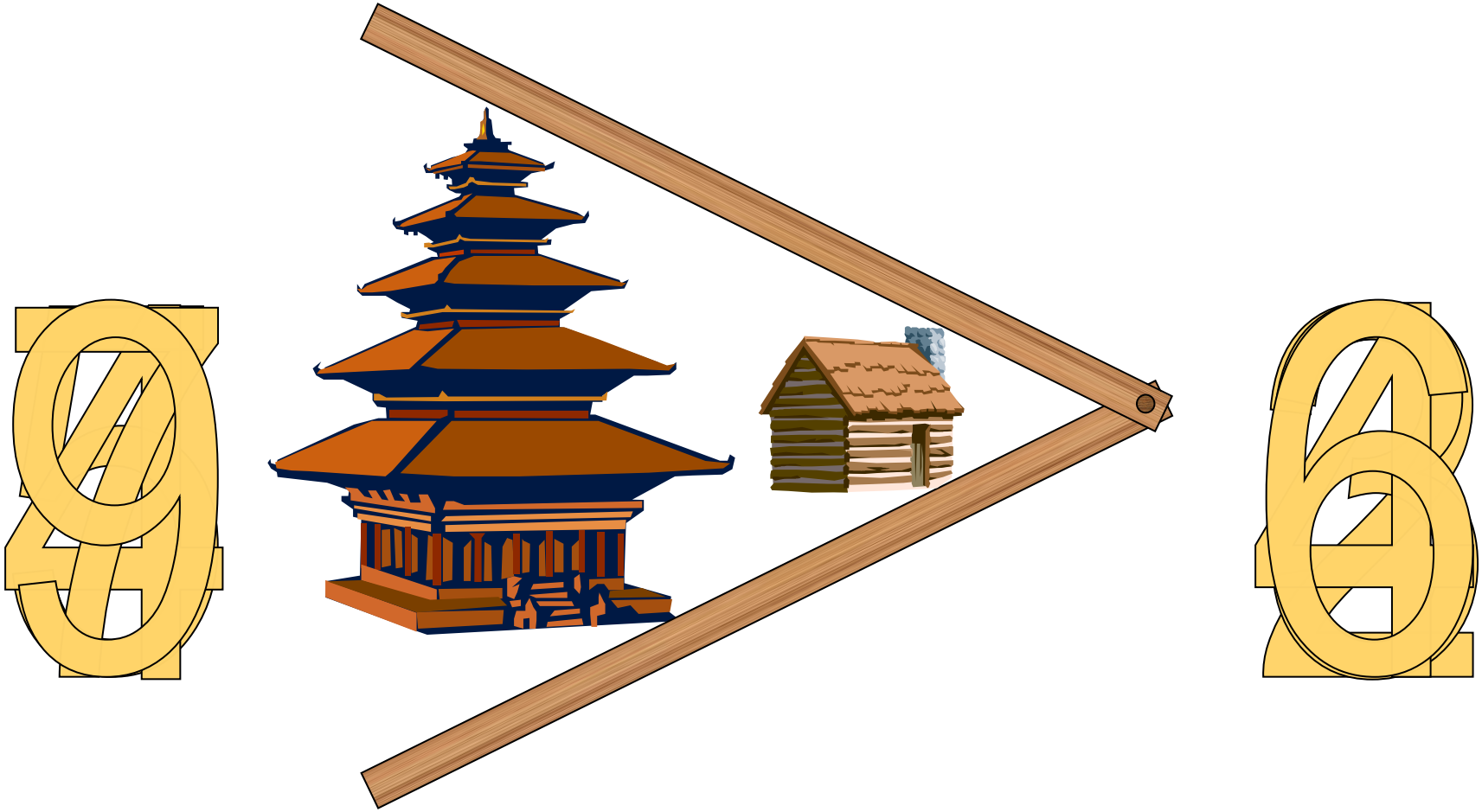

МЕНЬШЕ

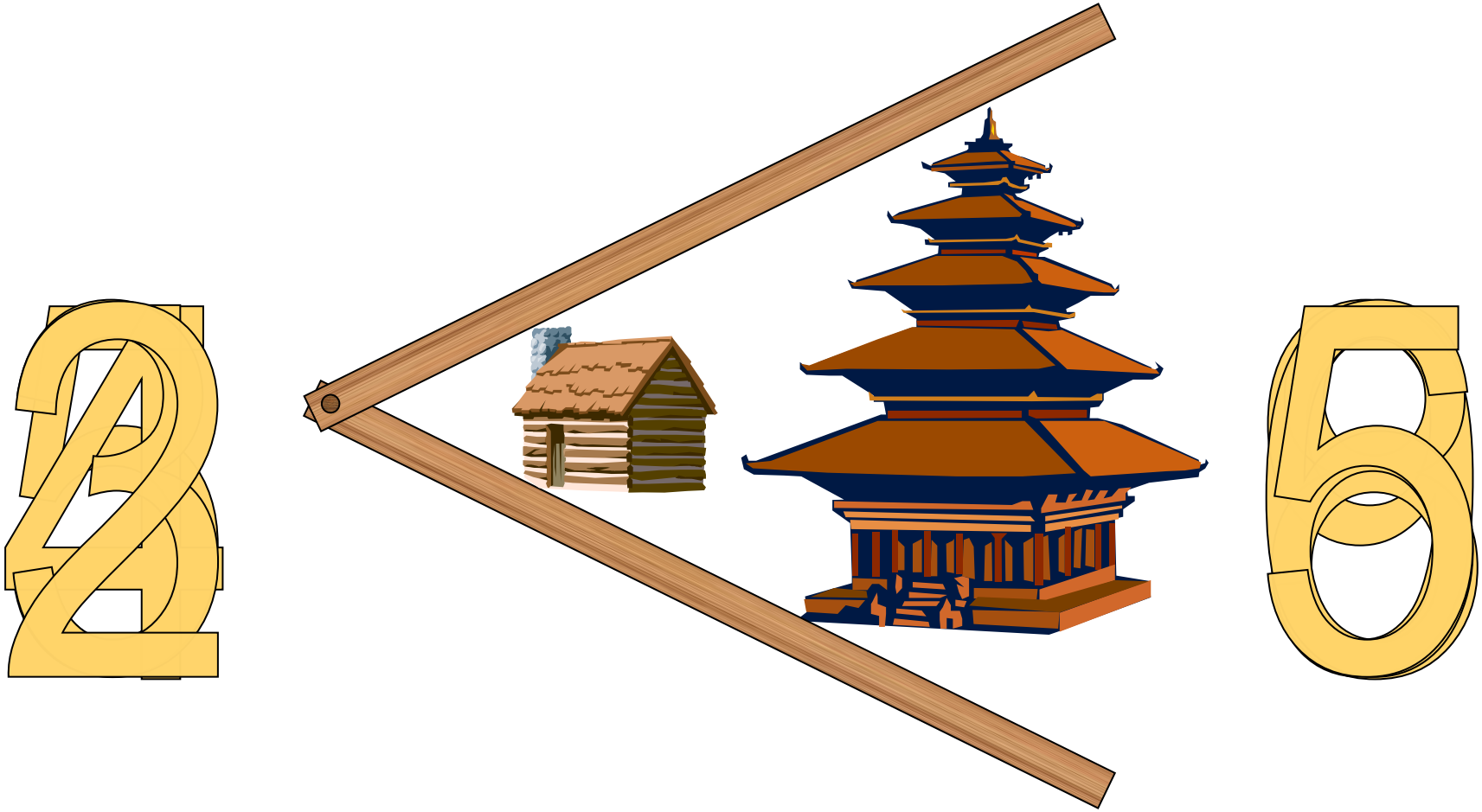

16-7=9

9+8=17

60-50=10

У Пети 15 марок, у Саши – 5 марок. Сколько марок у Саши и Пети?

+ -

У Пети 15 марок, у Саши – 5 марок. На сколько марок у Саши меньше, чем у Пети?

+ -

У Саши – 5 марок, у Пети на 10 марок больше. Сколько марок у Пети?

+ -

Лене 15 лет, а Кате – 8 лет. На сколько лет Лена старше Кати?

+ -

Папе 38 лет, а мама на 4 года моложе. Сколько лет маме?

+ -

Увеличь каждое из чисел на 4:

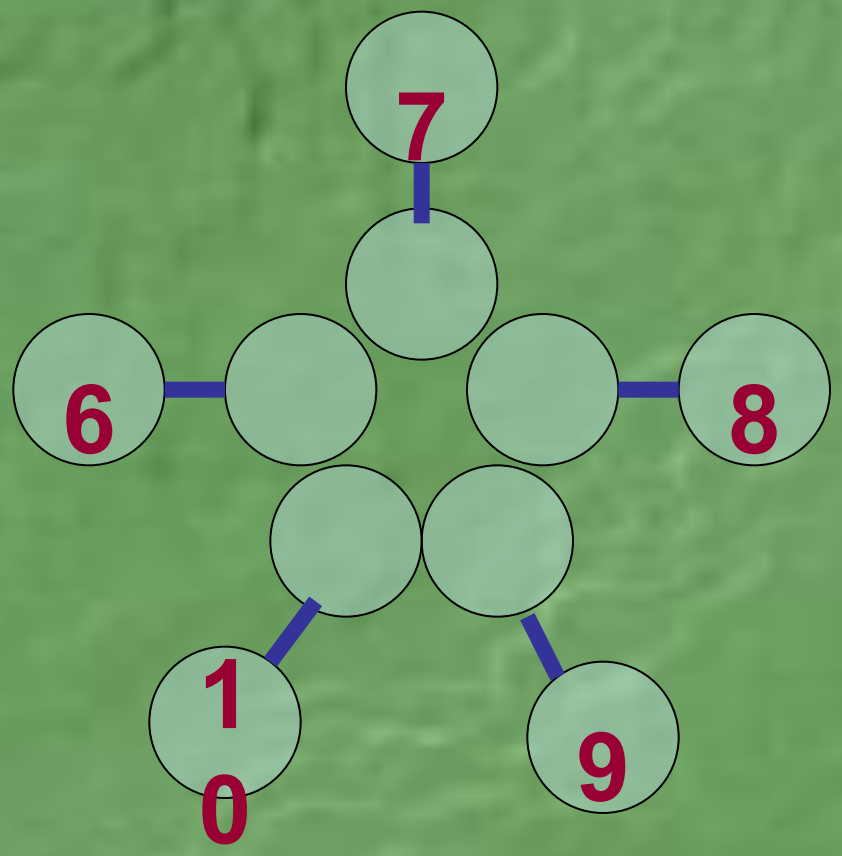

1 2 3 4 5 6 7 8 9 10 11 12 13 14

Увеличь каждое из чисел на 4:

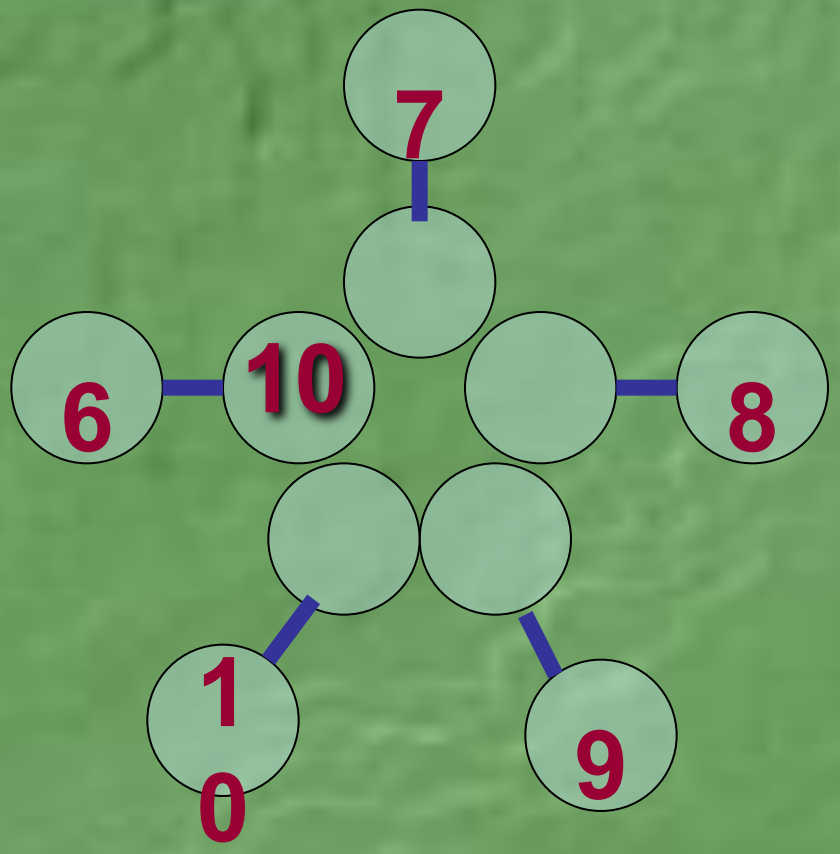

1 2 3 4 5 6 7 8 9 10 11 12 13 14

Увеличь каждое из чисел на 4:

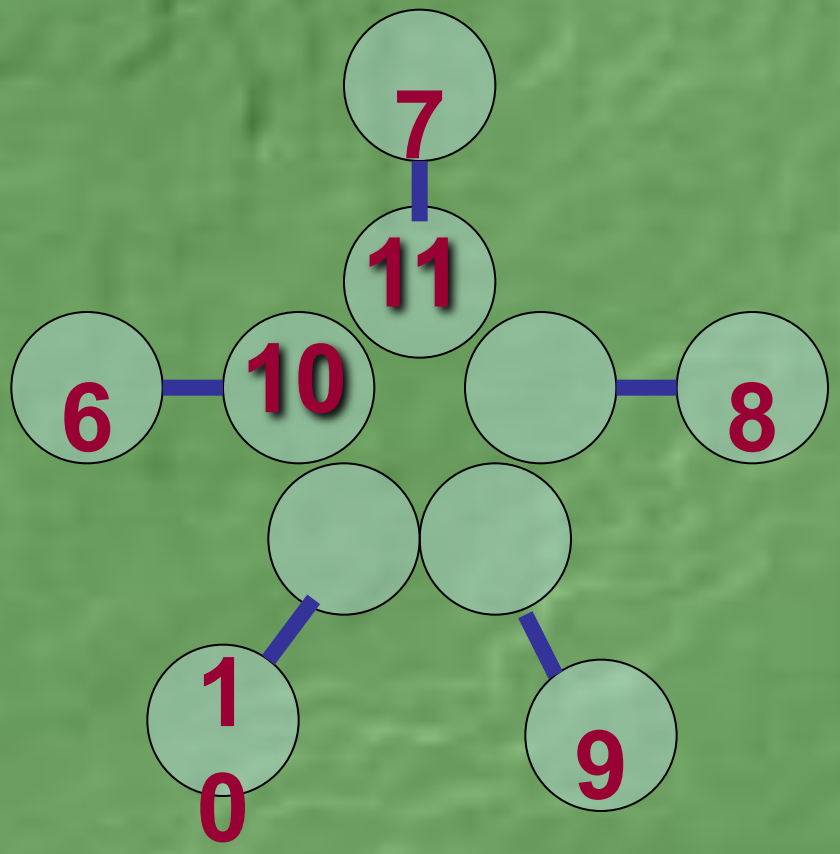

1 2 3 4 5 6 7 8 9 10 11 12 13 14

Увеличь каждое из чисел на 4:

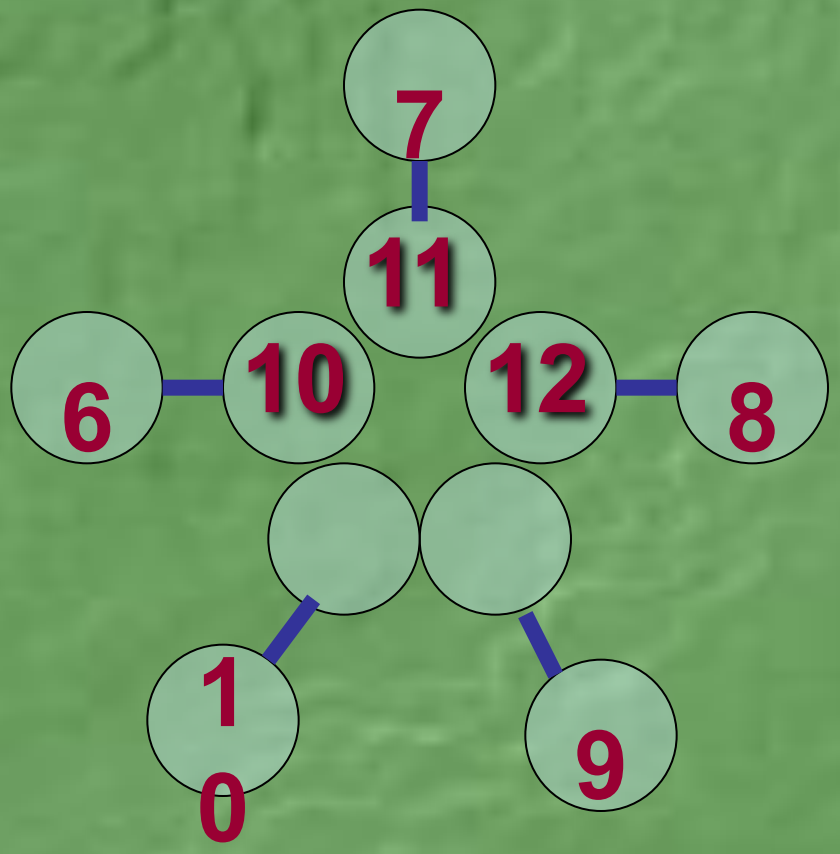

1 2 3 4 5 6 7 8 9 10 11 12 13 14

Увеличь каждое из чисел на 4:

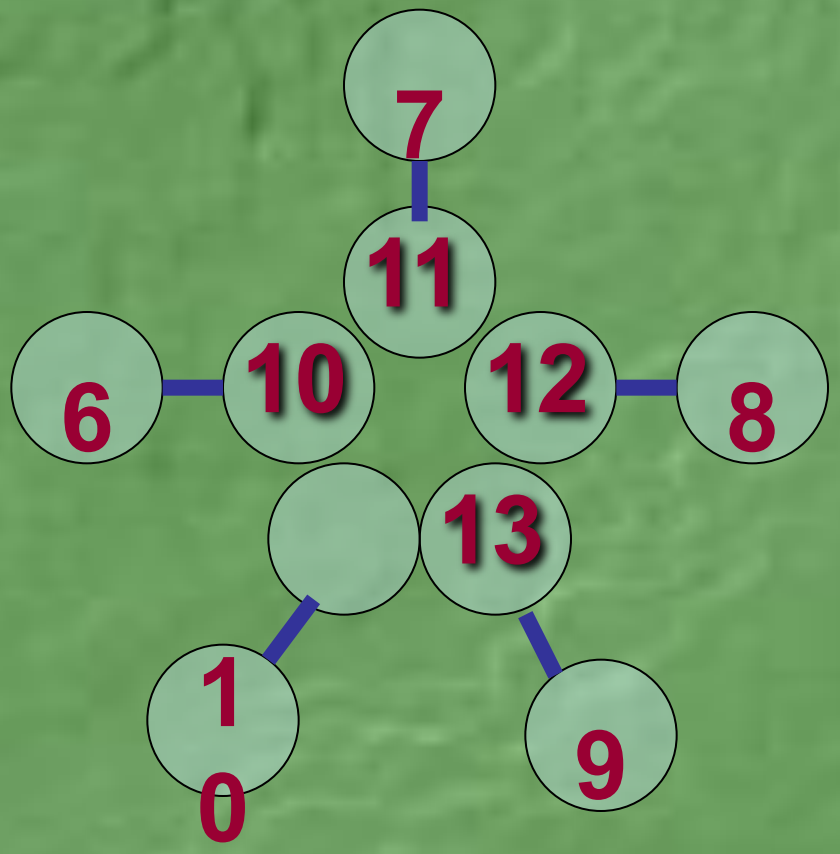

1 2 3 4 5 6 7 8 9 10 11 12 13 14

Увеличь каждое из чисел на 4:

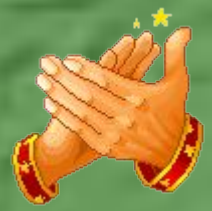

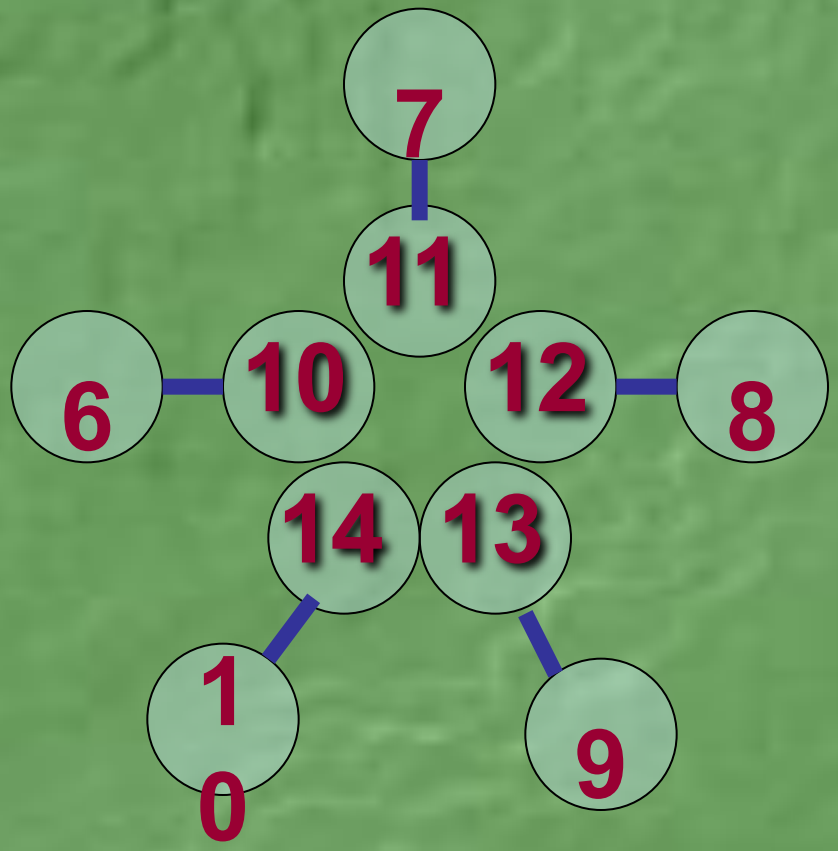

1 2 3 4 5 6 7 8 9 10 11 12 13 14

Уменьши каждое из чисел на 5:

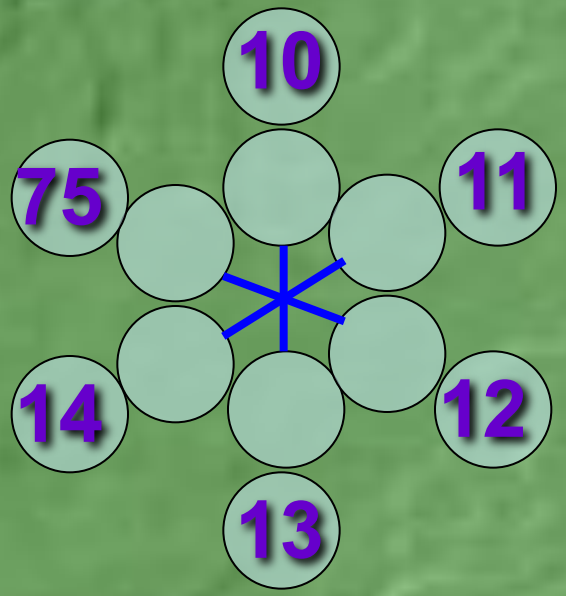

1 2 3 4 5 6 7 8 9 70 11 12 13 14 15

Уменьши каждое из чисел на 5:

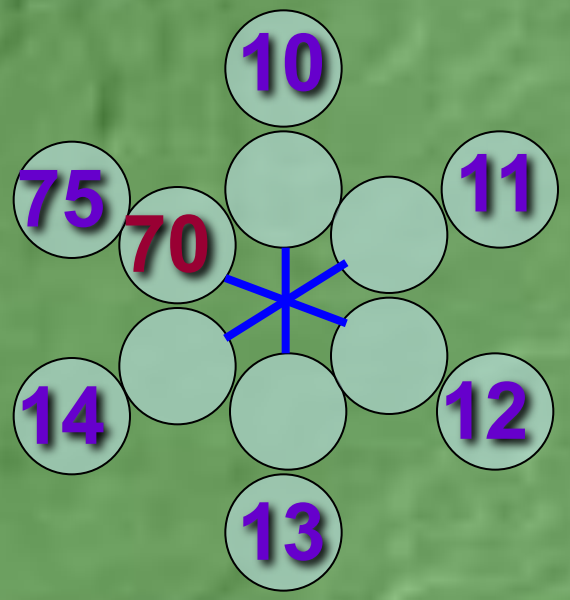

1 2 3 4 5 6 7 8 9 70 11 12 13 14 15

Уменьши каждое из чисел на 5:

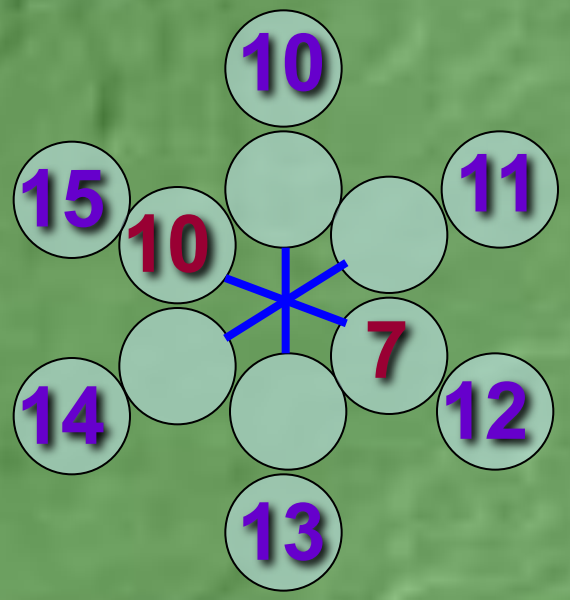

1 2 3 4 5 6 7 8 9 10 11 12 13 14 15

Уменьши каждое из чисел на 5:

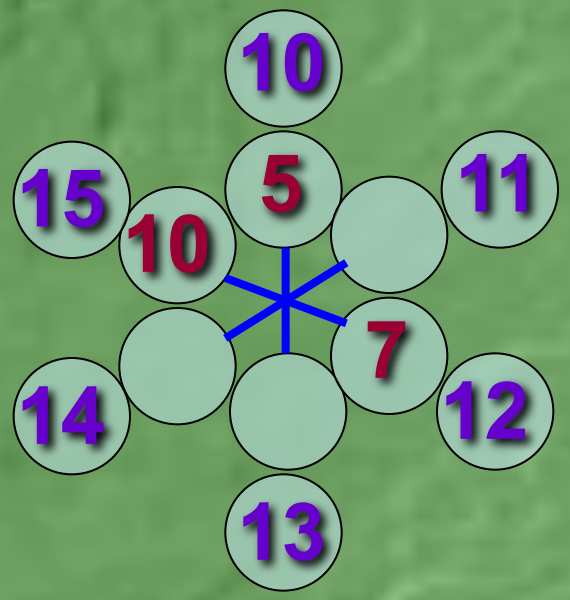

1 2 3 4 5 6 7 8 9 10 11 12 13 14 15

Уменьши каждое из чисел на 5:

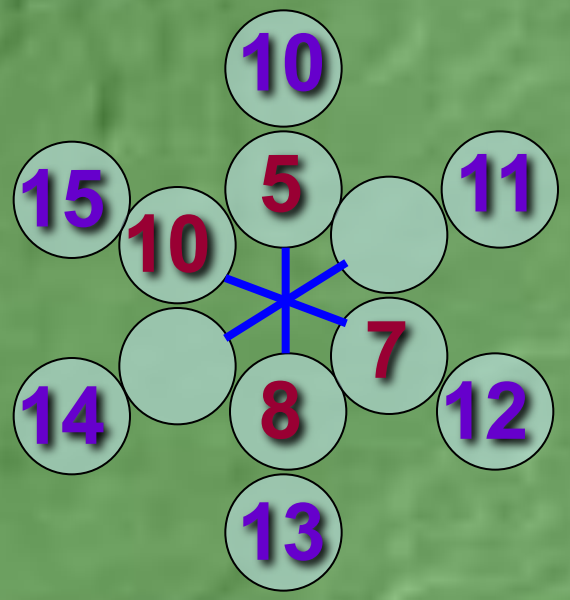

1 2 3 4 5 6 7 8 9 10 11 12 13 14 15

Уменьши каждое из чисел на 5:

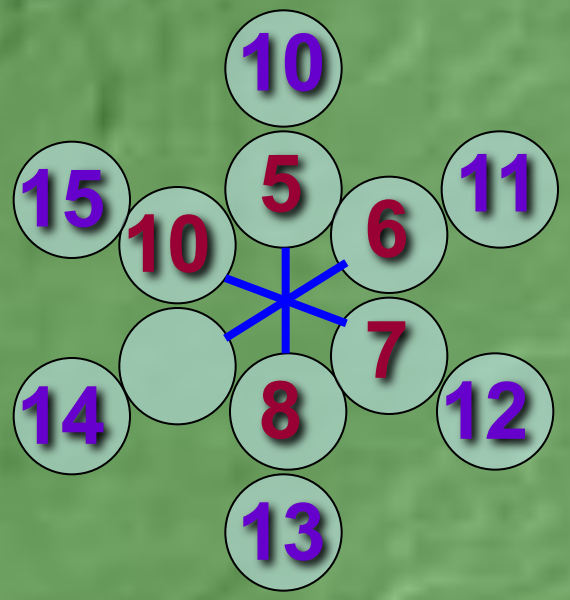

1 2 3 4 5 6 7 8 9 10 11 12 13 14 15

Уменьши каждое из чисел на 5:

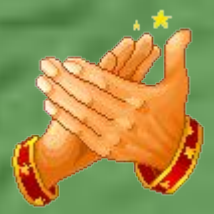

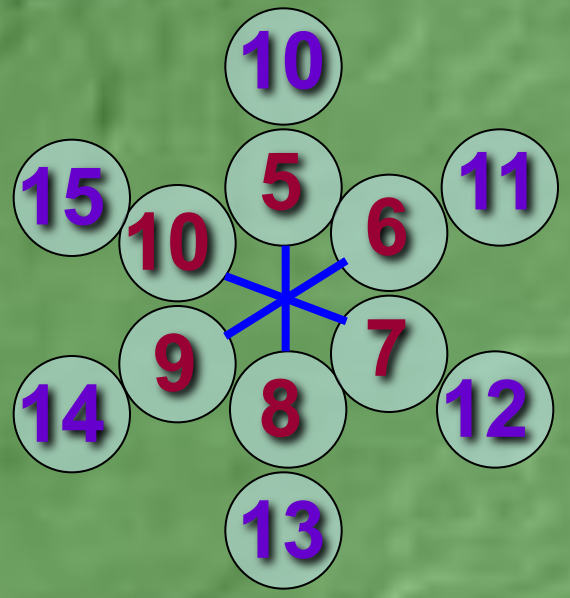

1 2 3 4 5 6 7 8 9 10 11 12 13 14 15

Узнай, в каком сундуке лежит подарок для каждой принцессы.

17 - 8

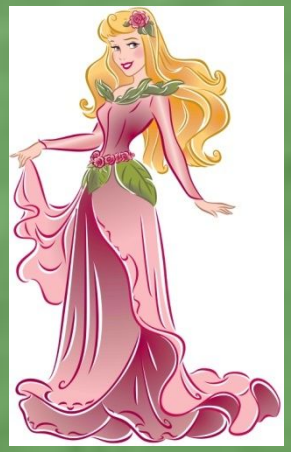

10 + 2

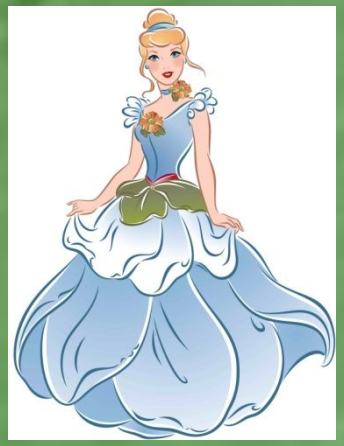

15 - 7

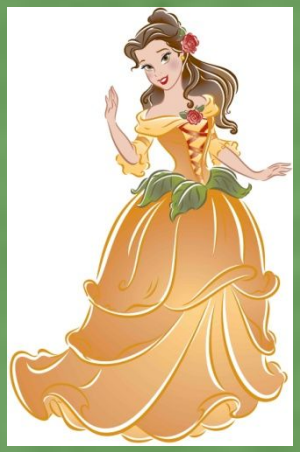

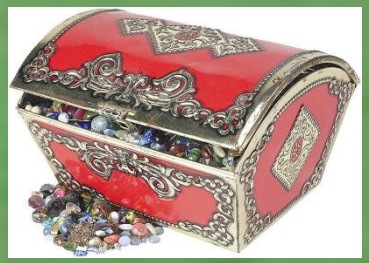

5 + 3

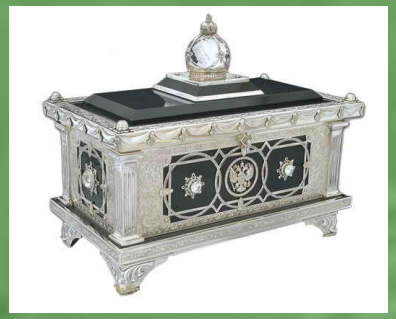

9 + 3

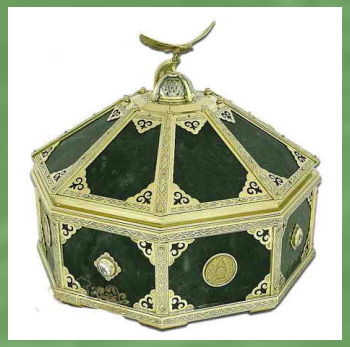

7 + 2

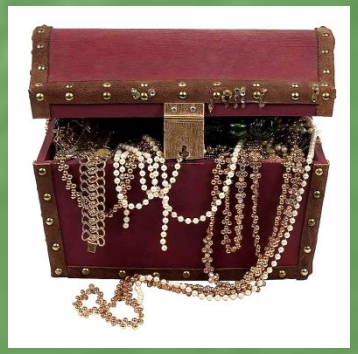

10 + 5

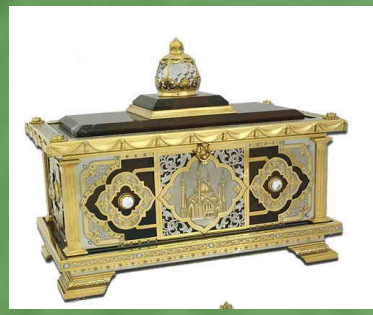

11 - 6

Узнай, в каком сундуке лежит подарок для каждой принцессы.

17 - 8

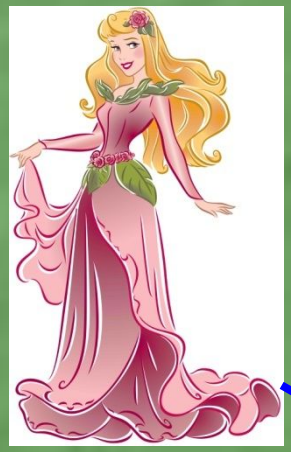

10 + 2

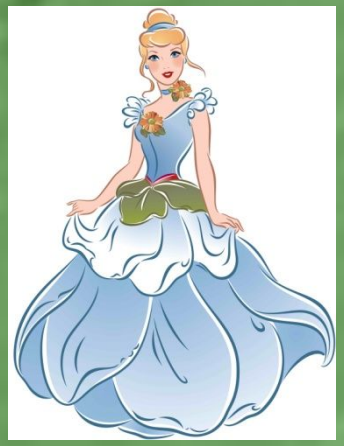

15 - 7

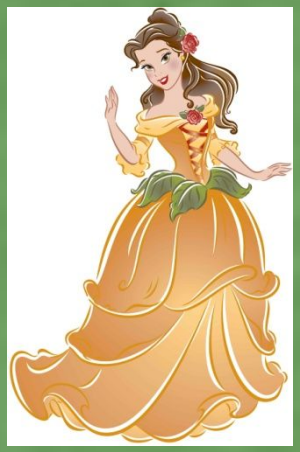

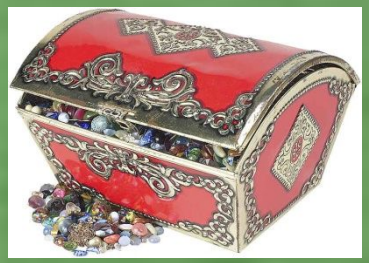

5 + 3

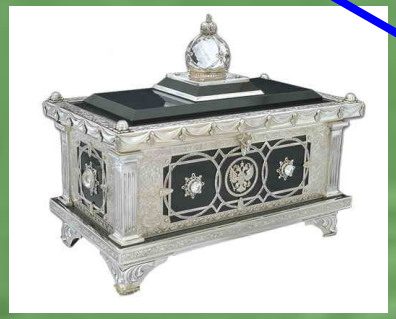

9 + 3

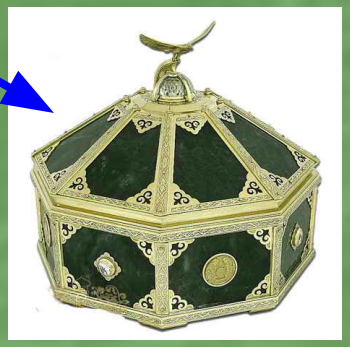

7 + 2

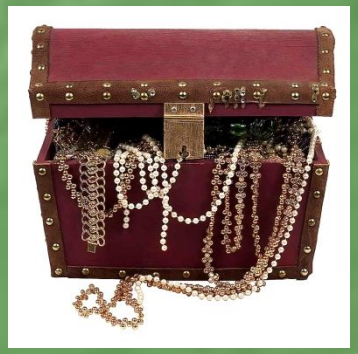

10 + 5

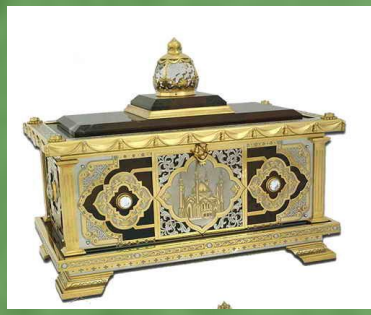

11 - 6

Узнай, в каком сундуке лежит подарок для каждой принцессы.

17 - 8

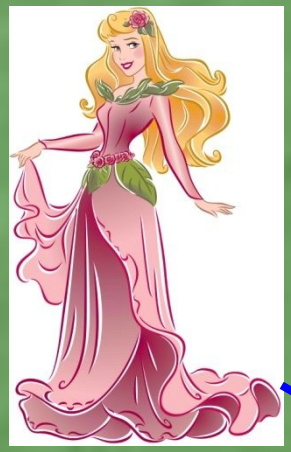

10 + 2

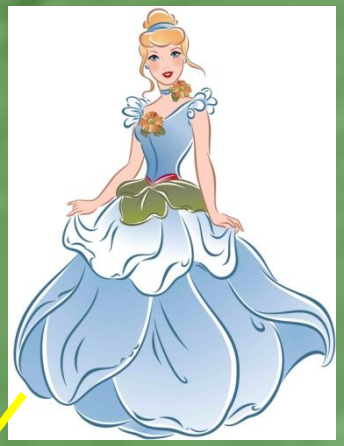

15 - 7

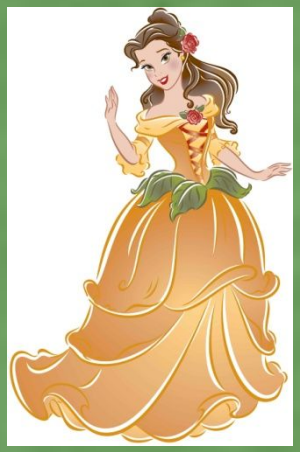

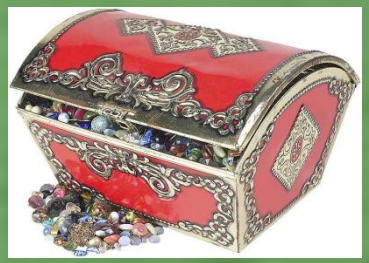

5 + 3

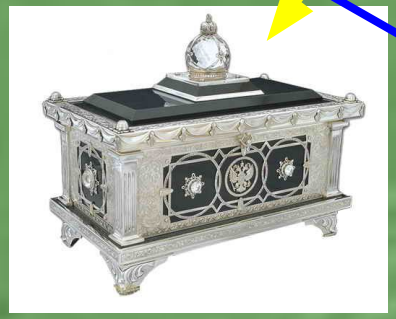

9 + 3

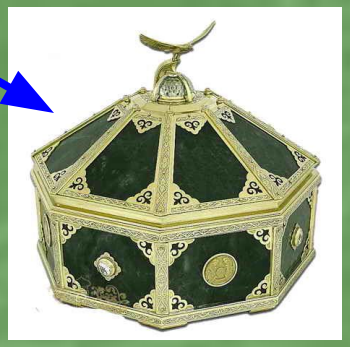

7 + 2

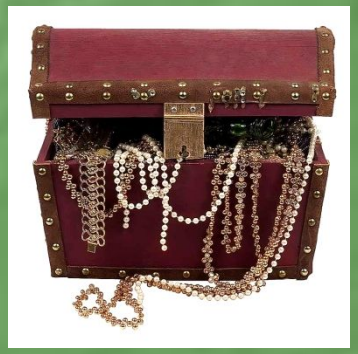

10 + 5

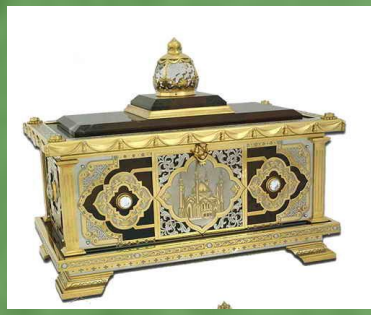

11 - 6

Узнай, в каком сундуке лежит подарок для каждой принцессы.

17 - 8

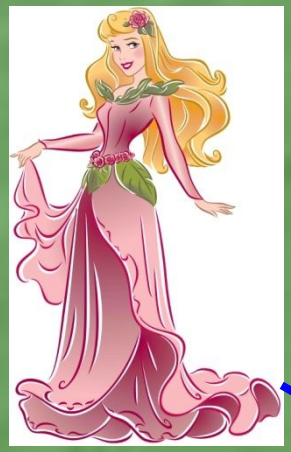

10 + 2

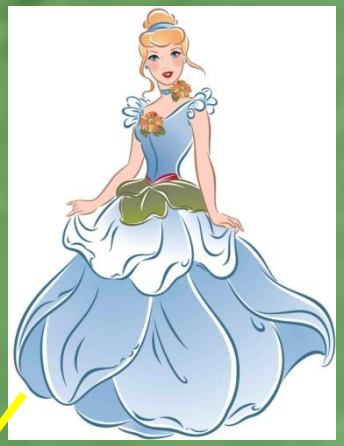

15 - 7

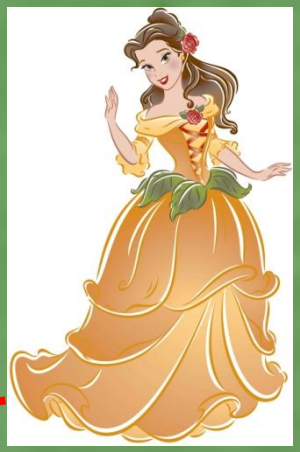

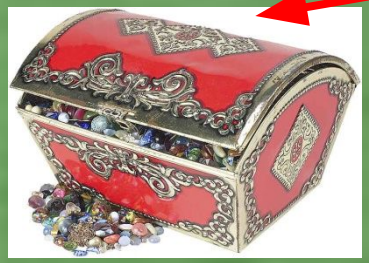

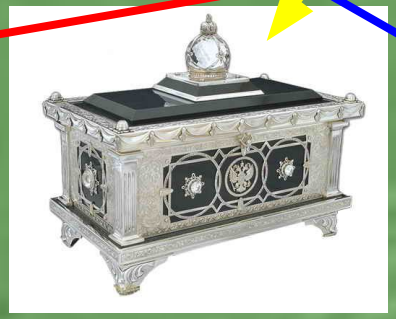

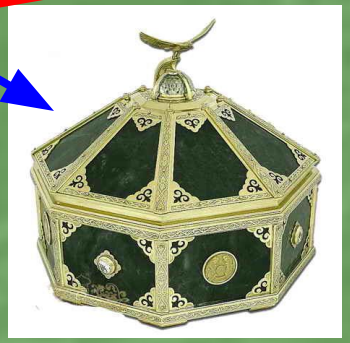

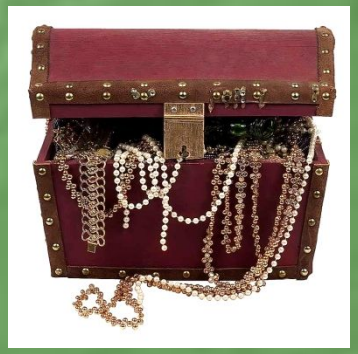

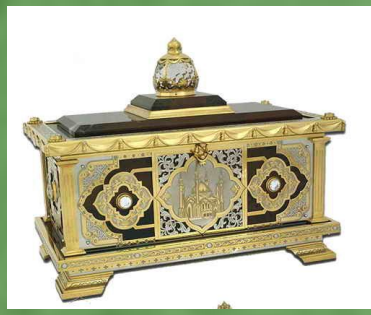

5 + 3

9 + 3

7 + 2

10 + 5

11 - 6

$3 \boxed{+} 1 = 4$

$4 \boxed{-} 2 = 2$

$5 \boxed{-} 4 = 1$

$3 \boxed{+} 4 = 7$

$7 \boxed{-} 2 = 5$

$2 \boxed{+} 3 = 5$

$2 \boxed{+} 4 = 6$

$6 \boxed{-} 3 = 3$

$4 \boxed{-} 3 = 1$

$7 \boxed{-} 3 = 4$