"Случайные события"

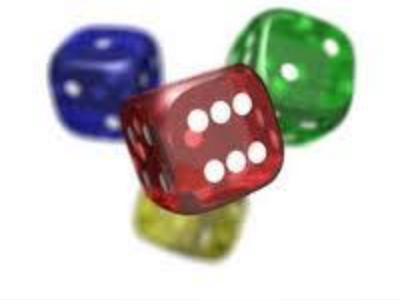

Обобщающий урок по главе 2

$$P(A) = \frac{m}{n}$$

P(A) – вероятность события А, *n* – общее число исходов, *m* – число исходов, благоприятствующих событию А.

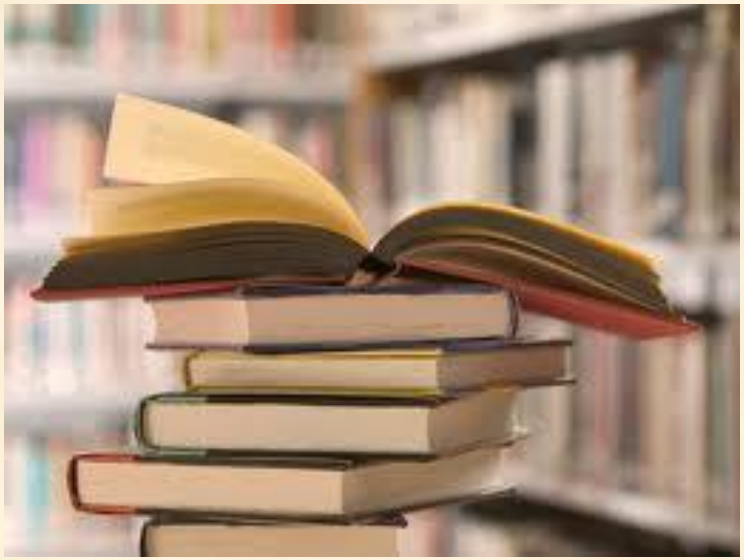

В портфеле лежат 4 книги: учебник математики, учебник английского языка, учебник истории и сборник фантастики. Из портфеля наугад вынимается книга. Какова вероятность вытащить какой-нибудь учебник? Вытащить учебник математики?

Задача № 4

		Игральный кубик					
		1	**2**	**3**	**4**	**5**	**6**
Монета	Орёл	О1	О2	О3	О4	О5	О6
	Решка	Р1	Р2	Р3	Р4	Р5	Р6

$$P(A) = \frac{1}{12}$$

$$P(A) = \frac{3}{12} = \frac{1}{4}$$

Задача № 5 (1)

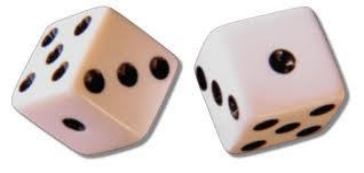

		Черная кость					
		1	2	3	4	5	6
Белая кость	1	11	12	13	14	15	16
	2	21	22	23	24	25	26
	3	31	32	33	34	35	36
	4	41	42	43	44	45	46
	5	51	52	53	54	55	56
	6	61	62	63	64	65	66

$$P(A) = \frac{9}{36} = \frac{1}{4}$$

Задача № 5 (2)

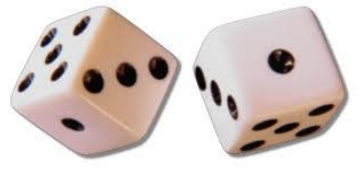

		Черная кость					
		1	2	3	4	5	6
Белая кость	1	11	12	13	14	15	16
	2	21	22	23	24	25	26
	3	31	32	33	34	35	36
	4	41	42	43	44	45	46
	5	51	52	53	54	55	56
	6	61	62	63	64	65	66

$$P(B) = \frac{2}{36} = \frac{1}{18}$$

Задача № 7

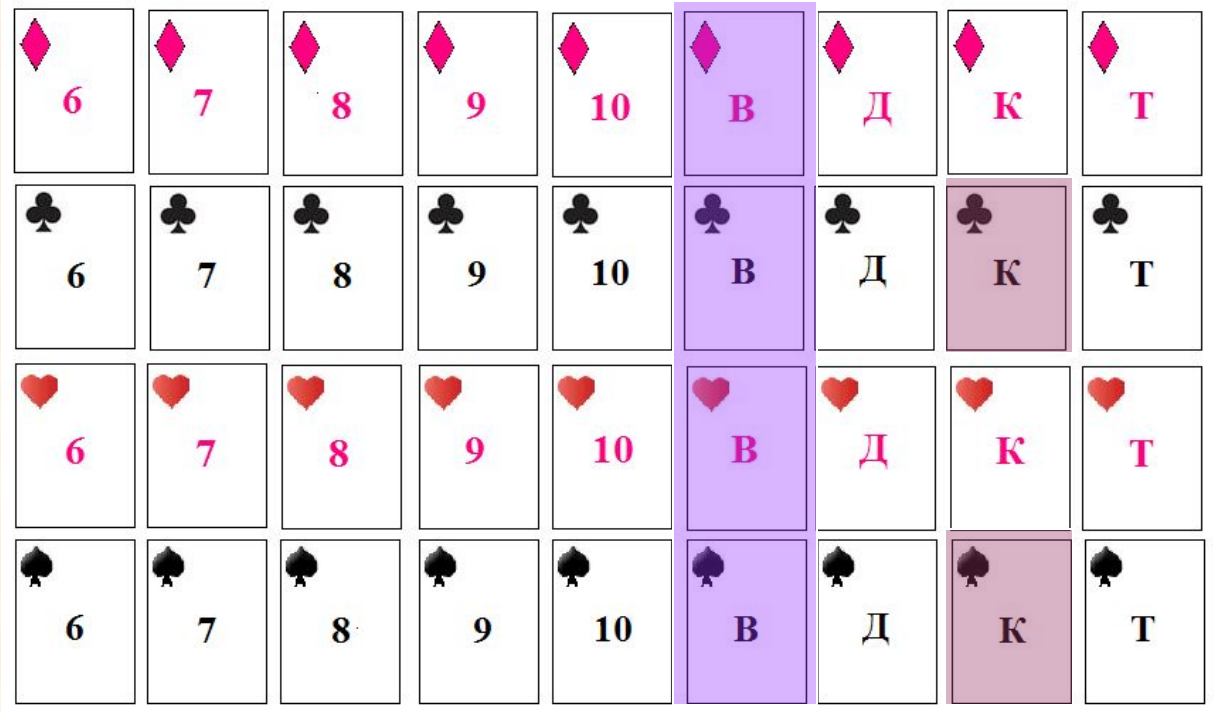

$$P(A) = \frac{4}{36} = \frac{1}{9}$$

$$P(B) = \frac{2}{36} = \frac{1}{18}$$

Графы

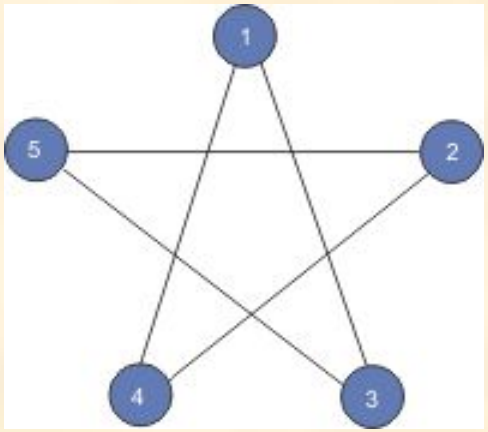

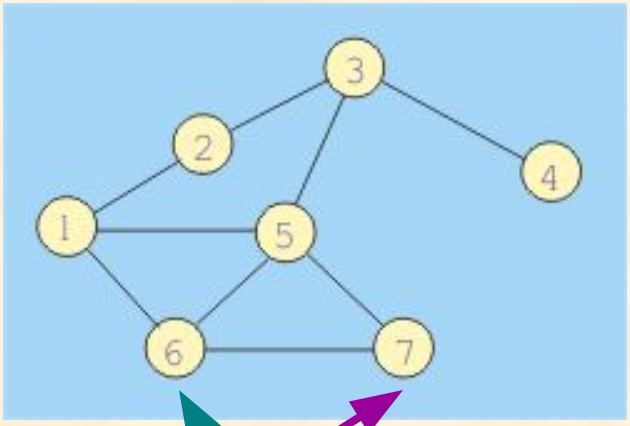

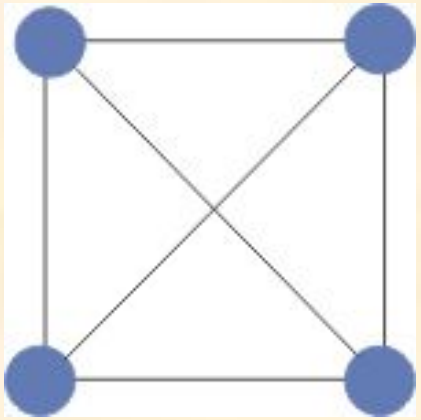

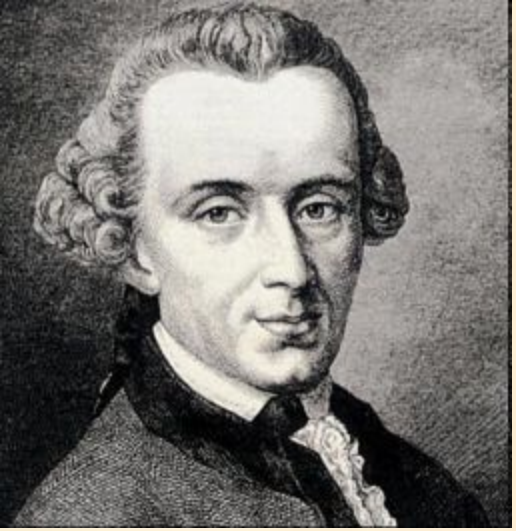

Чётные вершины

Нечётные вершины

Графы

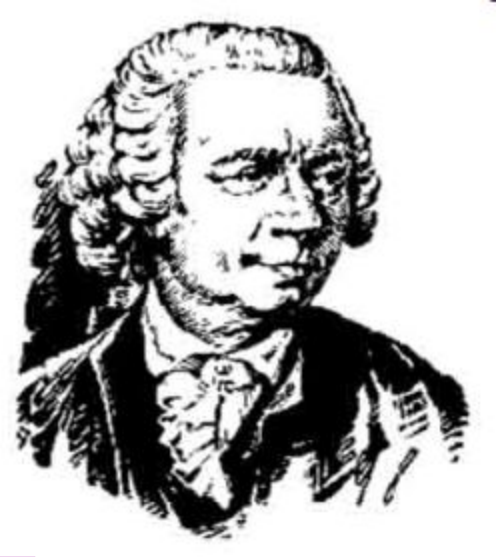

Иммануил Кант

Леонард Эйлер

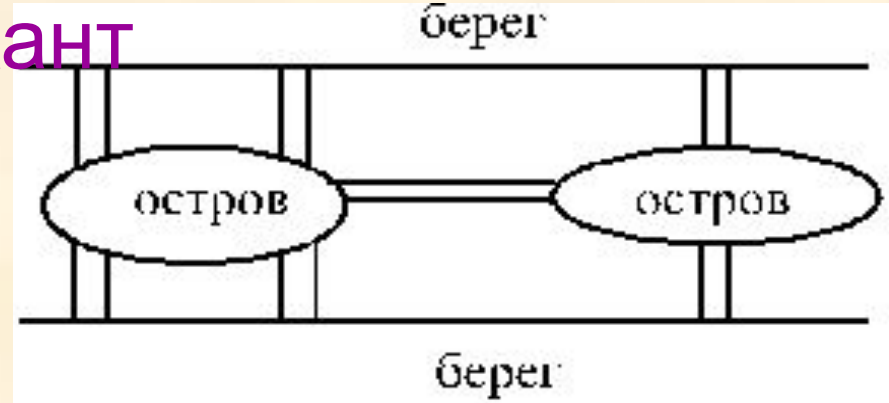

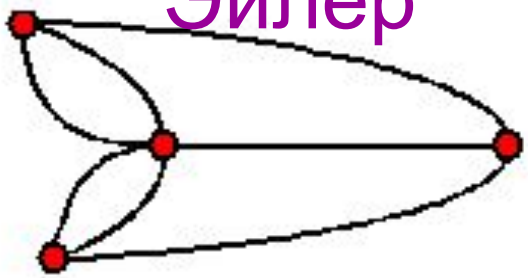

Четыре нечётные вершины, следовательно, невозможно пройти по всем мостам

Задача № 11 (1,3)

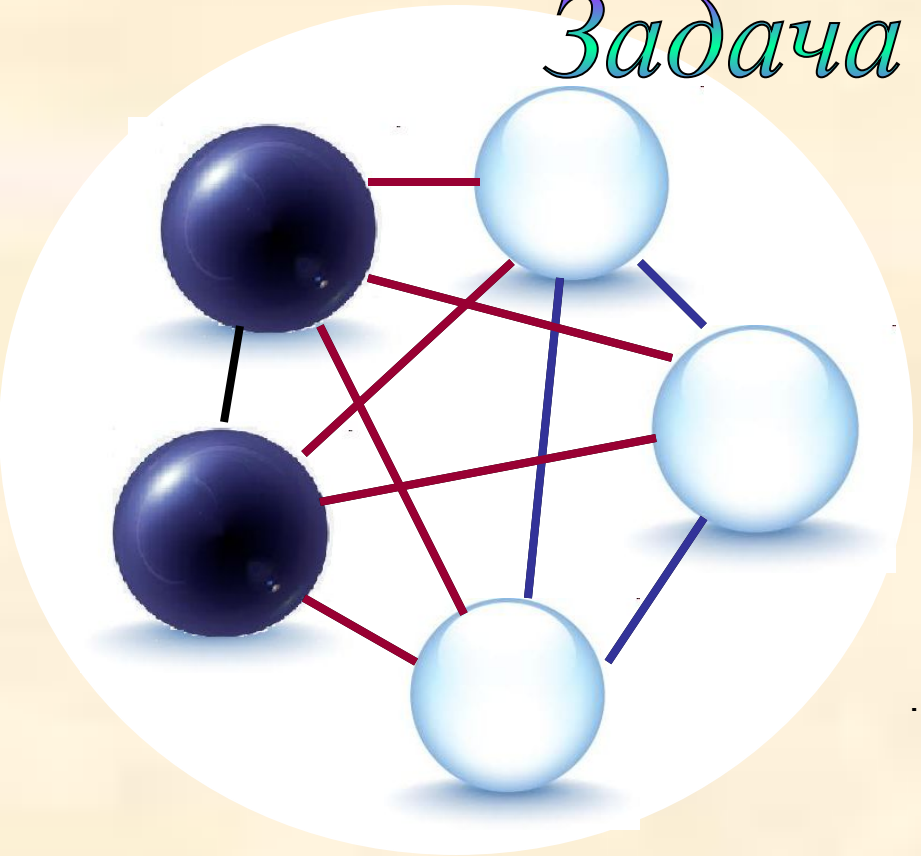

n =10

1) Событие А: два взятых наугад шара оказались белыми;

$$P(A) = \frac{3}{10}$$

3) Событие В: два взятых наугад шара оказались черным и белым;

$$P(B) = \frac{6}{10} = \frac{3}{5}$$

Ответы к тесту

1 вариант
1 б, 2 а, 3 б.

2 вариант
1 в, 2 б, 3 в.

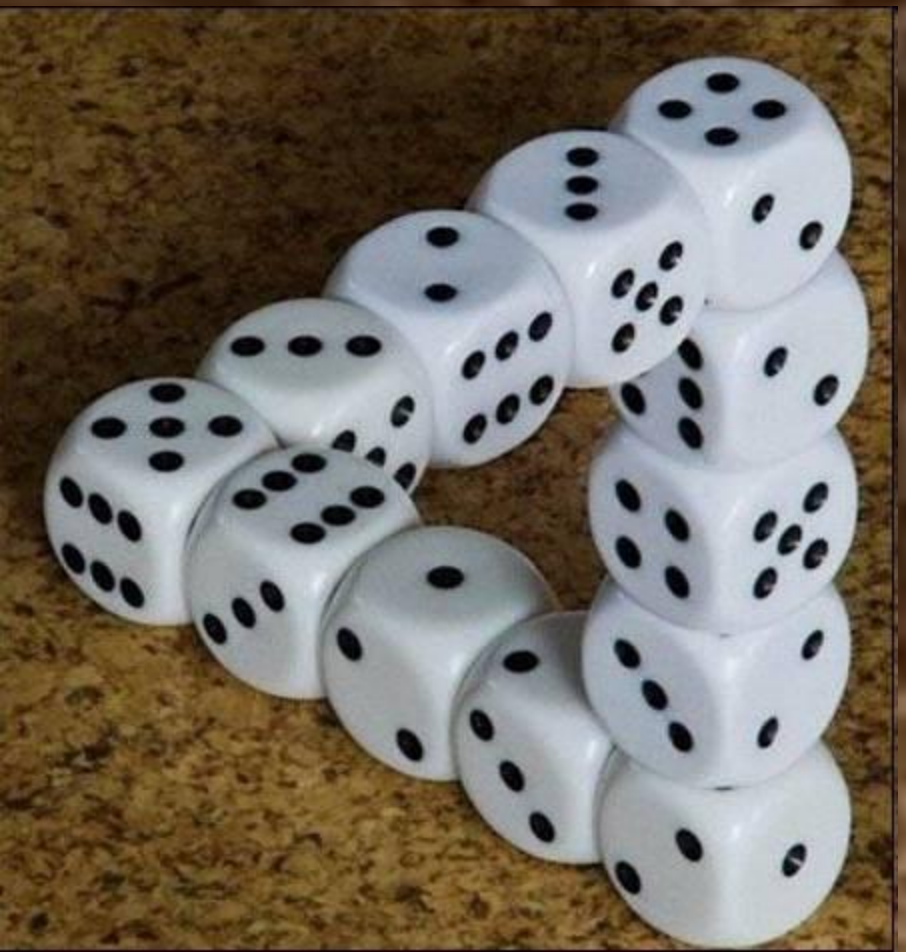

Домашнее задание:

№ *5(3,4),*
№ *7 (3,4),*
№ *11 (2,4,5),*

Урок подготовлен
учителем МБОУ лицей №*1*
г. Семёнова
Нижегородской области
Чечиной О. Ю.
2012 г.