Урок математики1 класс МК ОУ СОШ №25 Учитель:Арабачян Наира Семеновна

- **Тема урока**: Числа от 1 до 10.
- **Цель урока**:
- создать условия для закрепления приемов работы с нумерацией чисел от 1 до 10 ;
- отрабатывать навыки устных вычислений в пределах 10 ;
- воспитывать интерес и любознательность к математике и ИКТ .

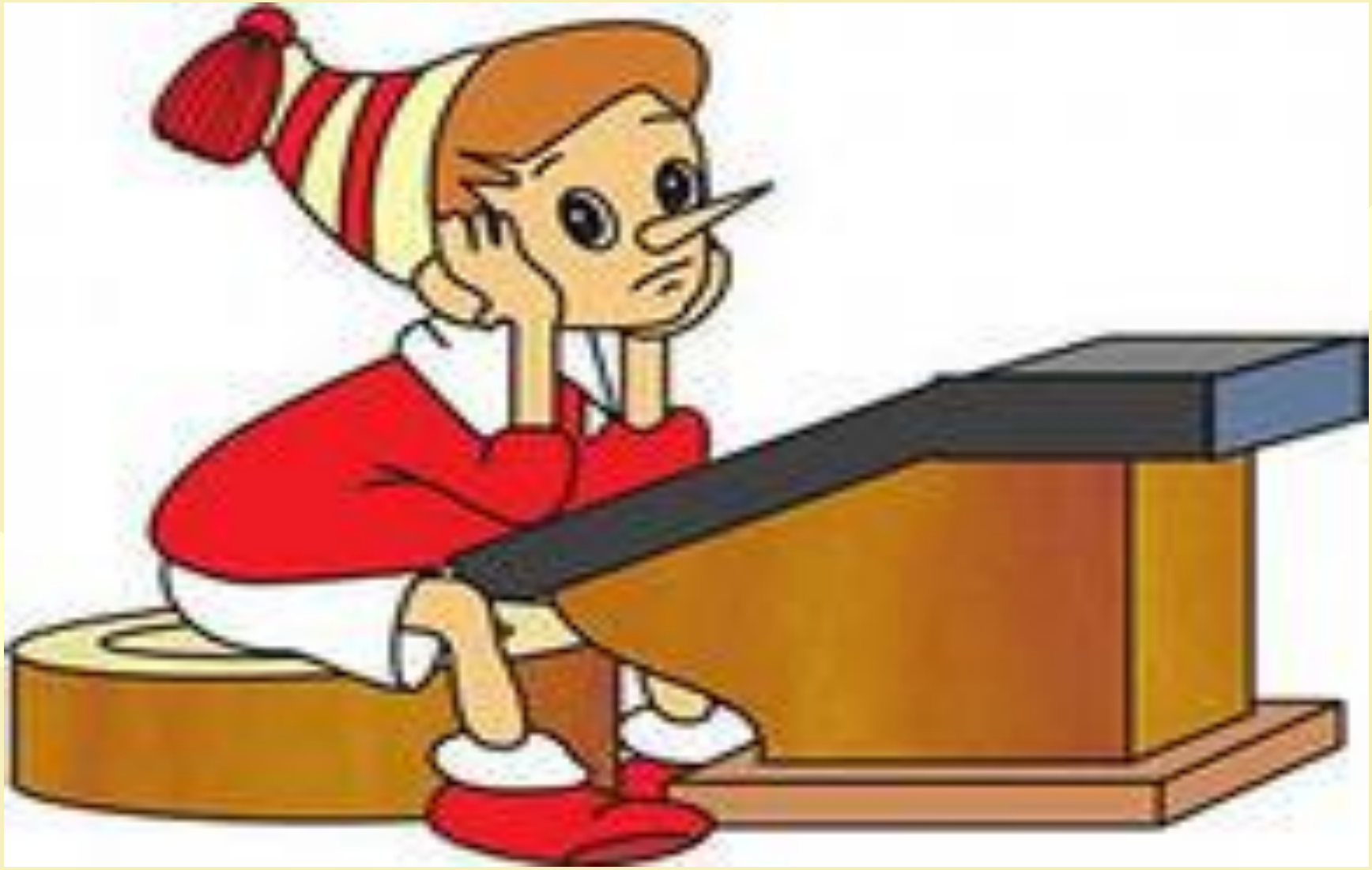

Повторение

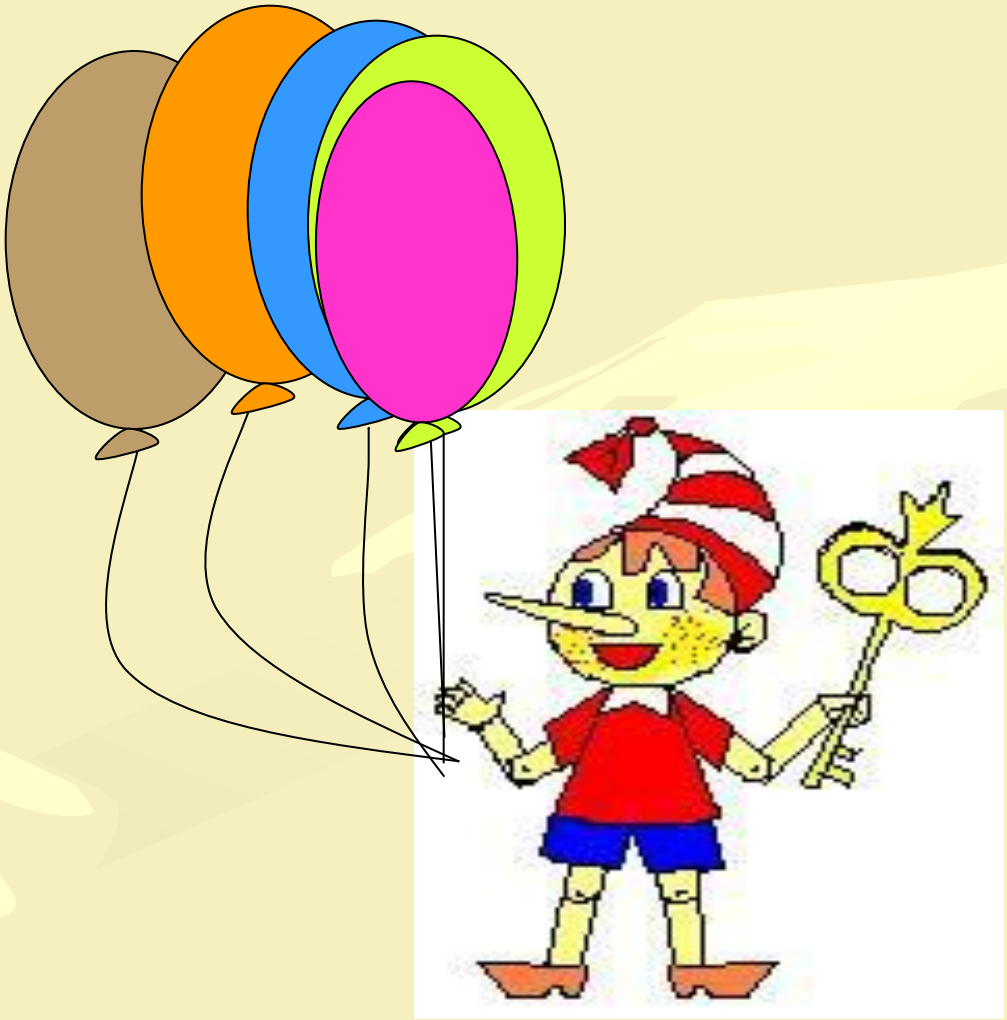

Работа в тетради

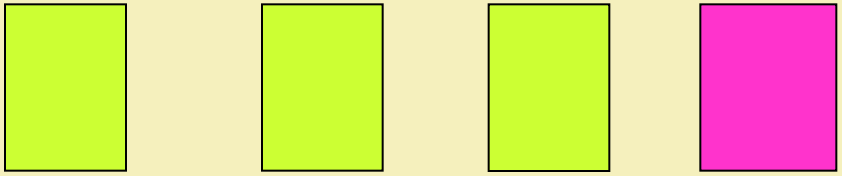

3+1=4

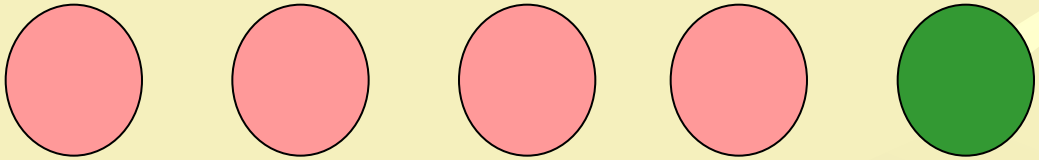

4+1=5

Работа в тетрадях

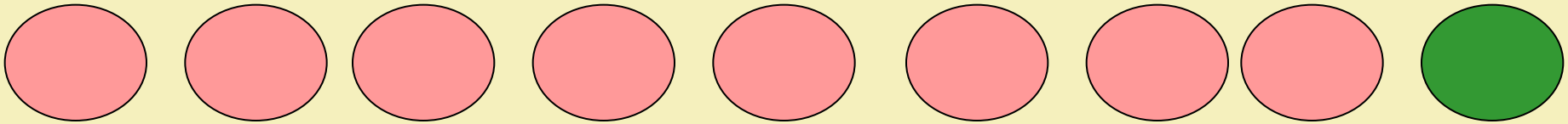

8 + 1 = 9

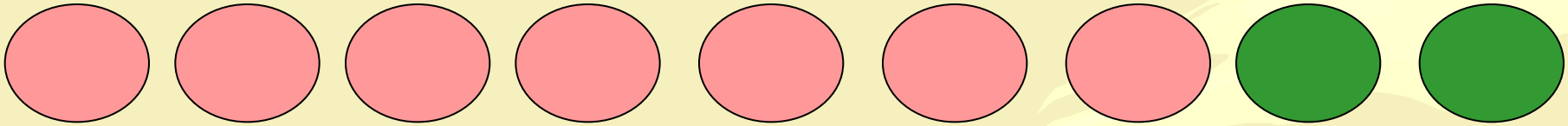

7 + 2 = 9

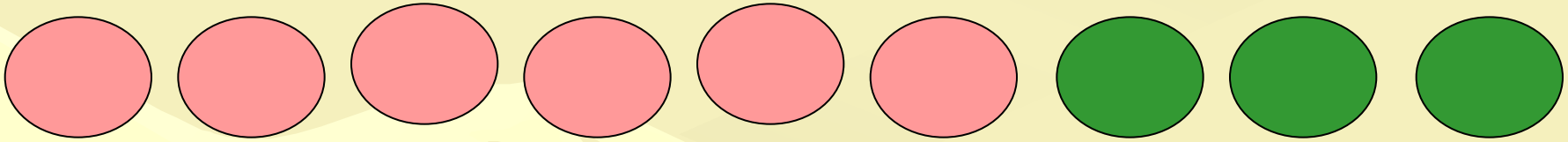

6 + 3 = 9

Сказка

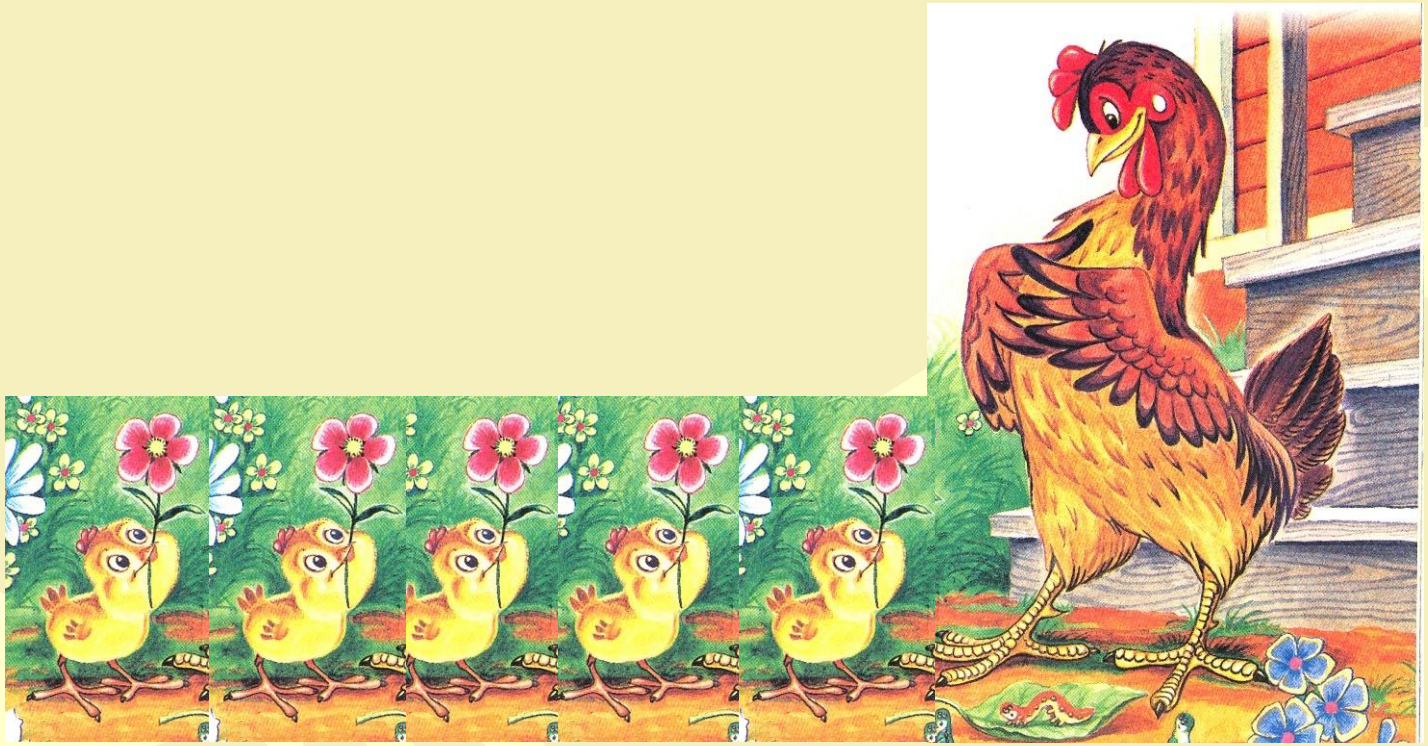

1 + 1 + 1 + 1 + 1

Состав числа 5

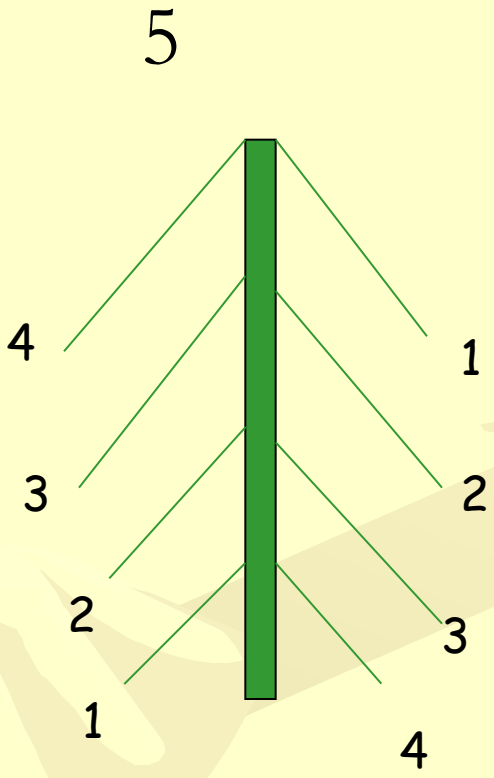

Состав числа 6

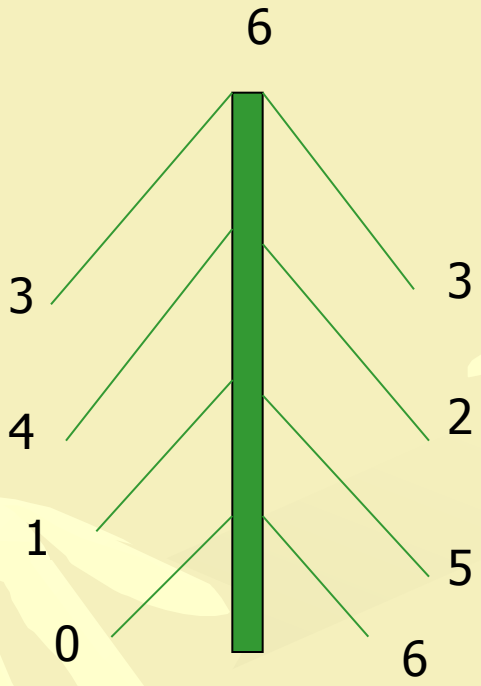

Состав числа 7

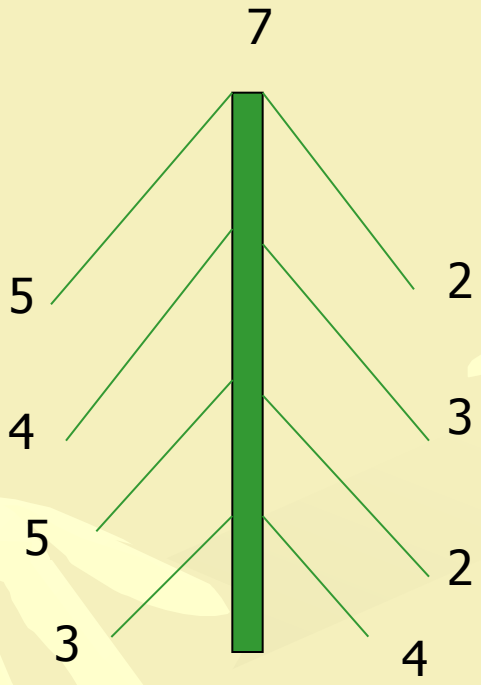

Геометрические фигуры

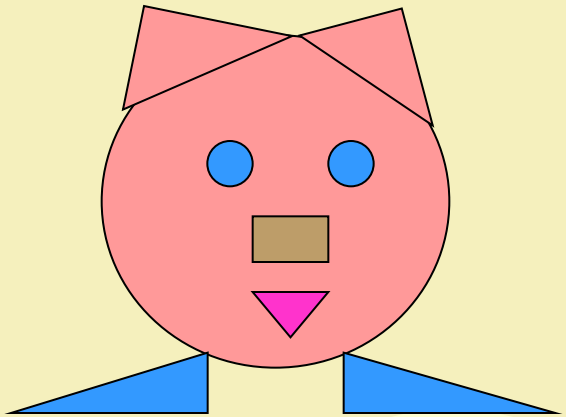

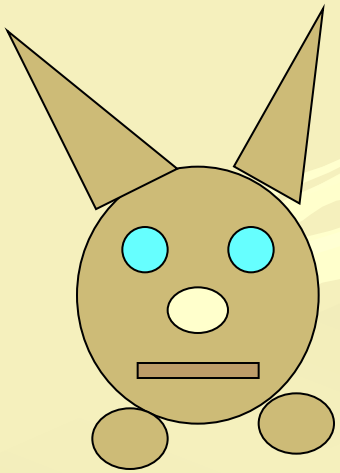

Игра «Прибавляем 1 и вычитаем 1»

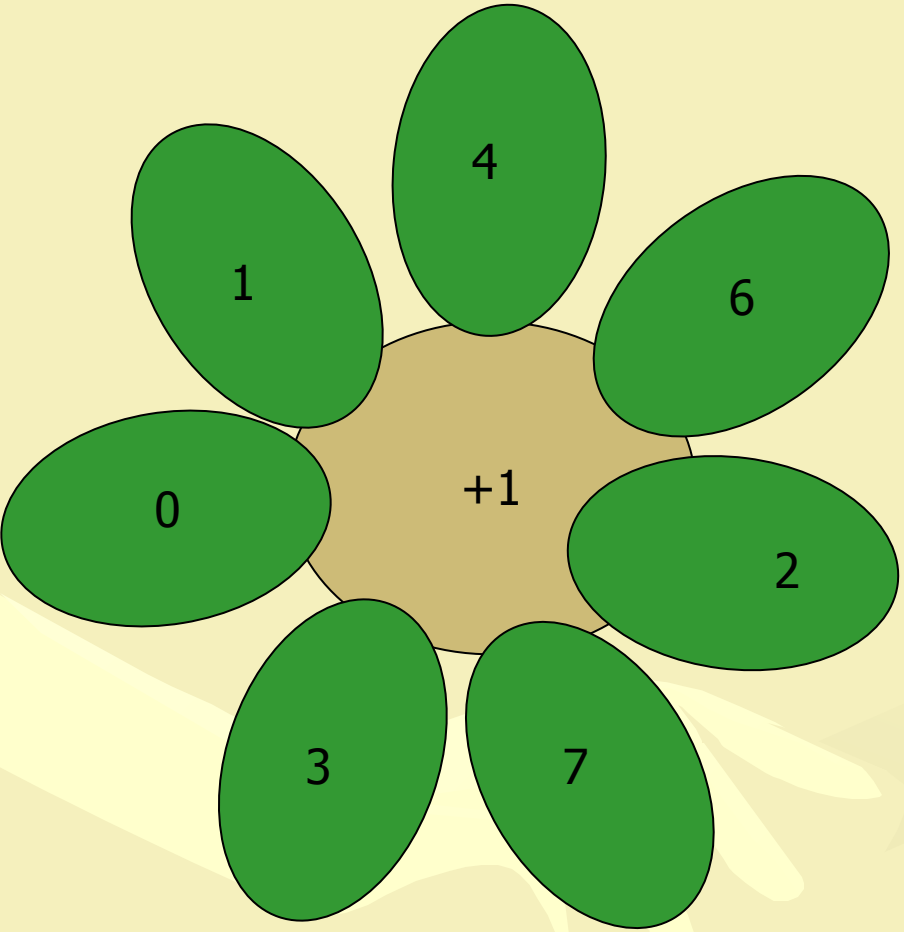

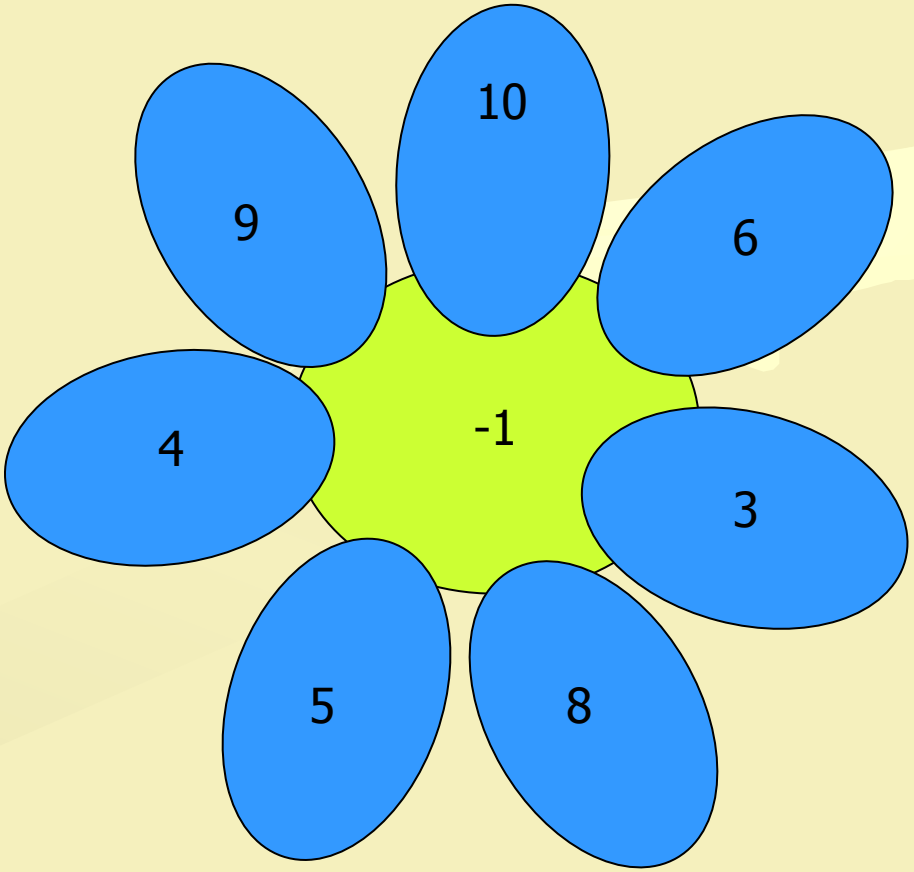

8 Игра «Отпусти рыбку в море»

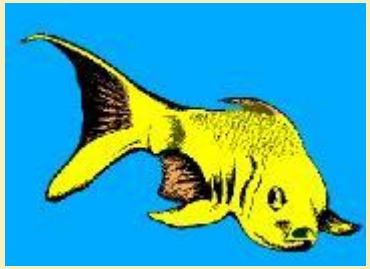

5+2=

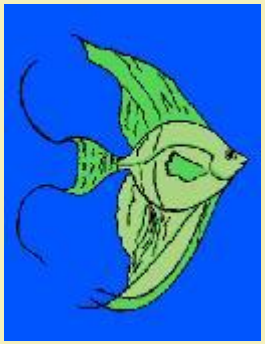

4+2=

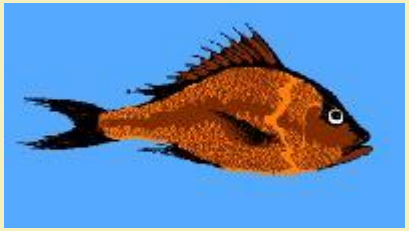

6+3=

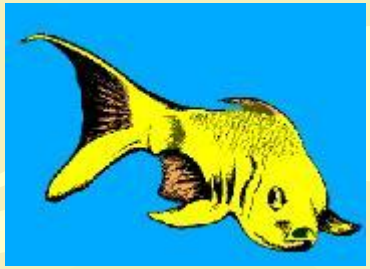

5+4=

Какие карточки перевернуты?

10 7 6 3

8 6 5 2 1

Поставить знаки >, <, =.

8 ☐ 9

7 ☐ 6

3 ☐ 5

4 ☐ 4

Весёлый счё

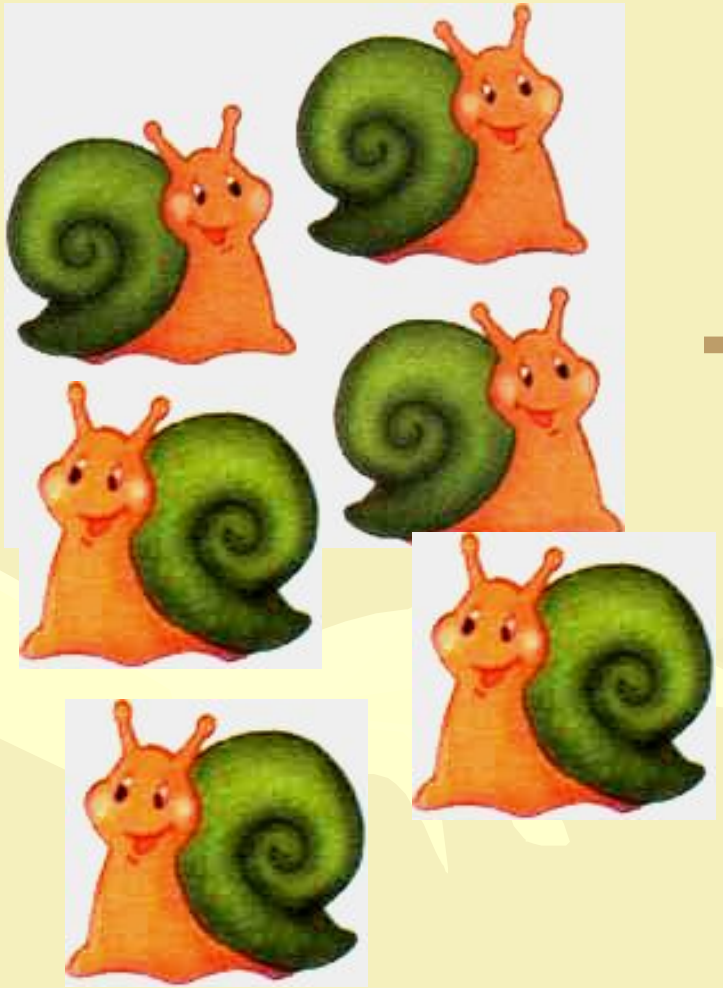

+

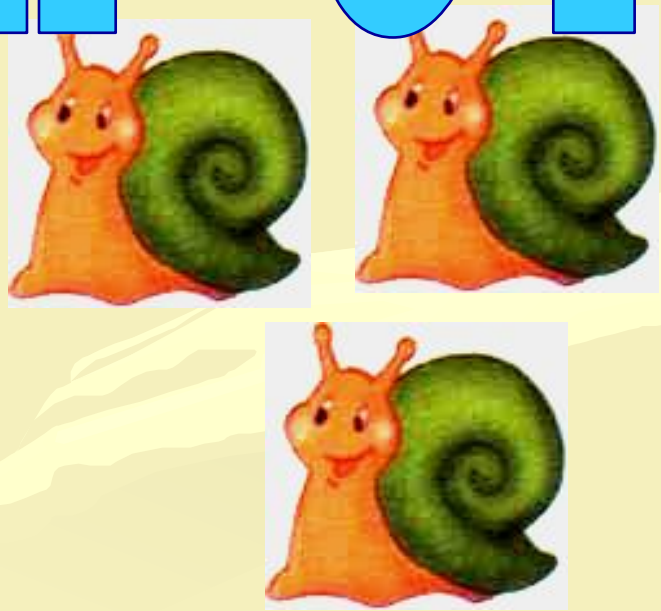

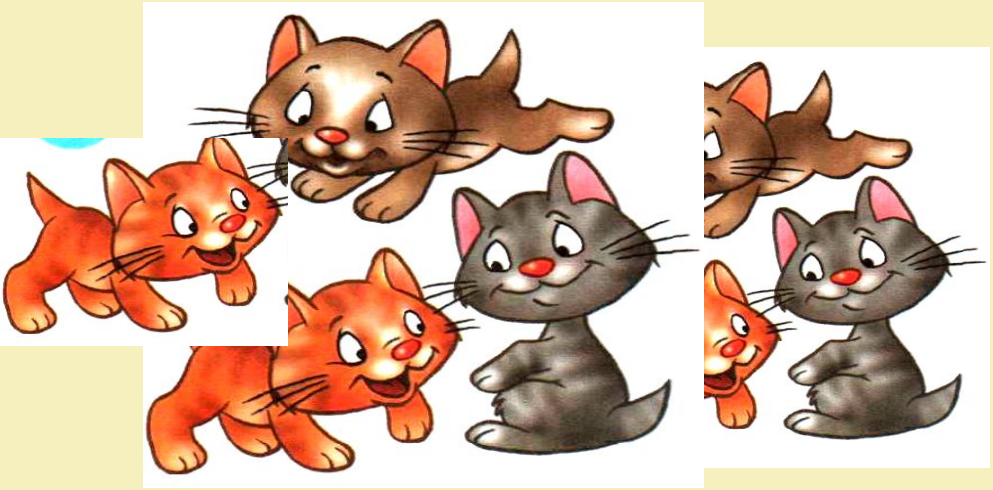

-

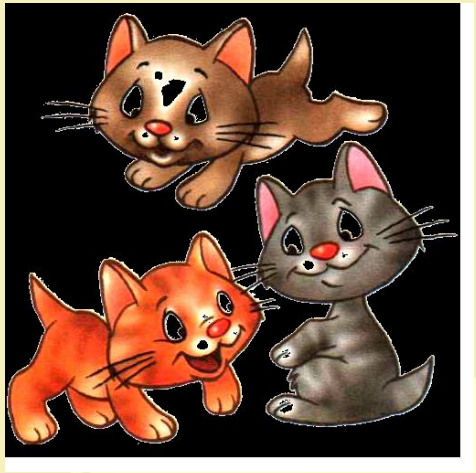

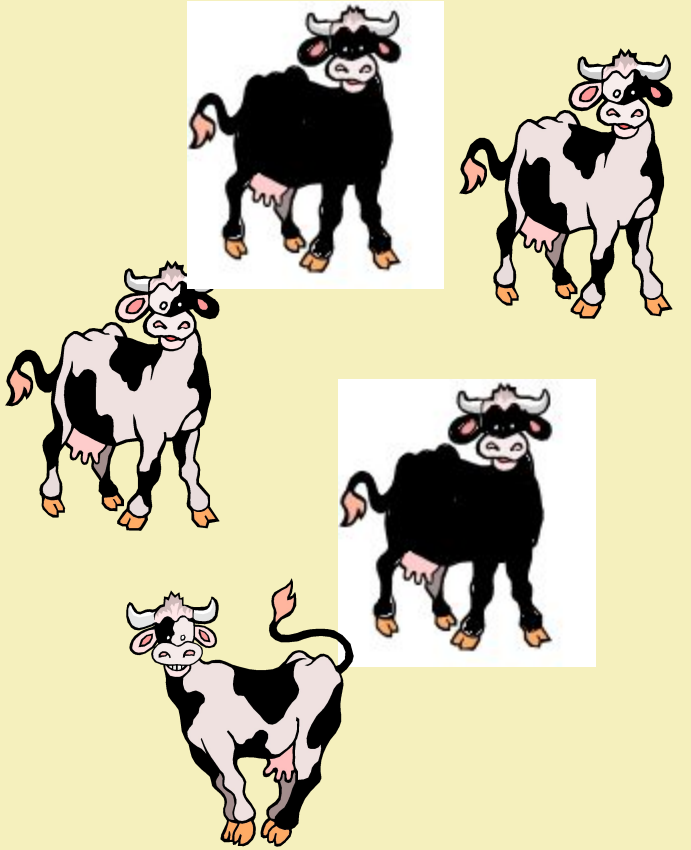

–

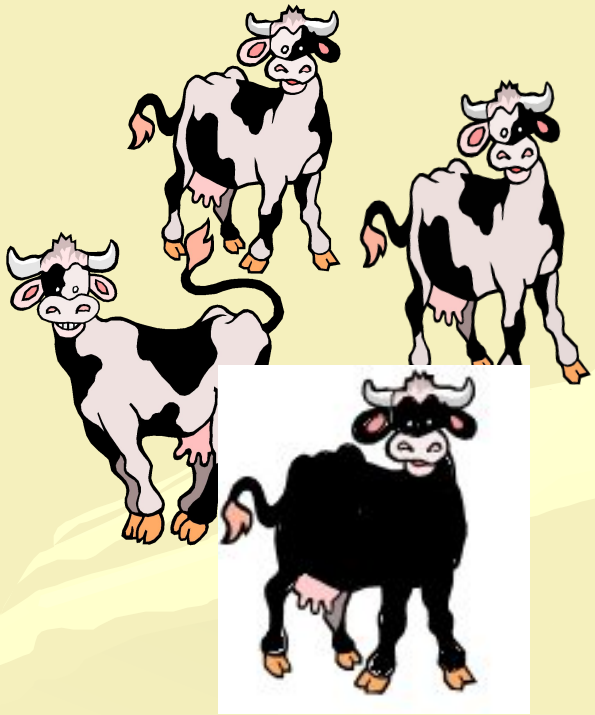

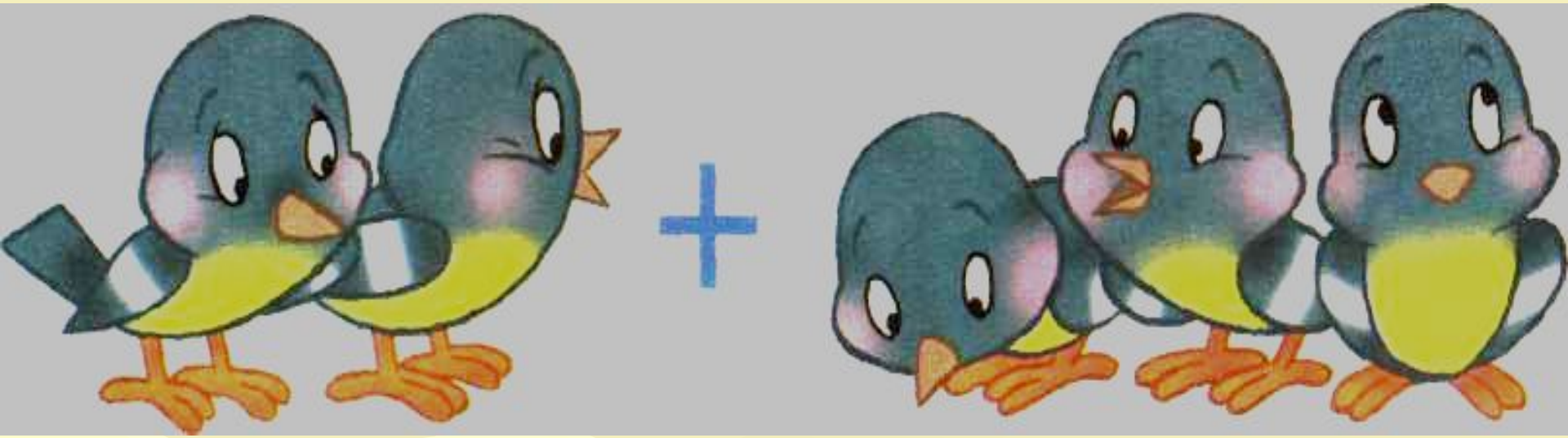

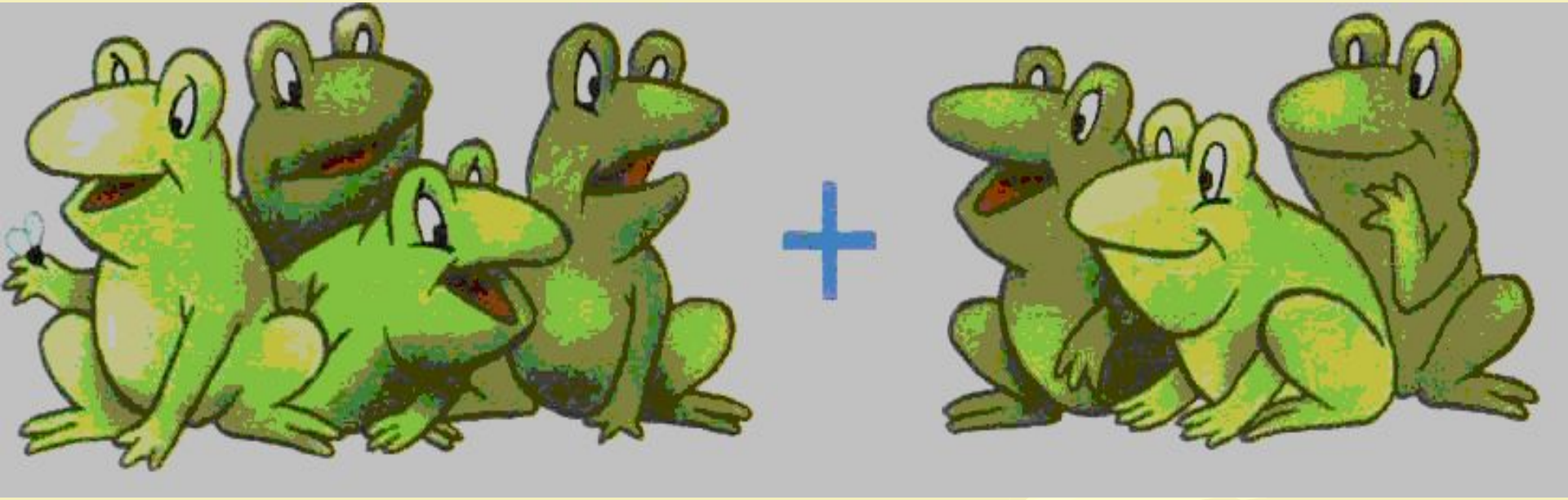

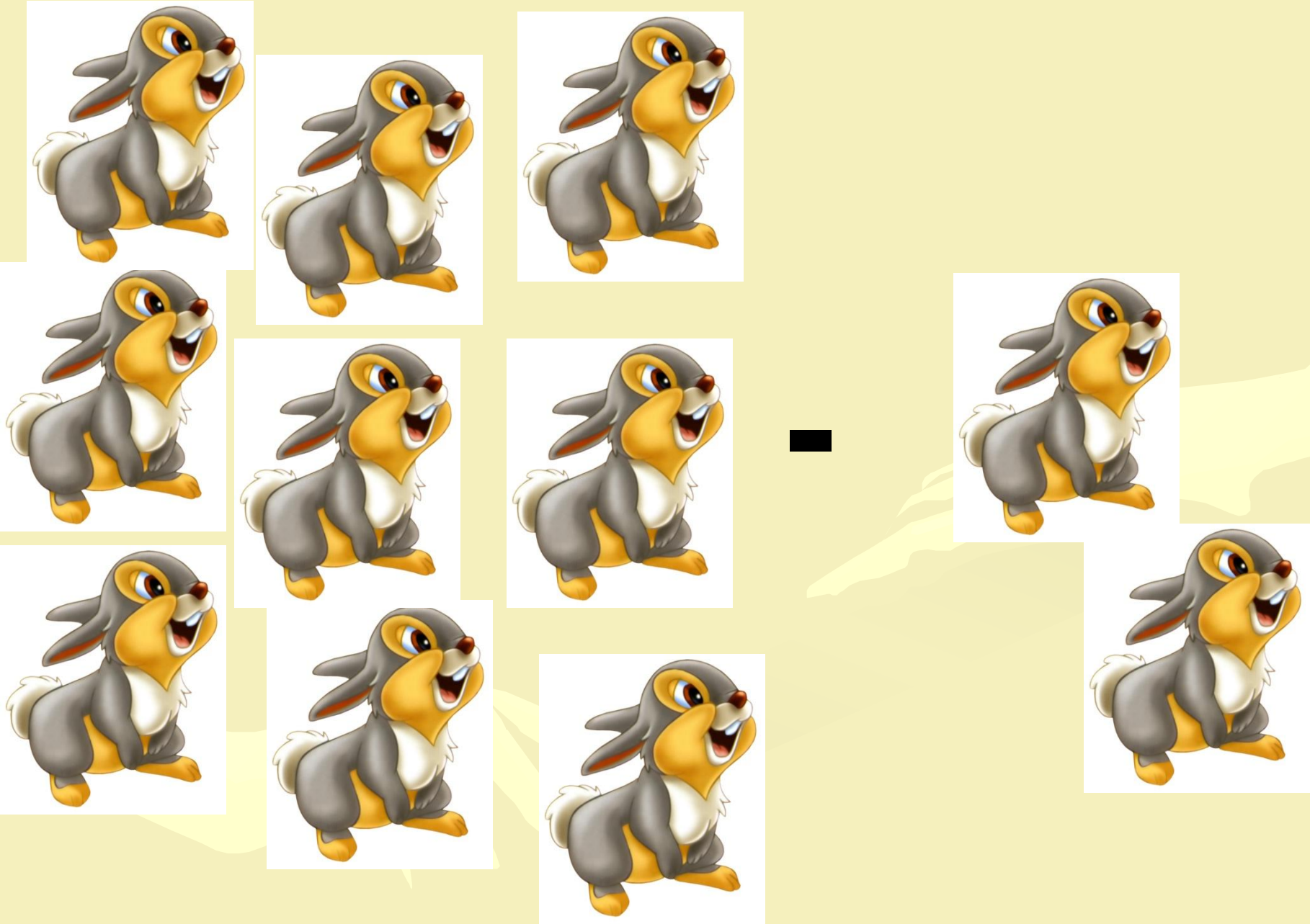

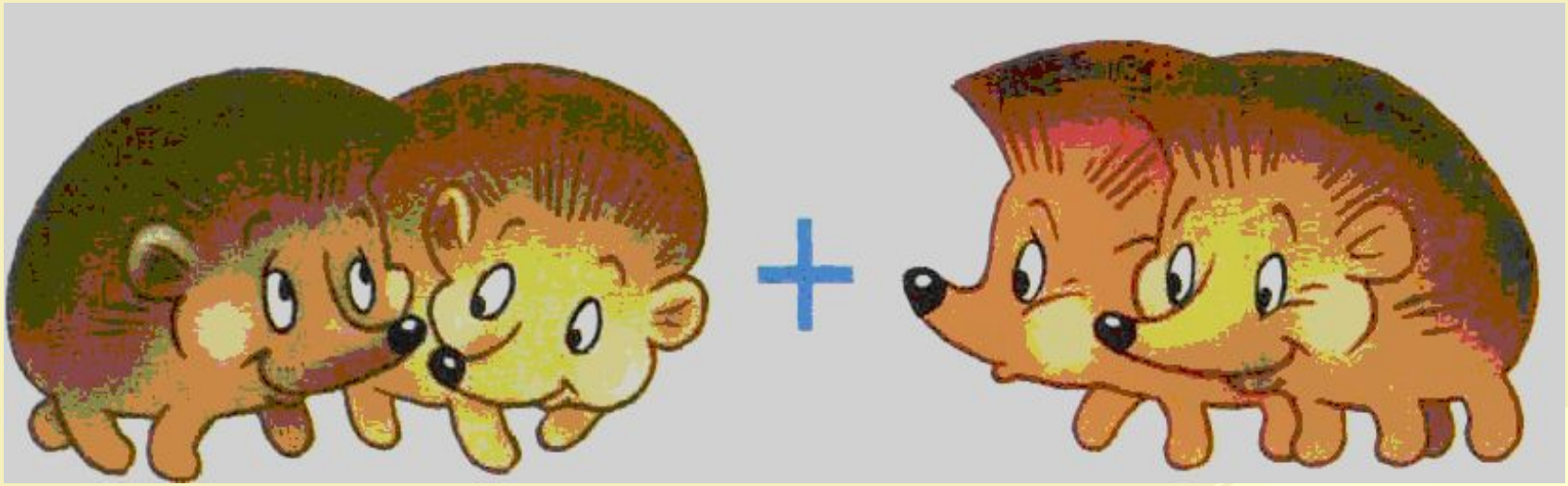

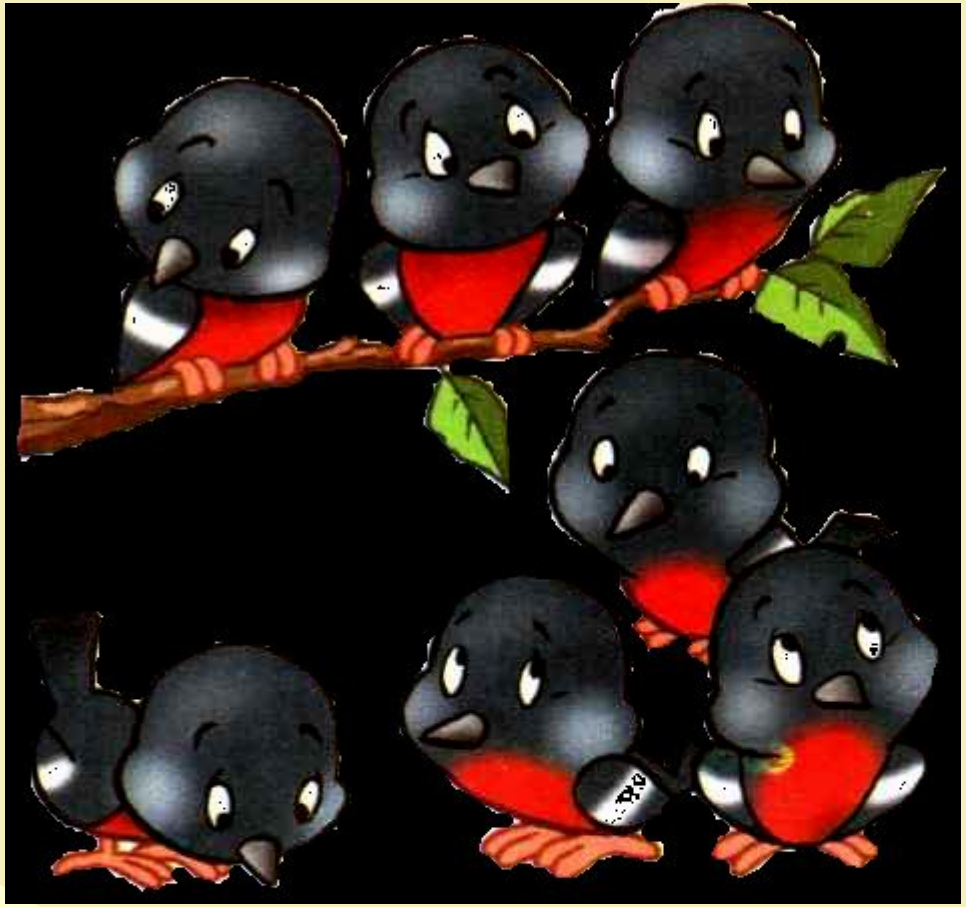

–

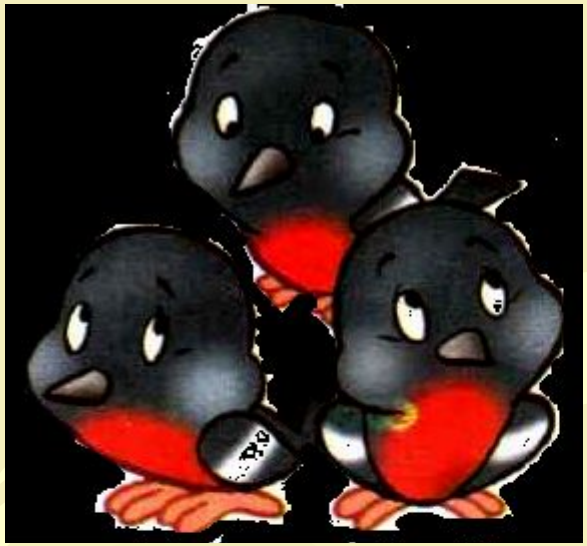

Найди пропущенное число

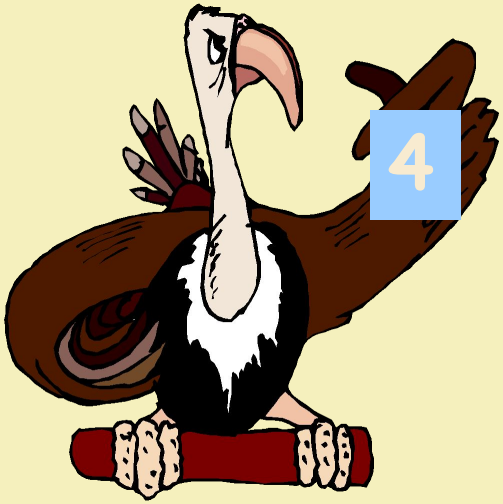

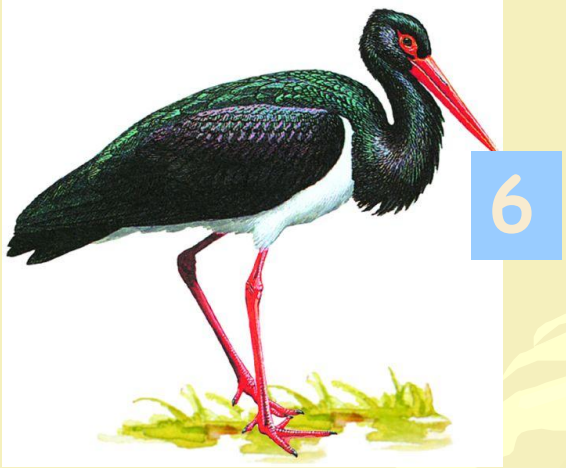

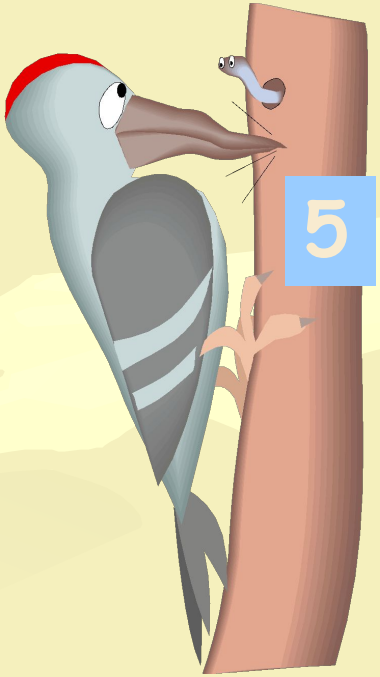

	-2		+1		-7		+5		-1	
8	→	6	→	7	→	0	→	5	→	4

ПРИДУМАЙ ЗАДАЧУ

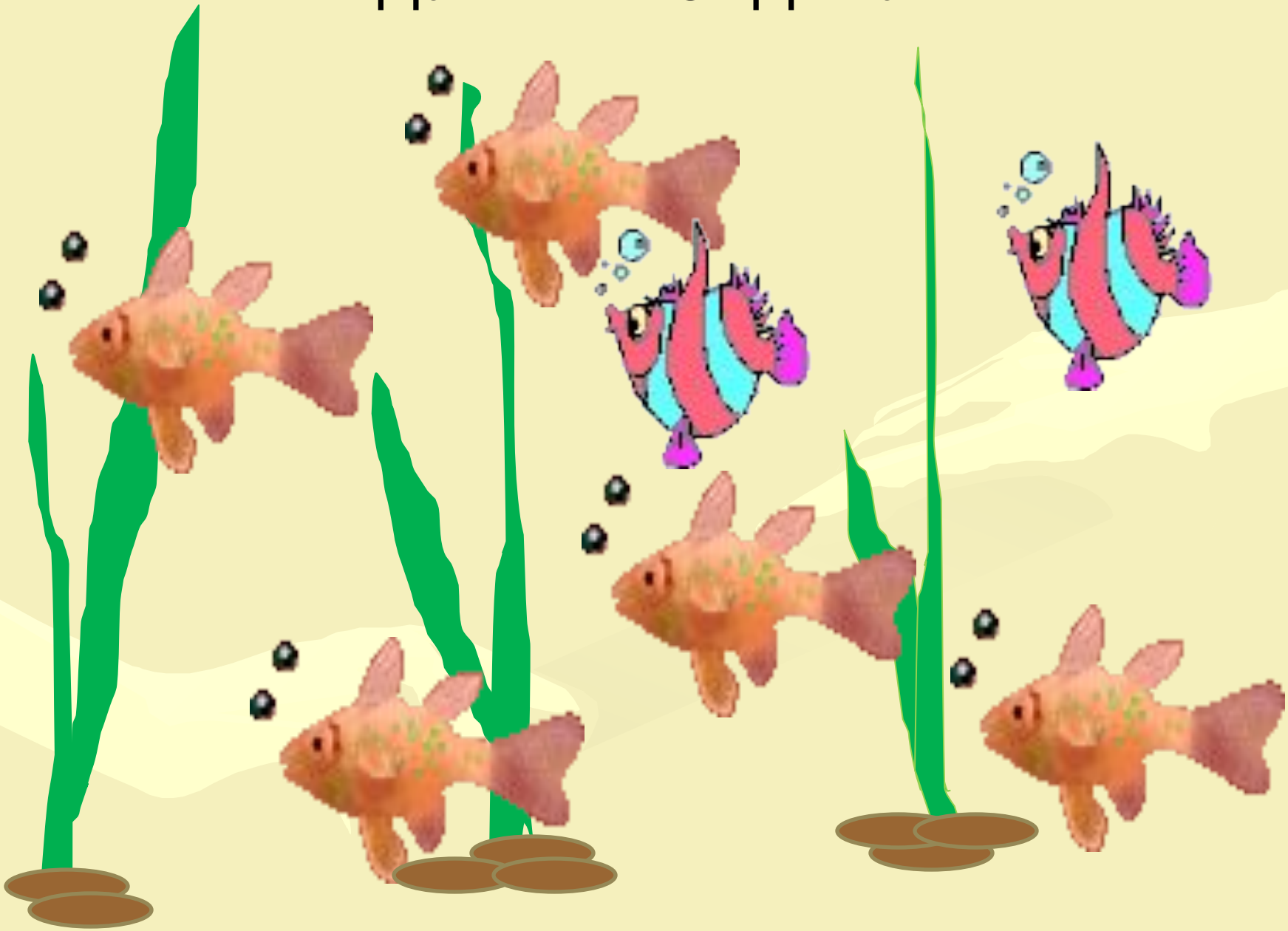

Каким этажом сверху будет шестой этаж девятиэтажного дома?

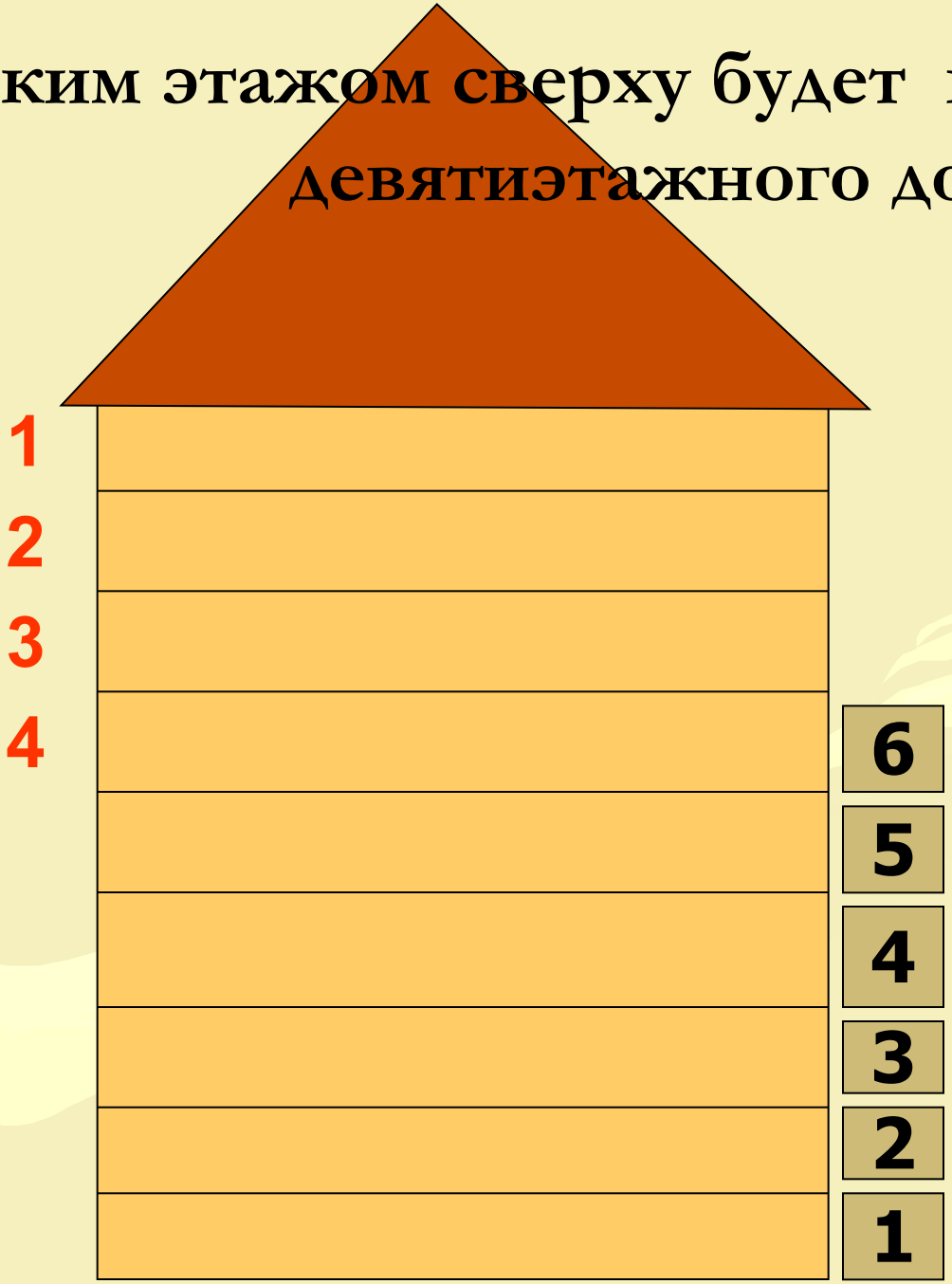

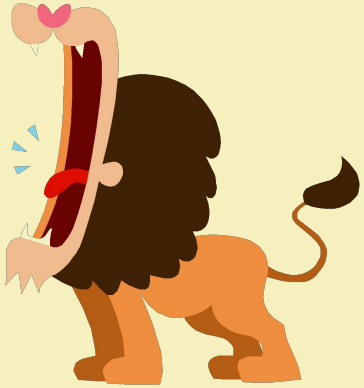

КТО ЕСТЬ КТО?

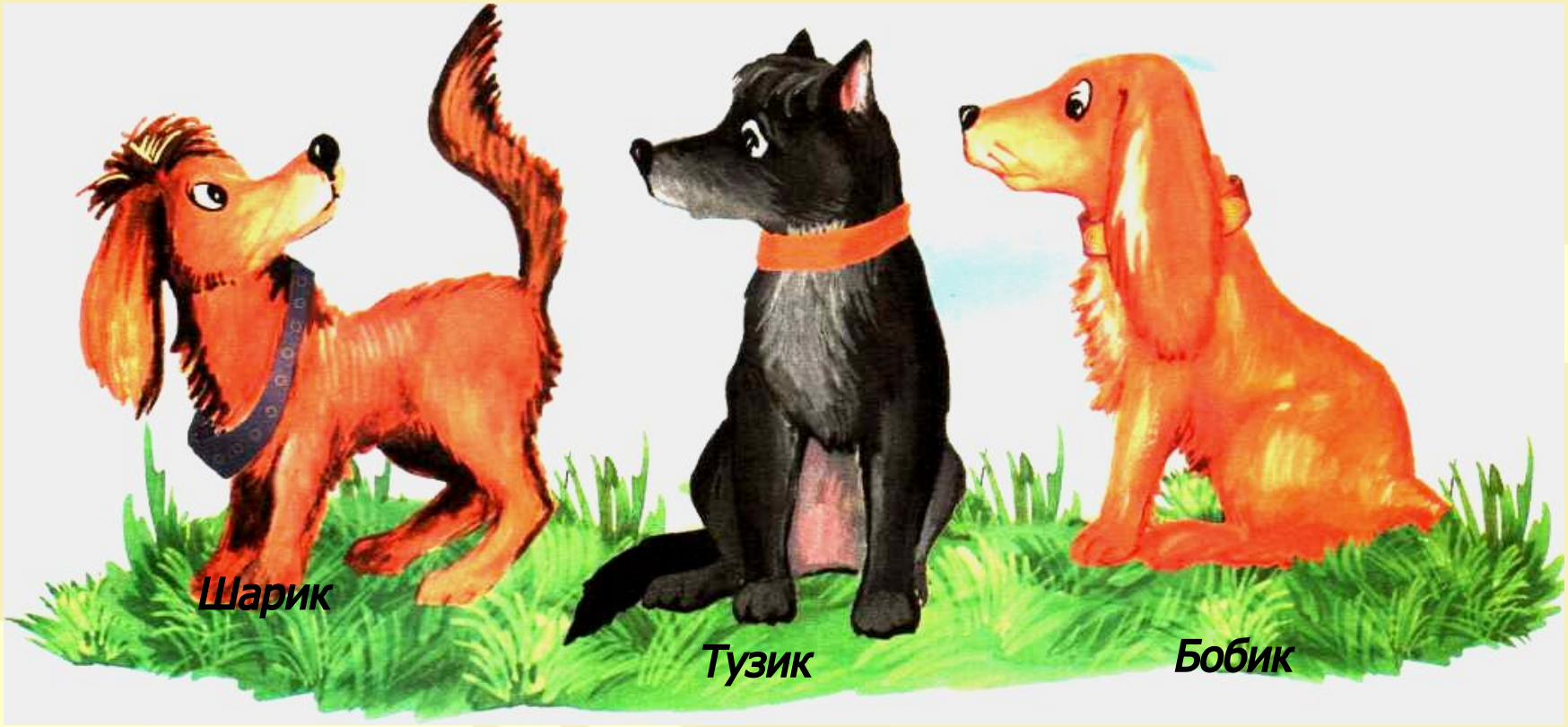

Трёх щенков назвали Бобик, Шарик и Тузик.
У Бобика длинные уши. У Шарика длинный хвост.
А Тузик сидит в середине.

КТО ЕСТЬ КТО?

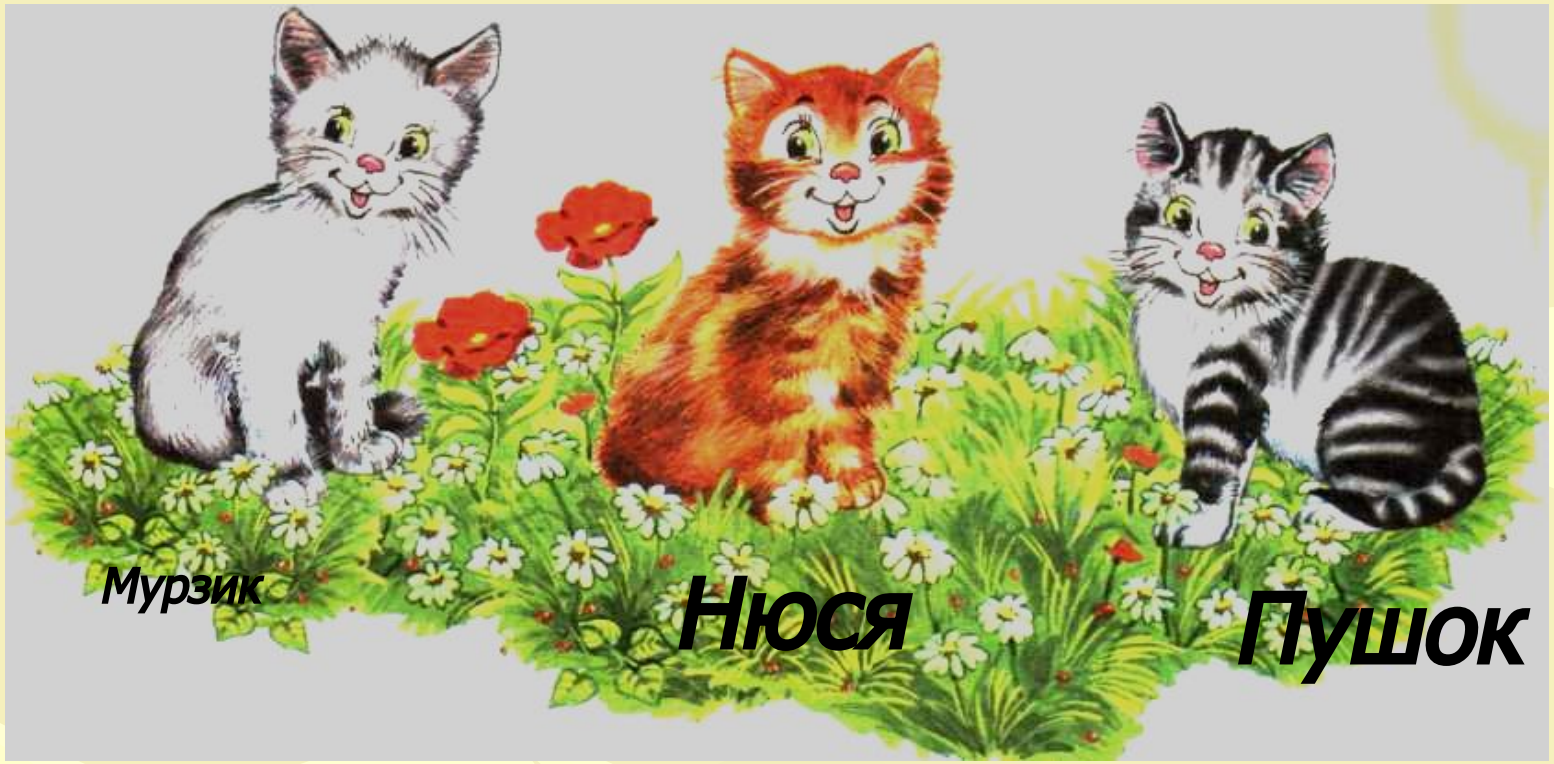

Это Нюся, Пушок и Мурзик.
Нюся и Мурзик не полосатые.
Справа от Нюси сидит Пушок.

Составьте запись по рисунку.

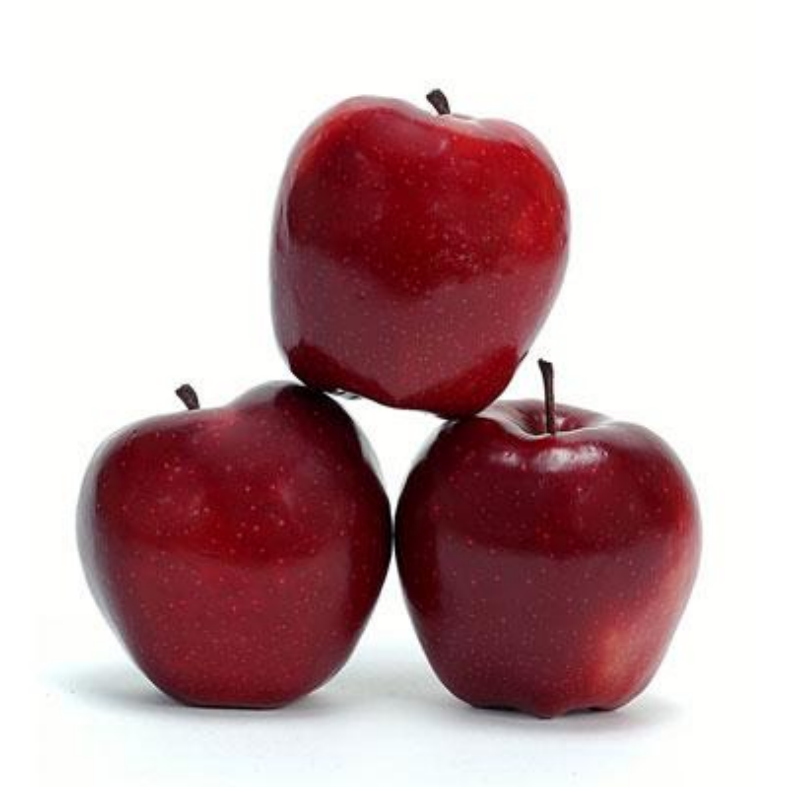

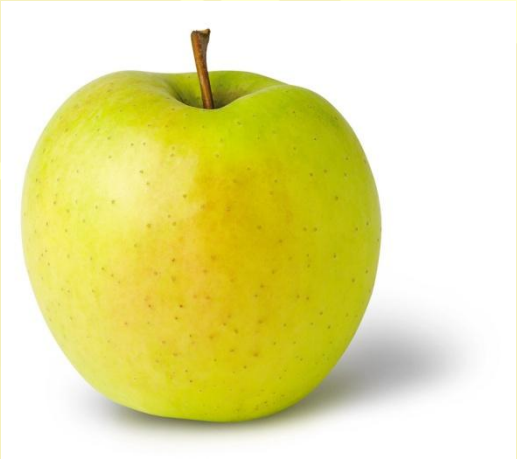

3+1=4

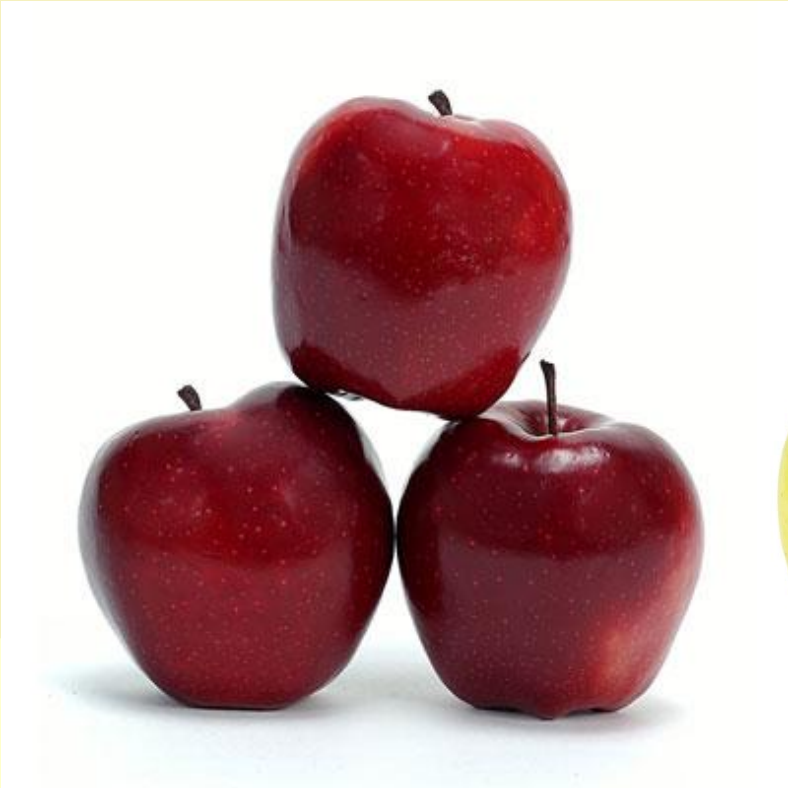

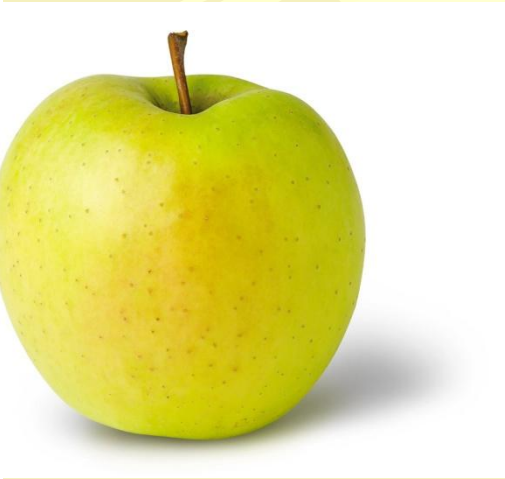

3+4=7

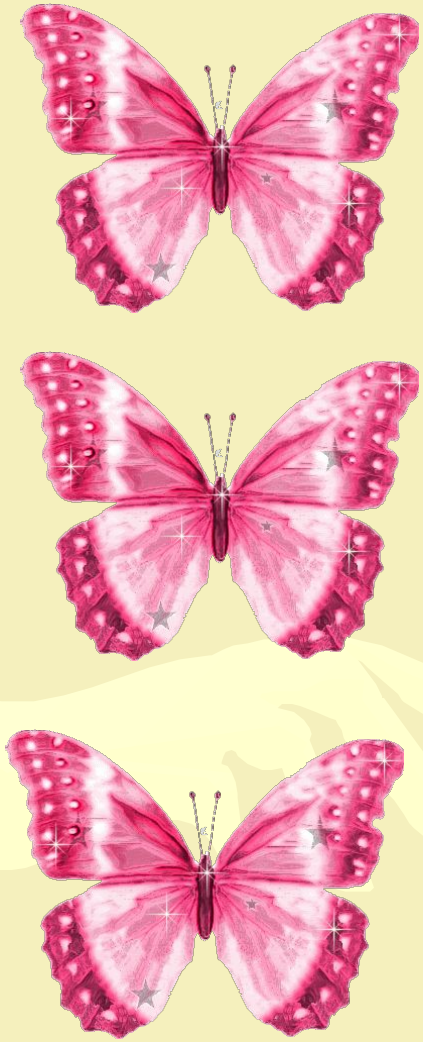

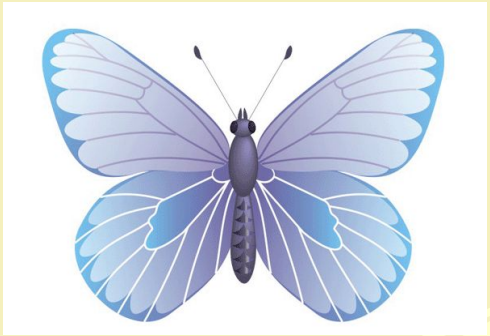

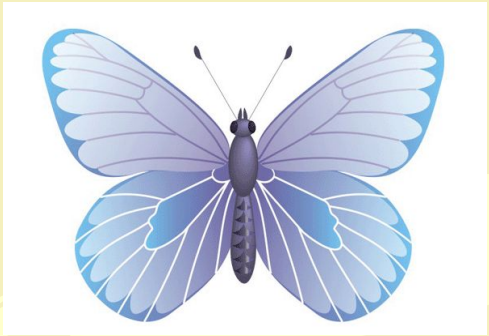

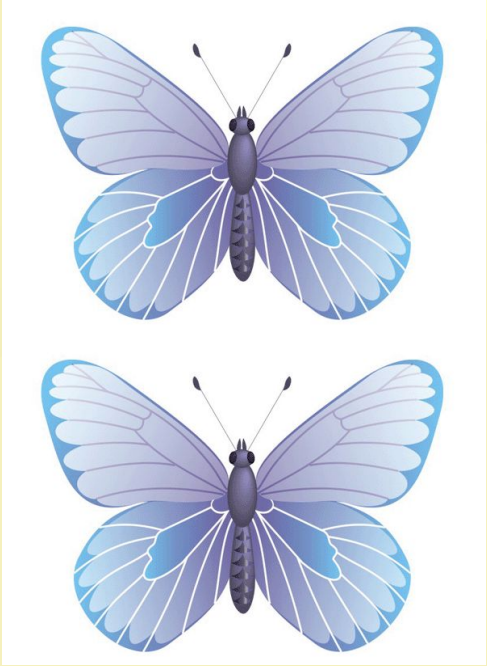

Составьте запись по рисунку.

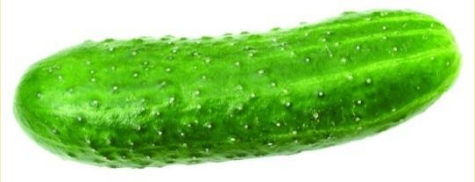

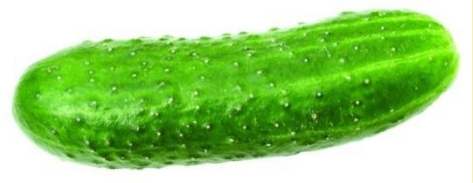

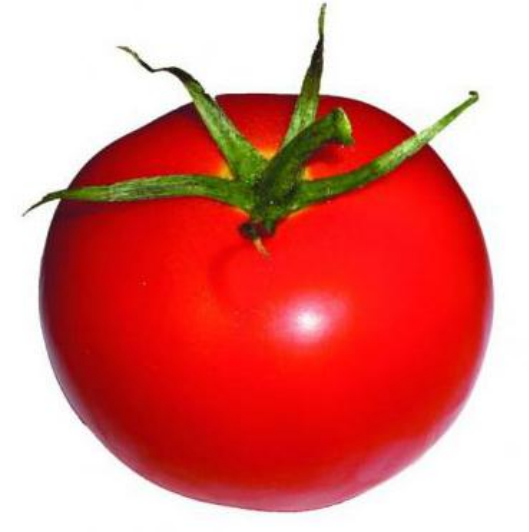

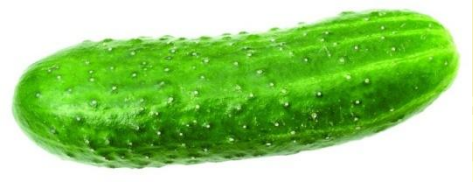

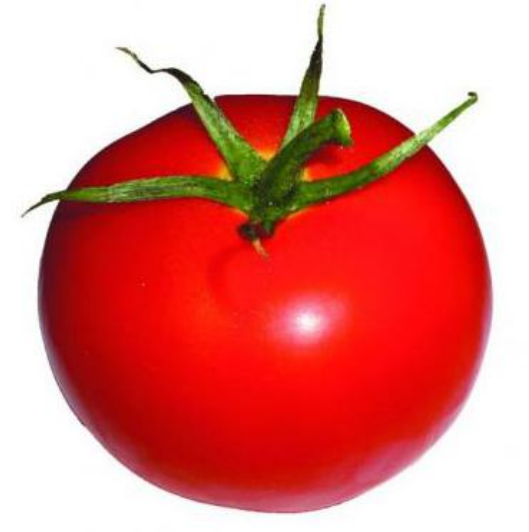

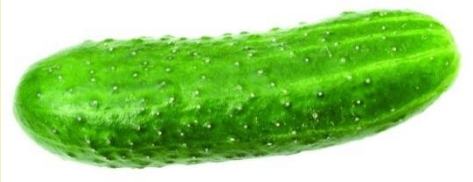

2+4=6

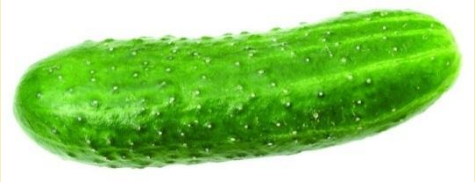

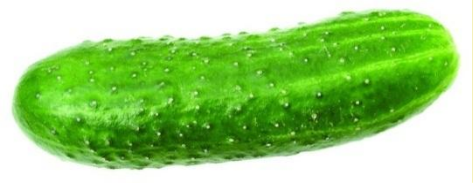

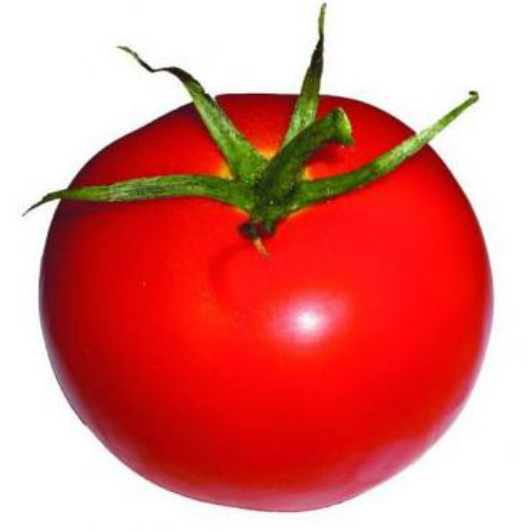

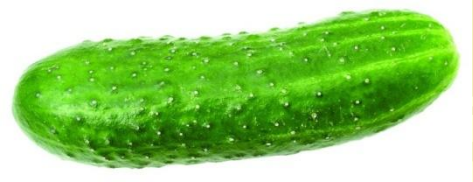

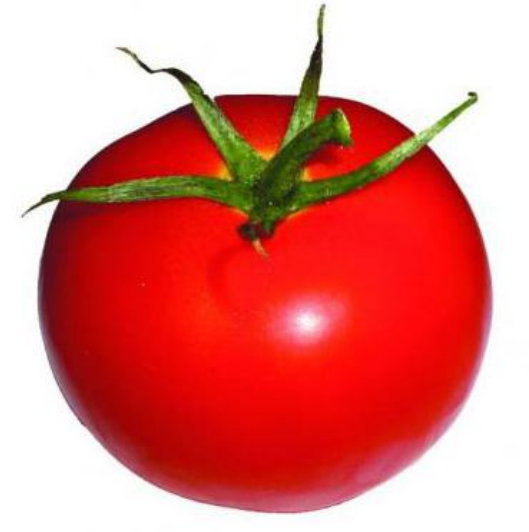

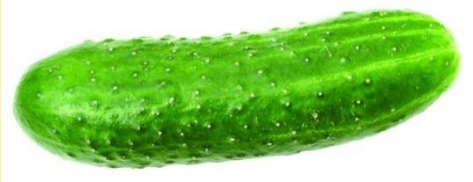

Компоненты сложения.

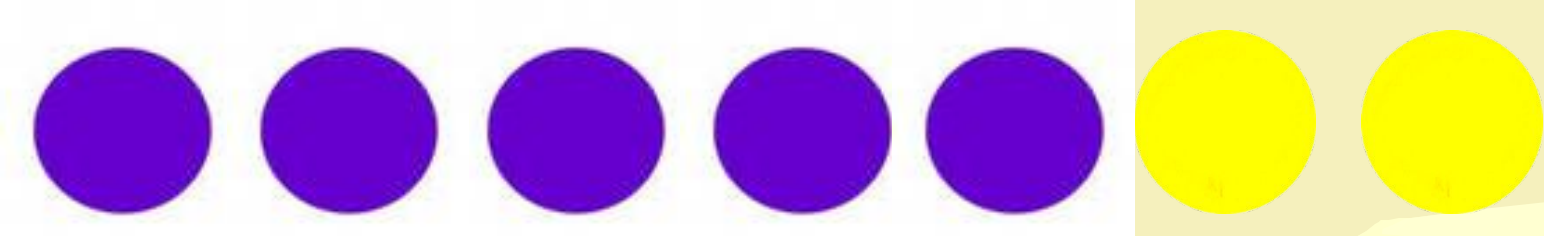

2+4=6

2 - **слагаемое**

4 - **слагаемое**

2+4 – **сумма**

6 – **результат сложения, сумма.**

Сумма чисел 2 и 4 равна 6.

5+2=7

Назовите компоненты сложения.

Запишите сумму чисел и найдите ее значение.

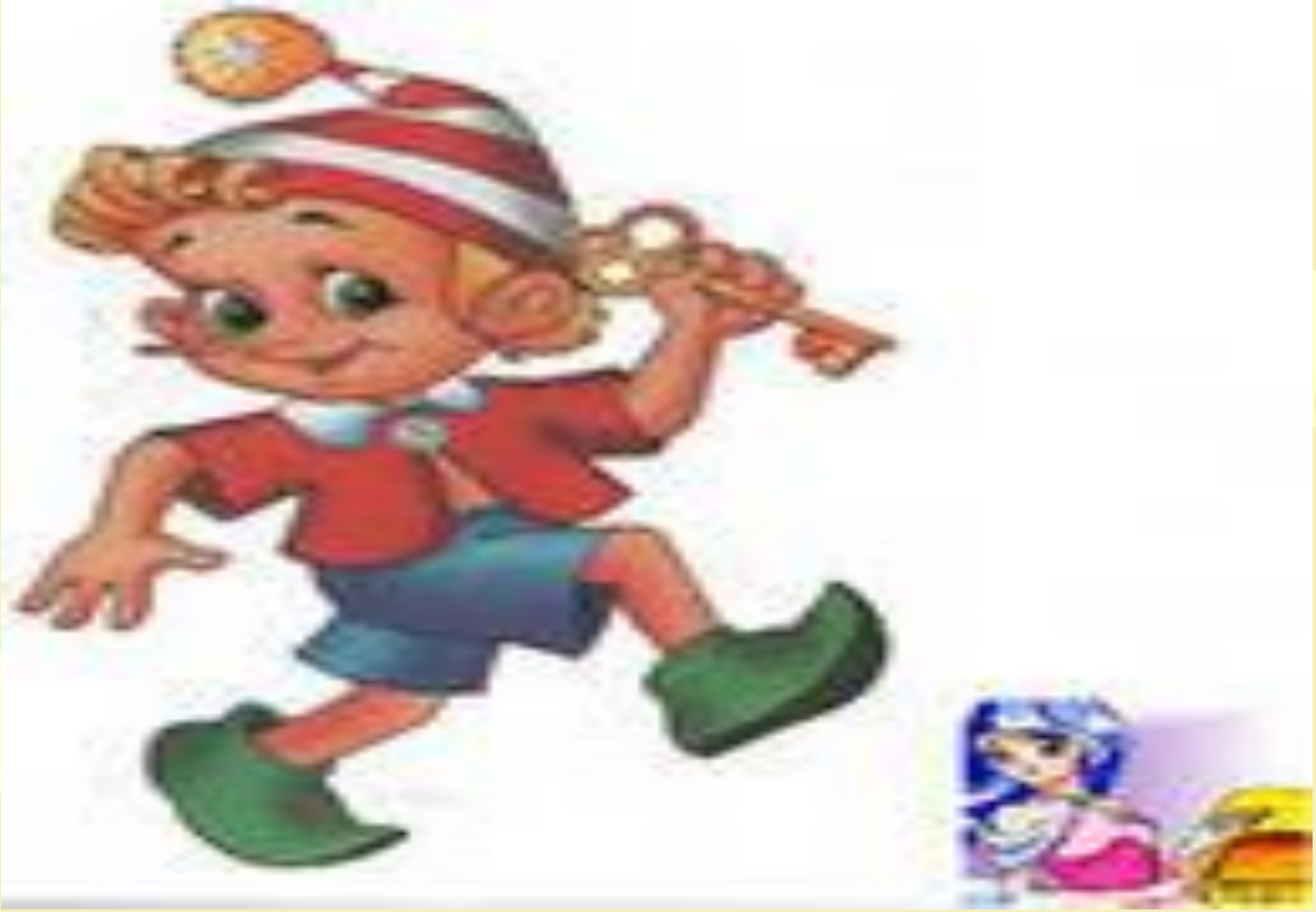

- 4 и 5
- 7 и 3
- 6 и 1
- 4 и 4

- 4 +5=9
- 7+3=10
- 6+1=7
- 4+4=8

Итог урока

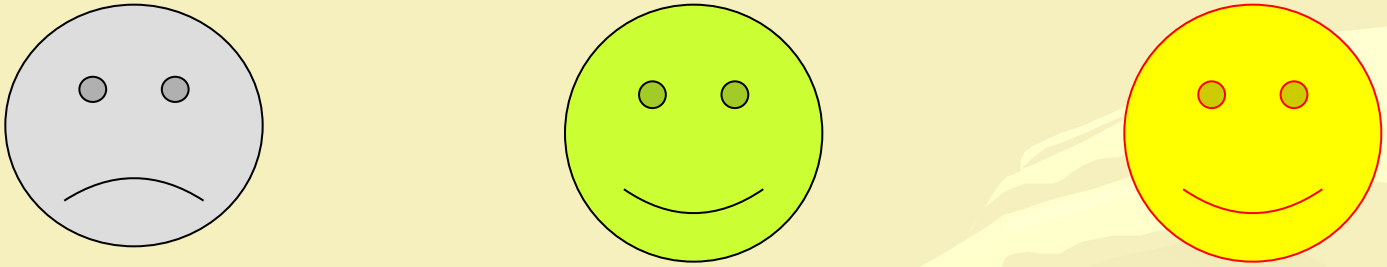

Спасибо за урок!