Числа 1-5.

Состав числа 5 из двух слагаемых

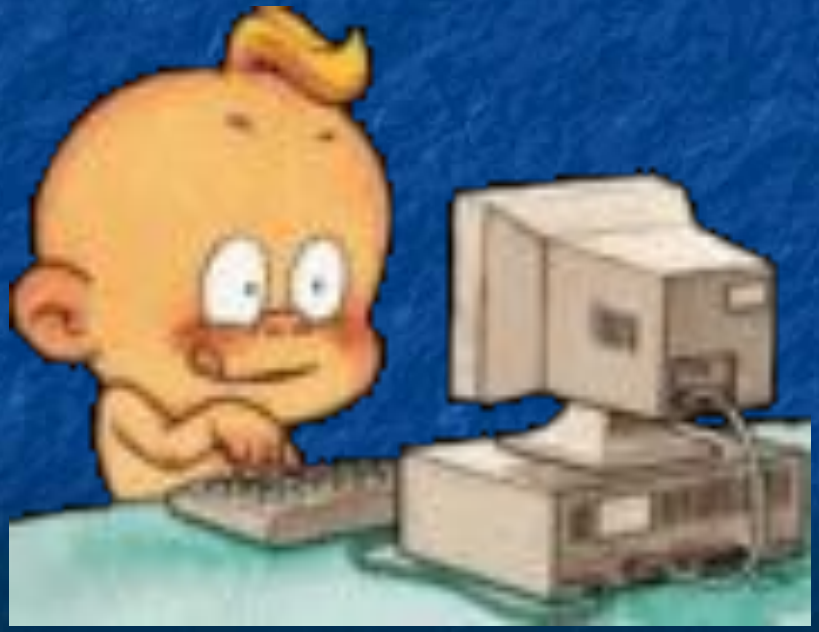

I Устный счёт

1)

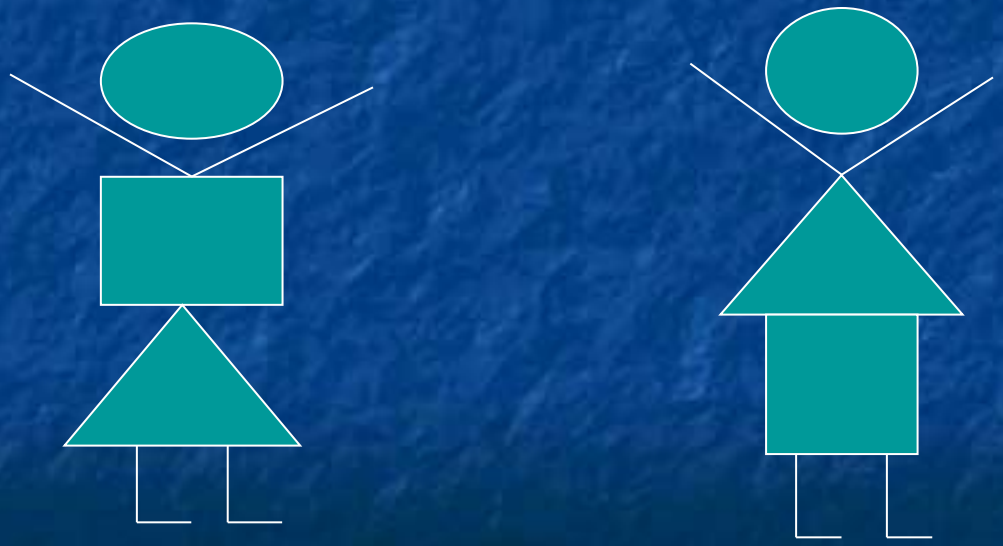

Назвать геометрические фигуры, из которых составлены человечки. Чем они отличаются друг от друга?

2)

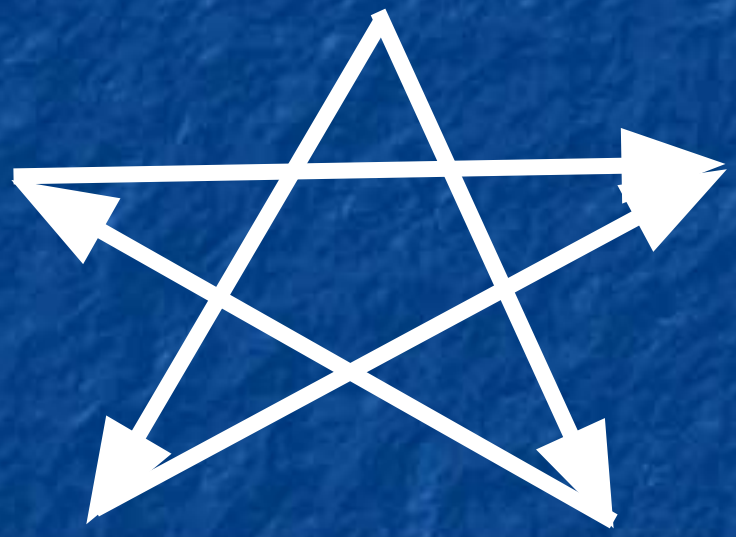

Сколько понадобится палочек, чтобы выложить пятиконечную звезду?

3) «Засветило солнышко – выглянуло в окошечко»

2 + 3 =

5 – 3 =

5 – 1 =

1 + 4 =

4) «4 краски есть у Сани,
1 маленького брата.
Все краски посчитайте сами.
Ну, постарайтесь-ка, ребята!»

«Как-то 4-ро ребят
С горки покатились.
Двое в саночках сидят,
Сколько в снег свалились?»

II Новая тема

1) Игра «Заселяем домики»

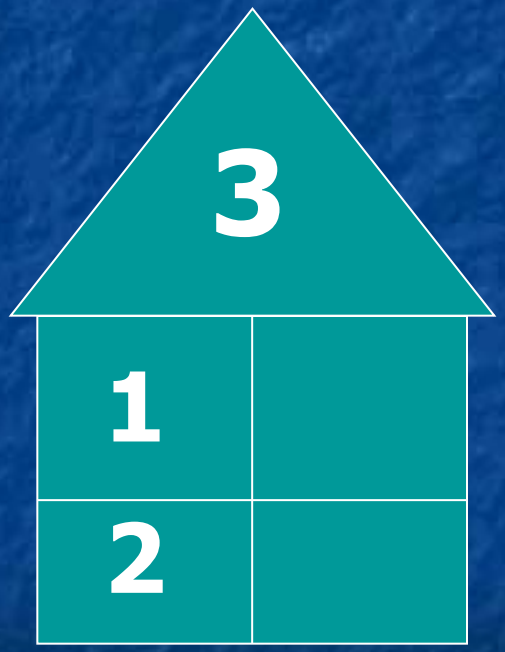

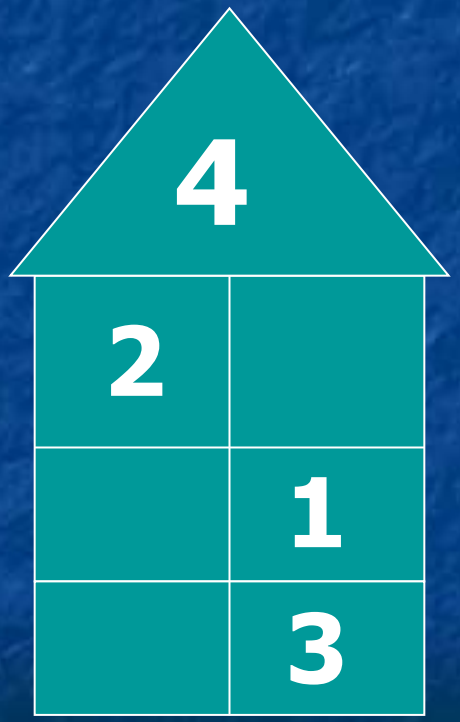

2) Работа с математическим набором

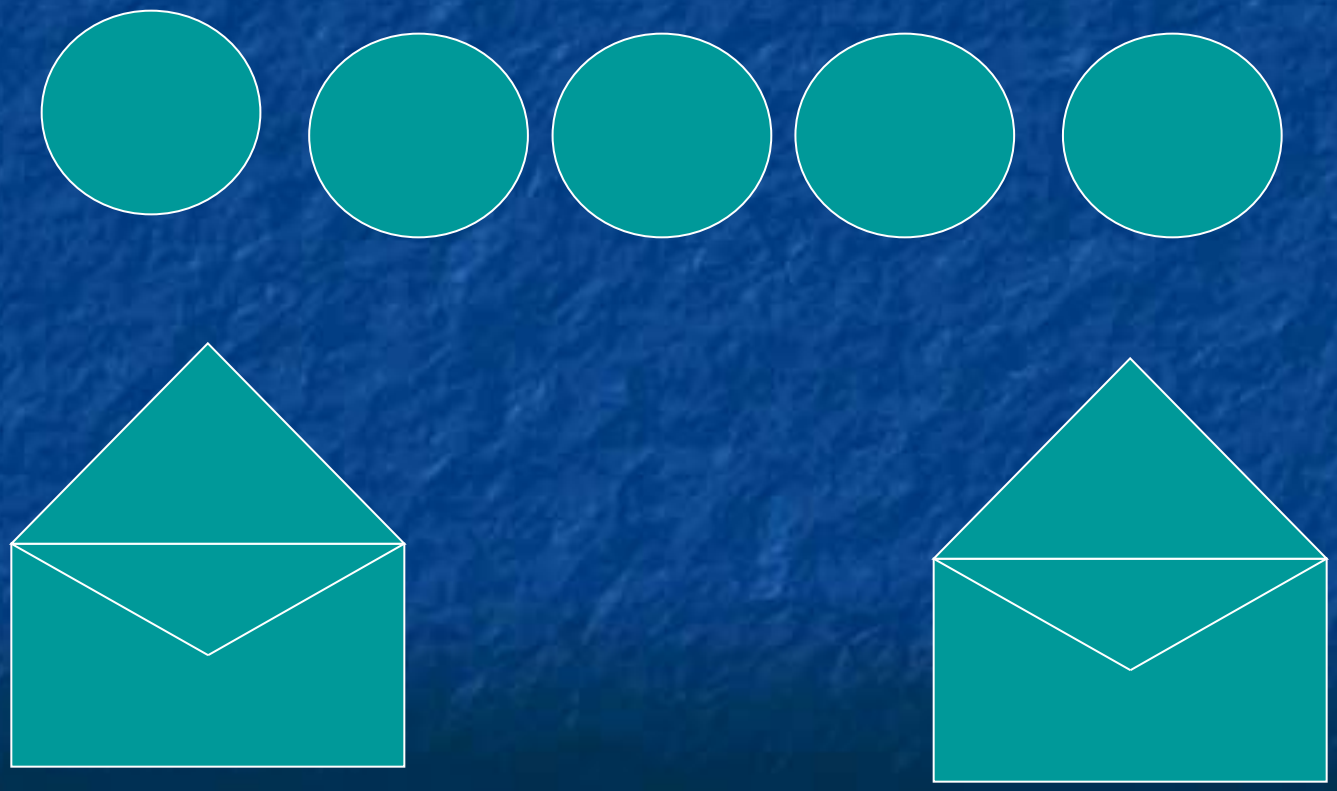

- Положите <u>5 кружков.</u> Как эти кружки можно разделить в два конверта?

3) Игра «Заселяем домик»

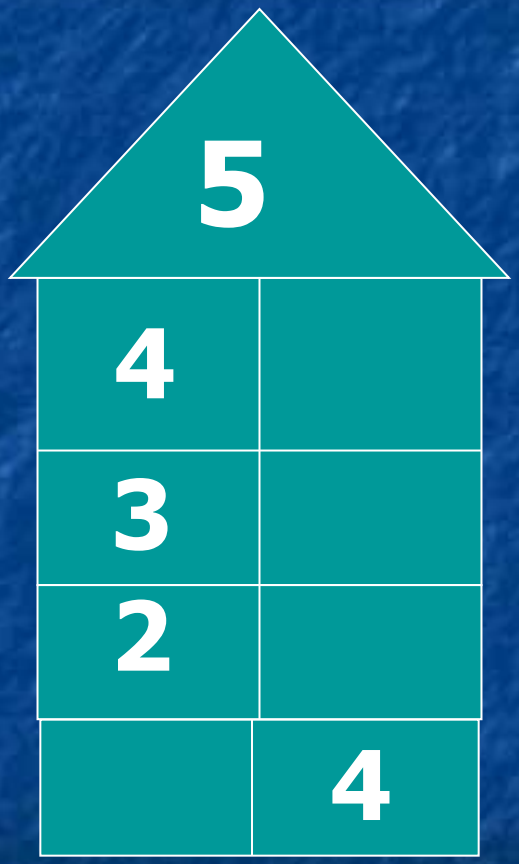

4) Работа по учебнику (стр. 34-35)

1) – рассмотреть картинки и объяснить, как разными способами можно рассадить 5 девочек на скамейки.
2) - рассмотреть рисунок с шариками.

- Сколько красных шаров на проволоке в верхнем ряду?
- Сколько синих?
- Сколько всего шариков?
- Как получить 5?
- Как это записано?
- Всего 5 шариков. Из них 1 синий. Сколько красных?

III Закрепление

Стр. 35 - устно

IV Итог

- Вспомните, как получили число 5?