На сколько больше?

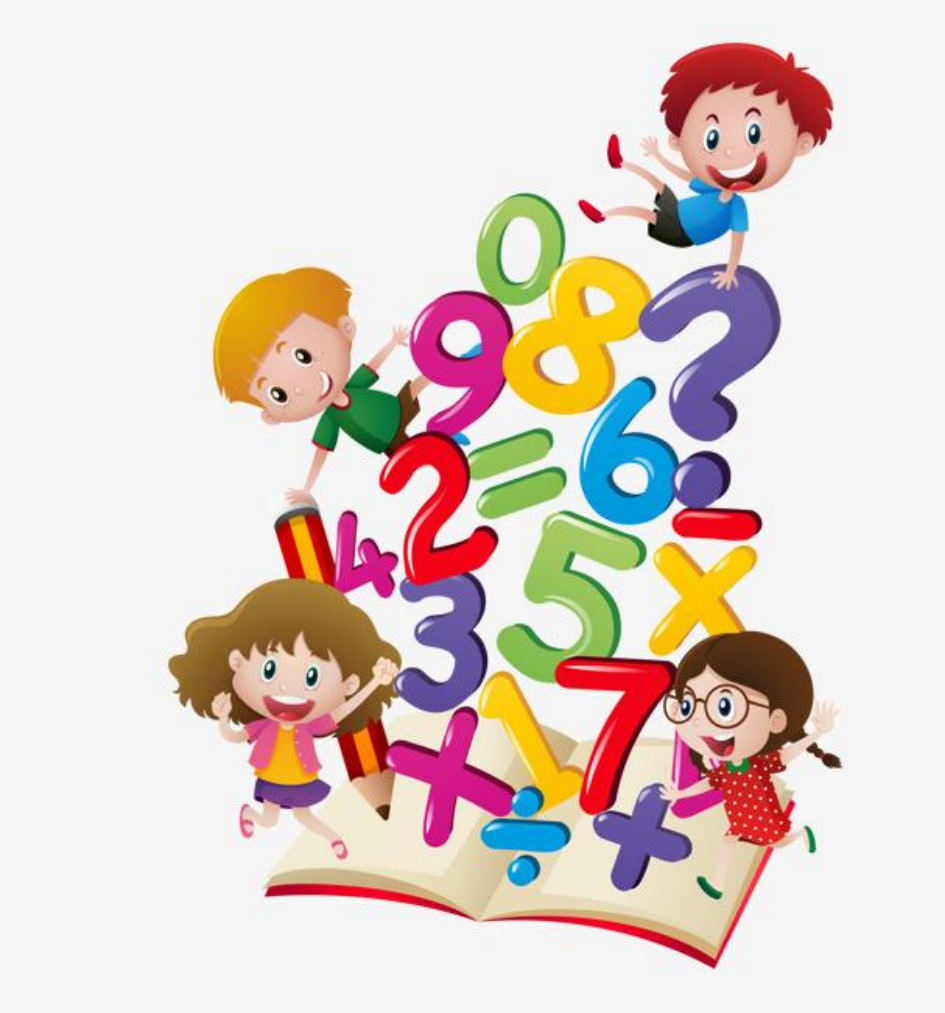

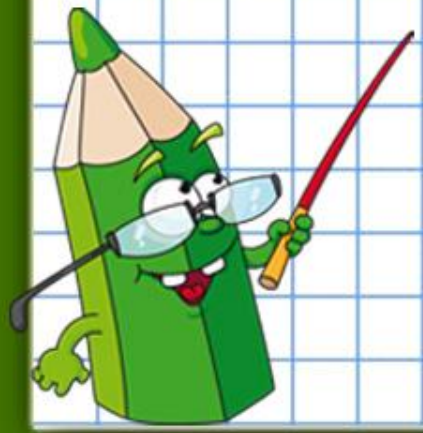

На сколько

1 класс

Самойлова Е.А.

Сосчитай

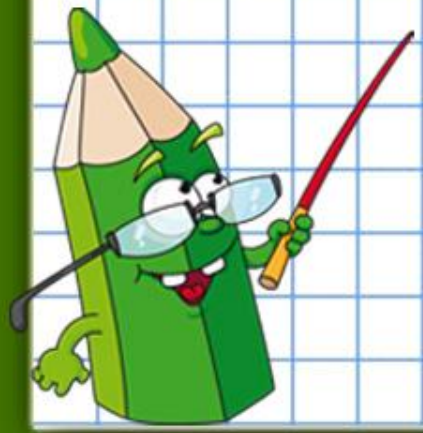

- От 3 до 8
- От 6 до2
- От 5 до 9

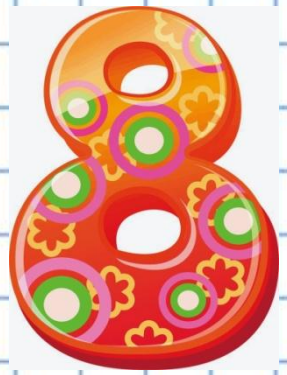

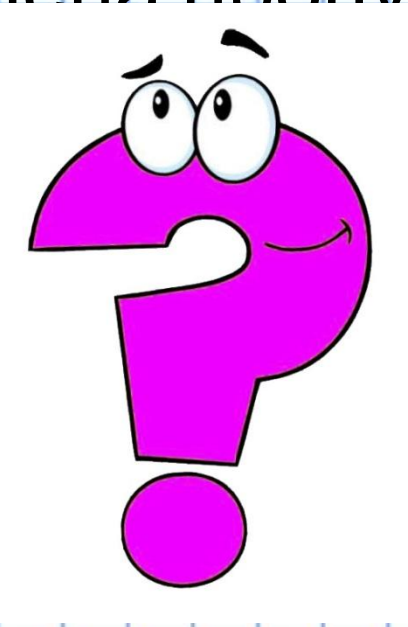

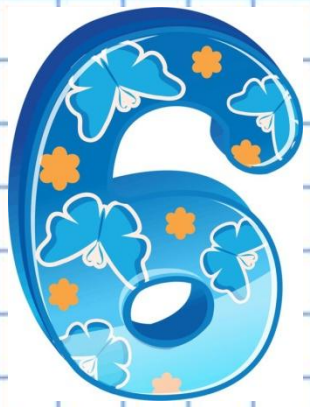

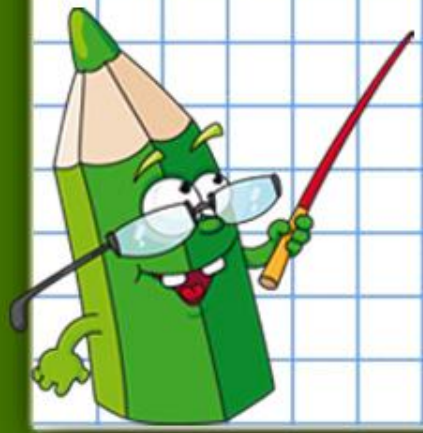

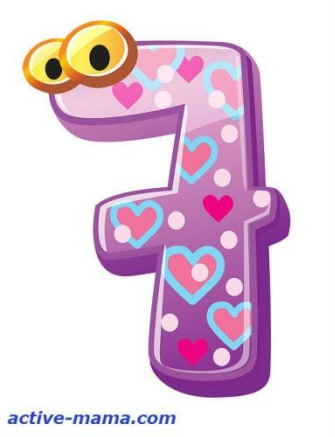

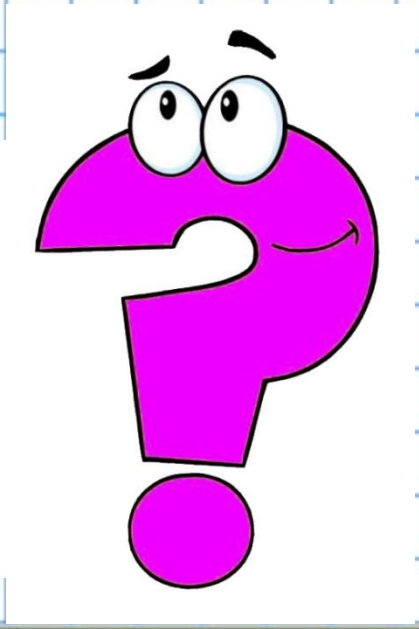

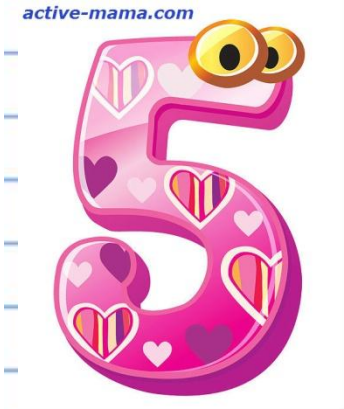

- Какие числа пропущены?

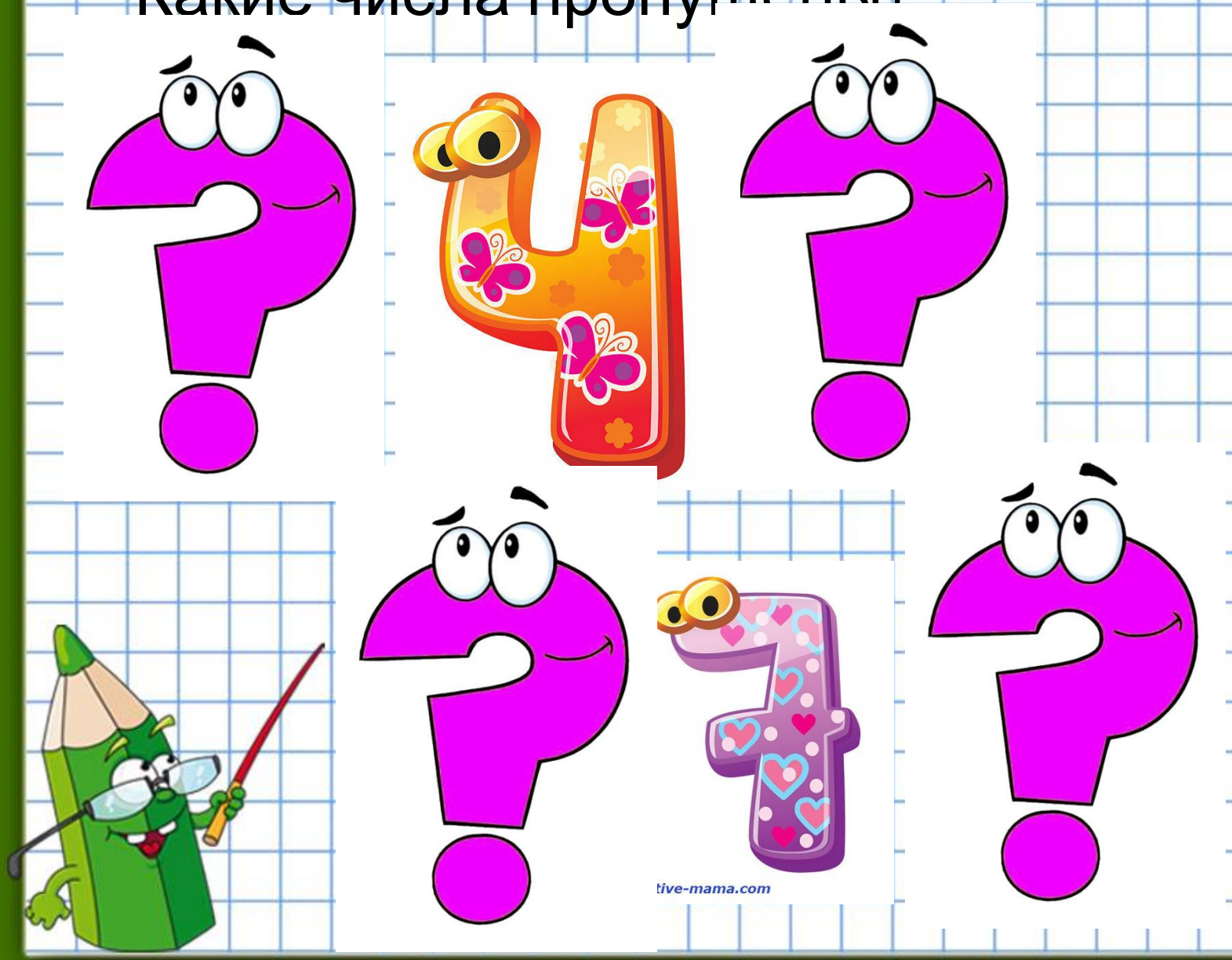

- Какие числа пропущены?

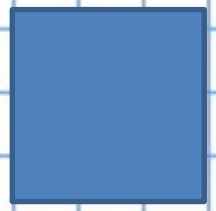

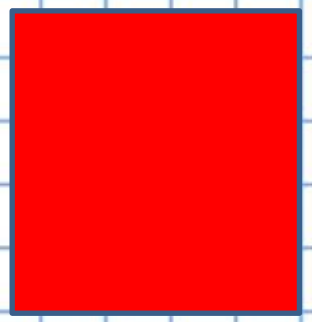

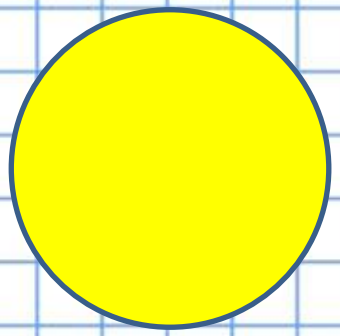

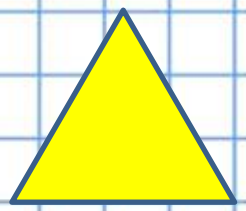

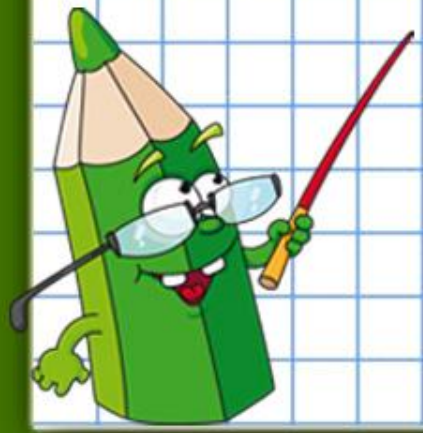

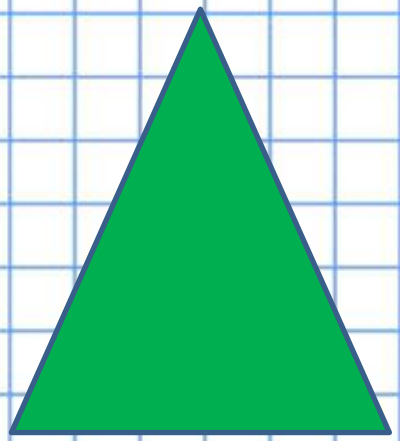

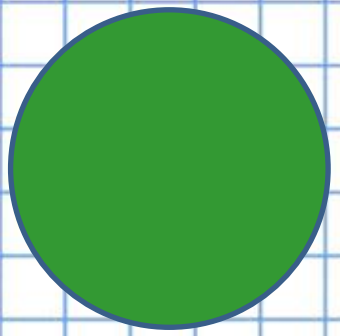

- Что изменилось?

Каких предметов больше?

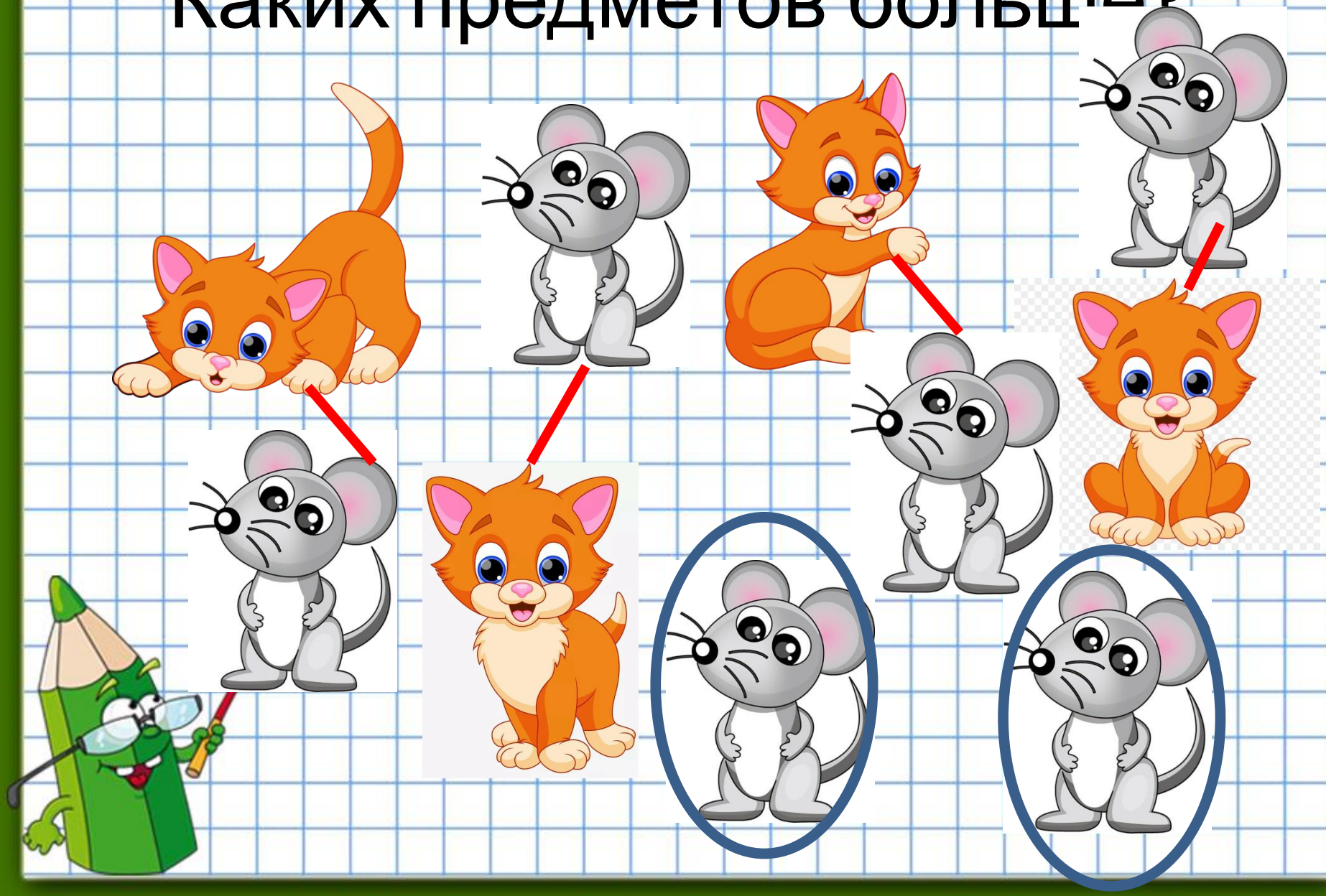

Сравни

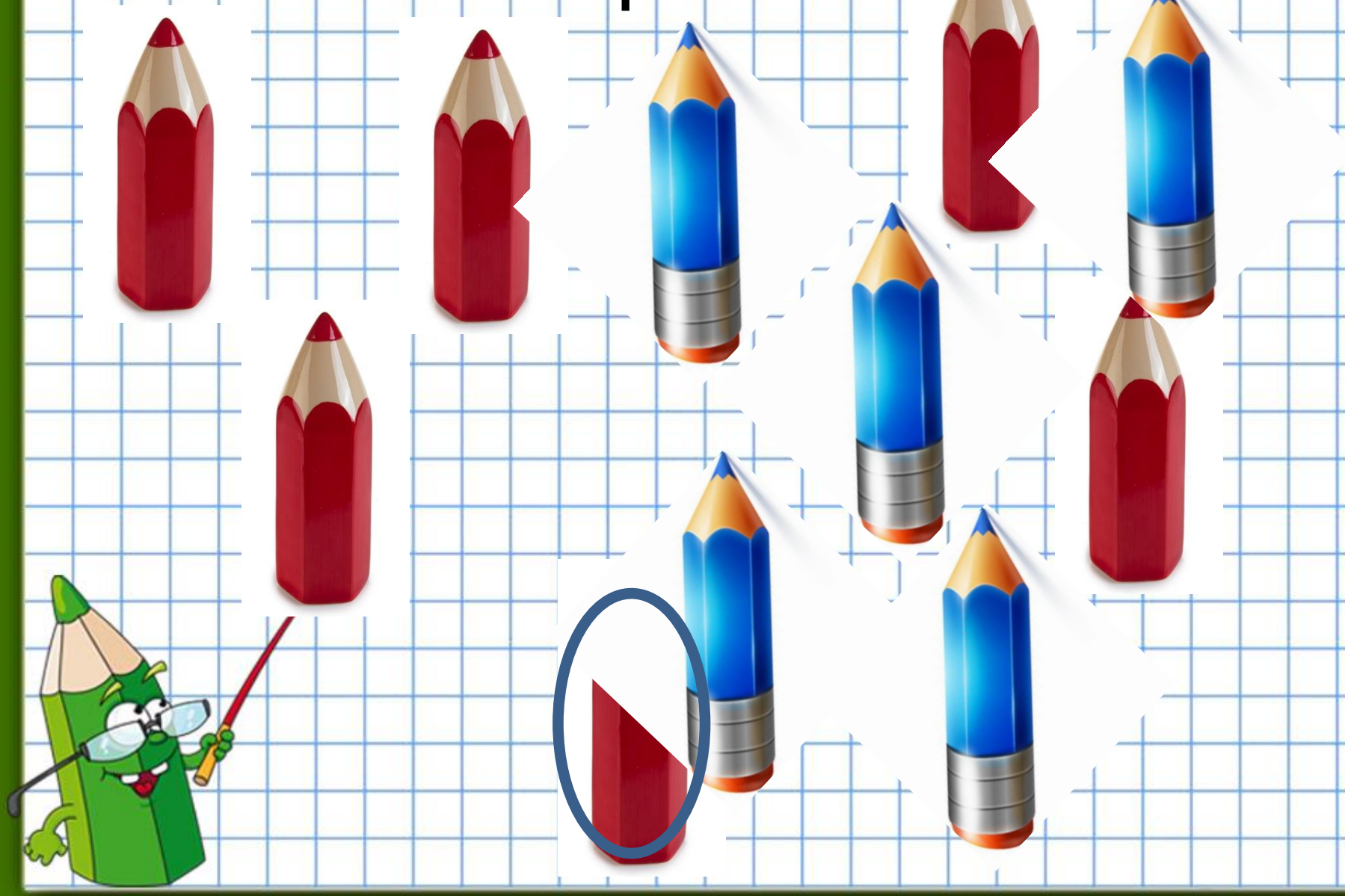

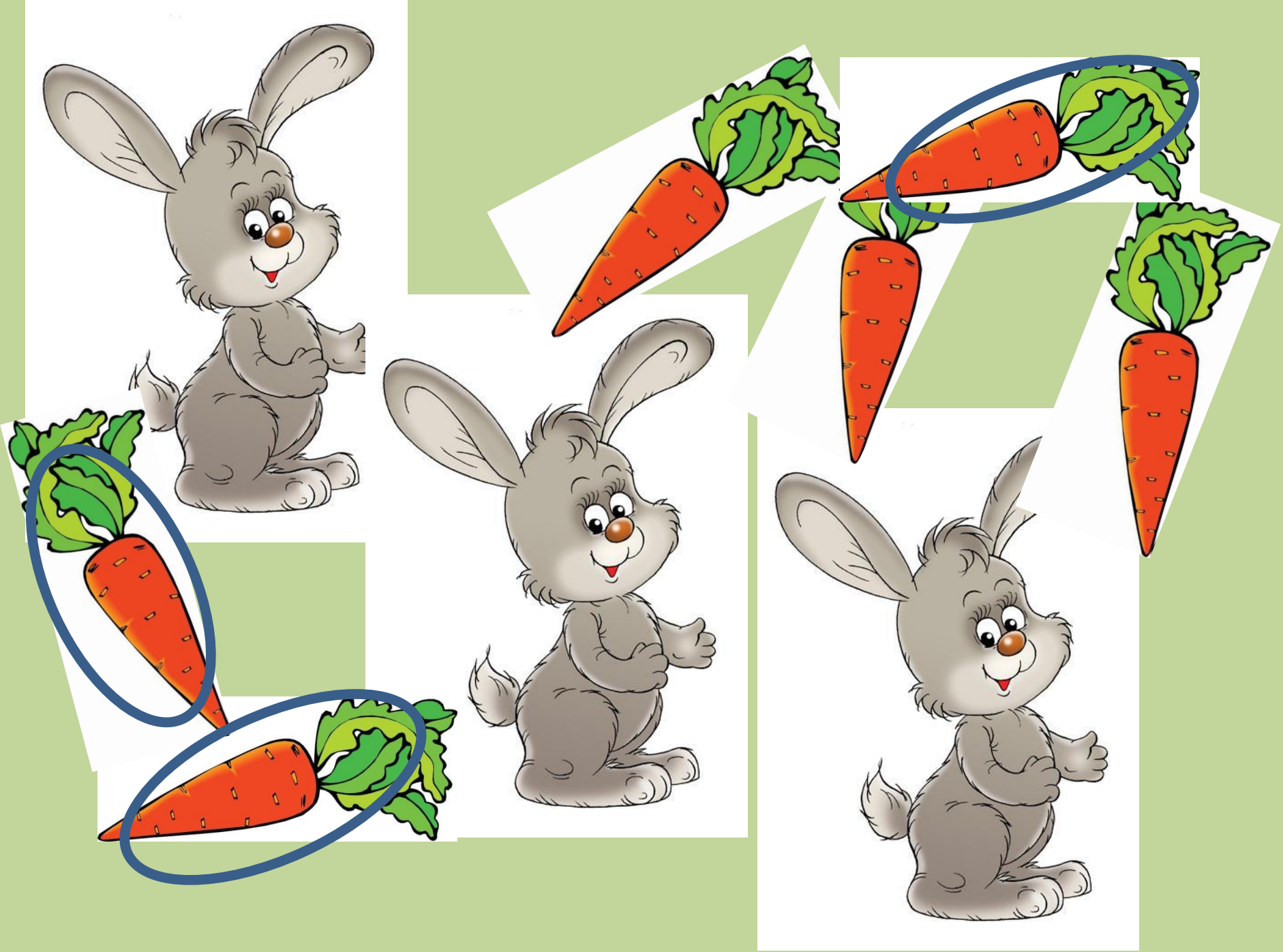

Молодцы

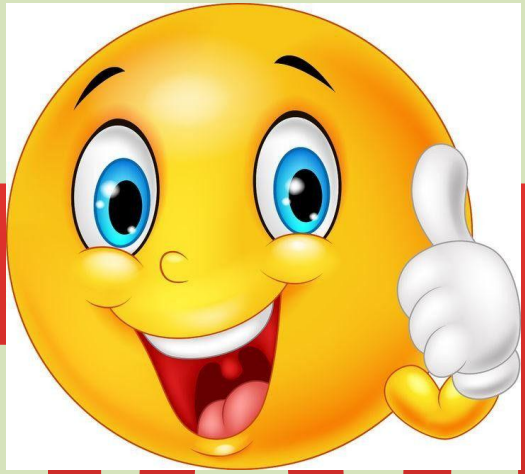