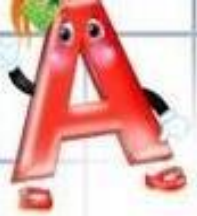

Математика

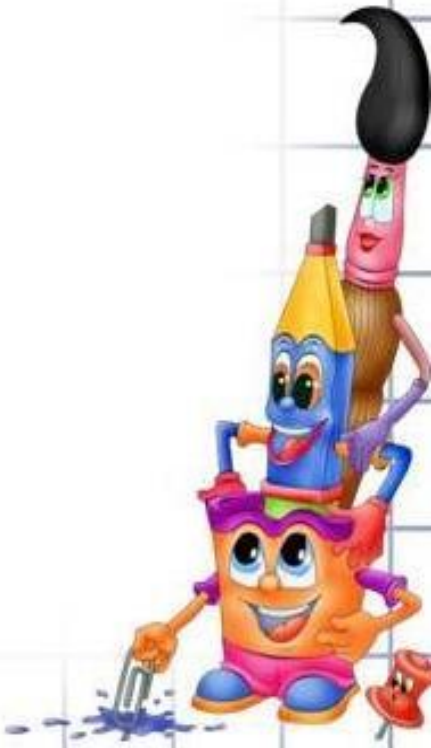

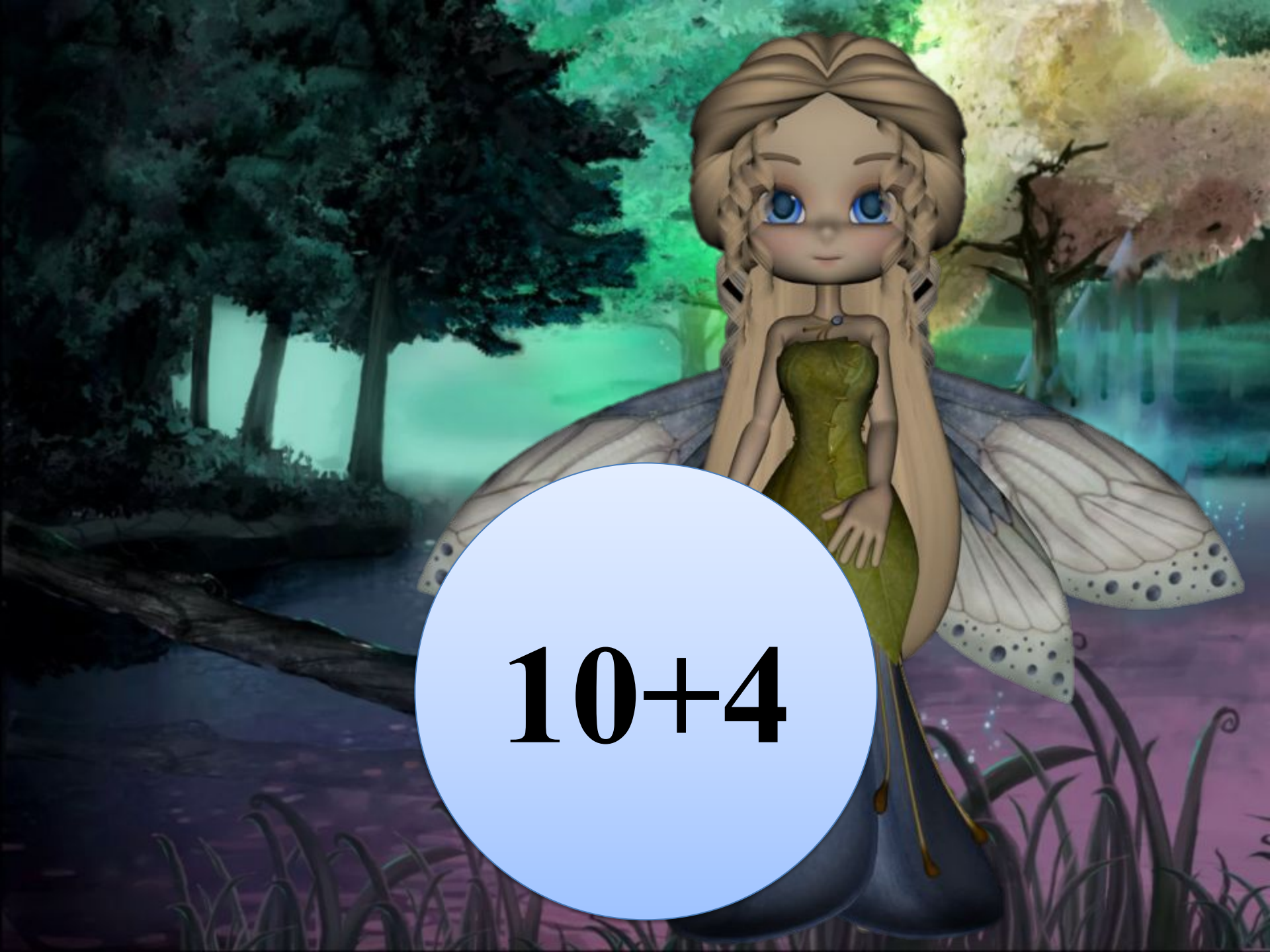
10+4

Вычисли

8 − 2

6 + 5

3 + 9

4 − 7

2 + 8

1

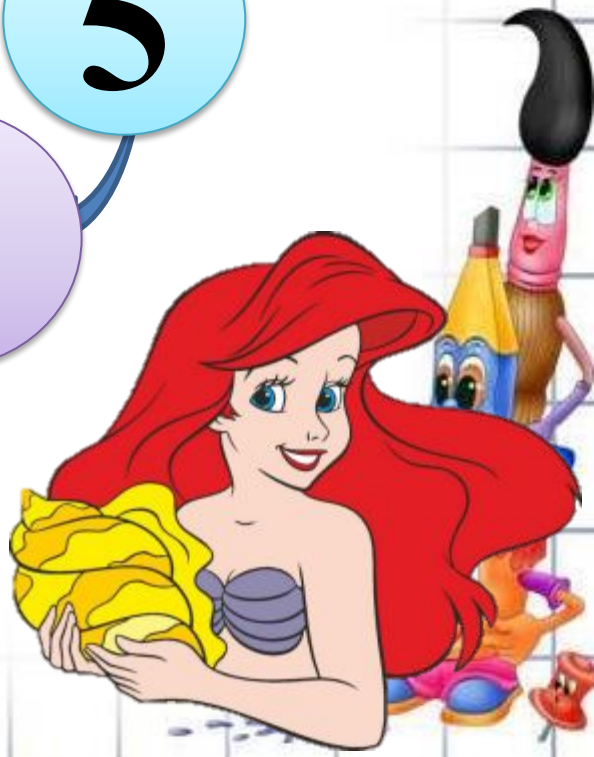

Рассмотри рисунки. Найди массу в килограммах котёнка, собаки и кролика, если масса петуха – 2 кг.

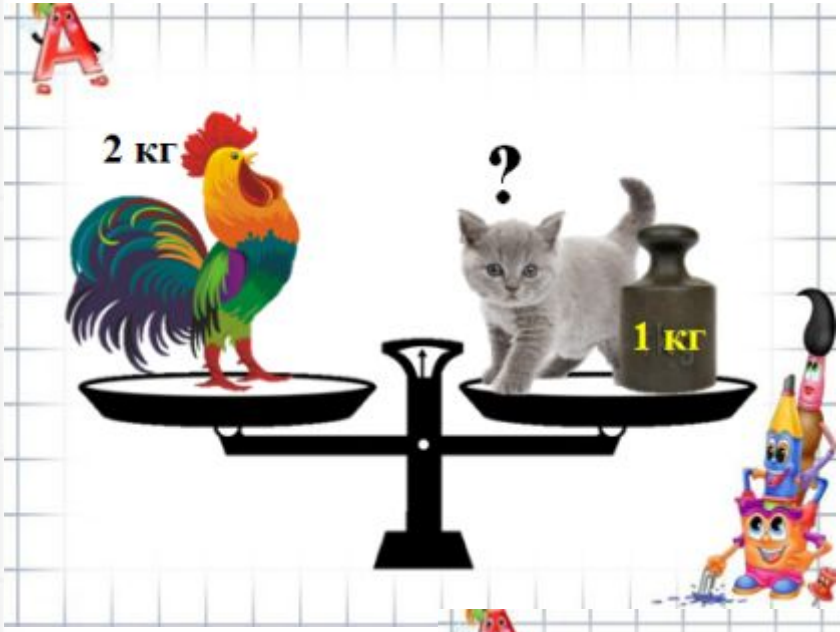

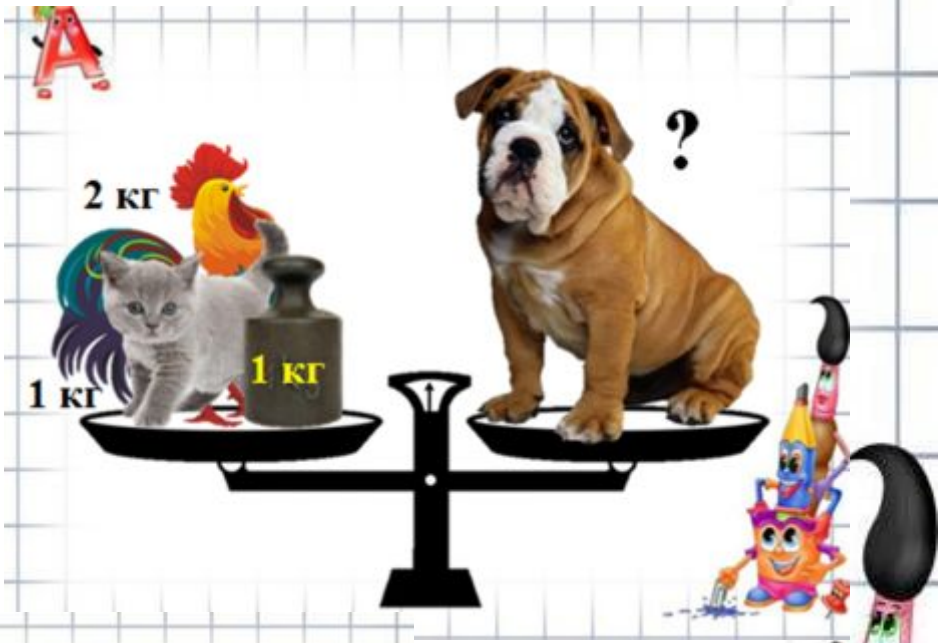

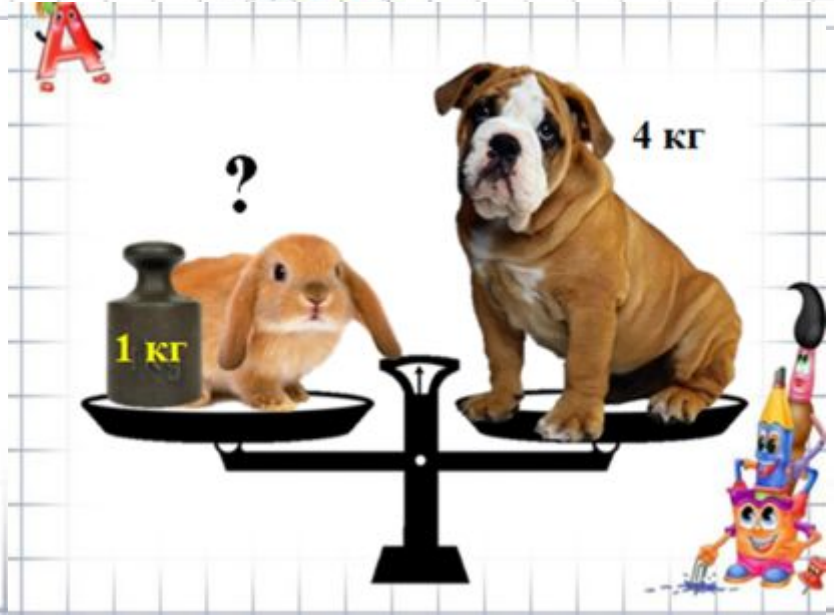

Начерти в тетради такие фигуры. (Учебник стр. 54 №2)

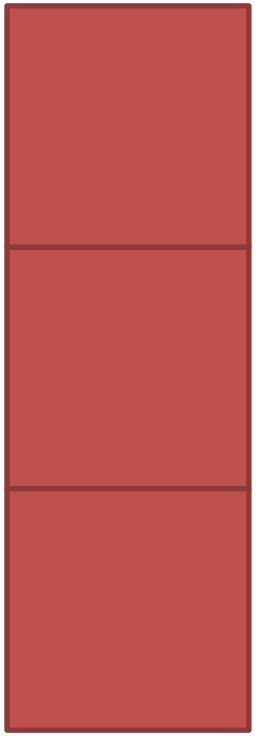

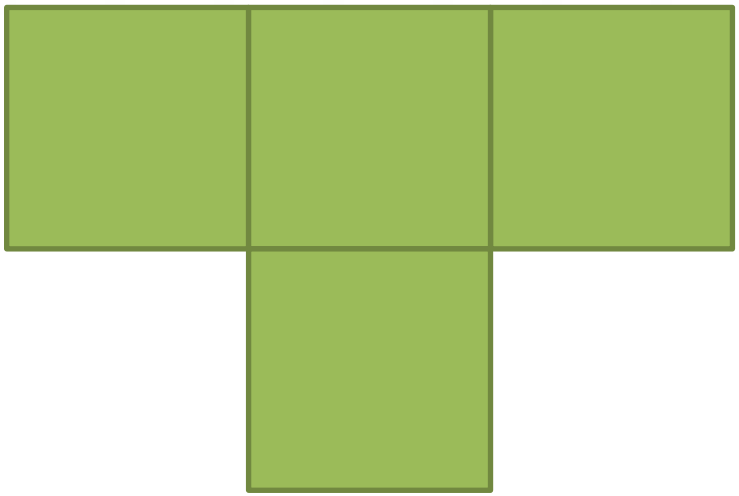

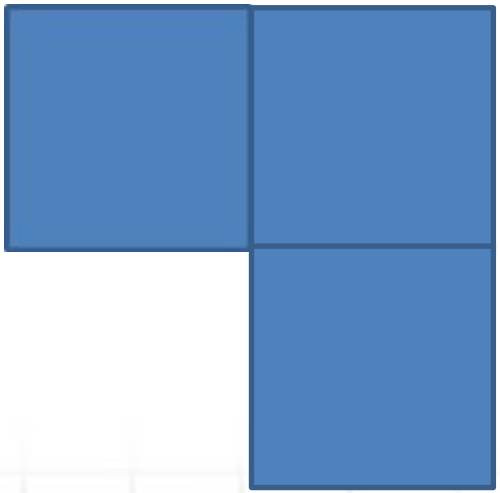

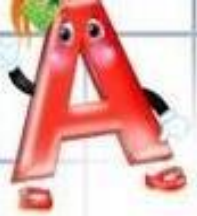

Сравни все фигуры между собой.

Догадайся, сколько квадратов и как нужно дорисовать к каждой фигуре, чтобы все фигуры отличались друг от друга только цветом.

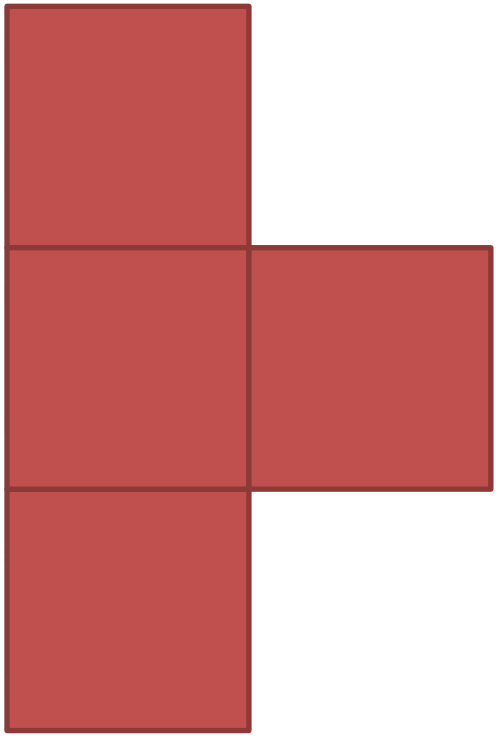

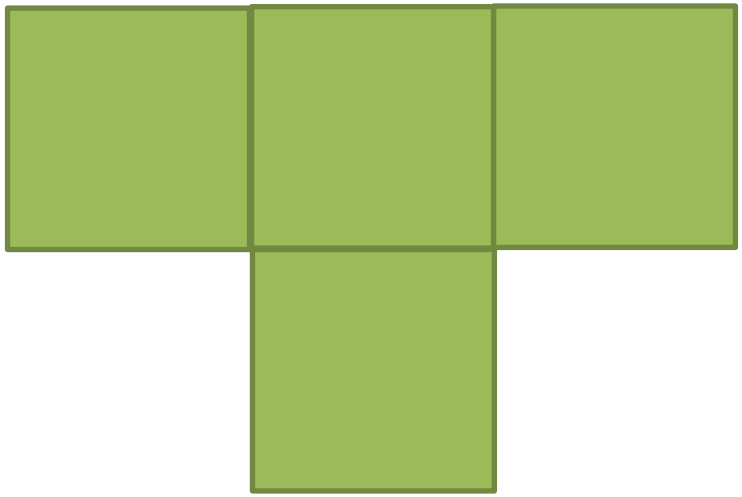

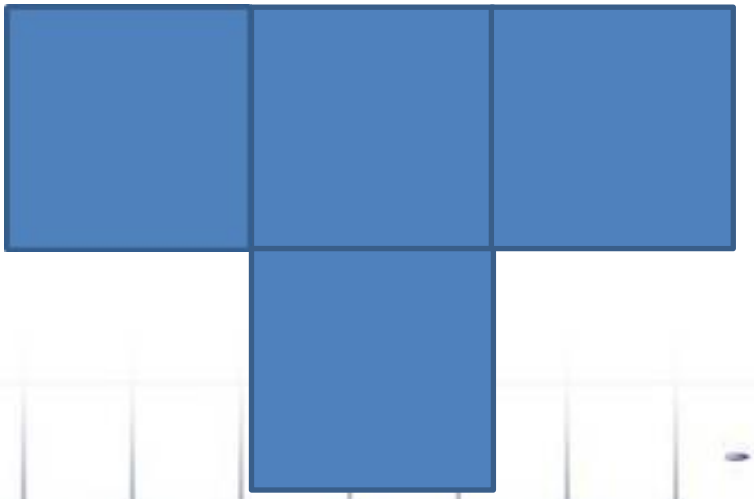

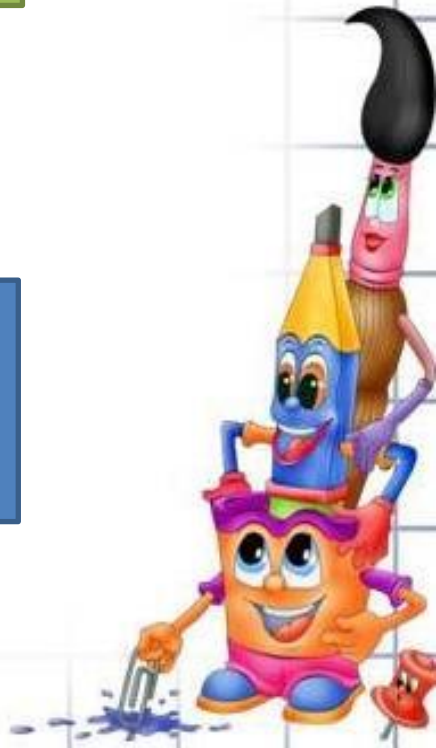

Рассмотри рисунок, а затем назови пропущенные в задании названия животных (стр.55 №3)

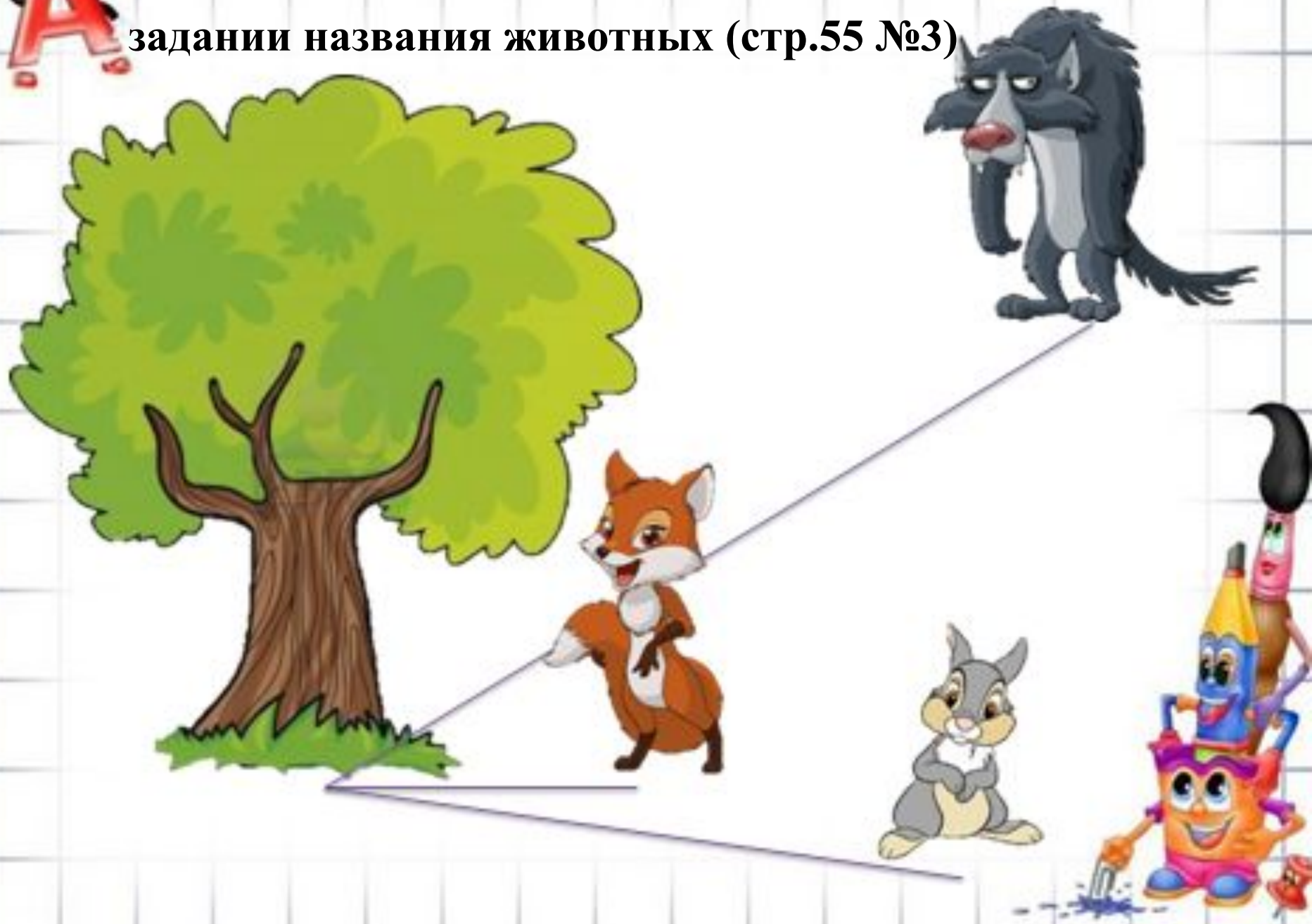