Свойства параллелограмма

Вишнивецкая Ирина Юрьевна
МБОУ-СОШ№ 5
ст. Старовеличковская

pptcloud.ru

Цели урока:

- Научить выделять параллелограмм среди четырехугольников, используя признаки и свойства параллелограмма.
- Воспитать умение слушать учителя, самостоятельно добывать знания, делать выводы.
- Развить усидчивость, аккуратность при чертежных работах, бережное отношения к школьному оборудованию.

Определение параллелограмма

- Параллелограмм (от греч parallelos – параллельный и gramma – начертание).
- Параллелограмм (от греч parallelos – параллельный и gramma – линия).

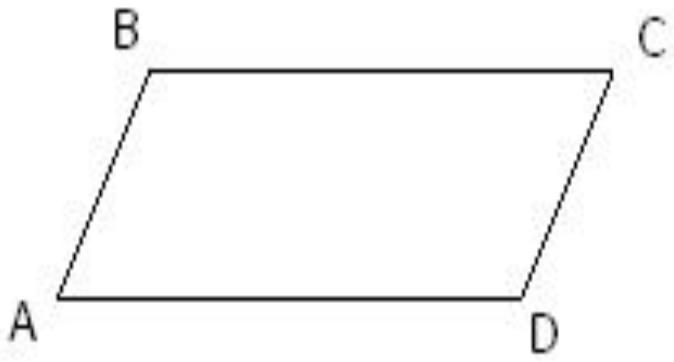

- Параллелограмм – четырехугольник, у которого противоположные стороны попарно параллельны

AB||CD

BC||AD

Признаки параллелограмма

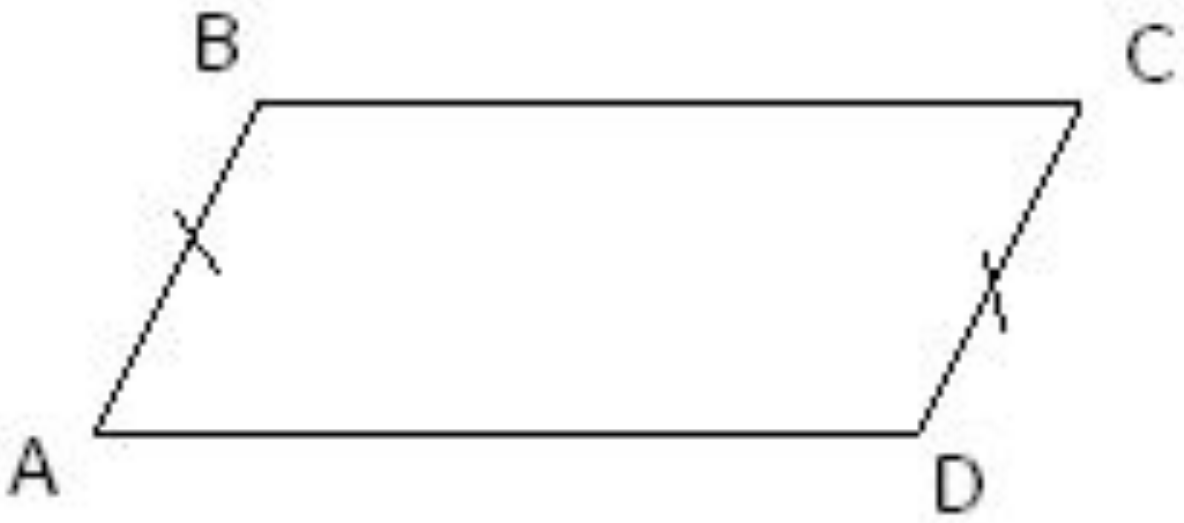

- Если в четырехугольнике две стороны равны и параллельны, то этот четырехугольник – параллелограмм.

AB=CD

ABIICD

Признаки параллелограмма

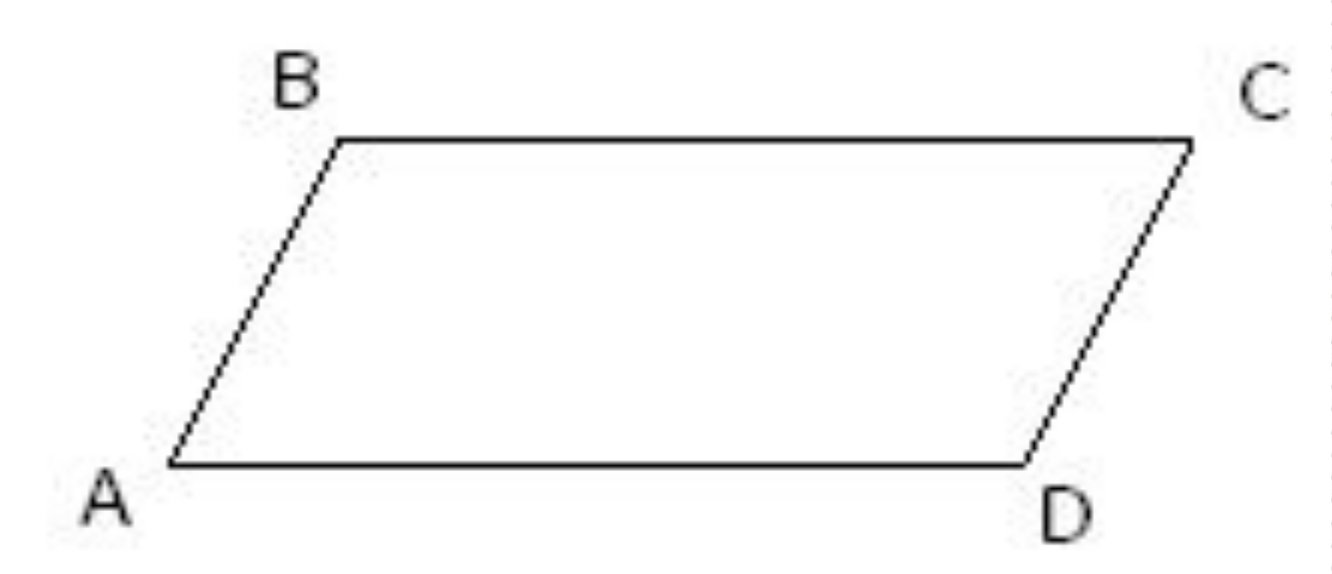

- Если в четырехугольнике противоположные стороны попарно равны, то этот четырехугольник – паралл

AB=CD

BC=AD

Признаки параллелограмма

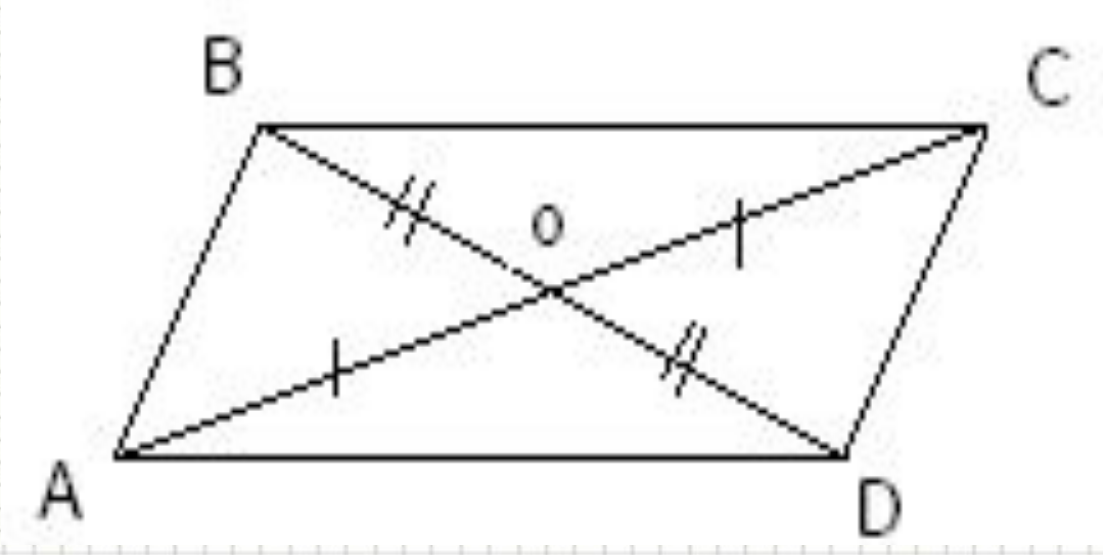

- Если в четырехугольнике диагонали пересекаются и точкой пересечения делятся пополам, то этот четырехугольник – параллелограмм.

Свойства параллелограмма

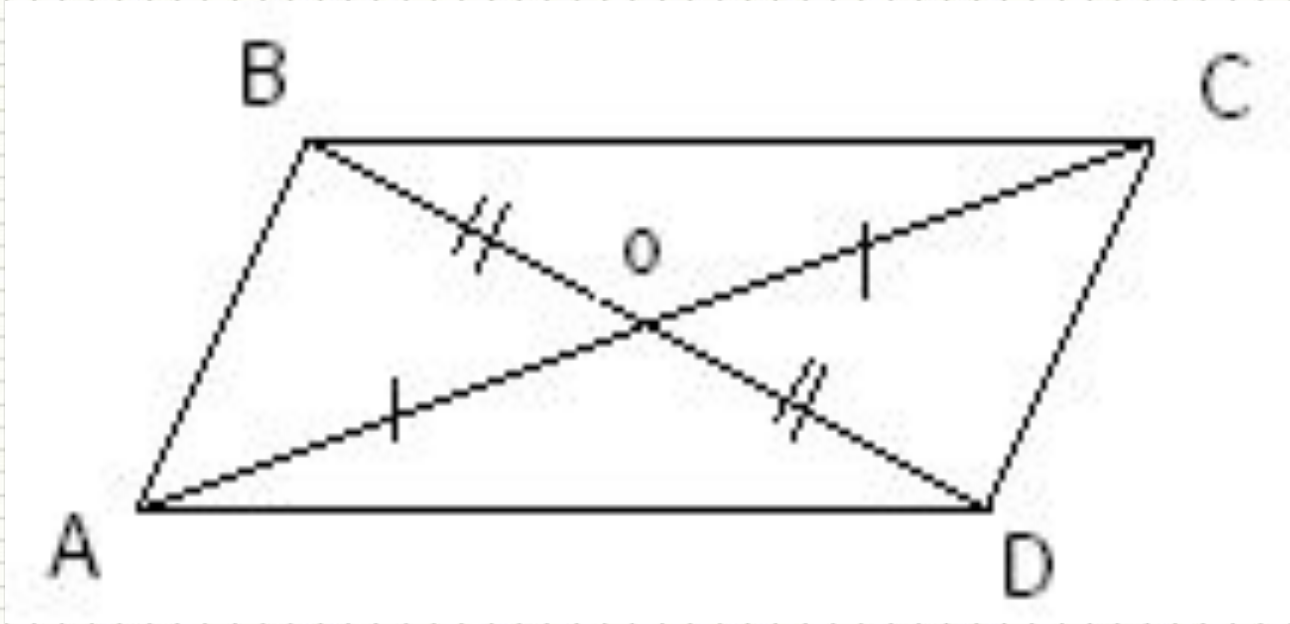

- Диагонали параллелограмма точкой пересечения делятся пополам.

BO=OD, AO=OC

Свойства параллелограмма

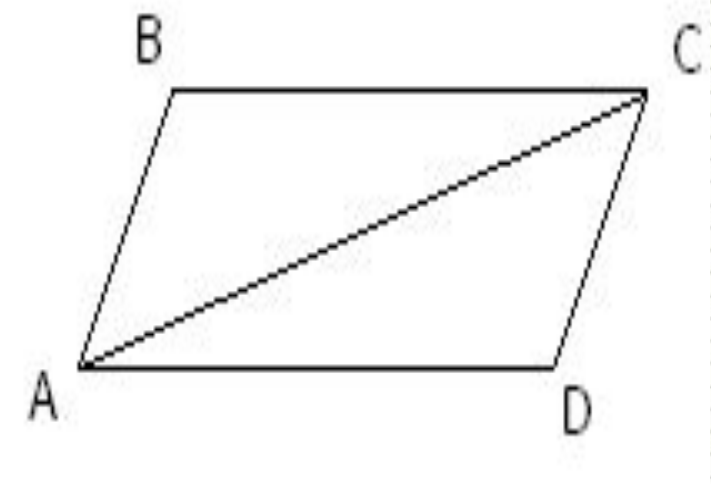

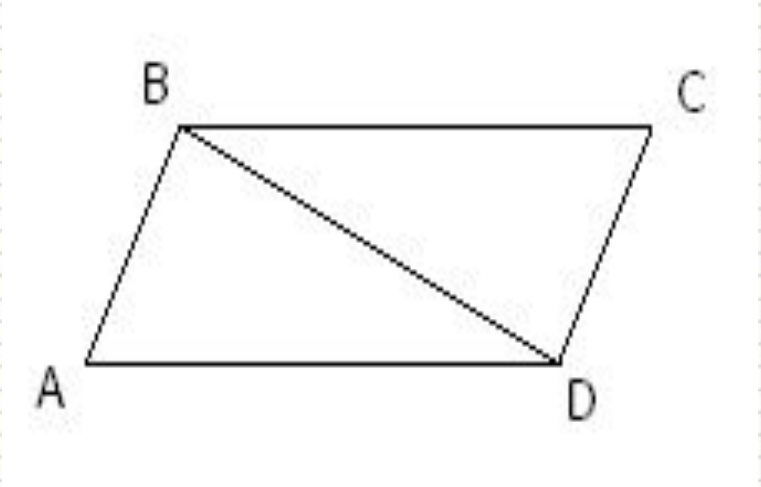

- Диагональ делит параллелограмм на два равных треугольника.

$\Delta ABC = \Delta ACD$ $\Delta ABD = \Delta BCD$

Свойства параллелограмма

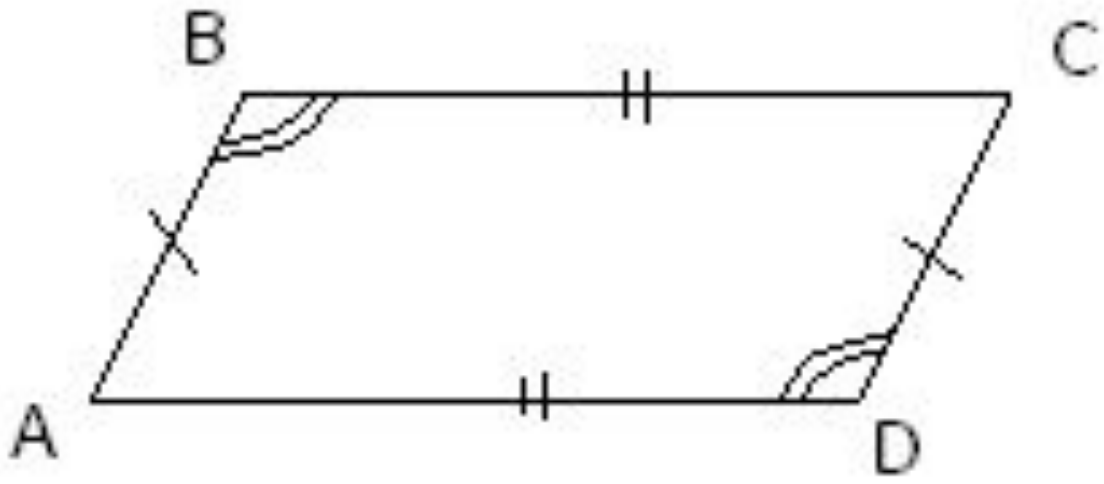

- В параллелограмме противоположные стороны равны и противоположные углы равны.

AB=CD

BC=AD

<A=<C

<B=<D

Свойства параллелограмма

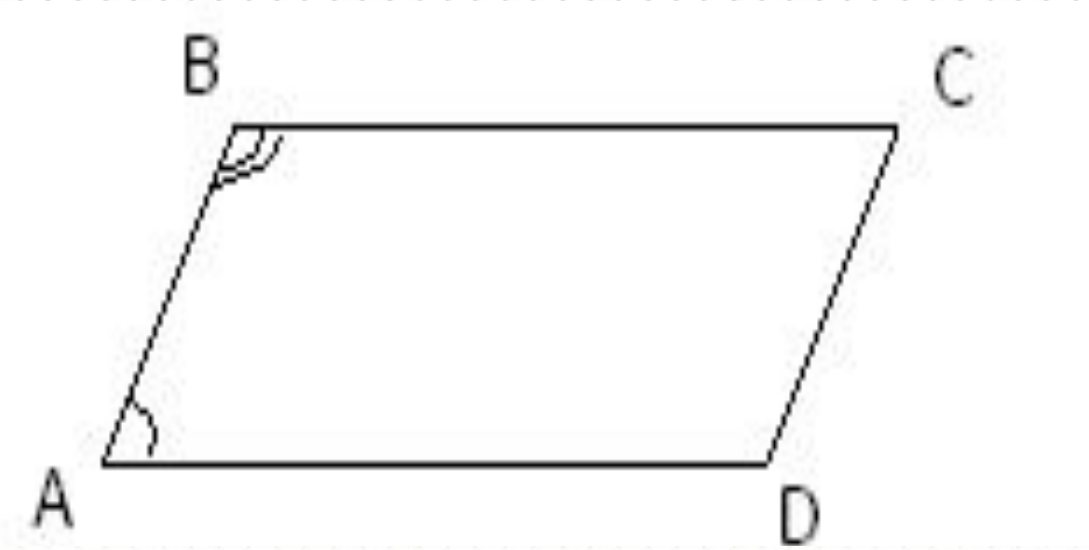

- Сумма соседних углов параллелограмма равна 180^0.

$<A+<B=180^0$, $<B+<C=180^0$

$<C+<D=180^0$, $<D+<A=180^0$

Практическая часть

- Найти периметр параллелограмма.

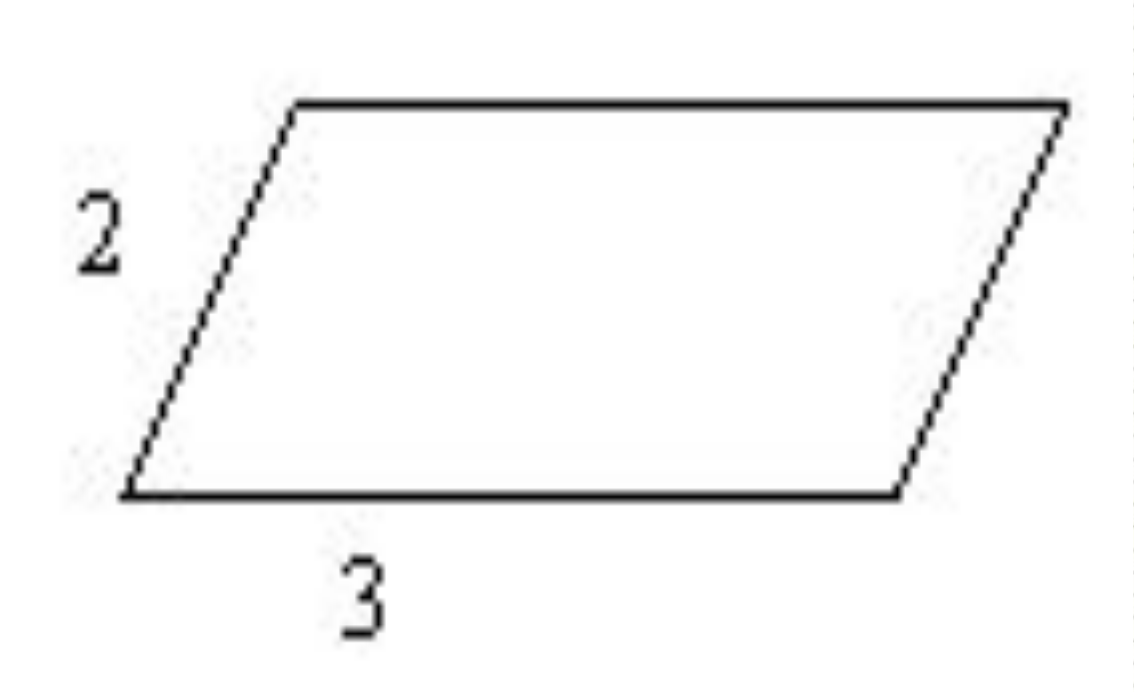

- ABCD – параллелограмм. <BAD = 40^0. Вычислить чему равны остальные углы.

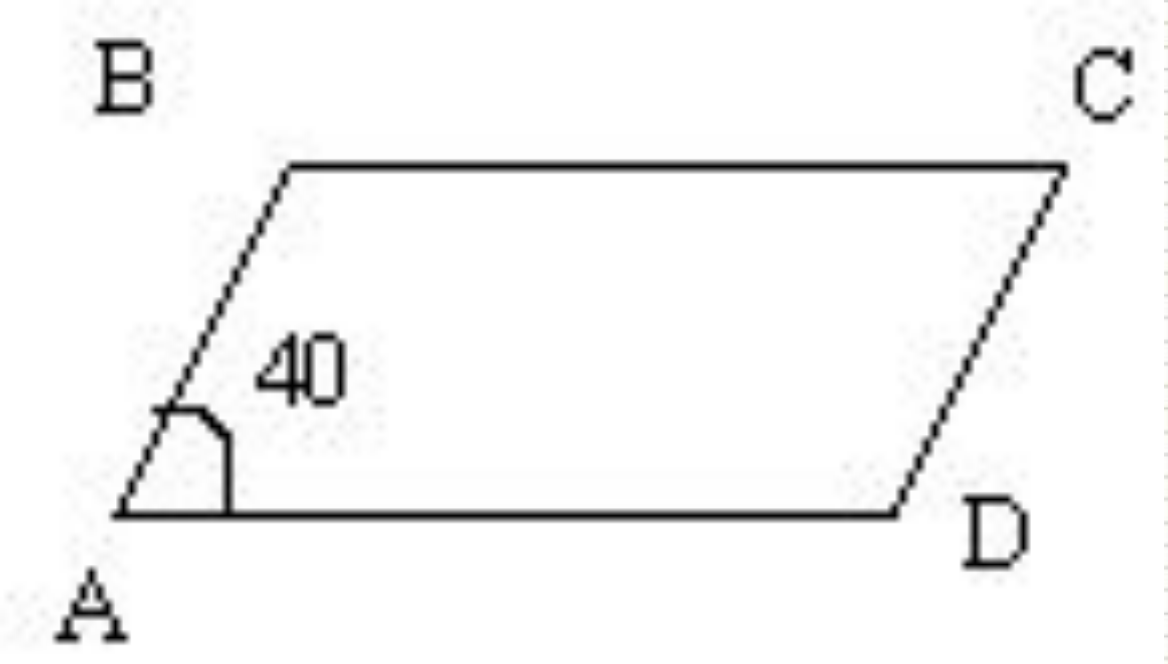

- ABCD – параллелограмм. AC=10, BD = 6. Найти AO, OD.

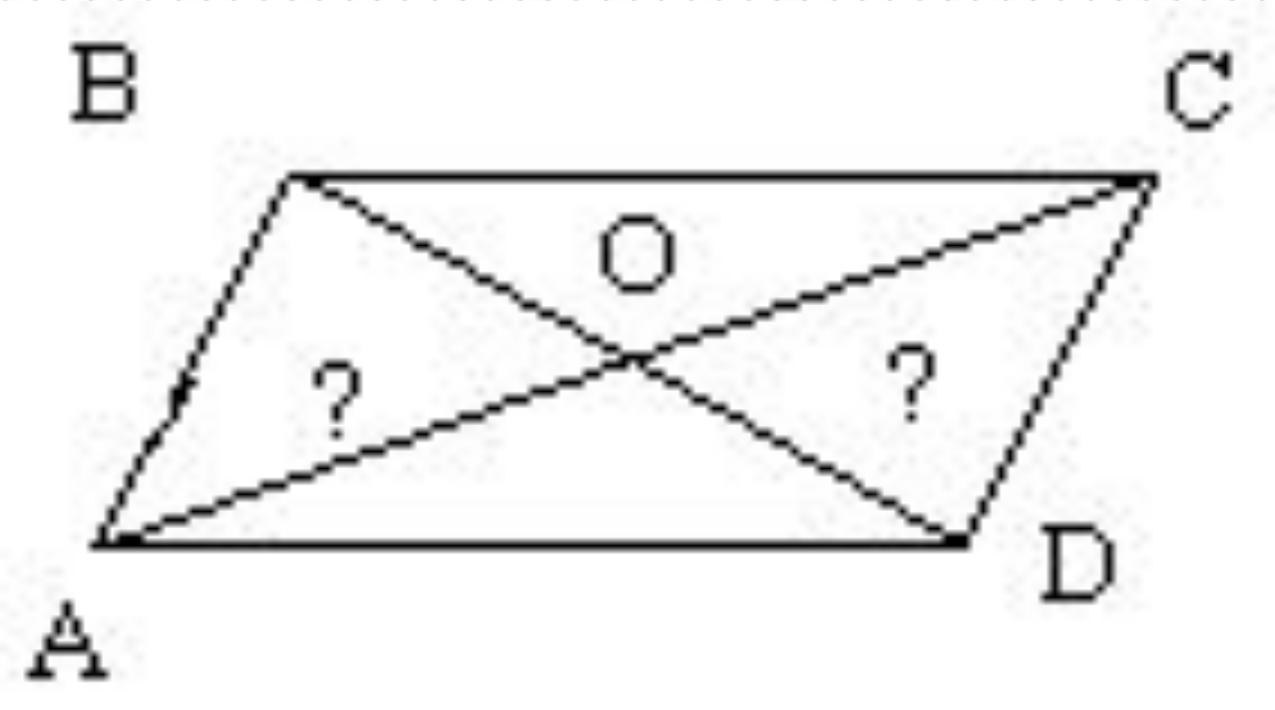

- MPCA – параллелограмм. PO= 4, CO= 2. Найти MC, PA.

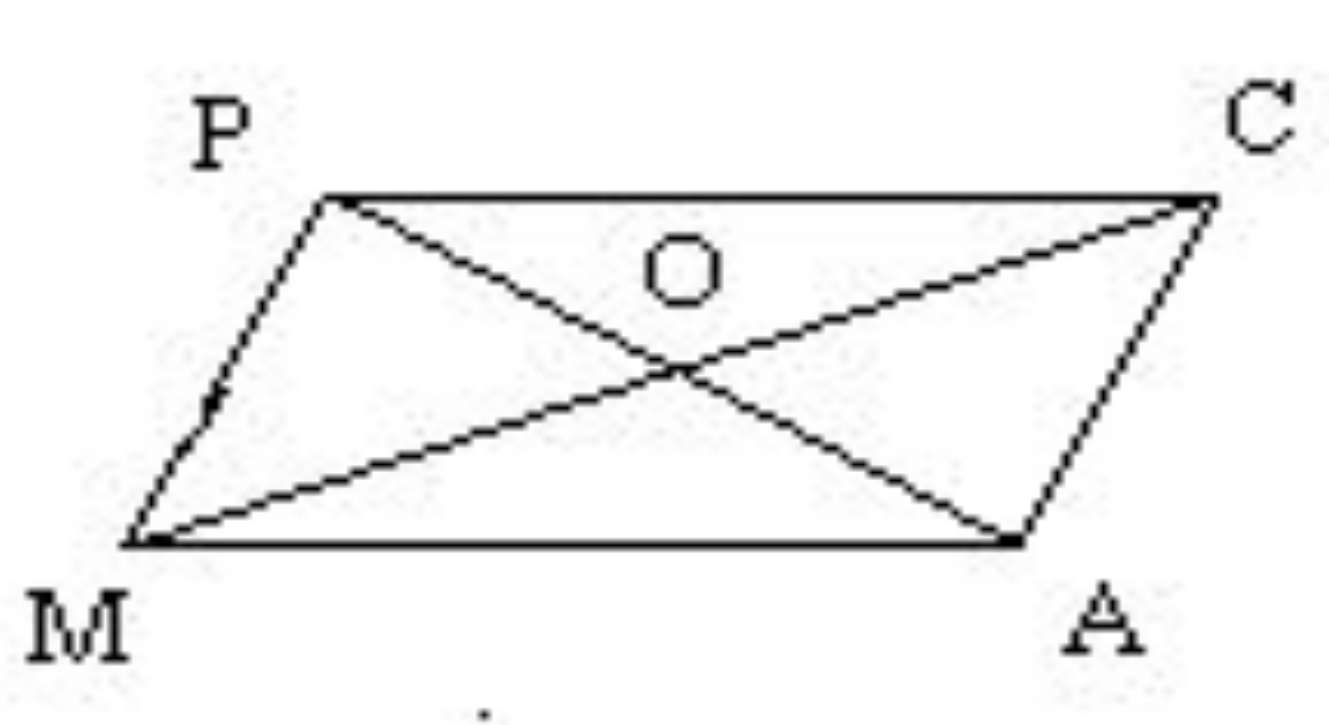

Домашнее задание

Выучить §6.

Задачи № 8, 9, 10.