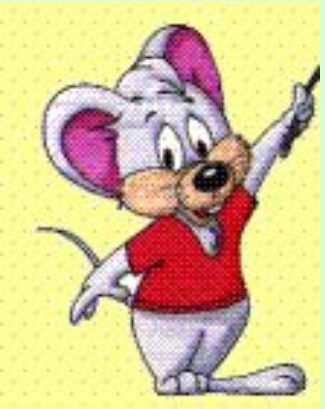

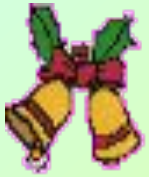

Тема урока: «Свойства сторон прямоугольника»

2 класс
МБОУ «СОШ №27»
г. Чебоксары
Воронова Вера Васильевна,
учитель начальных классов

МАТЕМАТИЧЕСКАЯ РАЗМИНКА

17 УВЕЛИЧИТЬ НА 8

МАТЕМАТИЧЕСКАЯ РАЗМИНКА

22 УМЕНЬШИТЬ НА 6

МАТЕМАТИЧЕСКАЯ РАЗМИНКА

ПЕРВОЕ СЛАГАЕМОЕ 19, ВТОРОЕ – 6. ВЫЧИСЛИТЬ СУММУ

МАТЕМАТИЧЕСКАЯ РАЗМИНКА

НАЙДИТЕ СУММУ 7 И 5.

МАТЕМАТИЧЕСКАЯ РАЗМИНКА

УМЕНЬШАЕМОЕ 15, ВЫЧИТАЕМОЕ 9. ЧЕМУ РАВНА РАЗНОСТЬ?

МАТЕМАТИЧЕСКАЯ РАЗМИНКА

НАЙДИ РАЗНОСТЬ 24 И 16, 12 И 7.

МАТЕМАТИЧЕСКАЯ РАЗМИНКА

НА СКОЛЬКО 18 БОЛЬШЕ 9?

МАТЕМАТИЧЕСКАЯ РАЗМИНКА

НА СКОЛЬКО 8 МЕНЬШЕ 16?

ОТВЕТЫ:

25, 16, 25, 12, 6,
8, 5, 9, 8.

НАЙДИ ЛИШНЕЕ ВЫРАЖЕНИЕ:

37-7

20+10

70-40

76-36

100-70

62-32

ПО КООРДИНАТАМ БУКВ ПРОЧИТАЙТЕ СЛОВО И СКАЖИТЕ, ЧТО ОНО ОБОЗНАЧАЕТ.

4		Е		Я
3	Г		О	
2		Т		И
1	М		Р	

(1;3), (2;4), (3;3), (1;1), (2;4), (2;2), (3;1), (4;2), (4;4).

Г Е О М Е Т Р И Я

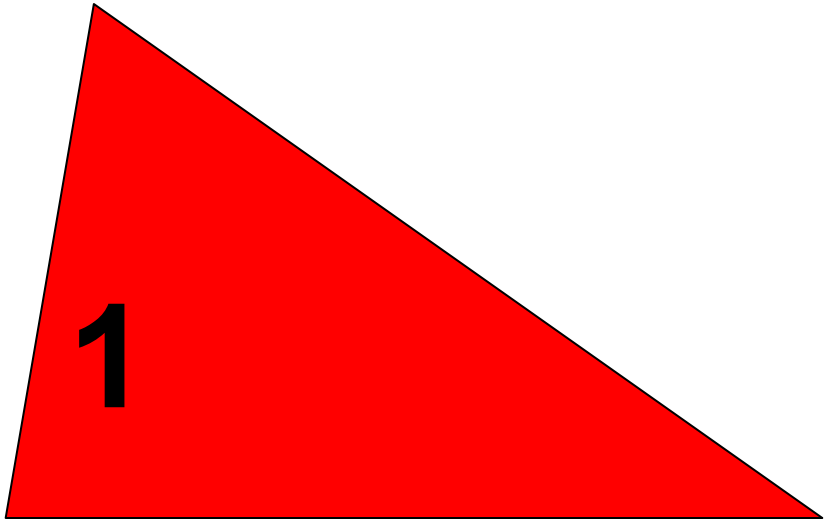
1

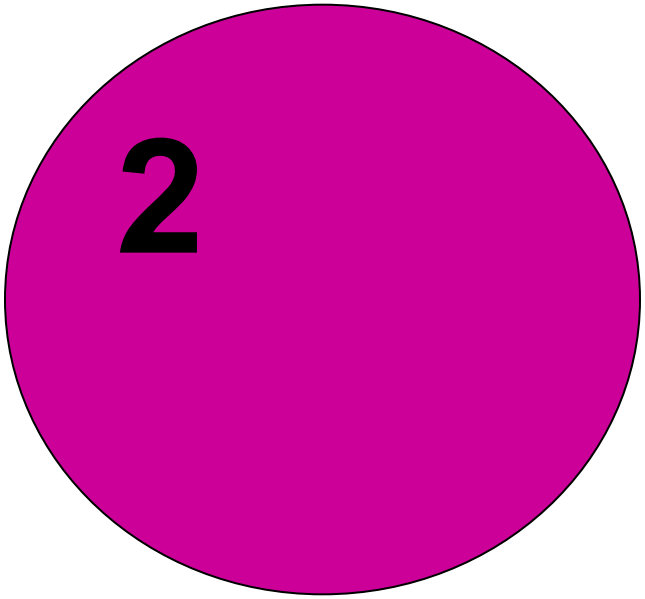
2

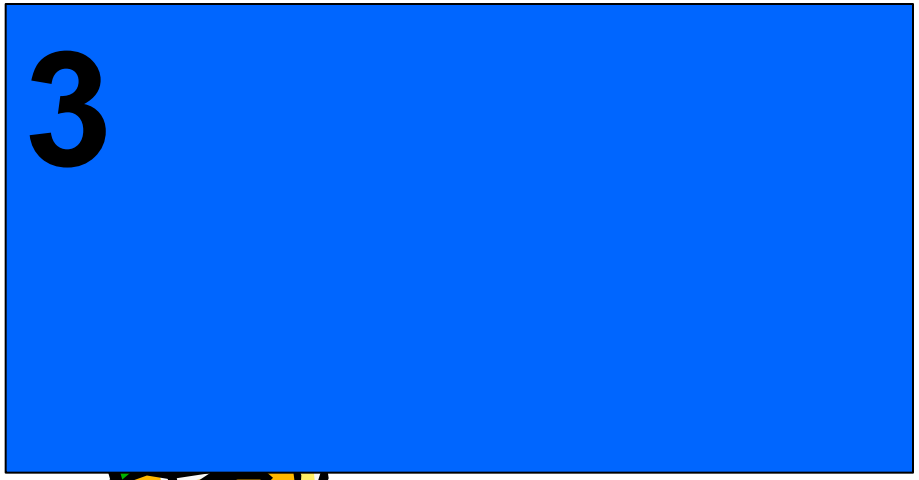
3

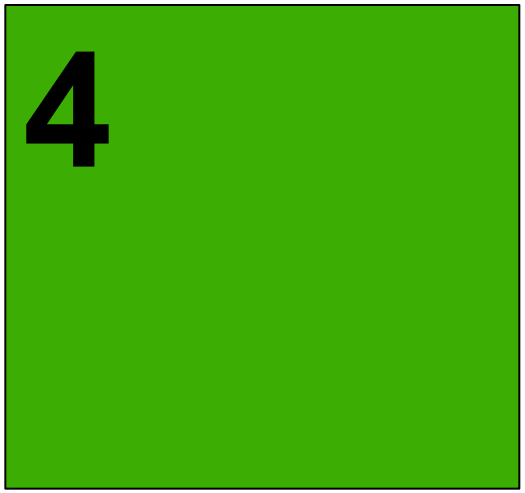
4

1

2

3

4

СВОЙСТВА СТОРОН ПРЯМОУГОЛЬНИКА

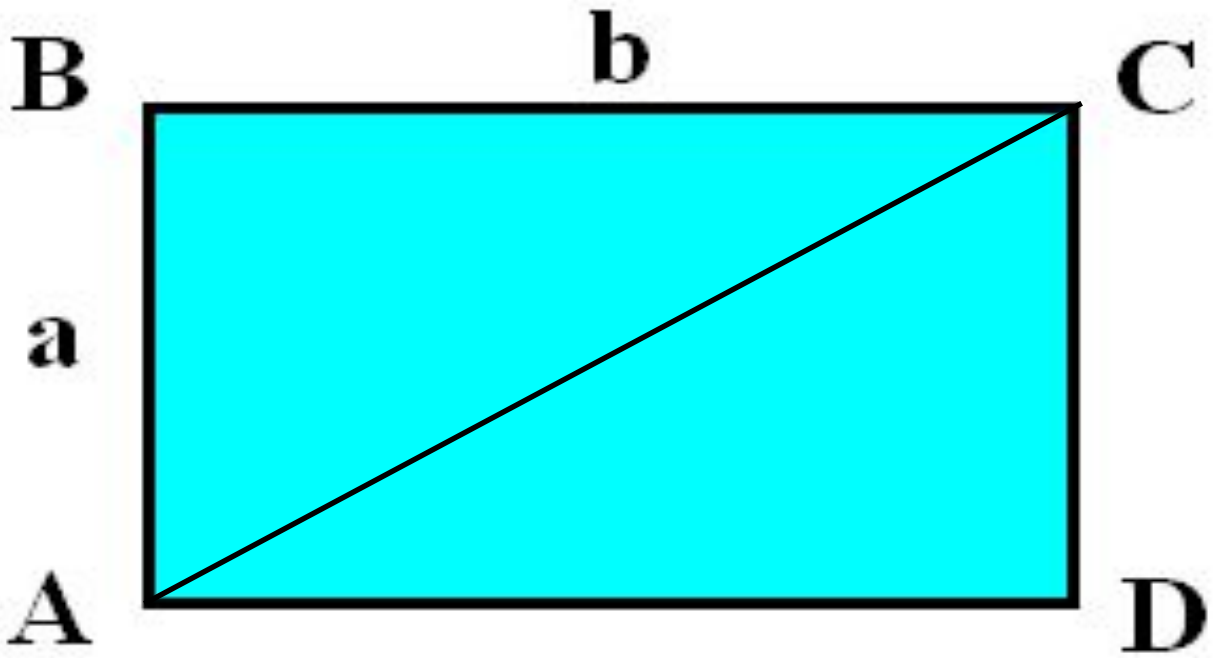

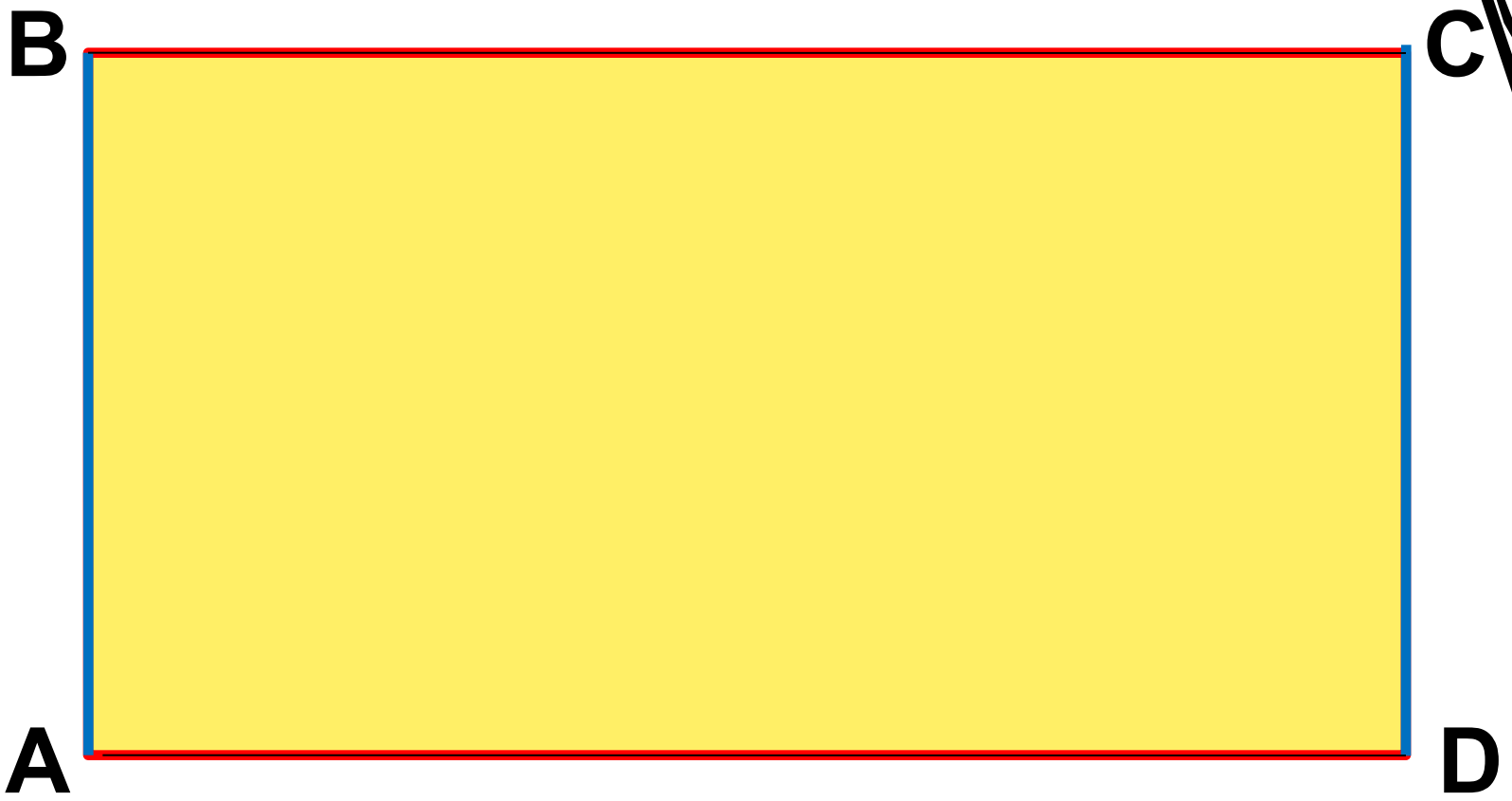
B
C
A
D

Раз – подняться, потянуться.
Два – согнуться, разогнуться.
Три – в ладоши три хлопка,
Головою три кивка.
На четыре – руки шире.
Пять – руками помахать.
Шесть – за парту тихо сесть.

Найдите все прямоугольники в данной фигуре.

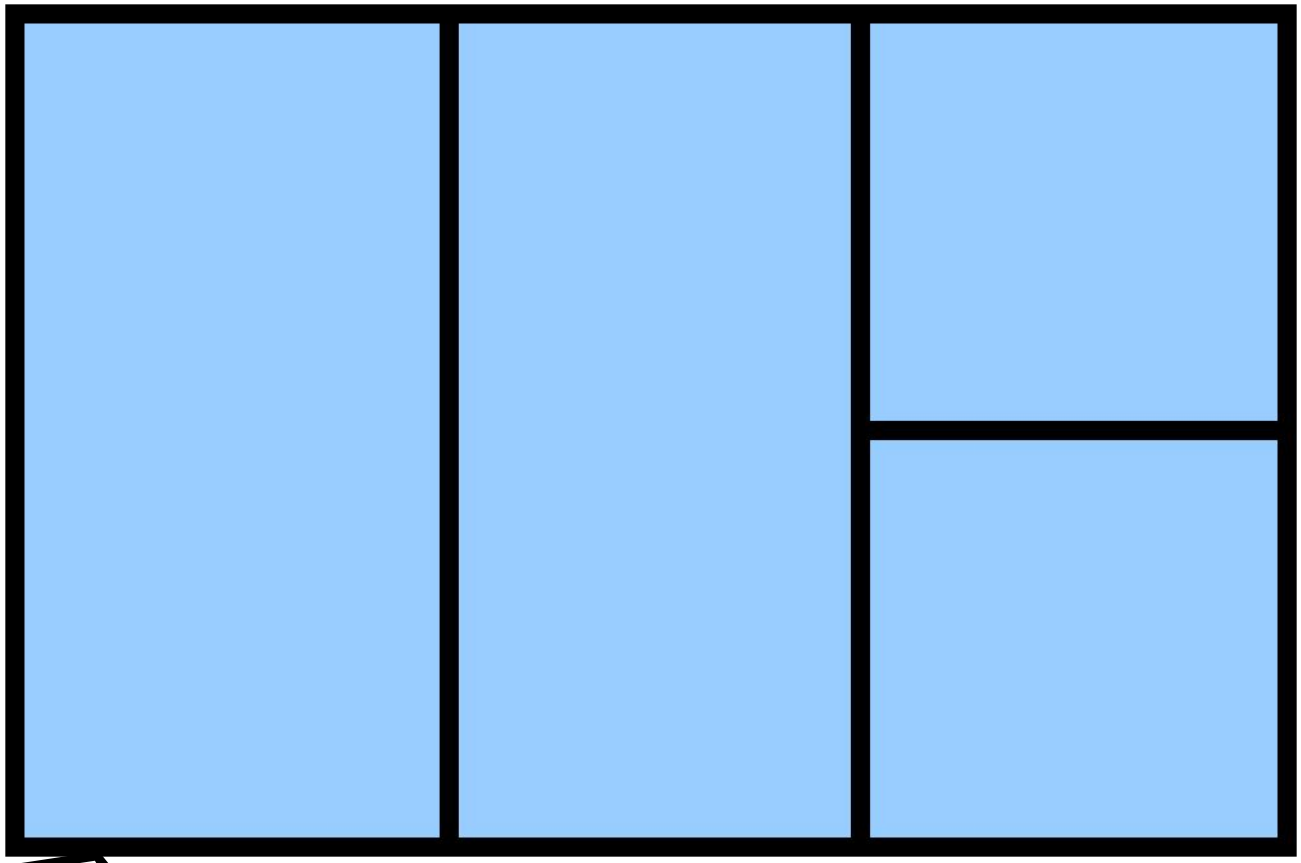

Домашнее задание

№ 8, 9 (учебник);
№ 160, 161
(рабочая тетрадь).

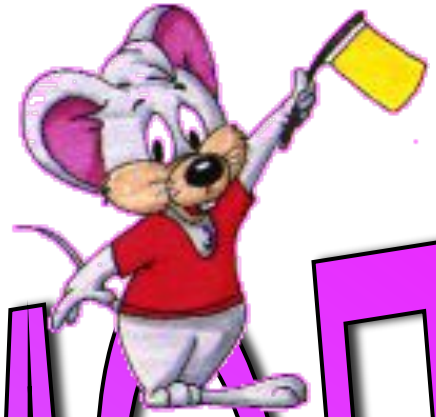

МОЛОДЦЫ!

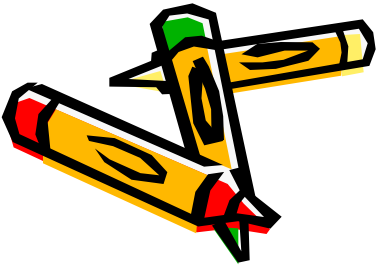