МАТЕМАТИКА

Найдите лишнее число.

0, 2, 4, 6, 7, 8.

«Семь чудес света»

- Назови число, которое больше 7 на 3.
- Назови число меньше 7 на 4.
- Уменьшаемое 7, вычитаемое 5, чему равна разность?
- Увеличь 7 на 2, уменьши на 3.
- На сколько 1 меньше 7.
- На сколько 7 больше 0?
- Первое слагаемое 7, второе 1, чему равна сумма?

Добро пожаловать в древний Вавилон.

10

3

2

6

6

7

8

Древний Вавилон

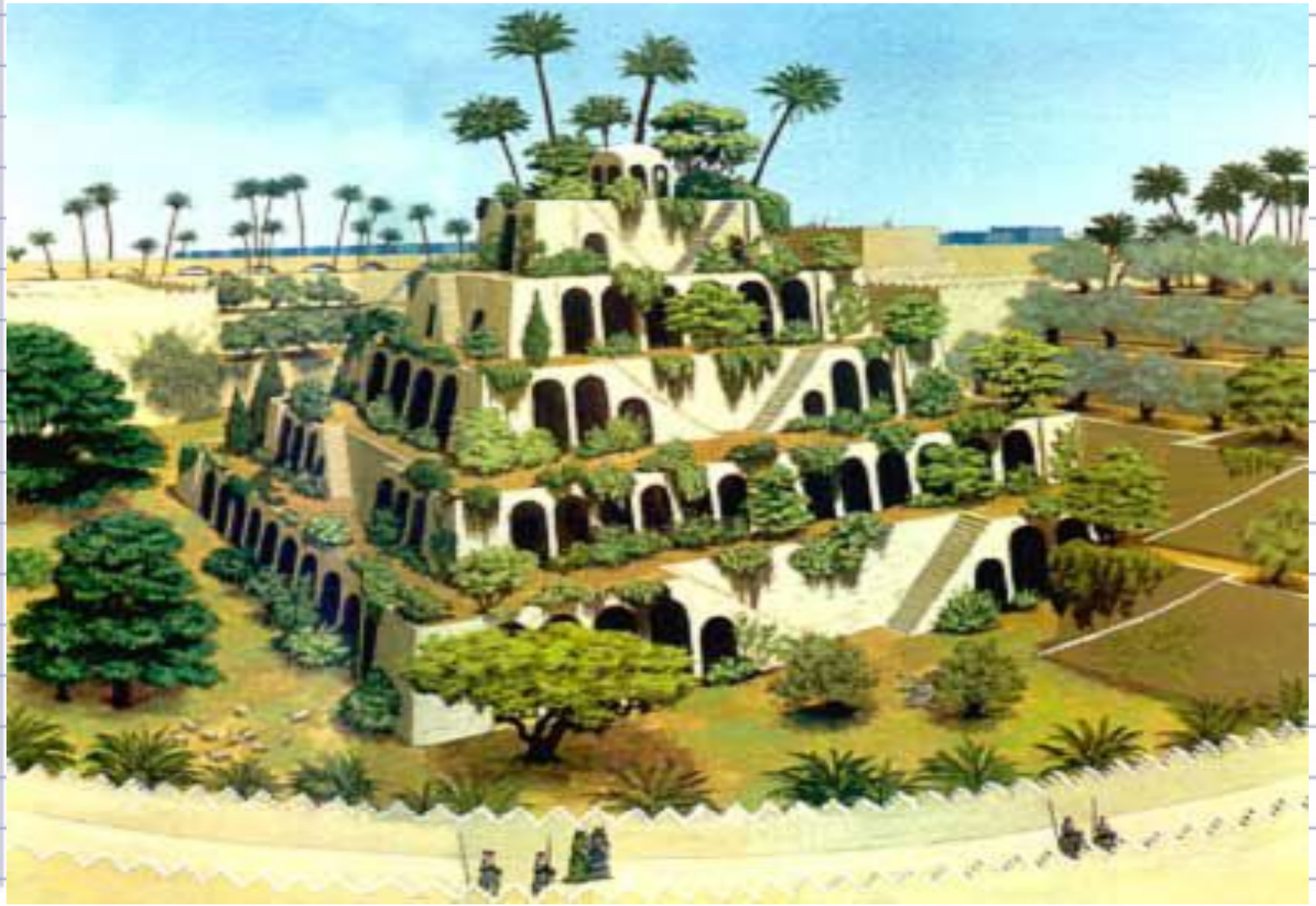

Храм Артемиды

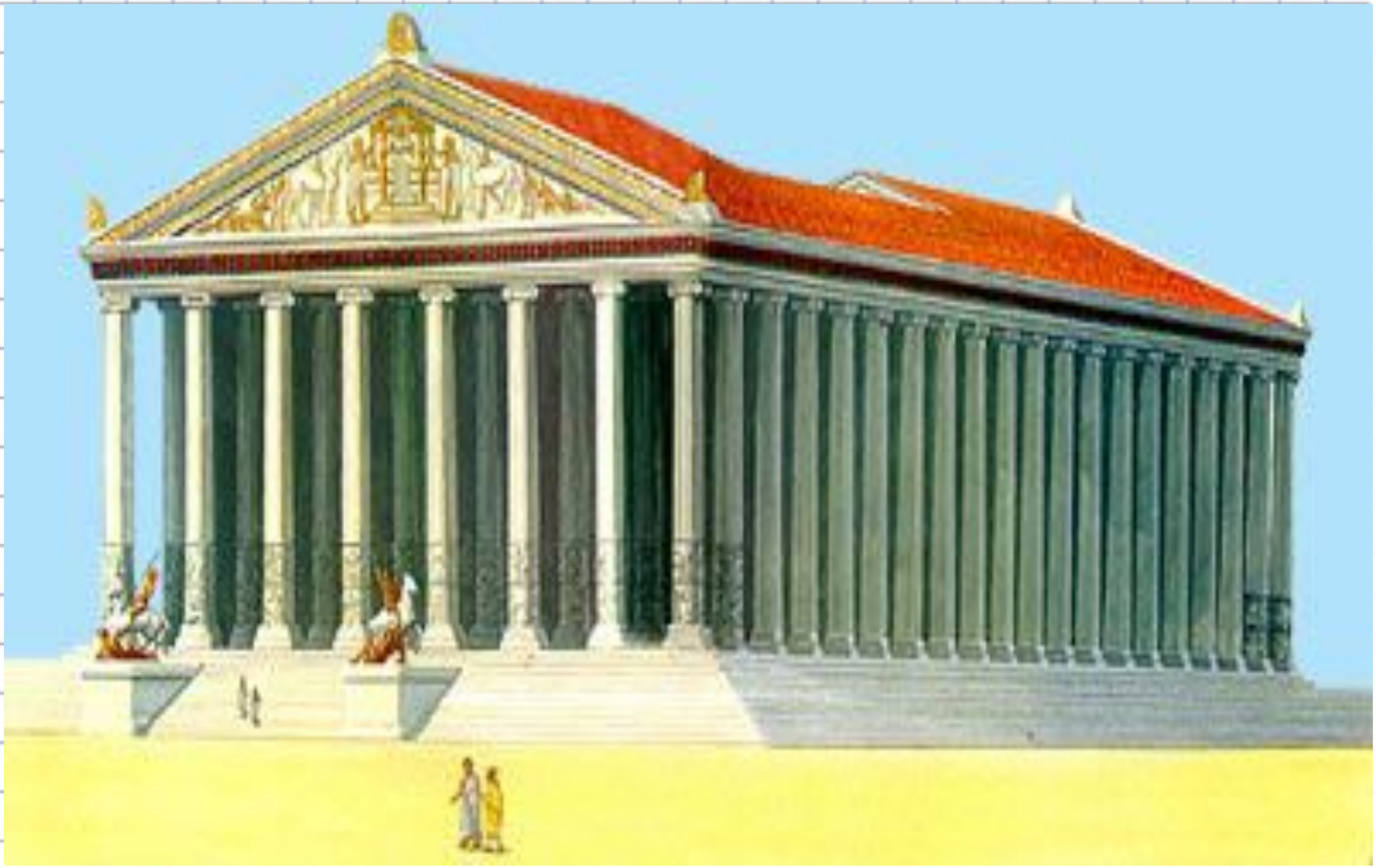

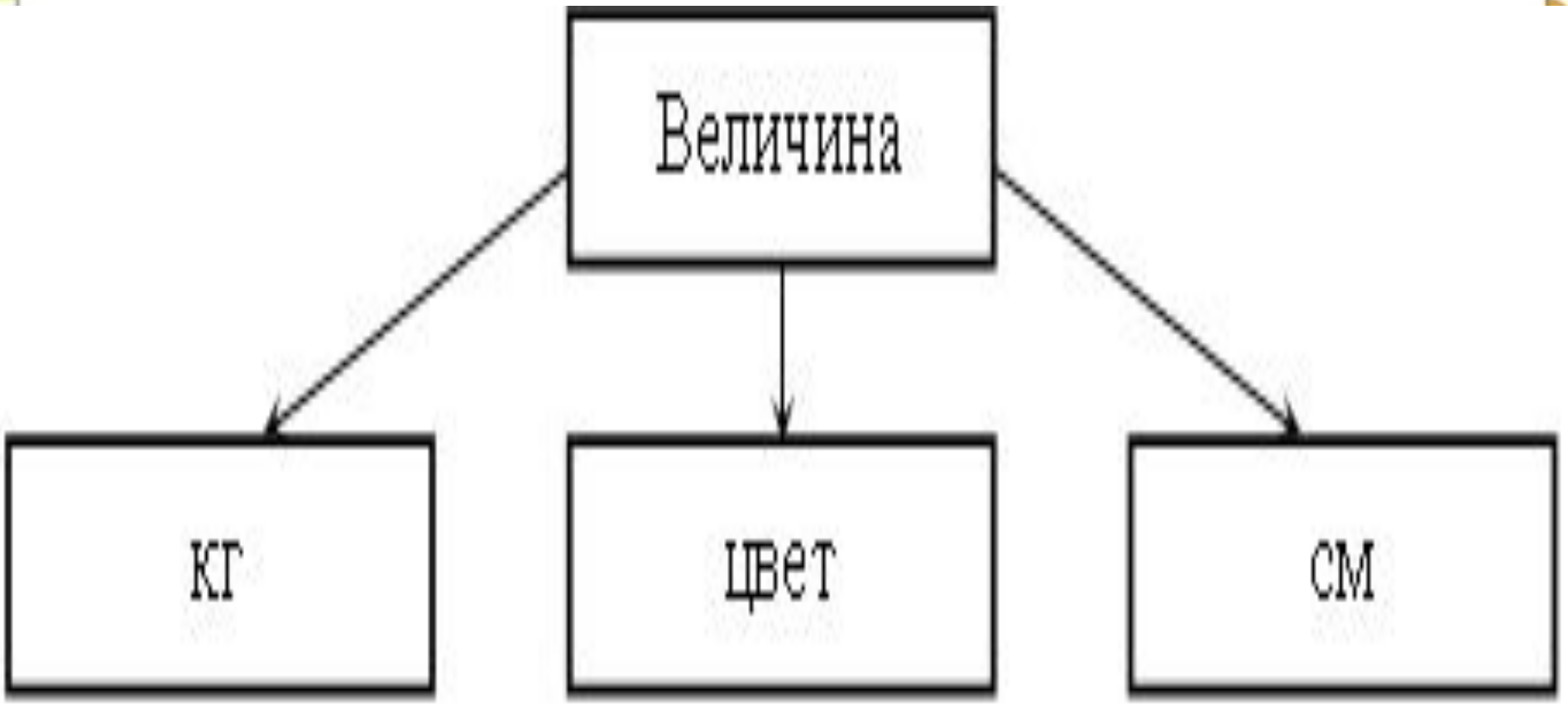

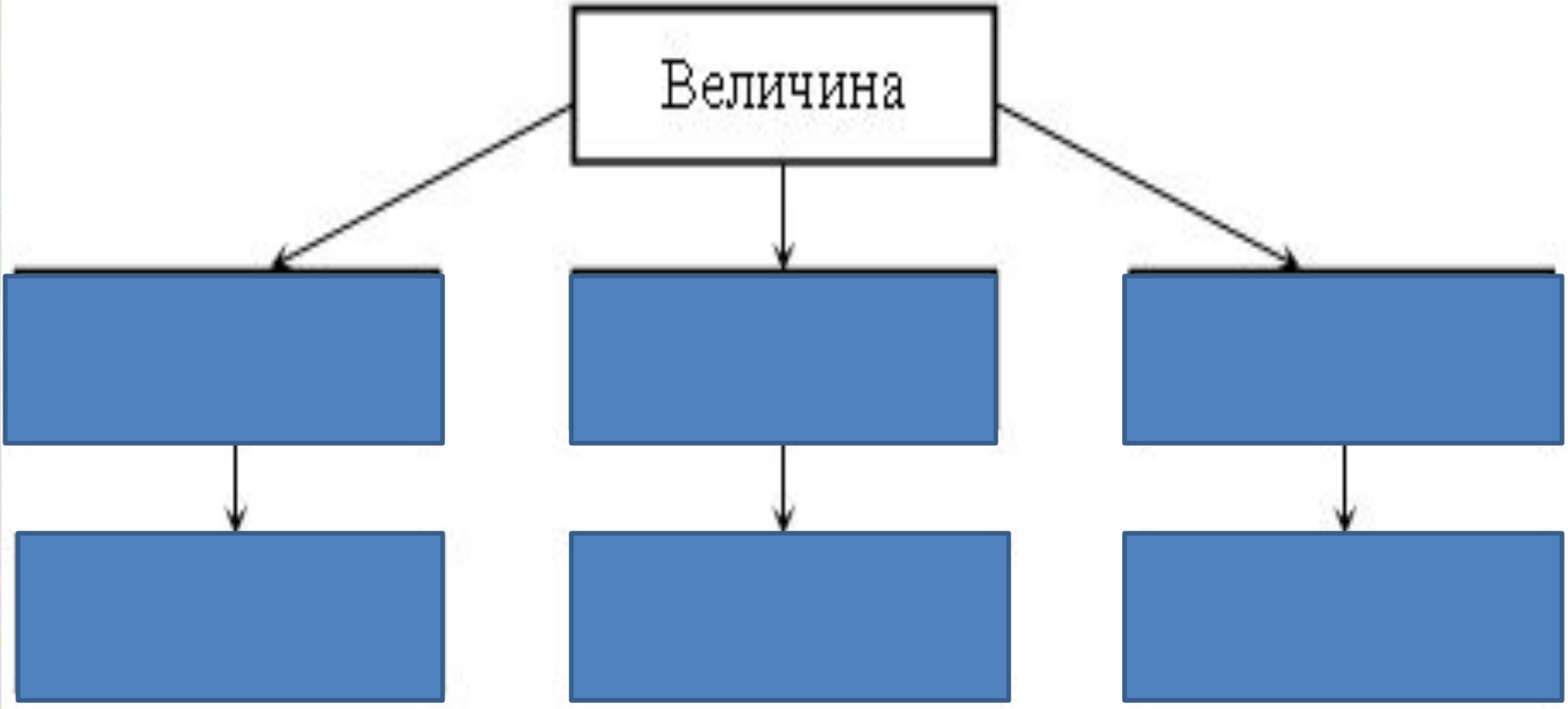

Величина
кг
цвет
см

Величина

Сравните величины:

4 кг < 9 кг

3 л = 5 л – 2 л

Мавзолей в Галикарнасе.

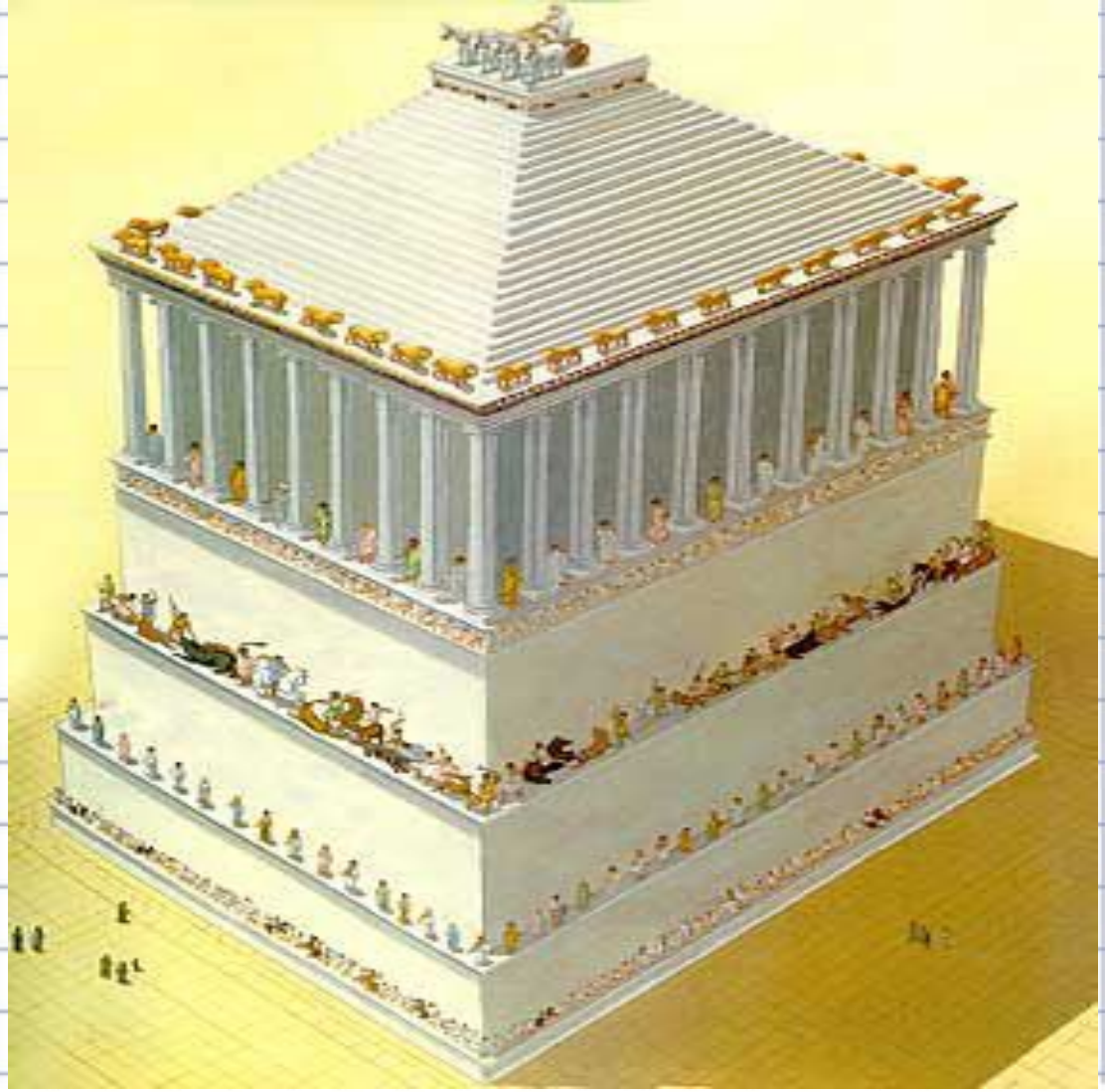

Если a = 2, то 2 = a

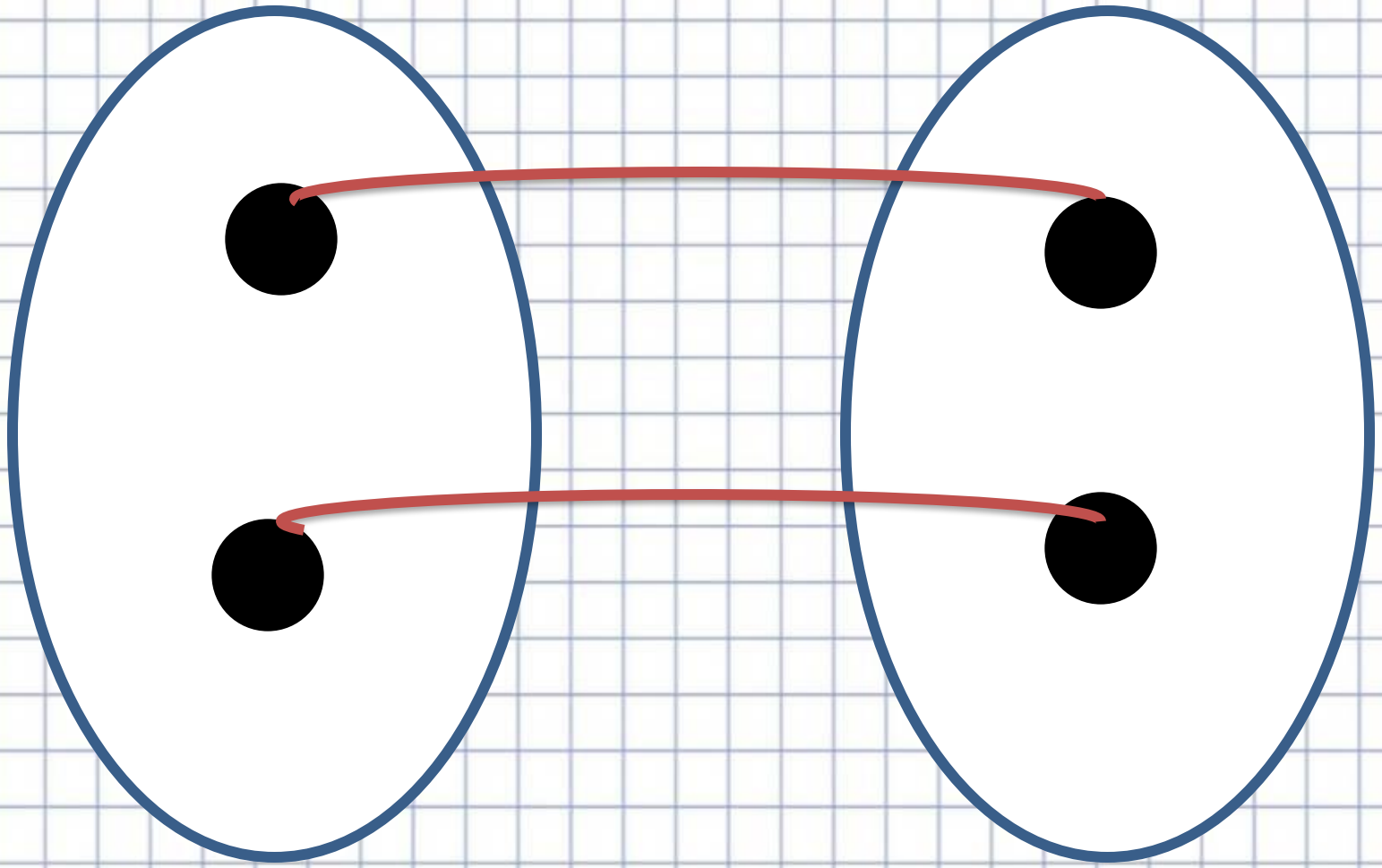

a = 2

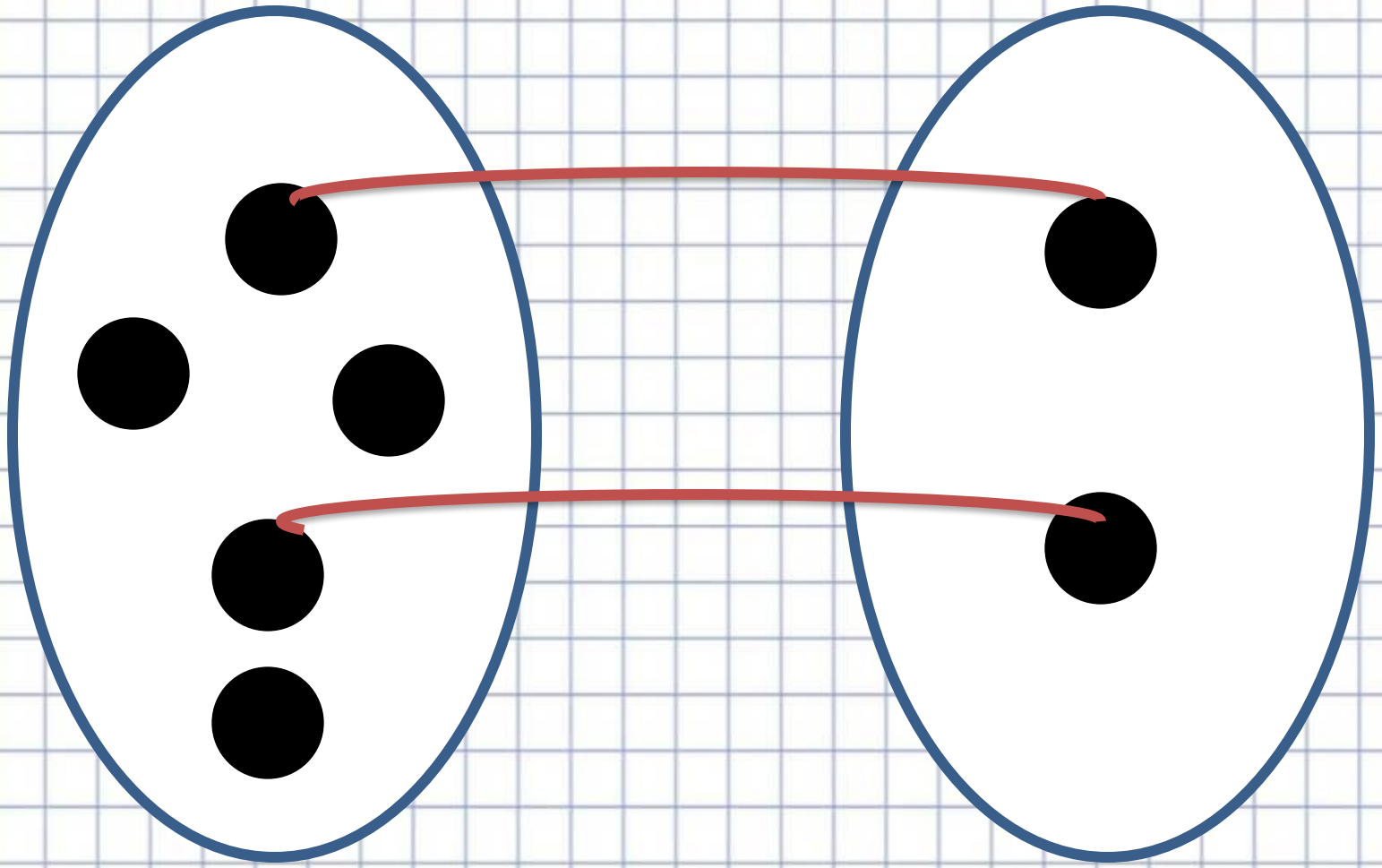

Если a > 2, то 2 < a

a > 2

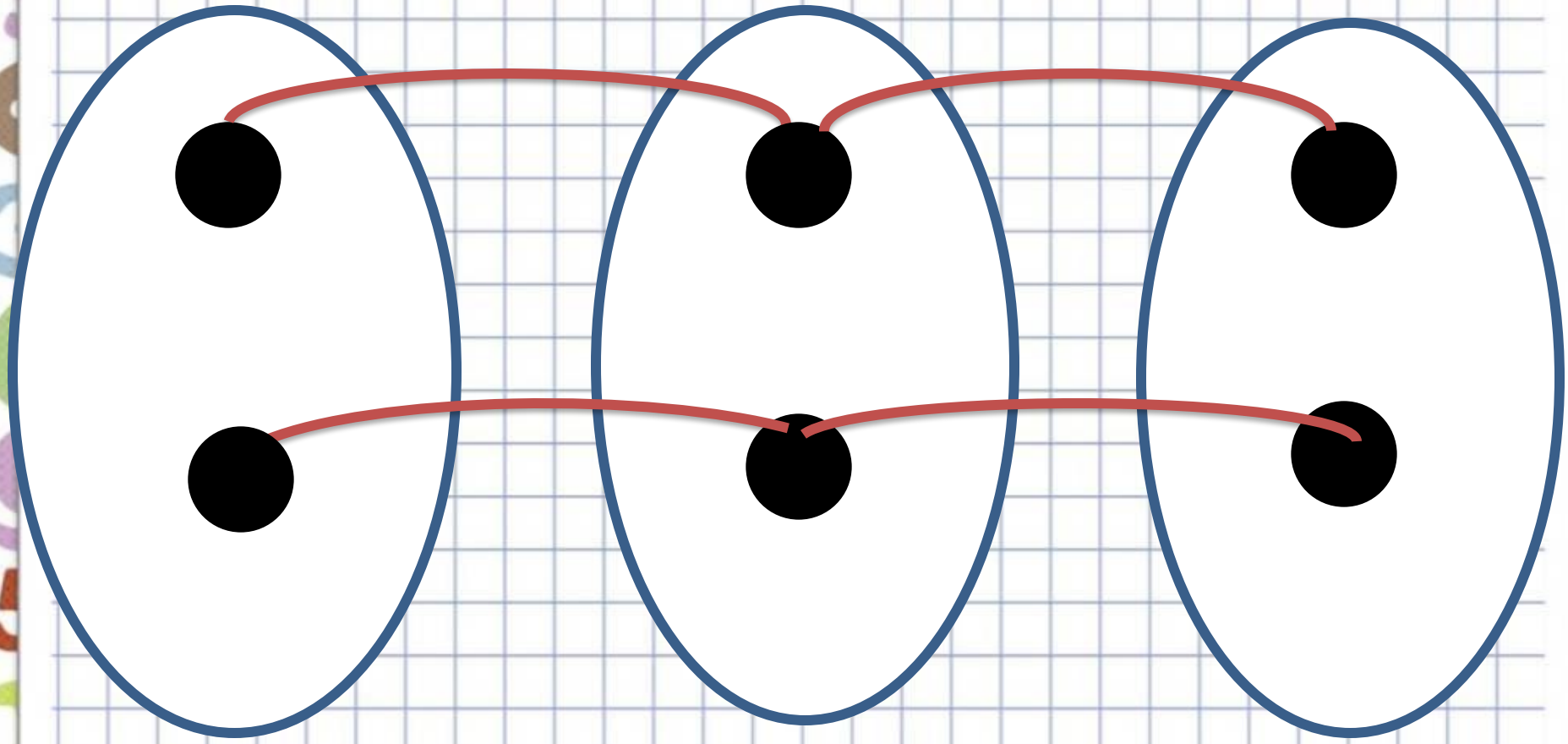

Если а = б, а б = 2 , то а= 2

а	=	б	=	2

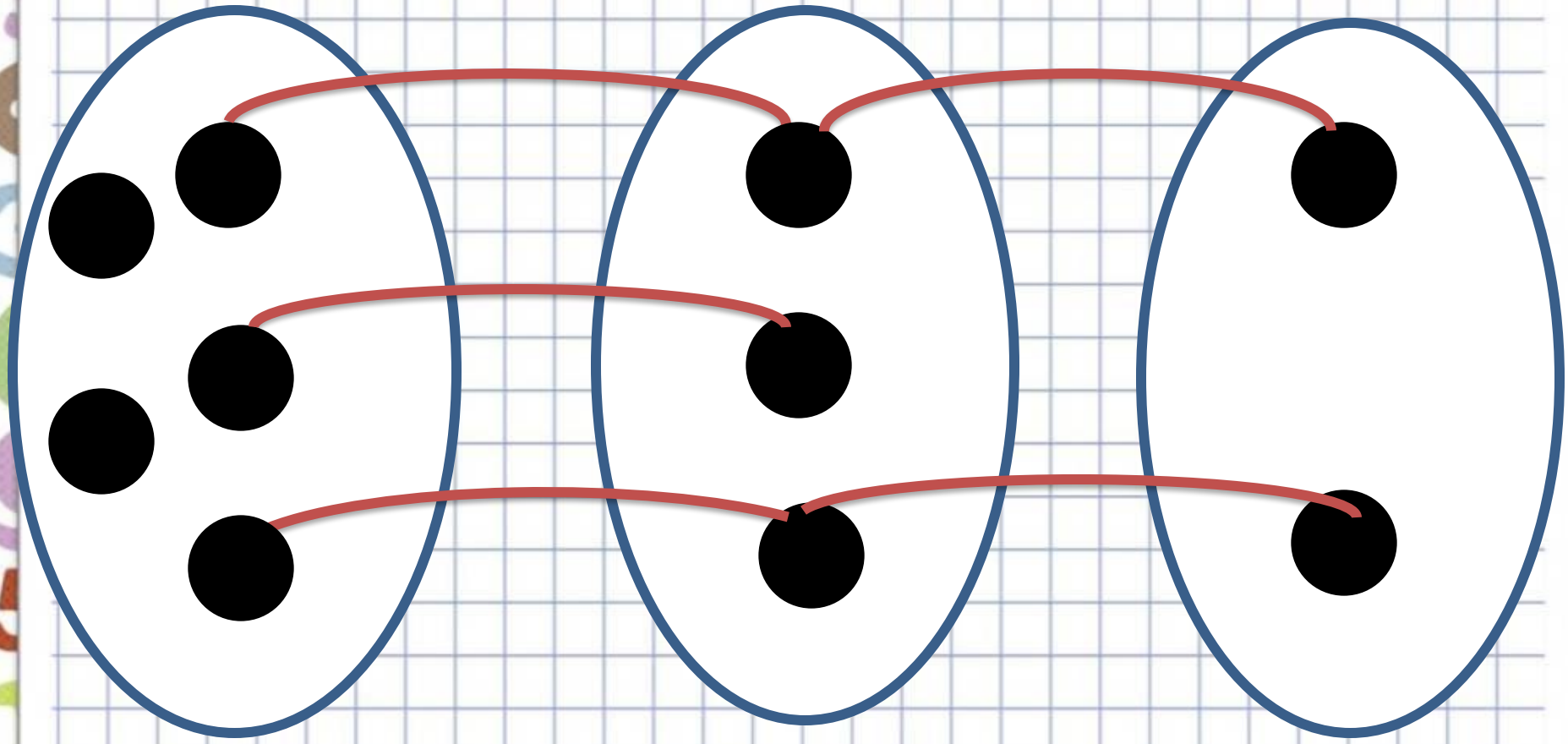

Если а > б, а б > 2 , то а > 2

а	>	б	>	2

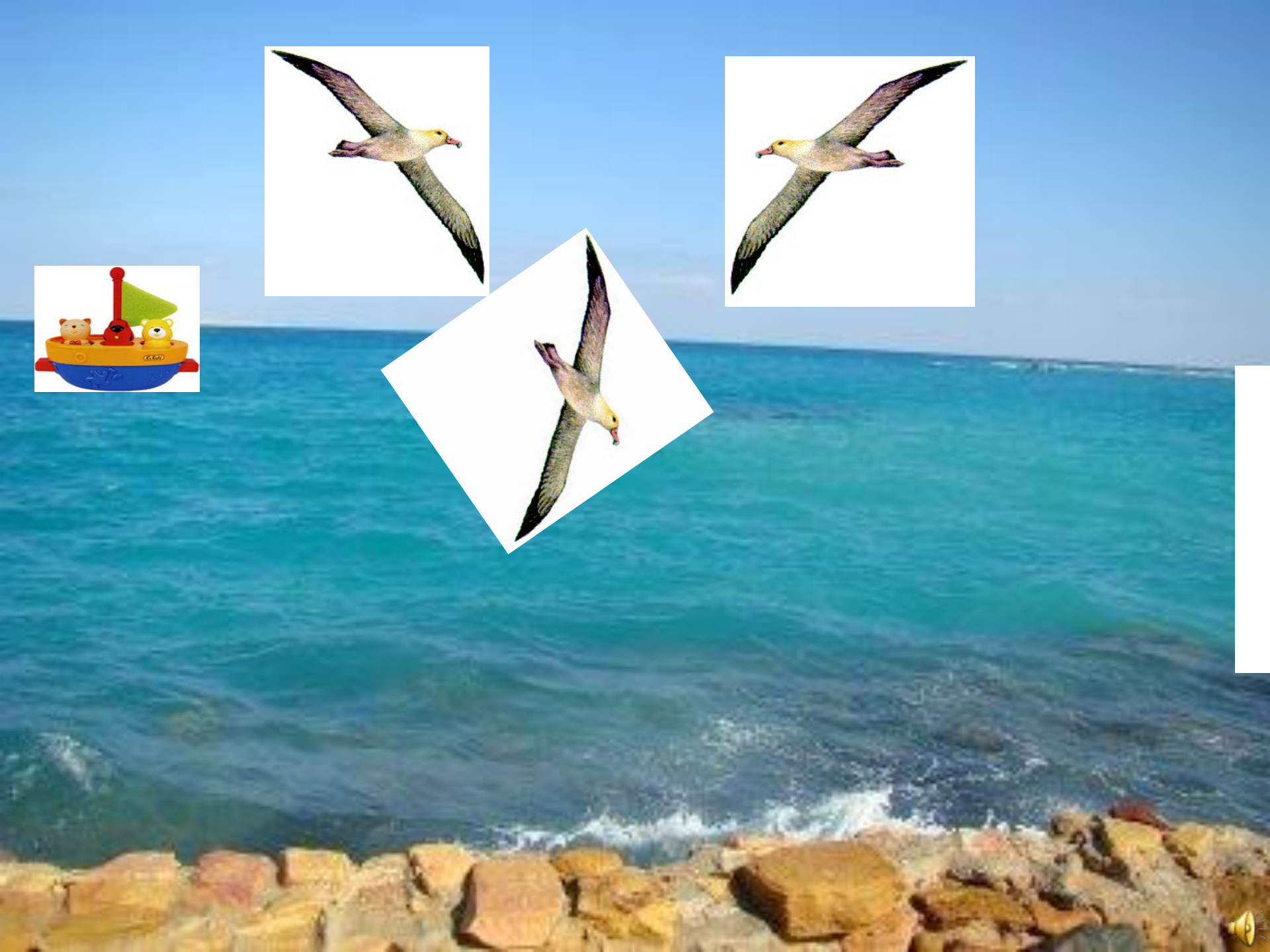

Если **а = б, то б = а**

Если **а > б, то б < а**

Если **а = б, а б = с, то а = с**

Если **а > б, а б > с, то а > с**

Колосс Родосский

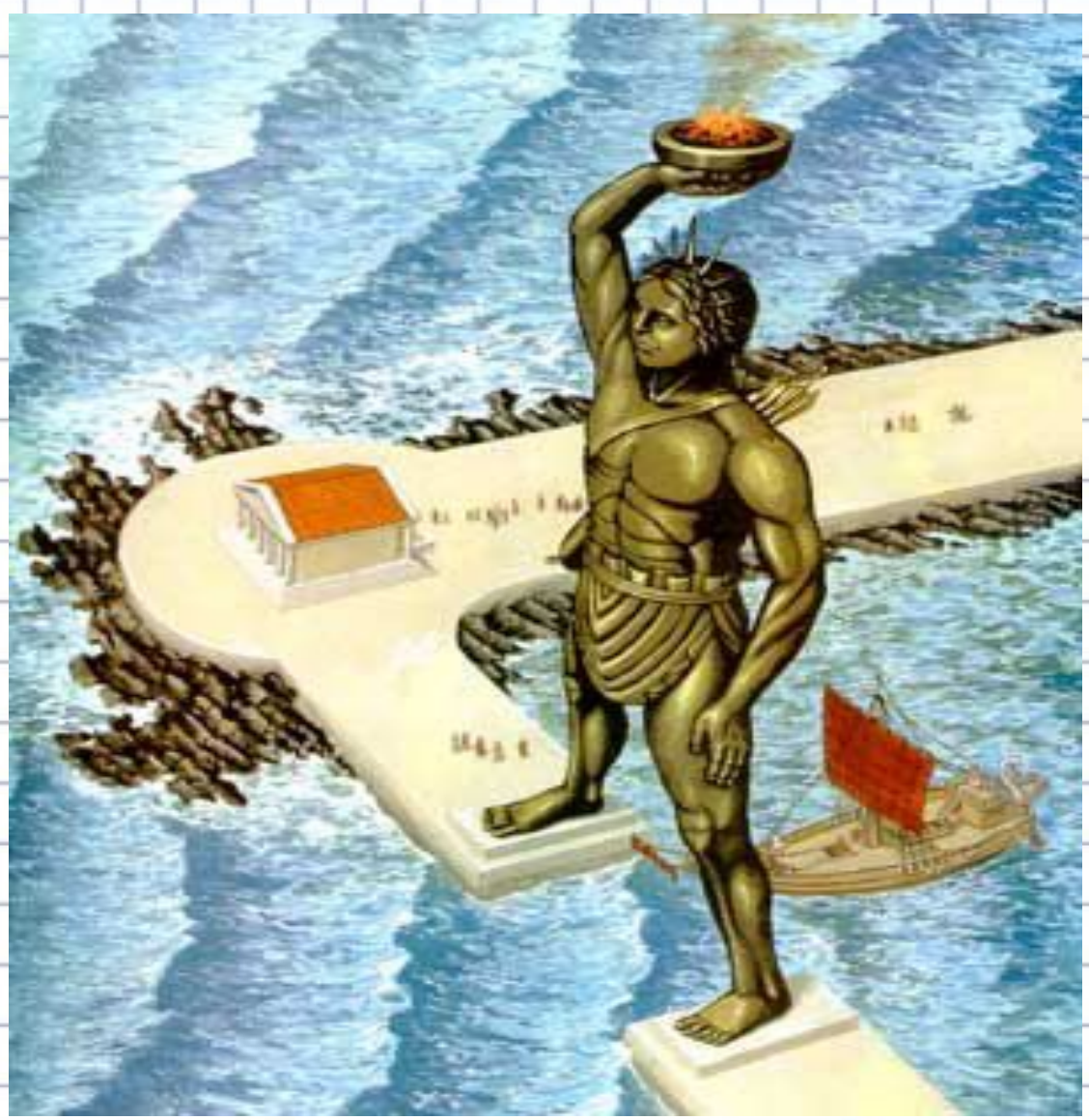

Допиши предложения:

- **длиннее – короче**
- **легче – тяжелее**
- **выше – ниже**
- **шире – уже**
- **то > = <**

Допиши предложения:

- Если карандаш длиннее ручки, то ручка **короче** карандаша.
- Если арбуз легче дыни, то дын **ТЯЖЕЛЕЕ** арбуза.
- Если дом выше дерева, то дере **НИЖЕ** дома.
- Если стол шире скамейки, то скаме **УЖЕ** стола.
- Если **а** < **б**, то **б** > **а**.

Зевс

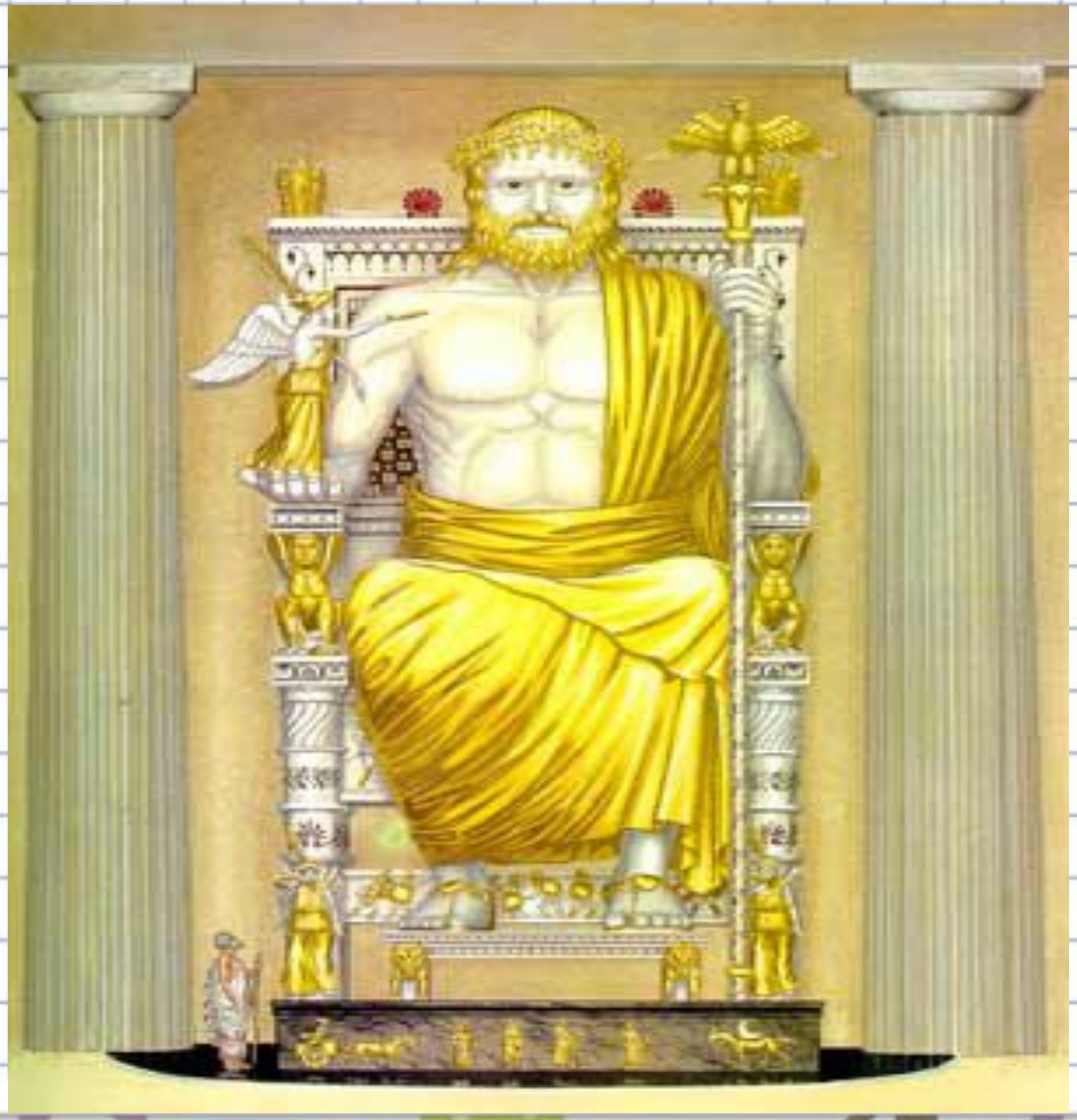

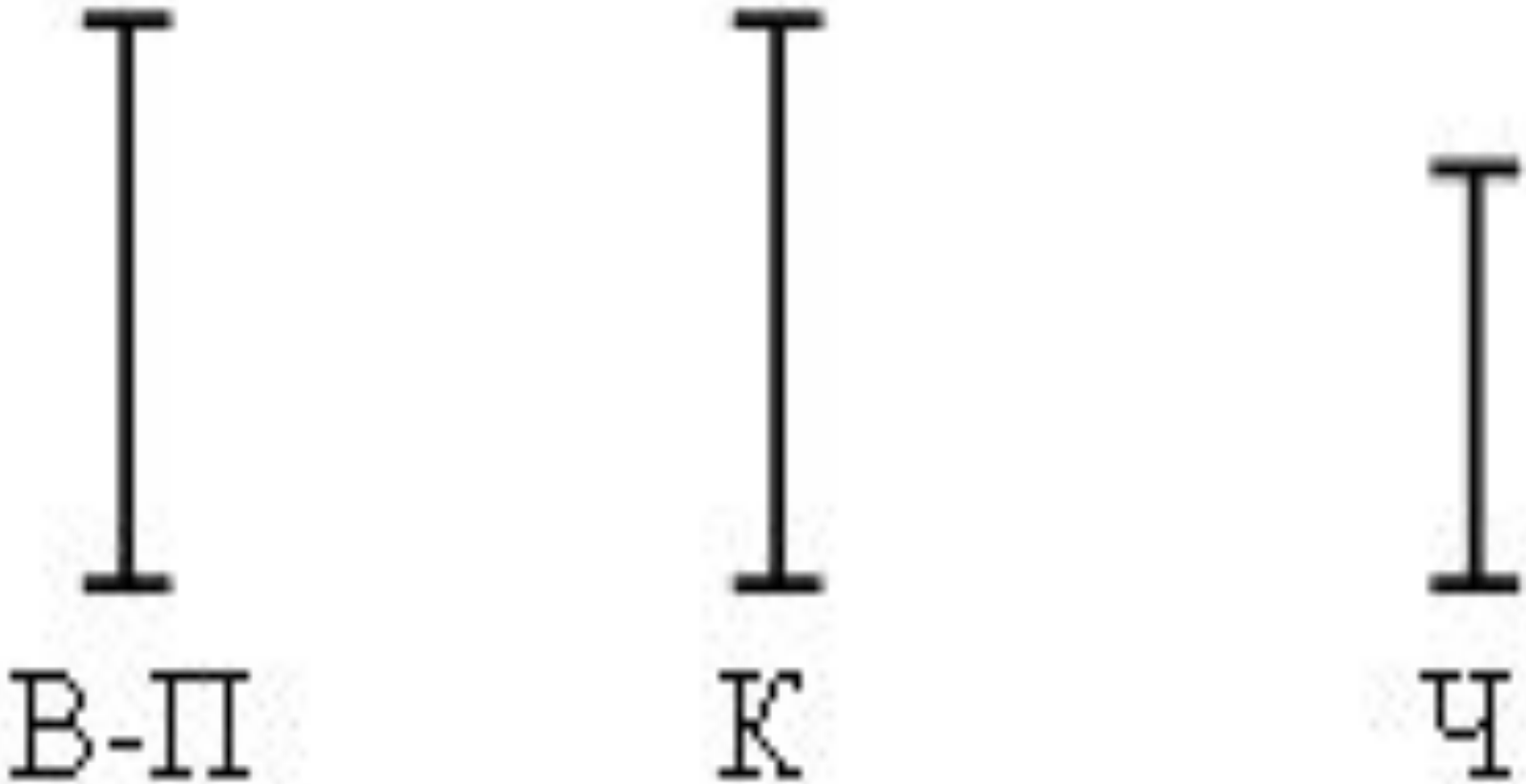
В-П
К
Ч

Маяк на острове Форосе

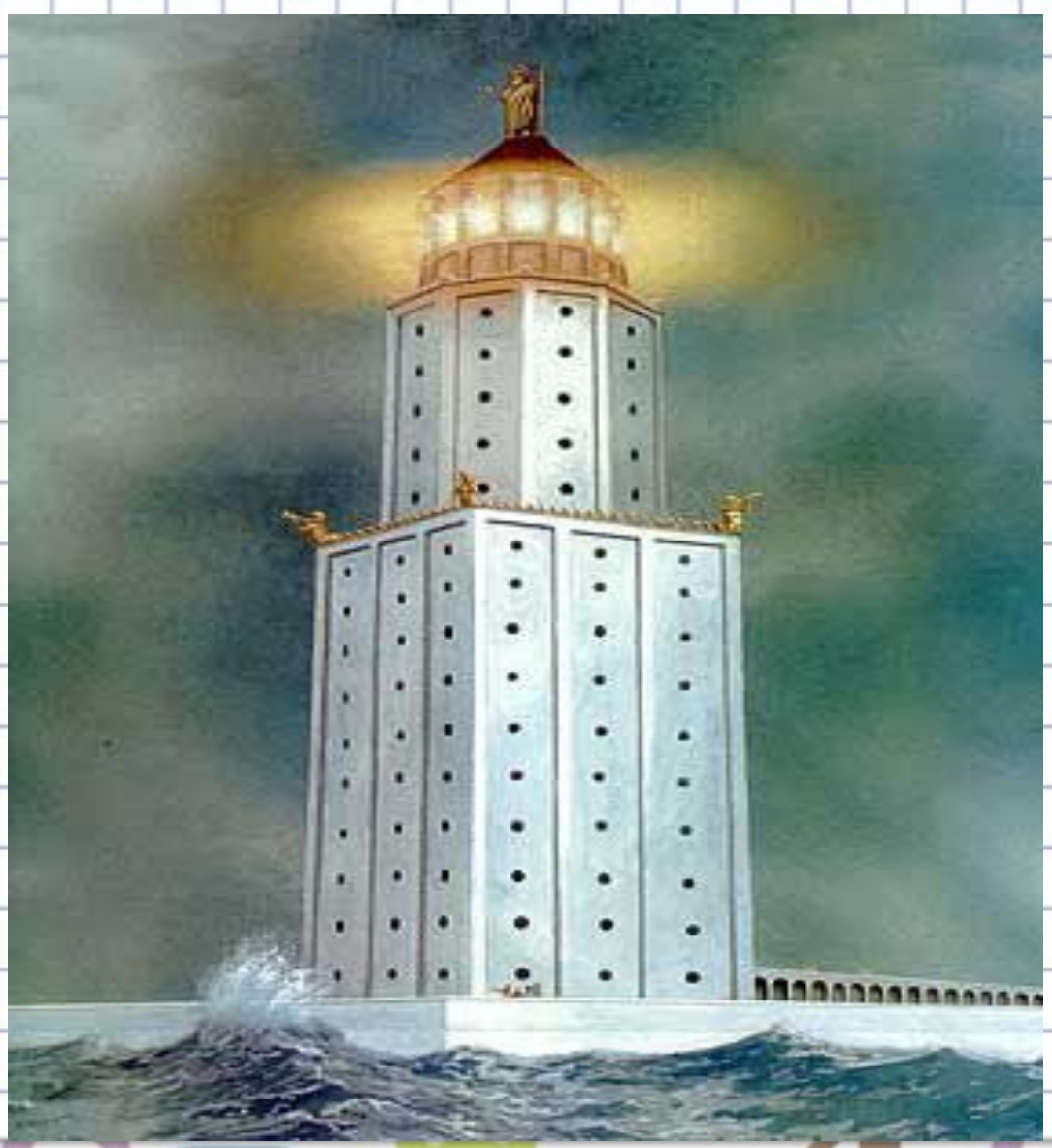

Египетские пирамиды

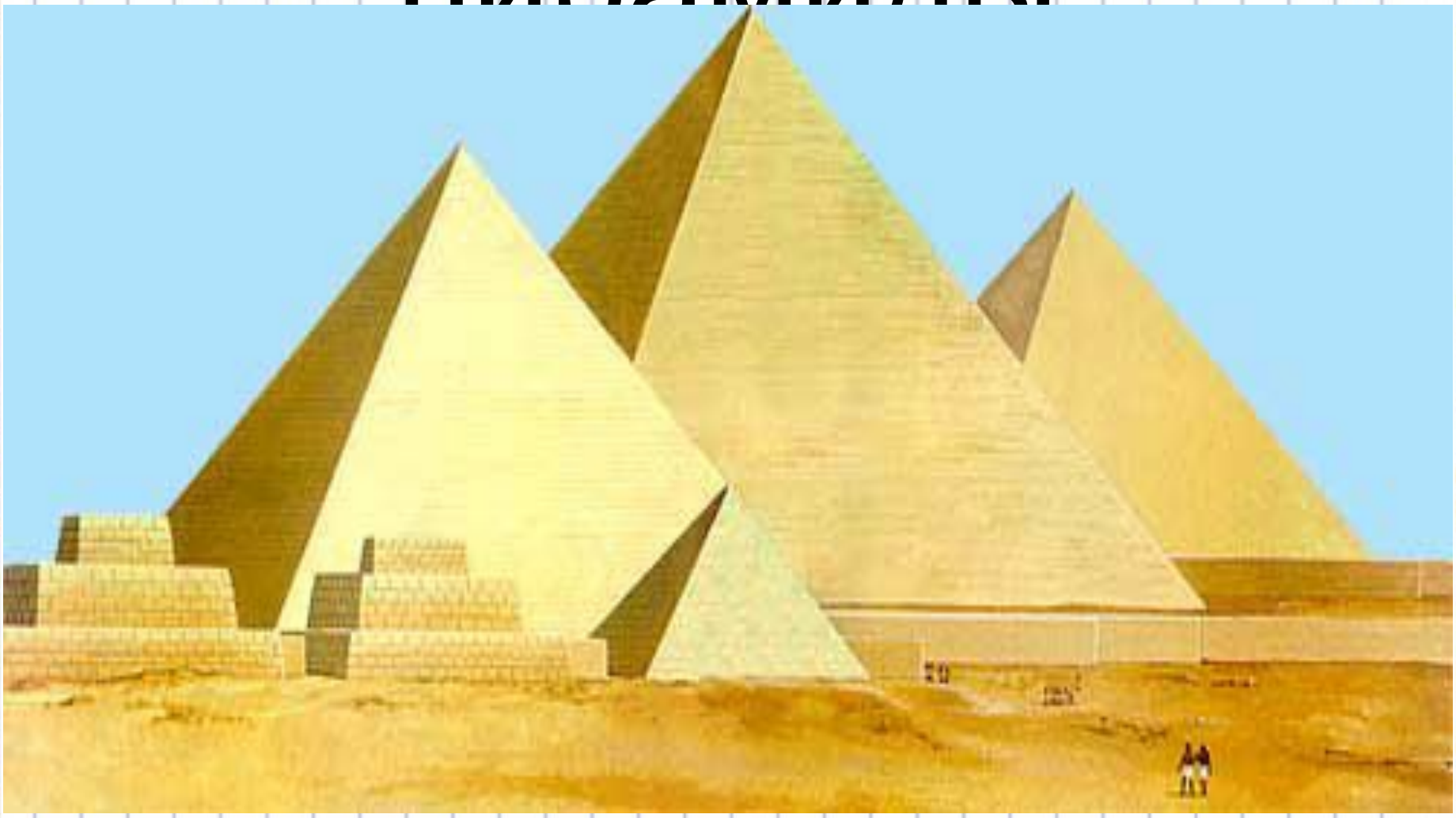

МОЛОДЦЫ !