Таблиця множення числа 2

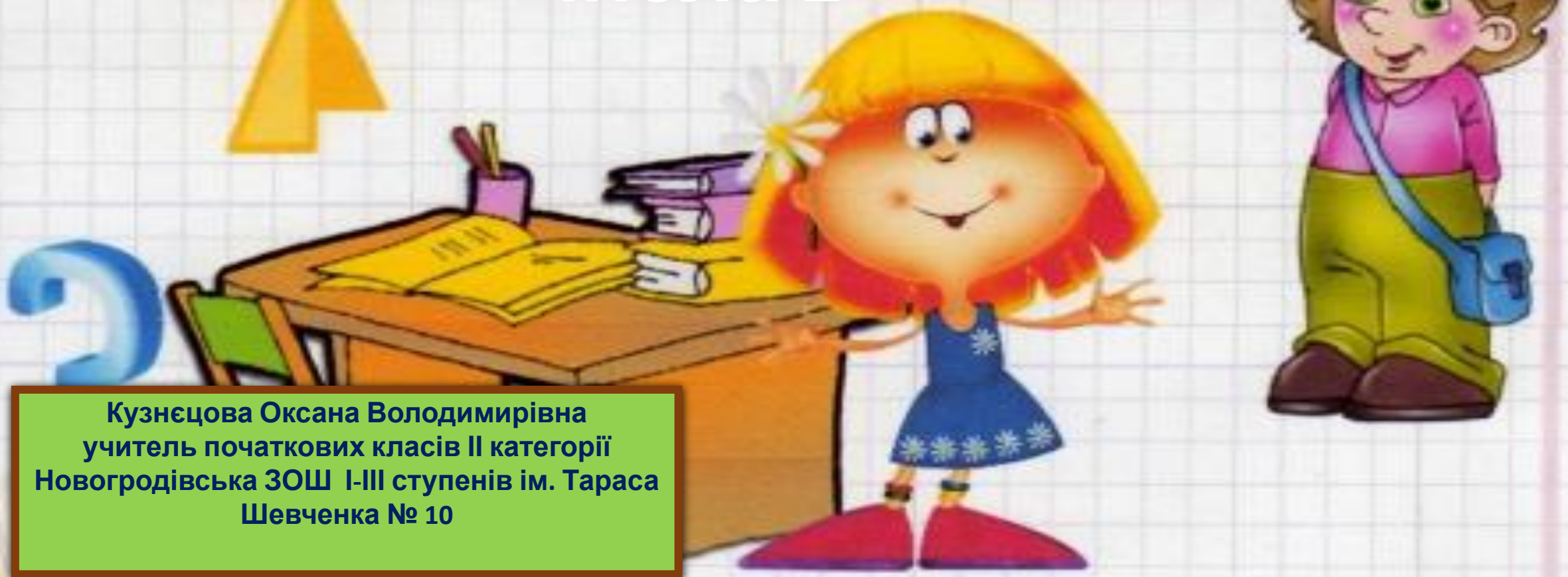

Кузнєцова Оксана Володимирівна
учитель початкових класів ІІ категорії
Новогродівська ЗОШ І-ІІІ ступенів ім. Тараса Шевченка № 10

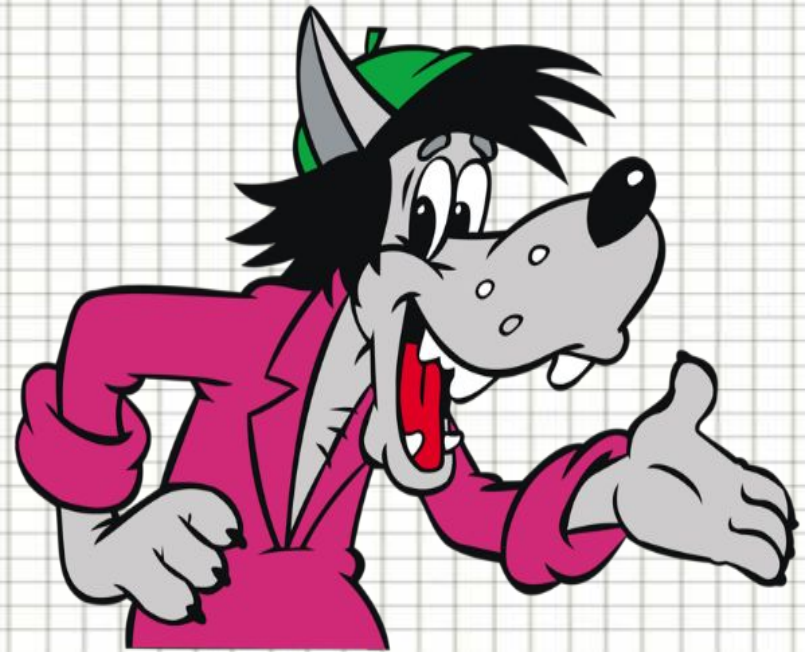

Дорогі друзі!
Гра « Карусель » допоможе вам вивчити або повторити таблицю множення числа 2.
Щоб перевірити себе, наведи курсором на приклад та отримай правильну відповідь!

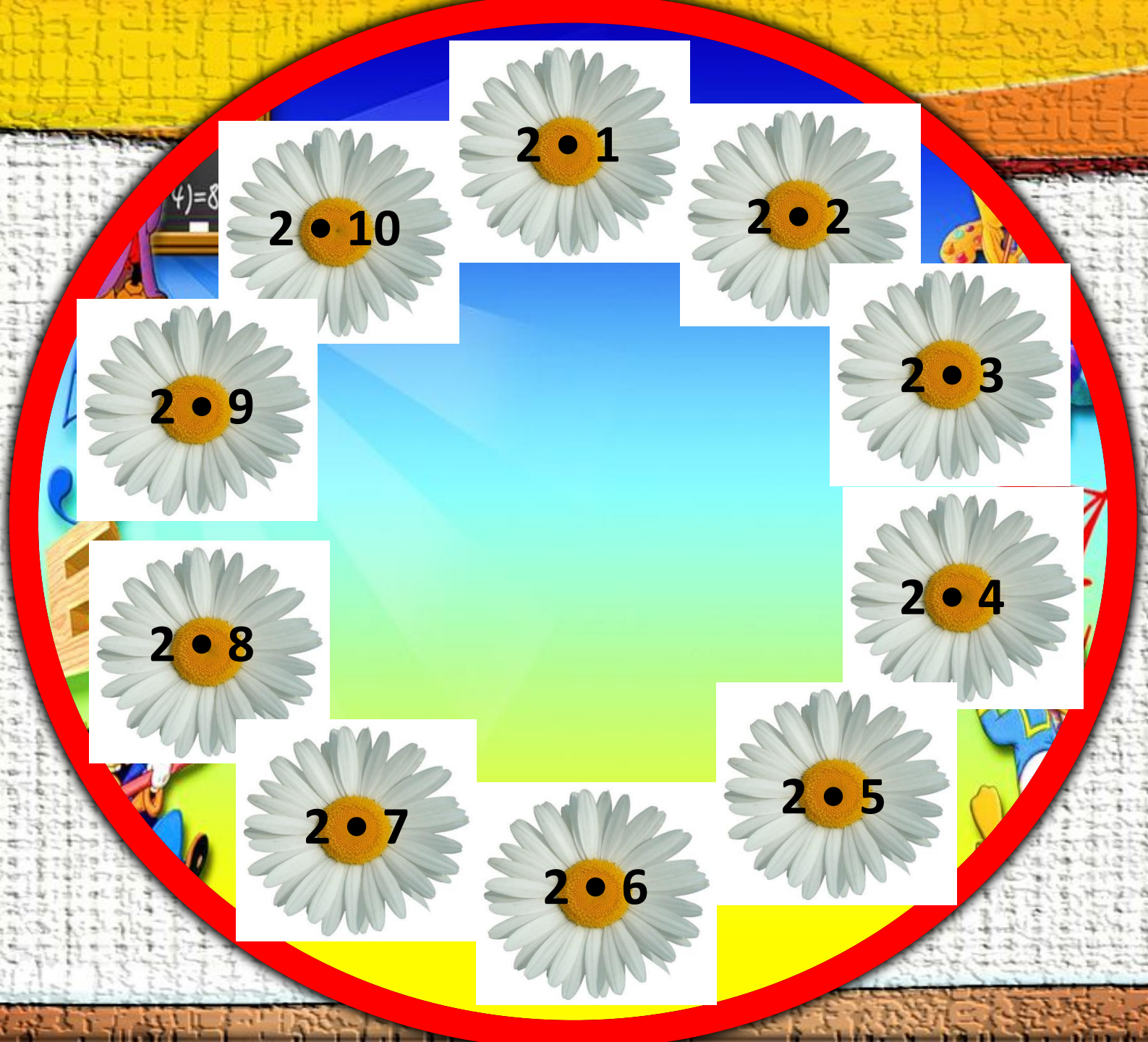
2 • 1
2 • 2
2 • 3
2 • 4
2 • 5
2 • 6
2 • 7
2 • 8
2 • 9
2 • 10

2

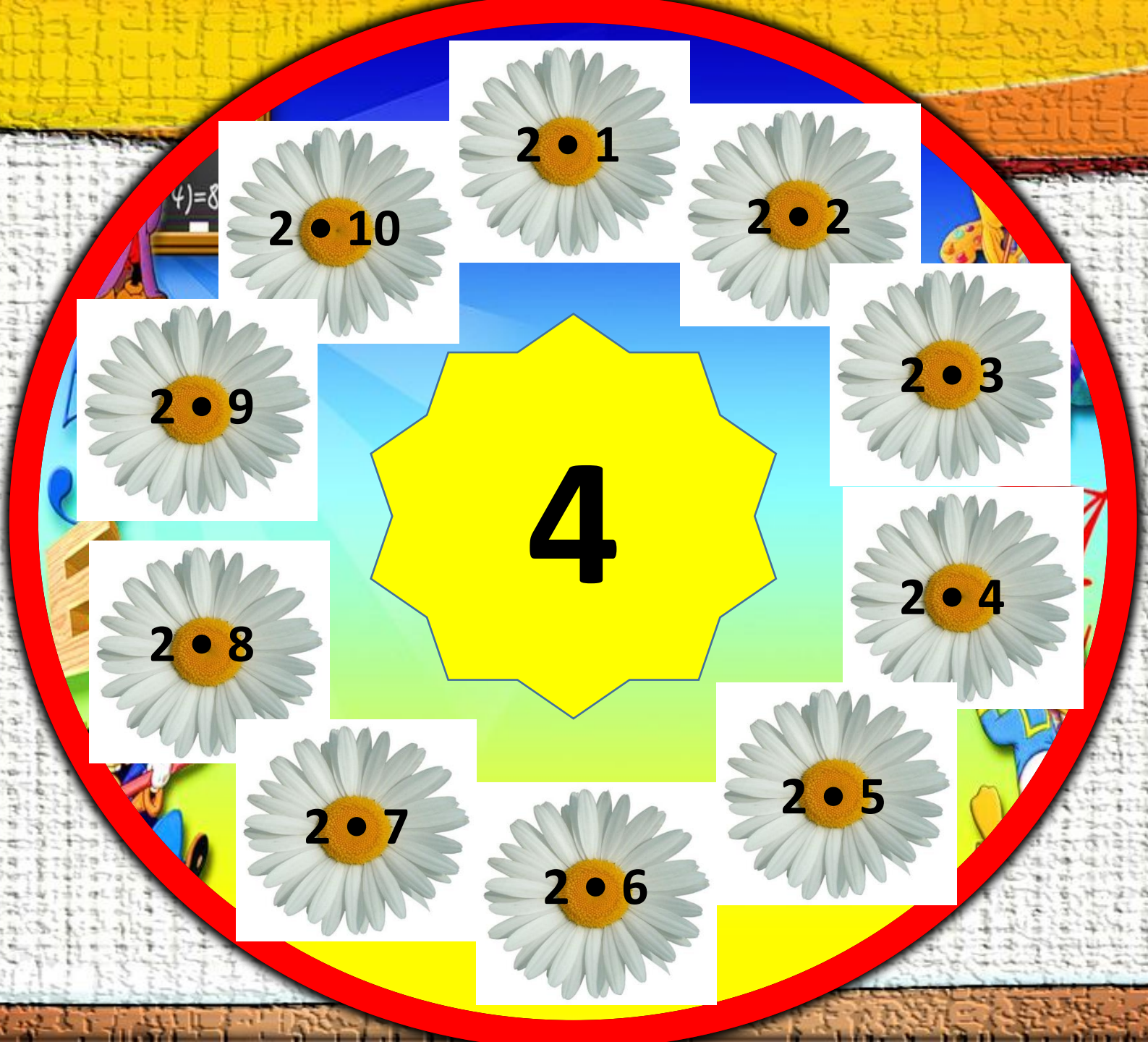

2 • 1

2 • 2

2 • 3

2 • 4

2 • 5

2 • 6

2 • 7

2 • 8

2 • 9

2 • 10

2 • 1
2 • 2
2 • 3
2 • 4
2 • 5
2 • 6
2 • 7
2 • 8
2 • 9
2 • 10
4

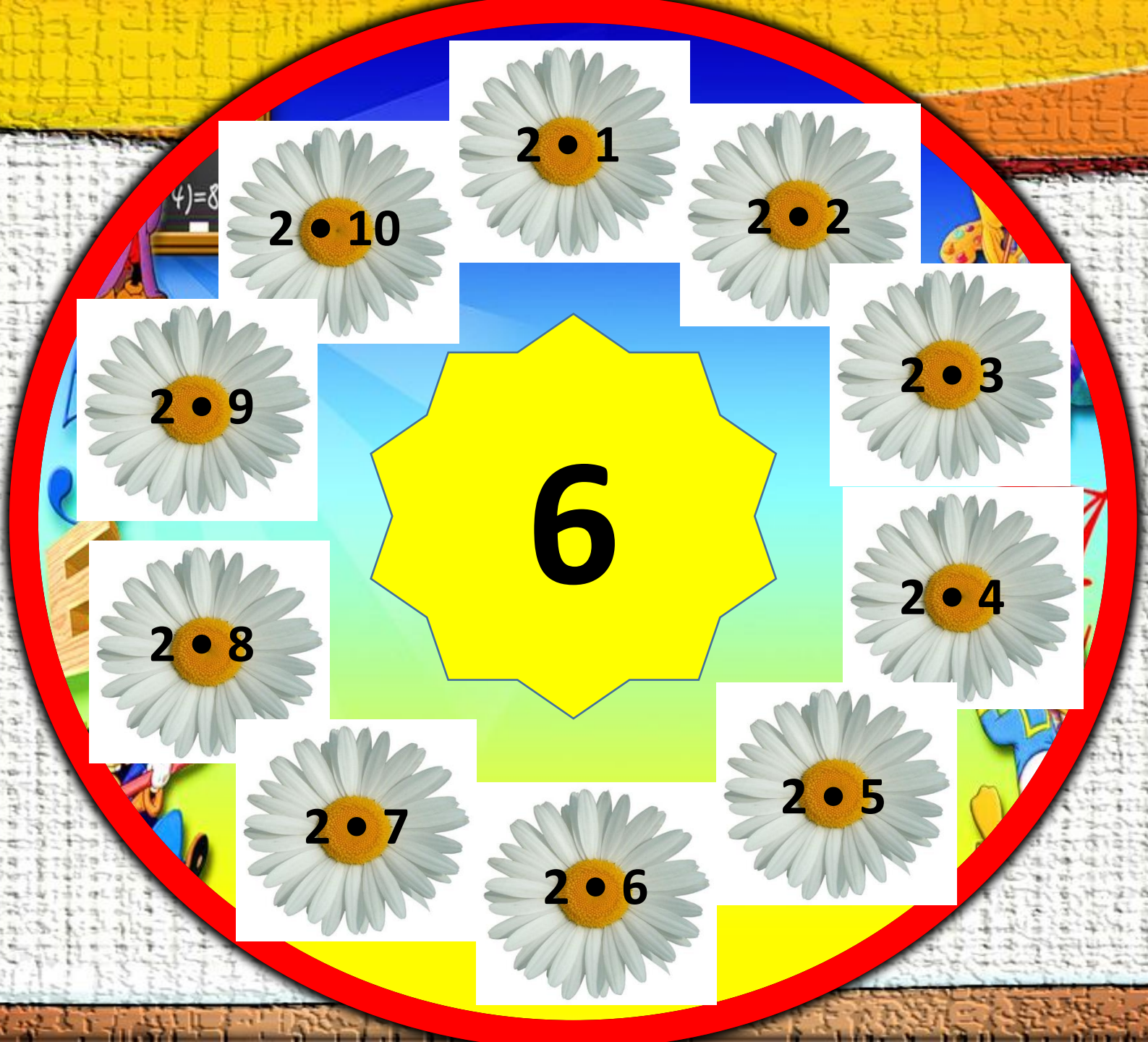
6

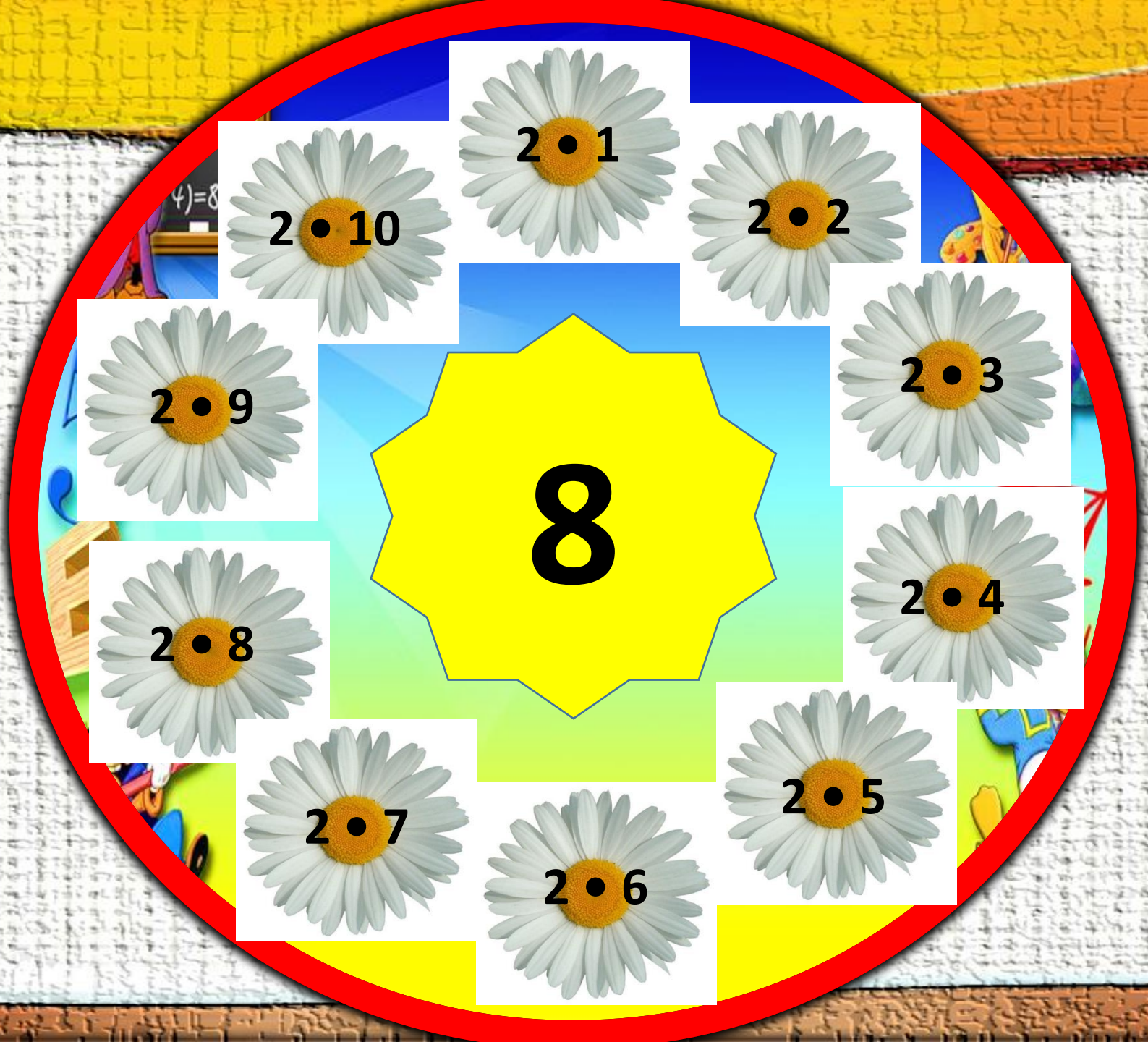

2 • 1
2 • 2
2 • 3
2 • 4
2 • 5
2 • 6
2 • 7
2 • 8
2 • 9
2 • 10

2 • 1
2 • 2
2 • 3
2 • 4
2 • 5
2 • 6
2 • 7
2 • 8
2 • 9
2 • 10
8

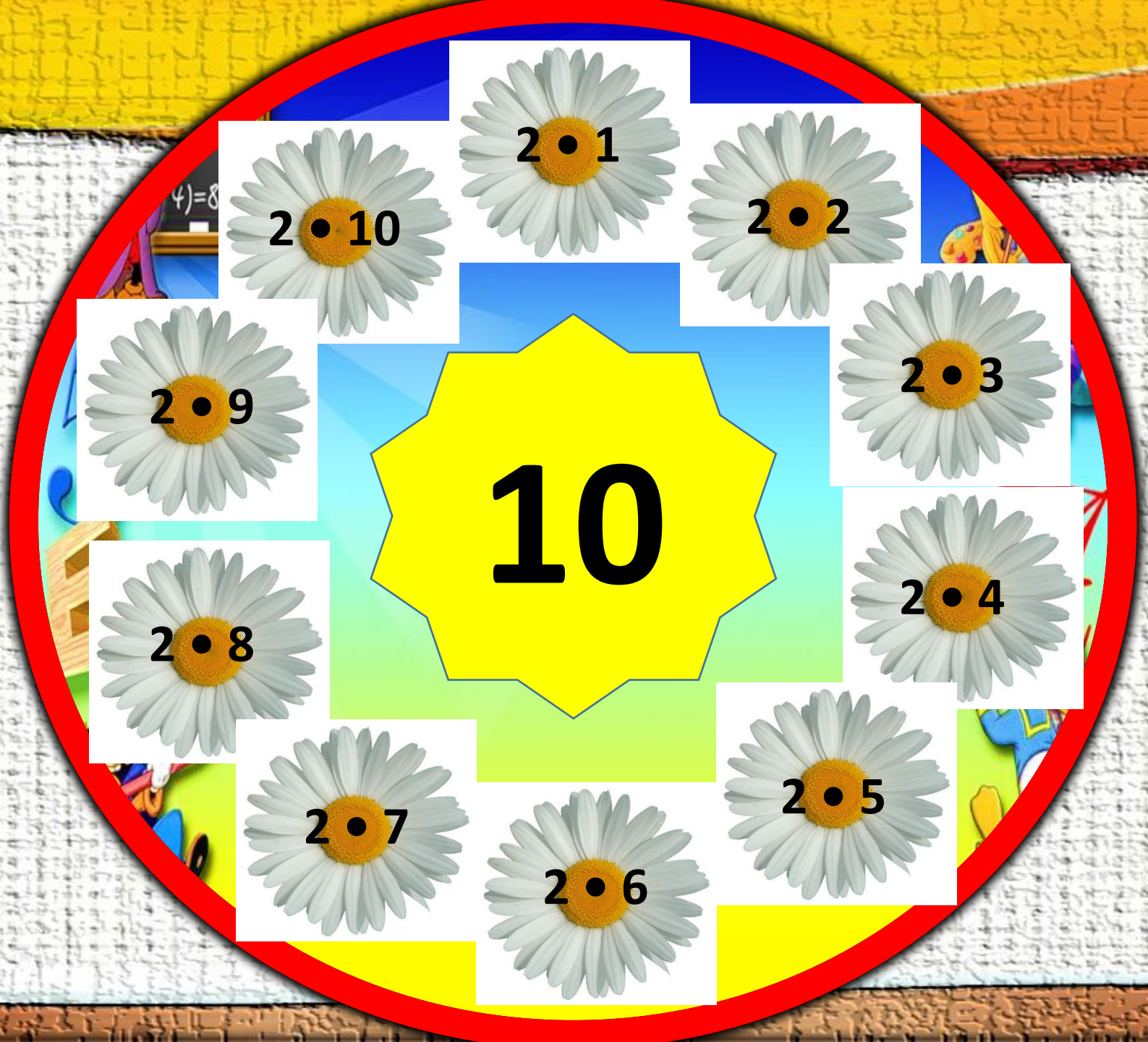
2 • 1
2 • 2
2 • 3
2 • 4
2 • 5
2 • 6
2 • 7
2 • 8
2 • 9
2 • 10
10

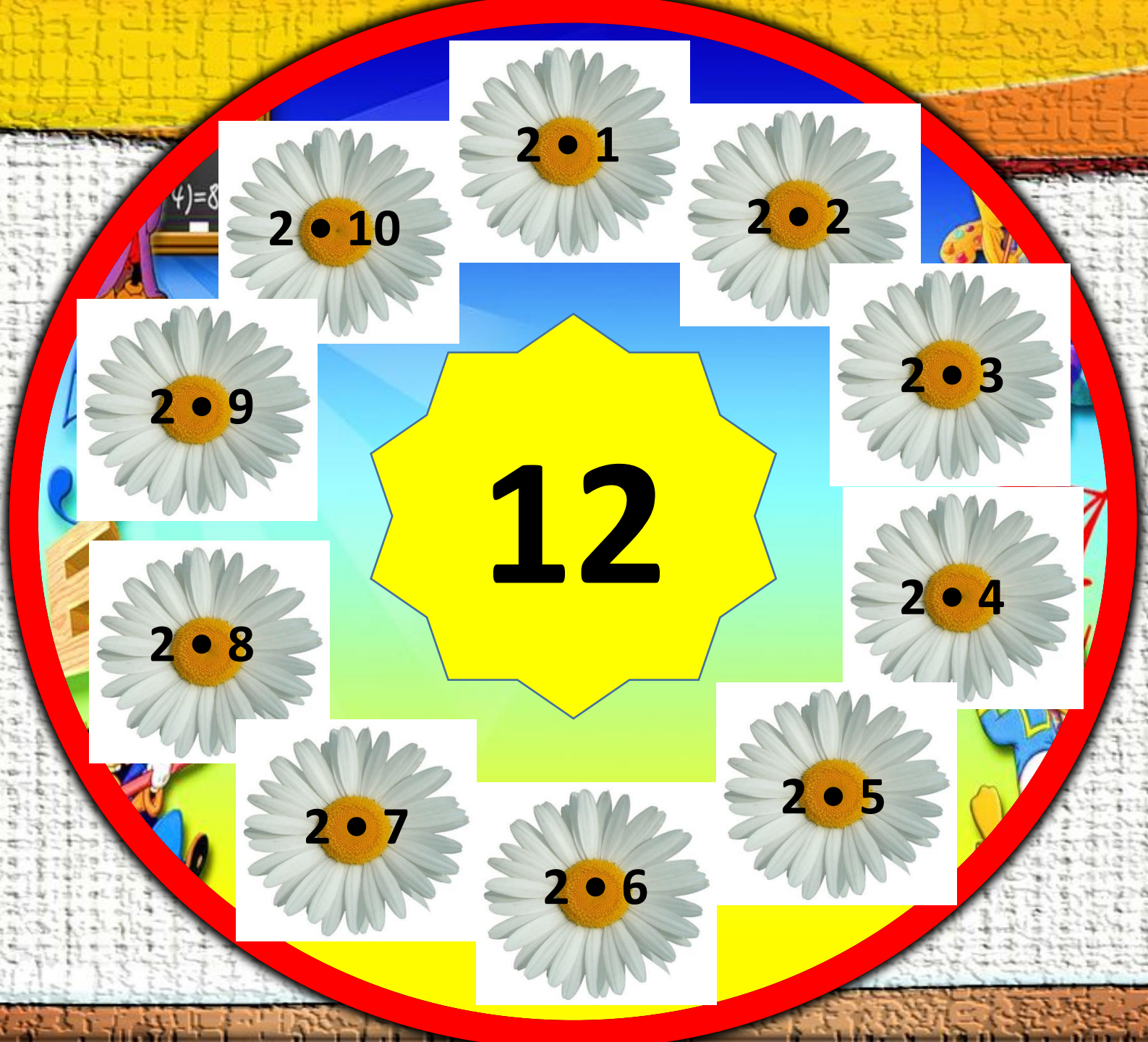
2 • 1
2 • 2
2 • 3
2 • 4
2 • 5
2 • 6
2 • 7
2 • 8
2 • 9
2 • 10
12

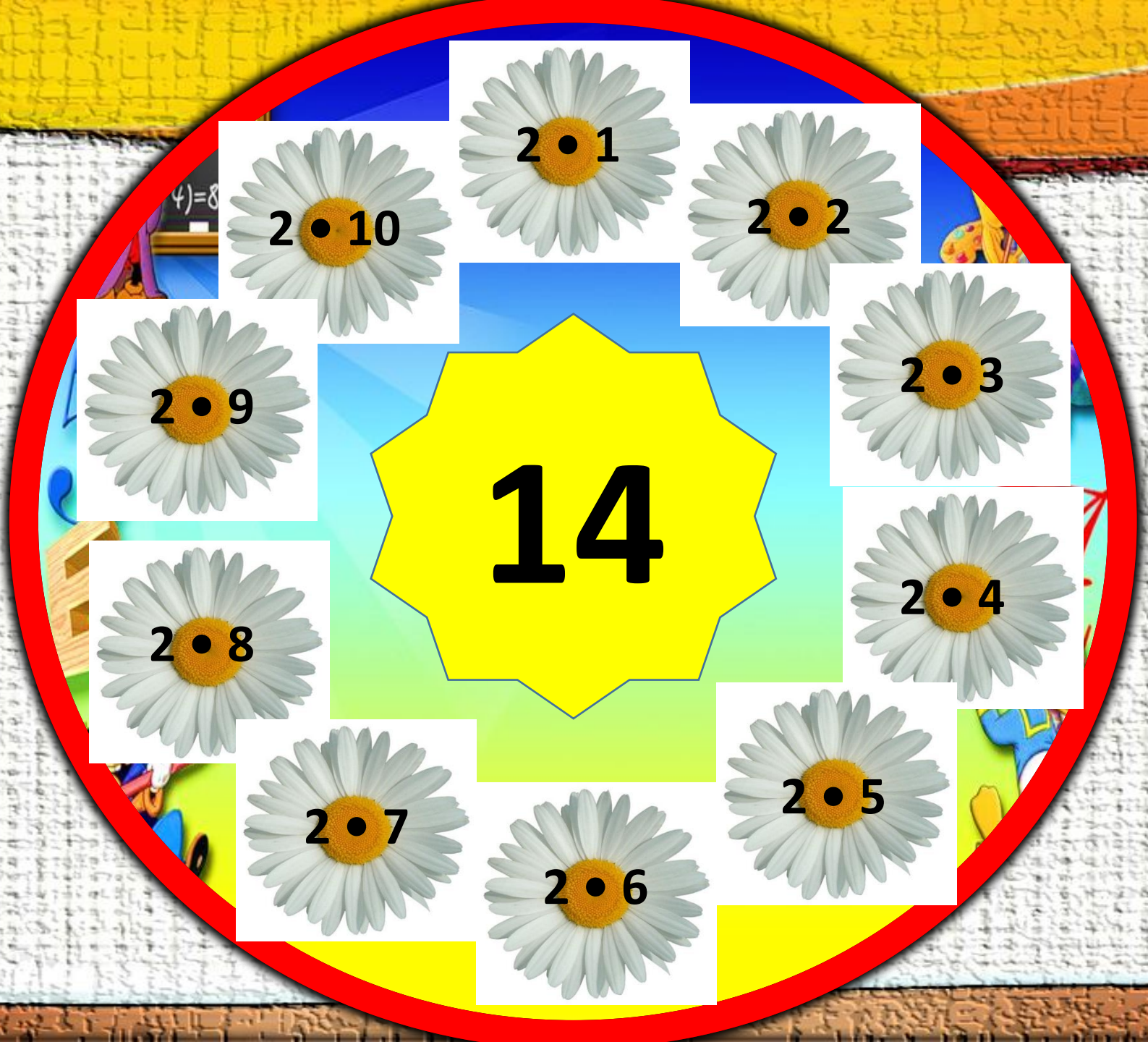
2 • 1
2 • 2
2 • 3
2 • 4
2 • 5
2 • 6
2 • 7
2 • 8
2 • 9
2 • 10
14

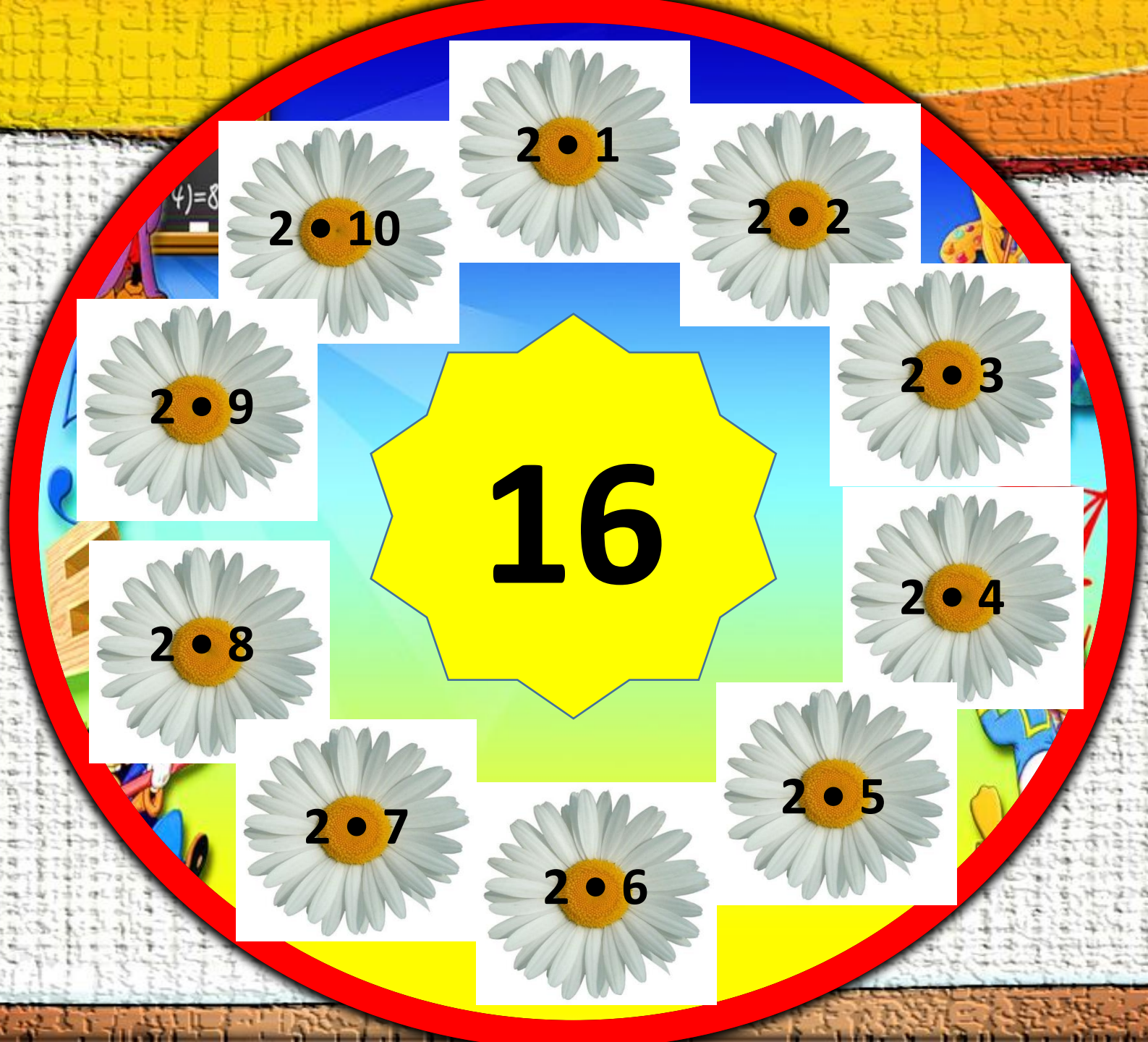
2 • 1
2 • 2
2 • 3
2 • 4
2 • 5
2 • 6
2 • 7
2 • 8
2 • 9
2 • 10
16

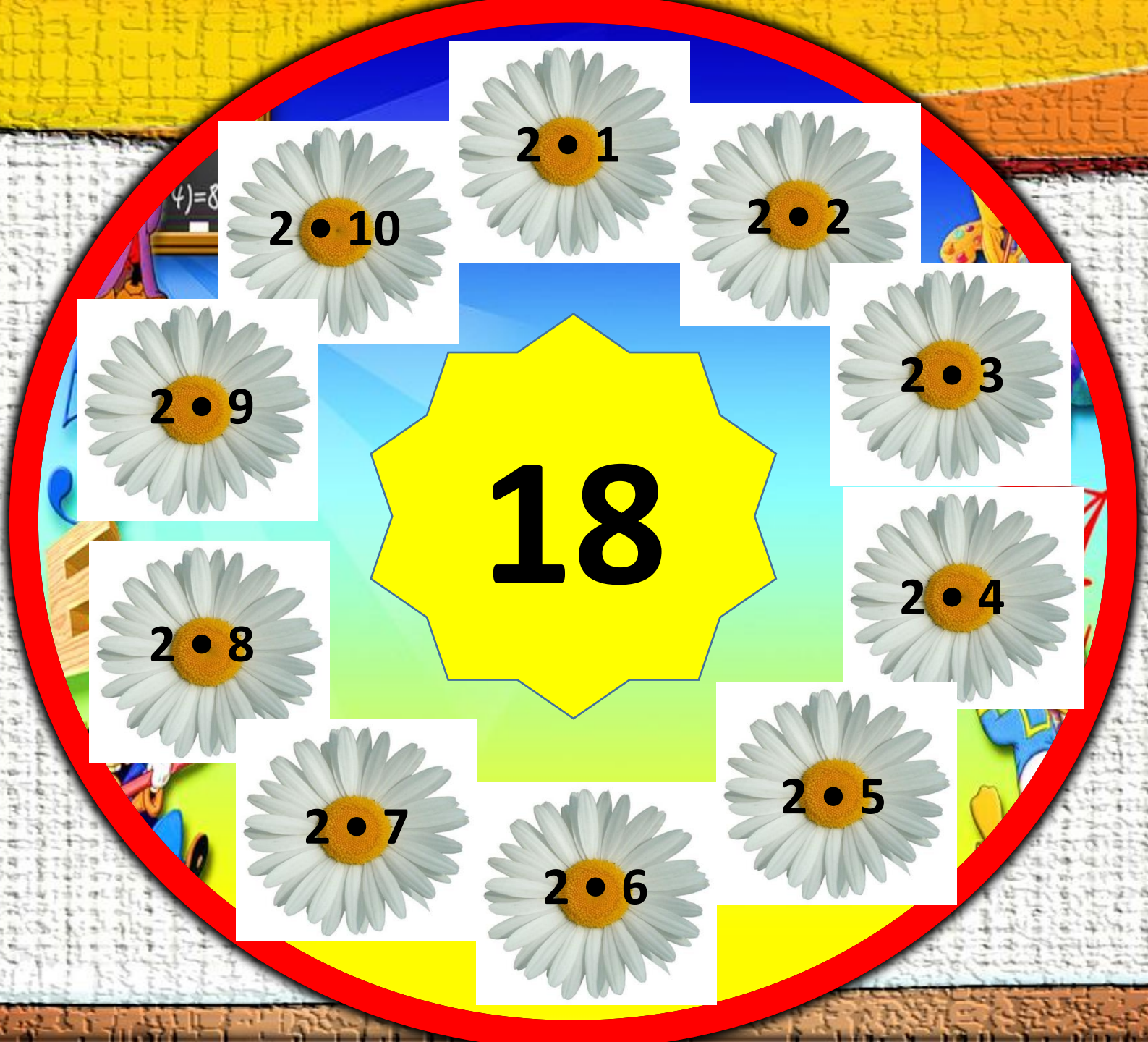
2 • 1
2 • 2
2 • 3
2 • 4
2 • 5
2 • 6
2 • 7
2 • 8
2 • 9
2 • 10
18

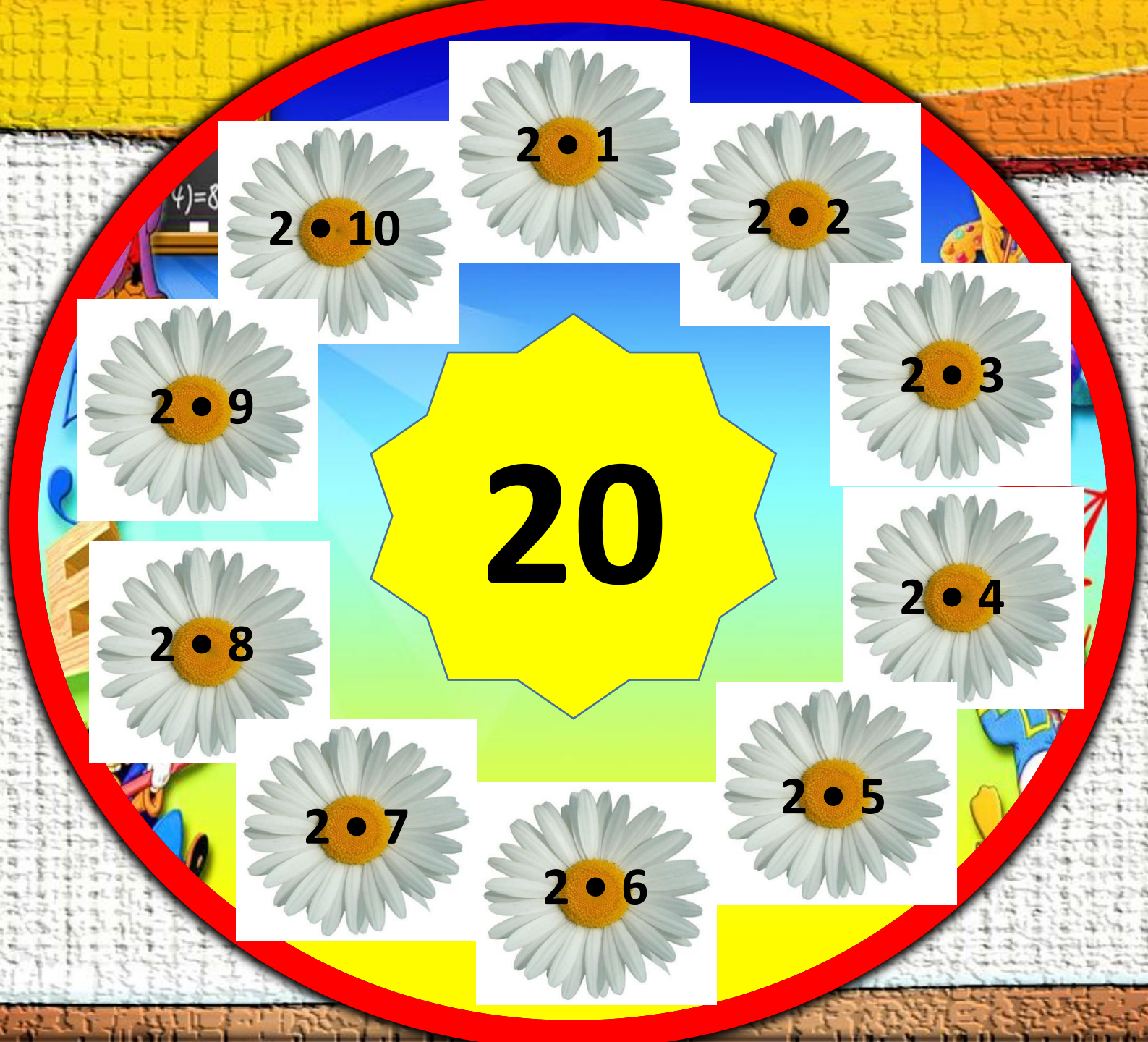
2 • 1
2 • 2
2 • 3
2 • 4
2 • 5
2 • 6
2 • 7
2 • 8
2 • 9
2 • 10
20

Молодці!

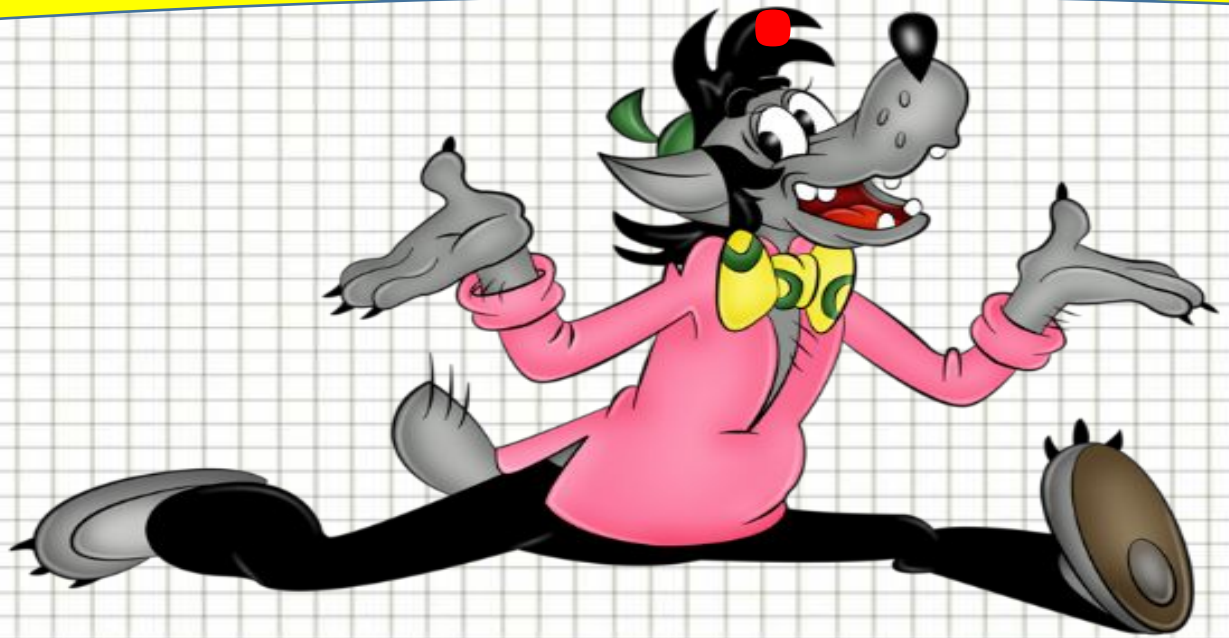