геометрия

3, 6, 9, 12, 15

16 + 19 + 22 + 25 + 28 + 31 + 34 =175

46 > □8

1, 2, 3

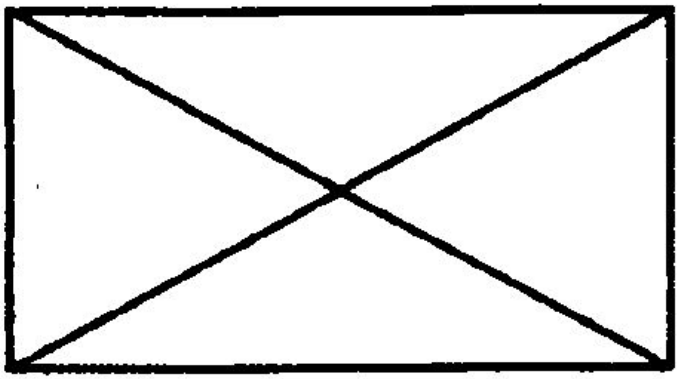

8

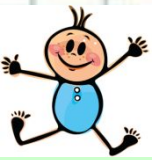
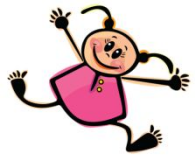
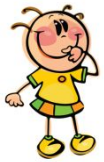
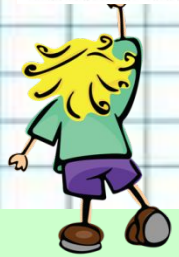
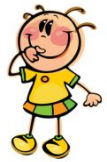
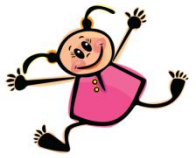
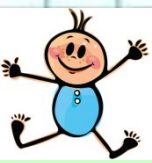

896 - 261 *К* 700 - 260 *О* 544 – 512 *Т*

314 + 430 *А* 418 + 170 *Ч*

32	440	588	635	744
т	**о**	**ч**	**к**	**а**

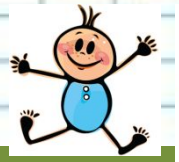
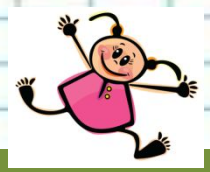
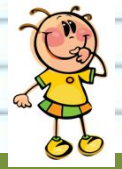
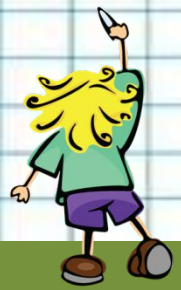
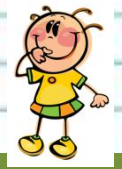
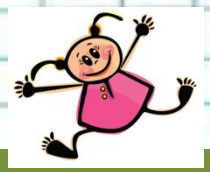
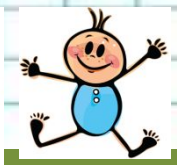

Сказка про точку

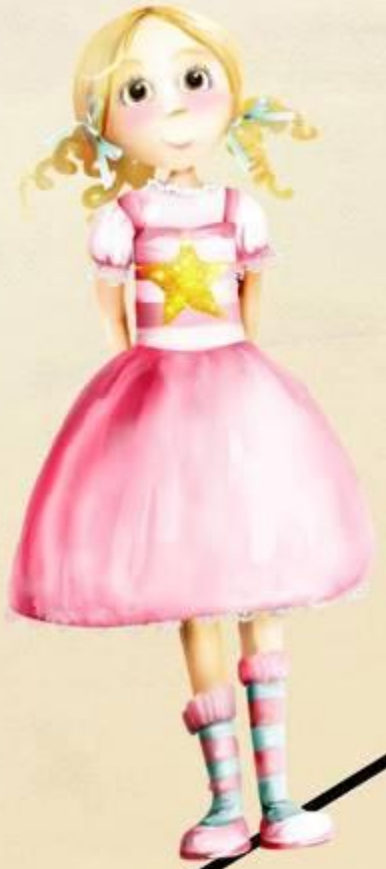

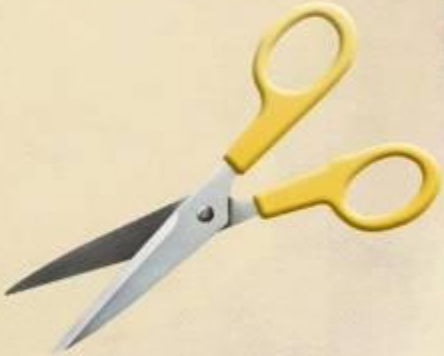

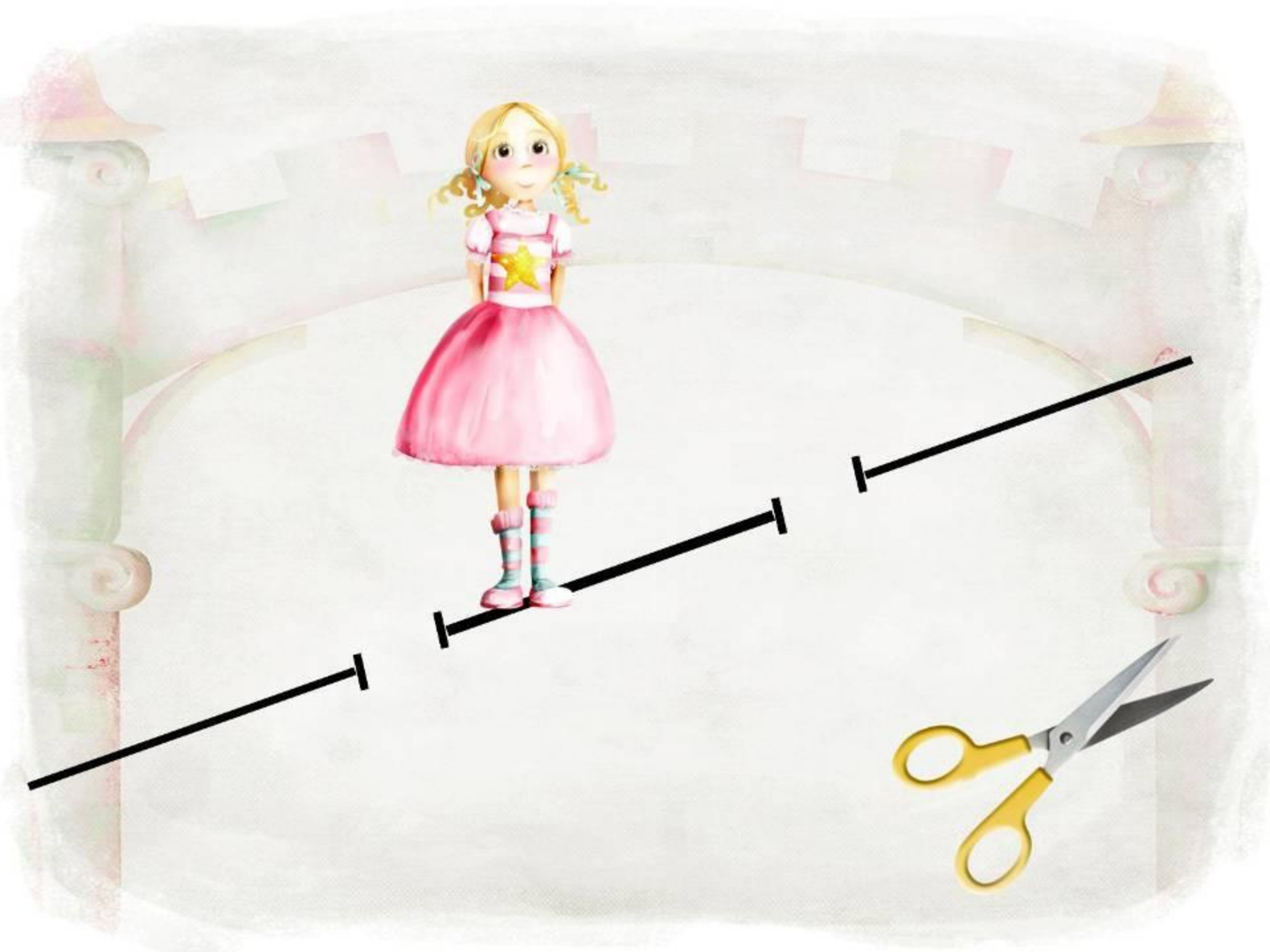

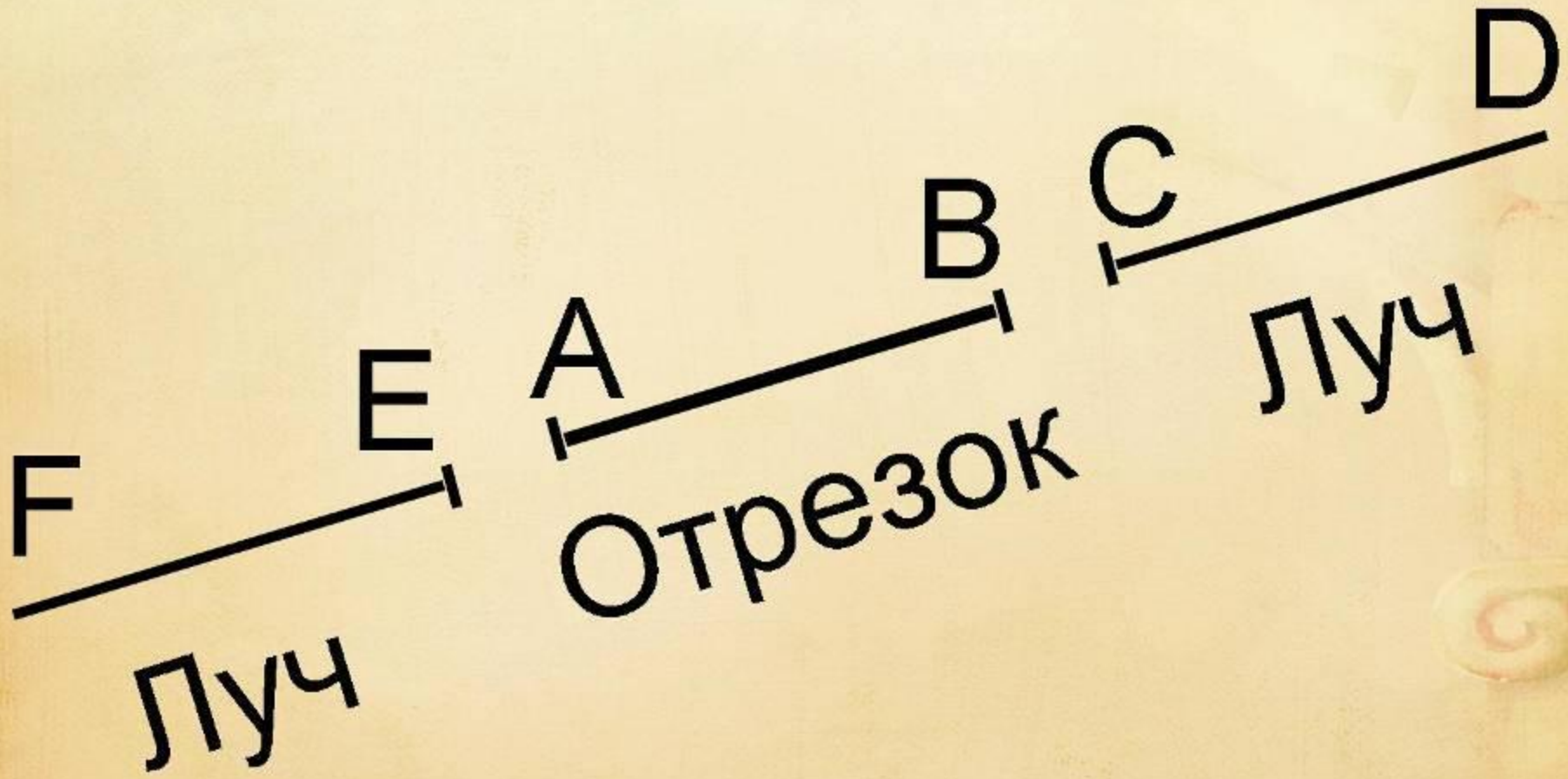
F
E
A
B
C
D
Луч
Отрезок
Луч

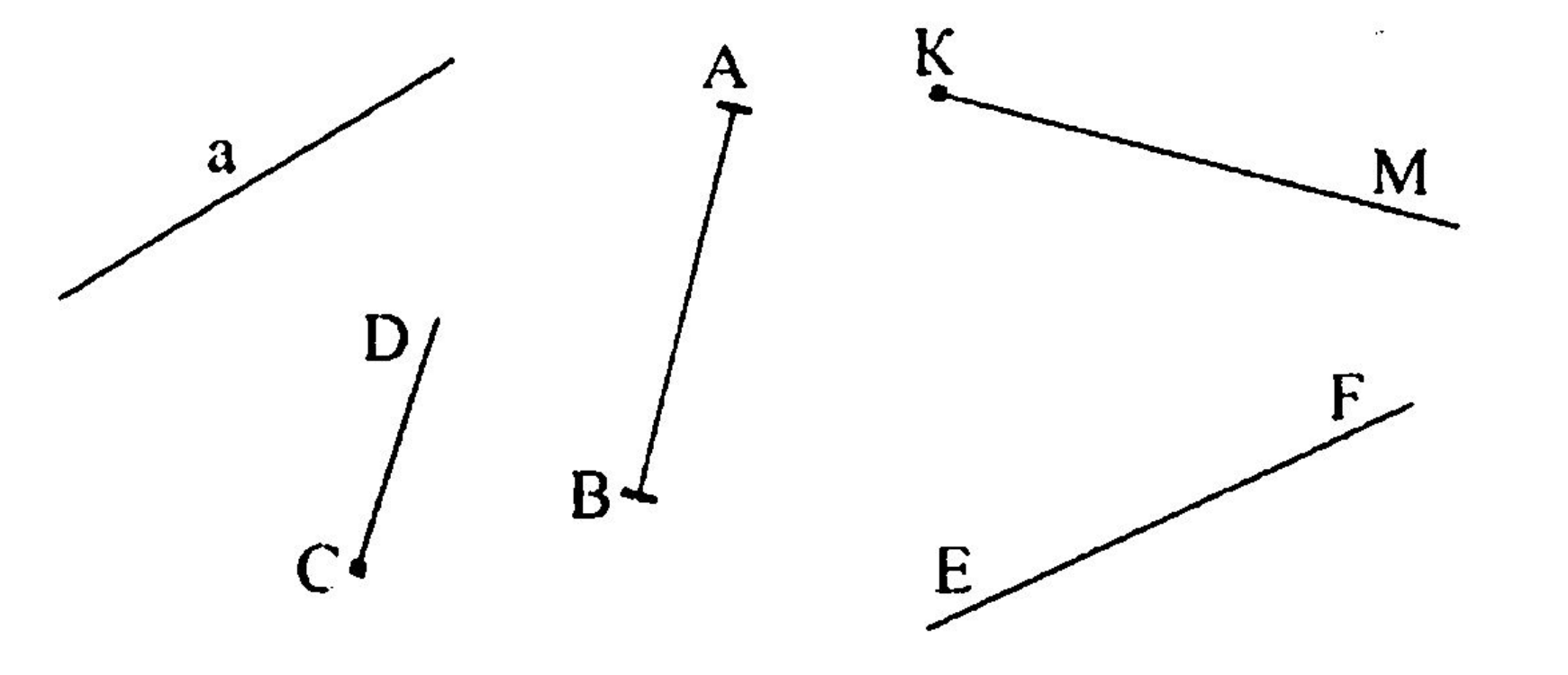
a
A
K
M
D
C
B
F
E

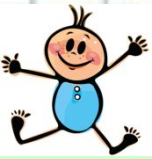
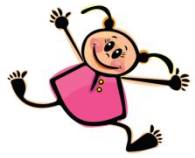
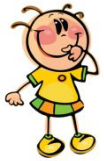
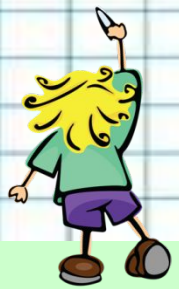
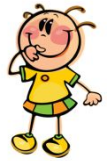
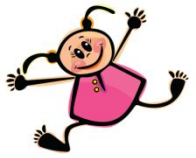
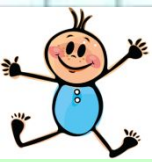

Задание № 2, с. 7

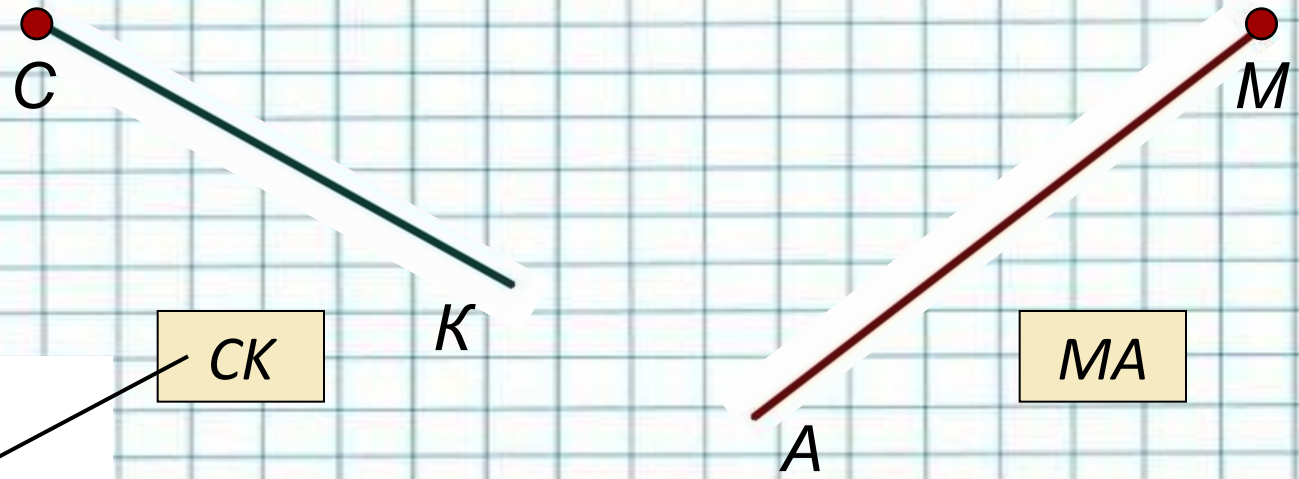

CK

MA

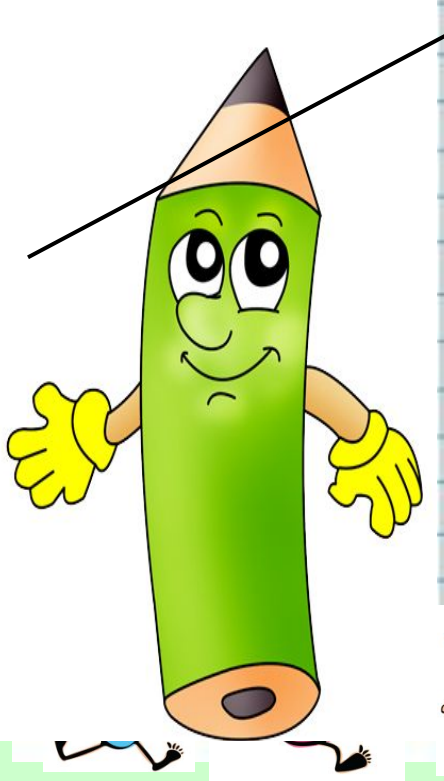

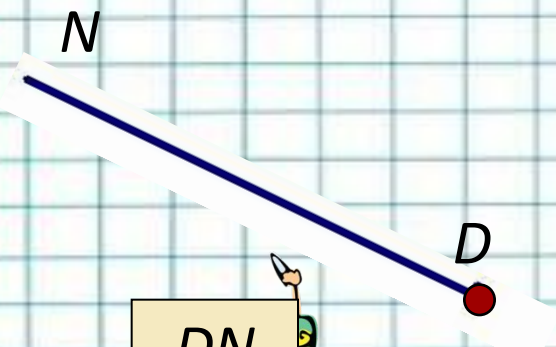

DN

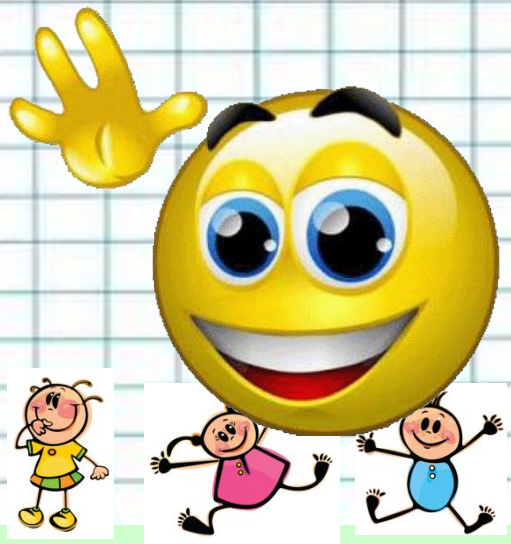

Задание № 3, с. 7

Права ли точка?

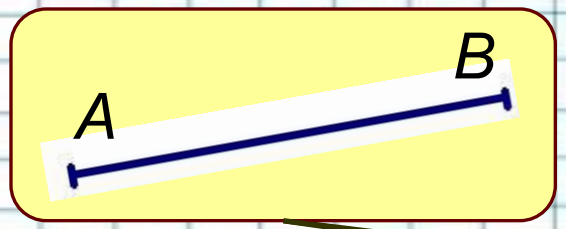

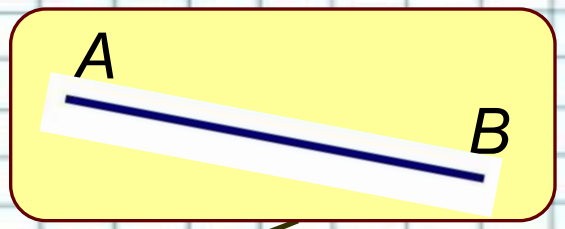

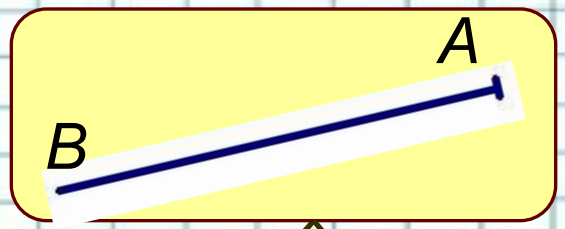

Прямая **AB**

Отрезок **AB**

Луч **AB**

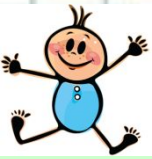

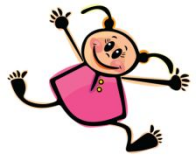

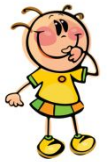

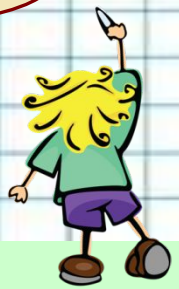

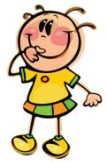

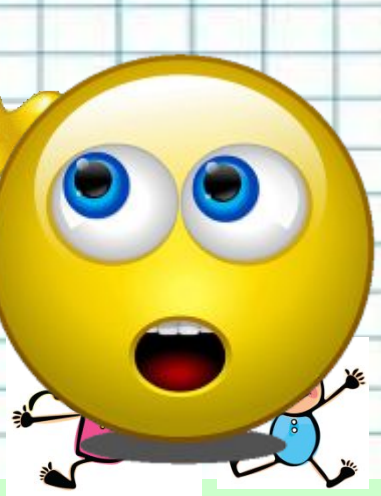

Где же я ошибся?

Задание № 4, с. 7

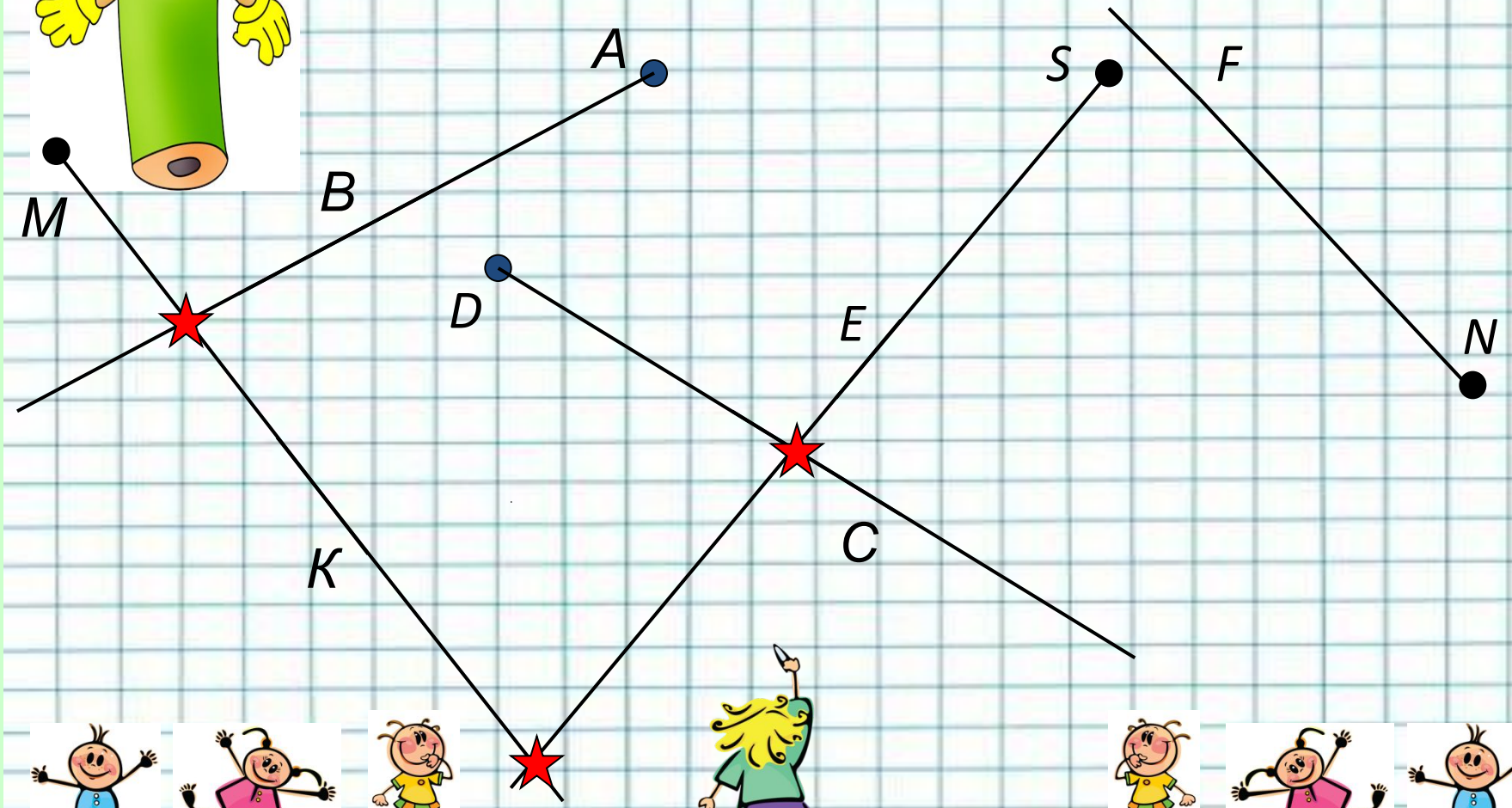

Найдите пересекающиеся лучи

Задание № 6, с. 8

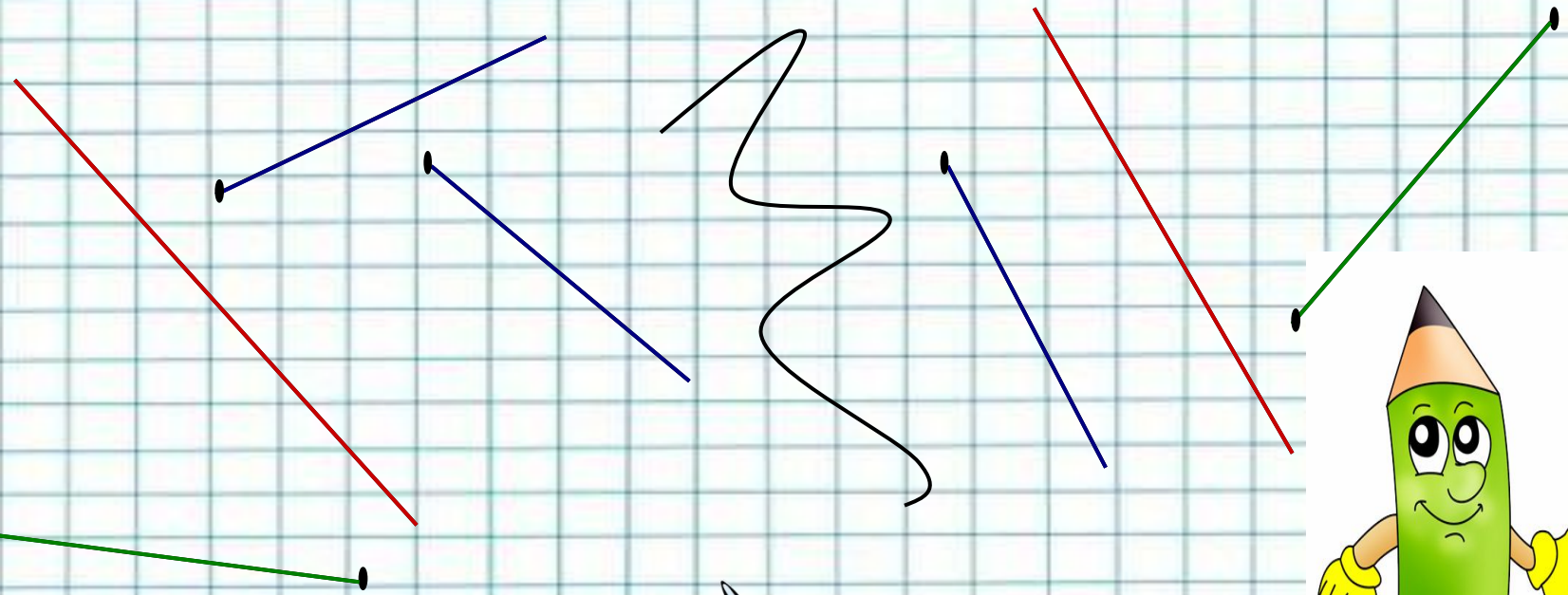

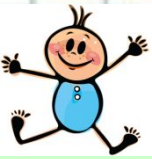

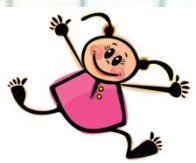

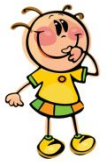

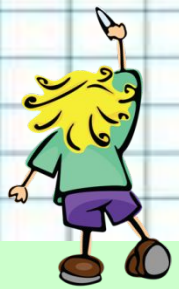

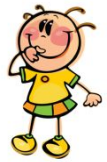

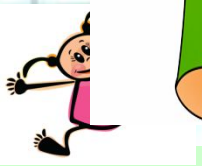

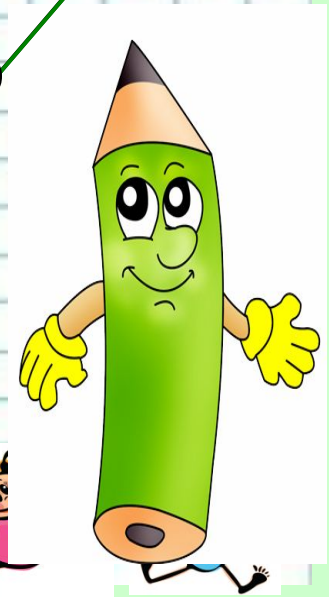

- прямые
- отрезки
- лучи