«Верно или неверно?»

1 класс
УМК «Начальная школа 21 века»

1

.

11 12 13 14 16 17 19 20

Верно ли, что в ряду пропущены два числа?

Какие?

2.

17-7	10-1
7+2	8+2
9+1	16-6

Верно ли, что все записи можно распределить на две группы?

3.

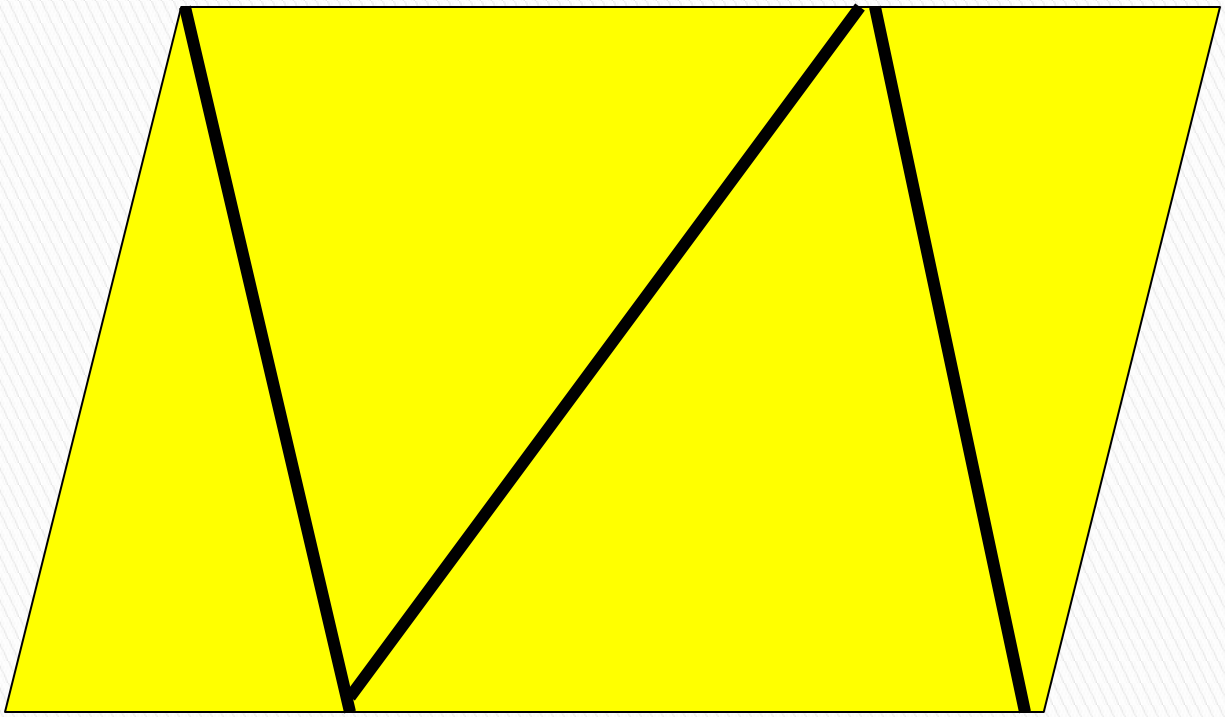

Верно ли, что на рисунке можно найти пять треугольников?

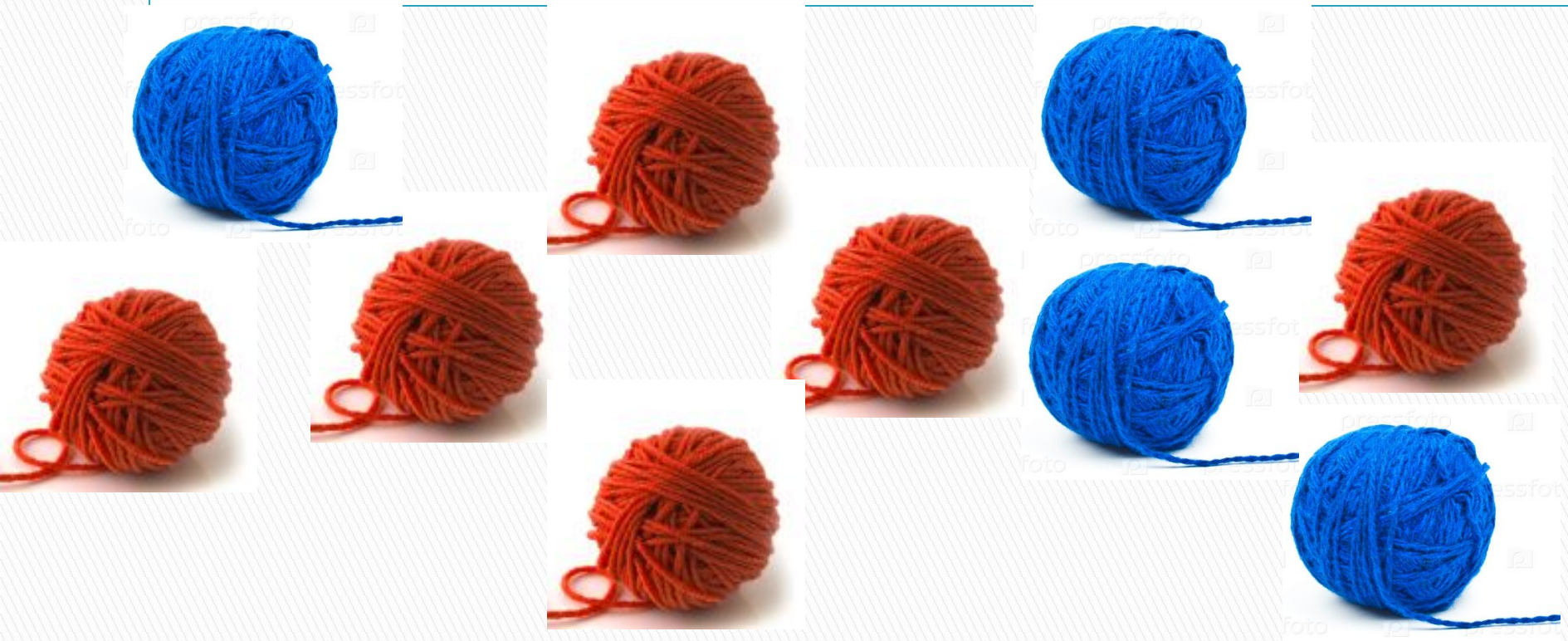

4

- Из двух клубков ниток можно связать одну шапку. Сколько таких клубков нужно для трёх шапок?

Сколько таких шапок можно связать из всех клубков?

5.

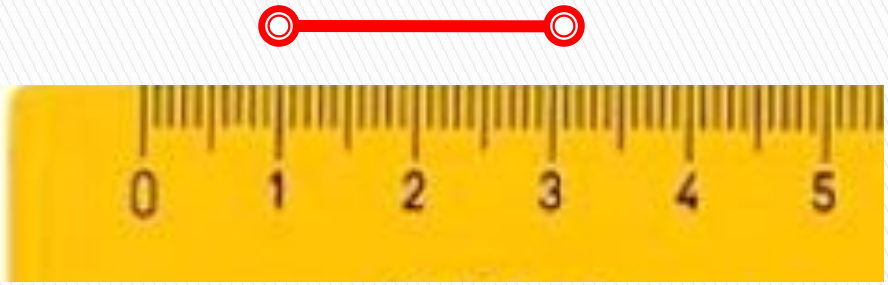

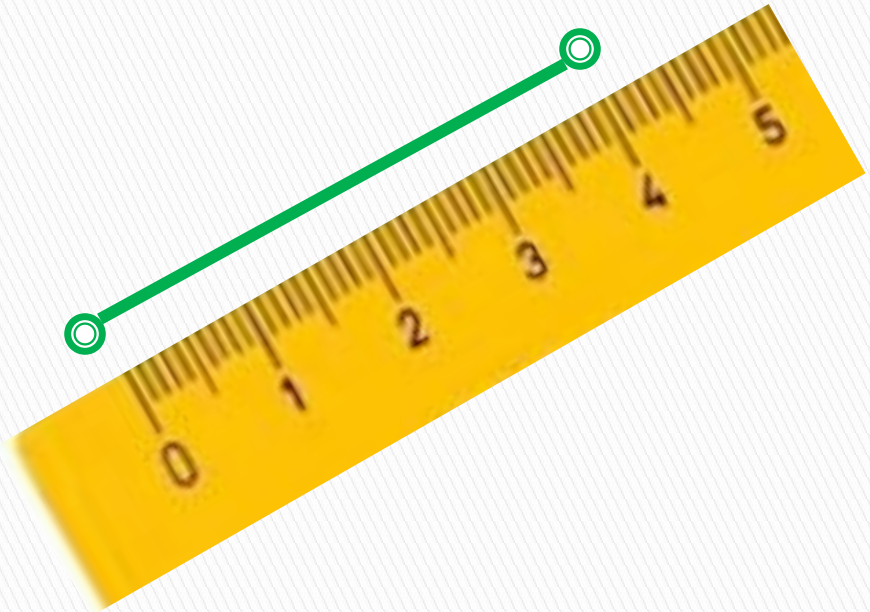

Длину какого отрезка измерили неверно? Объясни в чём ошибка.

Ответ: 3 см

Ответ: 4 см

7.

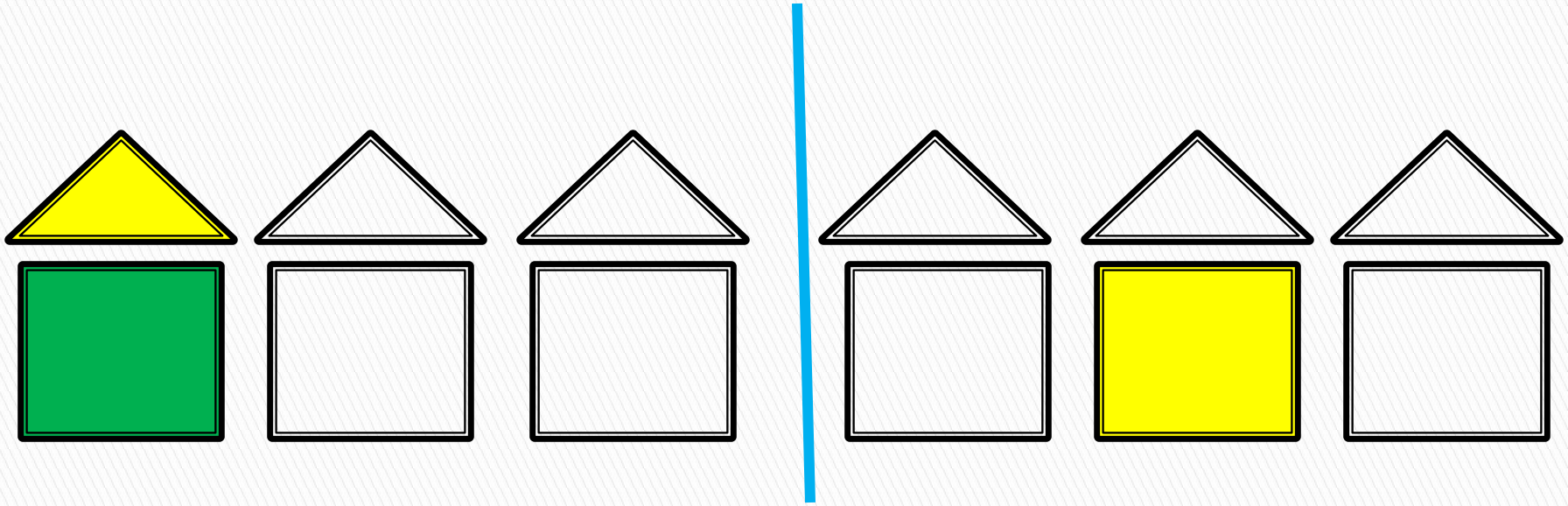

Продолжи «строить» домики по правилу: меняя только цвет крыши.

Придумай другое правило.

8. Распределите числа на две группы.

8 16

17 18

7 6

Работа в тетради на печатной основе, урок 44, с.42.