Математика

2 класс

Вычисляем площадь

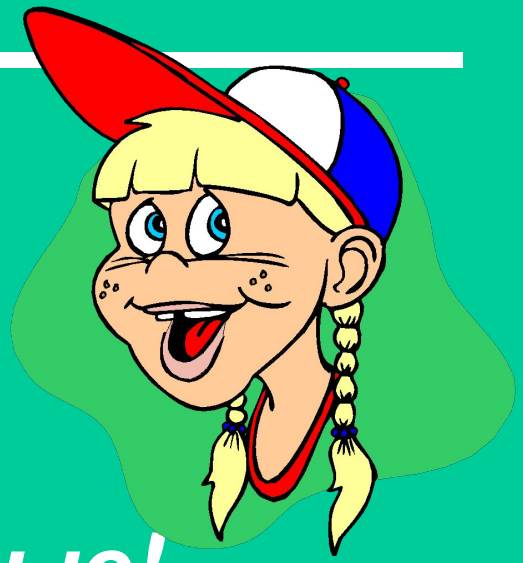

Мы – умные!

Мы – дружные!

Мы – внимательные!

Мы – старательные!

Мы – отлично учимся!

Все у нас получится!

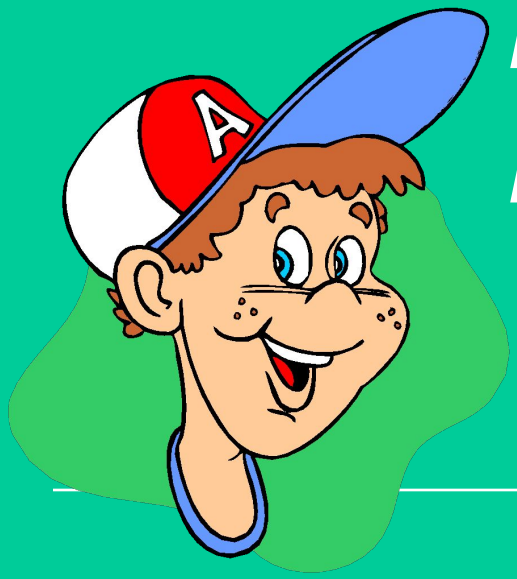

Устный счёт

1. Кате исполнилось 8 лет в последний день первого месяца года. Когда у Кати день рожденье?

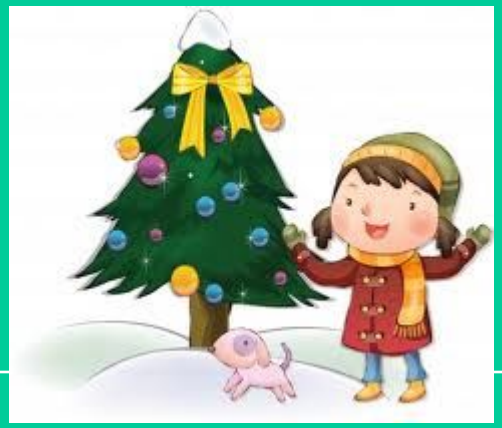

31 января

2. **Для букетов срезали 15 гвоздик, незабудок на 7 цветов больше, чем гвоздик. Сколько всего цветов срезали для букетов?**

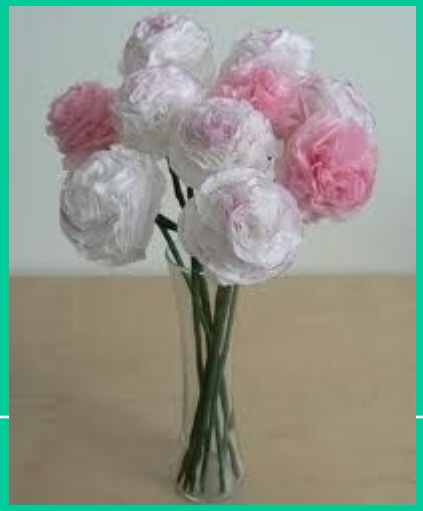

37 цветов

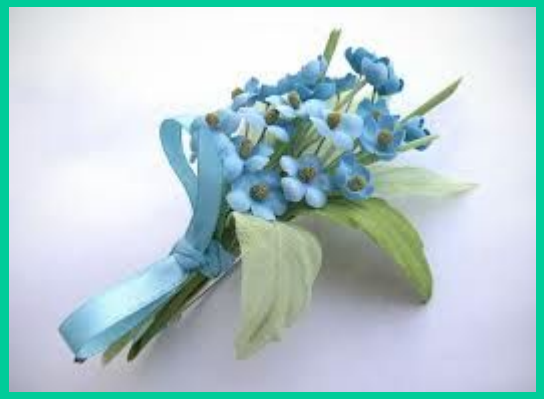

Эталон для взаимопроверки и взаимоконтроля

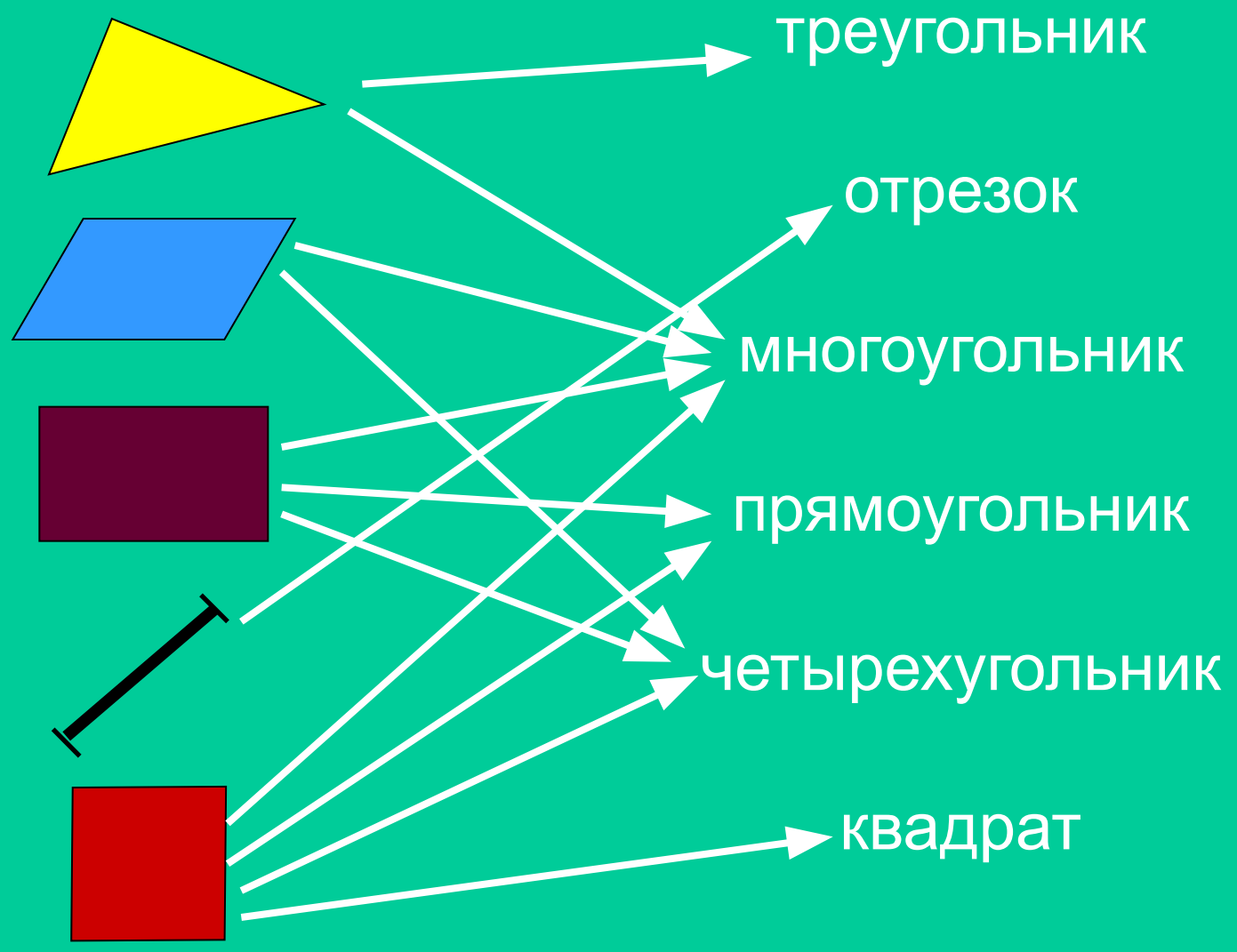

1.	6 · 4	А
2.	3+2+3+2	П
3.	8+3+8+3	Д
4.	4+4+ 4+4	Щ
5.	4 · 2	Ь
6.	5 · 2 + 10	О
7.	2+2+1+1	М
8.	6 · 2	Л

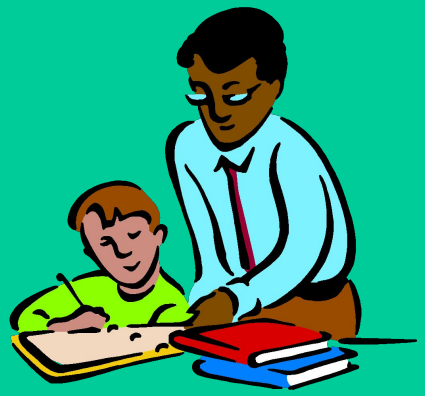

10	12	20	16	24	22	8
п	л	о	щ	а	д	ь

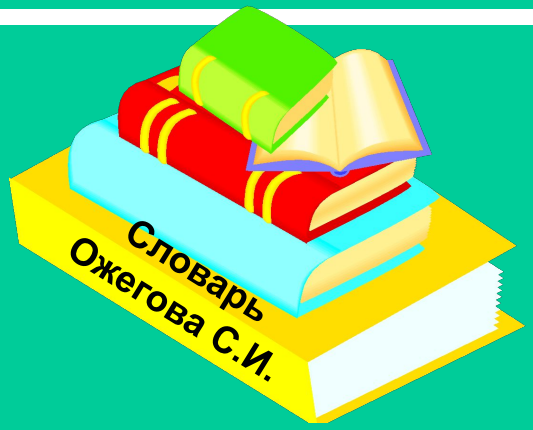

Площадь - ?

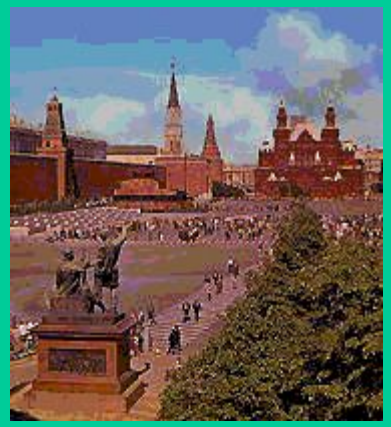

Красная площадь

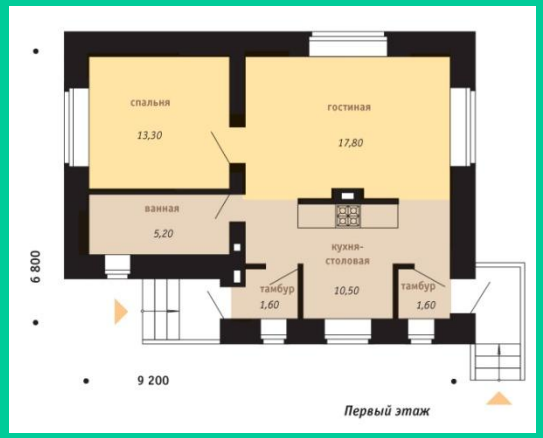

Жилая площадь

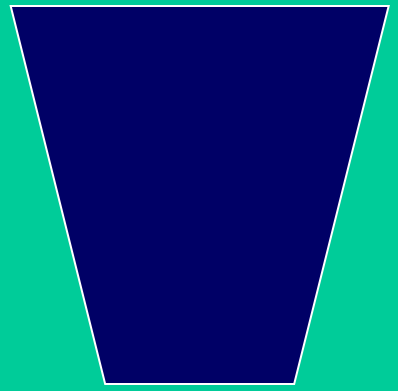

Площадь фигуры

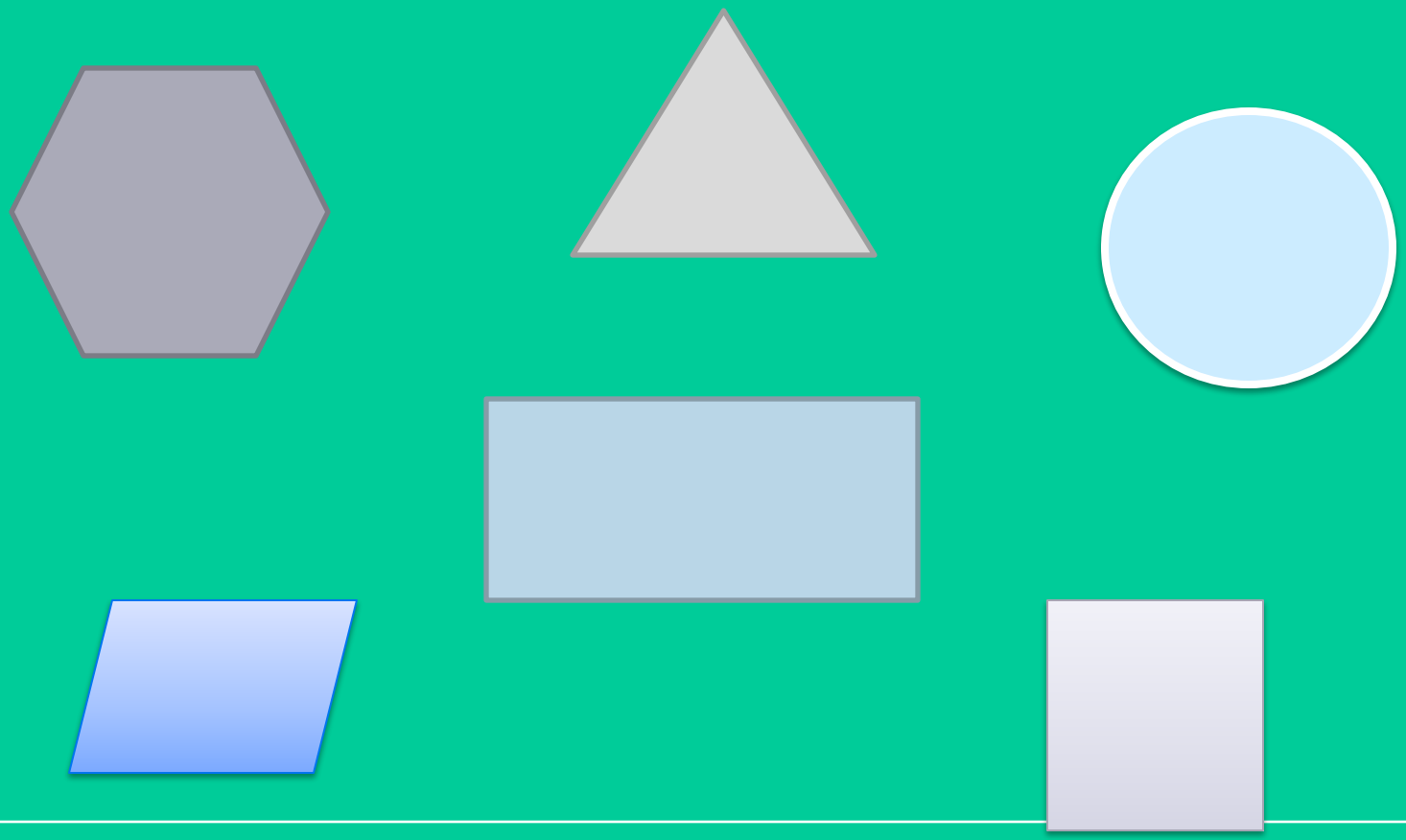

Различные геометрические фигуры занимают своё место на плоскости. Это и есть «Площадь фигуры».

5 февраля.
Классная работа.

96

87

Рассмотрите фигуры:

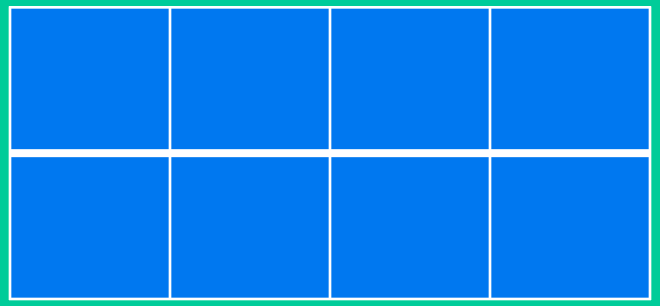

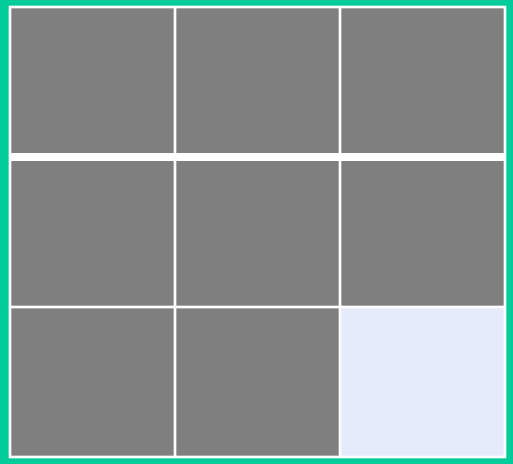

Чем похожи эти фигуры?

Давай познакомимся с единицами площади.

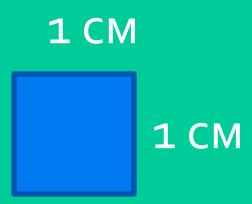

Квадрат со стороной 1 см – это квадратный сантиметр. (1 $см^2$)

Как бы вы назвали площадь квадрата со стороной 1 дм, 1 м, 1 мм?

Единицы площади обозначают так: $см^2$, $дм^2$, $м^2$, $мм^2$, $км^2$.

В понедельник я купался,
А во вторник — рисовал.
В среду долго умывался,
А в четверг в футбол играл.
В пятницу я прыгал, бегал,
Очень долго танцевал.
А в субботу, воскресенье
Целый день я отдыхал.

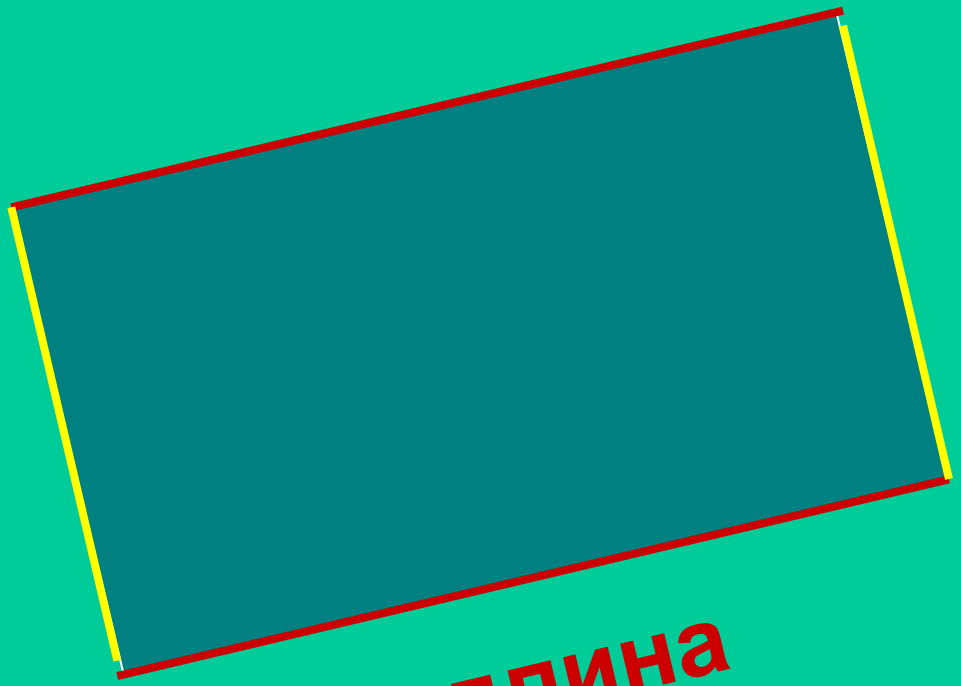
ширина
длина

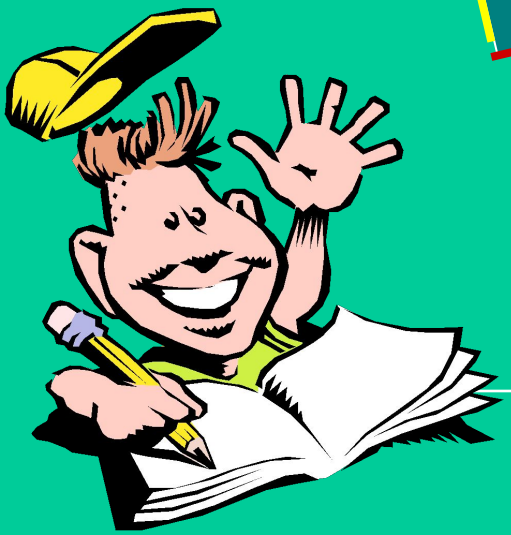

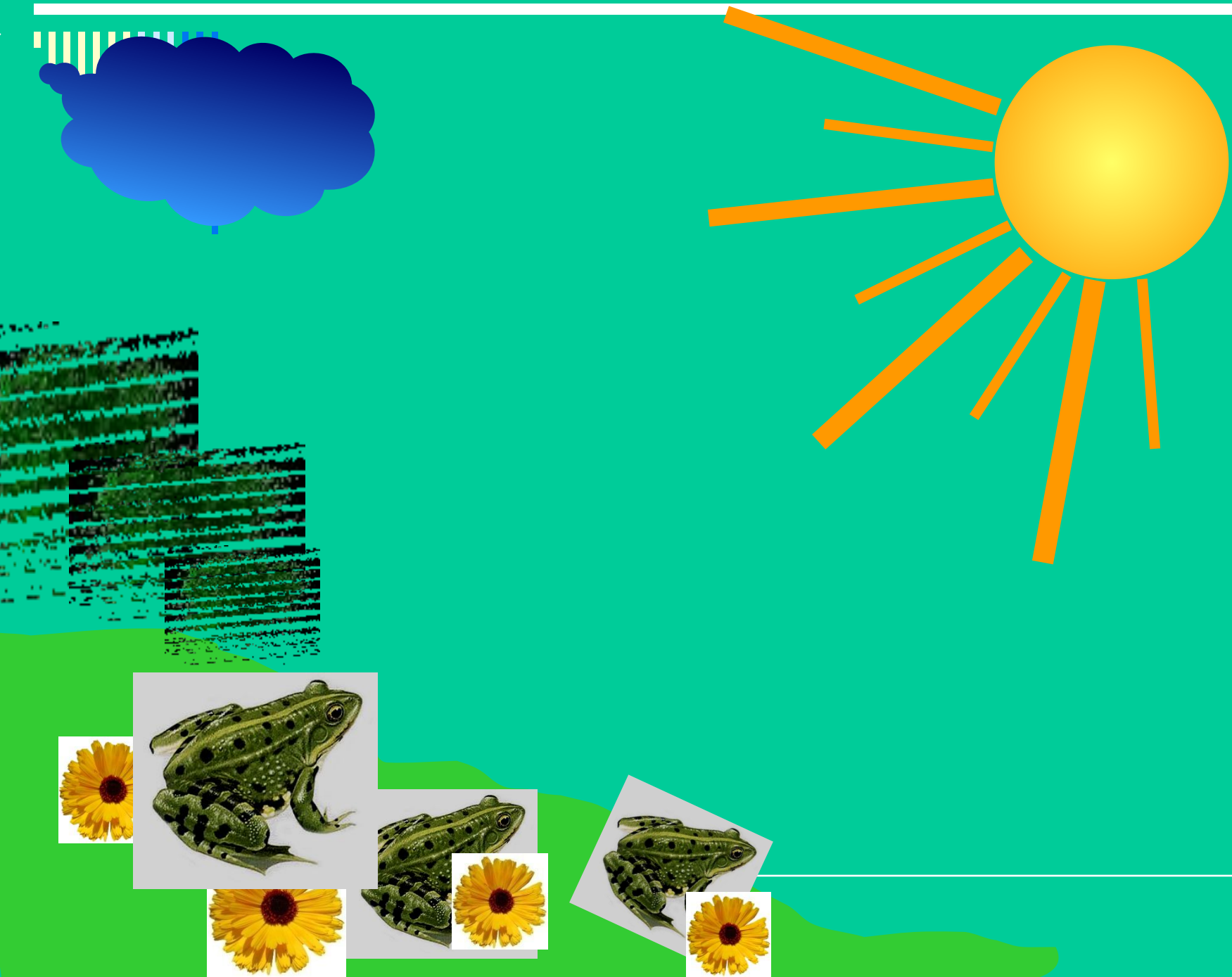

Сегодня на уроке
Вы искали и творили,
Знания новые открыли,
Научились их применять,
Теперь задания легко Вам выполнять!

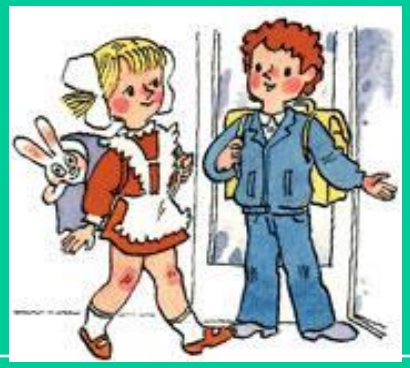

Молодцы!
Спасибо!

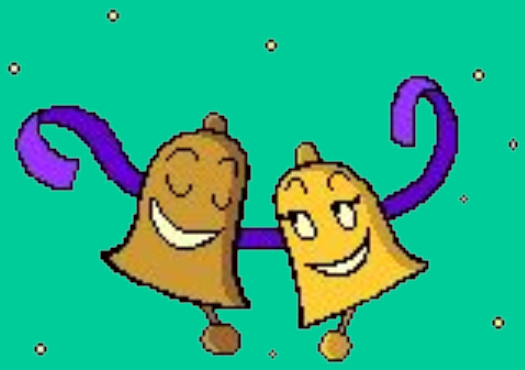