# Урок математики 3класс

автор: Мунасипова Л.Т.

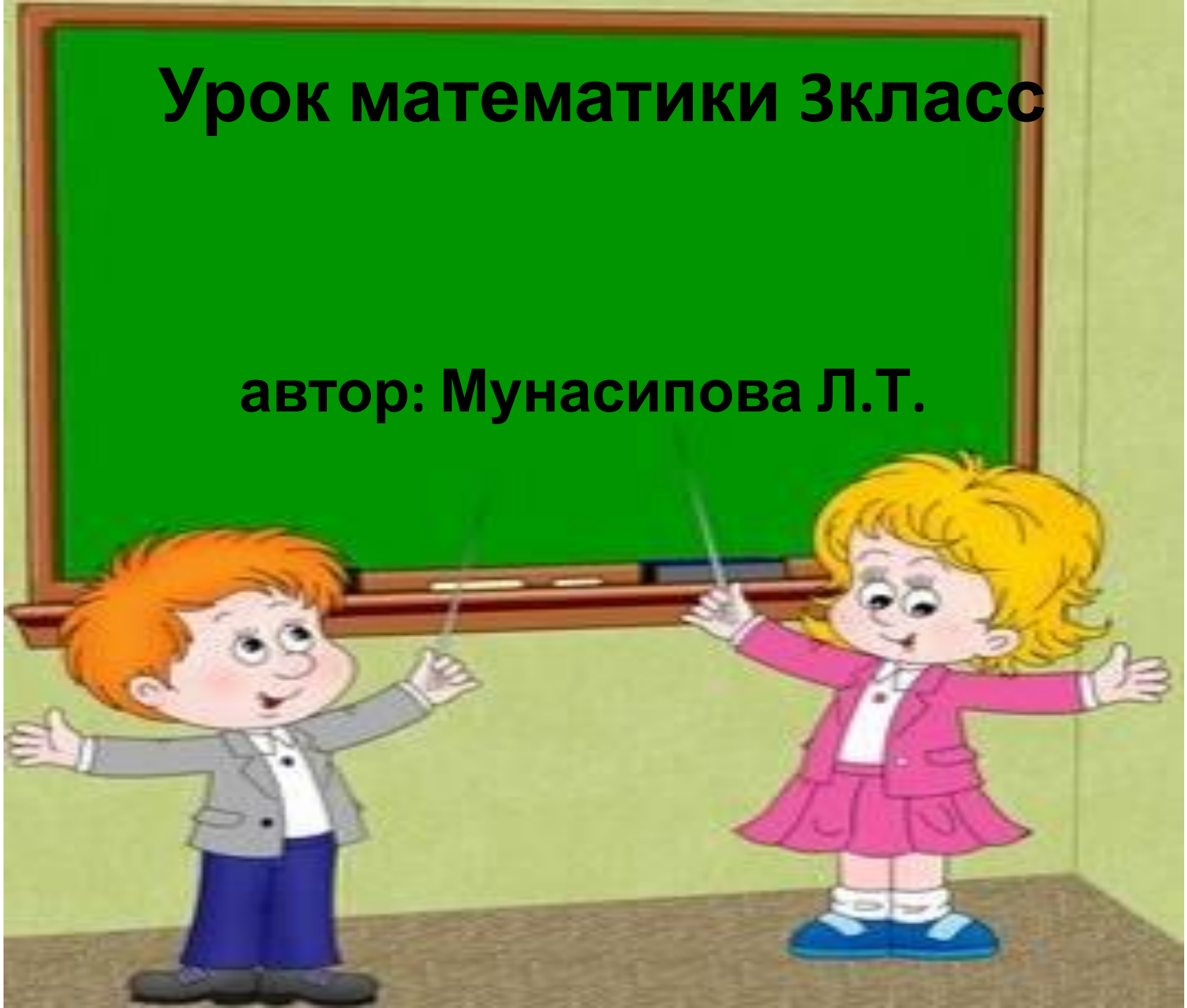

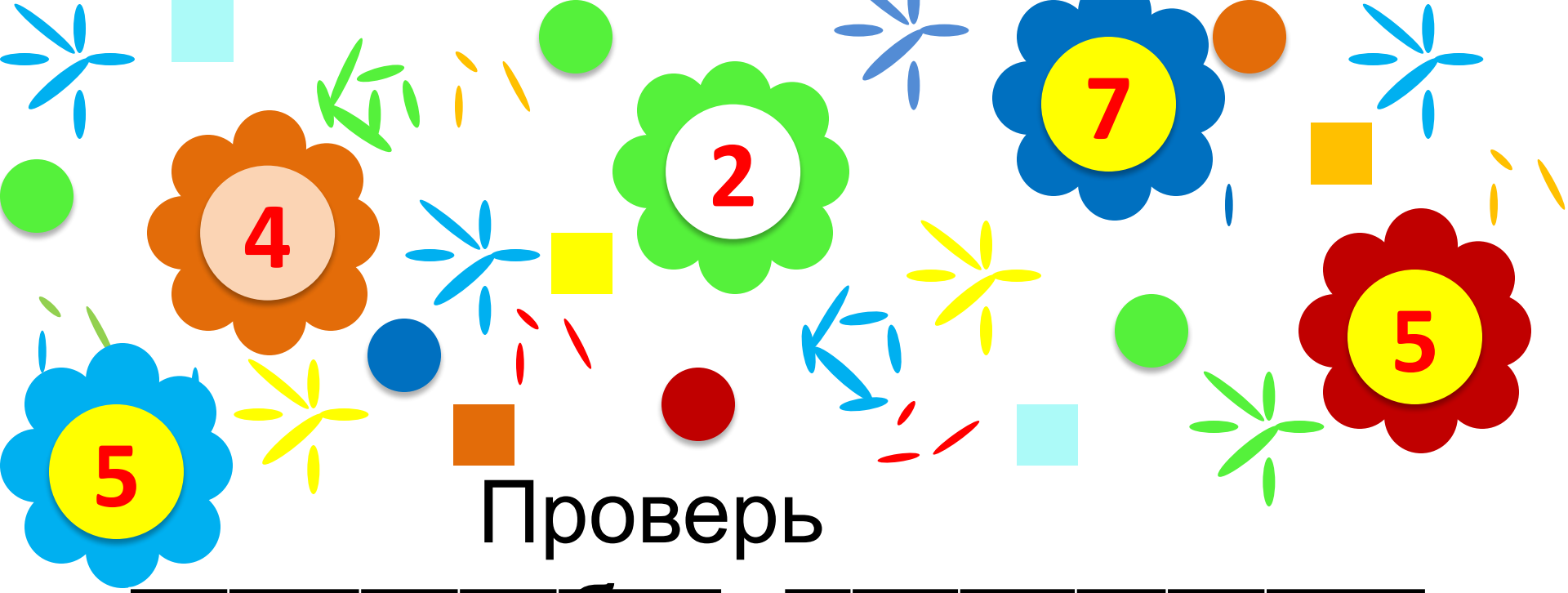

Решите примеры. Запишите ответы. Ответы соотнесите с буквами.

И 90:9

А 180-100

Й 40х3

Ы 320+30

Р 40:2

В 480-80

Г 340+200

С 99:33

М 30х5

К 60:10

Д 210+300

Е 7х100

Т 100:20

О 210+30

| | | | | |
|---|---|---|---|---|
| 10 | 540 | 20 | 80 | 120 |
| | | | | |

| | | | | | |
|---|---|---|---|---|---|
| 3 | 150 | 700 | 6 | 80 | 120 |
| | | | | | |

| | | | | | | | | |
|---|---|---|---|---|---|---|---|---|
| 240 | 5 | 540 | 80 | 510 | 350 | 400 | 80 | 120 |
| | | | | | | | | |

# Проверь

| 10 | 540 | 20 | 80 | 120 |
|---|---|---|---|---|
| И | Г | Р | А | Й |

| 3 | 150 | 700 | 6 | 80 | 120 |
|---|---|---|---|---|---|
| С | М | Е | К | А | Й |

| 240 | 5 | 540 | 80 | 510 | 350 | 400 | 80 | 120 |
|---|---|---|---|---|---|---|---|---|
| О | Т | Г | А | Д | Ы | В | А | Й |

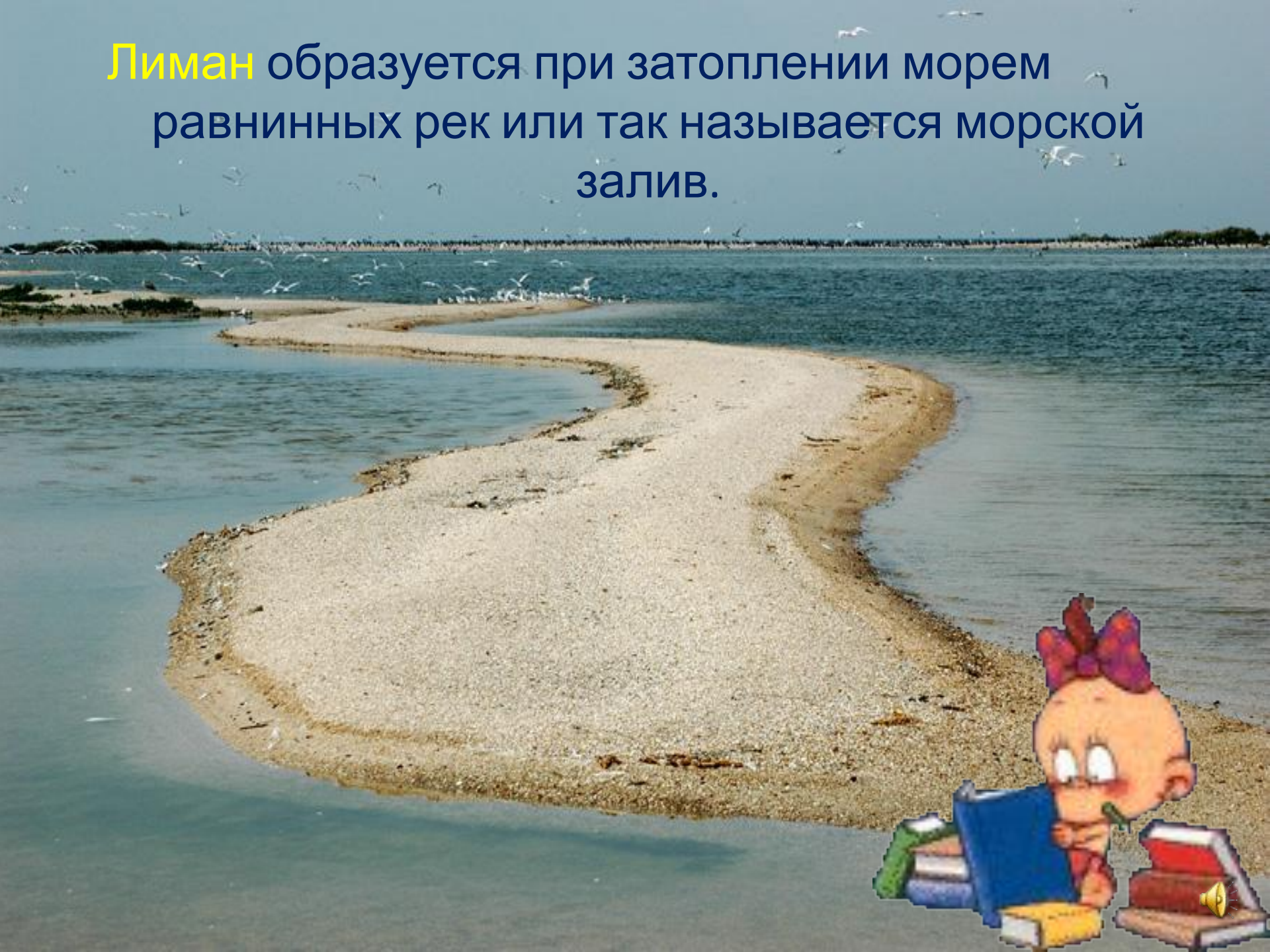

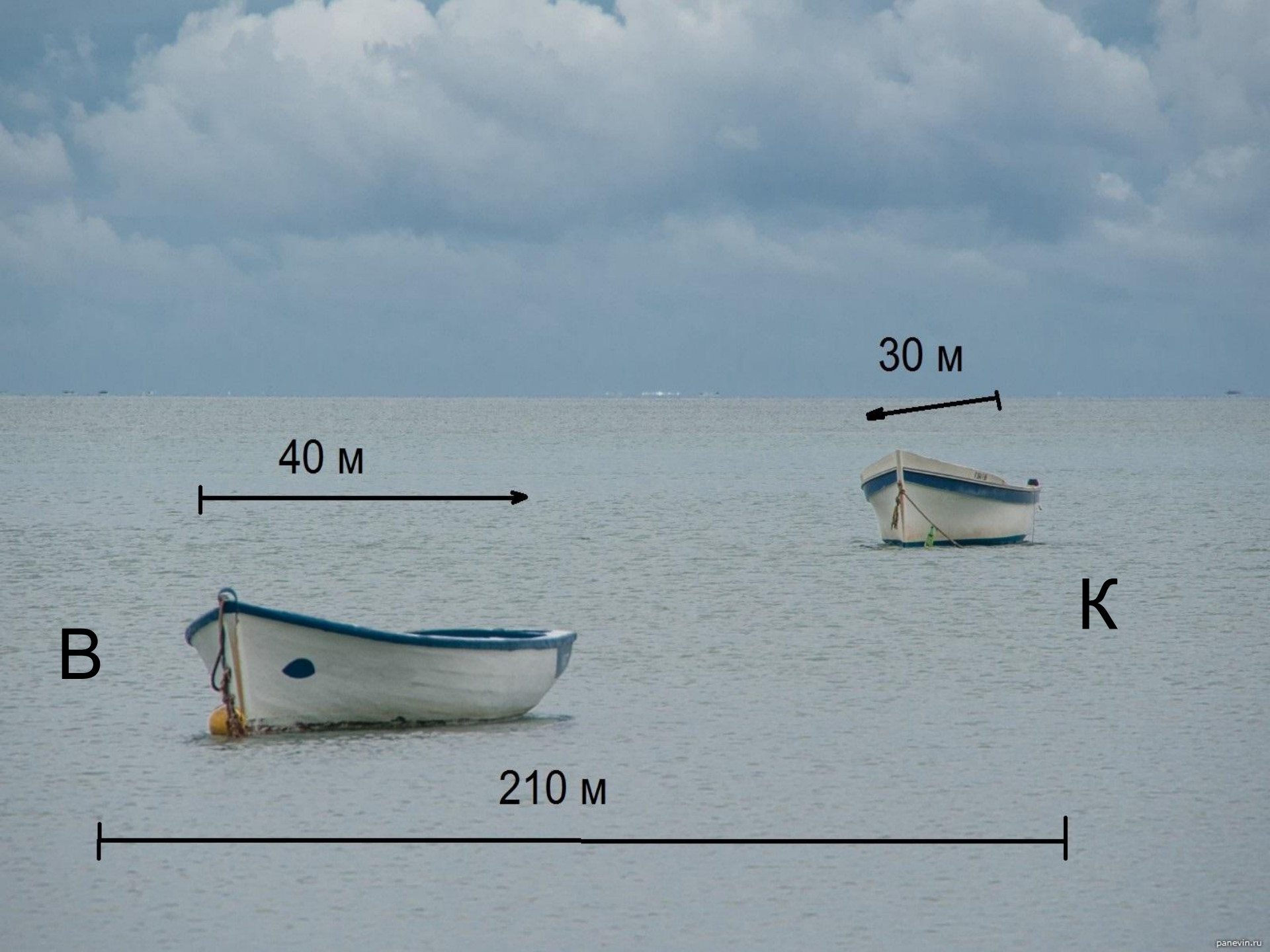

Лиман образуется при затоплении морем равнинных рек или так называется морской залив.

30 м
40 м
К
В
210 м

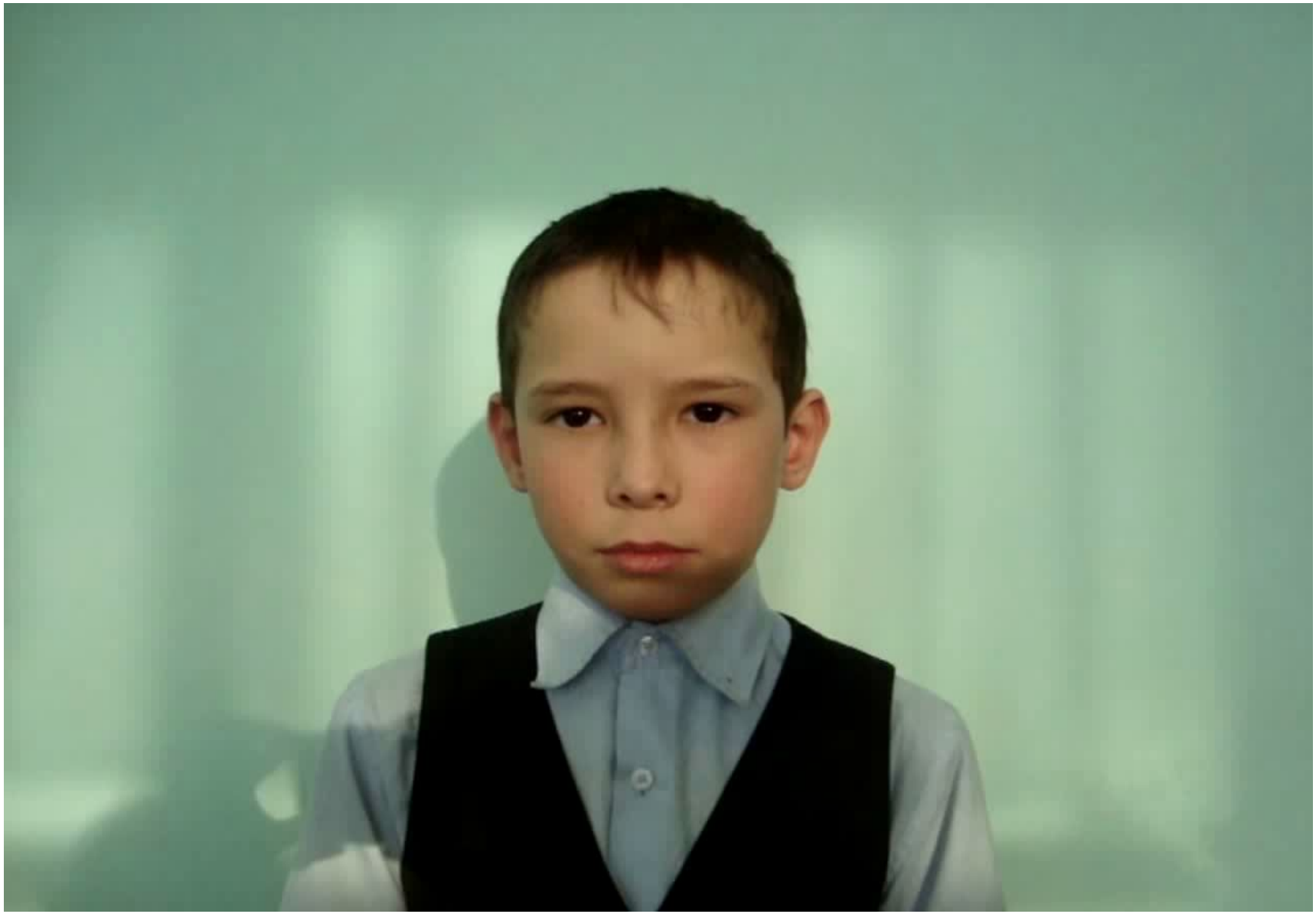

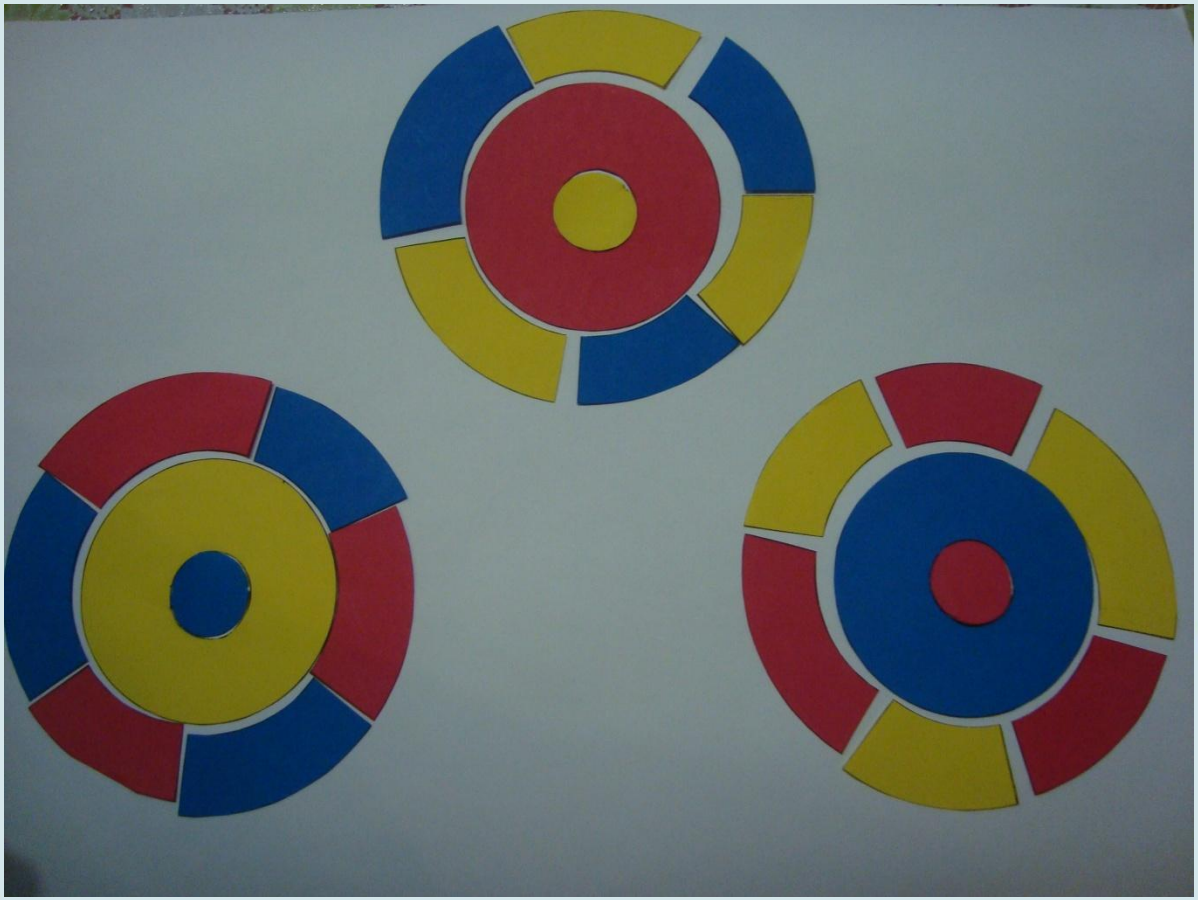

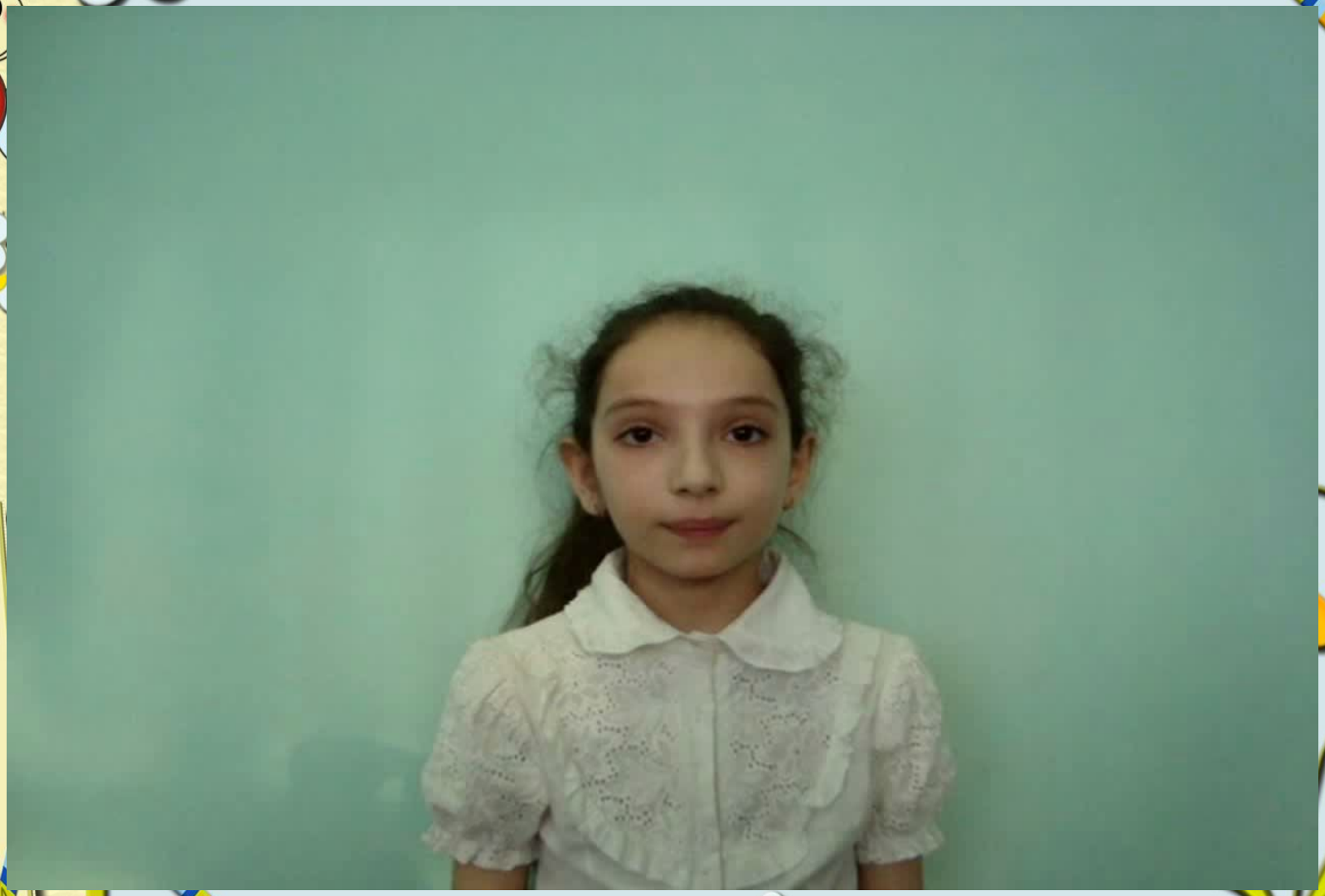

Хорошую службу могут сослужить медные монеты современной чеканки.

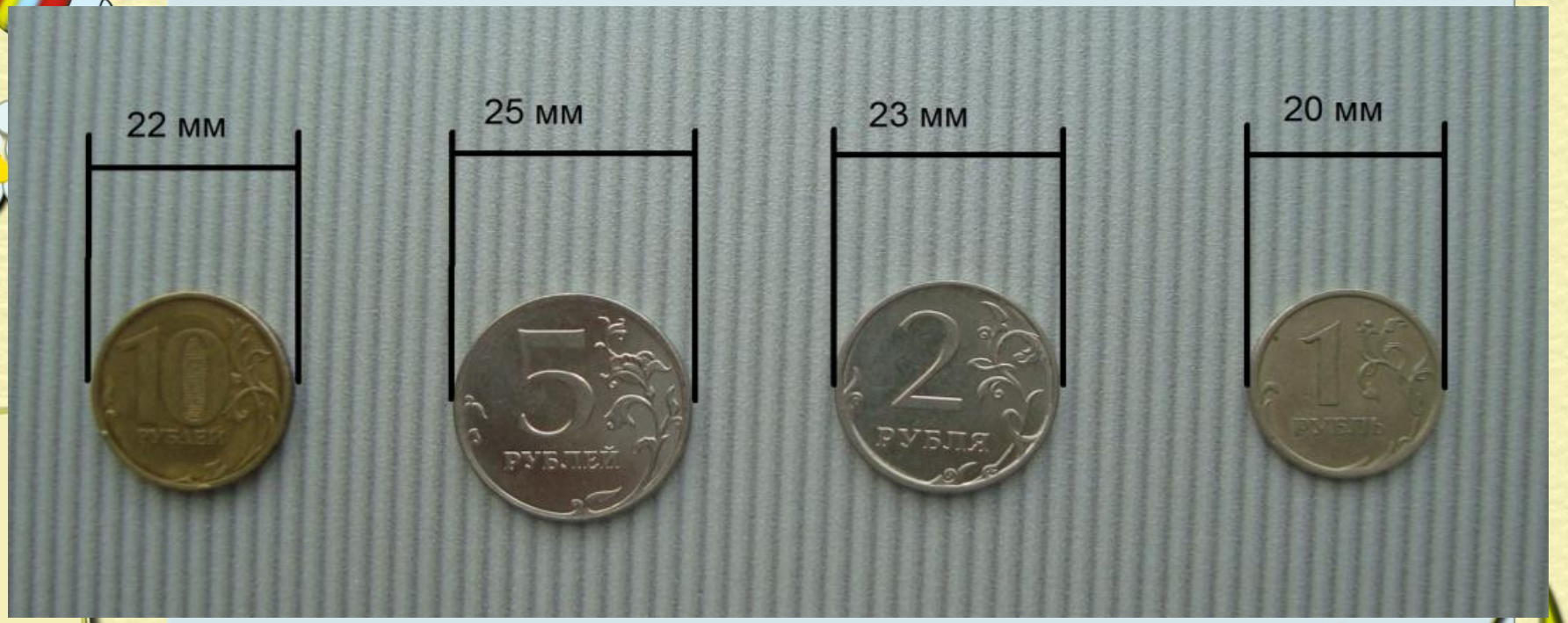

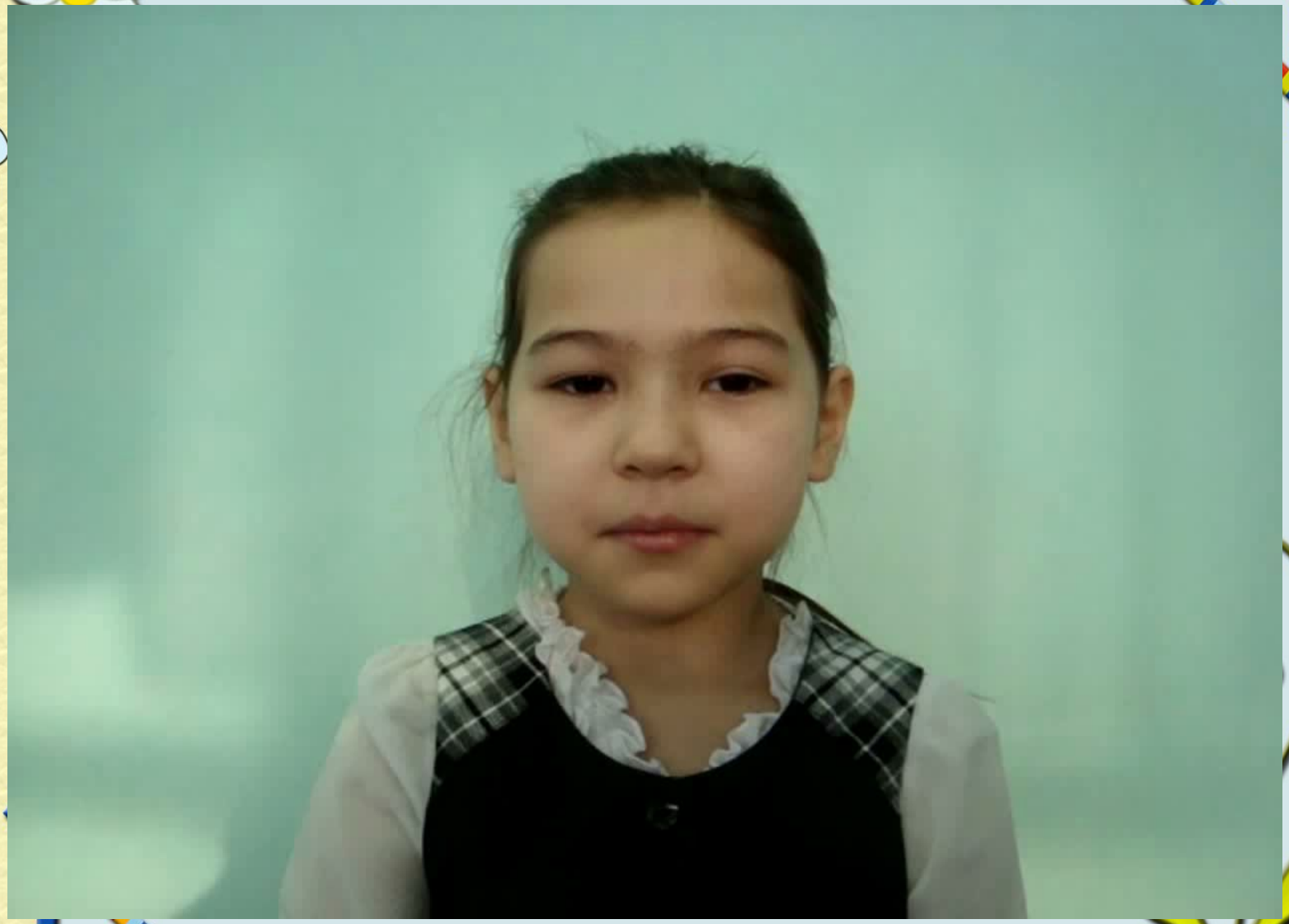

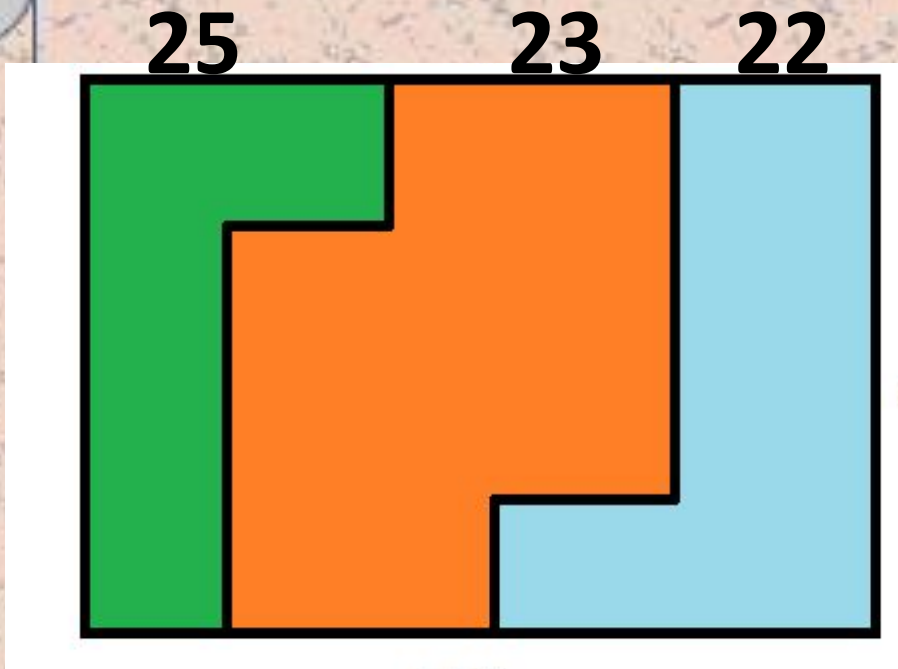
25
23
22

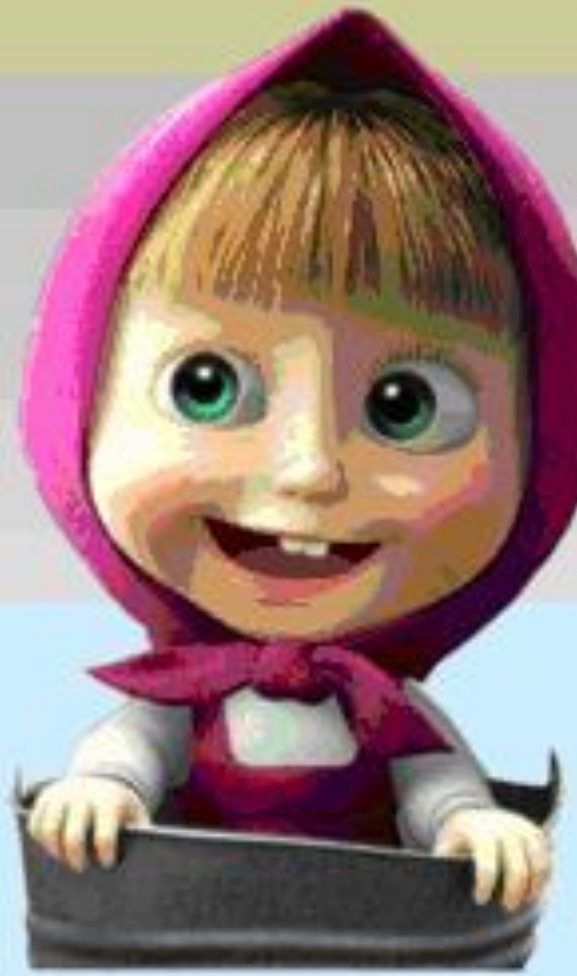

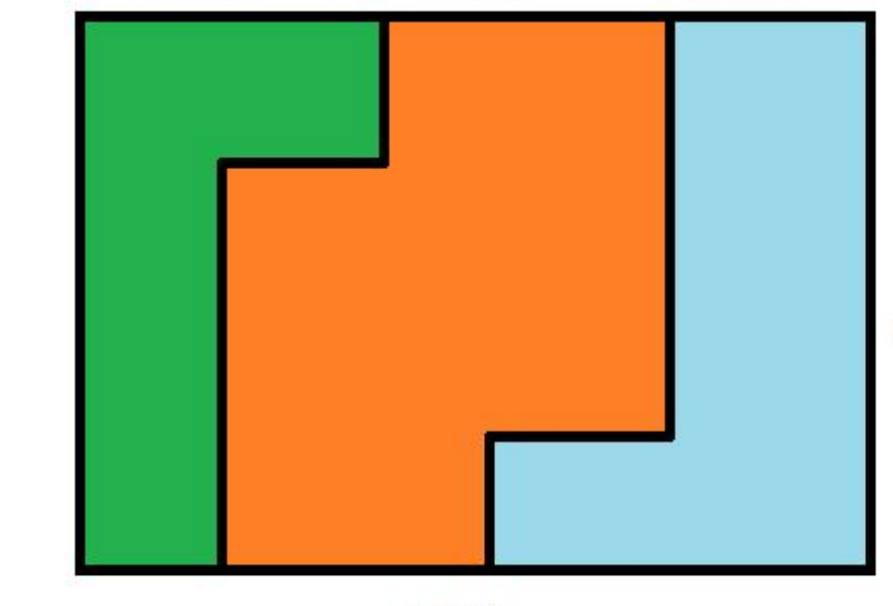

45

70

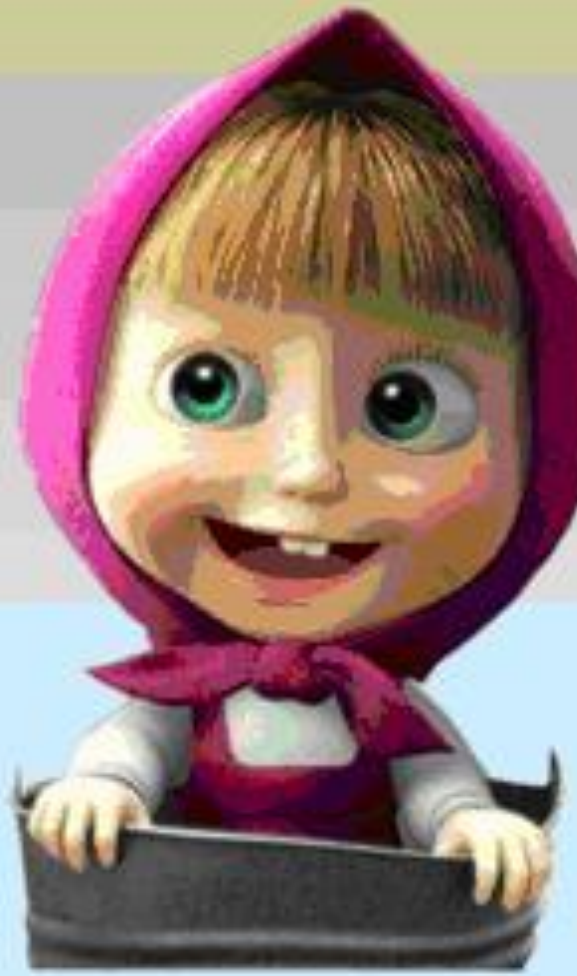

# Домашнее задание

1) Стр. 82 №1, №4.
2) На полосках мой электронный адрес. Придумайте необычные задачи и отправьте нам.