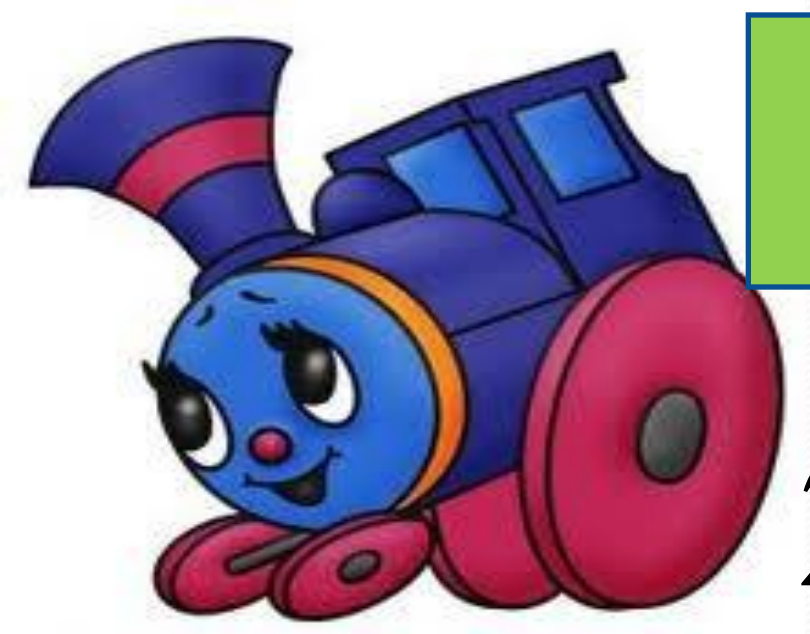

9 - 7

3

2

2 + 1

1

6 - 5

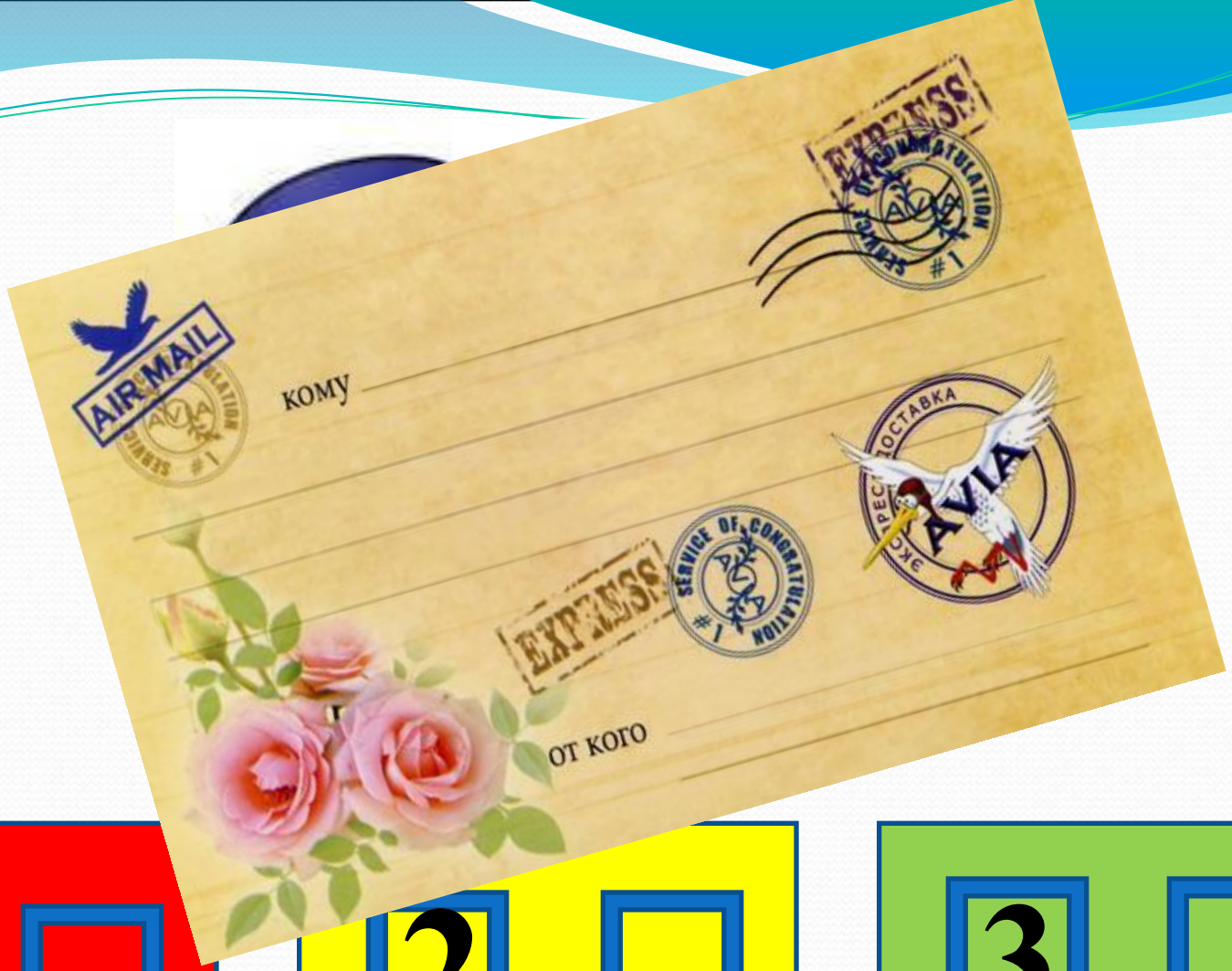

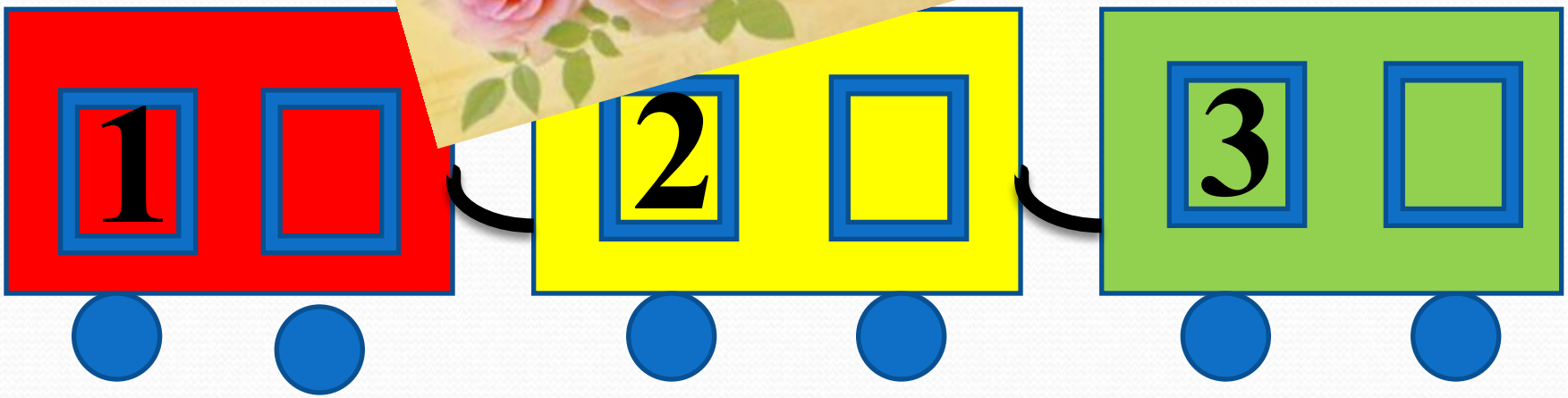

AIR MAIL
КОМУ
ОТ КОГО
EXPRESS
SERVICE OF CONGRATULATION
#1
ЭКСПРЕСС ДОСТАВКА
AVIA

1
2
3

6 ЛИСТОПАДНАЯ

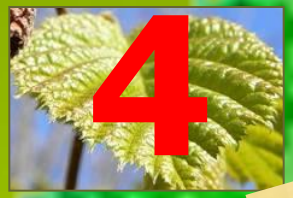

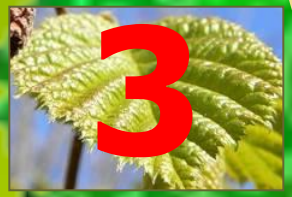

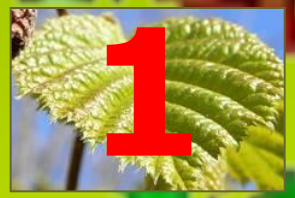

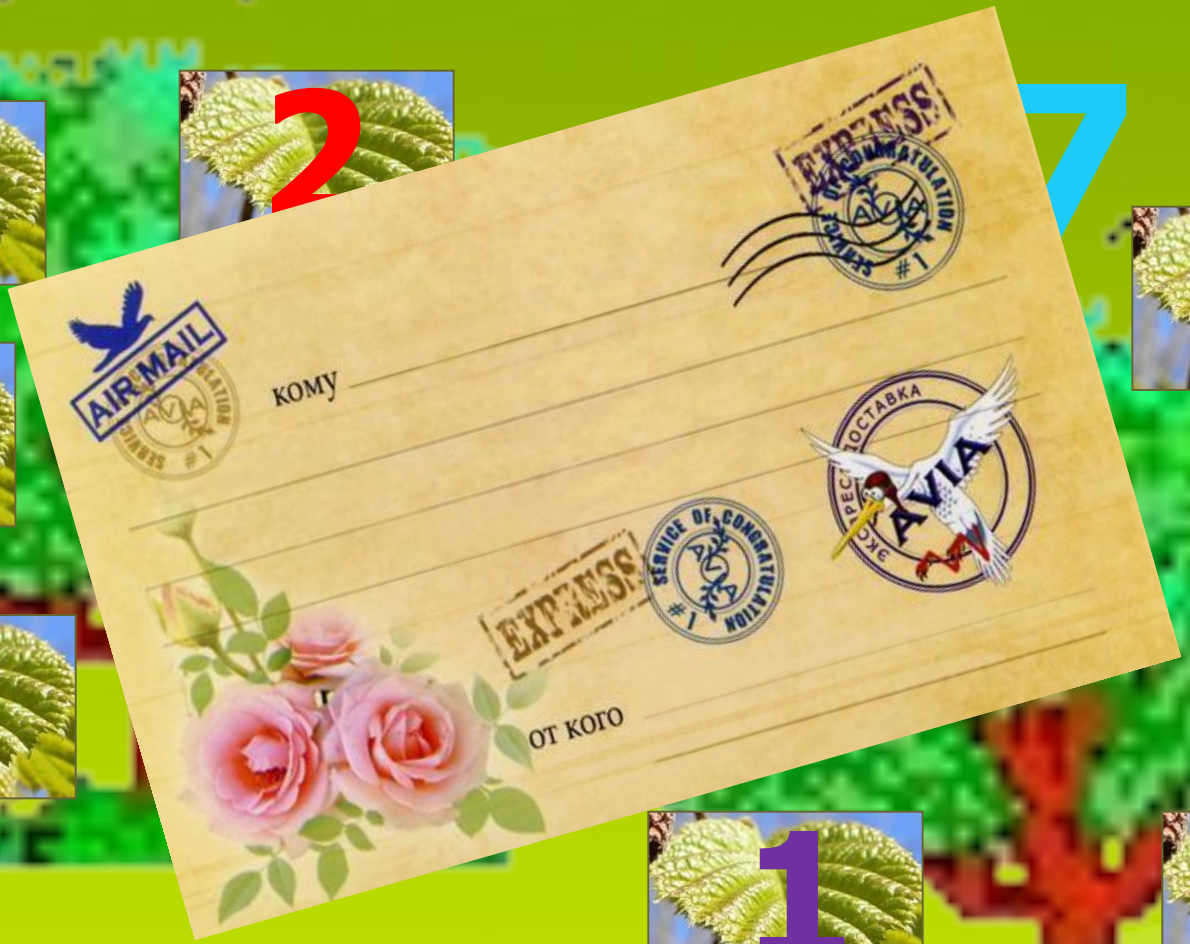

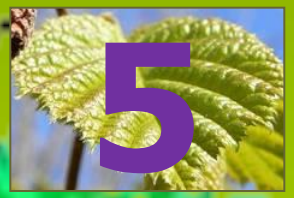

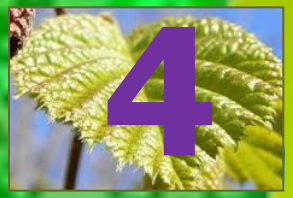

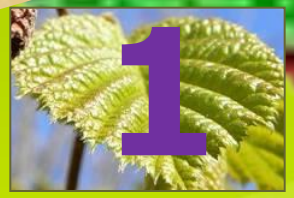

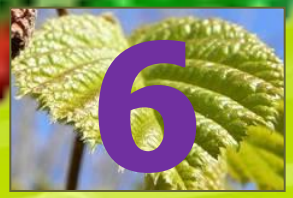

ФИЗМИНУТКА

Ветер дует нам в лицо,
Закачалось деревцо.
Ветер тише, тише, тише.
Деревцо всё выше, выше.

ЗАДАЧКИНО

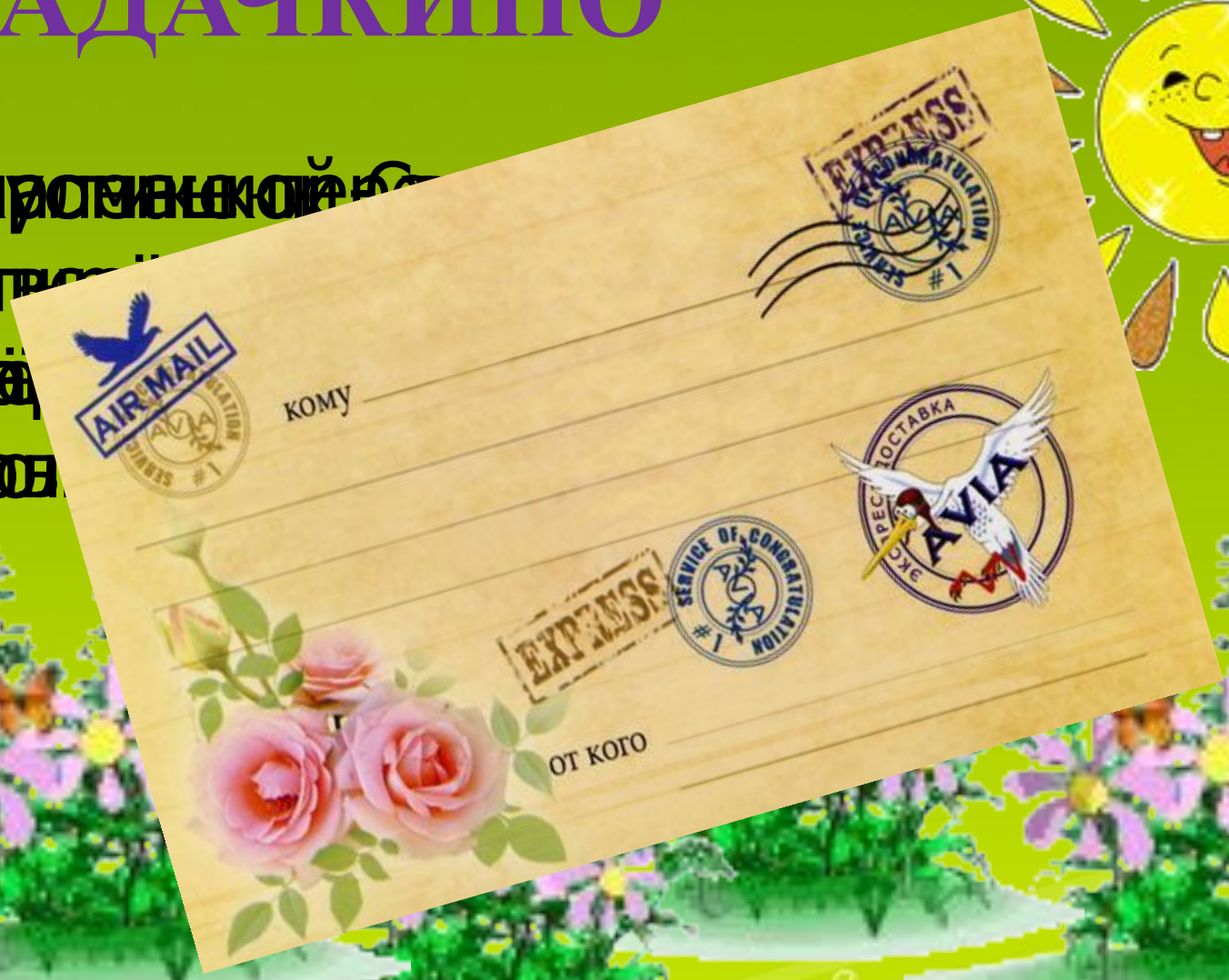
AIR MAIL
кому
от кого
EXPRESS
SERVICE OF CONGRATULATION
#1
AVIA

УГАДАЙКИНО

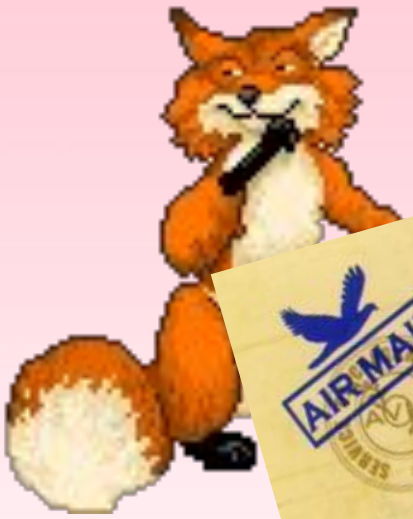

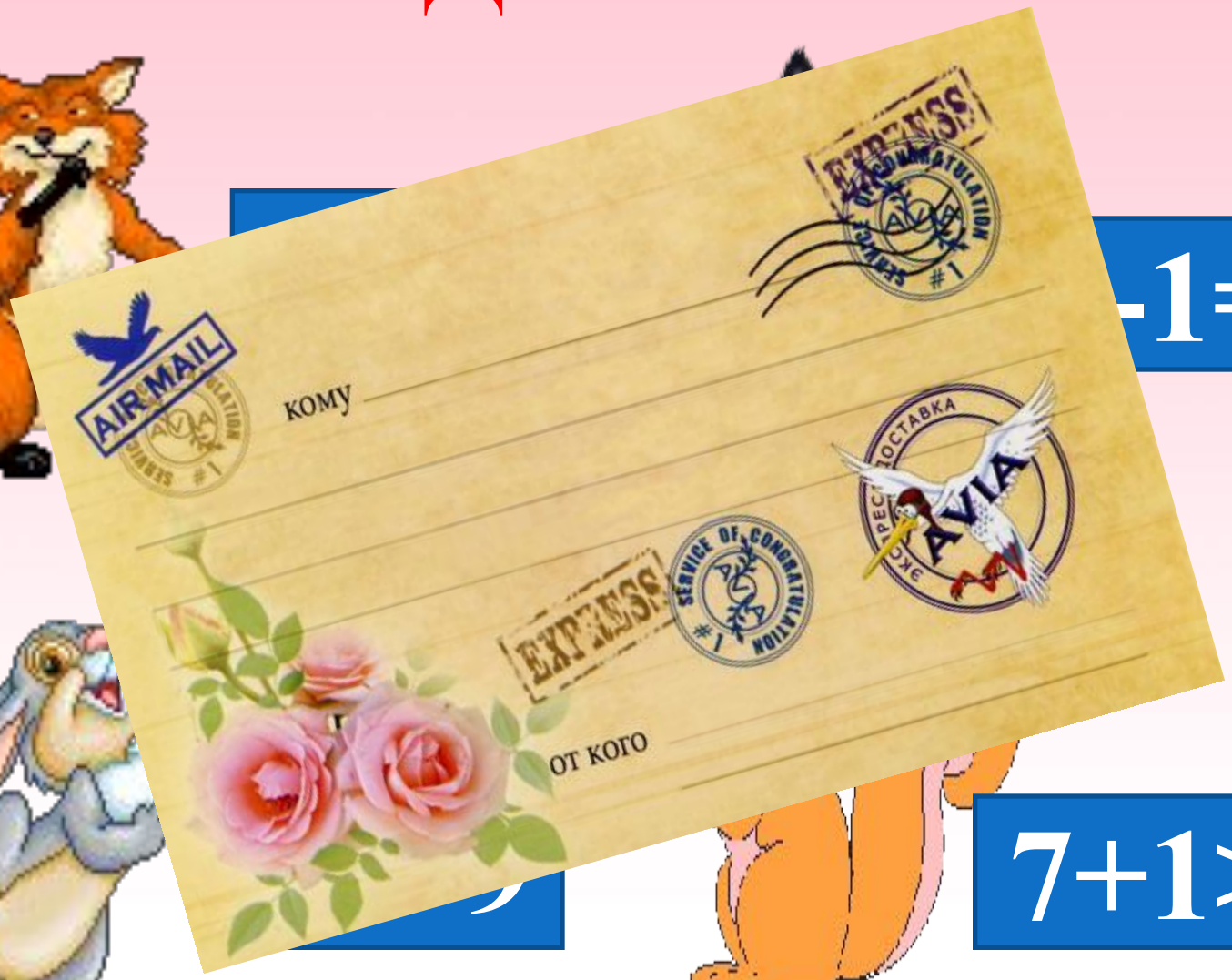

-1=8

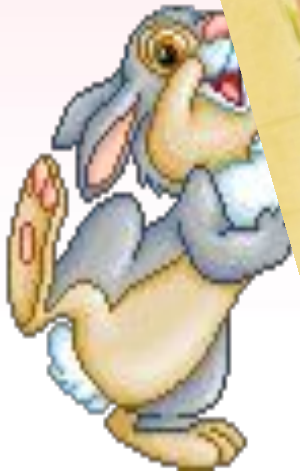

7+1>7

ФИЗМИНУТКА

Рыбки плавают, ныряют,
В чистой светленькой воде.
То сожмутся, разожмутся,
То зароются в песке.

ГЕОМЕТРИЧЕСКАЯ

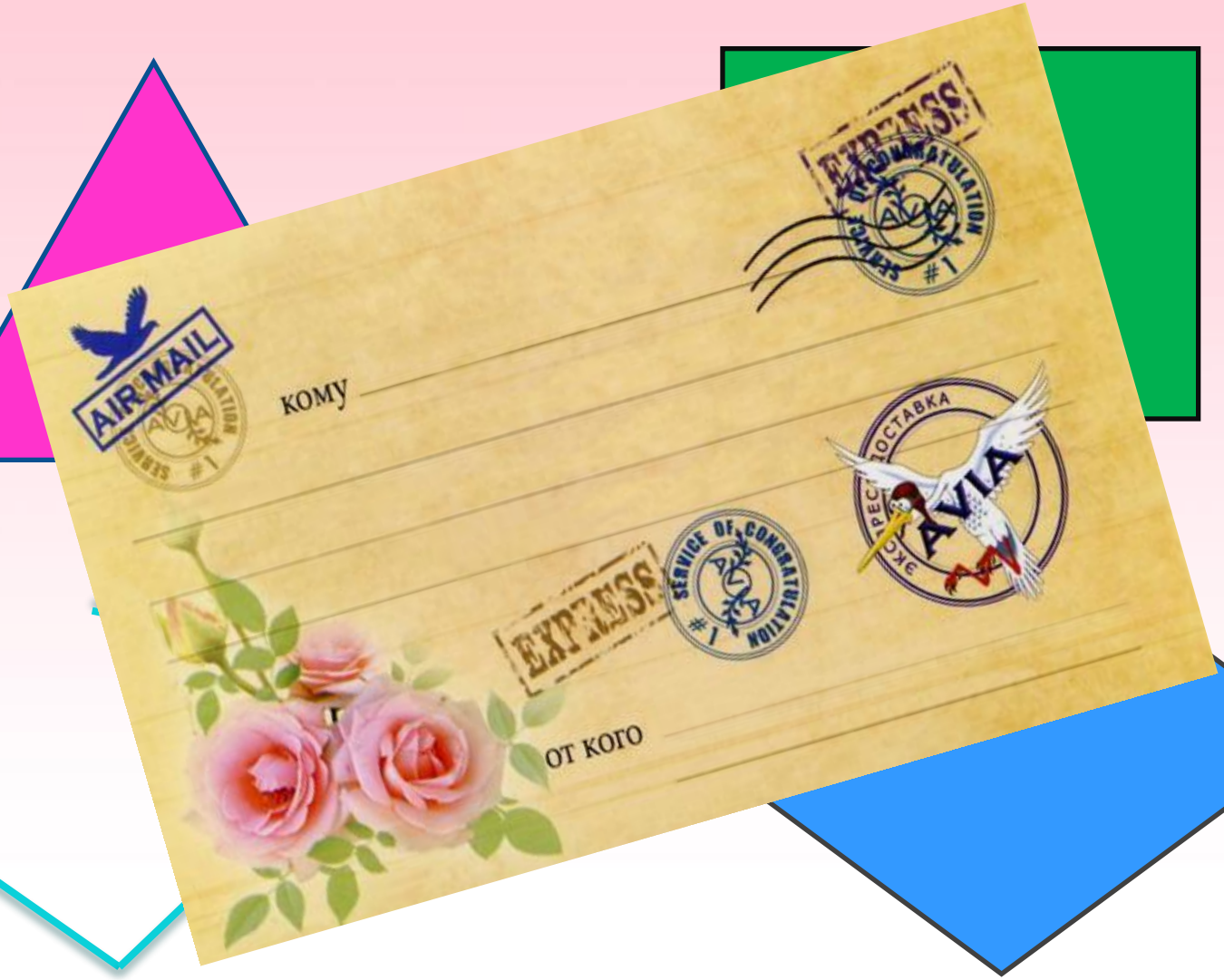

Проверь себя

10 – 1= □

□ - 1= 5

7 - □ = 6

Проверь себя

10 – 1= 9

6 - 1= 5

7 - 1 = 6

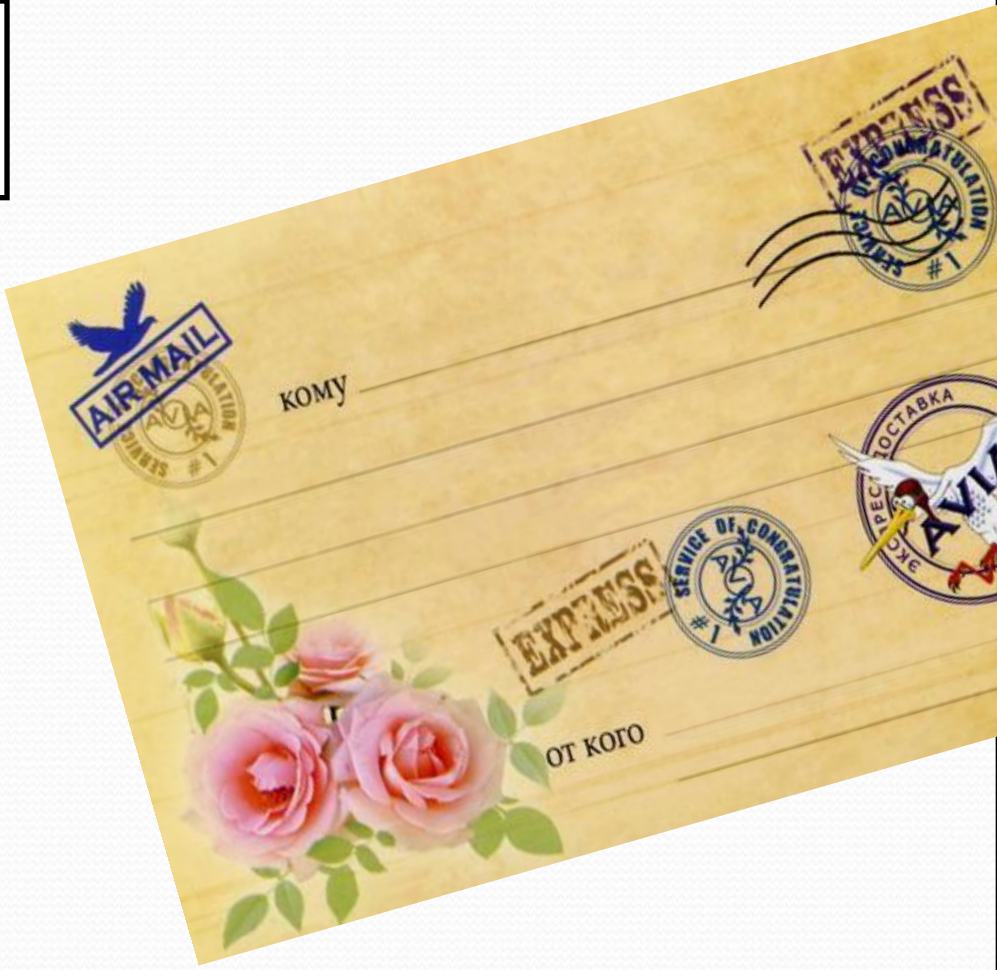

МОЛОДЦЫ !

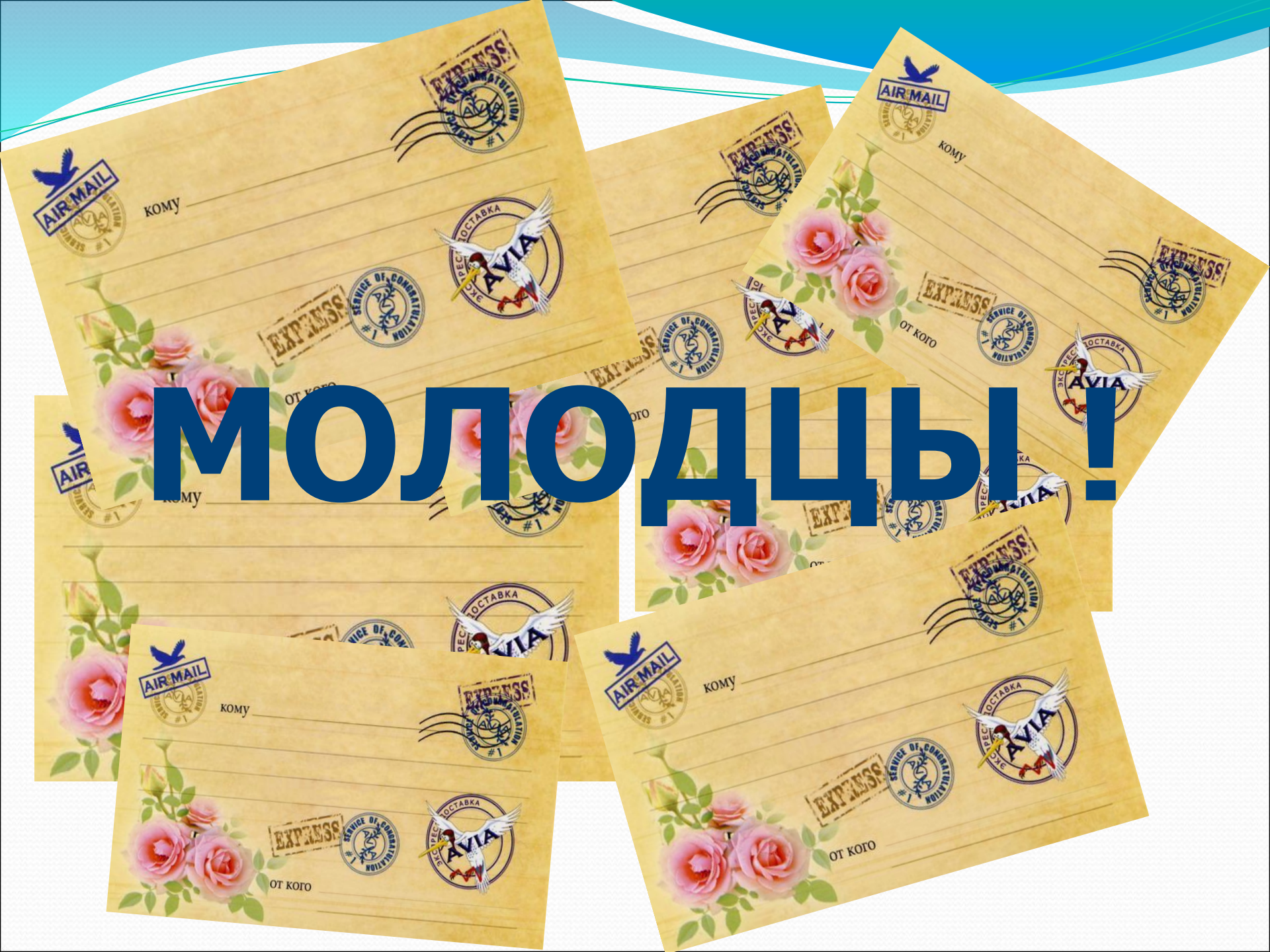

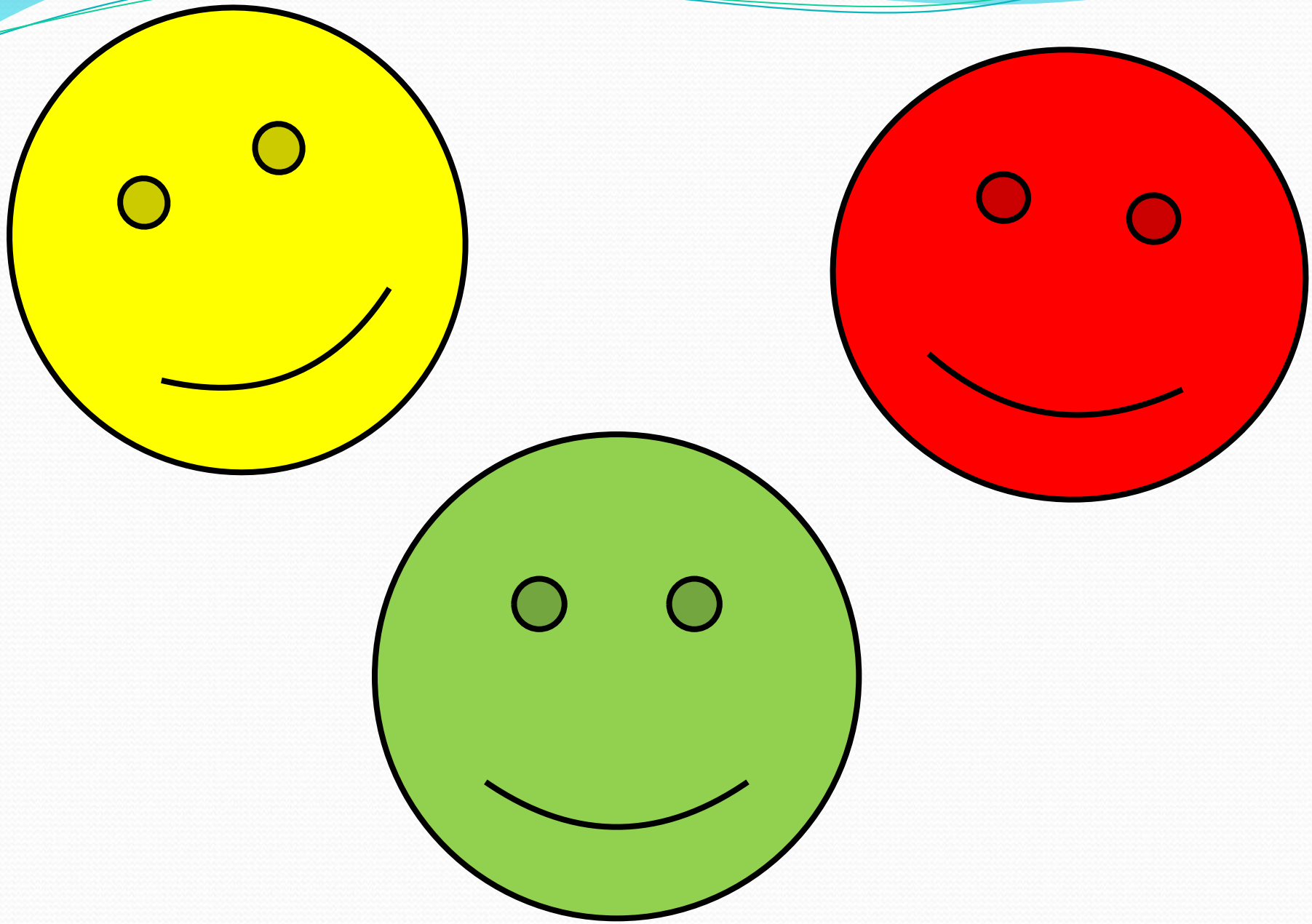

СПАСИБО ЗА УРОК!