“Вы талантливые дети! Когда - нибудь вы сами приятно поразитесь, какие вы умные, как много и хорошо умеете, если будете постоянно работать над собой, ставить новые цели и стремиться к их достижению...” (Ж.Ж.Руссо).

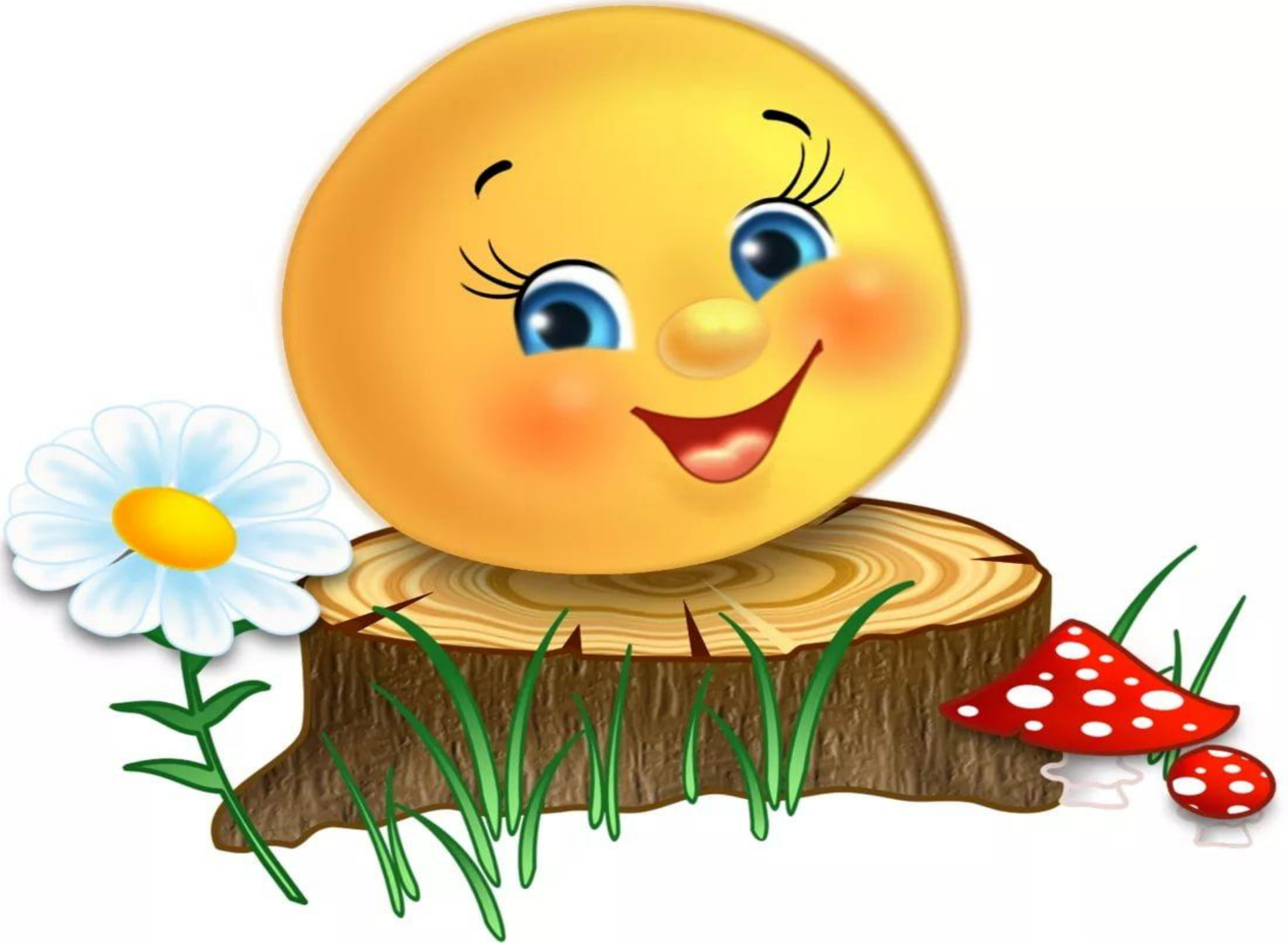

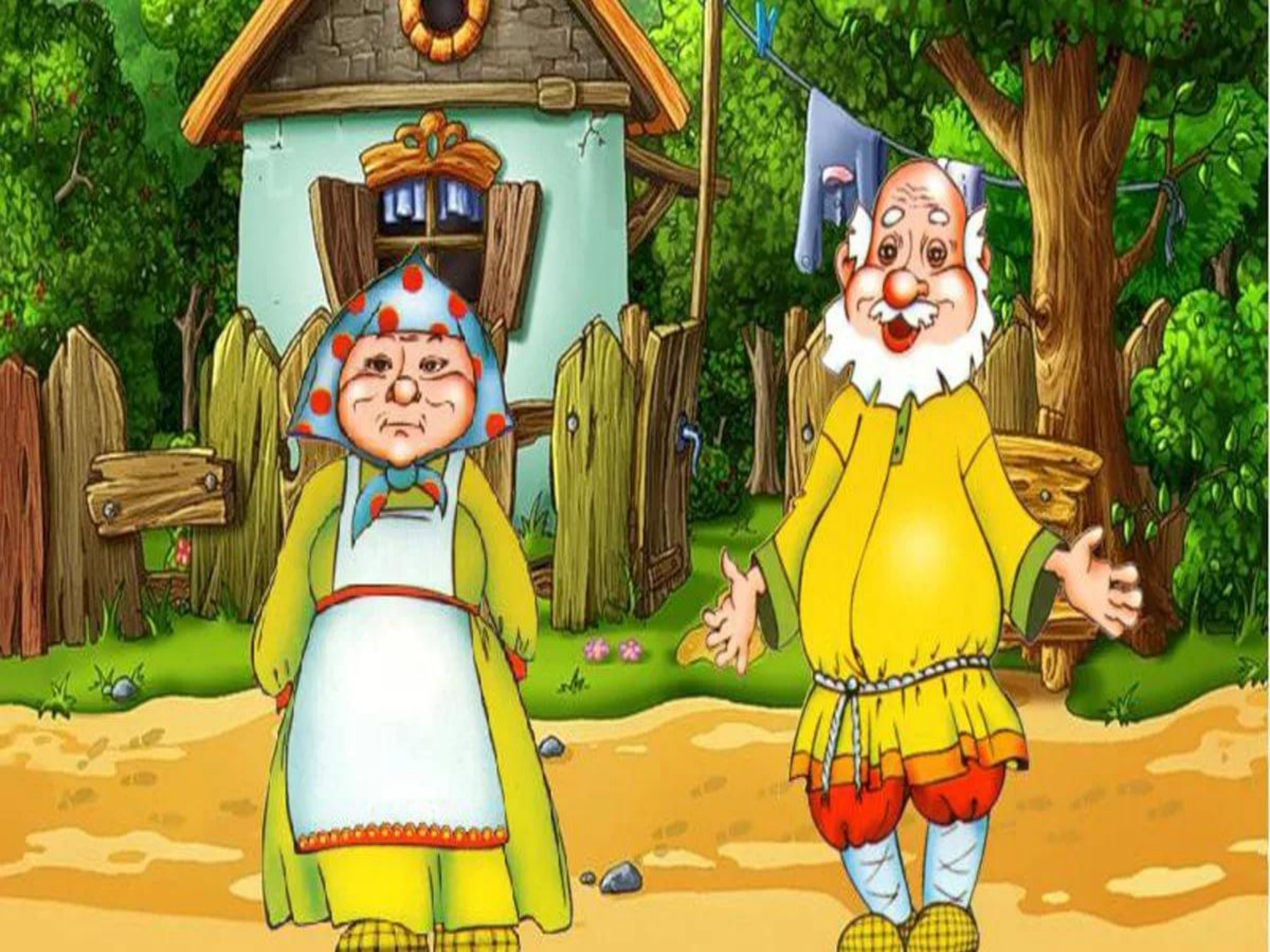

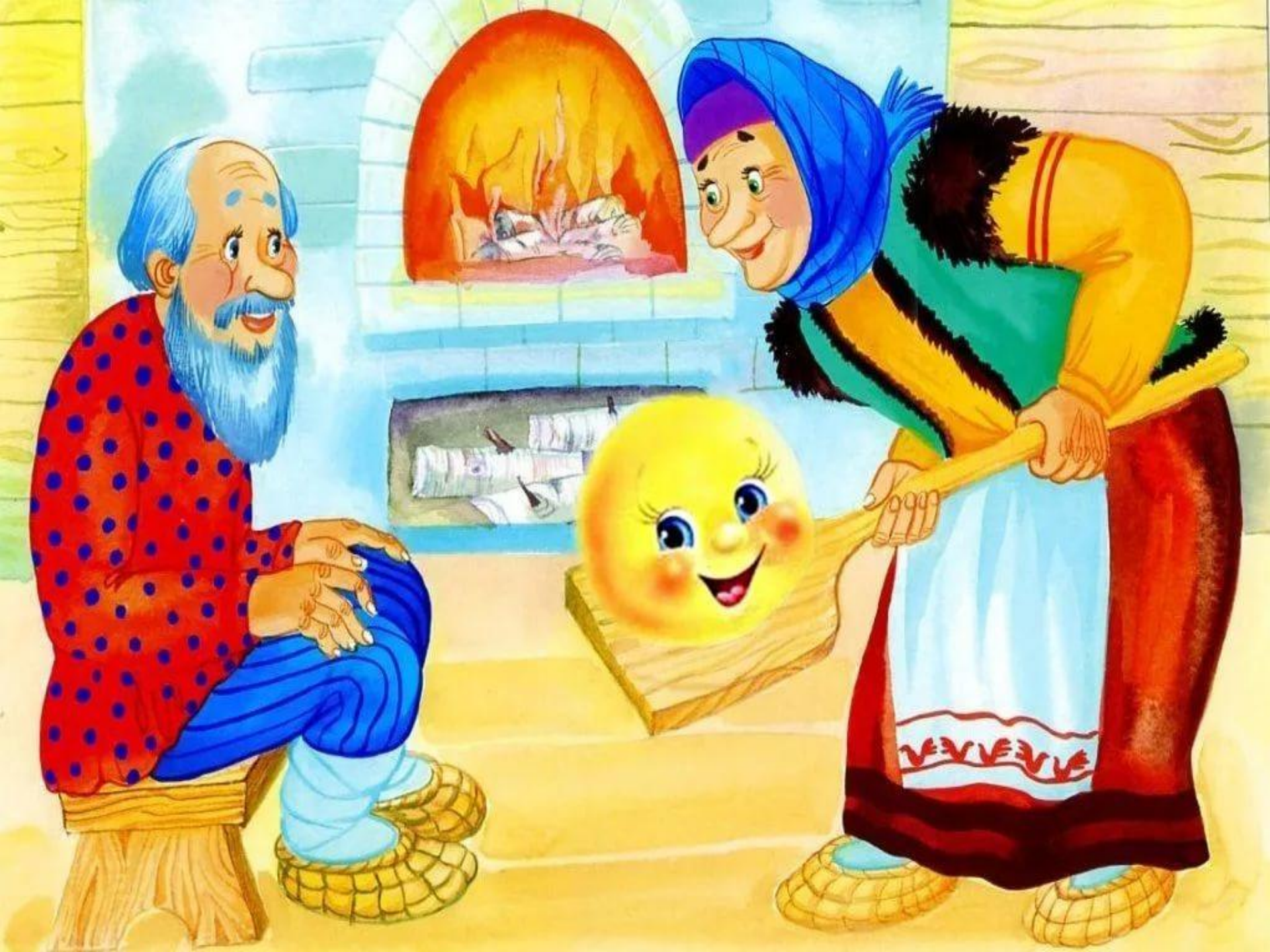

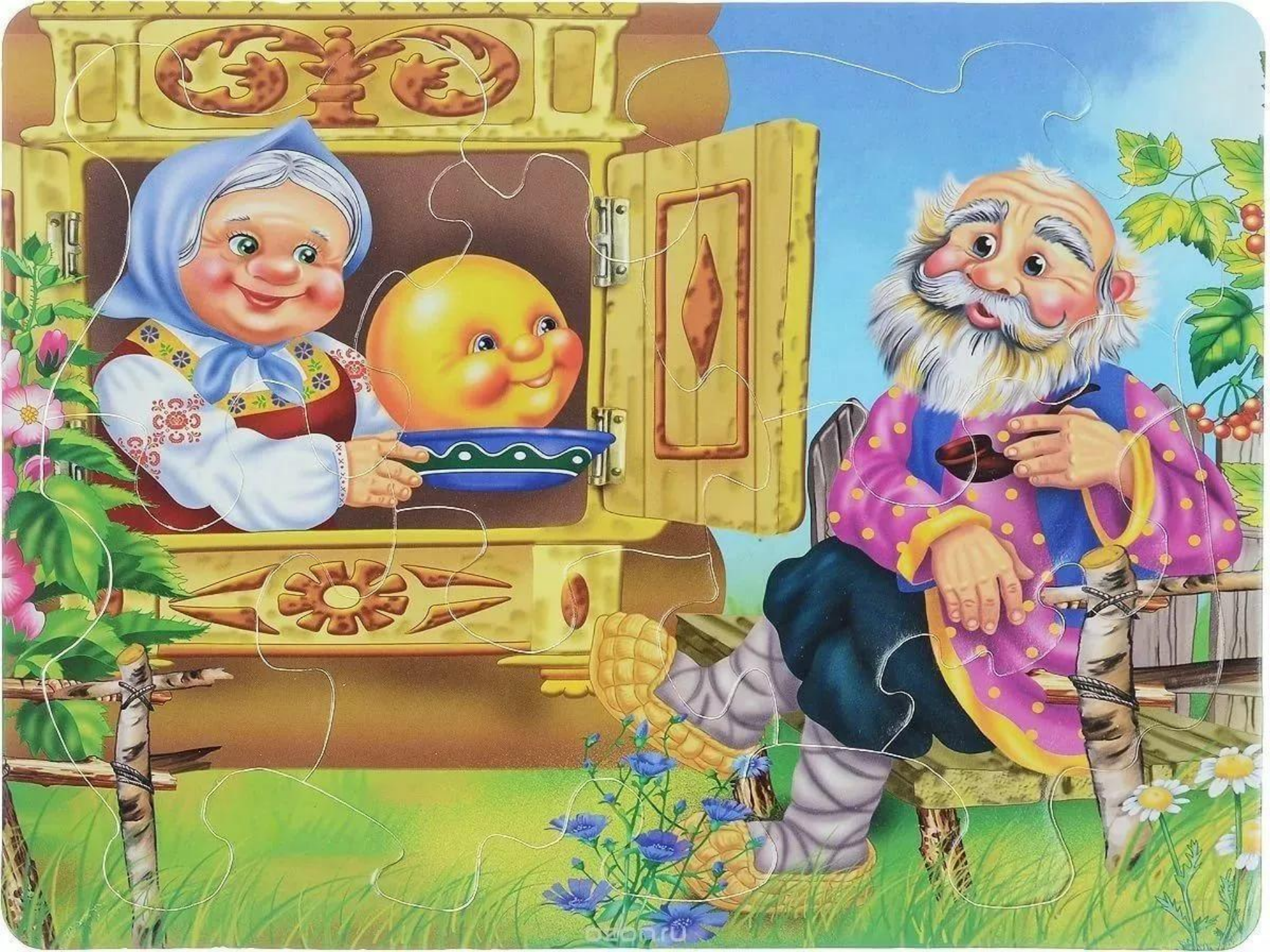

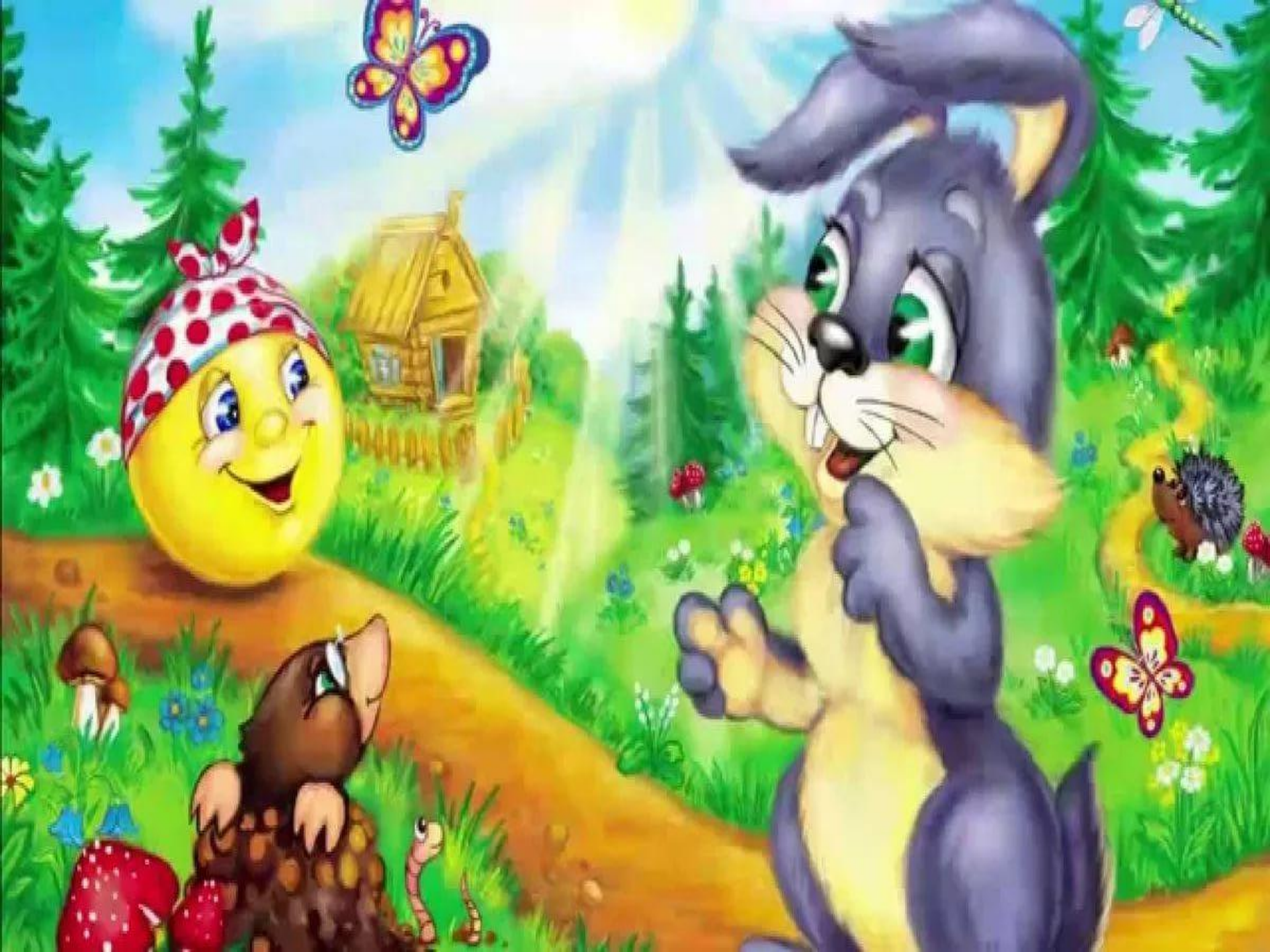

6 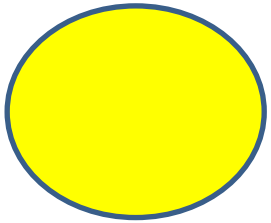		4 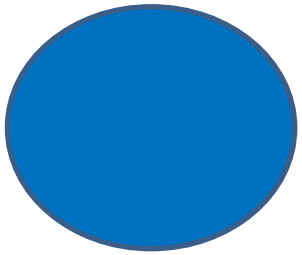	18 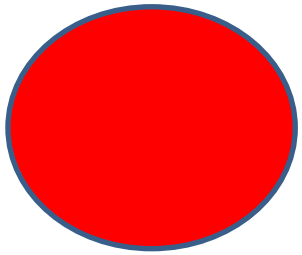	
2 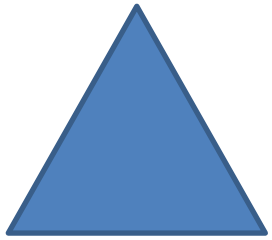	16 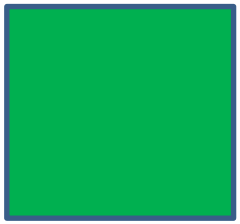		20 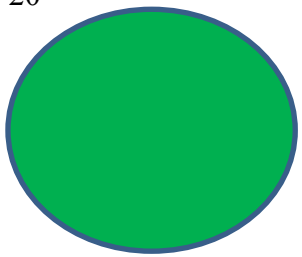	8 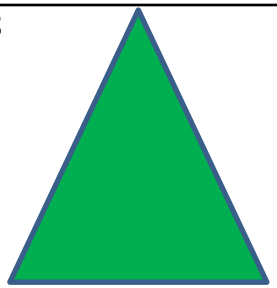
10 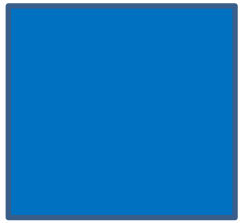		12 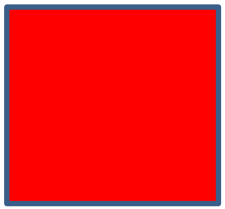		14 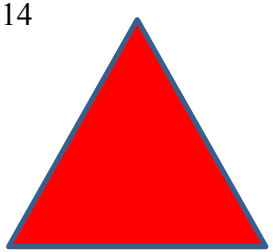

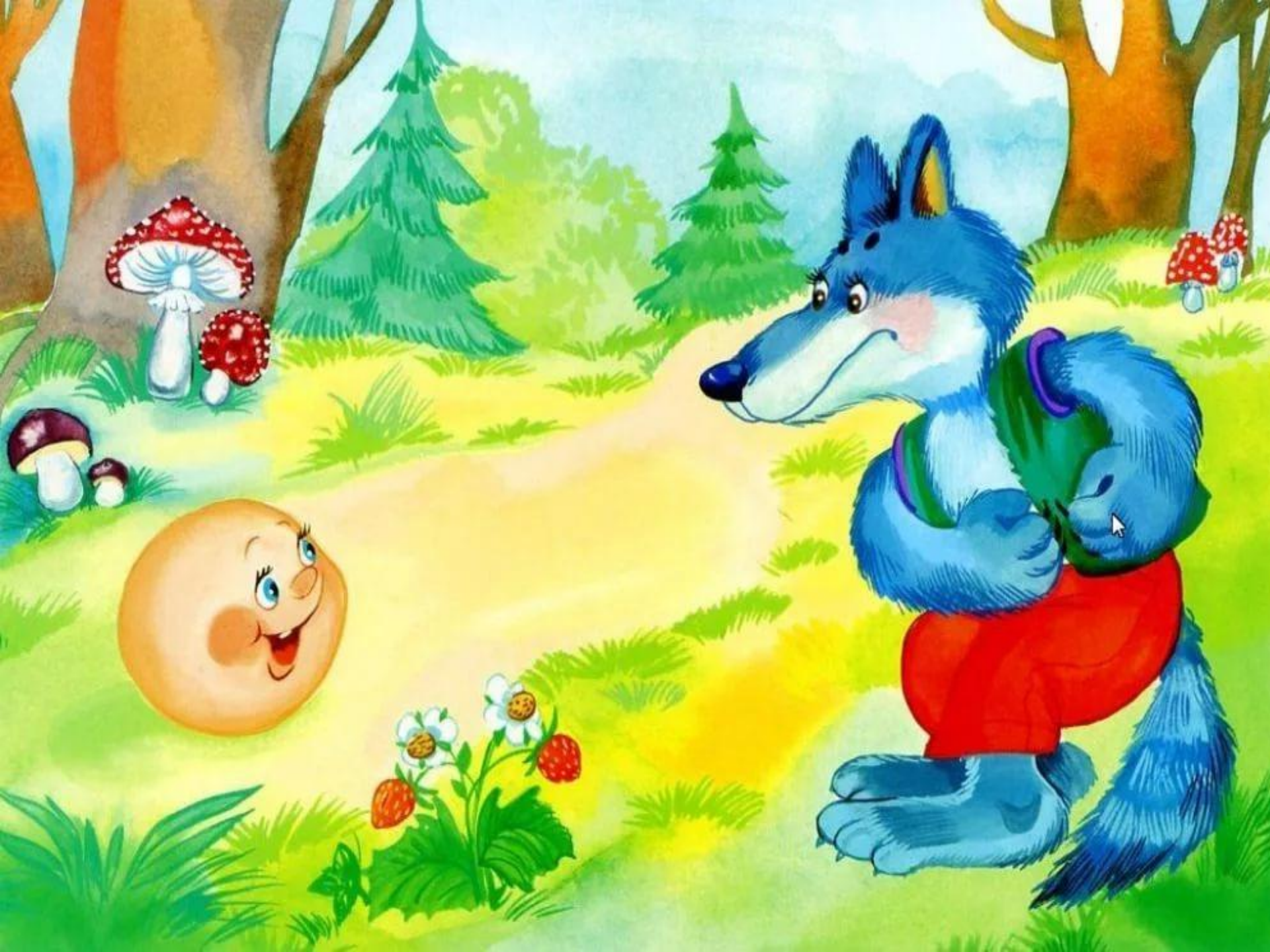

1. В бидоне 32 литра молока. Продавец налил 9 покупателям по 2 литра. Сколько литров молока осталось?
2.

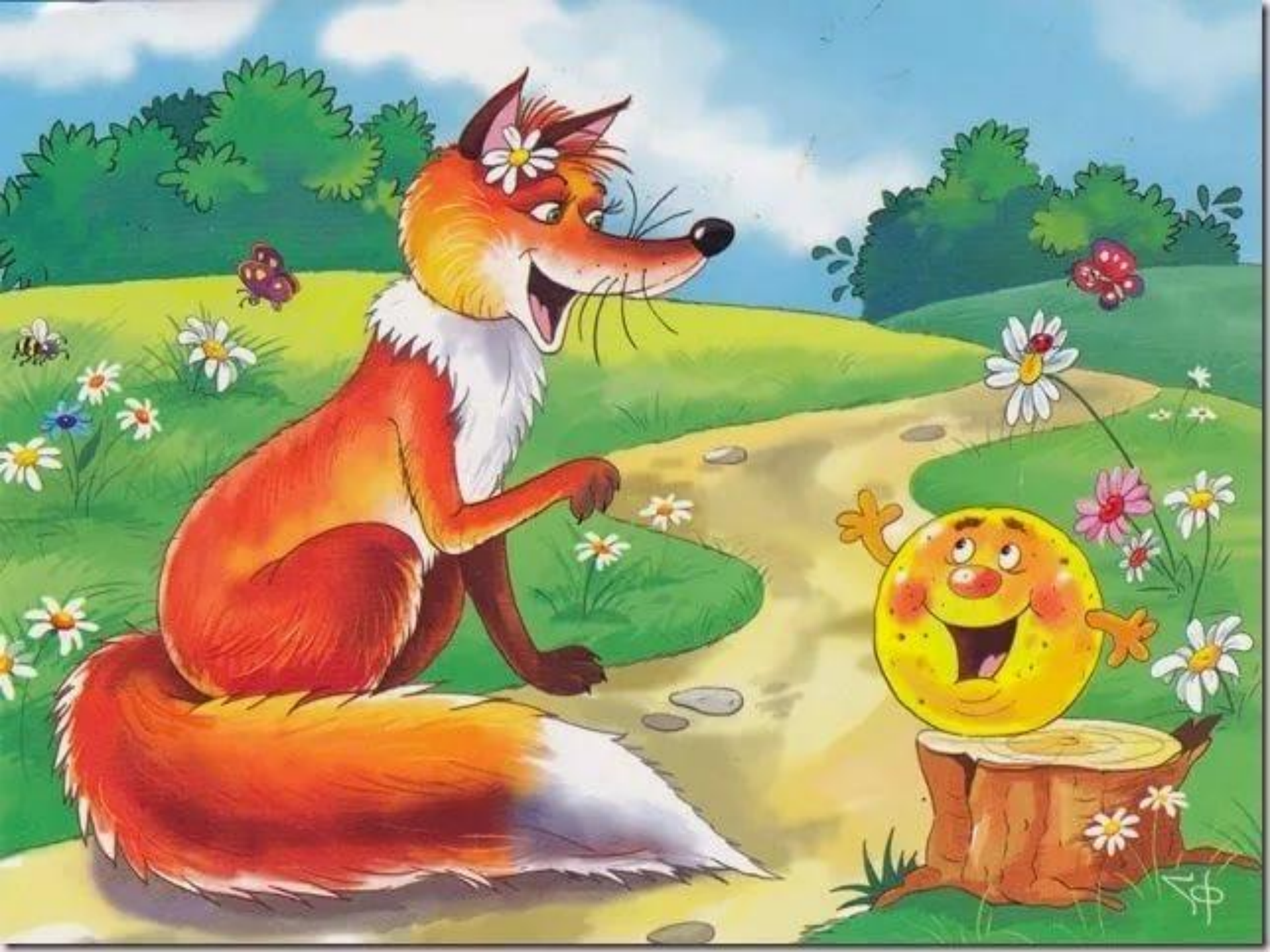

Вова начертил квадрат со стороной 2см, а Юра – прямоугольник со сторонами 1см и 2см. Периметр какой фигуры меньше и на сколько?