Тема урока:

ПЕРИМЕТР (Р) МНОГОУГОЛЬНИКА

Работу выполнила
учитель начальных классов
Говоруха Н.Н.,
ГБОУ школа № 1460

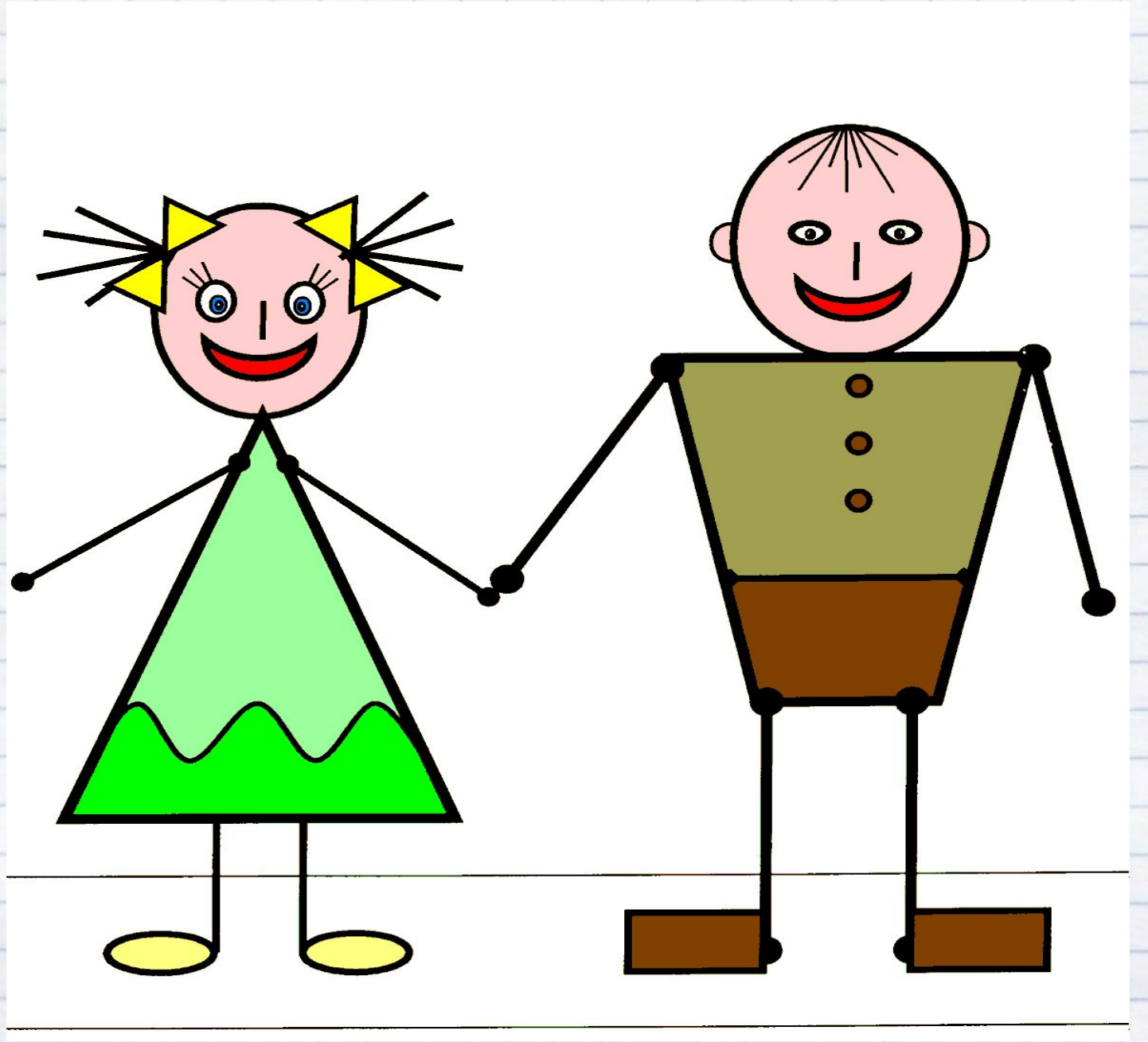

СТРАНА ГЕОМЕТРИЯ

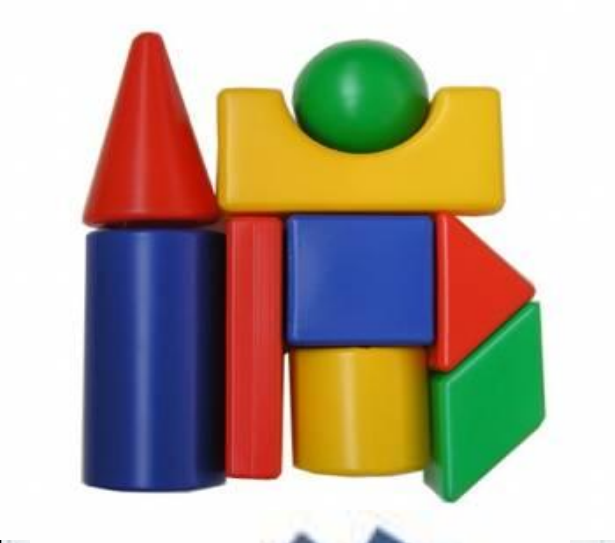

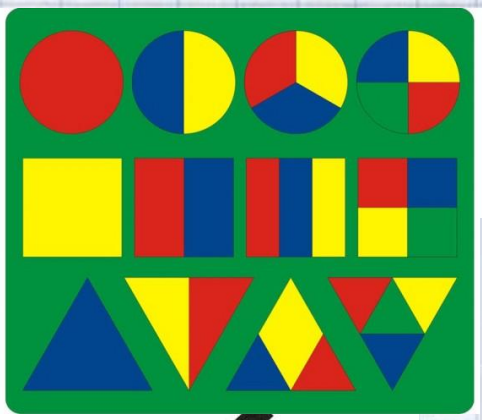

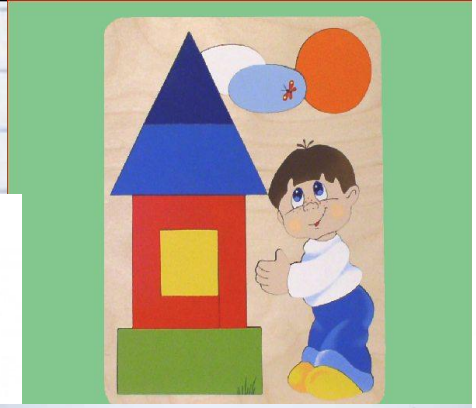

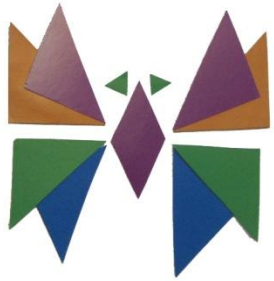

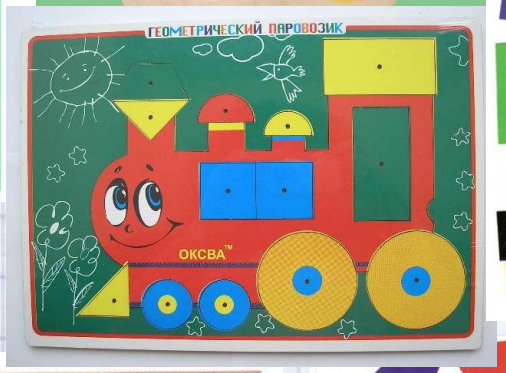

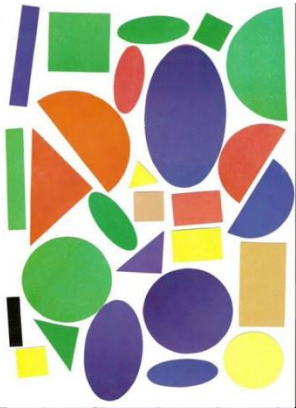

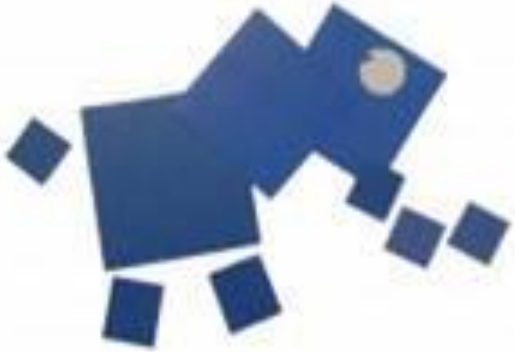

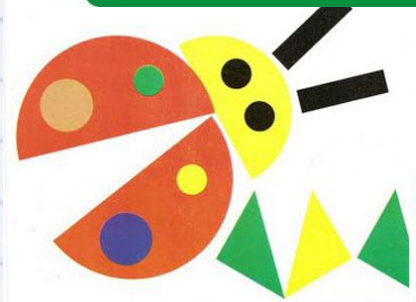

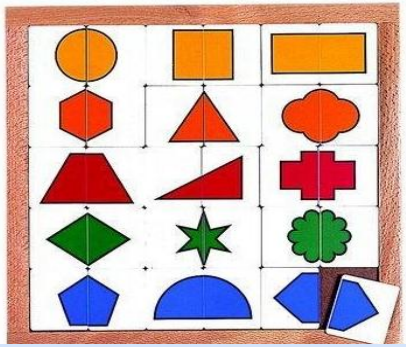

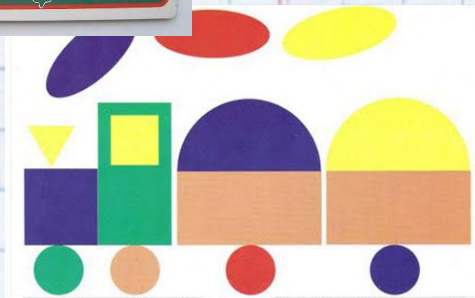

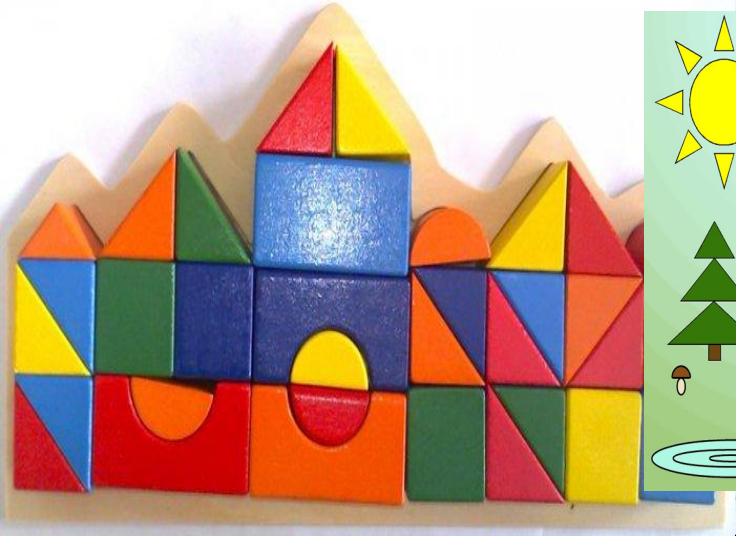

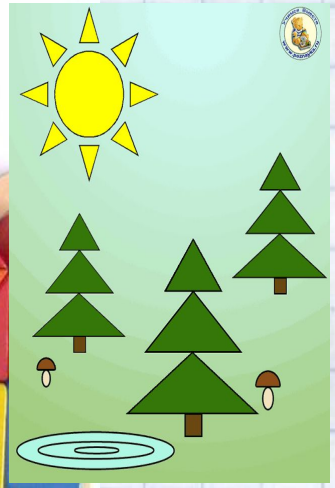

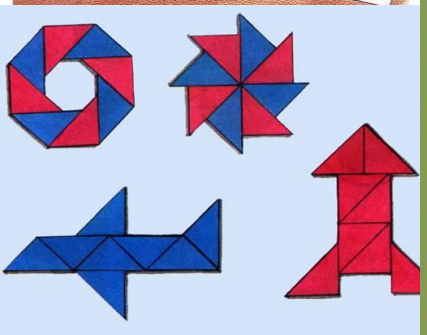

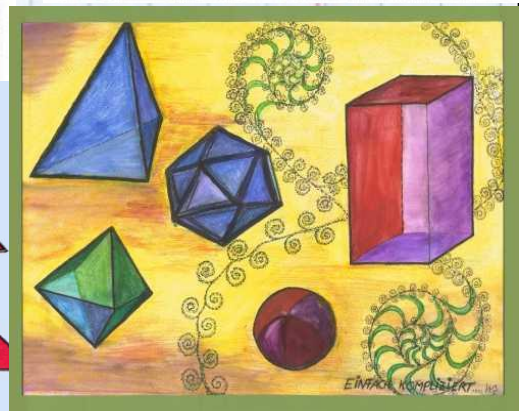

Делаю САМ!

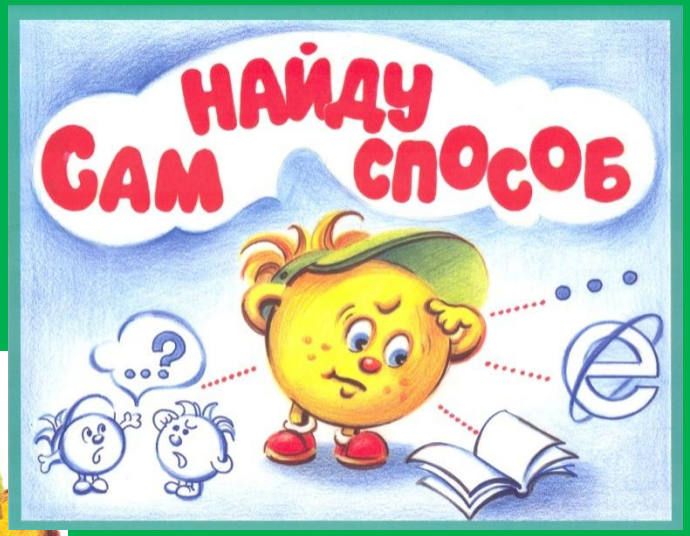

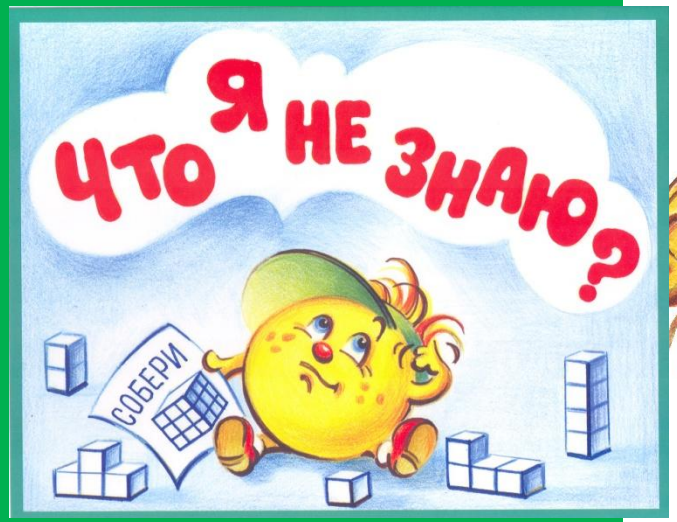

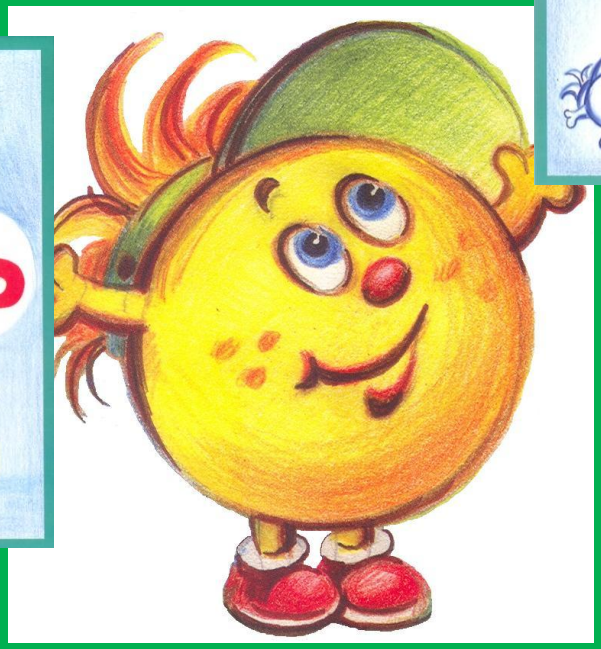

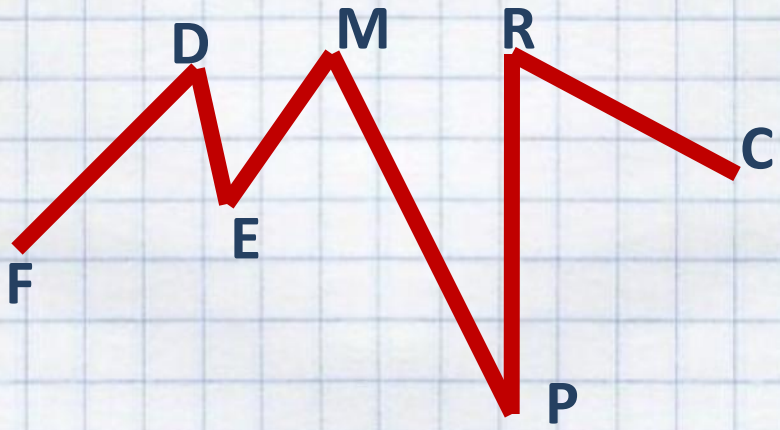

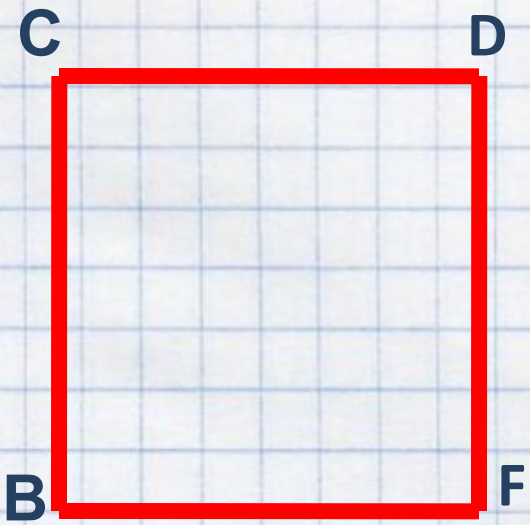

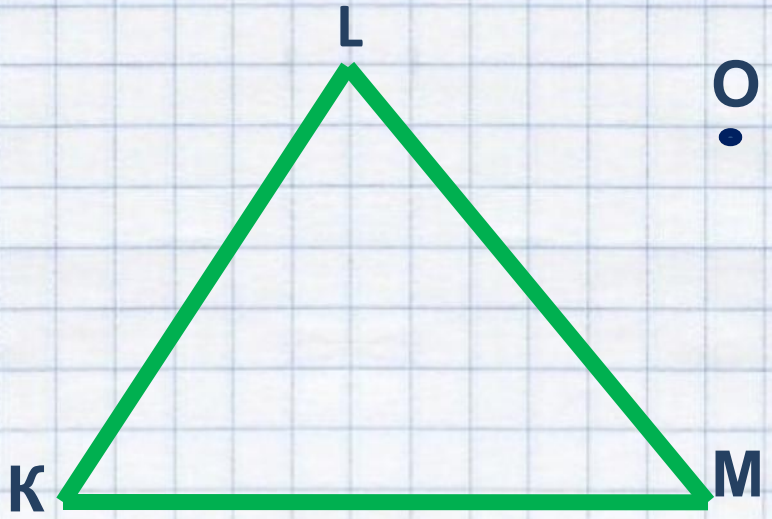

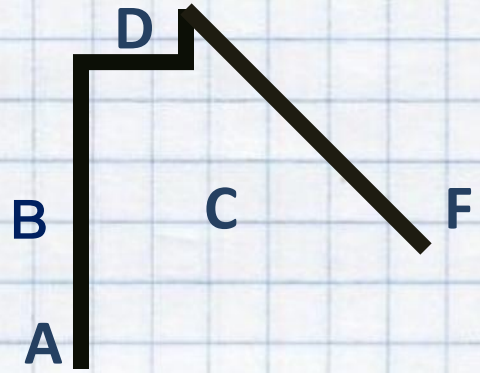

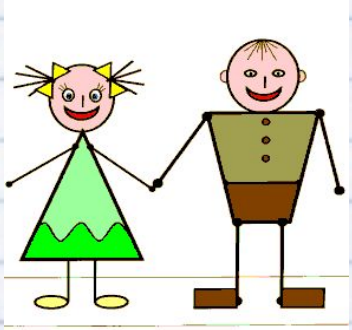

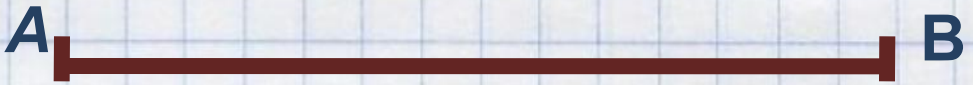

МОЛОДЦЫ!

Измерение по линейке

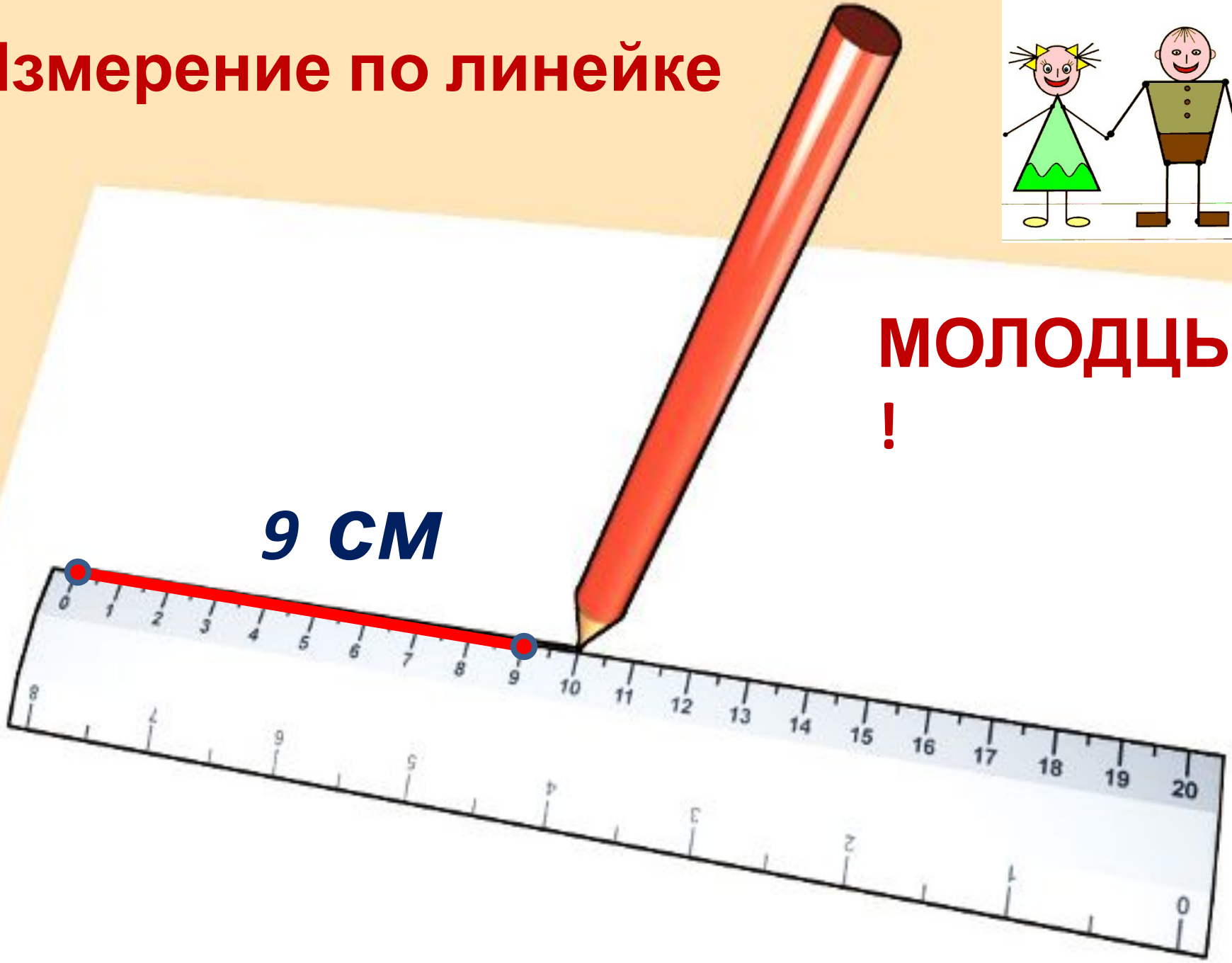

МОЛОДЦЫ !

Незамкнутые ломаные линии

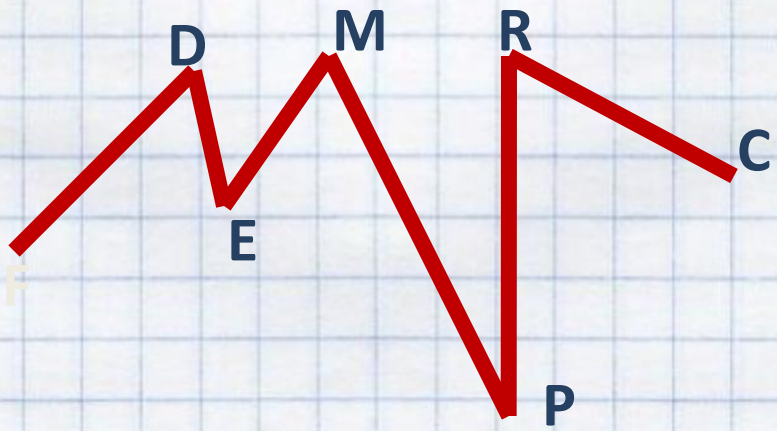

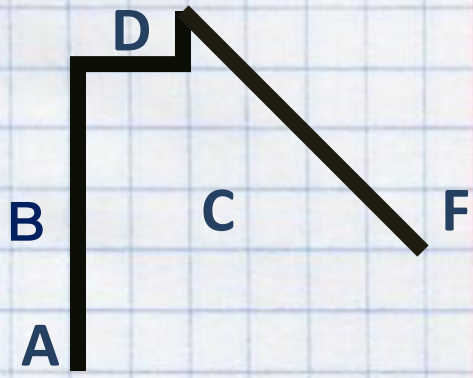

Замкнутые ломаные линии (многоугольники)

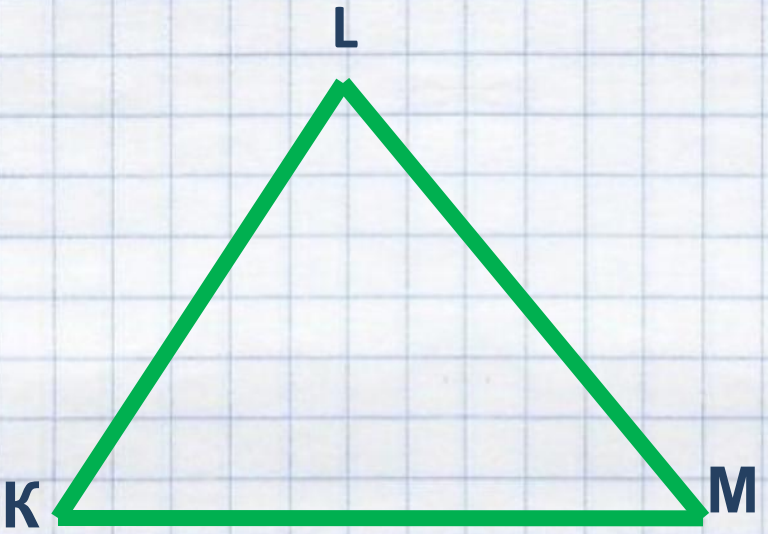

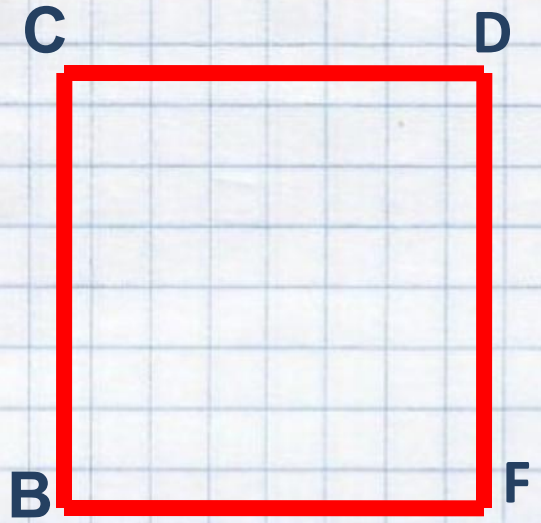

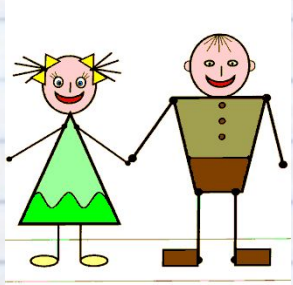

МОЛОДЦЫ!

Задание.

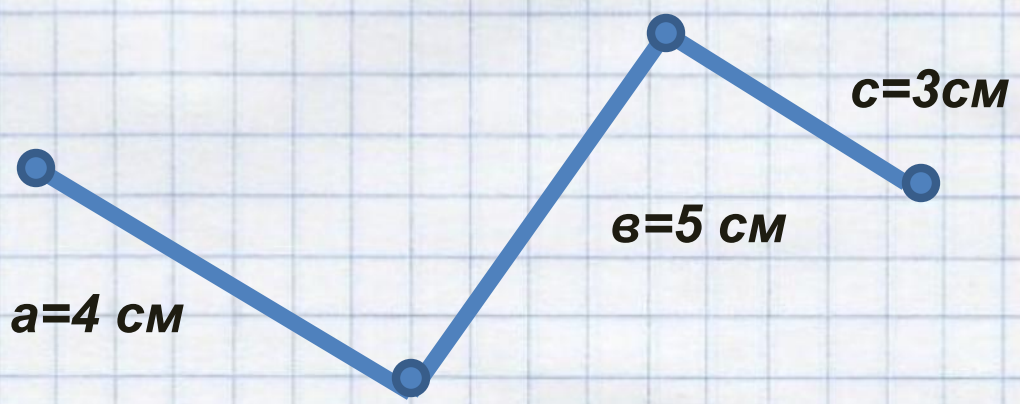

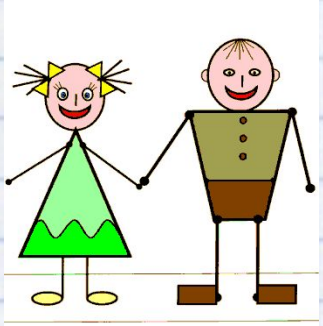

Карточка № 3. Найдите длину незамкнутой ломаной линии.

а + в + с = 4 + 5 + 3 = 12 (см)

Как найти длину незамкнутой ломаной линии?

Необходимо:

1. **Вспомнить эталон нахождения незамкнутой ломаной линии.**
2. **Измерить длину каждого звена.**
3. **Сложить длины всех звеньев.**

МОЛОДЦЫ!

Длина ломаной

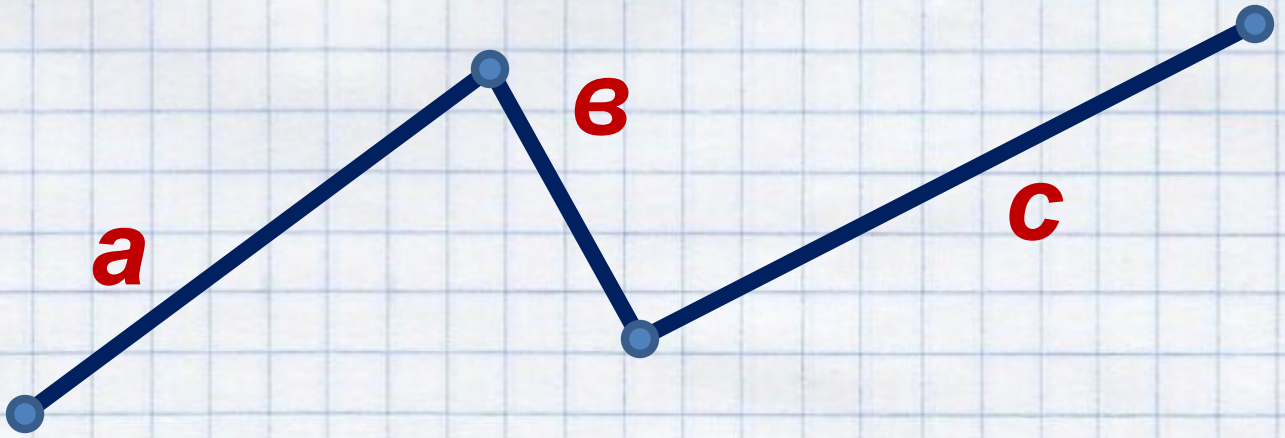

а + в + с

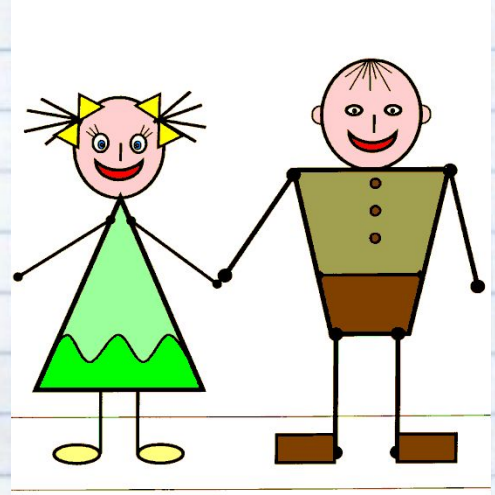

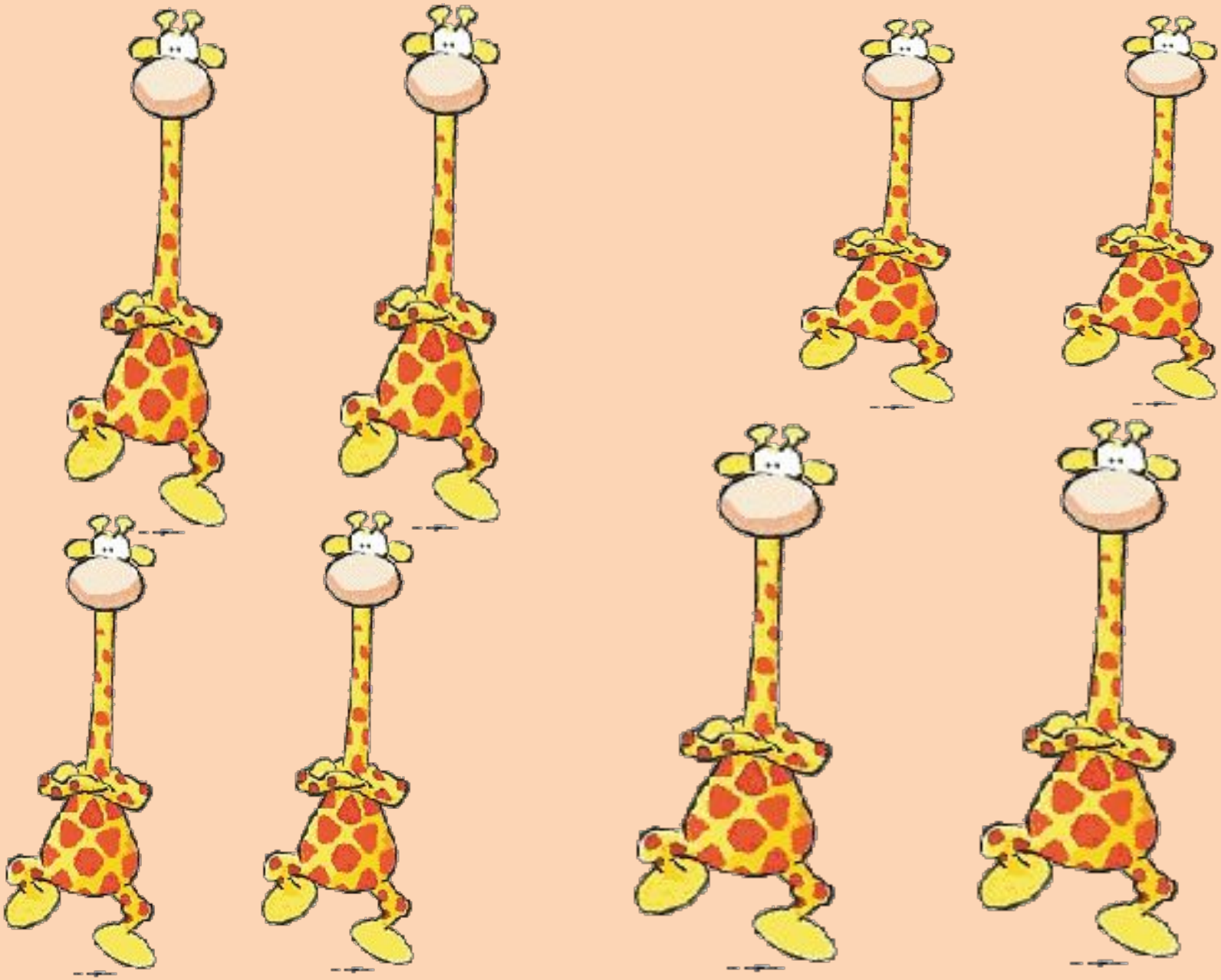

Цель урока:

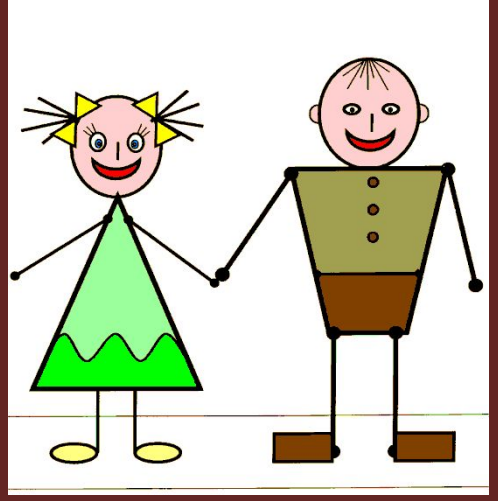

1. Что такое ПЕРИМЕТР многоугольника ?

2. Вывести **эталон** нахождения периметра многоугольника

3.**Научиться находить периметр многоугольника** по эталону

Что такое периметр многоугольника?

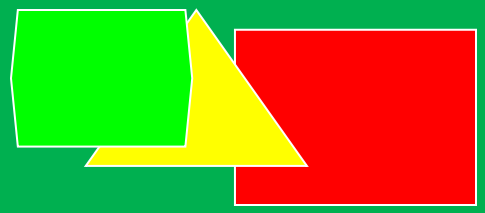

Сумма длин всех сторон многоугольника называется периметром.

Периметр многоугольника обозначается заглавной буквой Р латинского алфавита.

Периметр

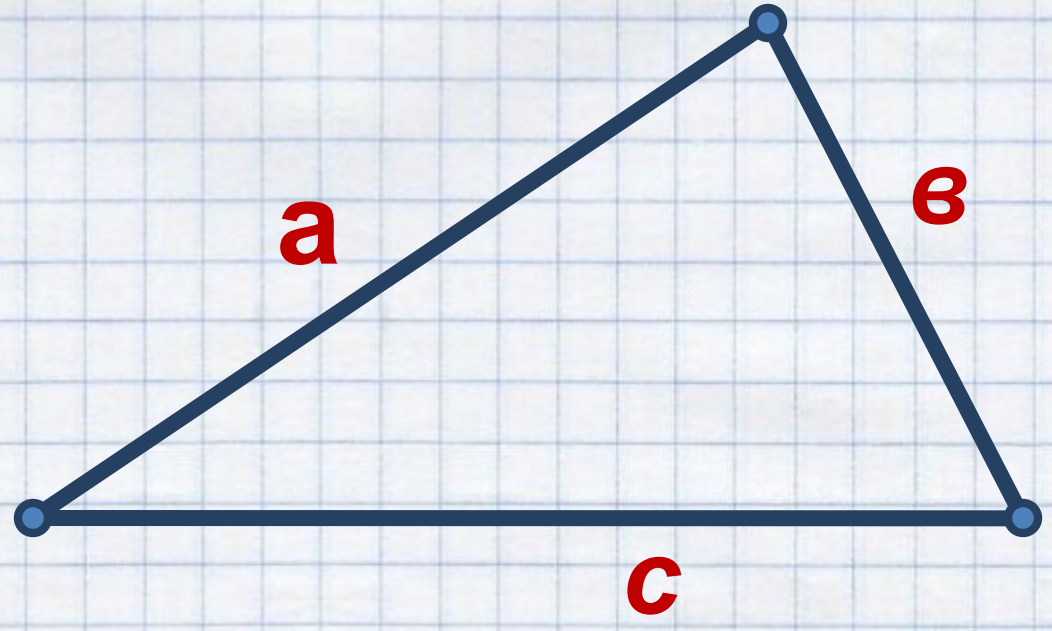

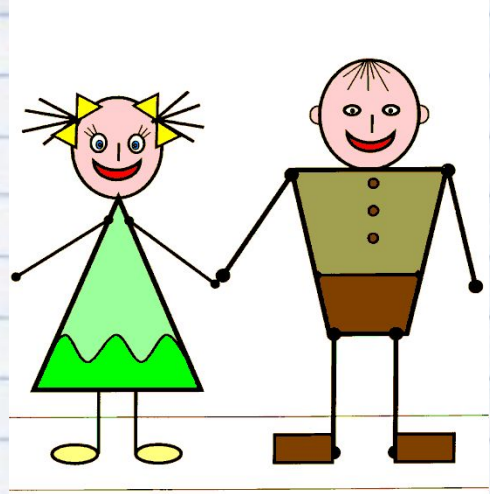

$P = a + в + c$

МОЛОДЦЫ!

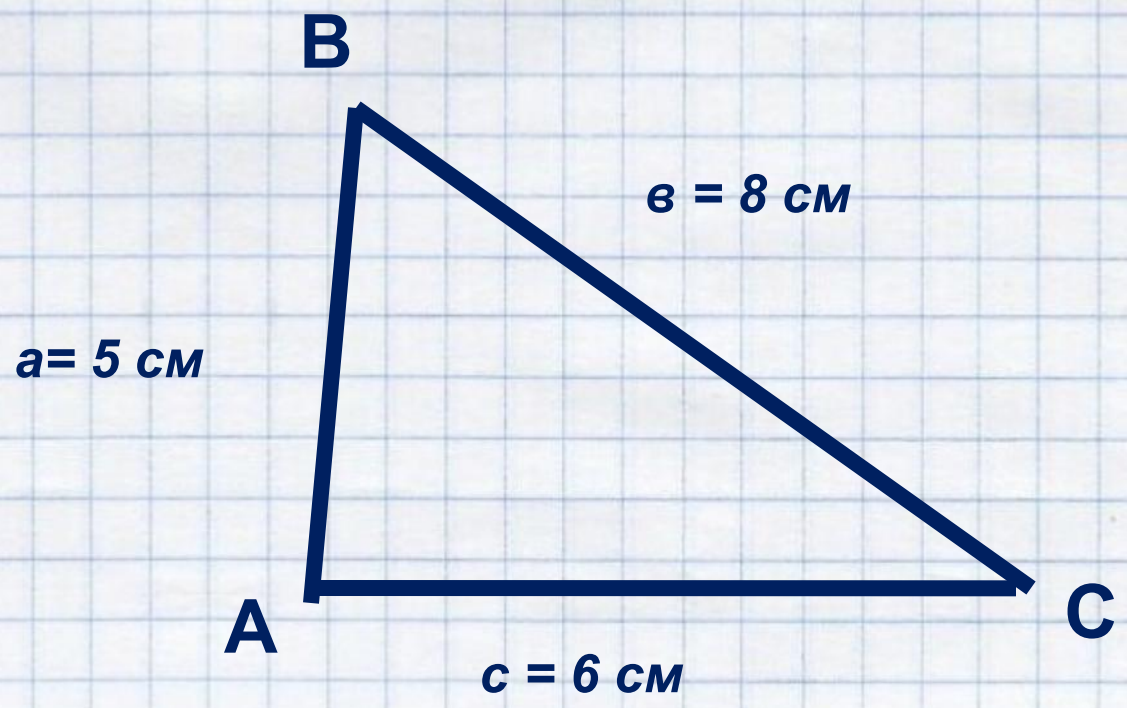

Карточка № 3.
Задание. Найдите периметр (Р) треугольника АВС.

Р = а + в + с = 5 + 8 + 6 = 19 (см)

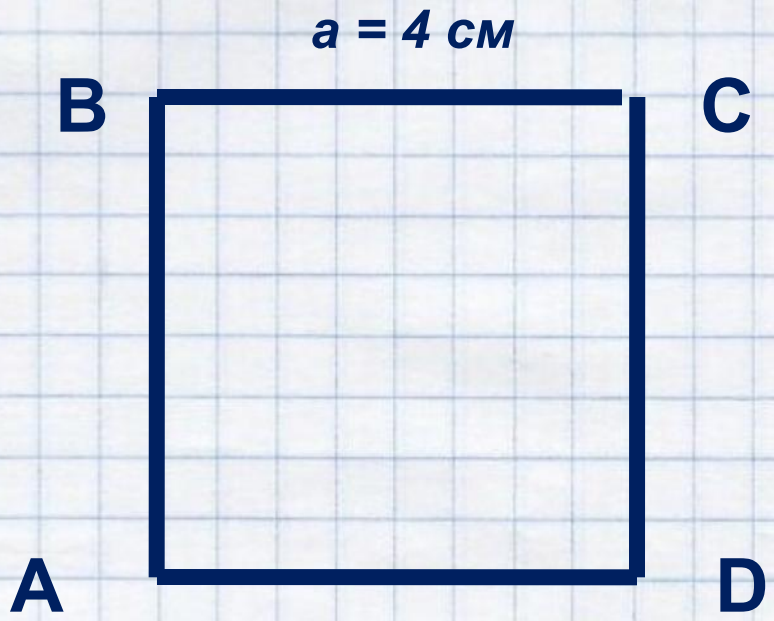

Карточка № 5.

Задание. Найдите периметр (P) квадрата ABCD.

$$P = a + a + a + a = 4 + 4 + 4 + 4 = 16 \text{ (см)}$$

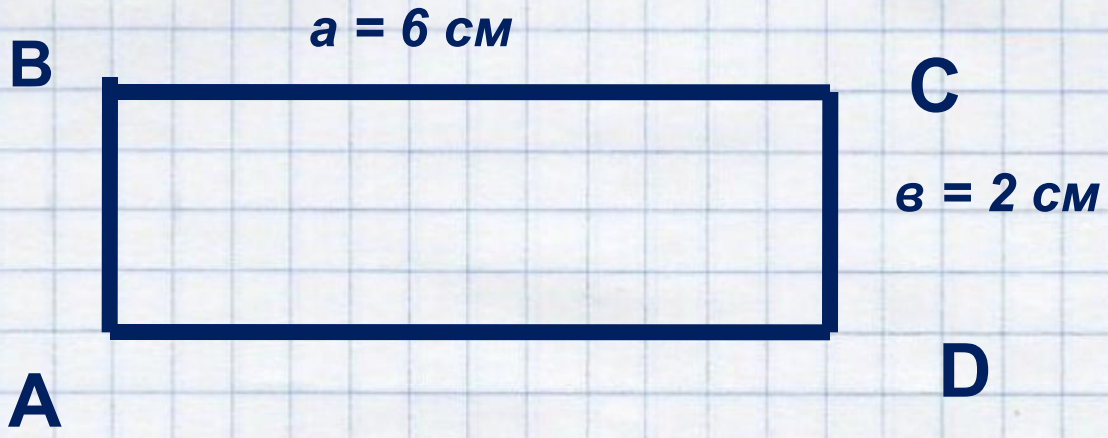

Карточка № 6.

Задание. Найдите периметр (Р) прямоугольника ABCD.

$$P = a + a + в + в = 6 + 6 + 2 + 2 = 14 \text{ (см)}$$

8 см

16 см

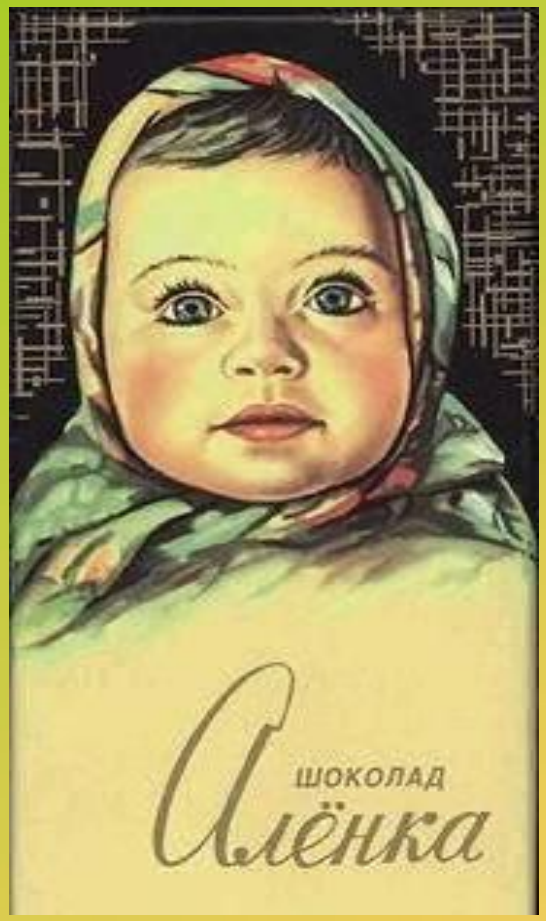

P =16 + 16 + 8 + 8 = 48 (см)

Спасибо за хорошую работу на уроке!

5