Математика
1 класс: «Число 10. Состав числа 10»

Учитель начальных классов
Дрепина М.Г.

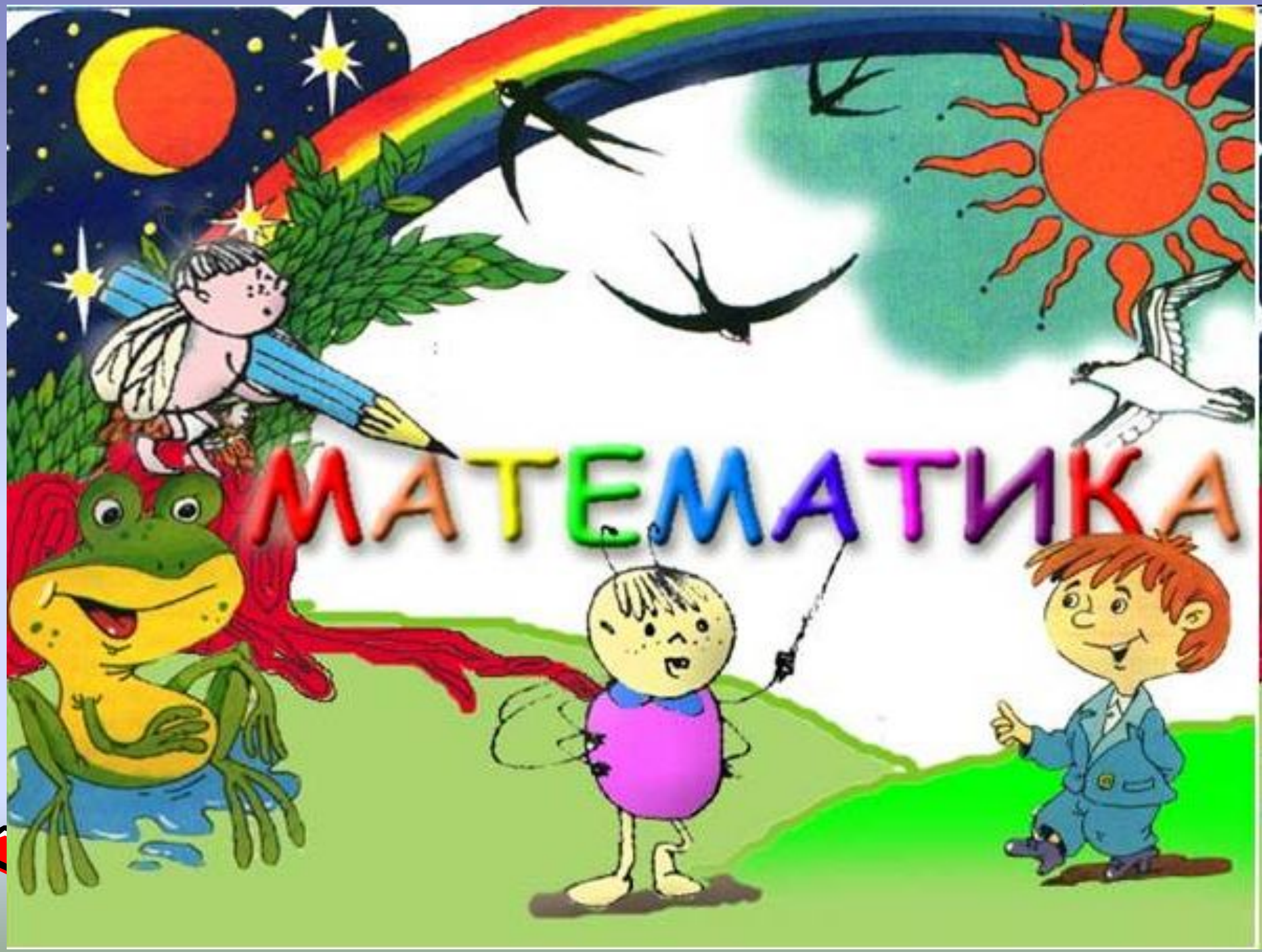
МАТЕМАТИКА

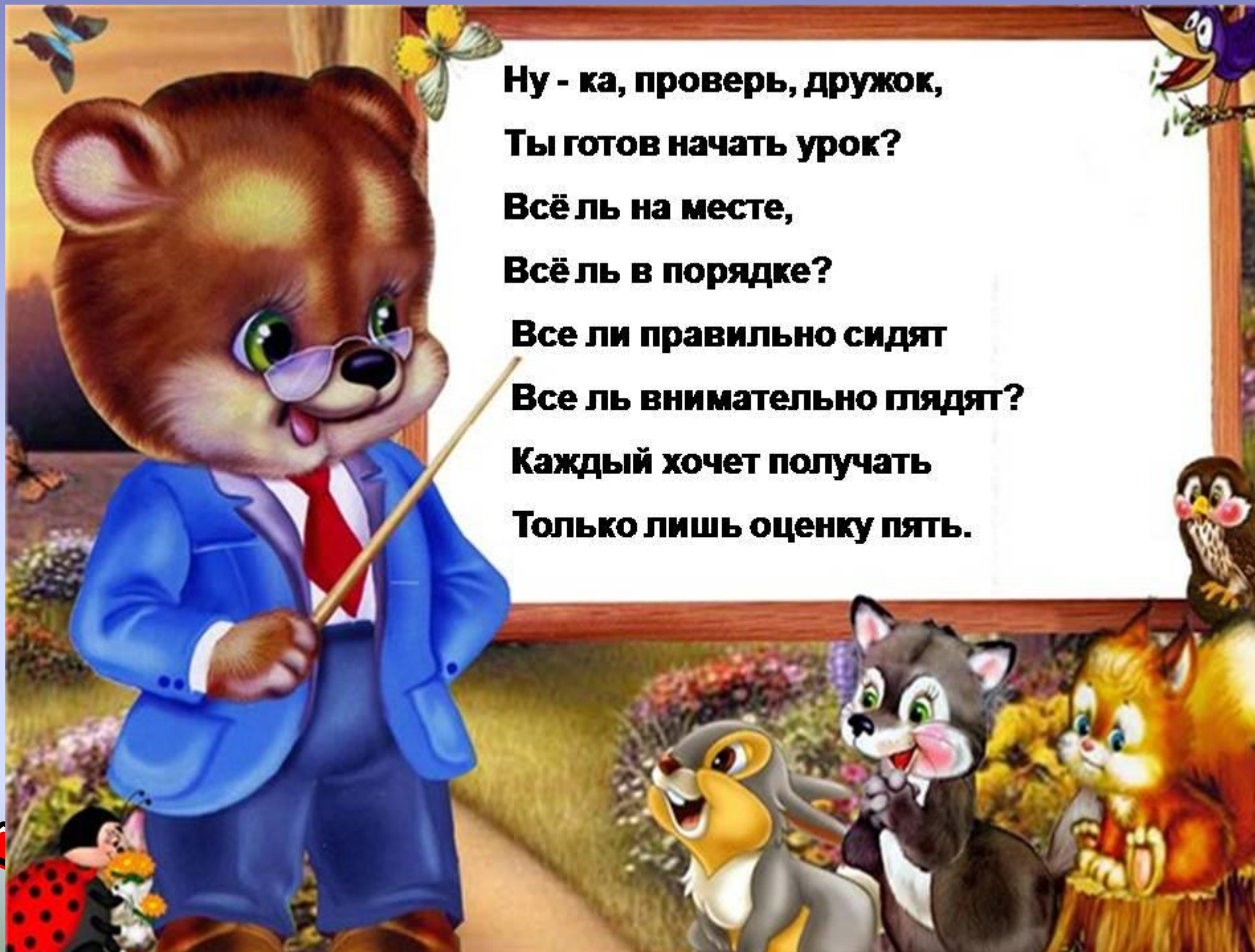
Ну - ка, проверь, дружок,
Ты готов начать урок?
Всё ль на месте,
Всё ль в порядке?
Все ли правильно сидят
Все ль внимательно глядят?
Каждый хочет получать
Только лишь оценку пять.

Логическая задача

Во дворе гуляли куры и собаки. Мальчик посчитал их лапы, получилось 10 лап. Сколько могло быть кур и сколько собак?

1 собака и 3 курицы

или

2 собаки и 1 курица

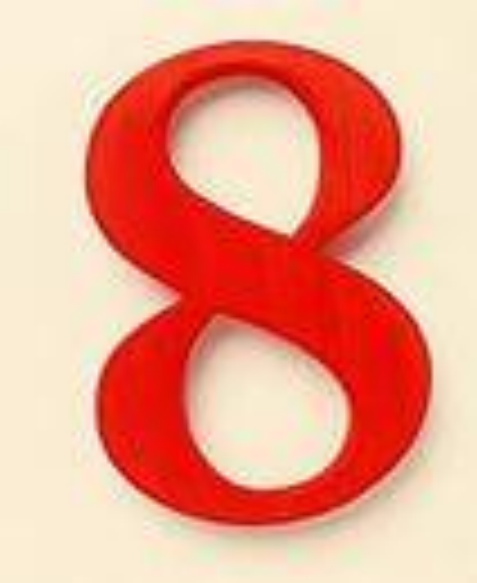
8

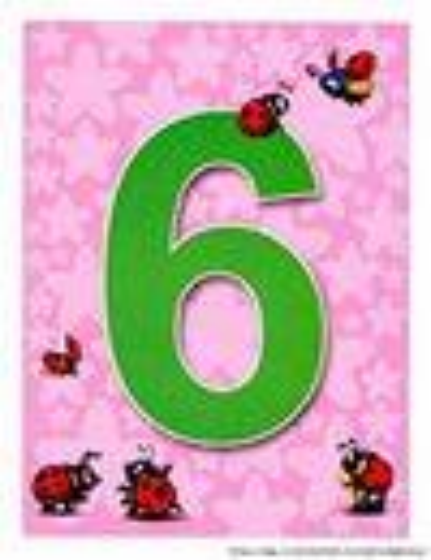
6

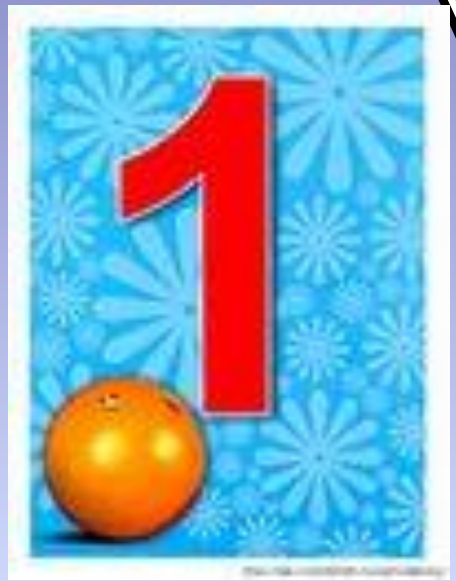
1

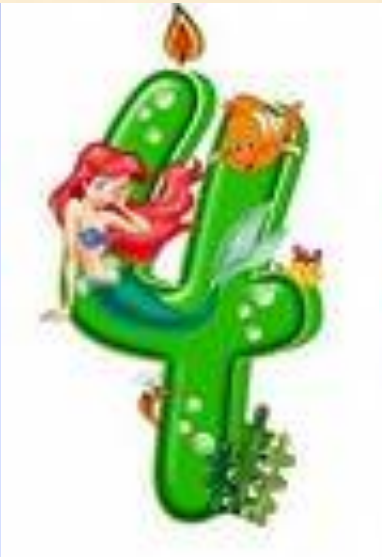

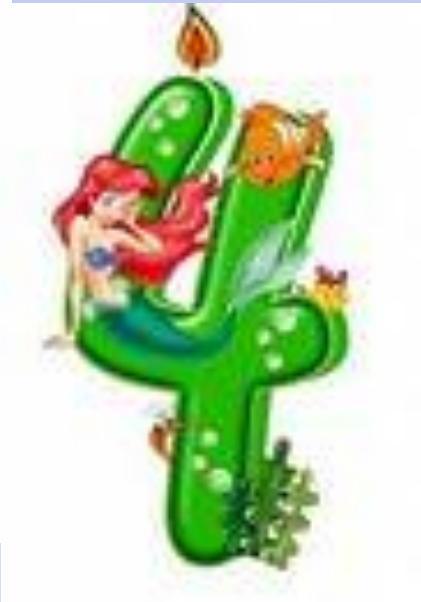

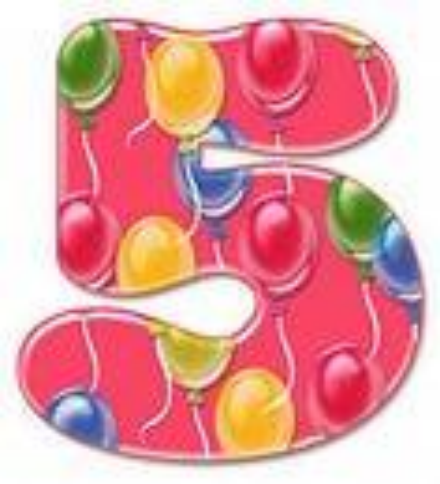
5

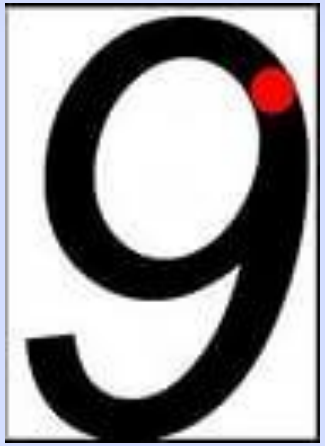
9

1 2 3 4 5 6

7 8 9 10

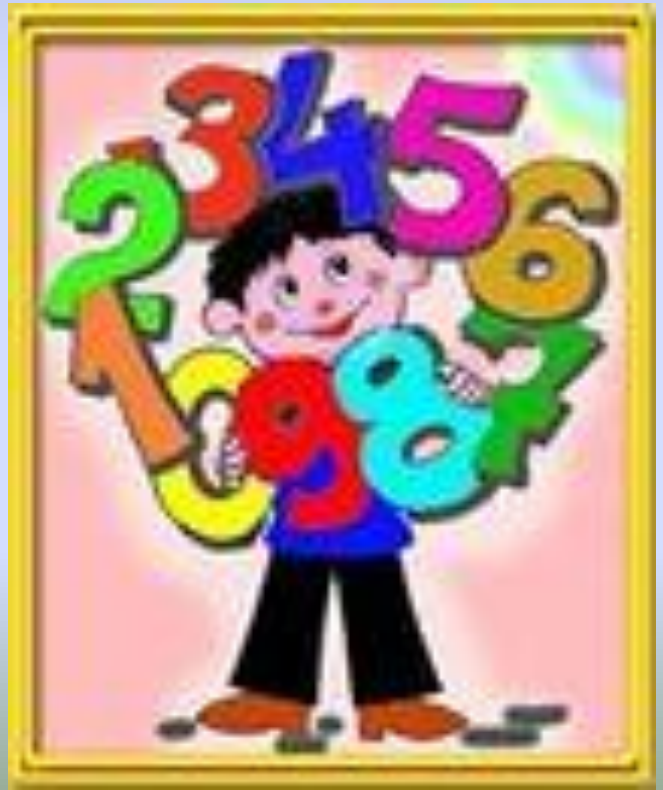

Тема урока: Число 10. Состав числа 10

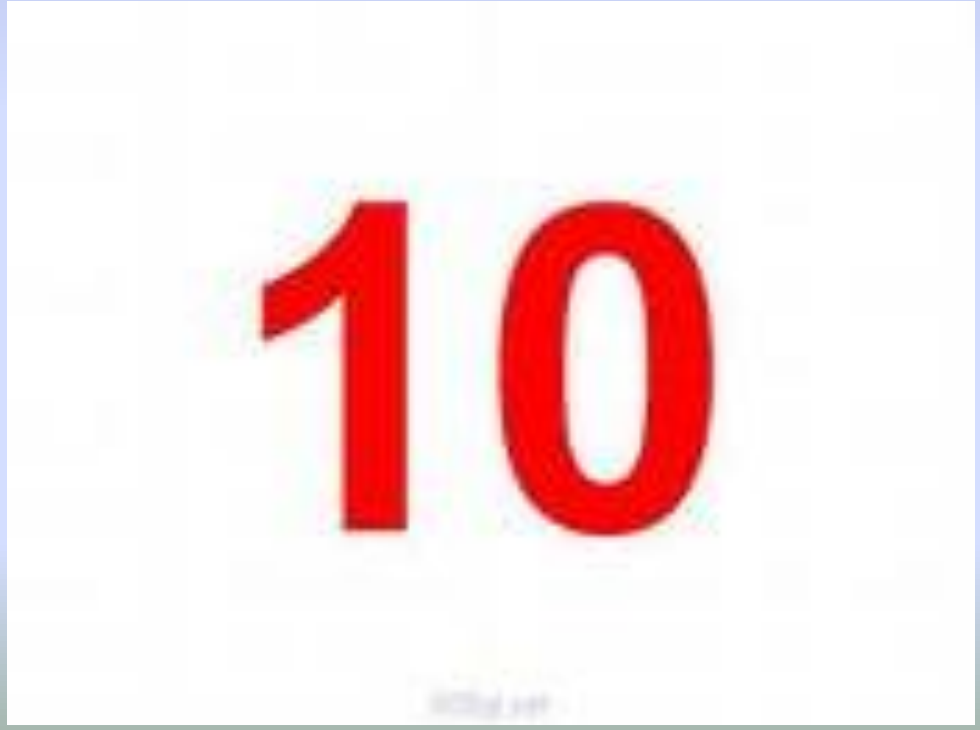

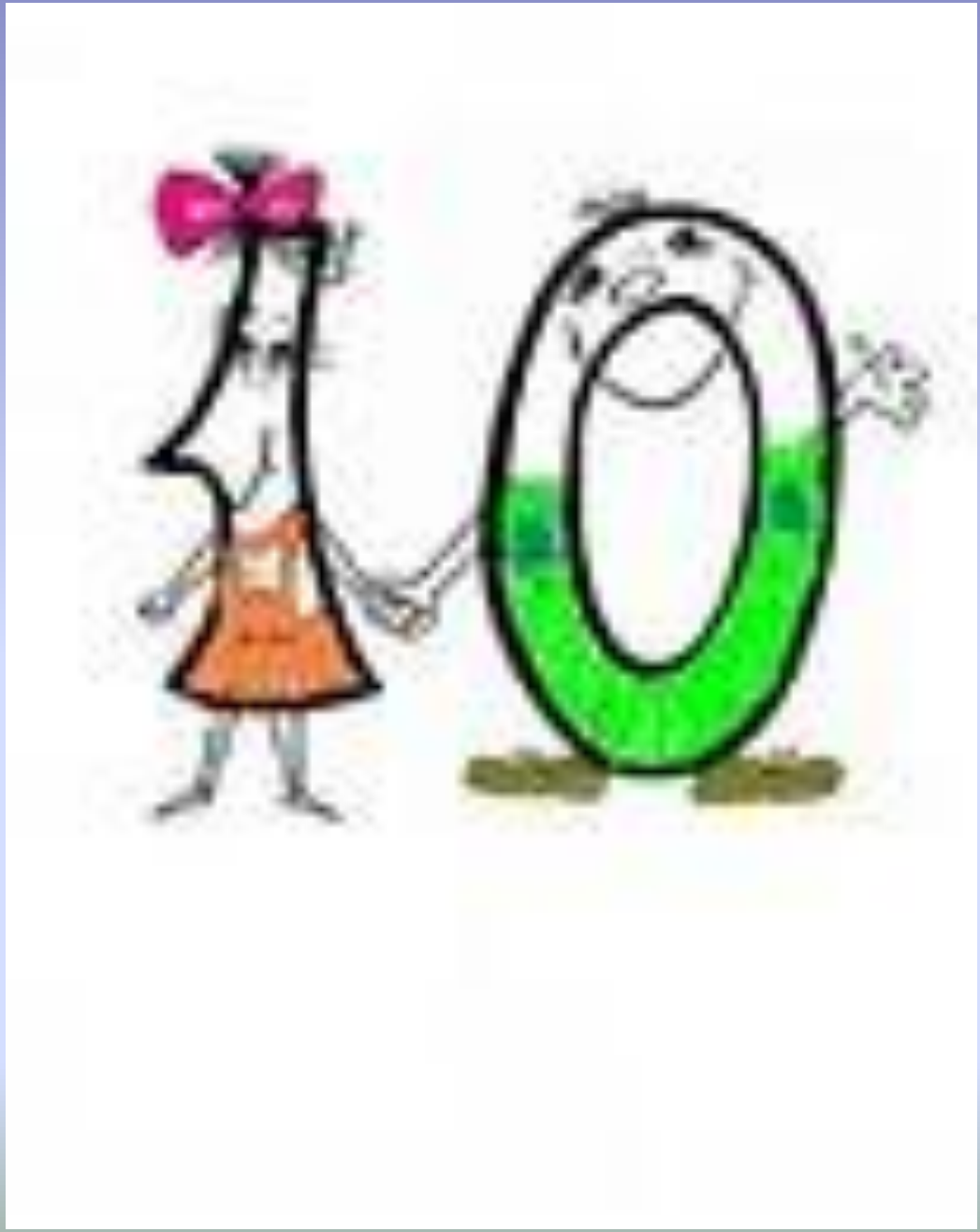

Это интересно

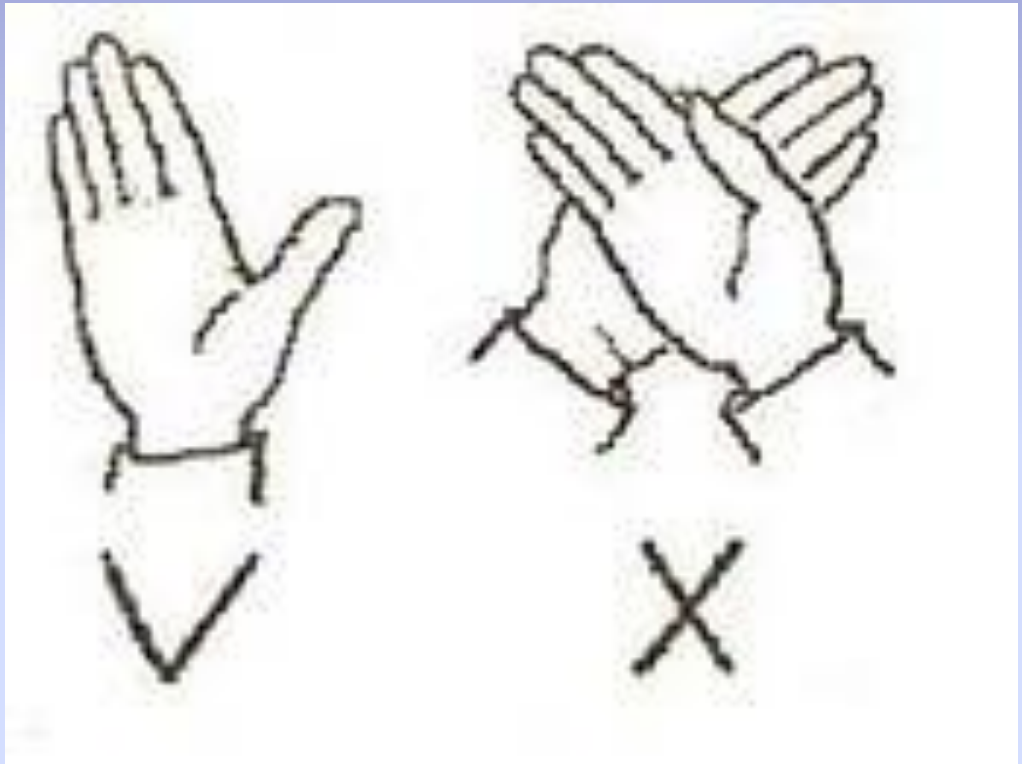

1 д 0 е

10

Треугольная модель числа 10

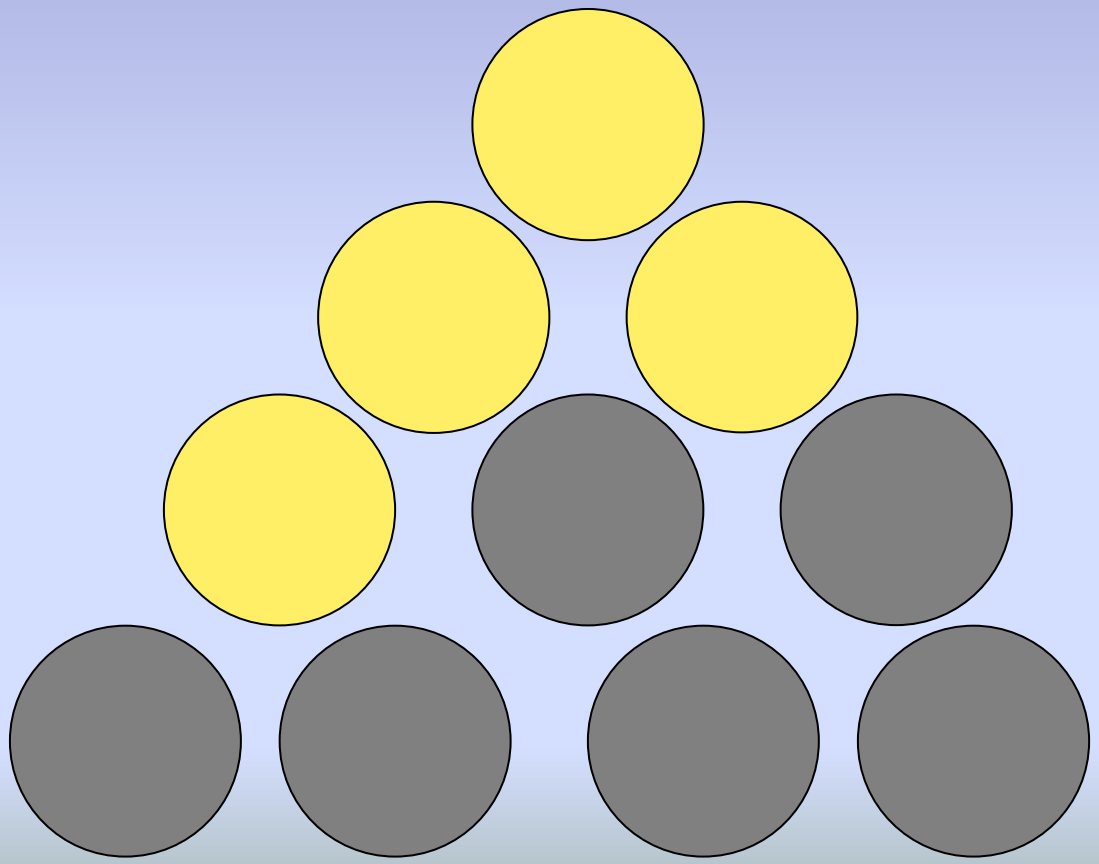

Запись числа 10

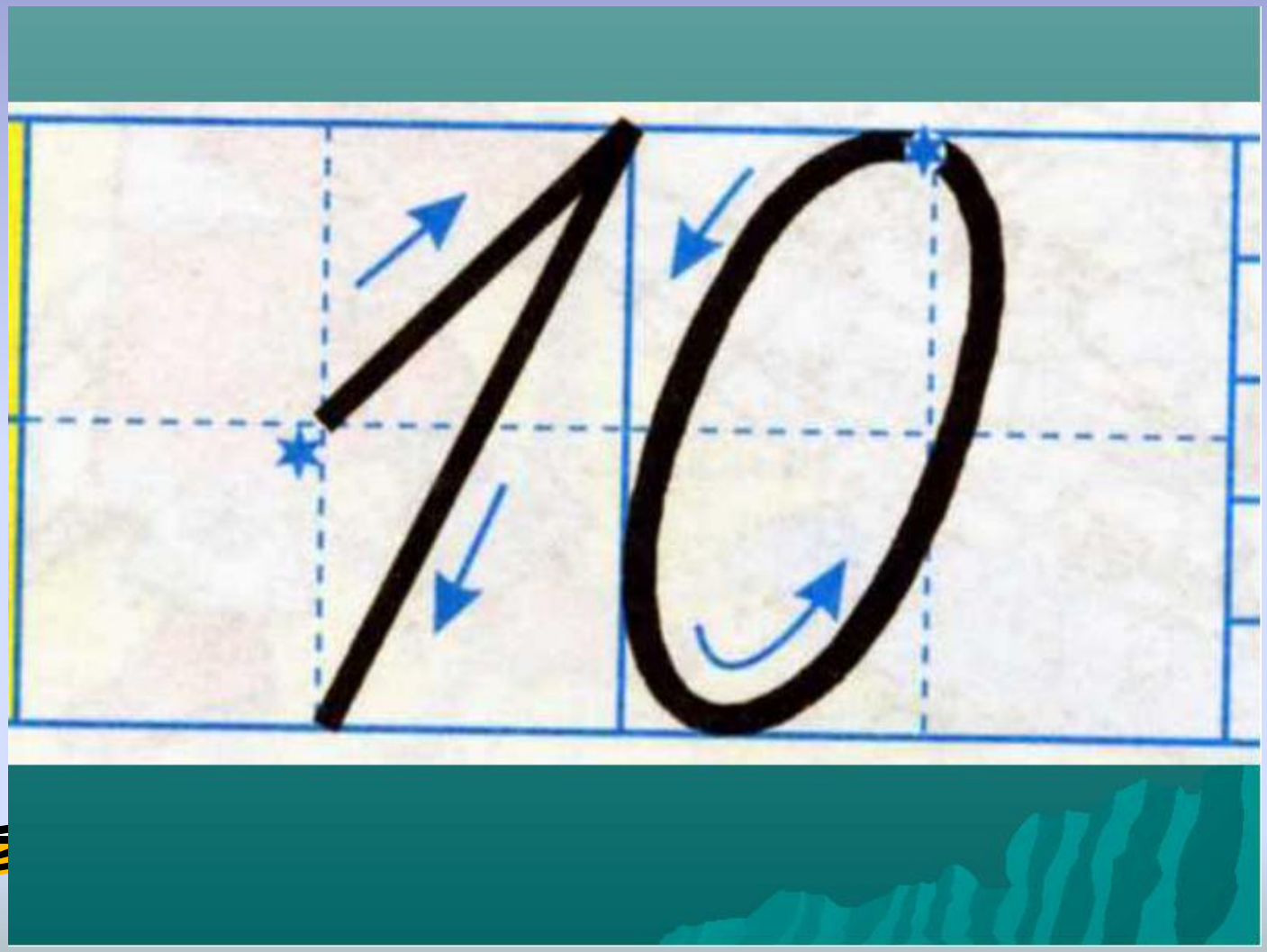

Физминутка

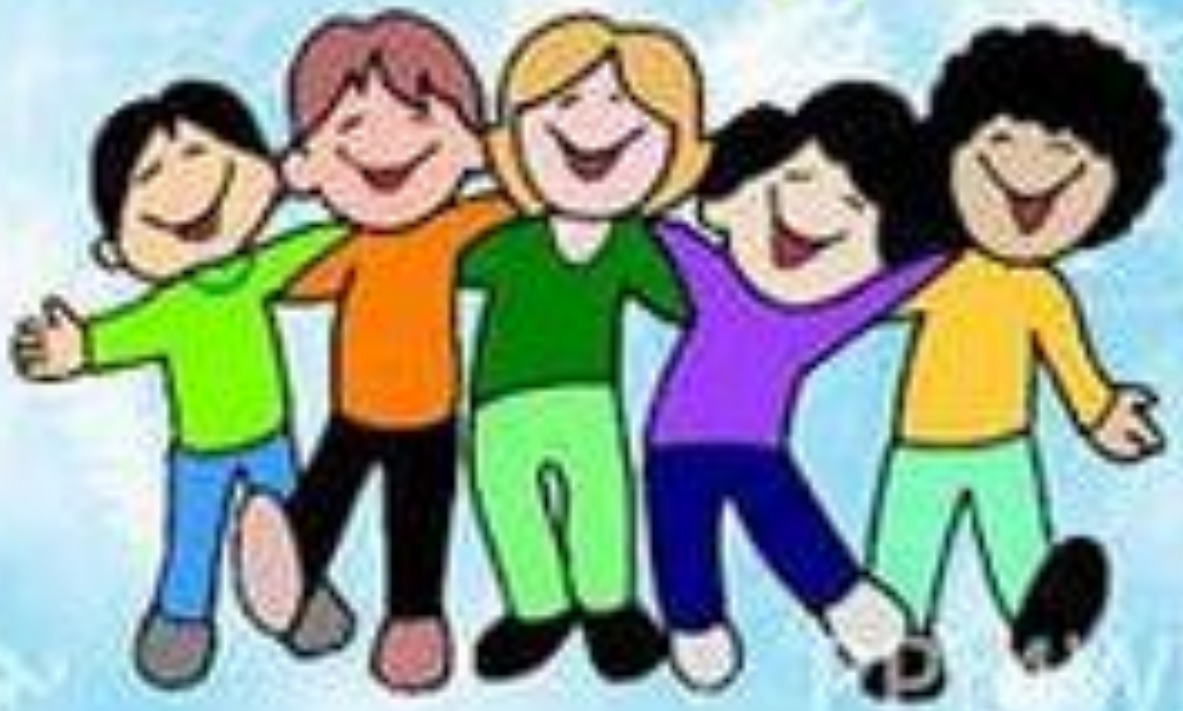

Работа по теме урока

- Рабочая тетрадь
Стр.26 №4
- Учебник
стр. 40 №3.

№ 7 стр.41 (а)
Задача
(Анализ задачи)

- - Прочитайте задачу.
- - Что известно в задаче?
- - Что нужно найти?
- - Начертите схему к задаче.
- - Чтобы ответить на вопрос, что мы должны сделать?

Я сегодня узнал…

Я научился…

Я запомнил…

Спасибо за урок!

МОЛОДЦЫ!

MyShared