Тема:математика иленә сәяхәт

Төзеде: 1 кв.категорияле тәрбияче
Хөснетдинова С.А.

Тема:математика иленә сәяхәт

Максатлар: 1 дән 10 га һәм кирегә санау күнекмәләрен үстерү,, предметларның санын цифр аша күрсәтү, атна көннәре турындагы белемнәрне тирәнәйтү, логик фикерләүне ныгыту, игътибарлылык тәрбияләү.

Методик алымнар:

1) уен (сюрприз моментлары),

2) күрсәтмә (рәсемнәр),

3) сүзле (сораулар, җаваплар, киңәш һәм мактаулар)

Җиһазлау: геометрик фигуралардан төзелгән поезд рәсеме, геометрик фигуралар, туп, йорт рәсеме, компьютер, экран .

Тарату материалы: 1 дән 10 га кадәр саннар белән карточкалар, геометрик фигуралар, таякчыклар.

Табышмак

Бер-берсенә иярeп,
Чылбыр кебек төзелеп,
Артыннан төтен чыгарып,
Еракларга юл тотты.
(поезд)

Поездга билетлар алабыз.

(1-10 га кадәр саннарны тәртип буенча төзү,тәртип белән урындыкларга утыру)

- 1 рәт
- 1
- 2
- 3
- 4
- 5
- 6
- 7
- 8
- 9
- 10
- 11
- 12

2рәт

- 1
- 2
- 3
- 4
- 5
- 6
- 7
- 8
- 9
- 10
- 11
- 12

Математик поезд белән сәяхәткә кузгалдык

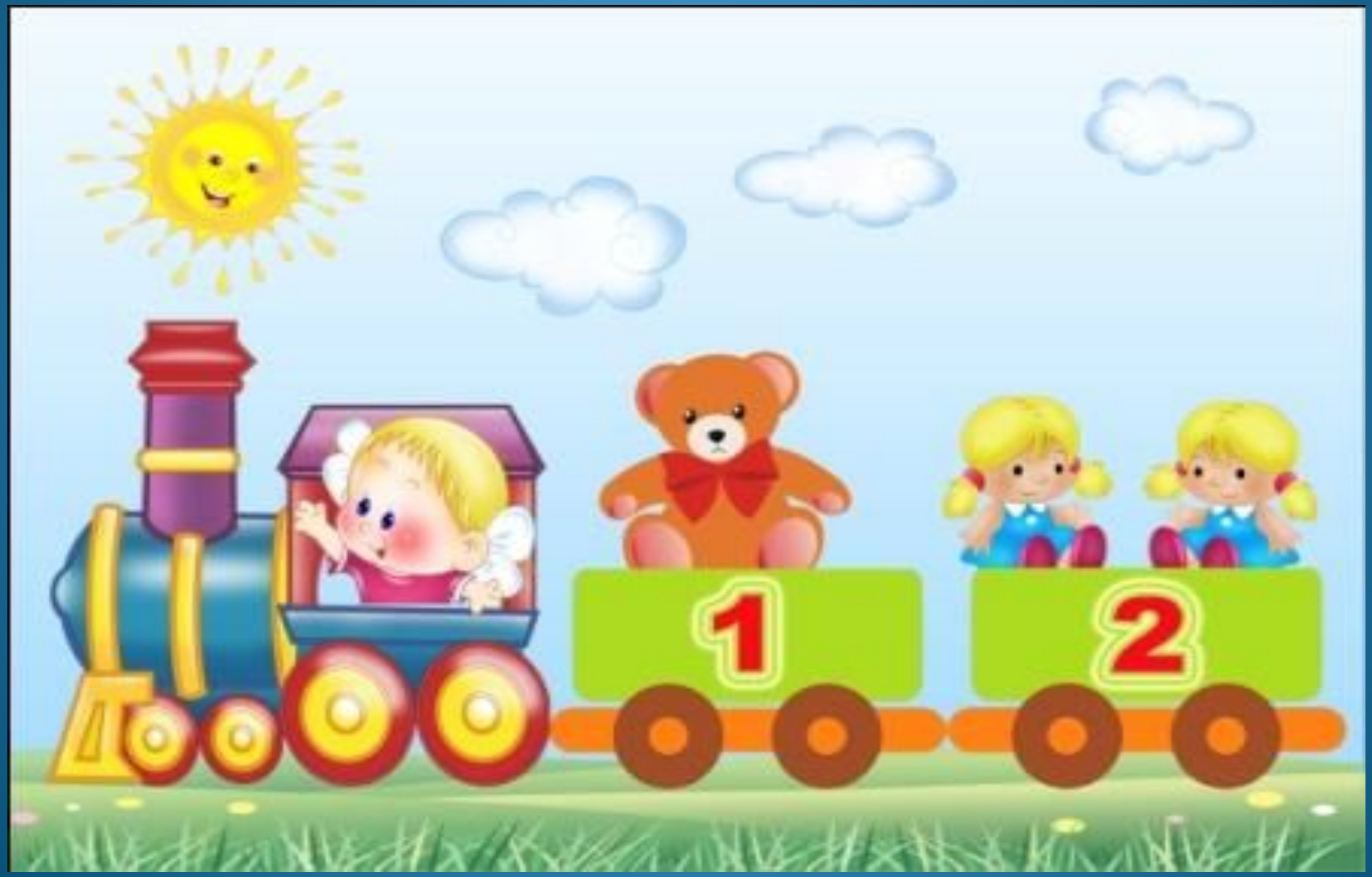

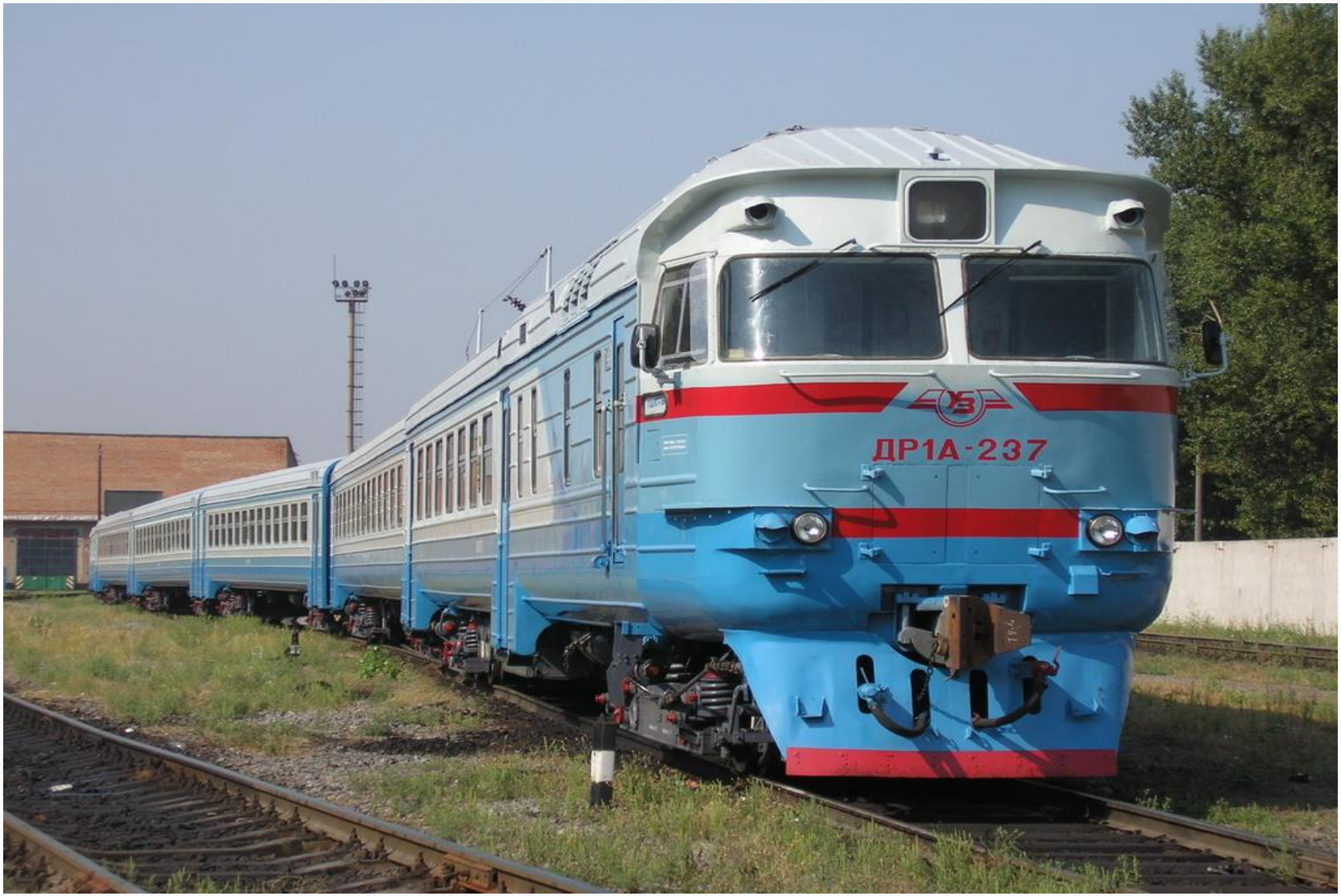
ДР1А-237

“Капма-каршысын әйт”

(туп белән уен)

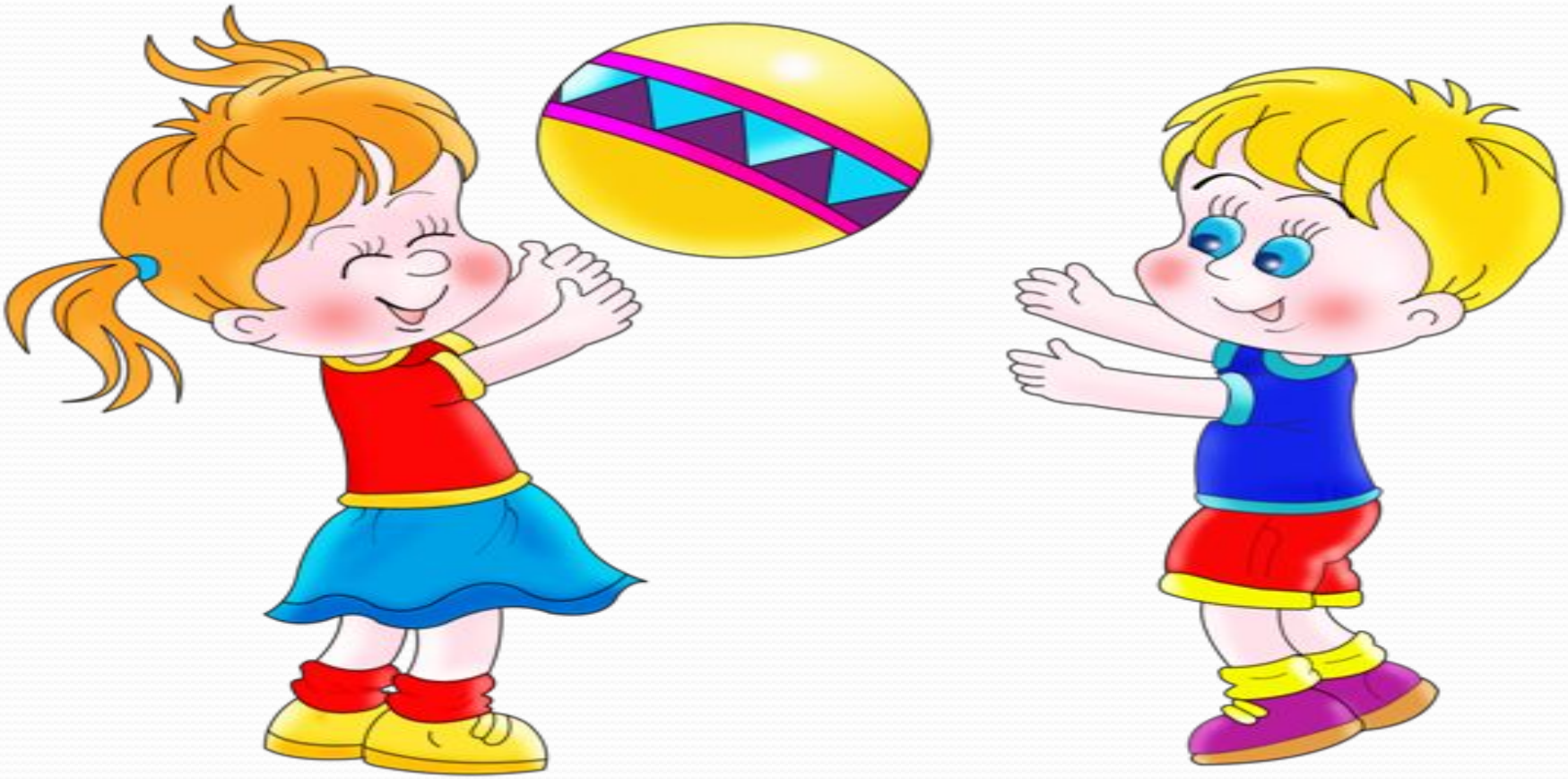

ши, сколько палочек слева, справа. Всего их двенадцать.

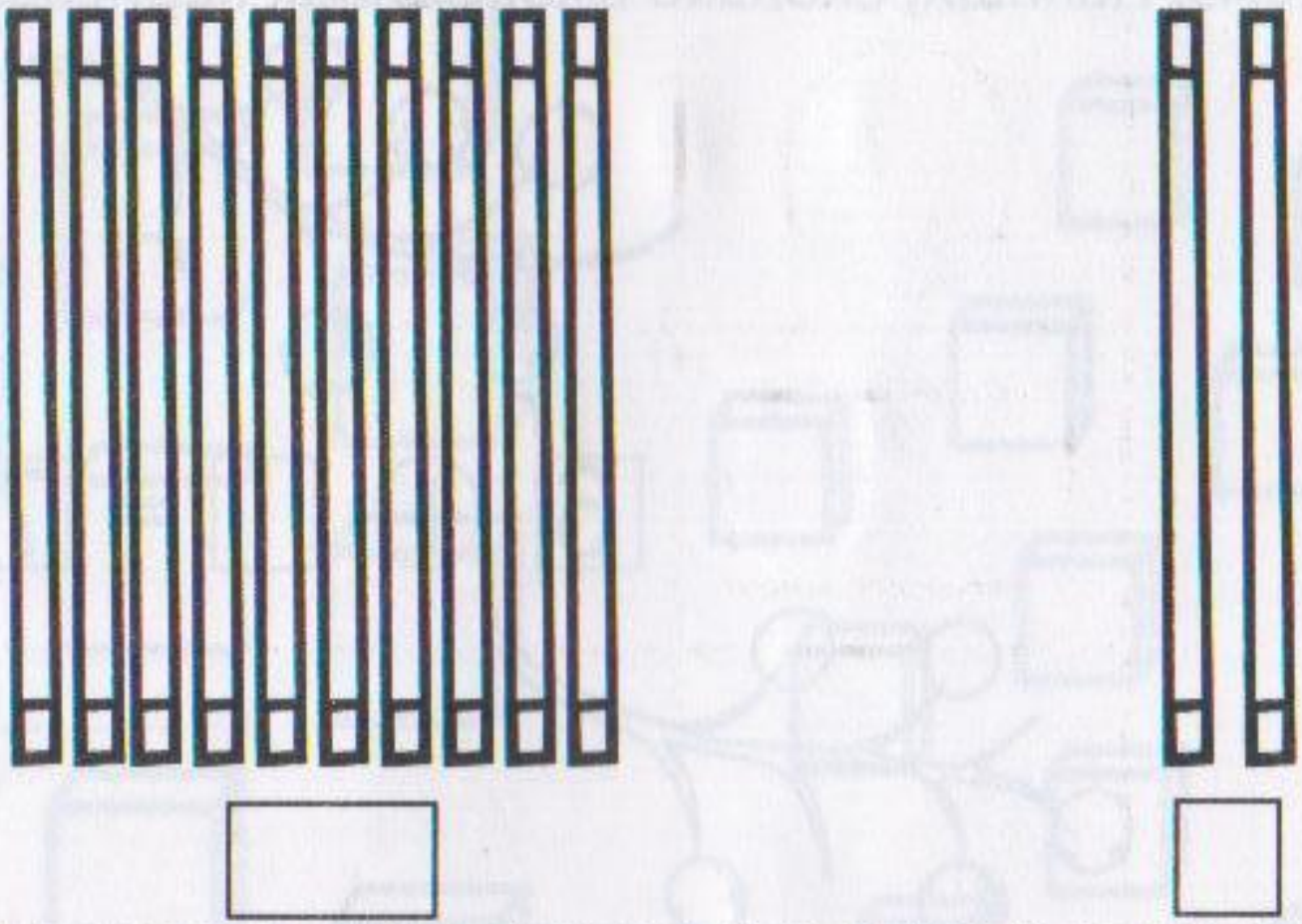

2 тукталыш -
“ Югалган саннар”

1 3 4 5 7 9 10 11 12

3 тукталыш- “Поезд” уены

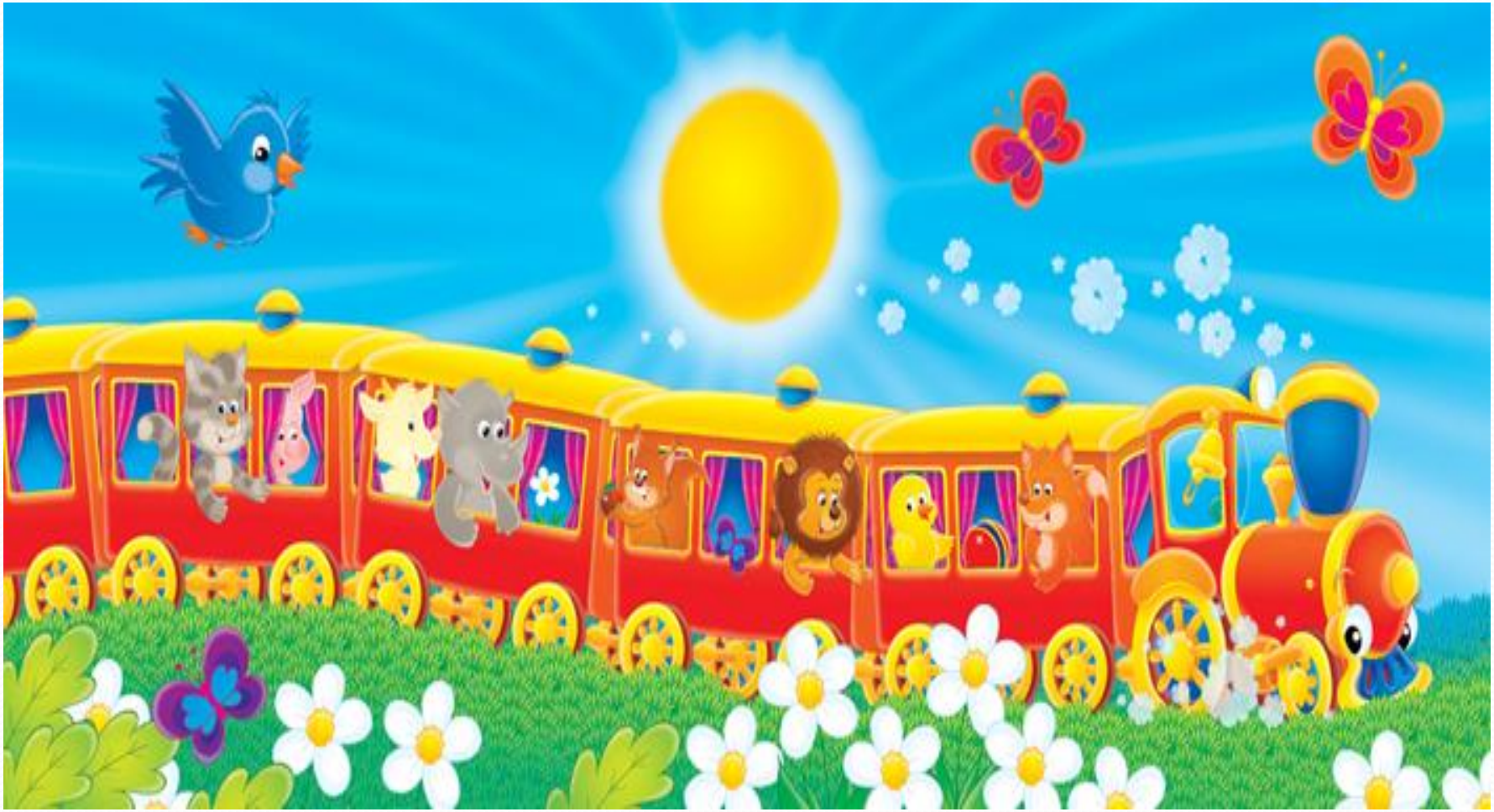

4 тукталыш -“Геометрик фигуралар”

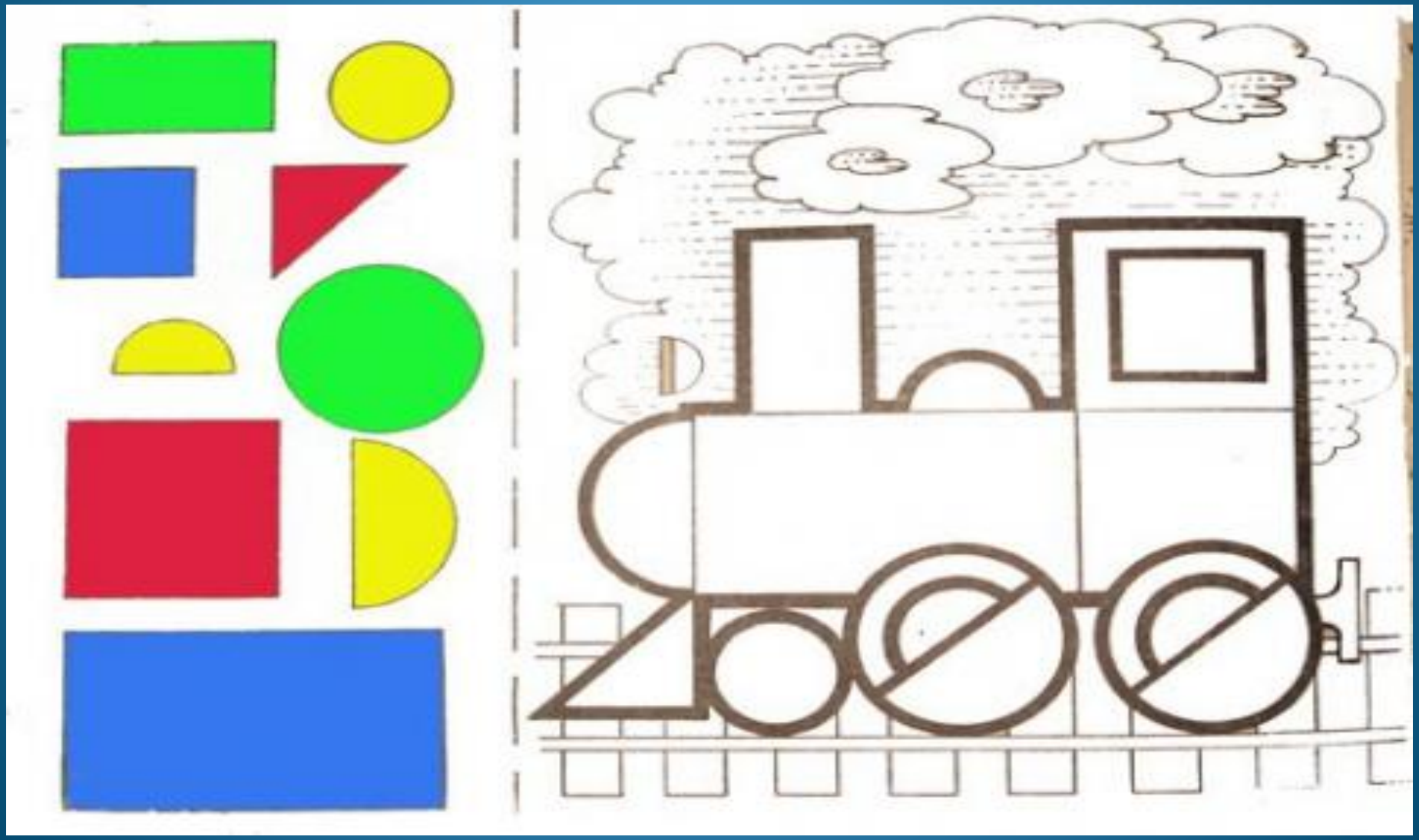

4

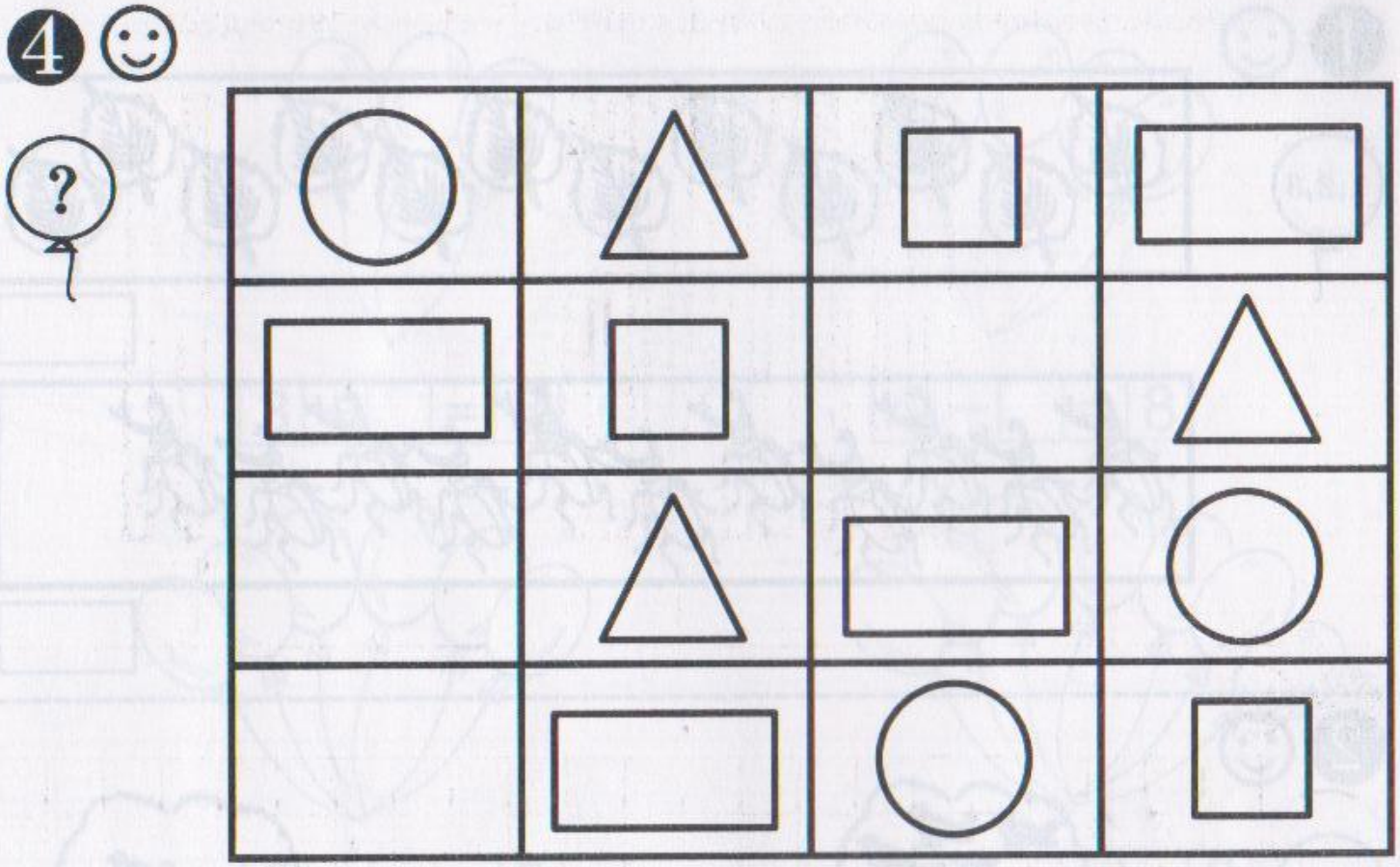

Геометрик фигураларны сана

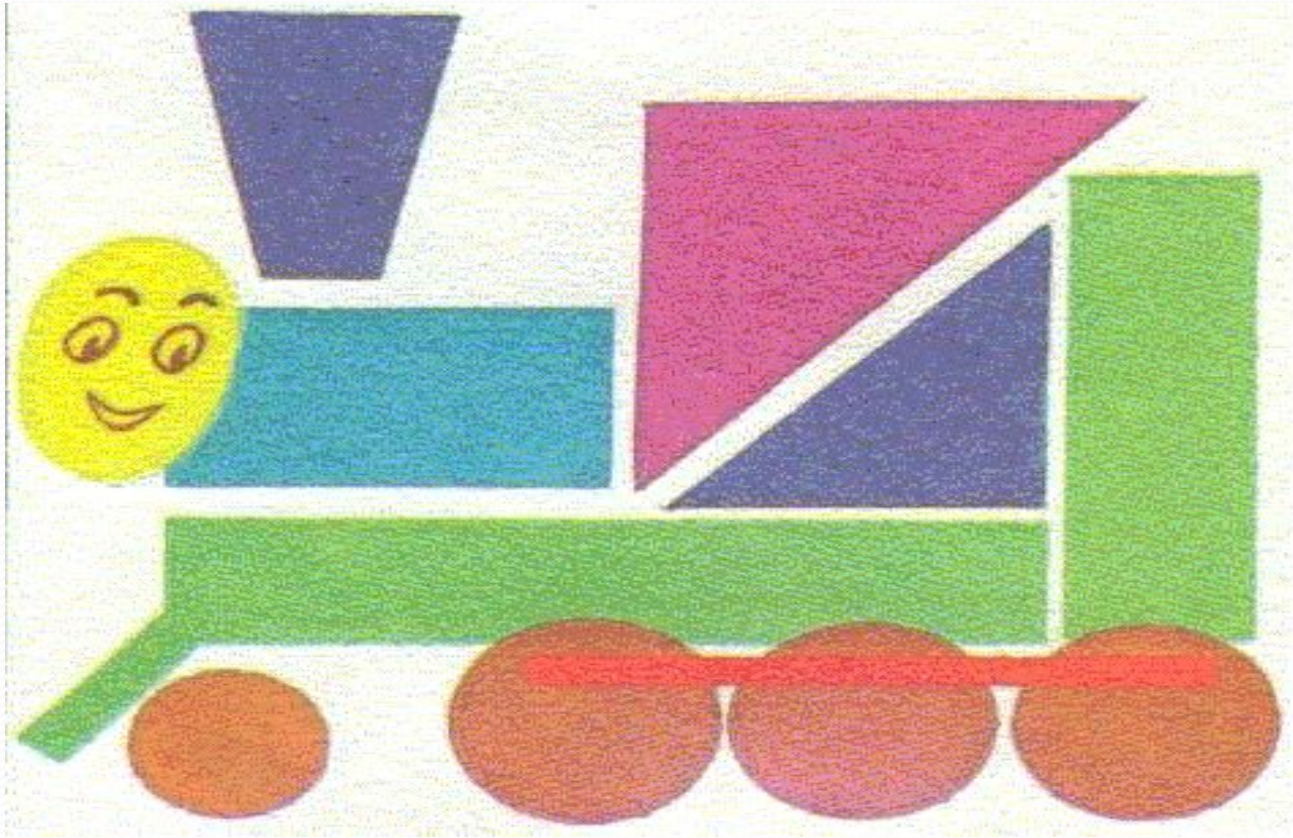

Занятие 12

1

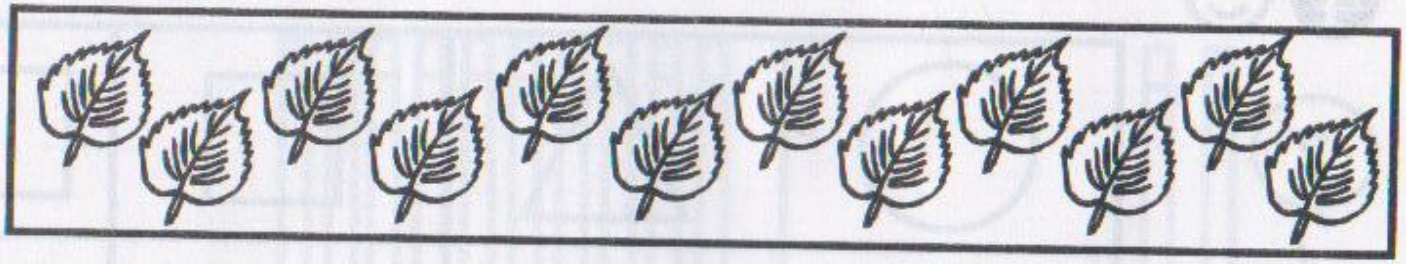

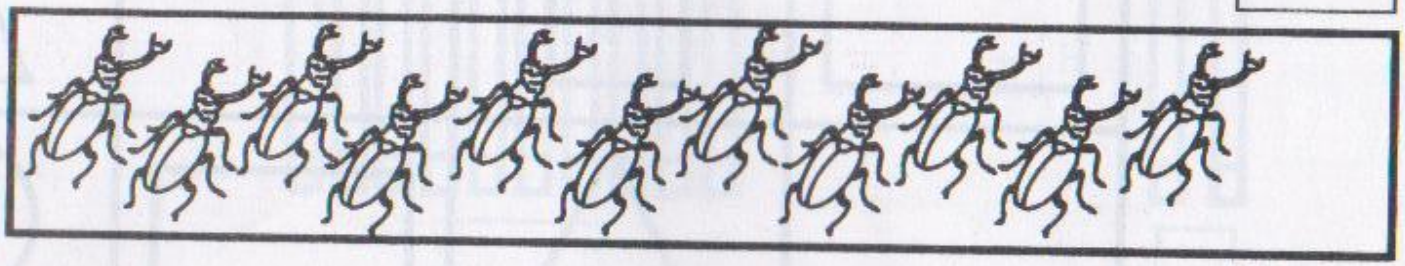

1,2,3

2

Кызыл Калфакка өенә кайтырга булыш

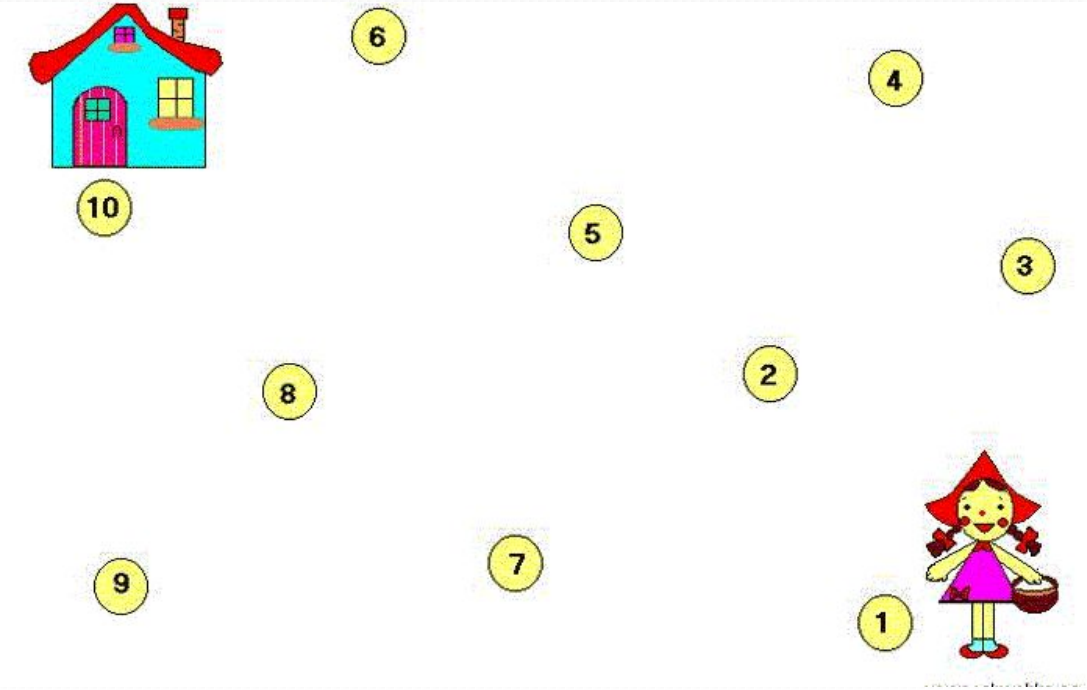

5.

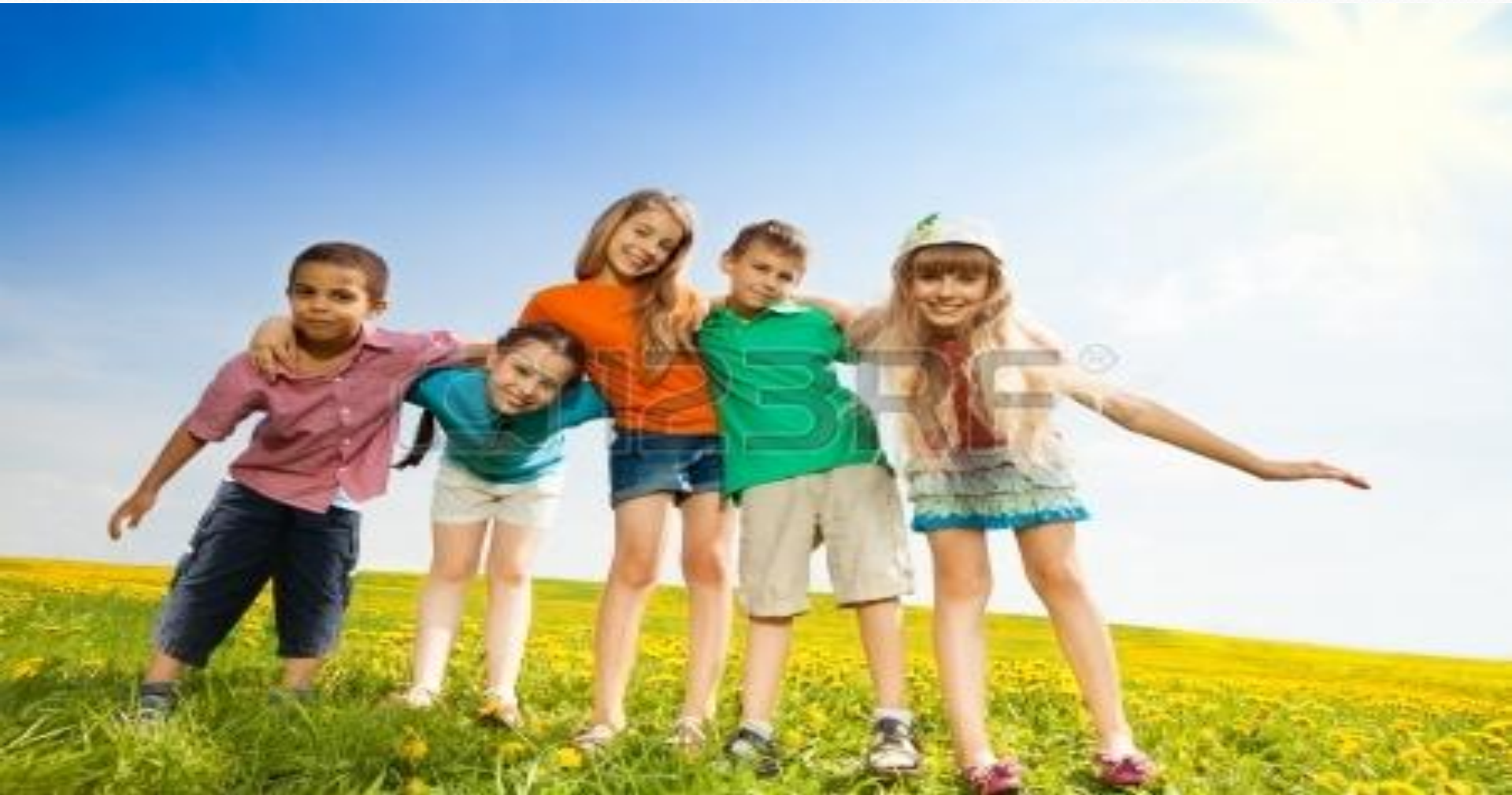

Кызыклы тукталыш (1,2,3,4,5)(балалар кочаклашып басалар)

6 тукталыш - «*Куршеләрен тап*»

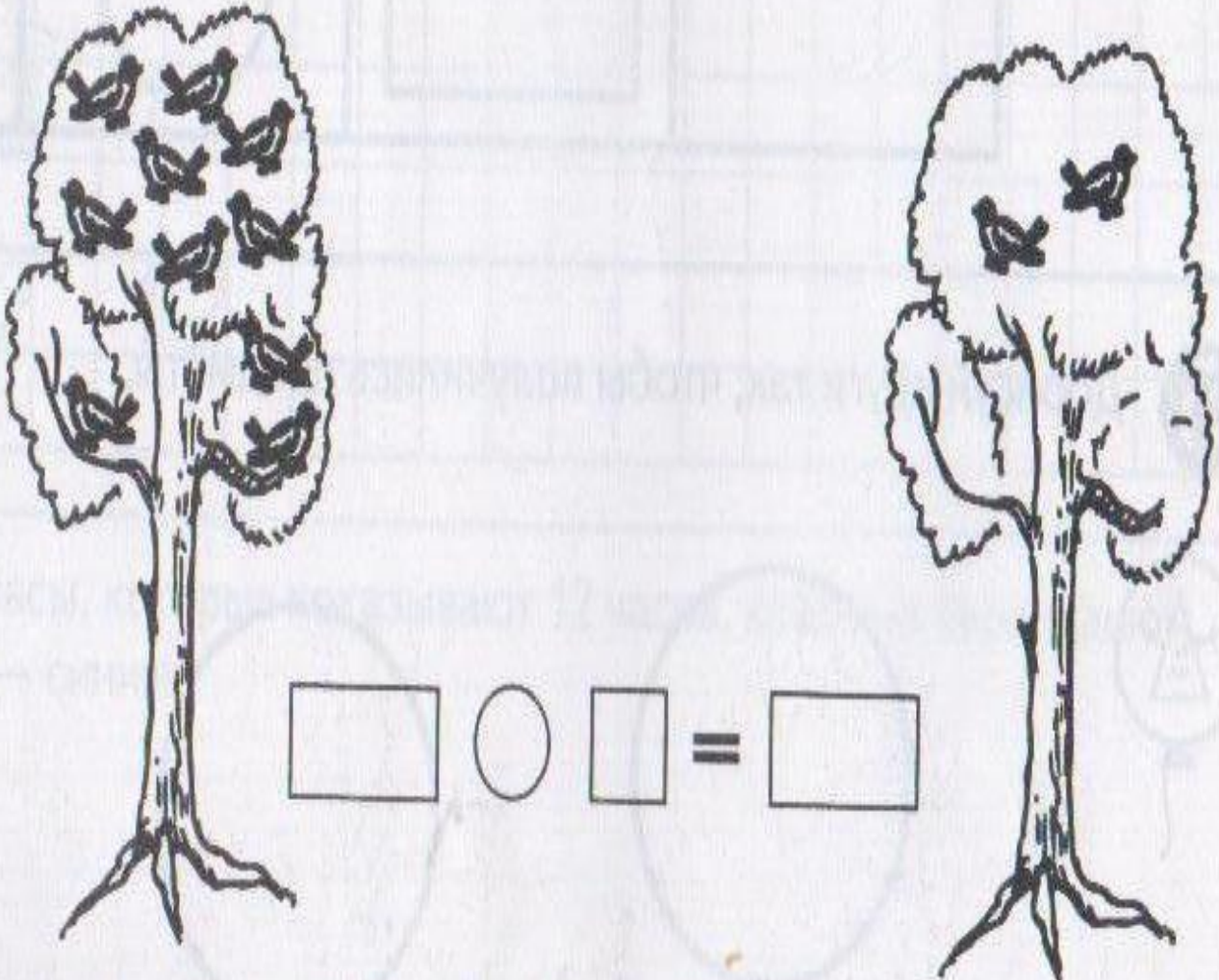

	2	
	3	
	4	
	5	
	6	
	7	
	8	
	9	

2

1,2,3

7.

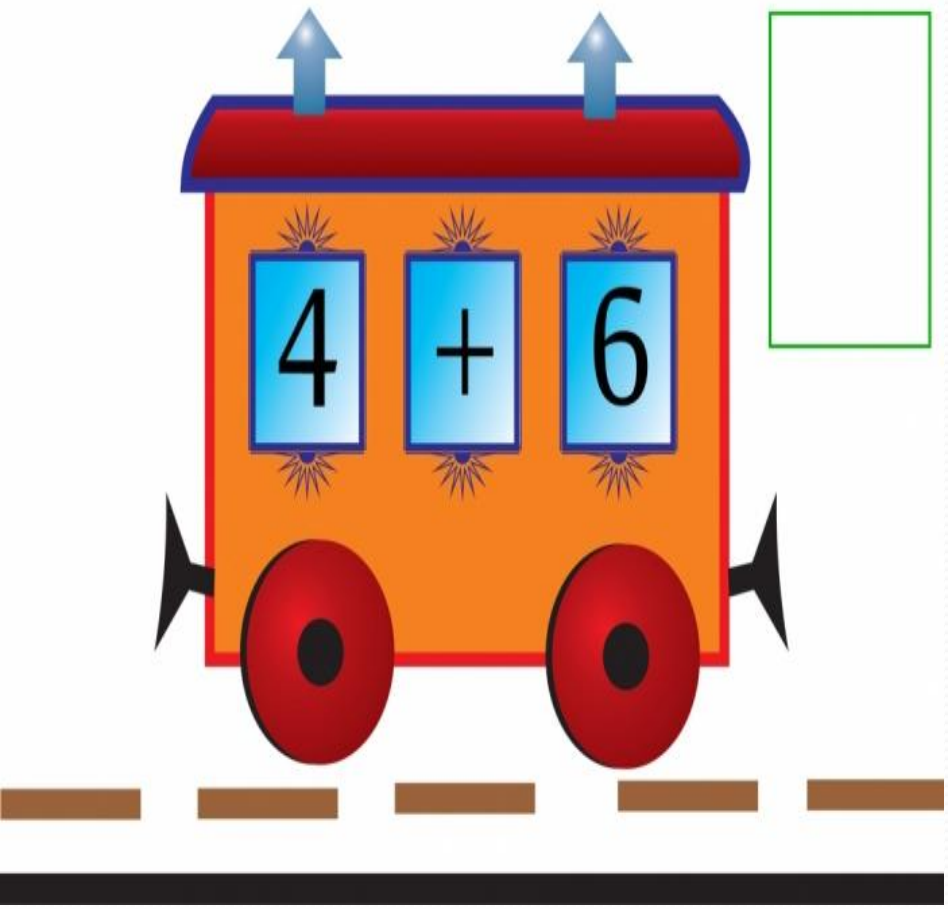

Тукталыш-мәсьәлә чишү

- Поездда 4 малай һәм 6 кыз утырган.Поездда барысы ничә кеше бар?

8 тукталыш -“Тере саннар” уены

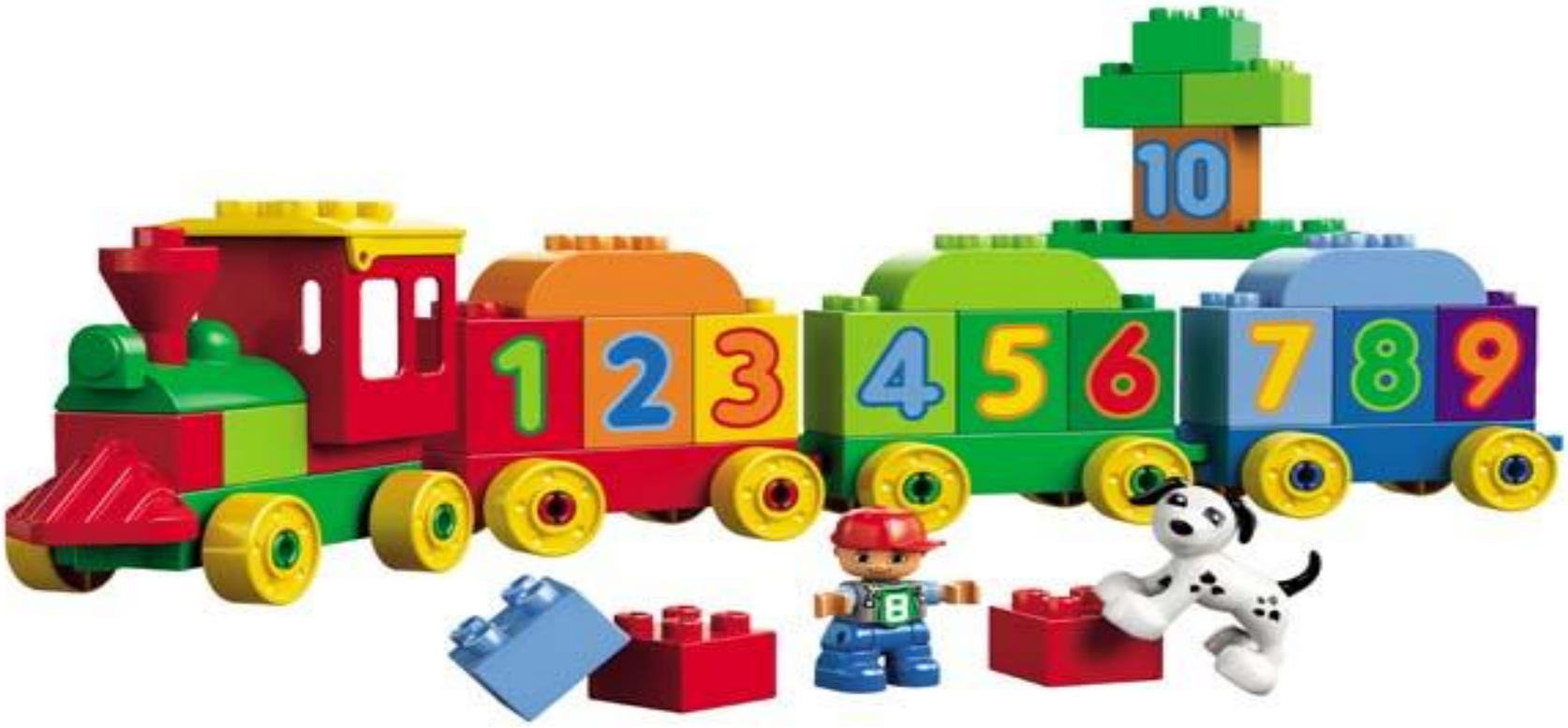

9 тукталыш -“Нәрсә артык?”уены

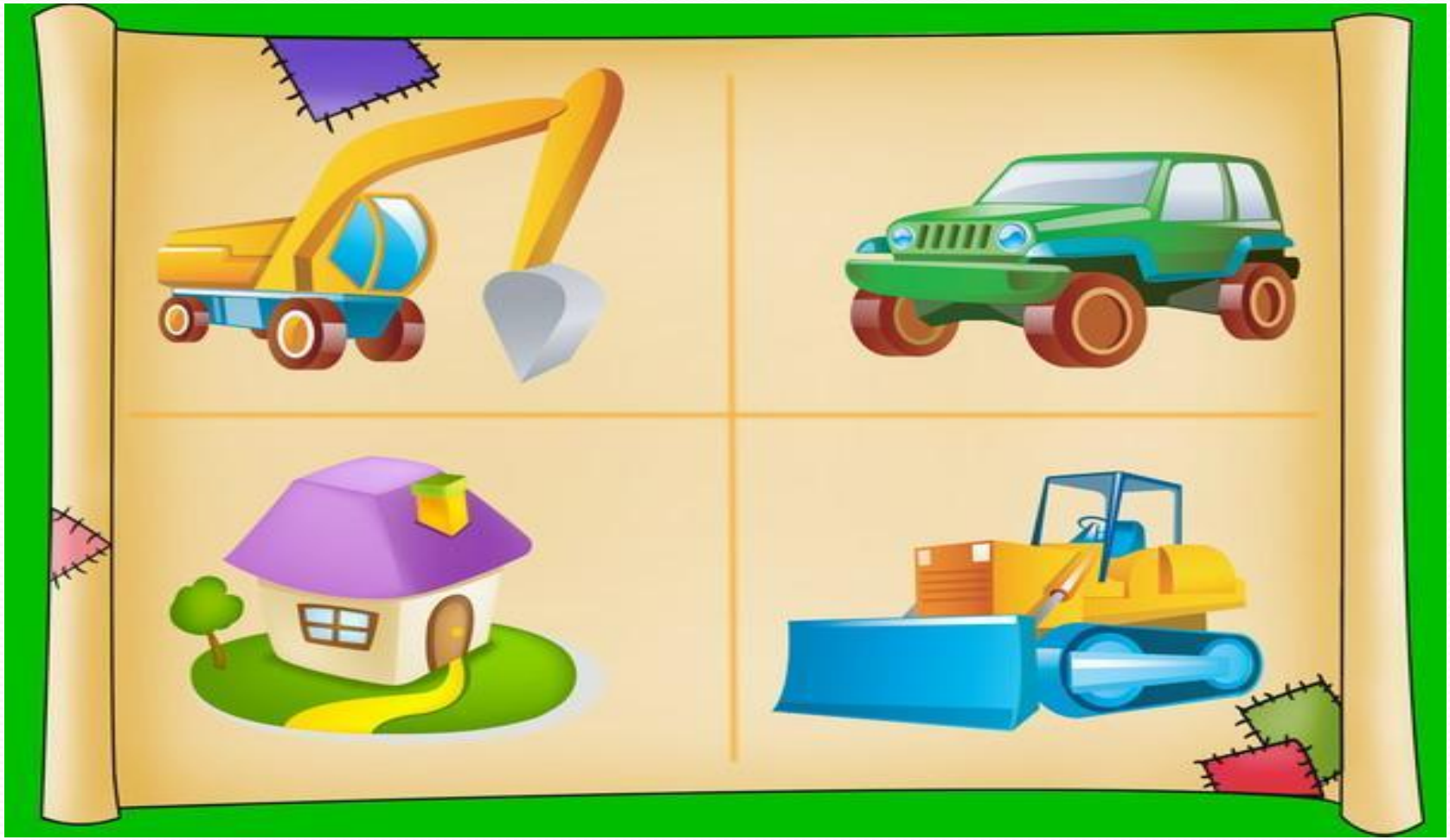

“Нәрсә артык?”

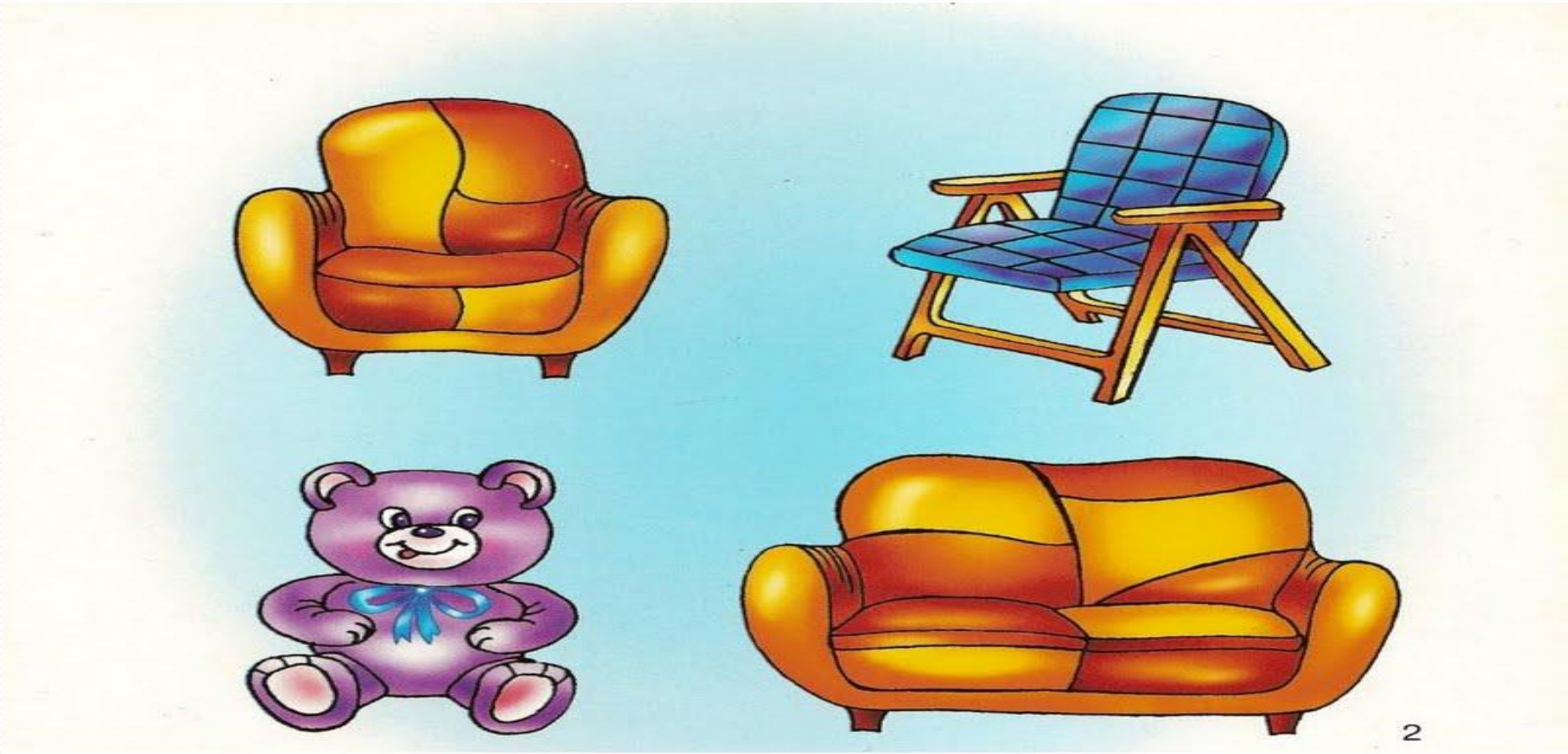

Игътибарыгыз өчен рәхмәт!

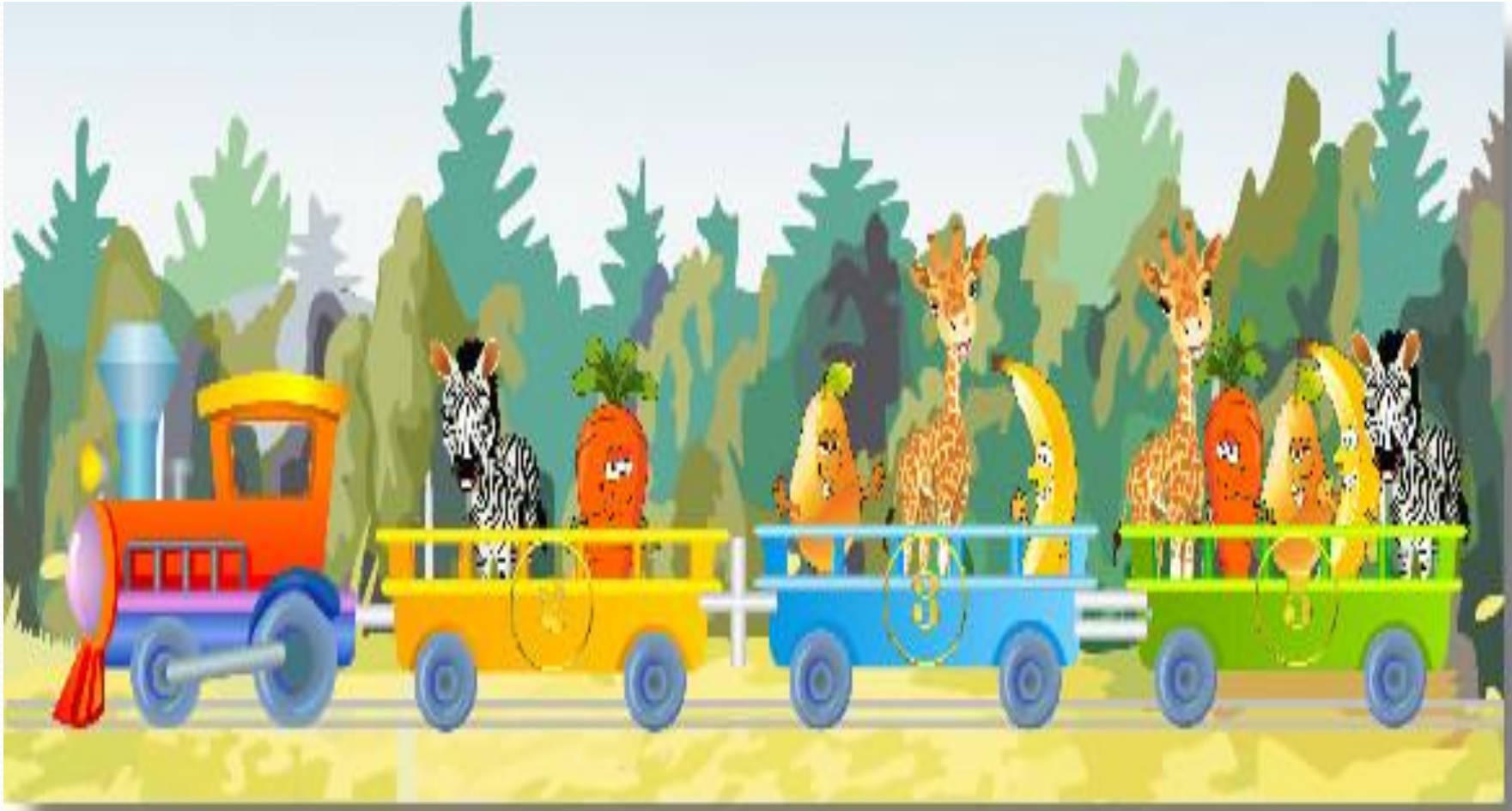